Урок математики в 1 классе

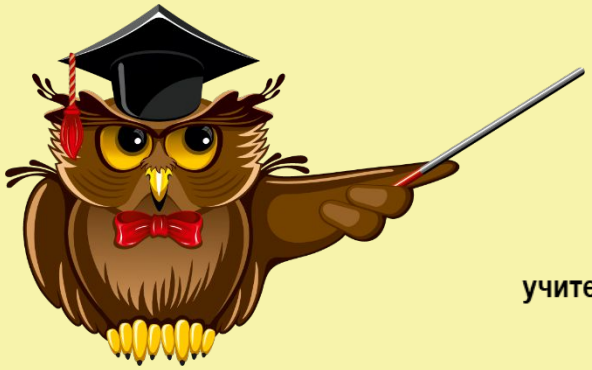

Автор презентации: Кадырова Ольга Игоревна,
учитель начальных классов МАОУ ООШ №52 города Тюмени
2019

Настрой на урок

Слушаем

Запоминаем

Ни минуты не теряем!

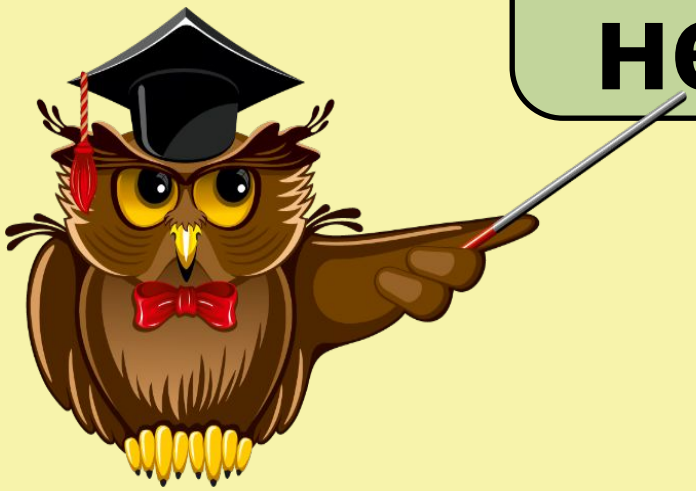

Счёт

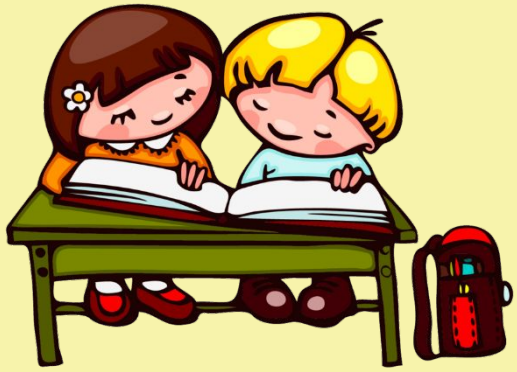

В парах до 20

В парах от 10 до 1

Счёт от 3 до 7

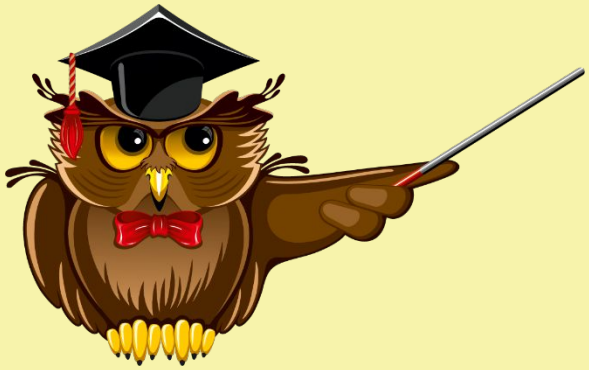

Счёт от 5 до 10

Счёт от 6 до 9

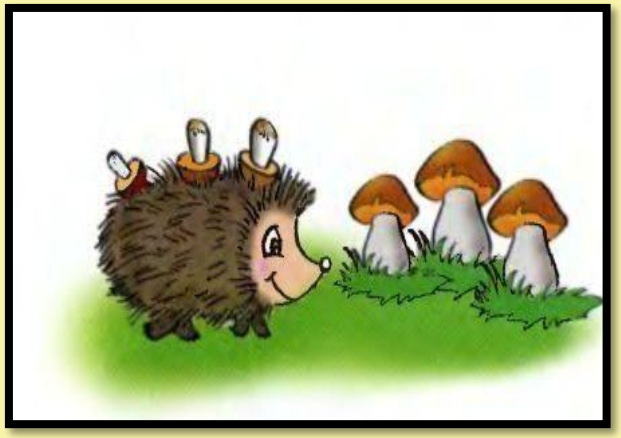

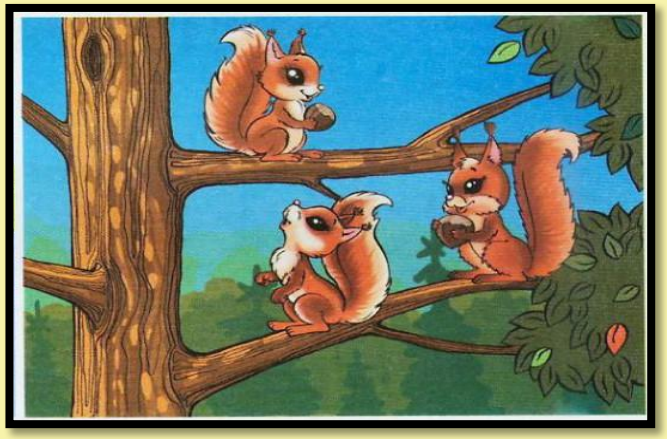

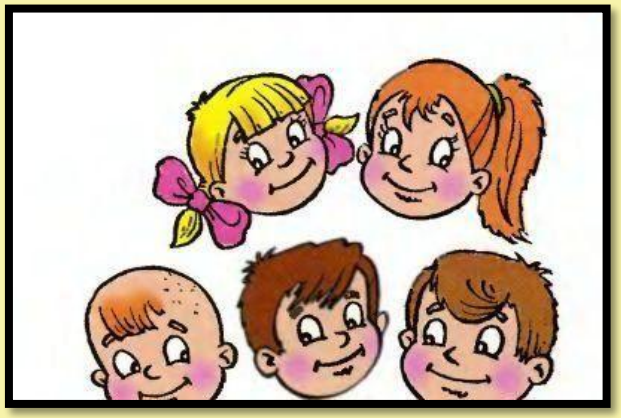

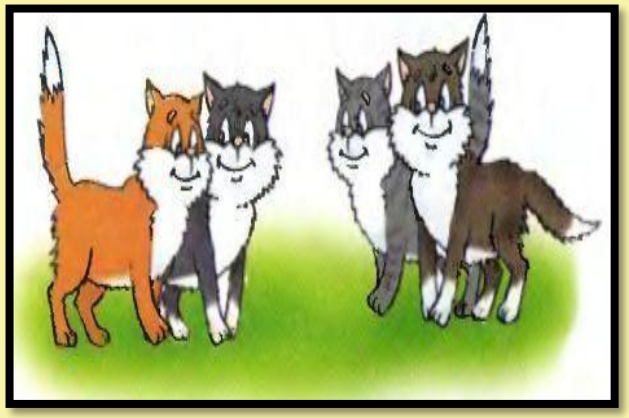

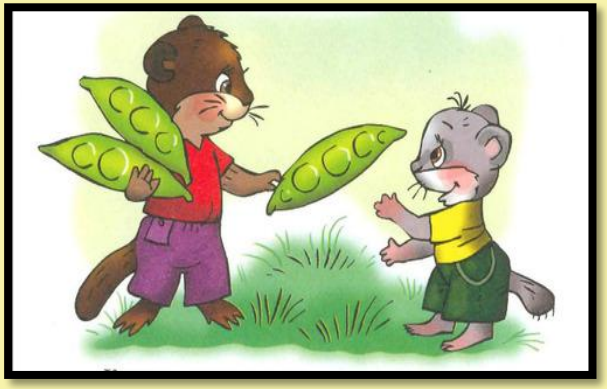

??????

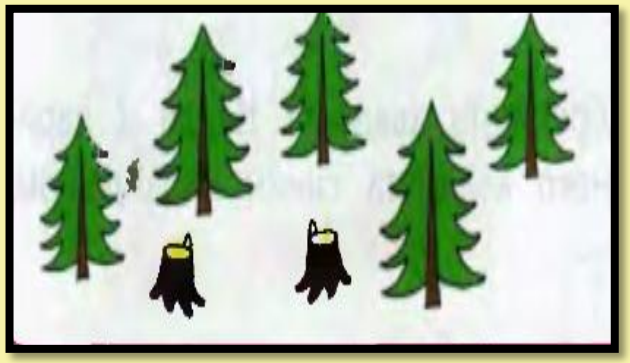

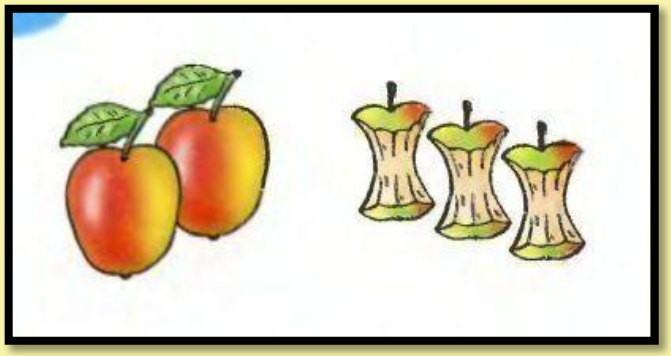

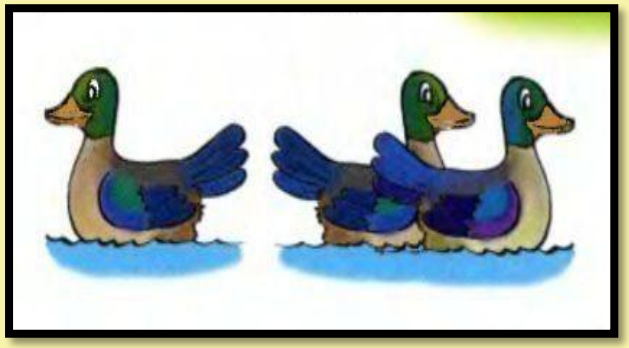

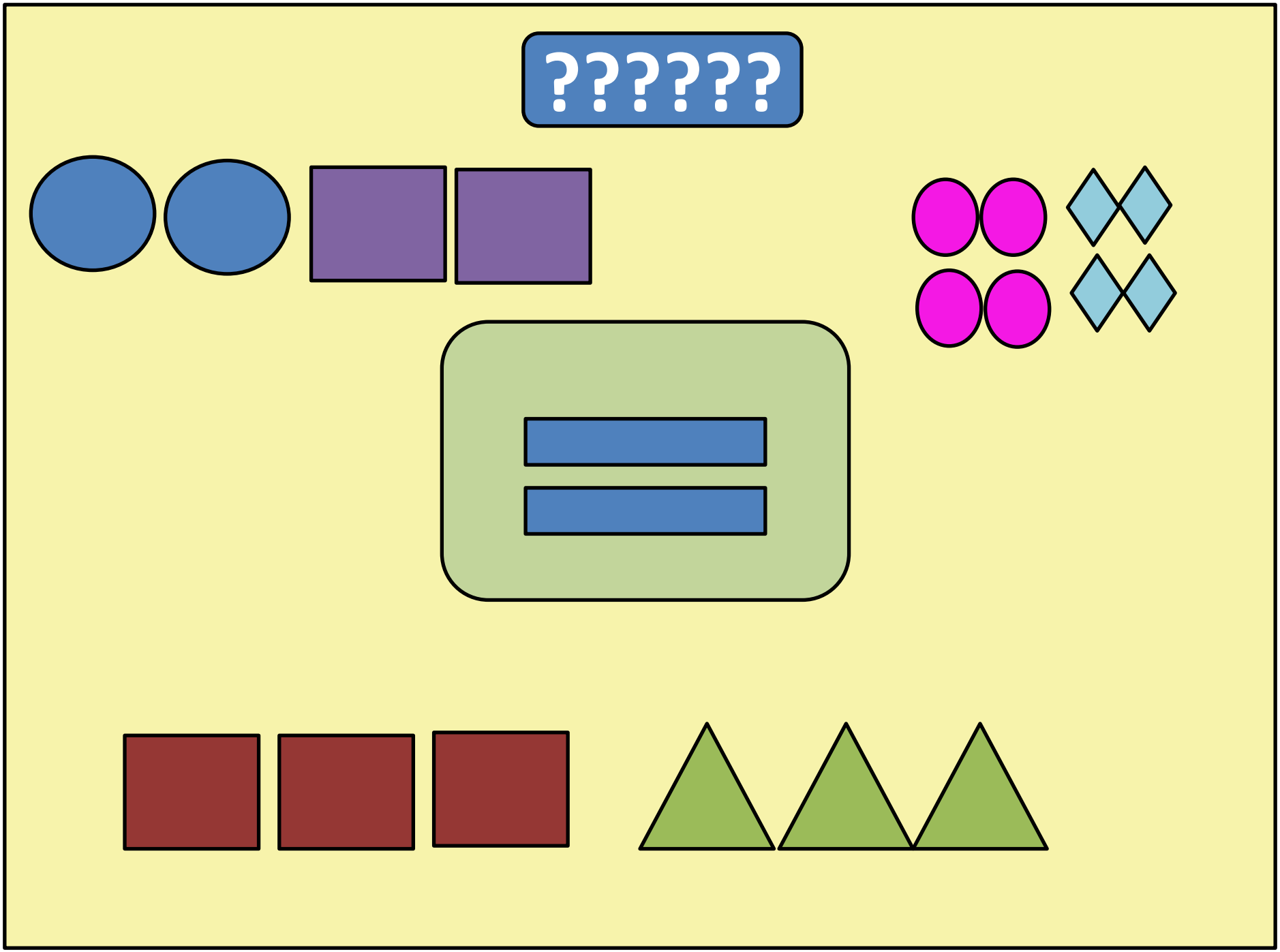

??????

Тема урока

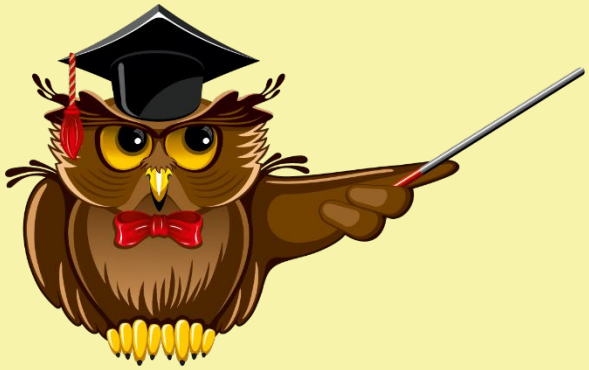

Знак +

Знак −

Знак =

Придумай задачу

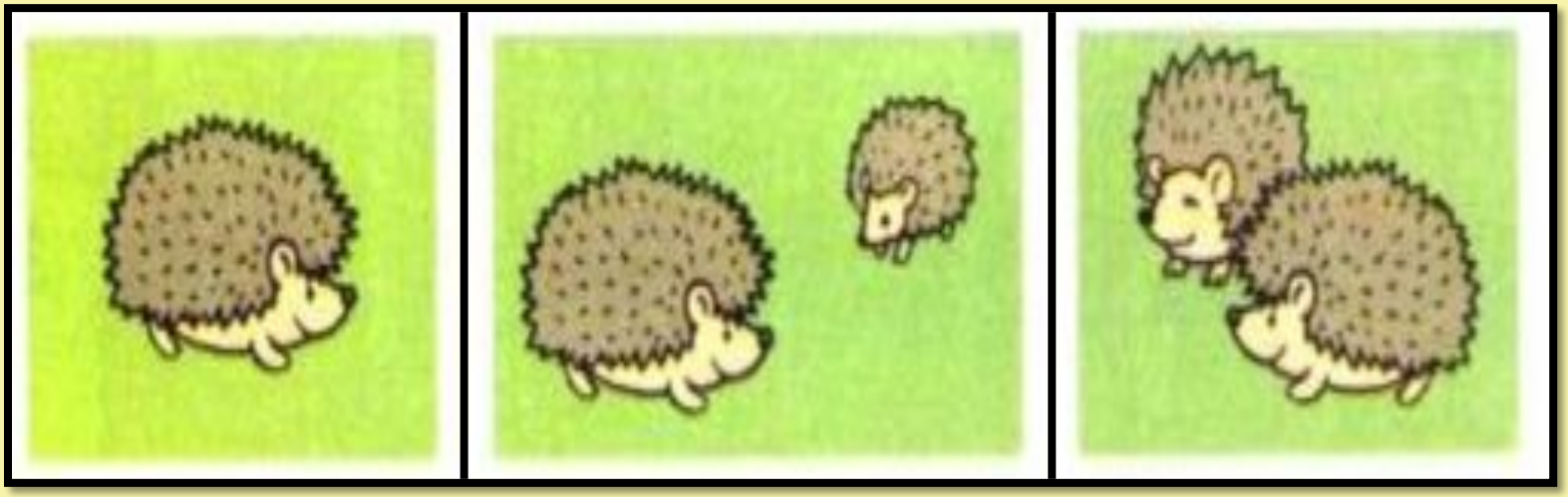

1 + 1 = 2

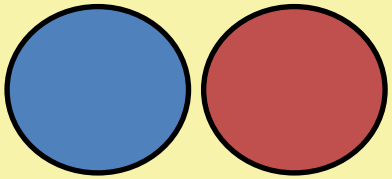

Придумай задачу

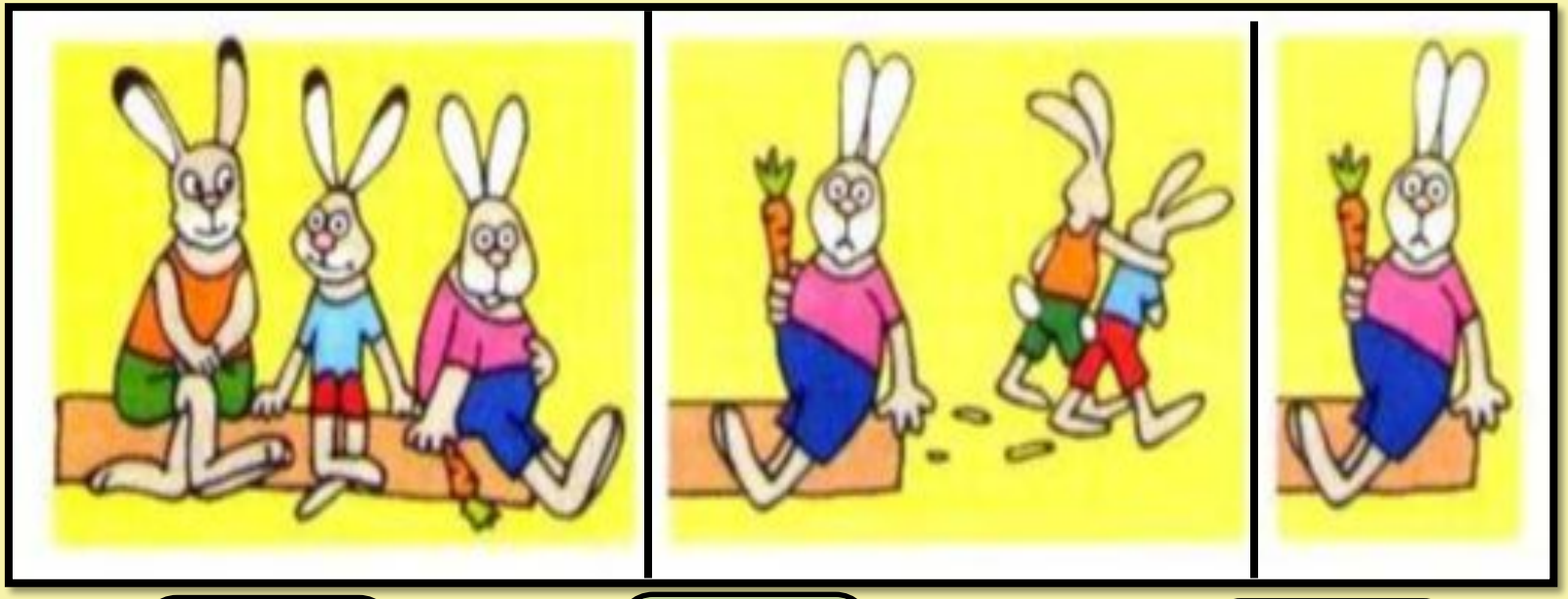

3 – 2 = 1

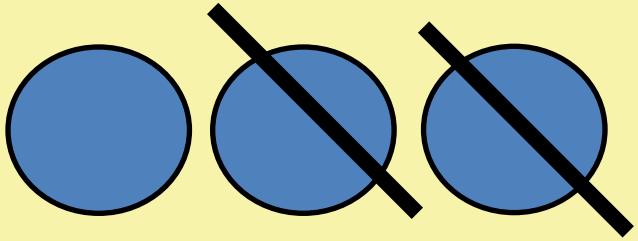

Придумай задачу

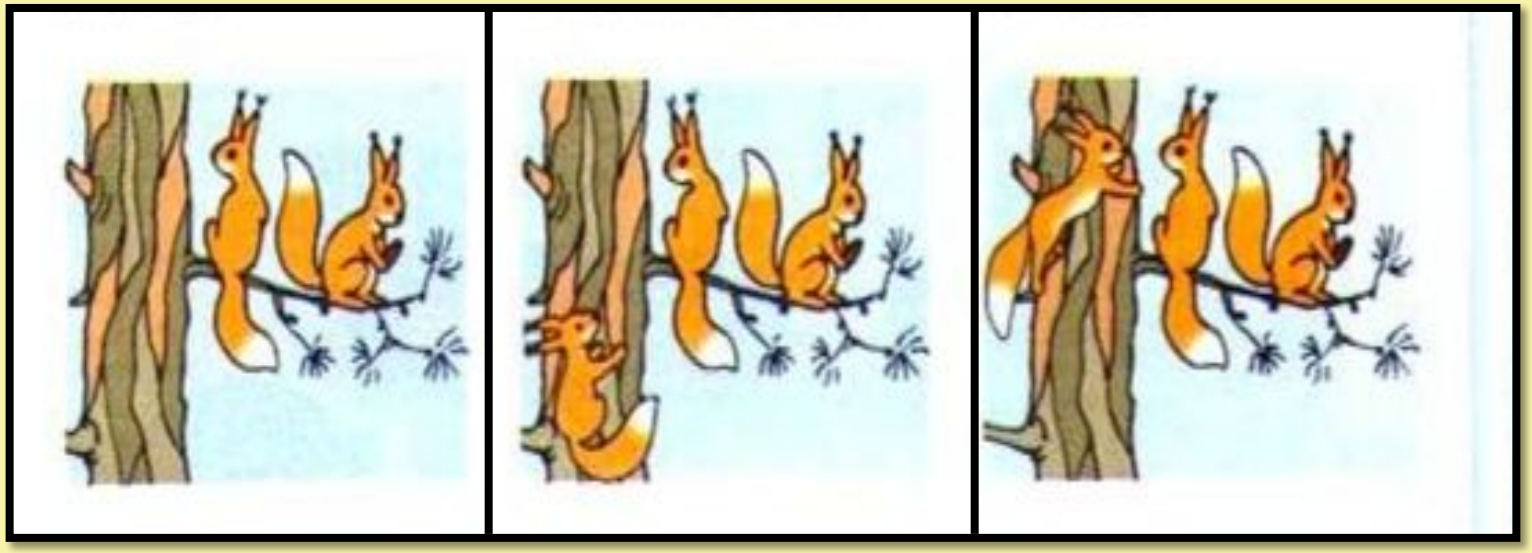

2 + 1 = 3

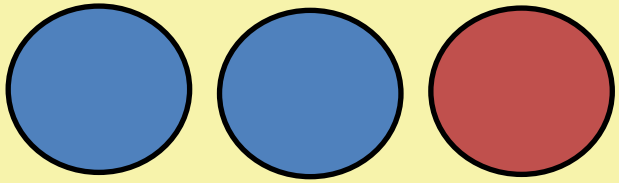

Придумай задачу

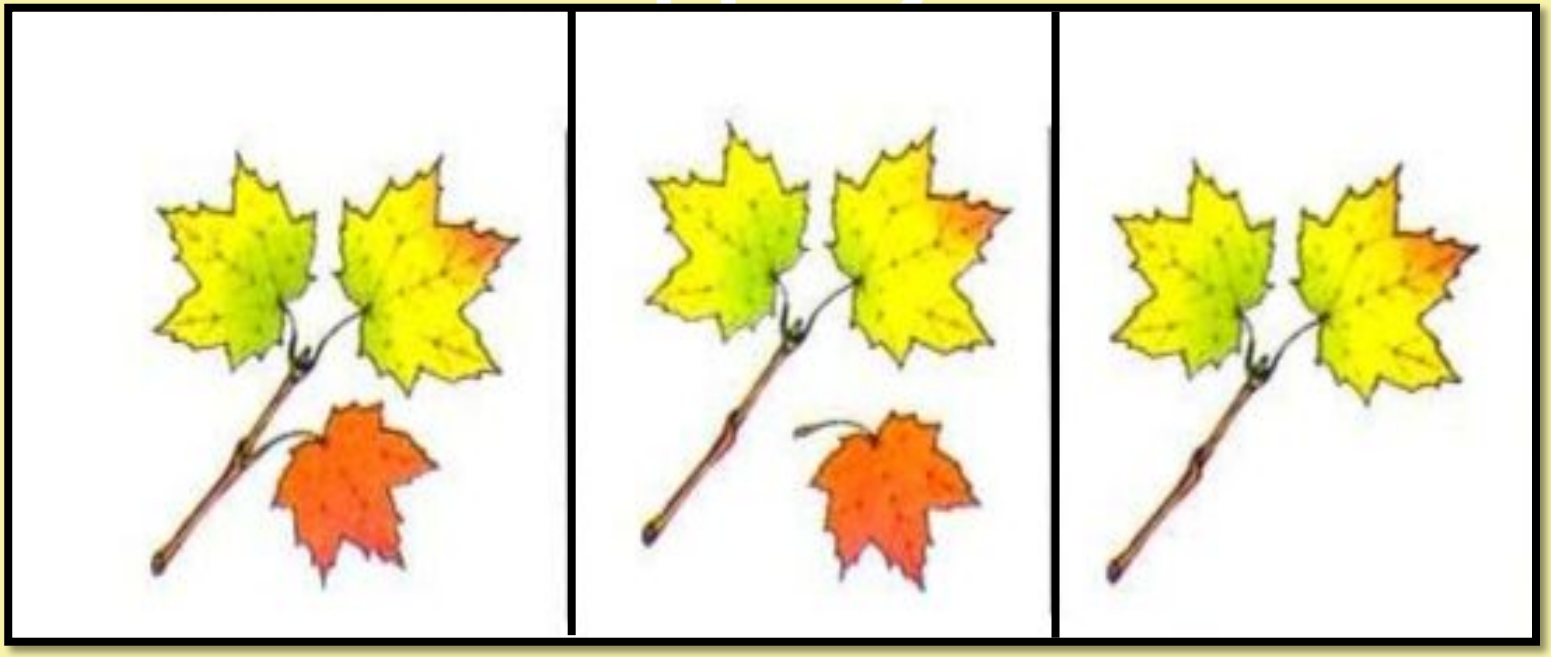

3 – 1 = 2

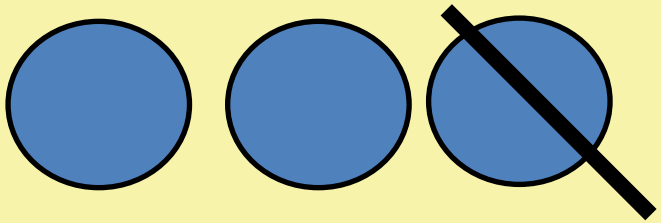

Стих

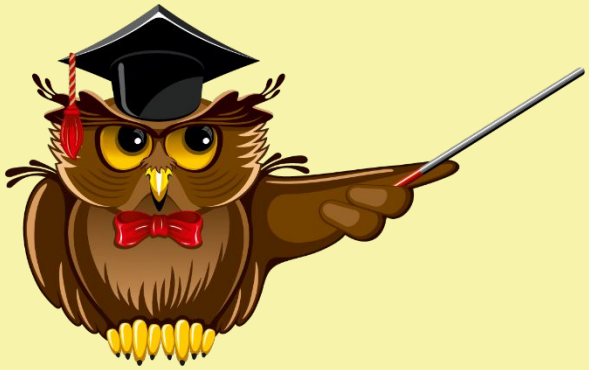

Цифру к цифре мы прибавим,
Между ними крестик ставим.
Намотай себе на ус:
Этот знак зовется +.

Стих

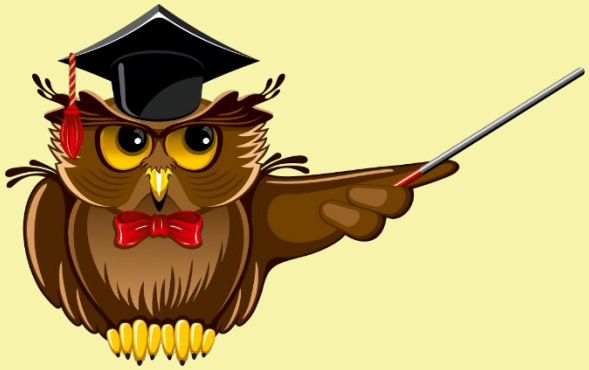

Из цифры вычтем мы другую,
Ставим черточку прямую.
Этот знак мы узнаем,
…… мы его зовем

Стих

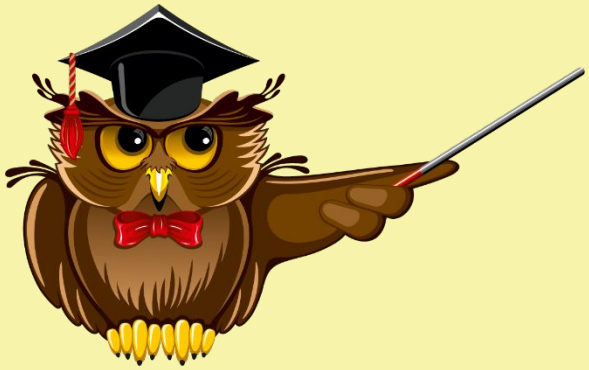

Две палочки напишут дети
И что получится в ответе,
Ведь каждый выучил давно,
Как пишется тот знак: =

Нарисуй

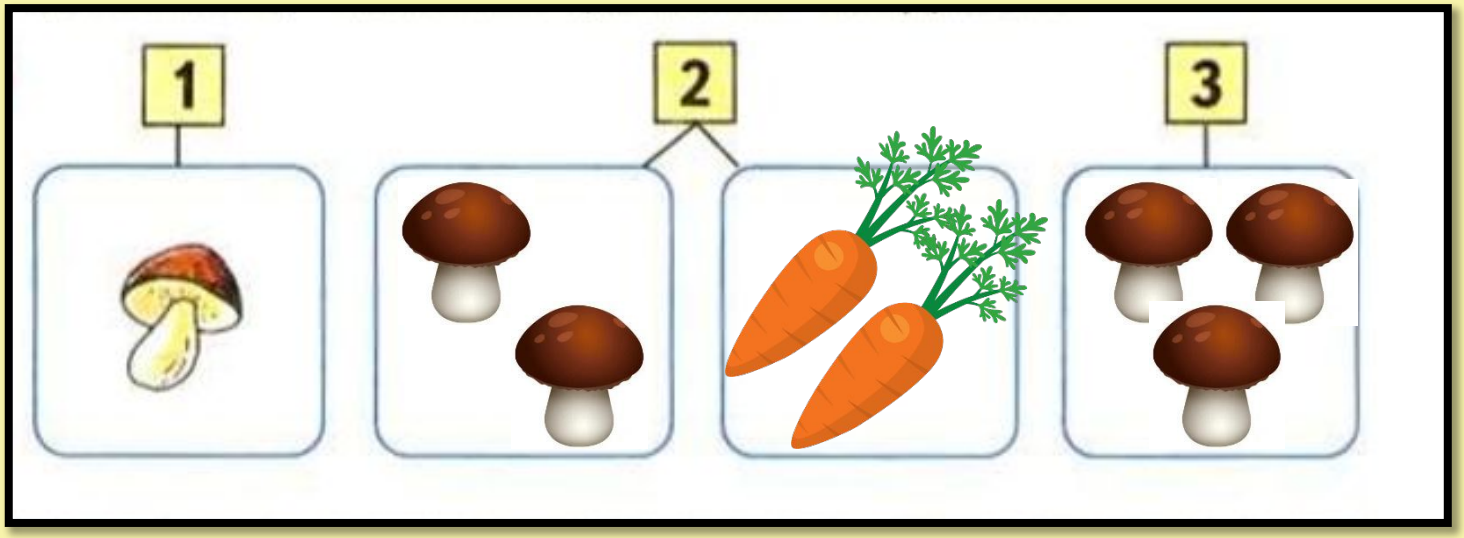

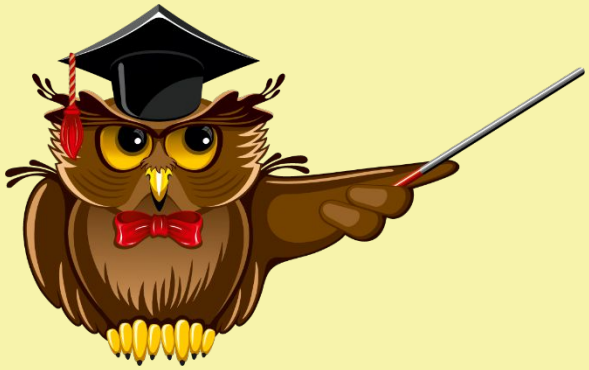

Образец

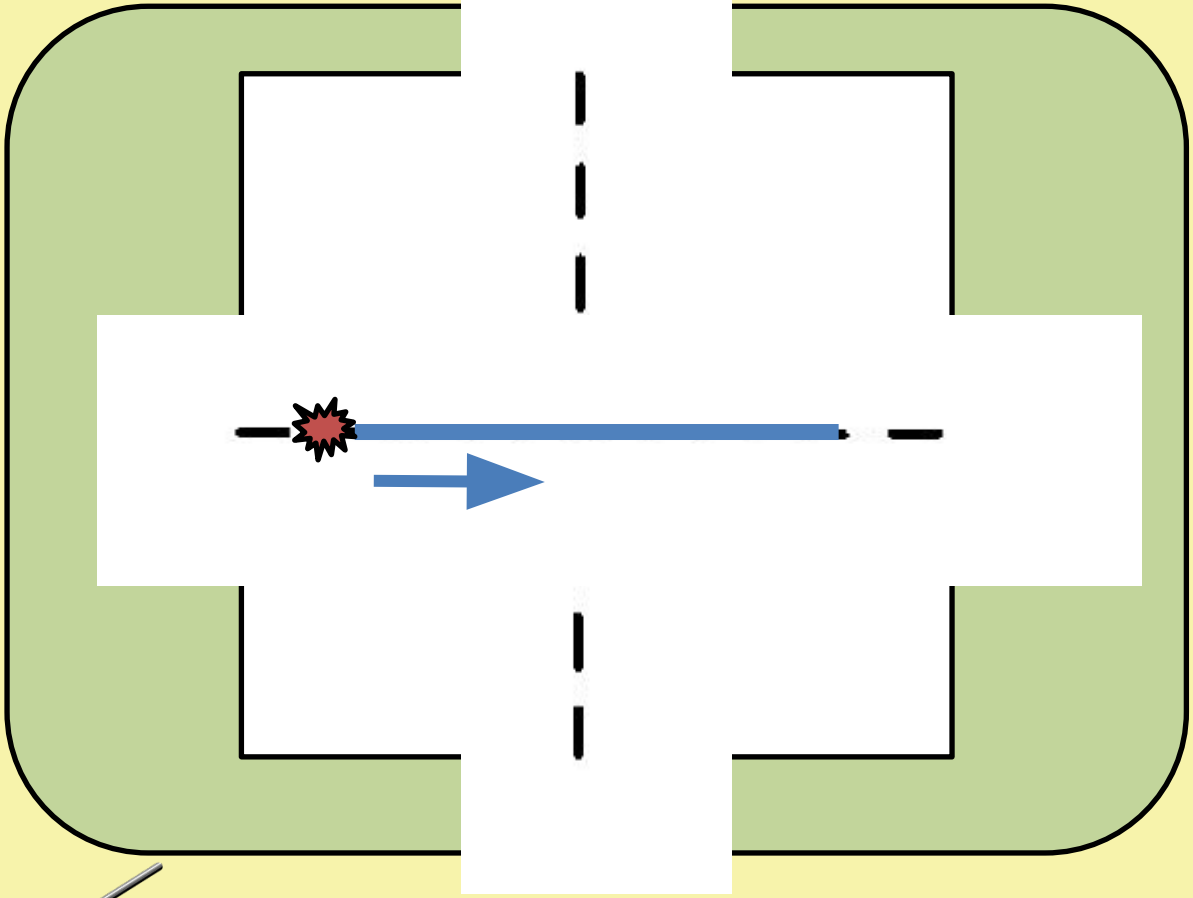

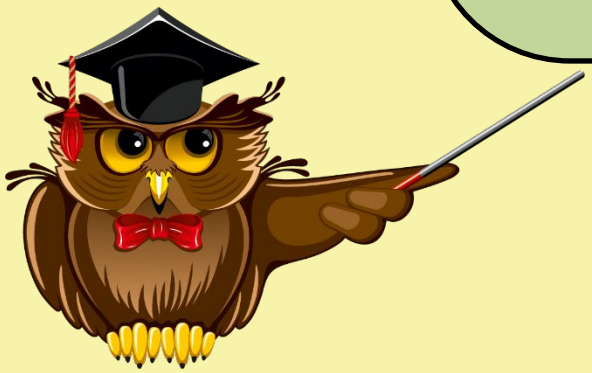

Образец

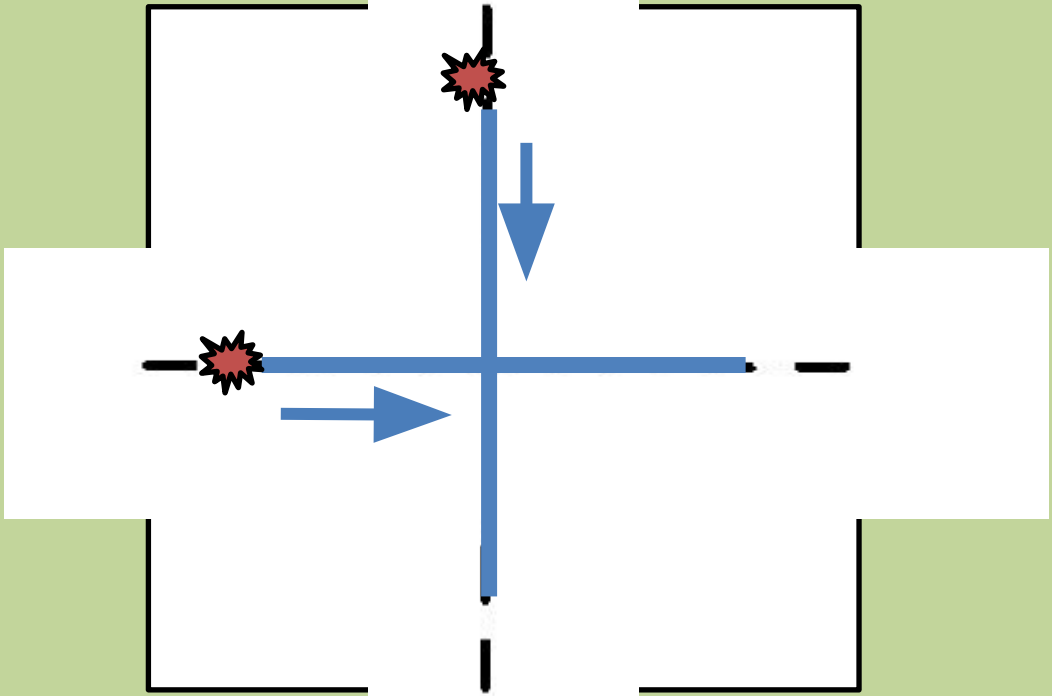

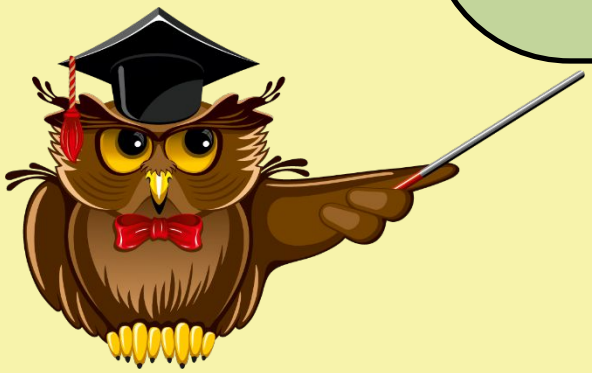

Придумай задачу

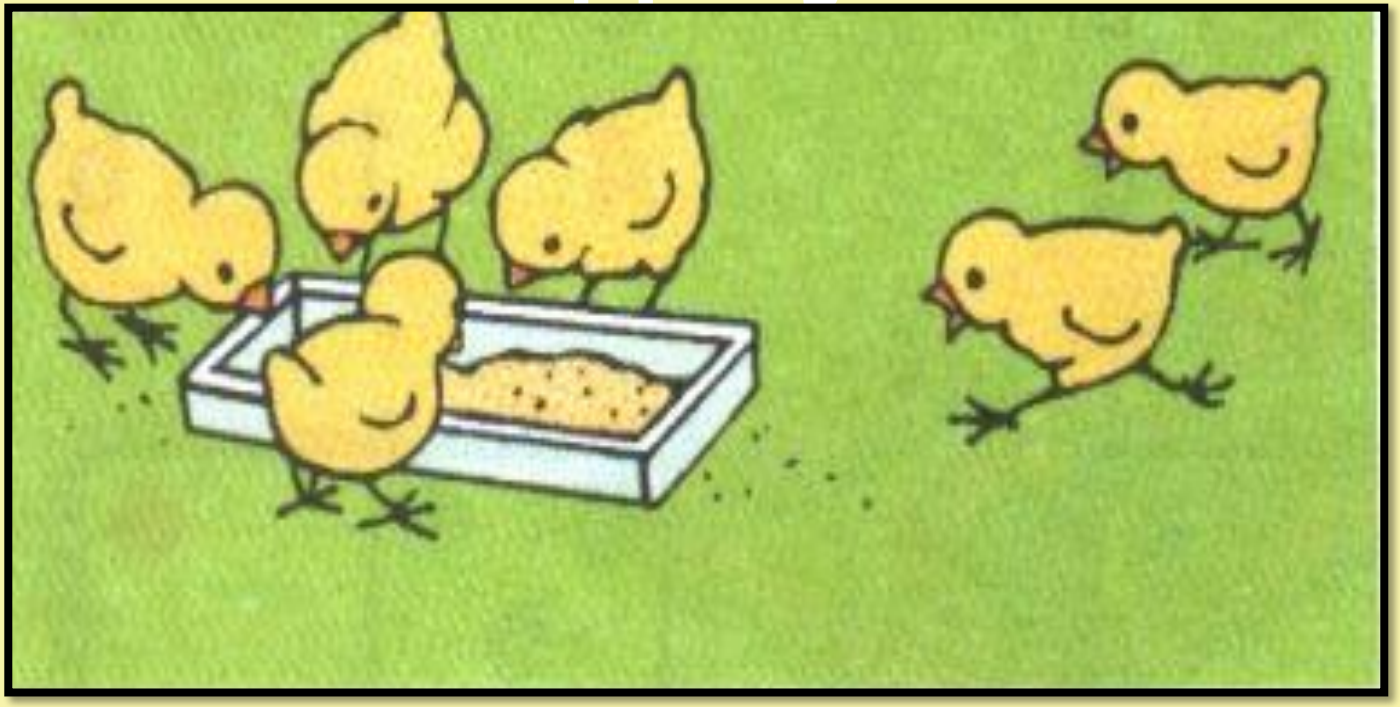

4 + 2 = 6

Придумай задачу

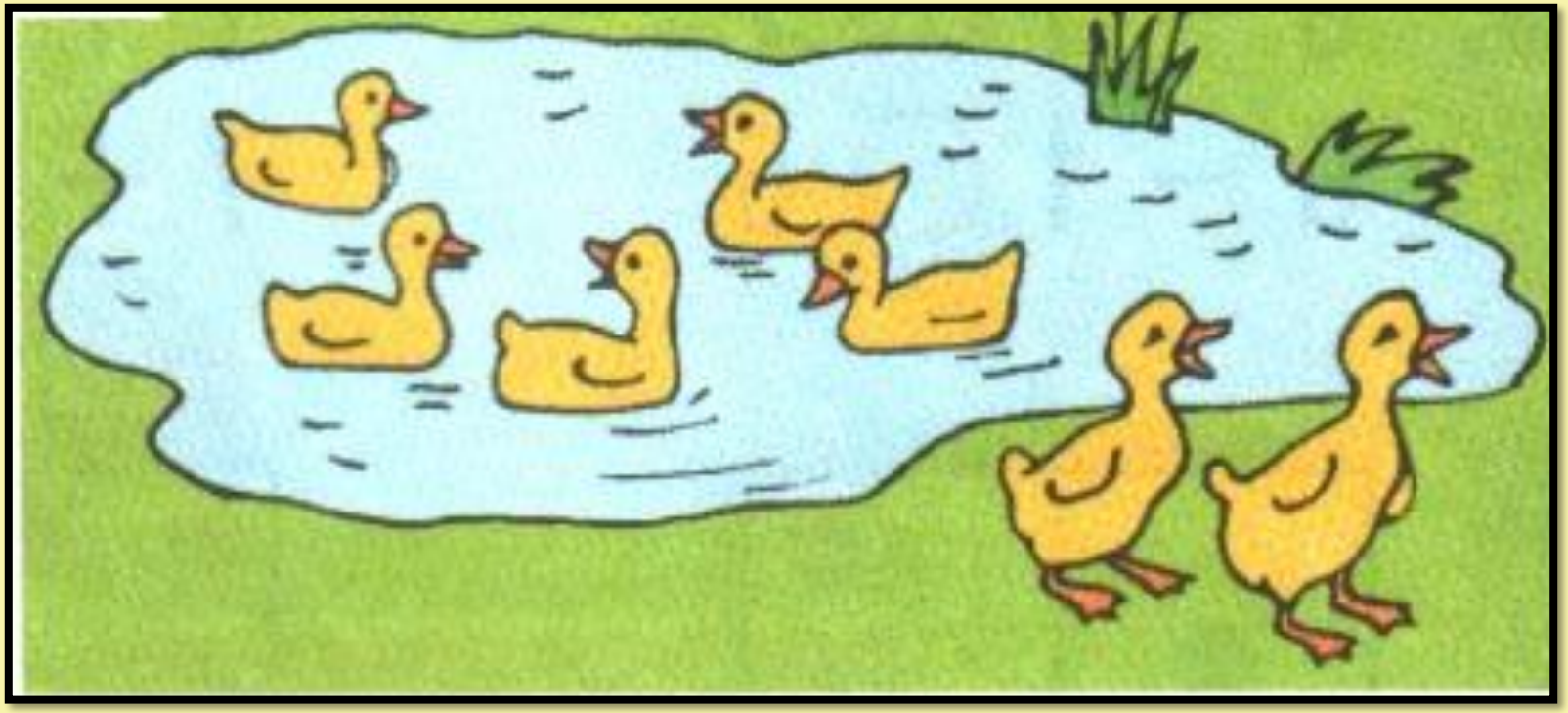

7 − 2 = 5

Самооценка

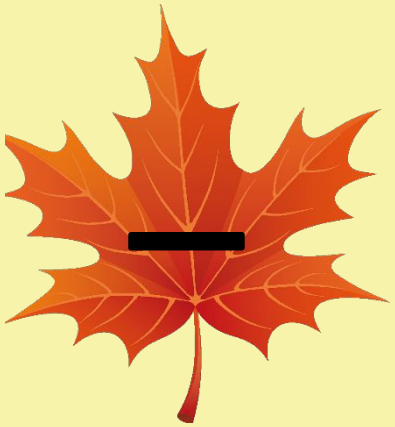

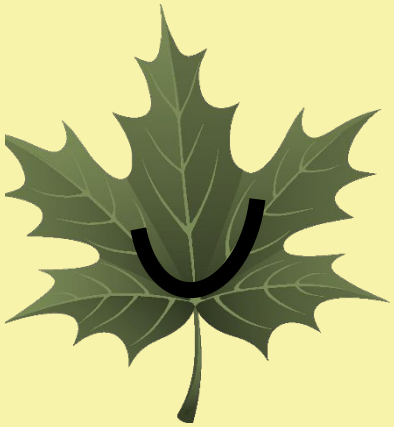

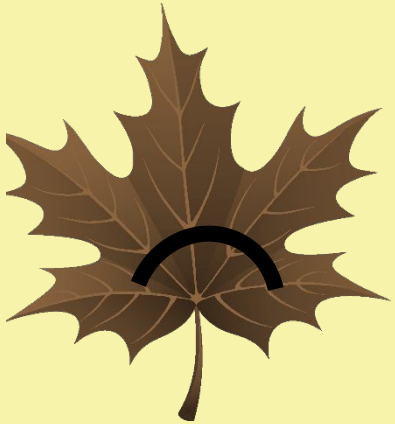

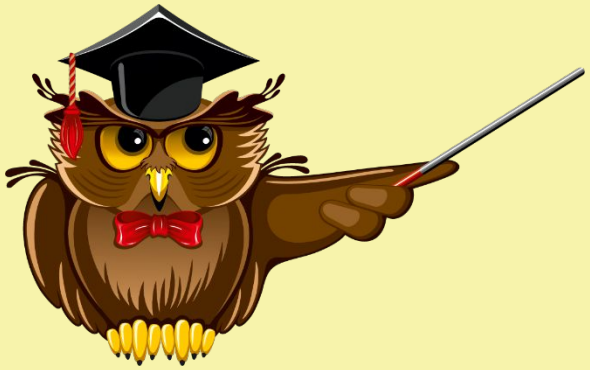

Итог урока

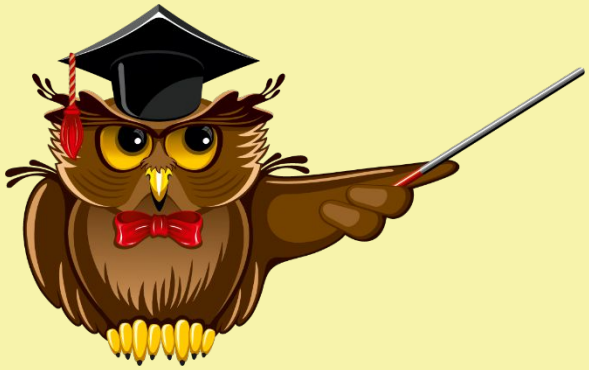

Мы познакомились со знаками…