Урок математики в 1 классе

Автор презентации: Кадырова Ольга Игоревна,
Учитель начальных классов МАОУ ООШ №52 города Тюмени
2020

Настрой на урок

Не страшны нам испытания!

Мы готовы к новым знаниям!

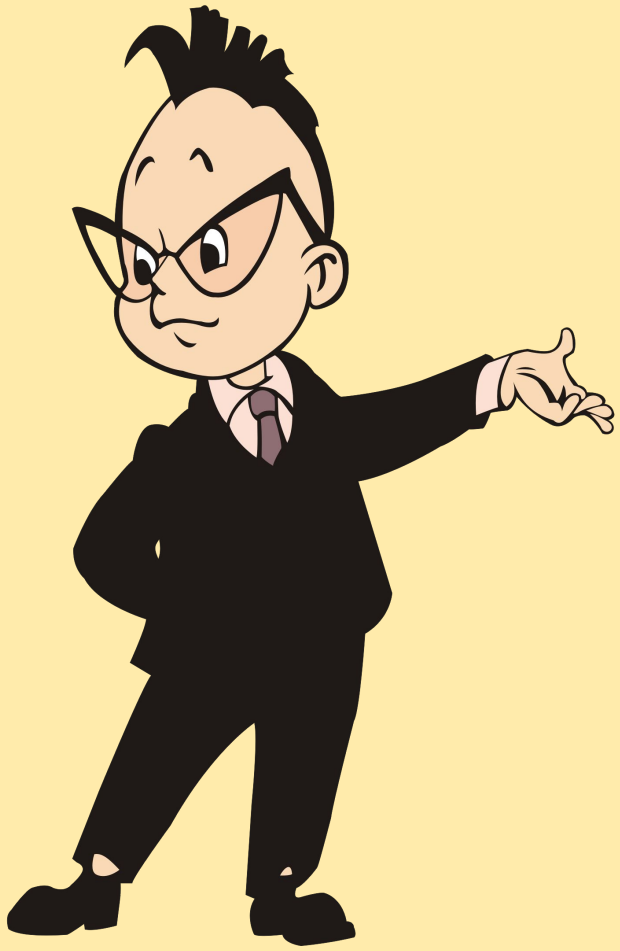

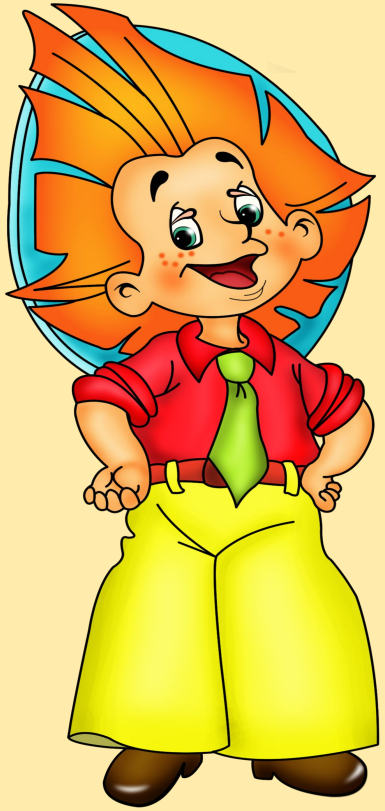

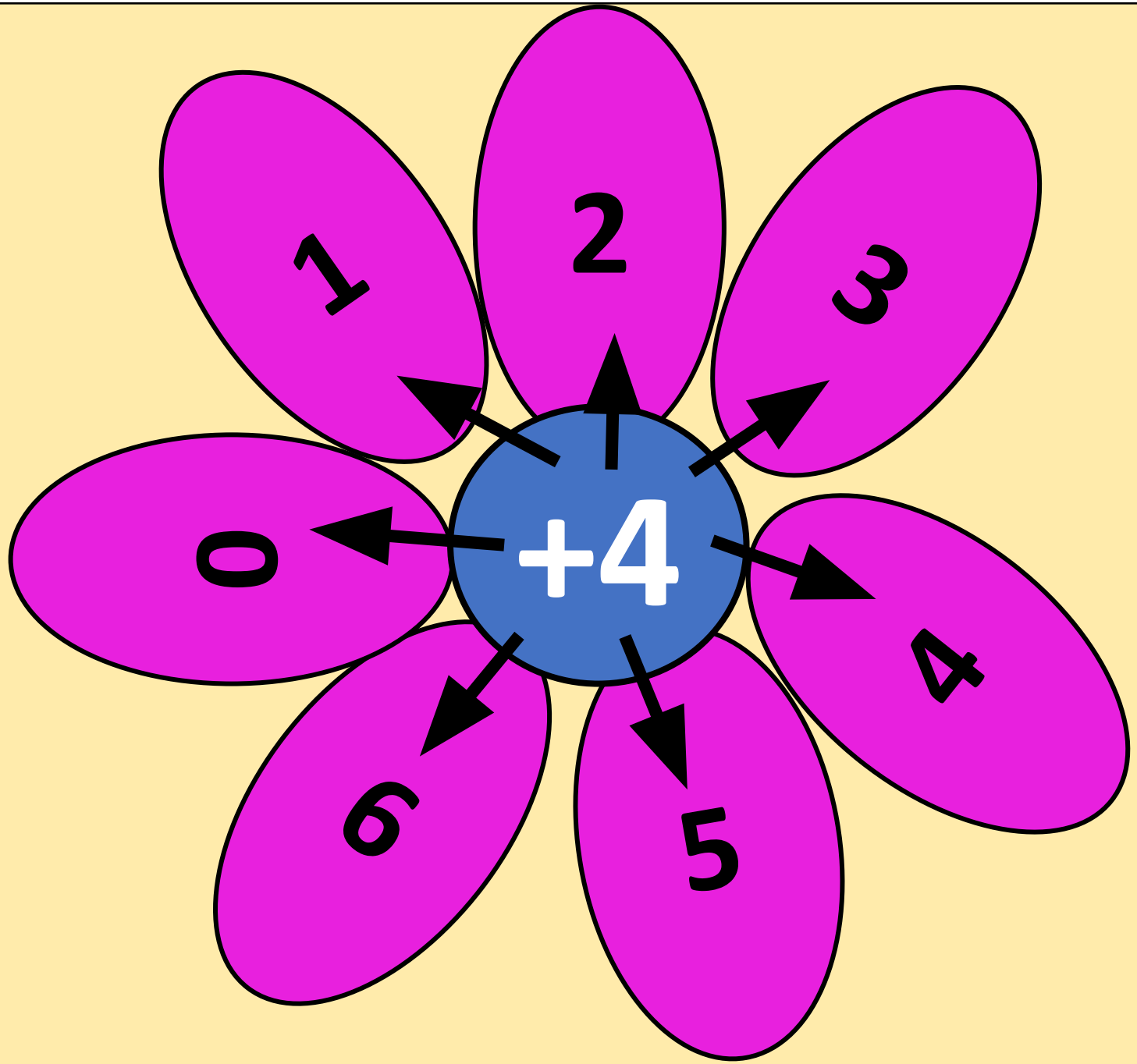
+4
1
2
3
4
5
6
0

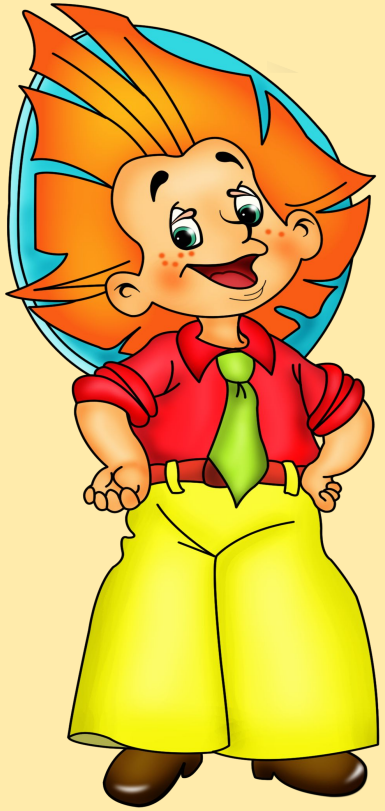

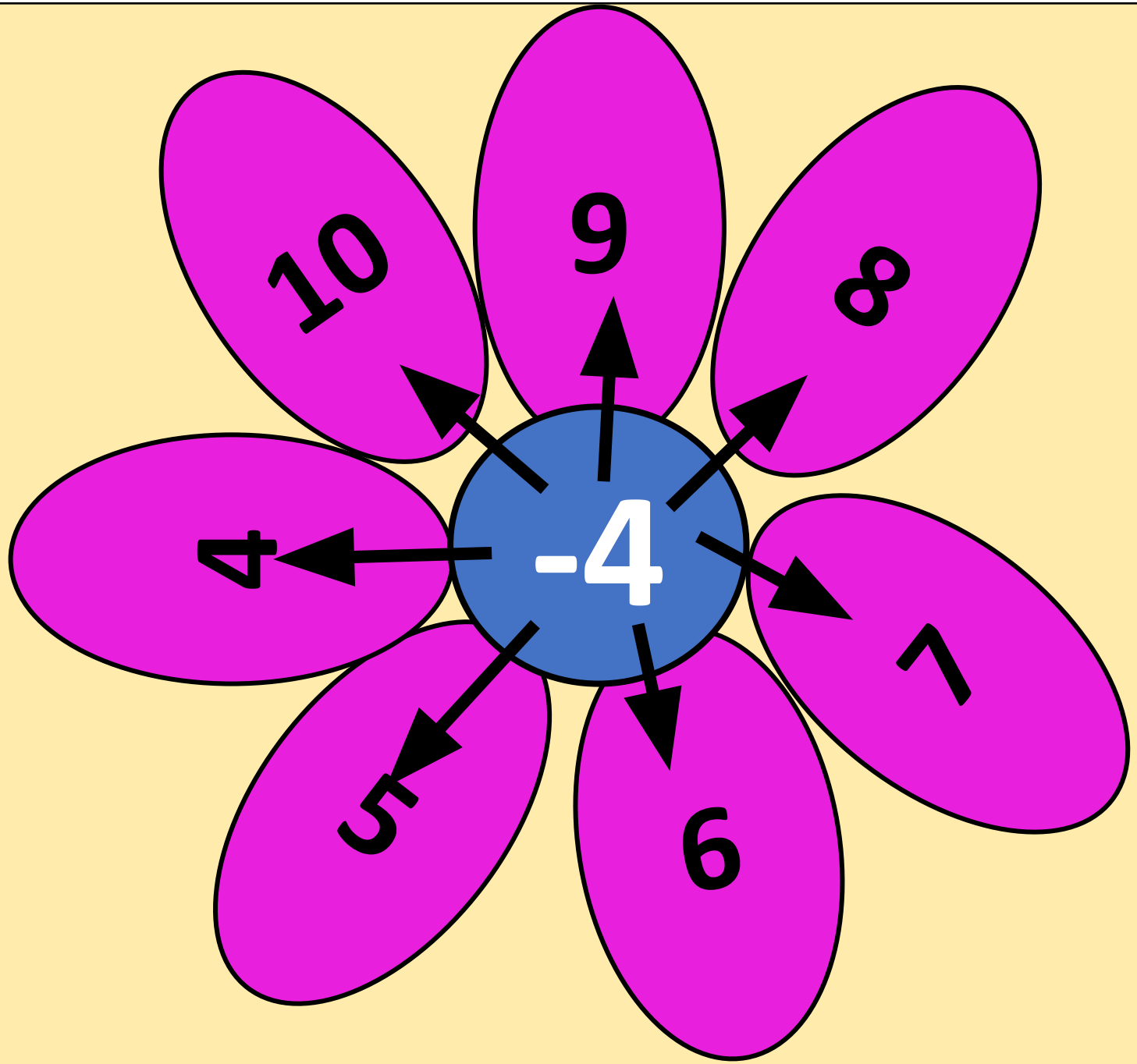
-4
10
9
8
7
6
5
4

Задача

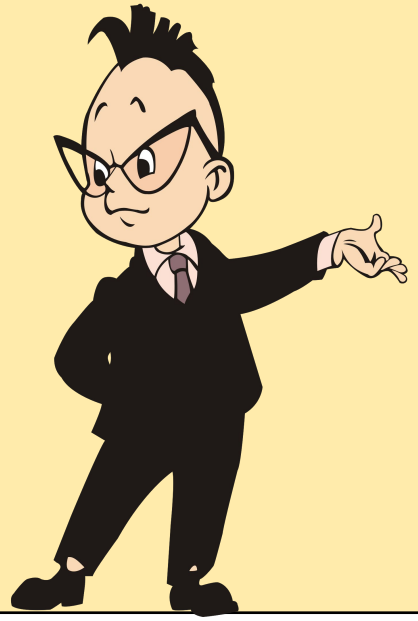

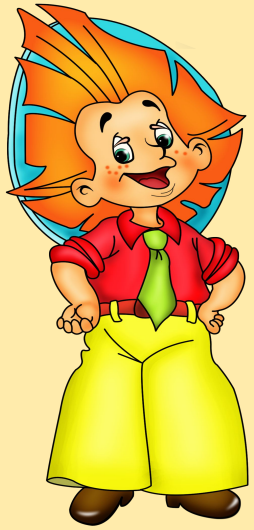

Знайка решил 5 задач, а Незнайка на 4 меньше. Сколько задач решил Незнайка?

$$5 - 4 = 1$$

Задача

Незнайка прочитал 5 книг, а Знайка на 4 больше. Сколько книг прочитал Знайка?

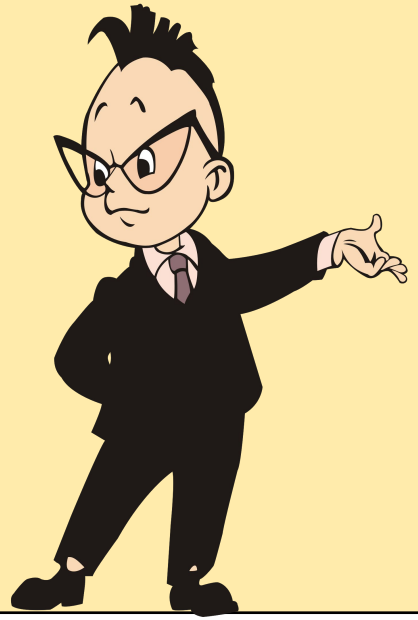

$$5 + 4 = 9$$

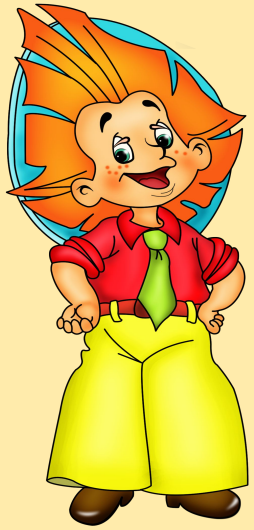

Задача

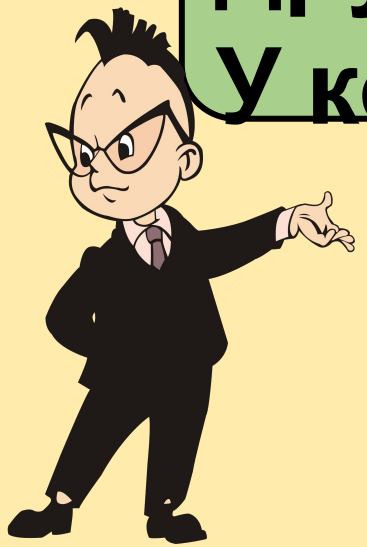

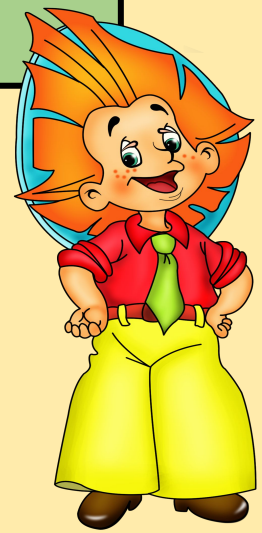

У Знайки 7 друзей, у Незнайки 5 друзей.
У кого больше? На сколько?

У Знайки 7 друзей, у Незнайки 5 друзей.
У кого меньше? На сколько?

Тема урока

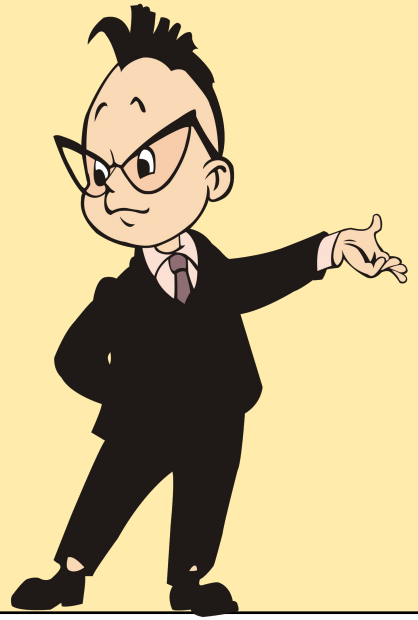

На сколько больше?

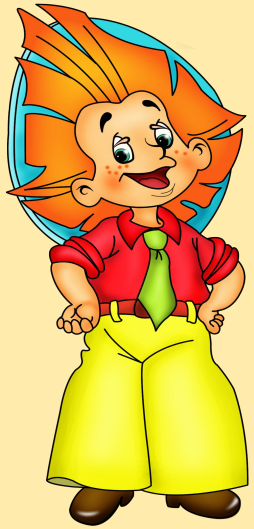

На сколько меньше?

На сколько собачек меньше, чем…?

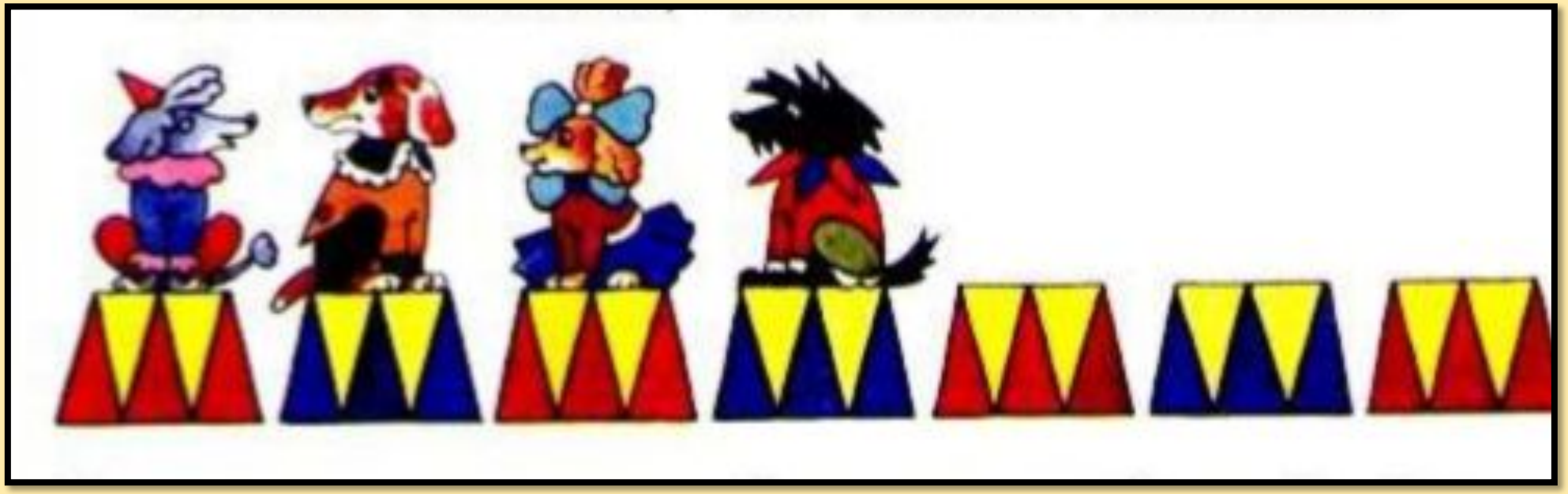

4 < 7

7 – 4 = 3

№1

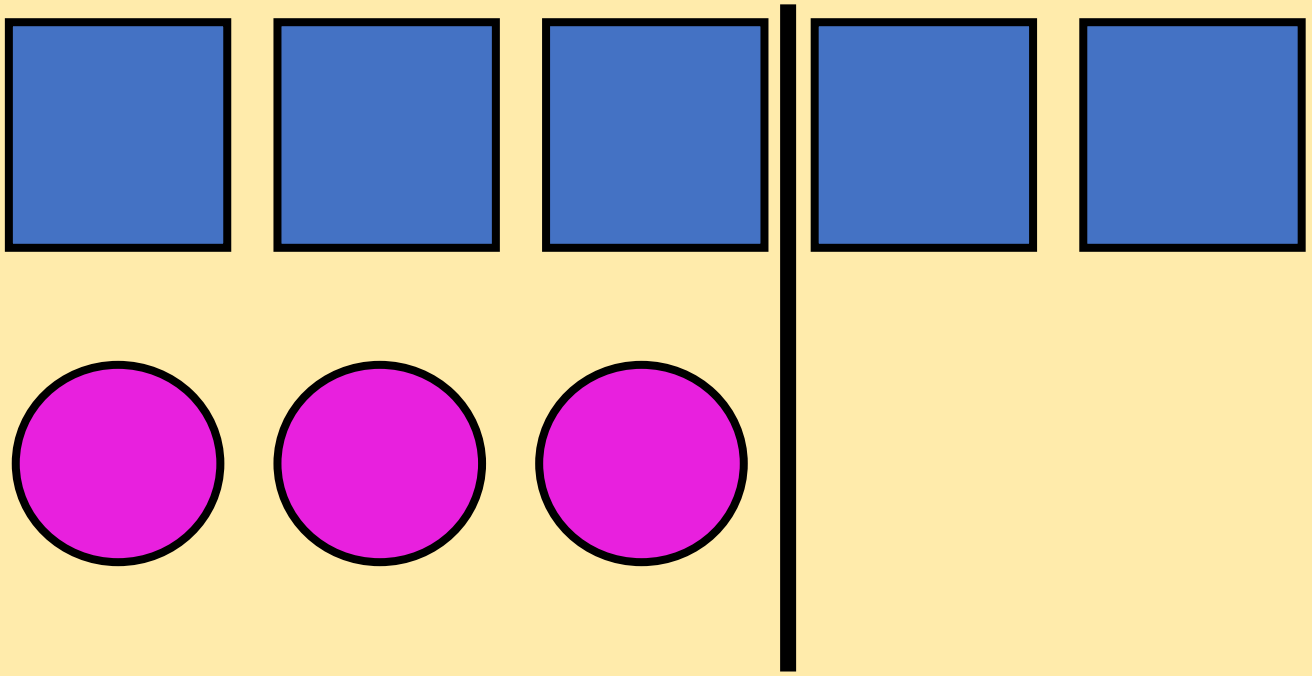

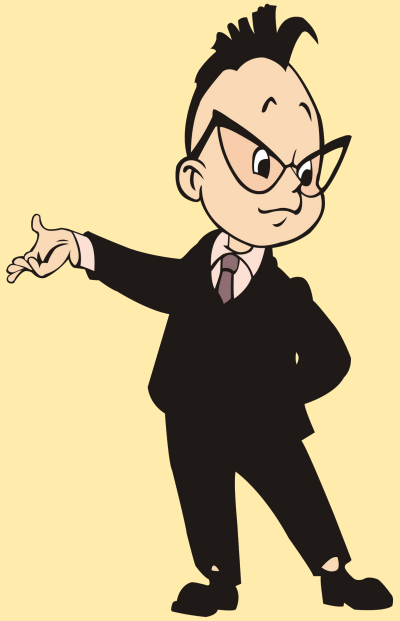

,с. 10

5 – 3 = 2

Положи

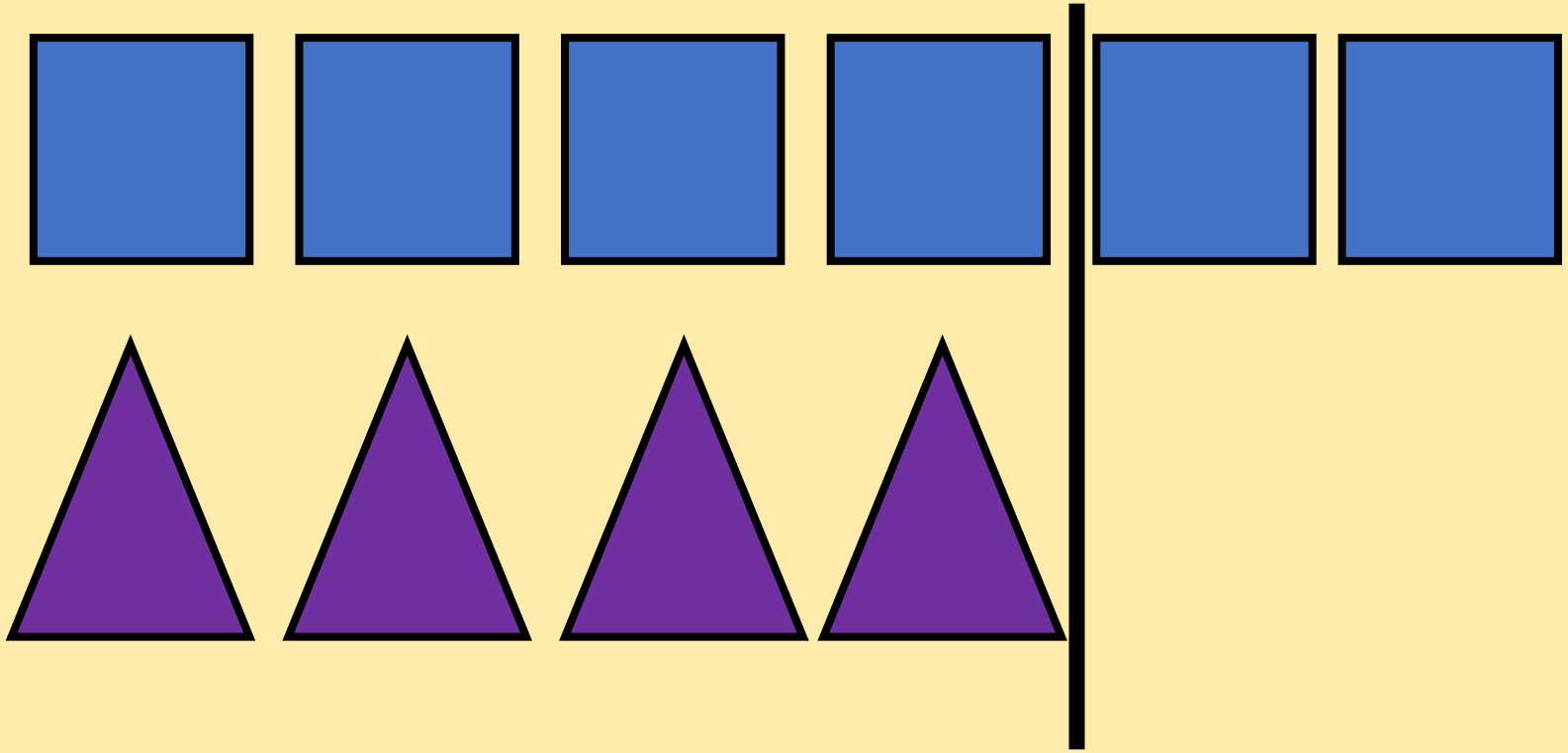

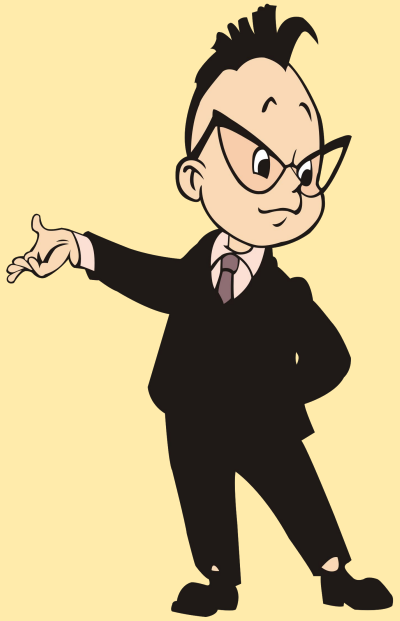

6 – 4 = 2

На сколько верблюдов меньше, чем…?

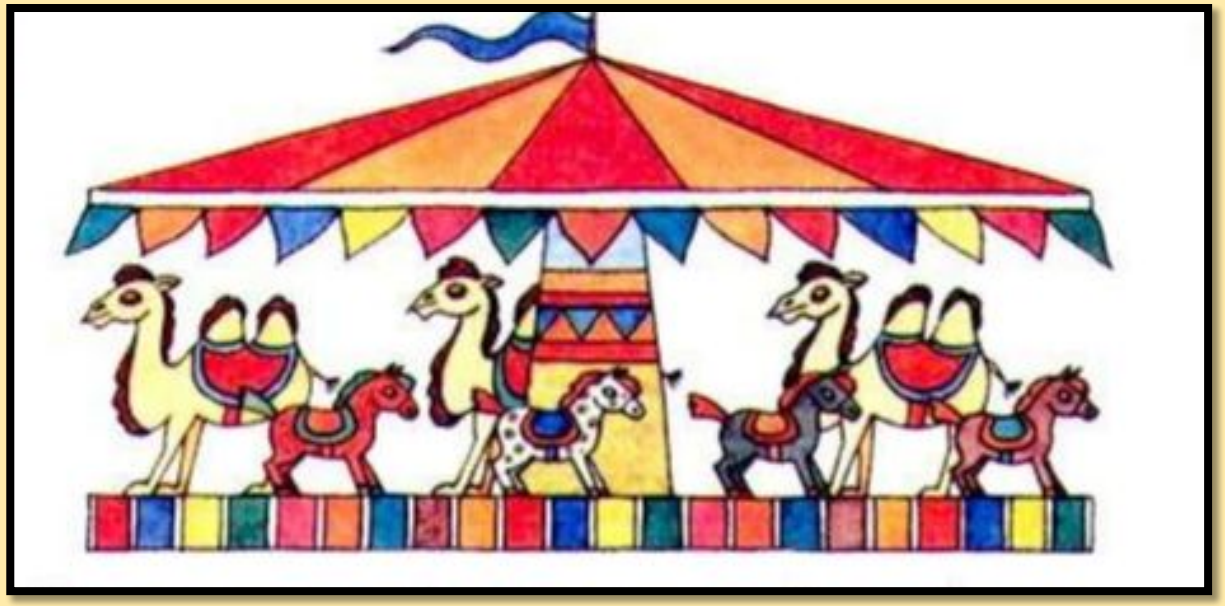

4 > 3

4 – 3 = 1

ВЫВОД!!!

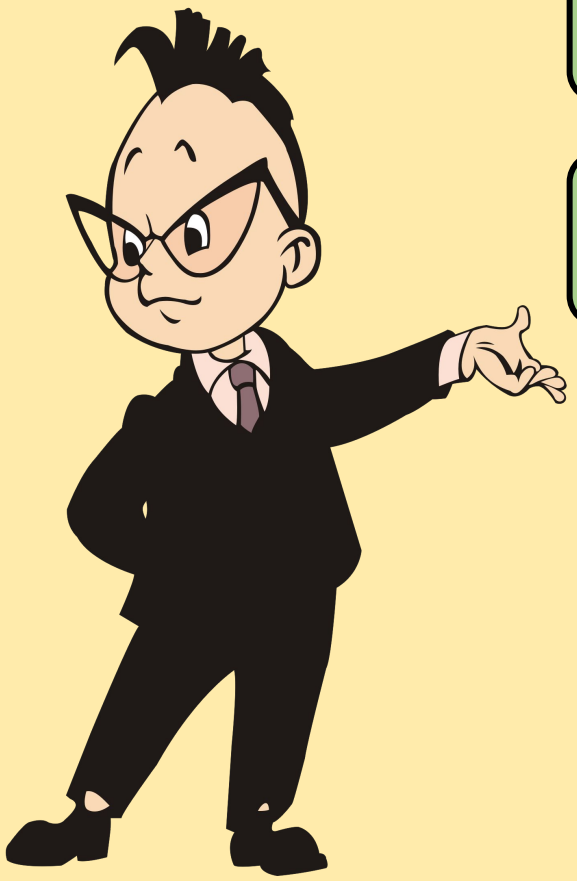

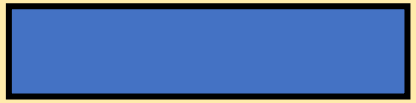

На сколько больше?

На сколько меньше?

На сколько ....?

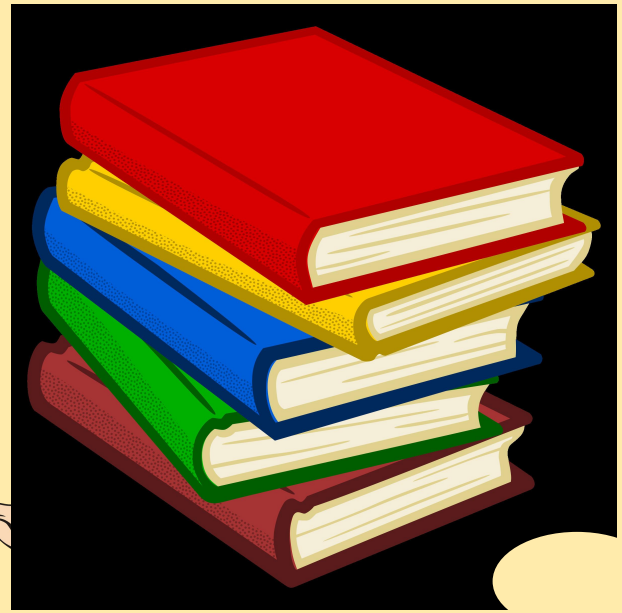

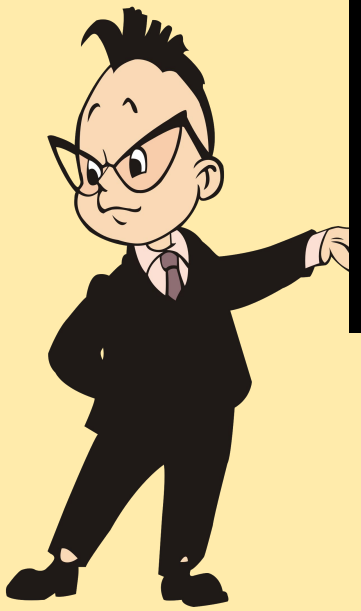

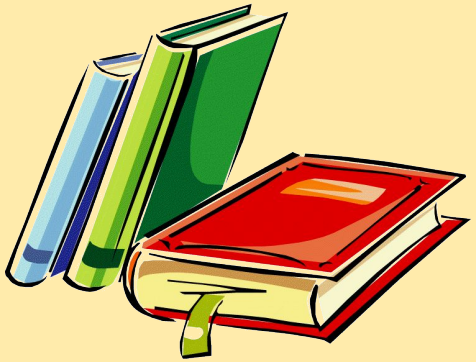

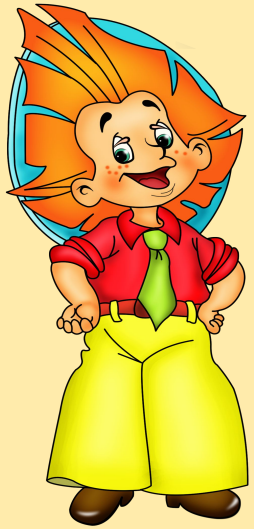

5

3

5 – 3 = 2

На сколько ....?

6

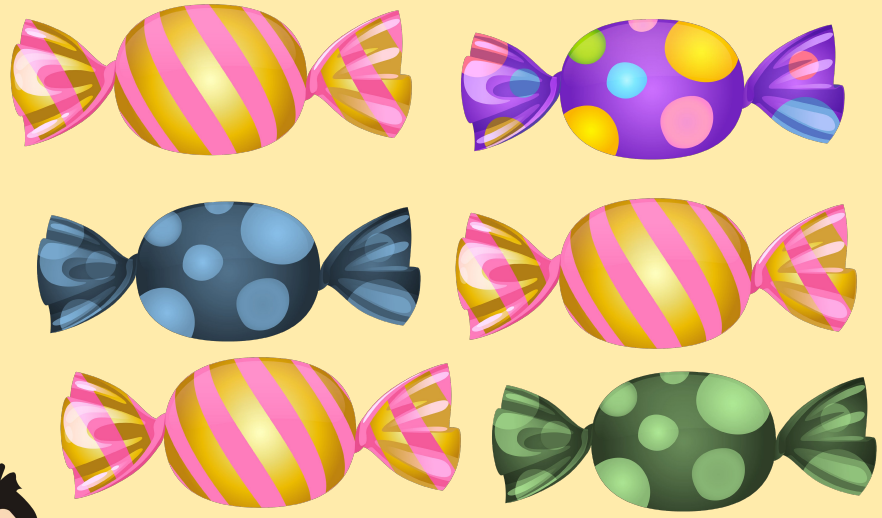

4

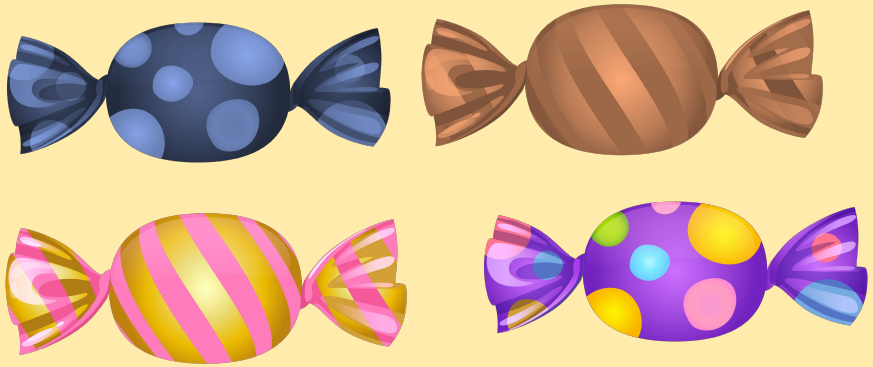

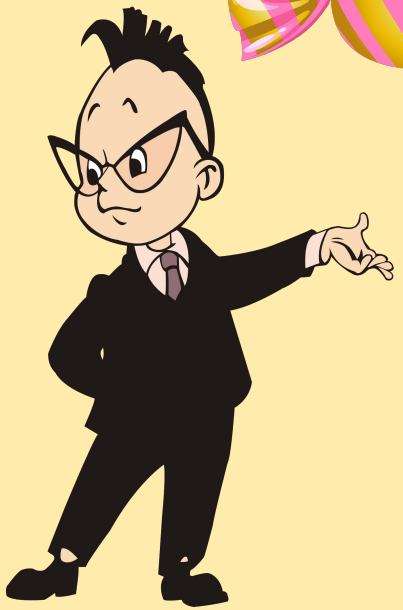

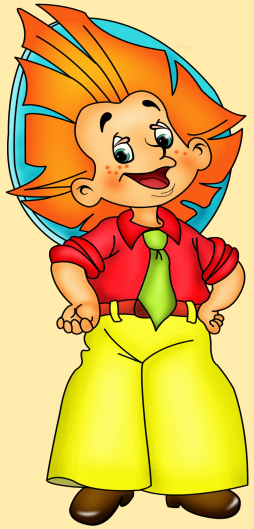

6 – 4 = 2

Сравни

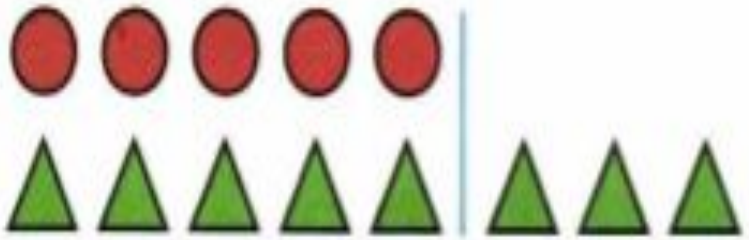

1

5 < 8

На сколько ... ?

8 – 5 = 3

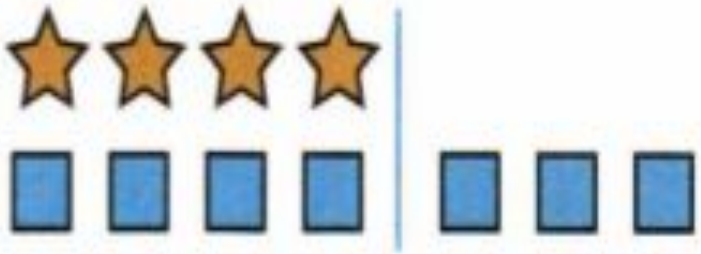

7 > 4

На сколько ... ?

7 – 4 = 3

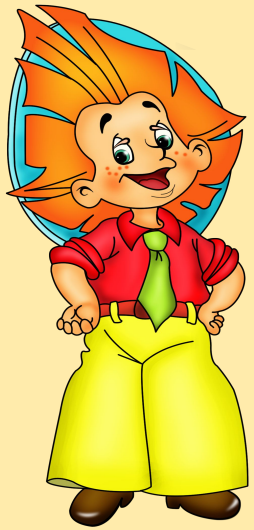

Измерь и …

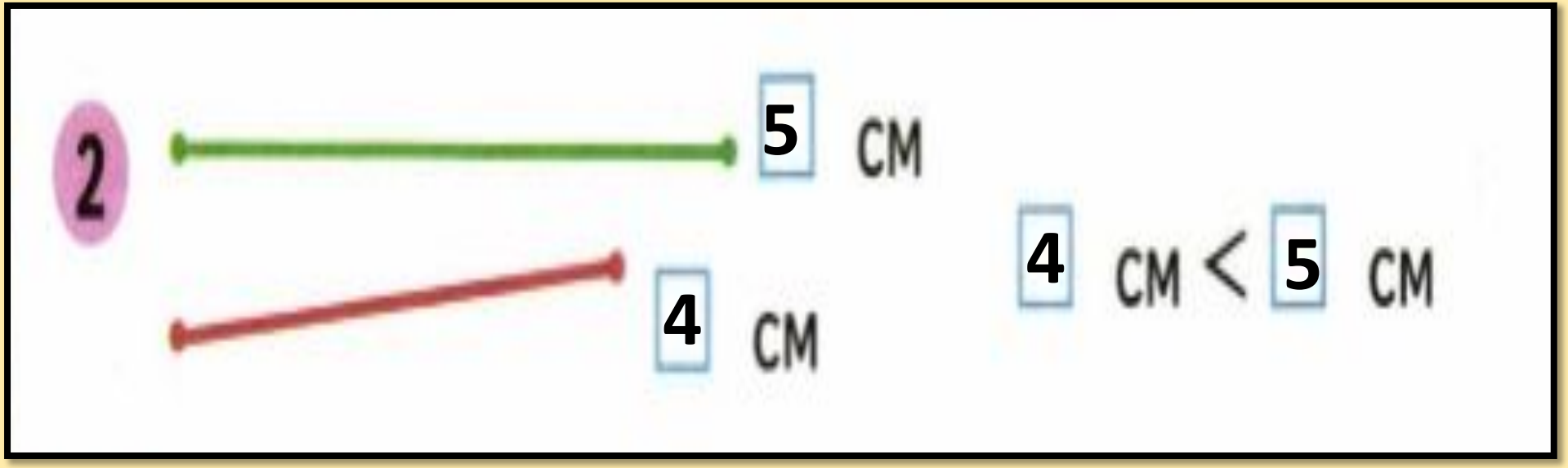

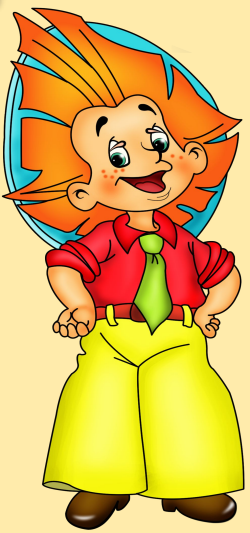

№4

4 У Веры 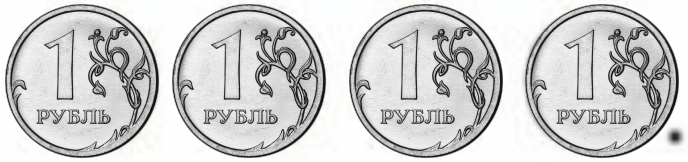

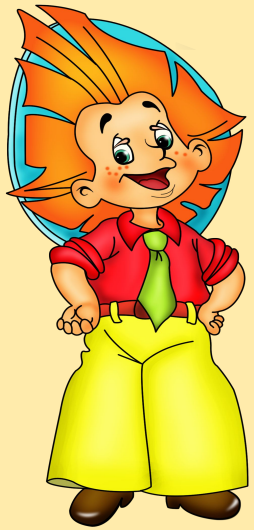

.

У Ани 7 р.

На сколько больше рублей у Ани, чем у Веры?

7 – 4 = 3

Ответ: **на 3 р. больше**

Составь числа

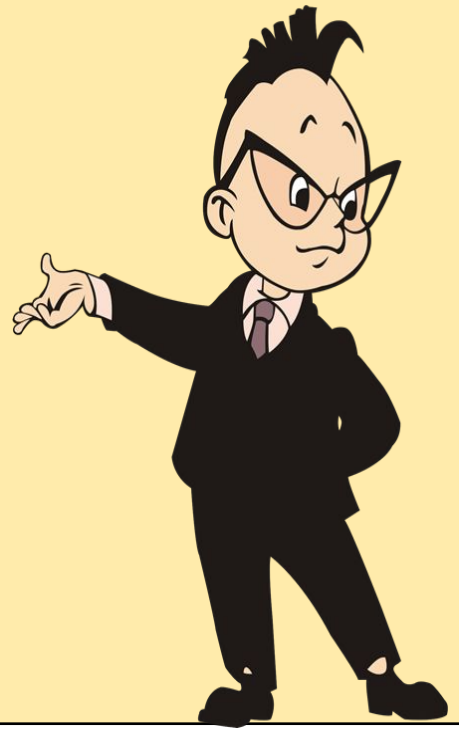

3 6 8 7

3 8 6 7

3 6 7 8

3 7 6 8

3 7 8 6

3 8 7 6

Самооценка

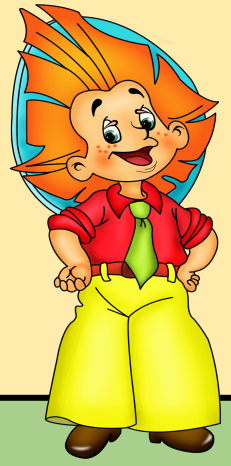

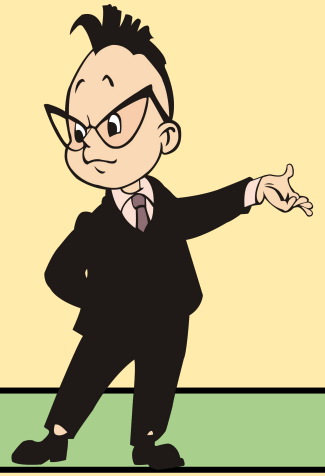

Итог урока

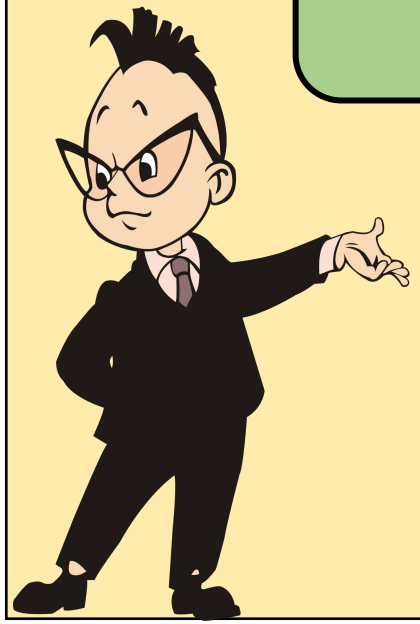

Оказывается, чтобы узнать **на сколько больше**, надо

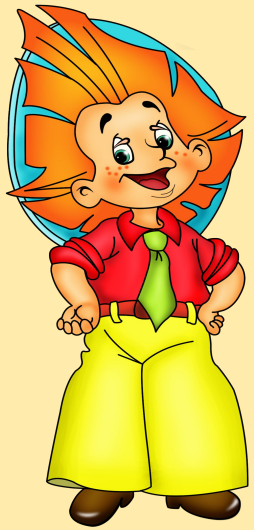

Оказывается, чтобы узнать **на сколько меньше**, надо ….