Математика

Сравни

12:2…2*3 8*3….7*4

14:2…24:4 21:7…16:2

Сравни

A

B

C

E

Найди лишнее выражение

49 : 7

28 : 4

42 : 6

35 : 5

70 : 10

56 : 8

63 : 9

54 : 6

Реши задачи

В книге 5 сказок. Сколько сказок в 4 таких книгах? 5?

Витя начертил 4 треугольника. Сколько углов он начертил?

Женя сажала саженцы малины. В каждом ряду по 3 саженца. Сколько всего саженцев она посадила, если всего 4 ряда?

Какая из фигур

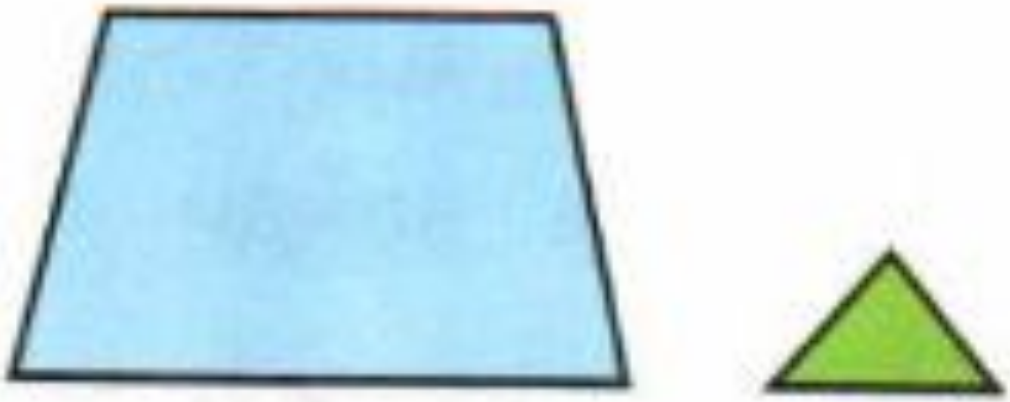

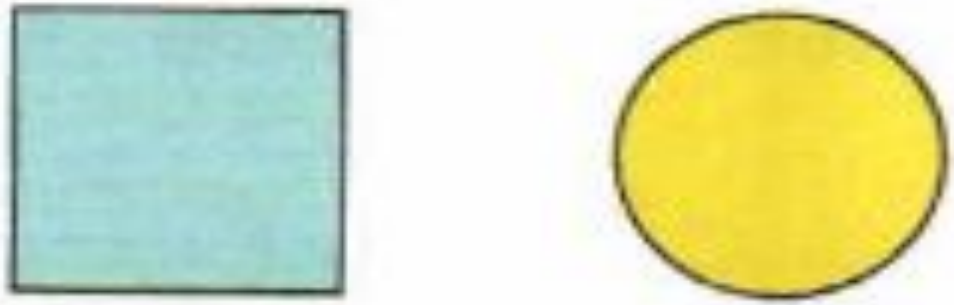

Какая из фигур

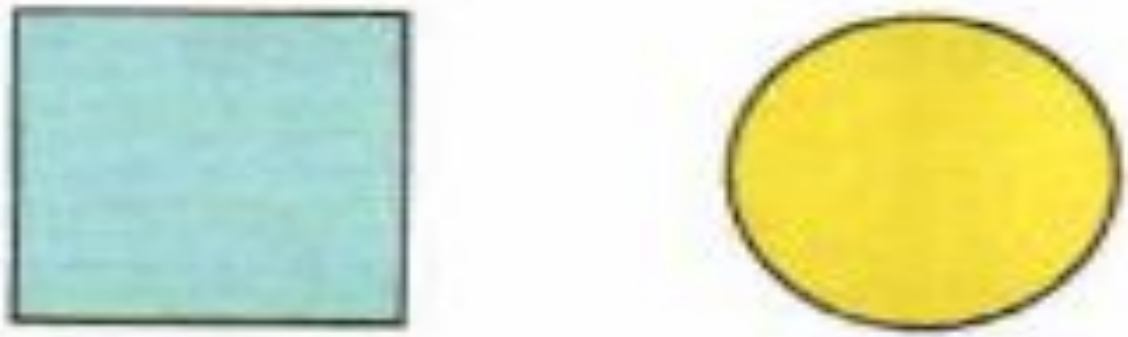

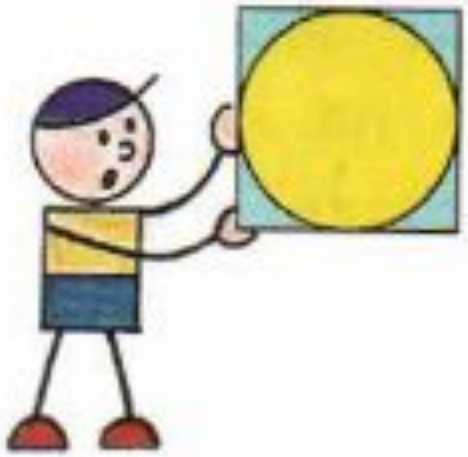

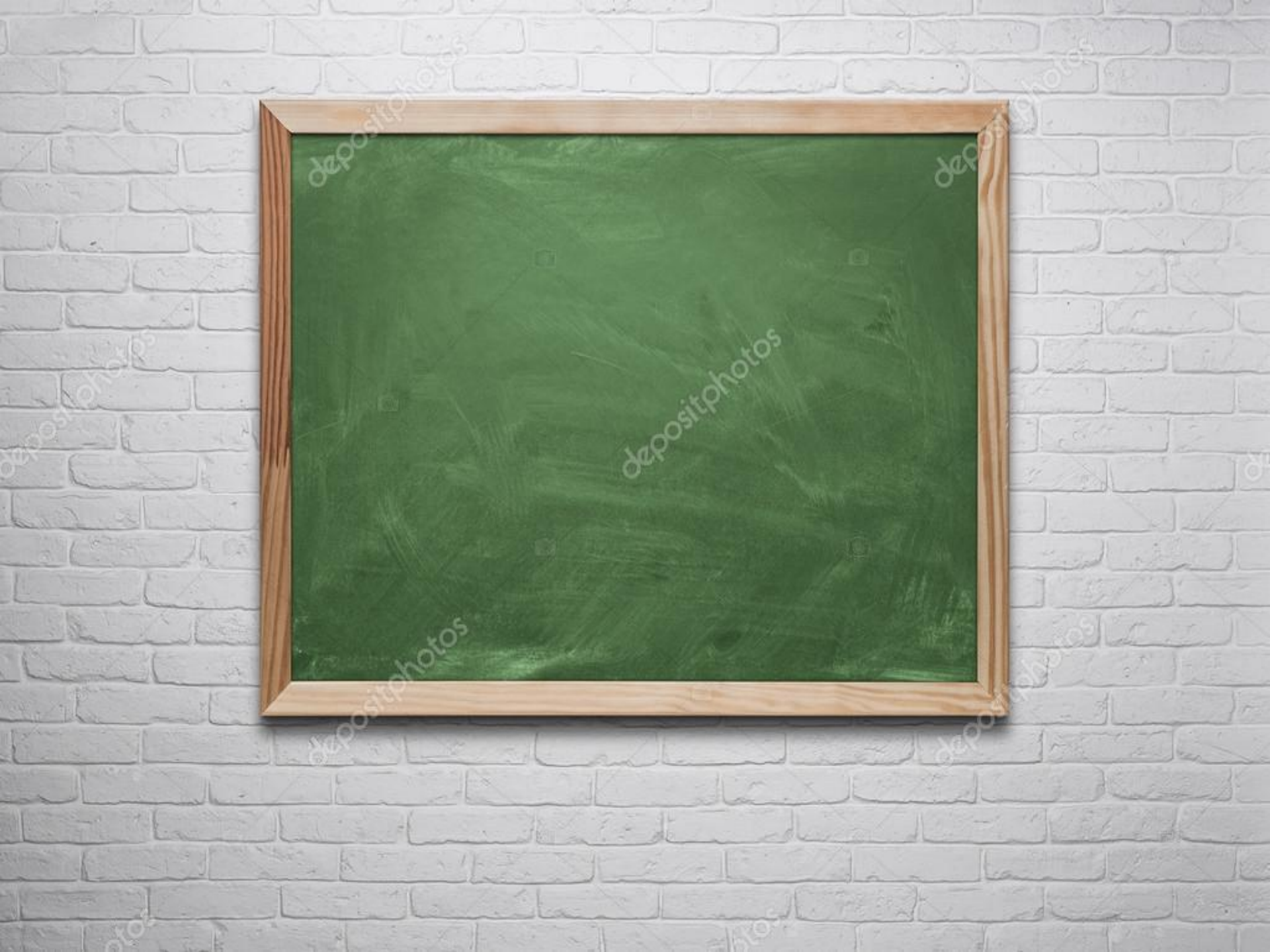
depositphotos

Тема «Площадь»

Узнаем, что ….

Будем учиться…

Закрепим….