Урок математики в подготовительном классе

Автор презентации: Кадырова Ольга Игоревна,

учитель начальных классов МАОУ ООШ №52 города Тюмени

2019

Загадка

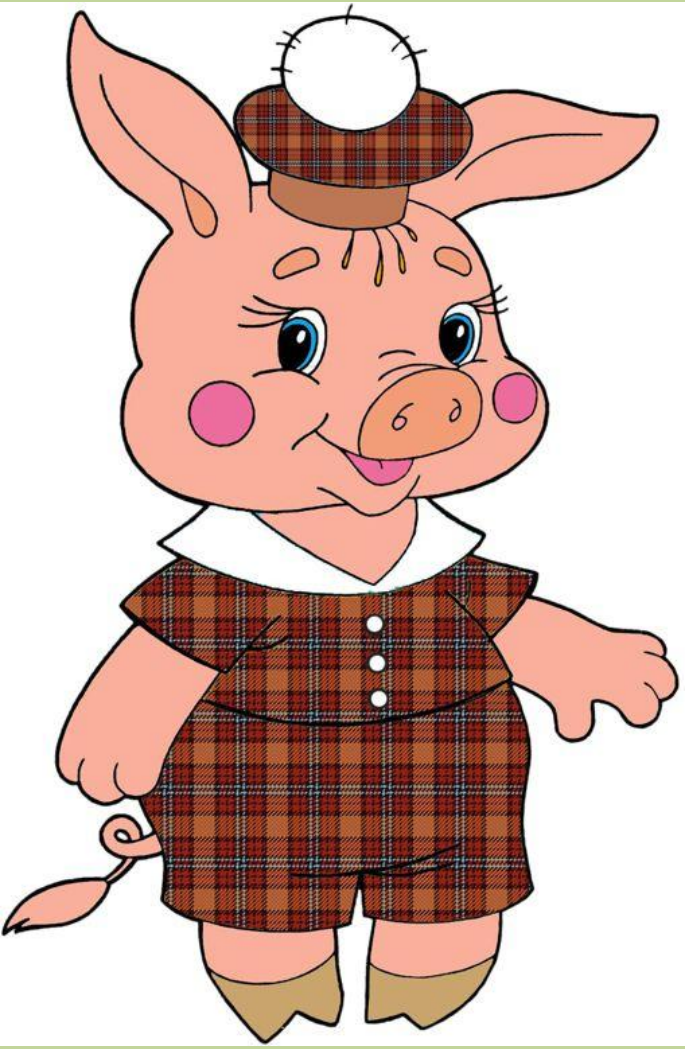

—

Е ачок.

ий,

ый.

Настрой на урок

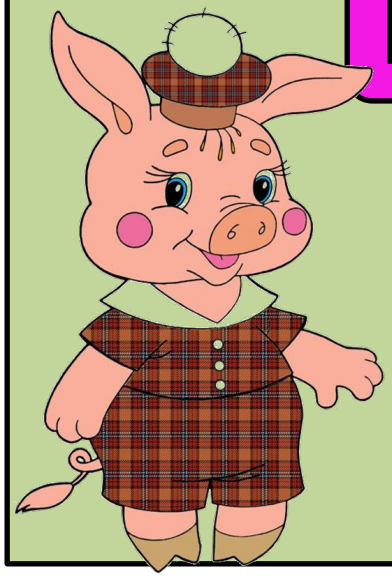

Мы начать урок готовы!

Будем думать, рассуждать!

И друг другу помогать!

Посчитай

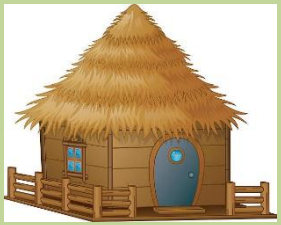
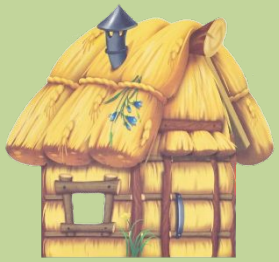
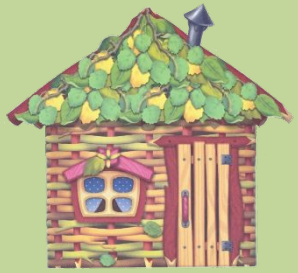
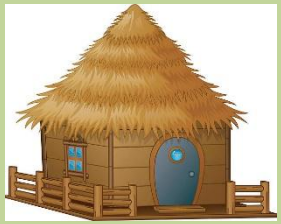
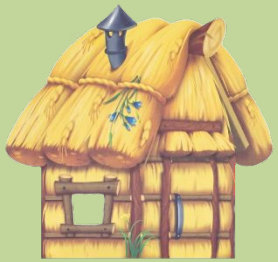
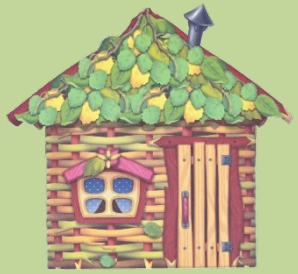
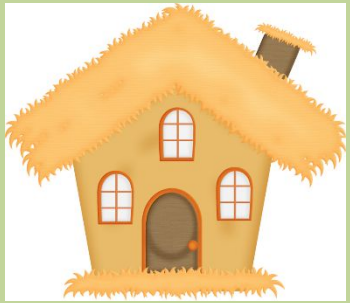
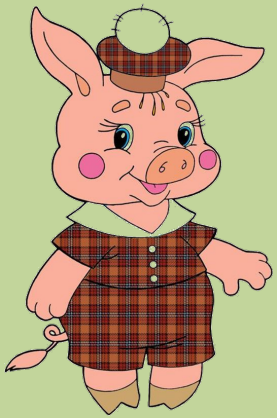
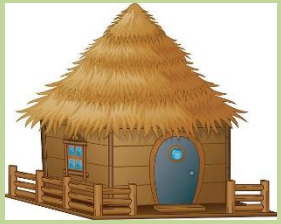
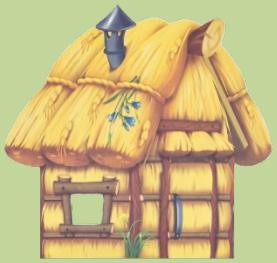
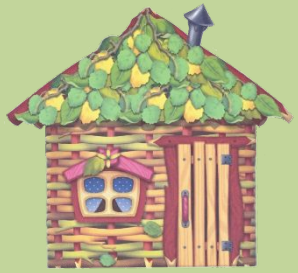

Построй домик

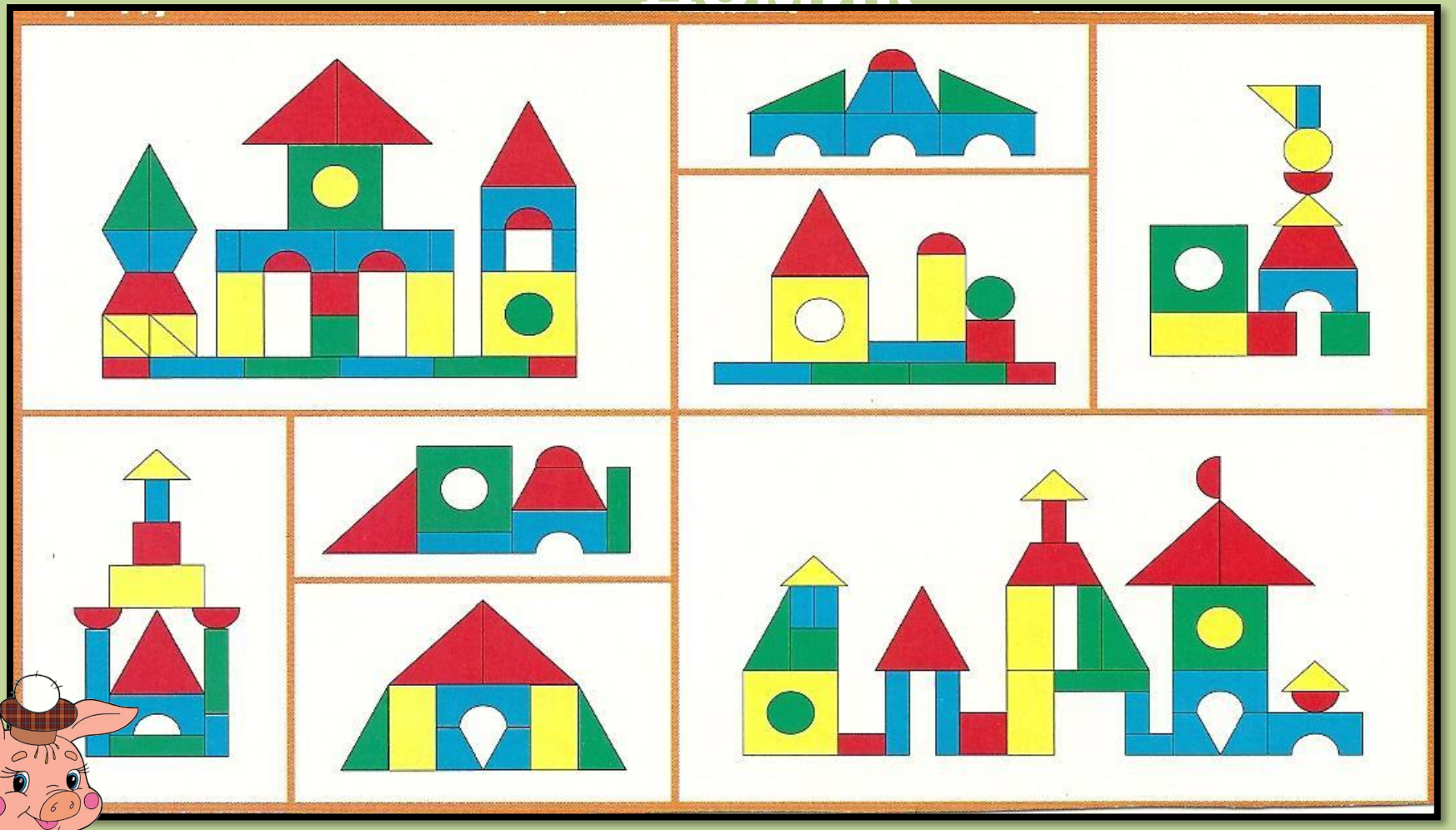

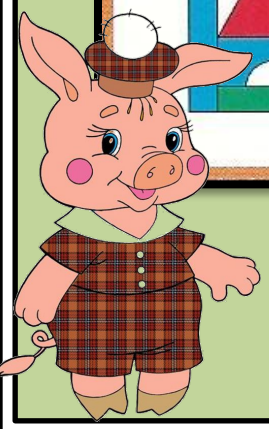

Физминутка

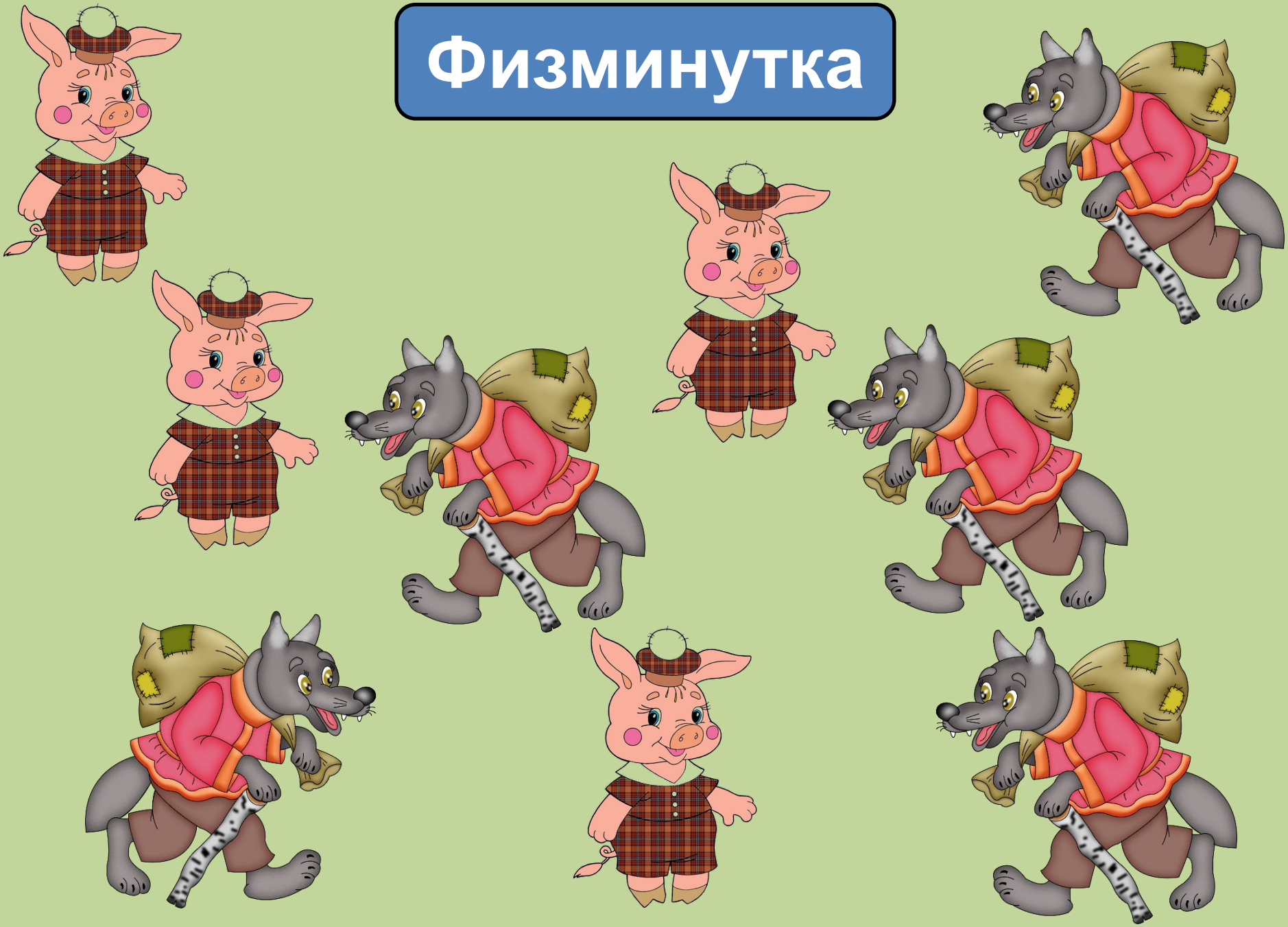

Нарисуй, что останется

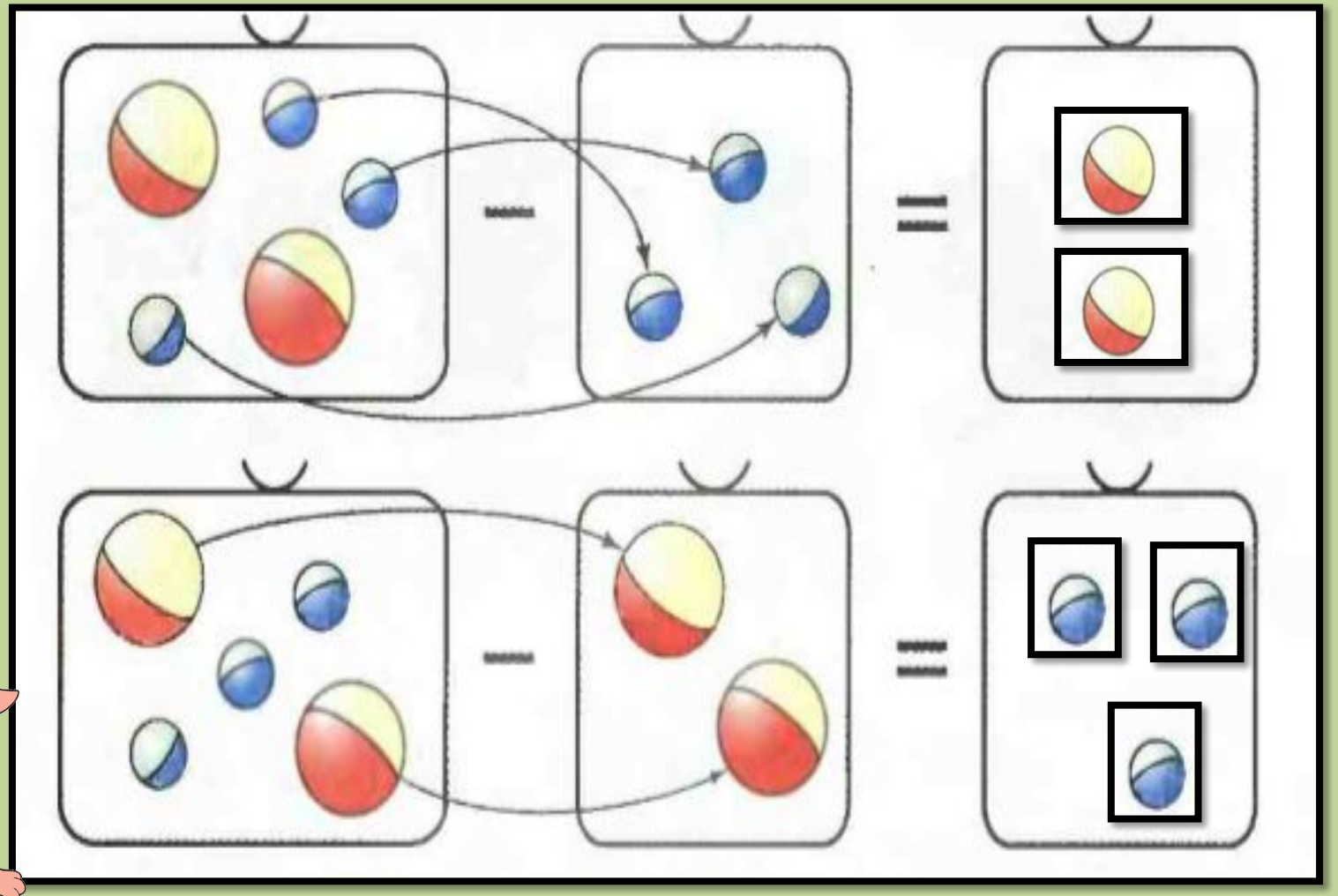

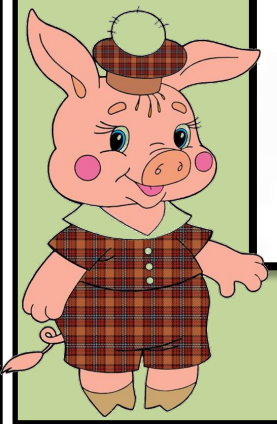

Вычти

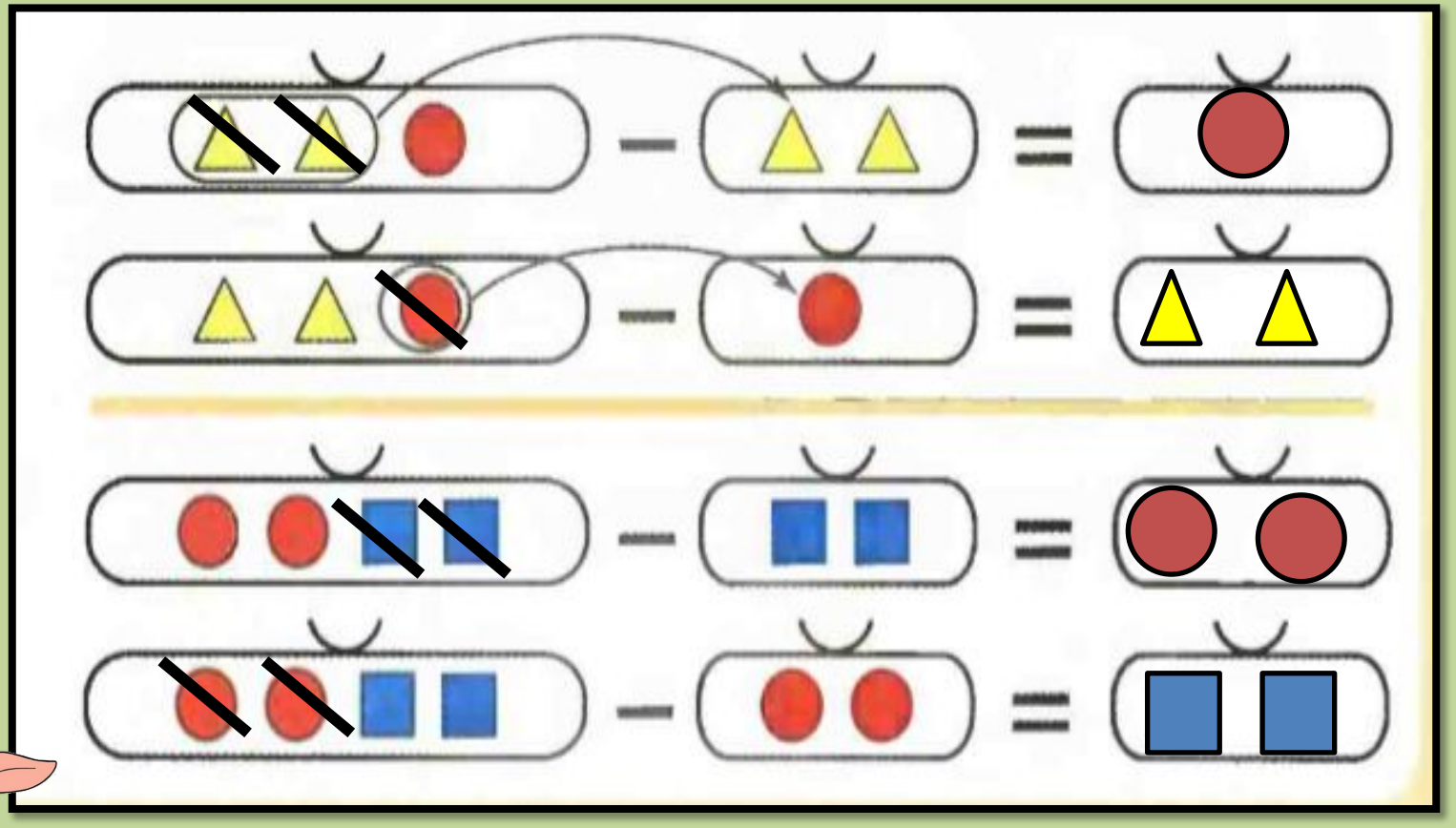

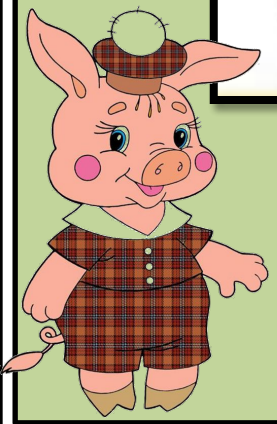

Задачка

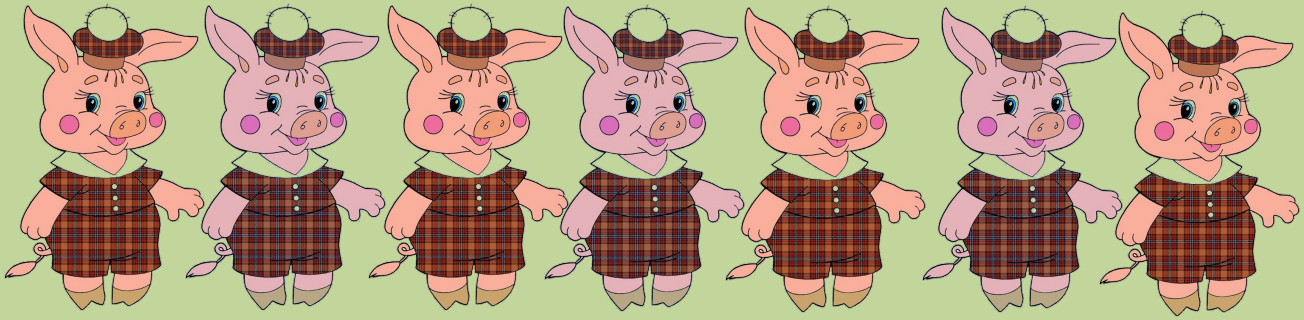

Со свинкой играли семь поросят.
Трое из них убежали гулять.
Сколько поросят осталось
Со свинкой играть?

Задача

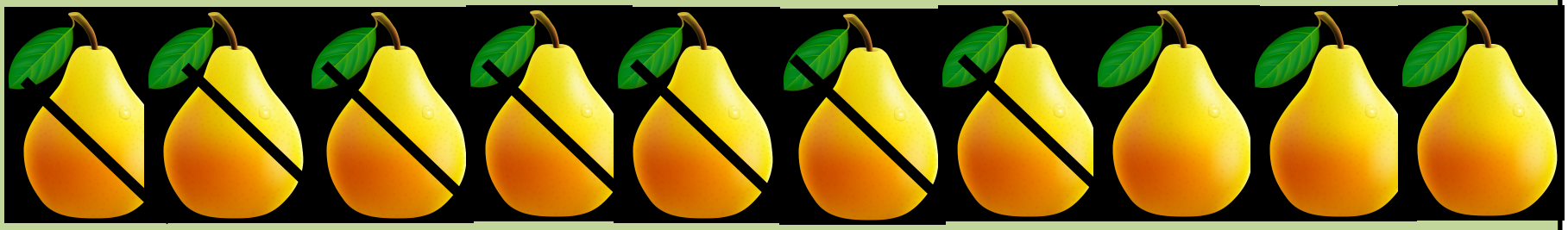

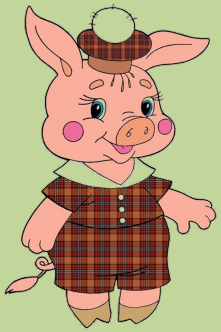

Дядя Ежик в сад зашел,
Десять спелых груш нашел.
Семь из них он дал ежатам,
Остальные — поросятам.
Сколько груш дядя Еж дал поросятам?

Задача

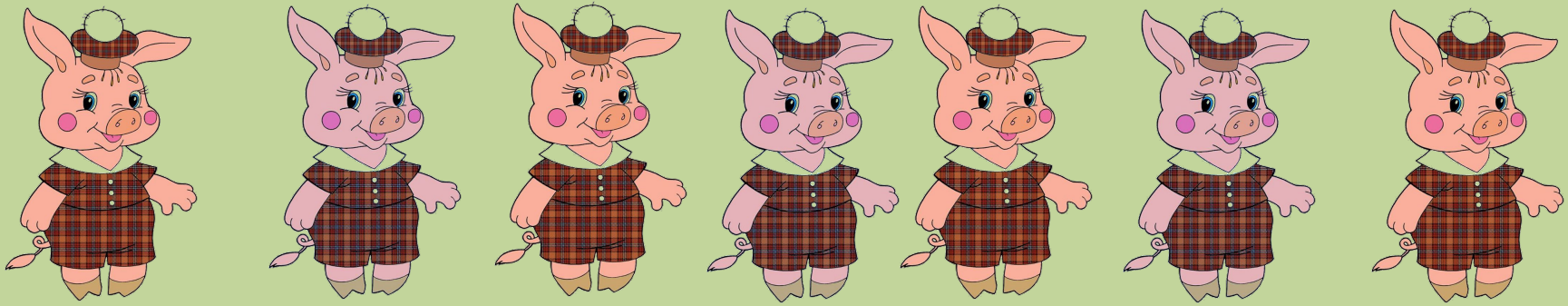

Семь свиней пустились в путь.
Два решили отдохнуть.
Сколько дальше их идут?
Сосчитайте, дети, сами.

Физминутка

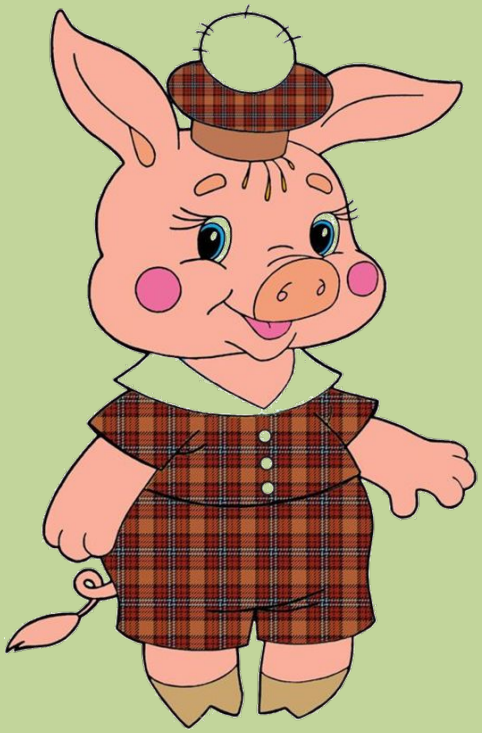

Поросёнок пятачок
Отлежал себе бочок.
Встал на ножки,
Потянулся,
А потом присел,
нагнулся
И немножко поскакал,
И на месте пошагал.
А потом опять прилег,
Но уже на левый бок.

Соедини

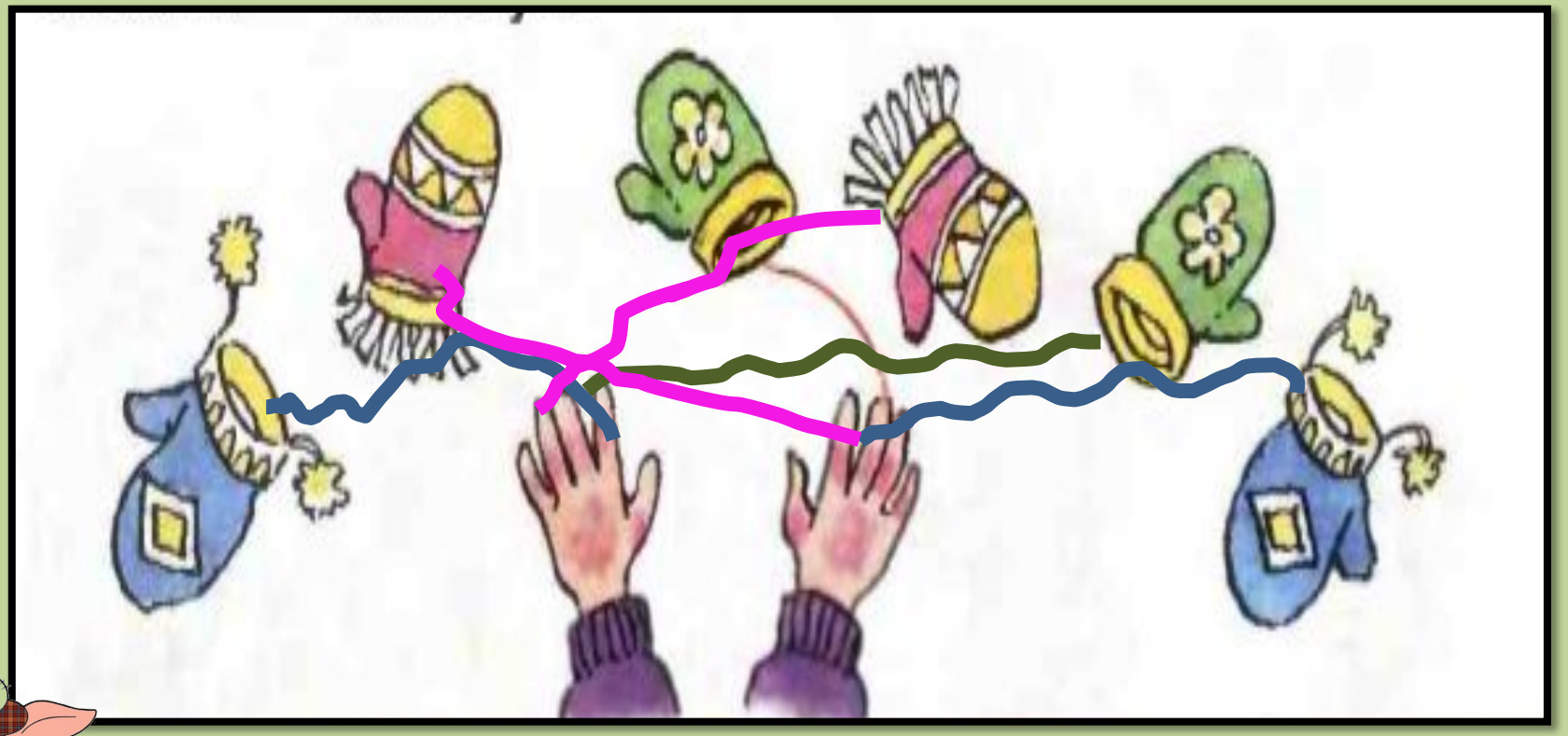

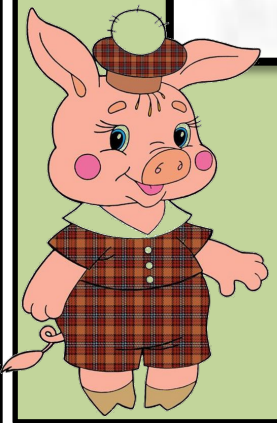

Закрась

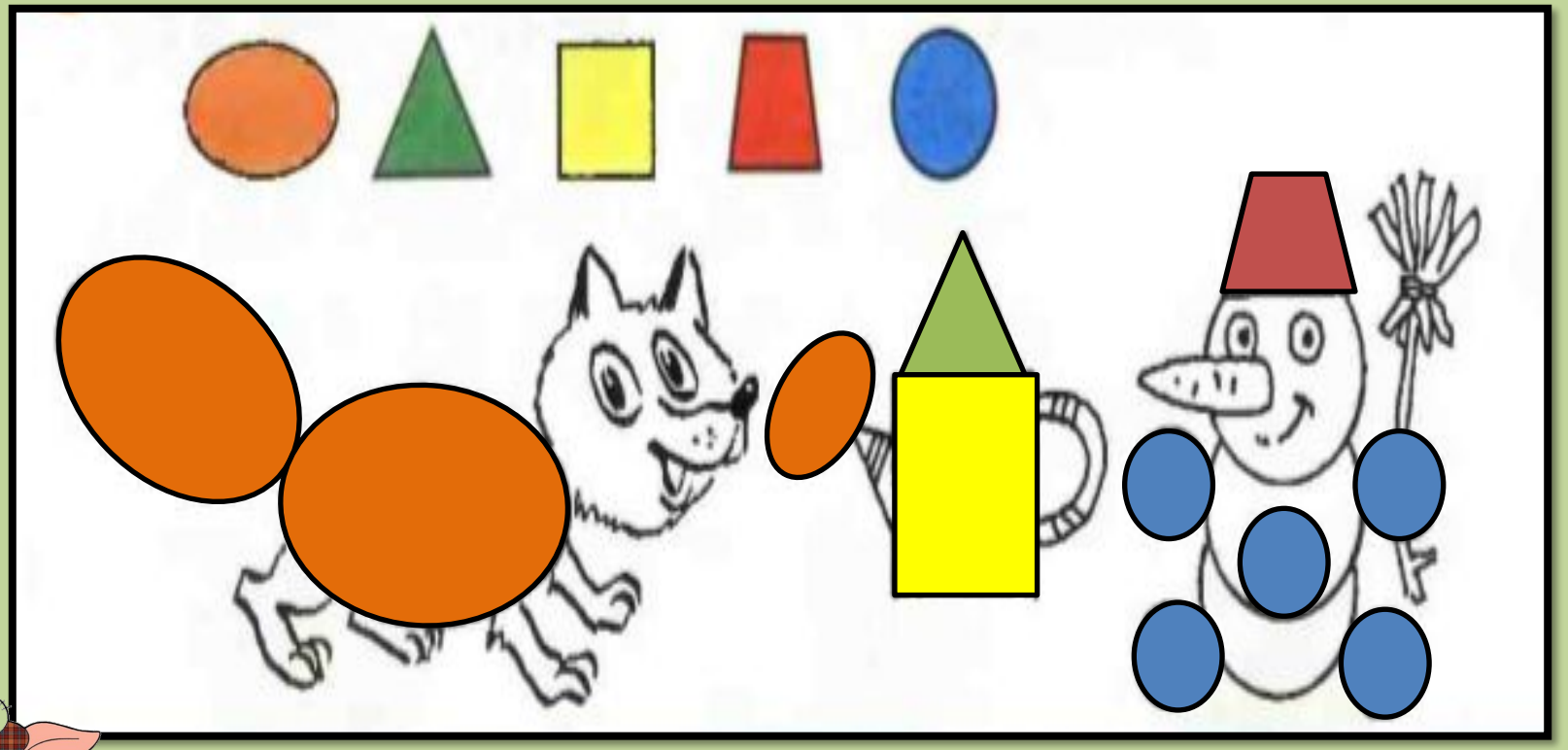

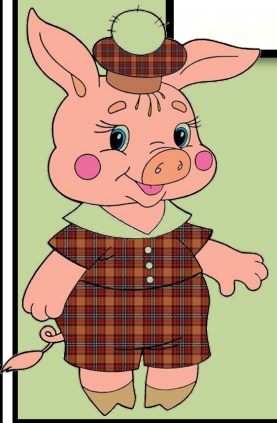

Дорисуй

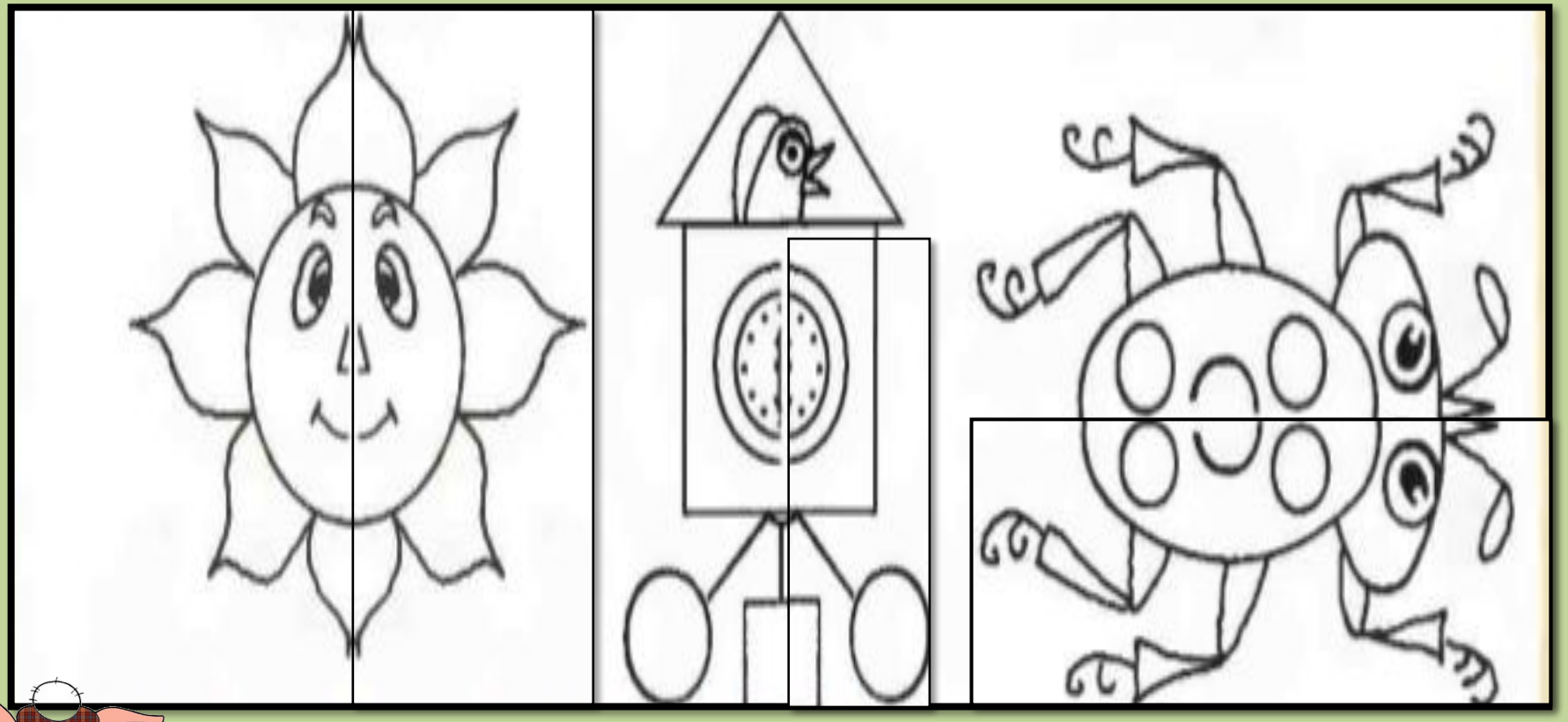

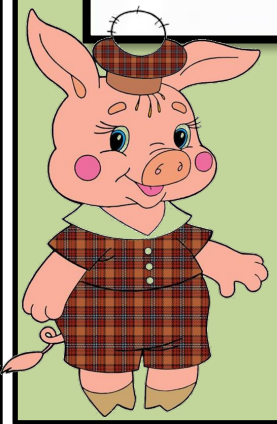

Хрю! Хрю! Хрю!

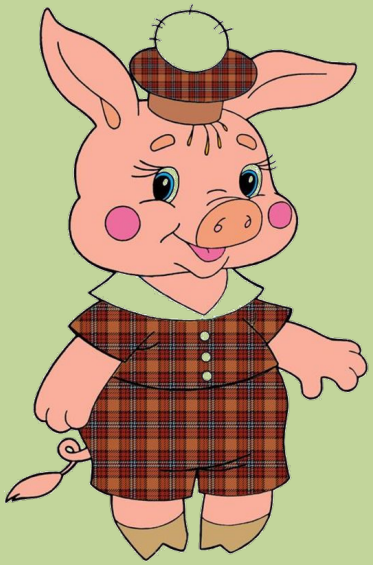

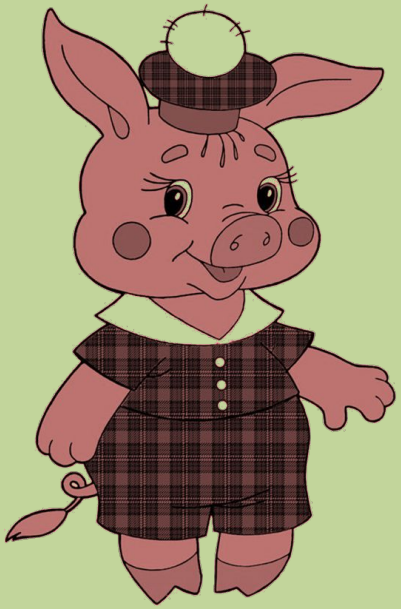

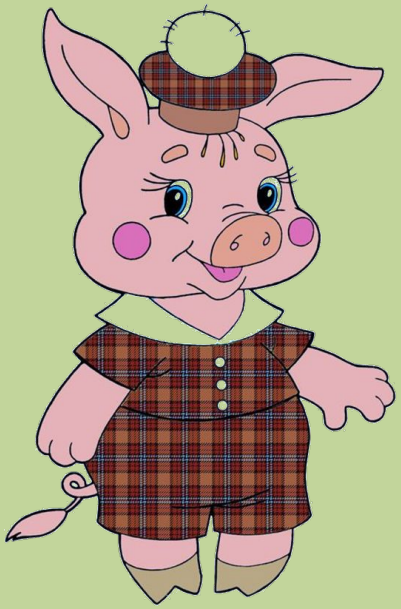