Урок математики во 2 классе

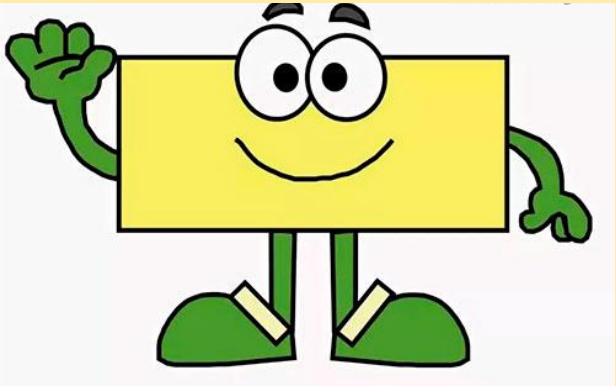

Автор презентации: Кадырова Ольга Игоревна,
Учитель начальных классов МАОУ СОШ №52 города Тюмени
2021

Настрой на урок

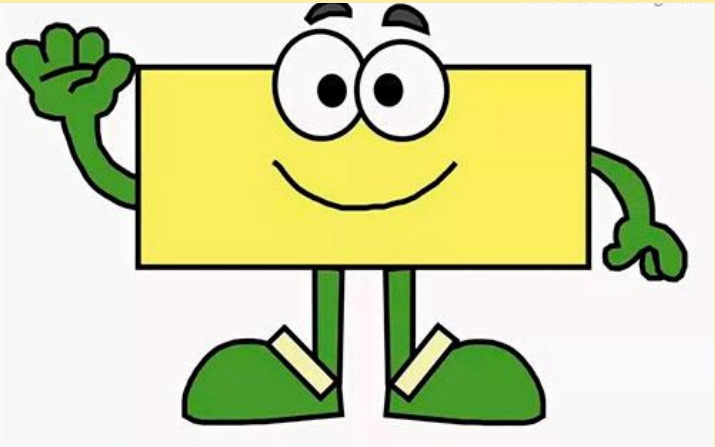

Подготовим наши руки

Подготовим наши глаза

Подготовим наш язык

Тема урока

Прямоугольник

Закреплени
е

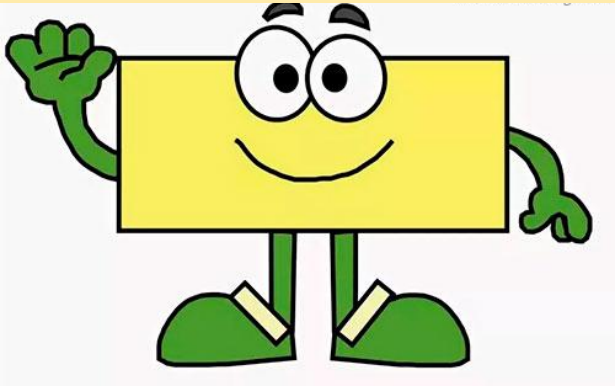

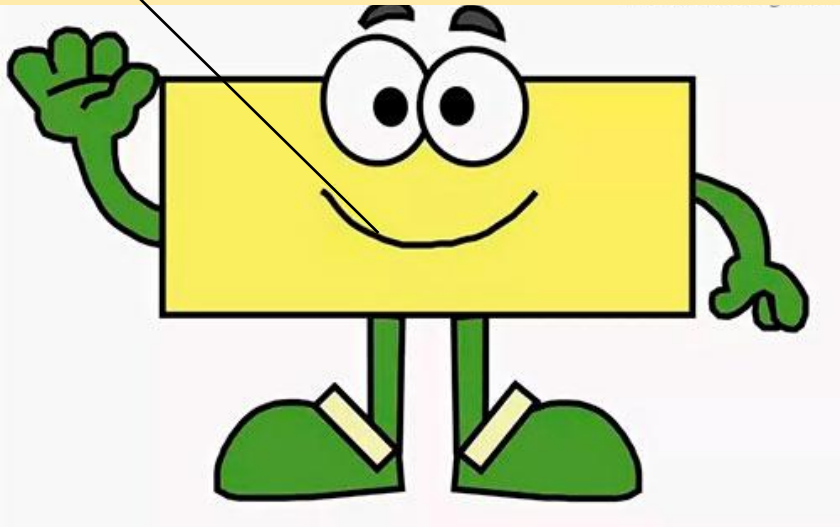

Что про меня знаете?

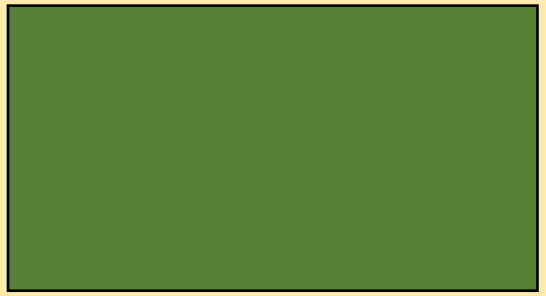

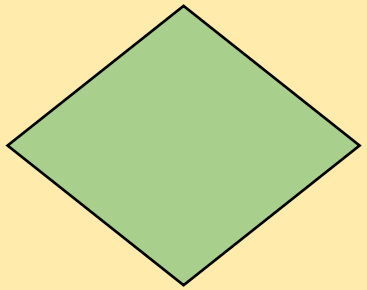

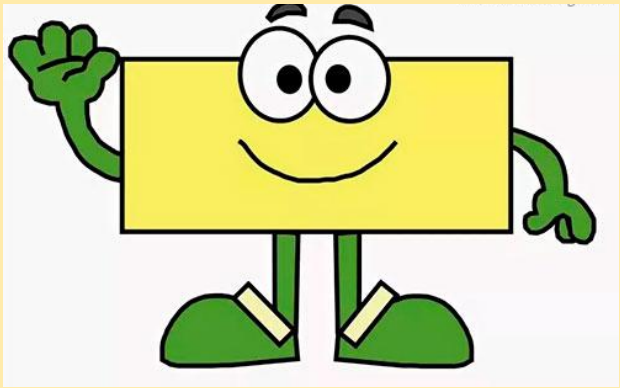

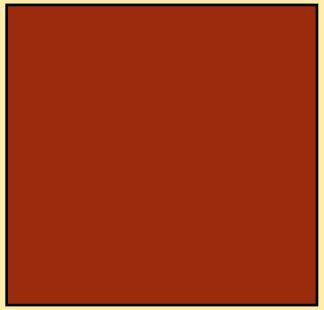

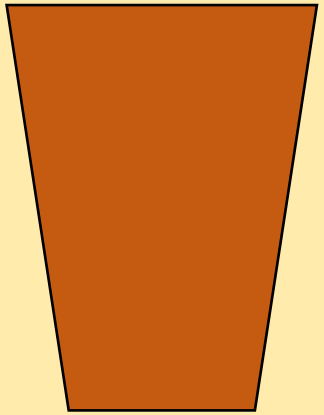

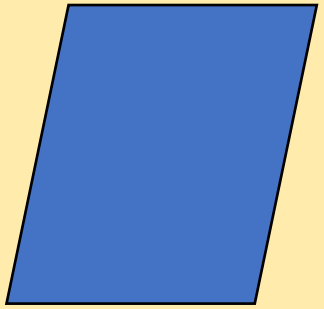

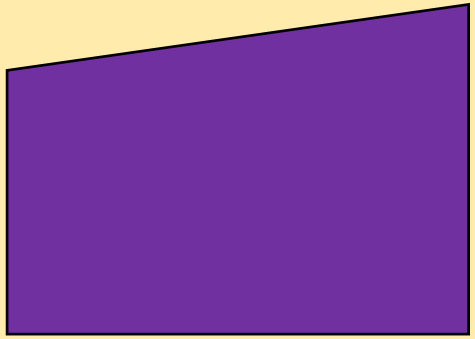

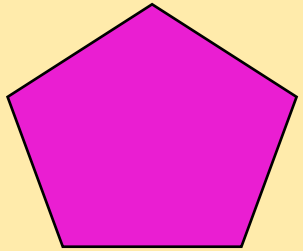

?????

Найди периметр

5 см

3 см

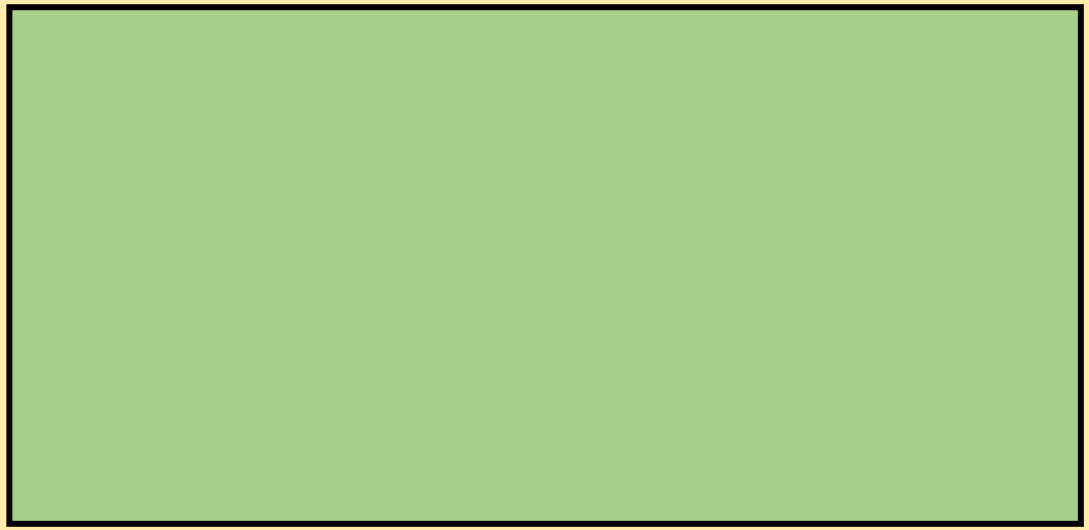

5 + 3 + 5 + 3 = 16(см)

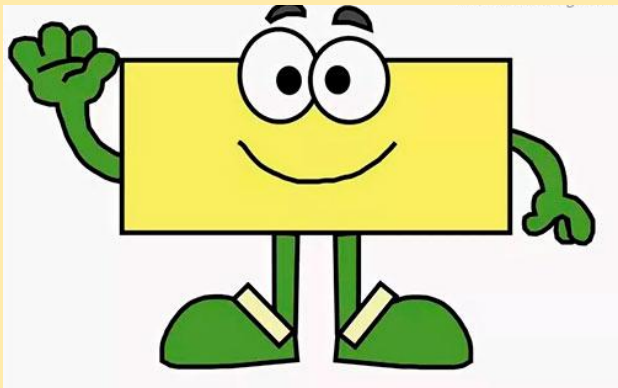

Реши в столбик

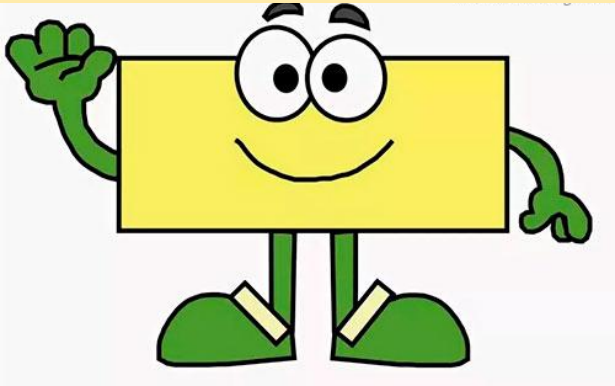

53 + 24

53 + 27

53 + 29

Проверим ваши знания!

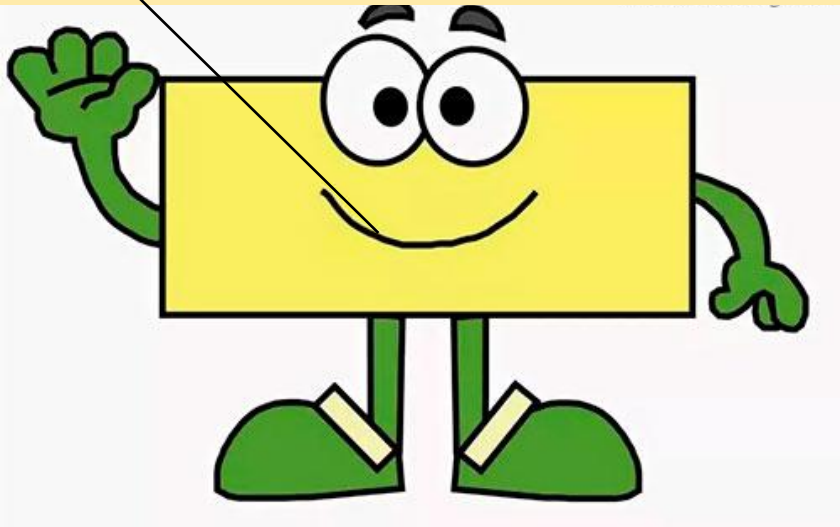

Задача

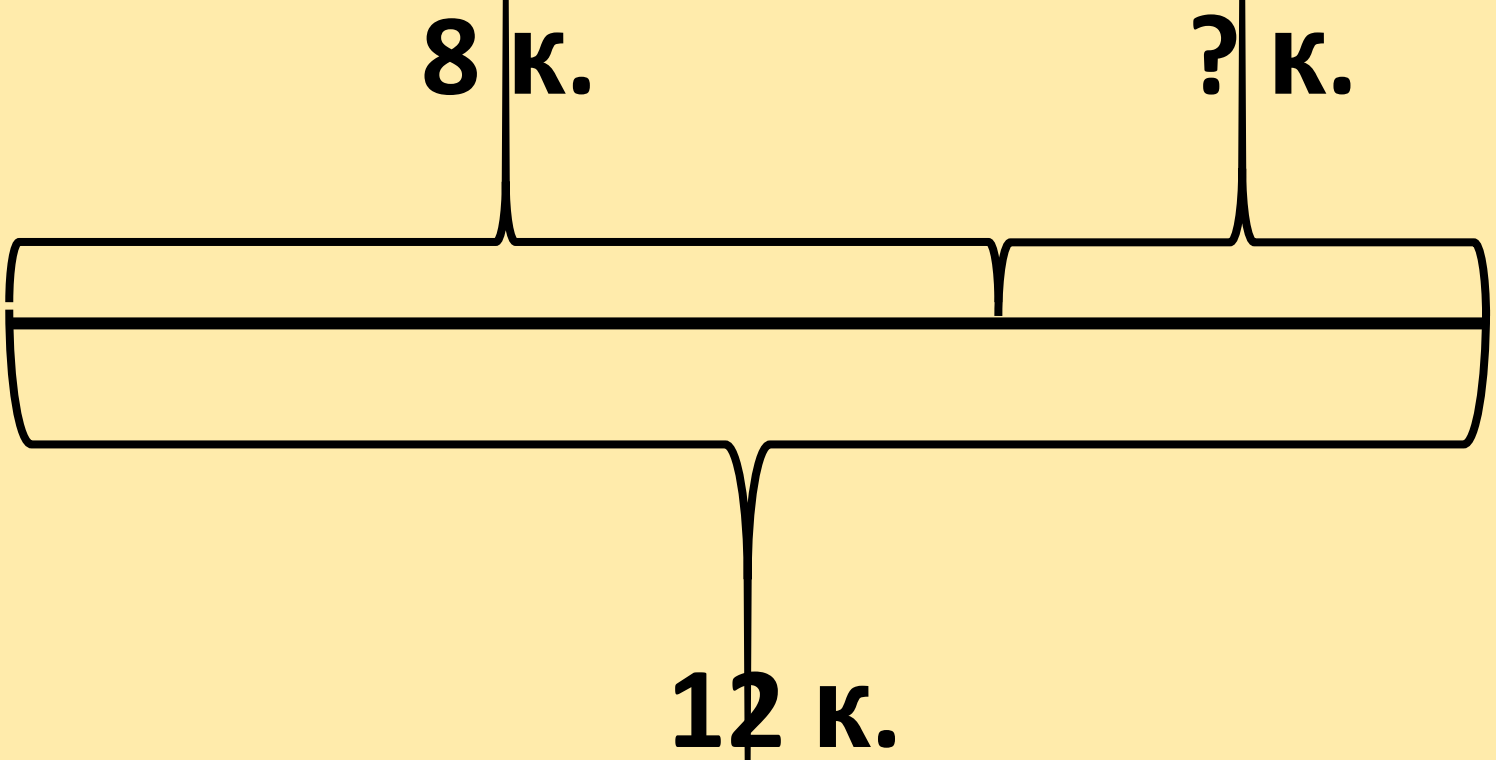

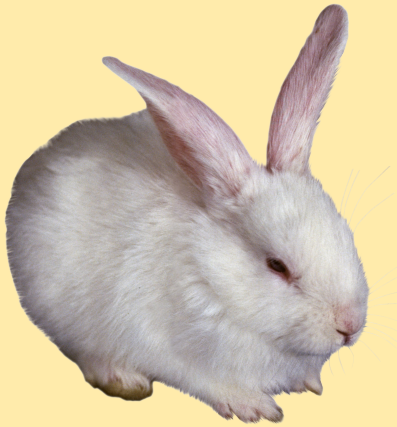

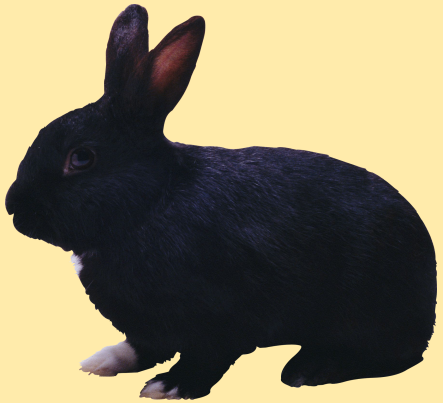

Задача

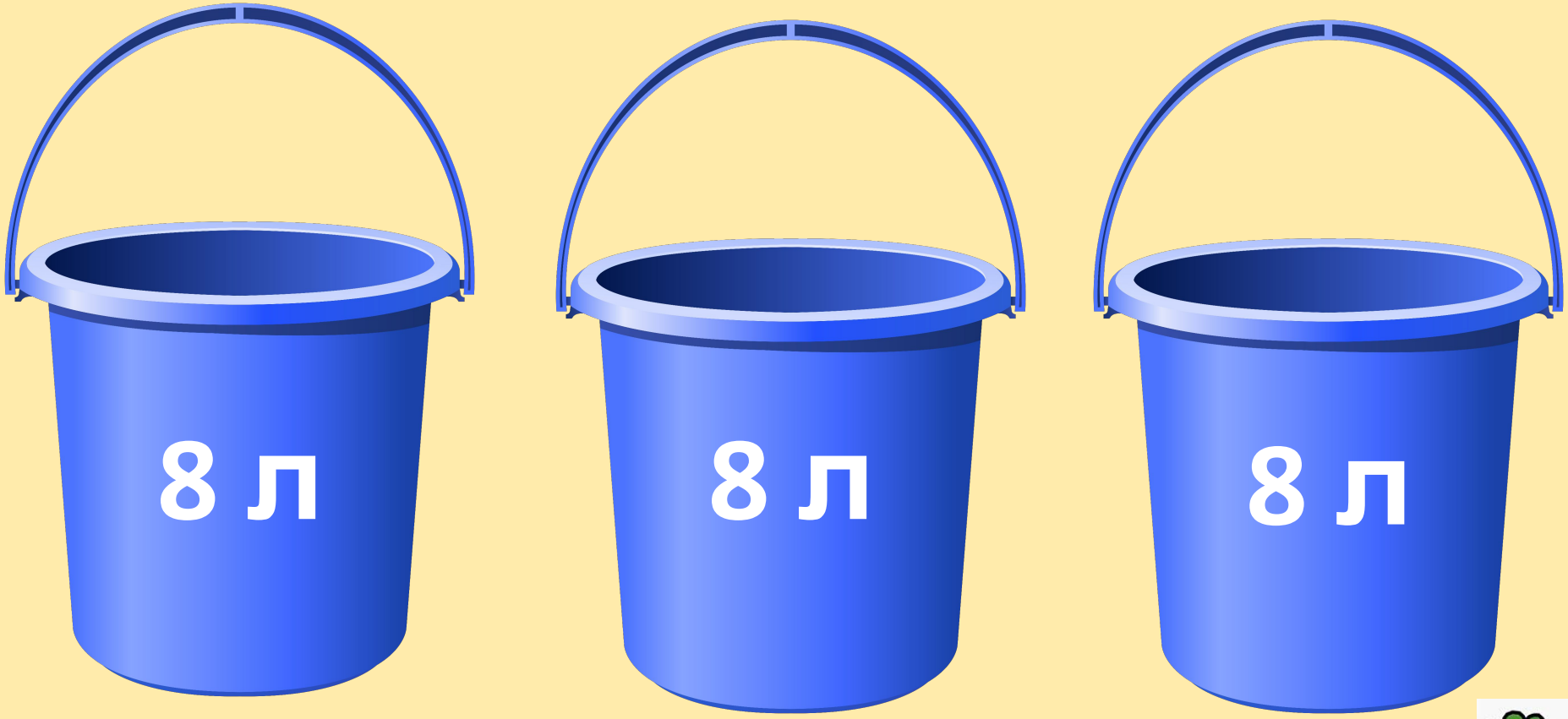

8 + 8 + 8 = 24(л)

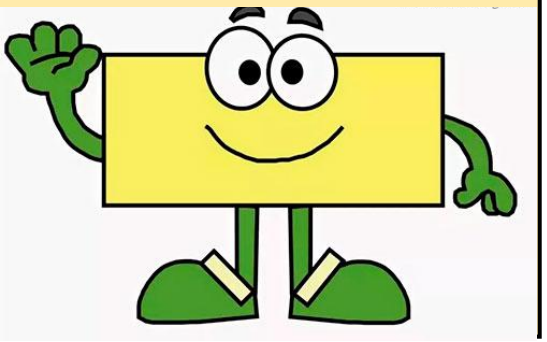

Соревнование

12 – 8 + 6 =

11 – 7 + 8 =

12 – 5 + 8 =

30 – (20 – 6) =

40 – (30 – 6) =

50 – (30 – 6) =

54 + 6 =

34 + 6 =

63 + 7 =

54 – 6 =

34 – 6 =

63 – 7 =

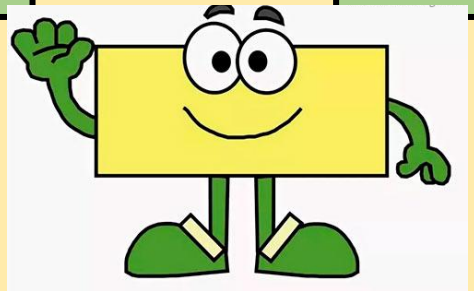

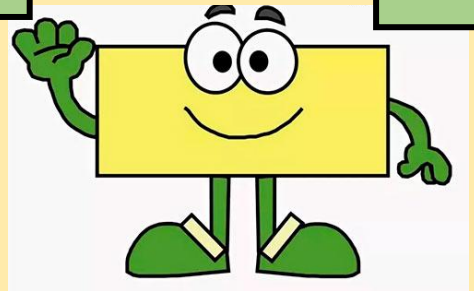

Магические квадраты

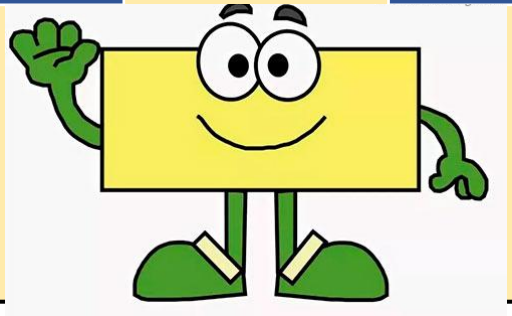

6		8
	5	
2		4

	1	
7		3
2	9	

Переставь

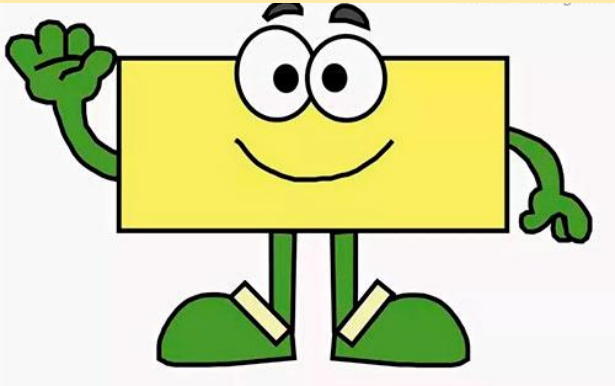

3 1 – 1 4 = 8 2

41 – 28 = 13

32 – 14 = 18

Самооценка

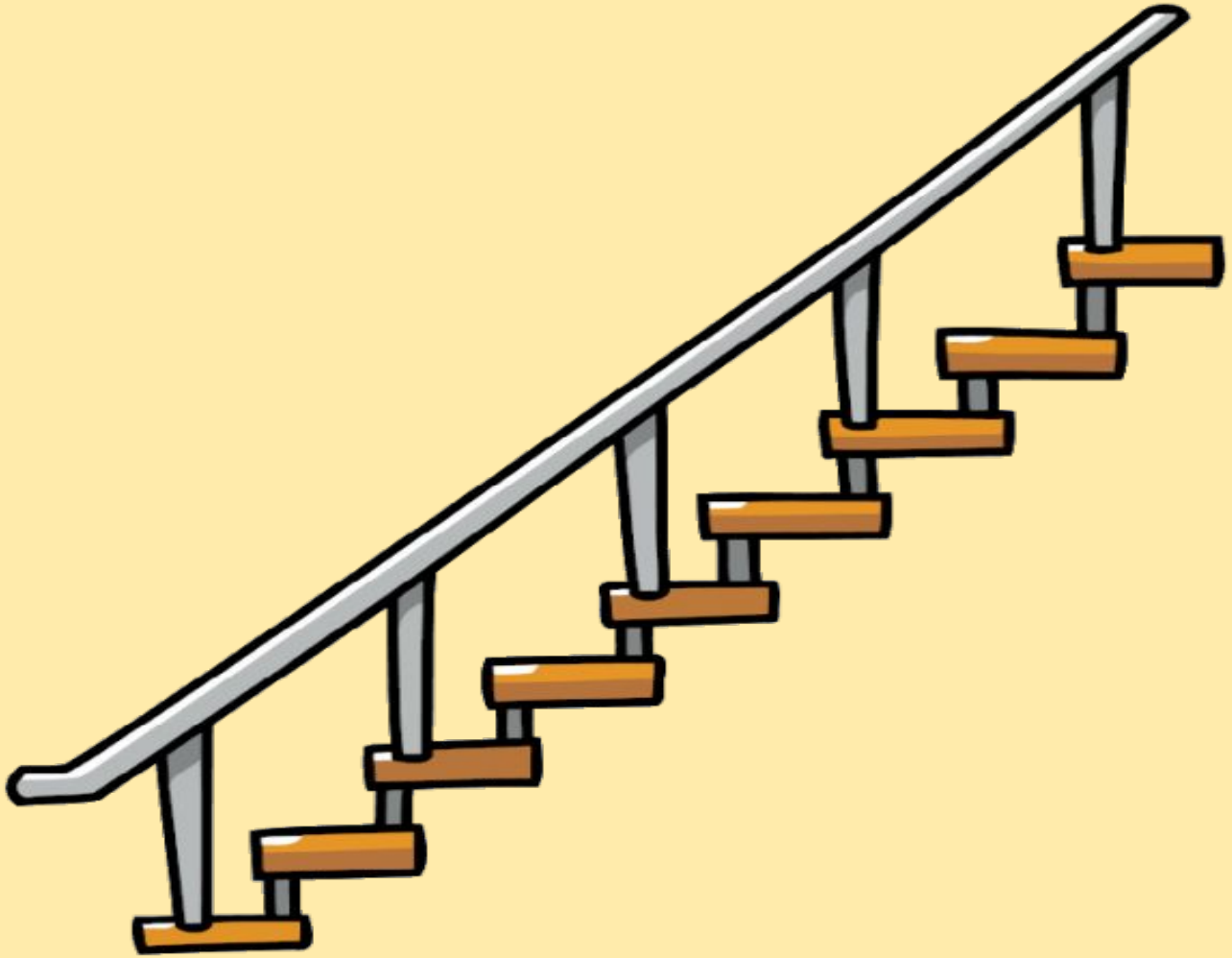

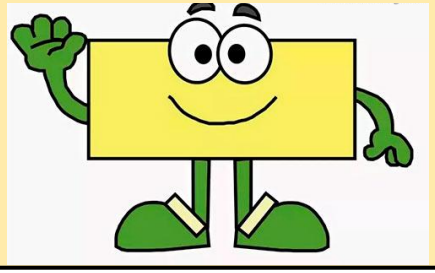

Итог урока

Самое лёгкое задание

Самое весёлое задание

Самое сложное задание

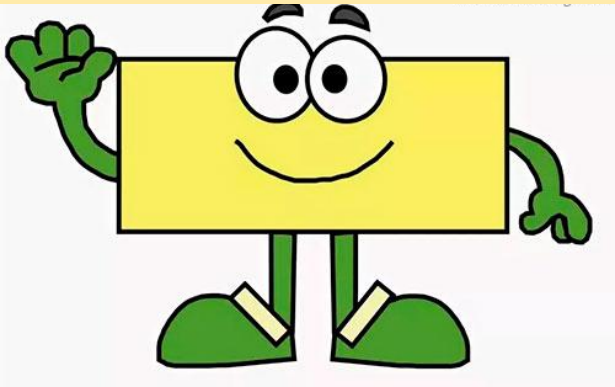