Урок математики во 2 классе

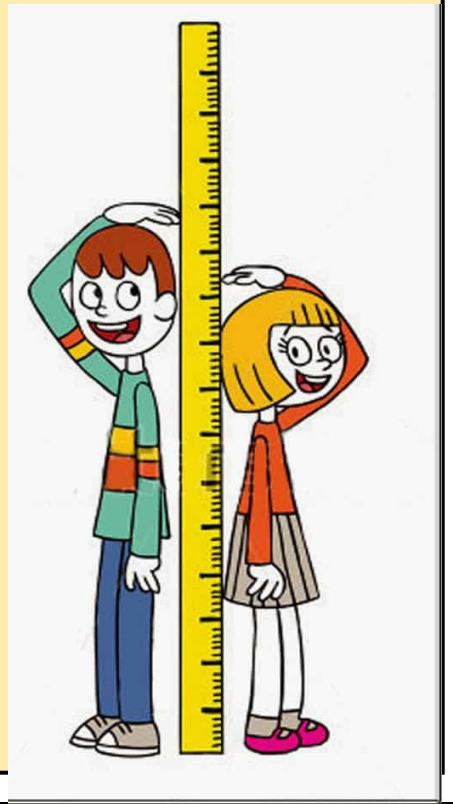

Автор презентации: Кадырова Ольга Игоревна,
Учитель начальных классов МАОУ ООШ №52 города Тюмени
2020

Настрой на урок

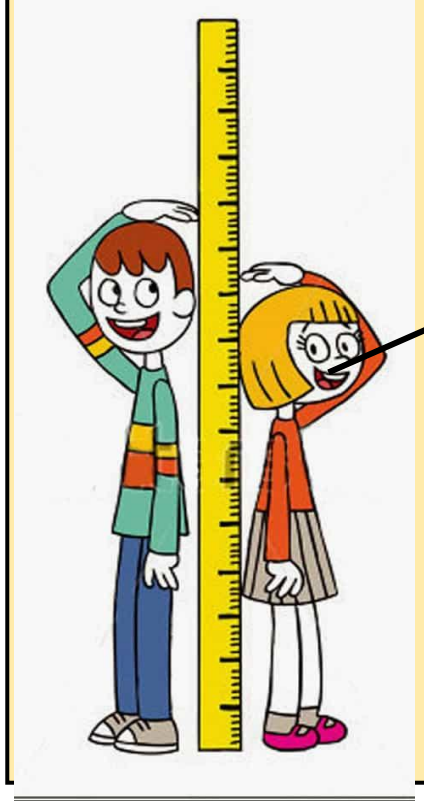

Хочу чтобы наш урок был …

Вырази

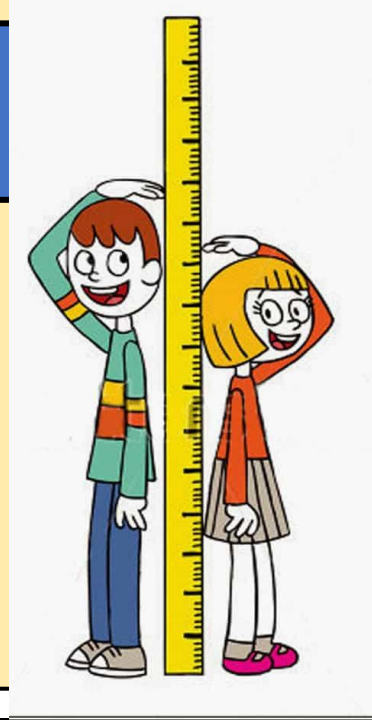

30 мм – 3 см

50 мм – 5 см

80 мм – 8 см

7 см – 70 мм

9 см – 90 мм

2 см – 20 мм

Выразите

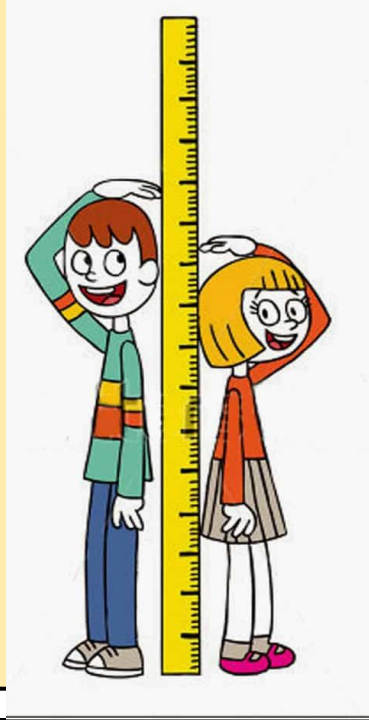

7 см 2 мм – … мм

72

8 см 6 мм – … мм

86

9 см 4 мм – … мм

94

Гимнастика для мозга

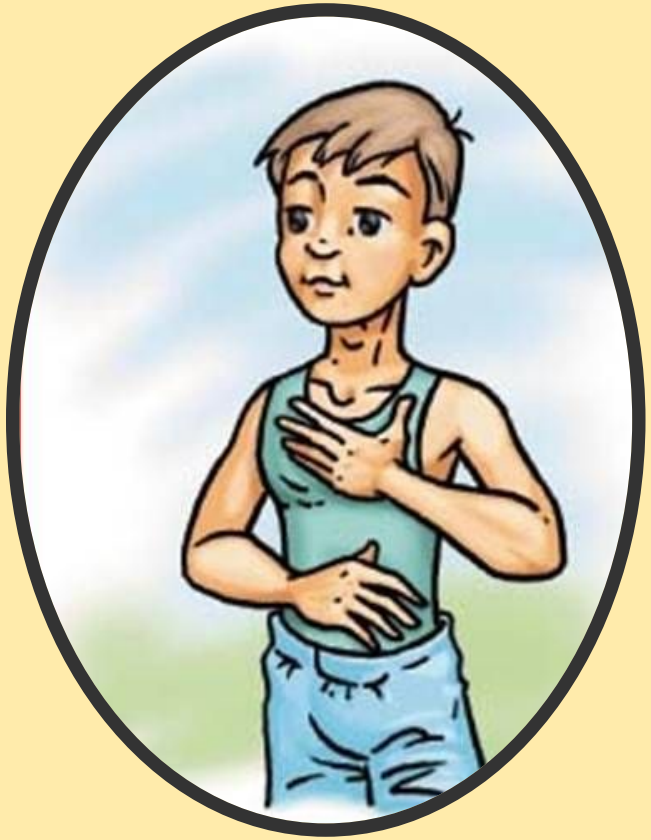

Кнопки мозга

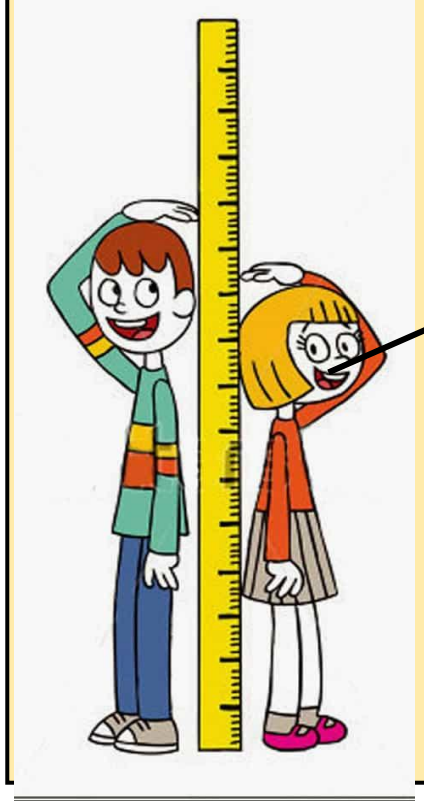

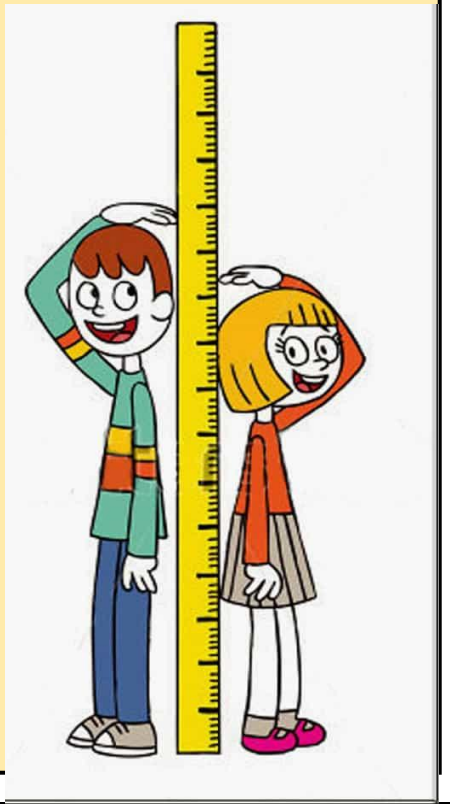

Проверим ваши знания!!!

ММ **СМ**

?????

ММ СМ ДМ М

Тема урока

Метр

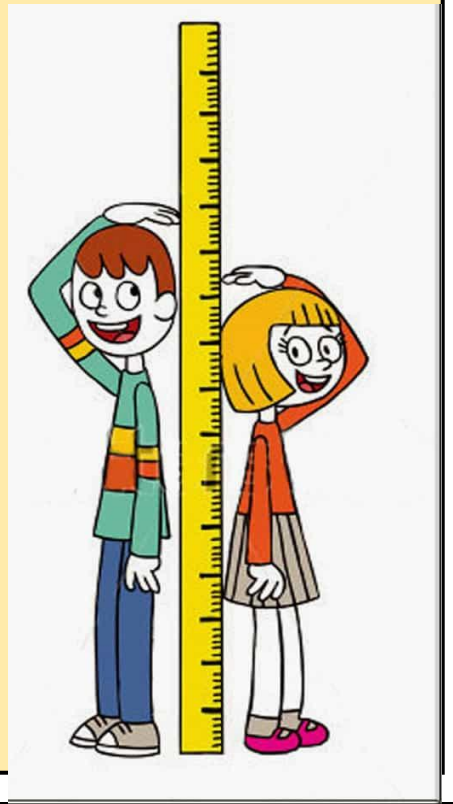

?????

мм см дм м

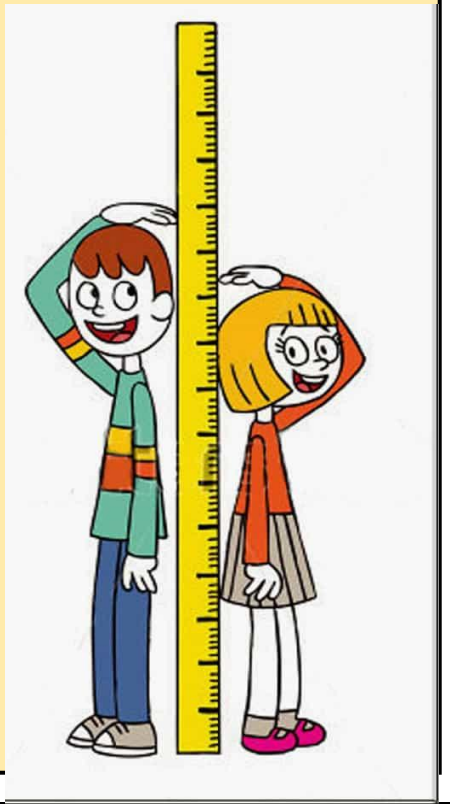

Запомни!

1 м = 10 дм

1 дм = 10 см

1 м = 100 см

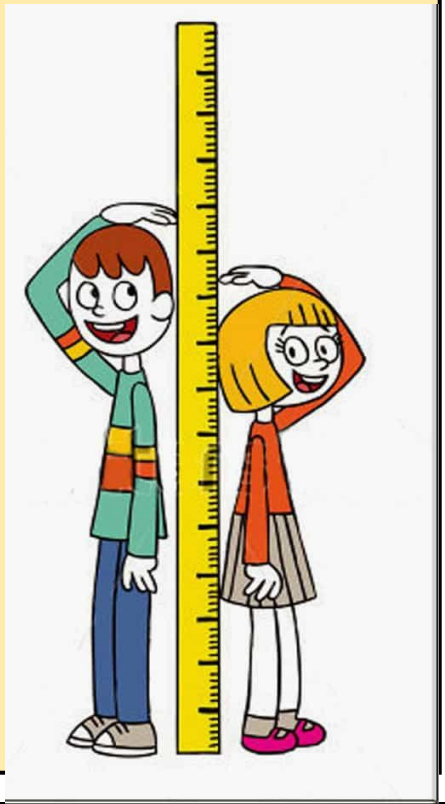

Что можно измерить при помощи метра?

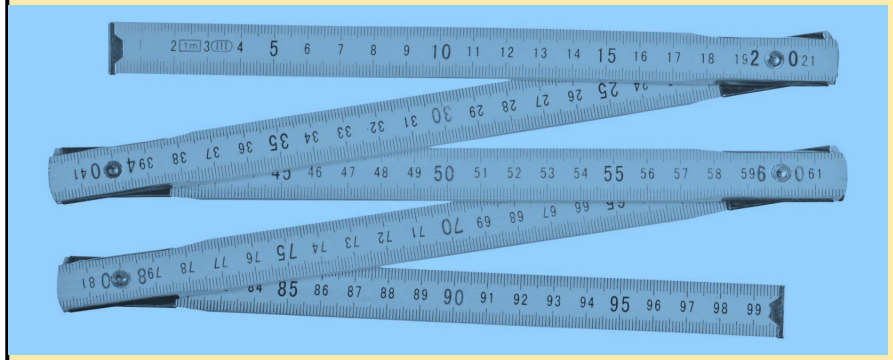

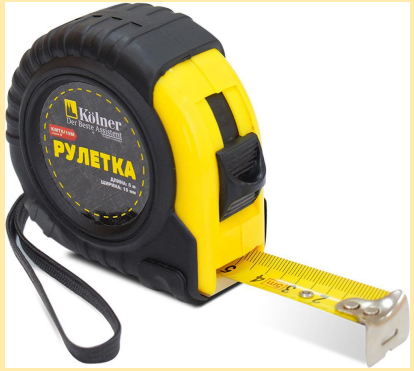

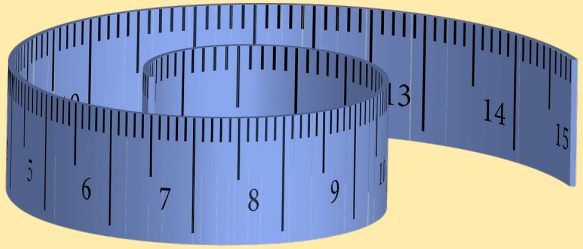

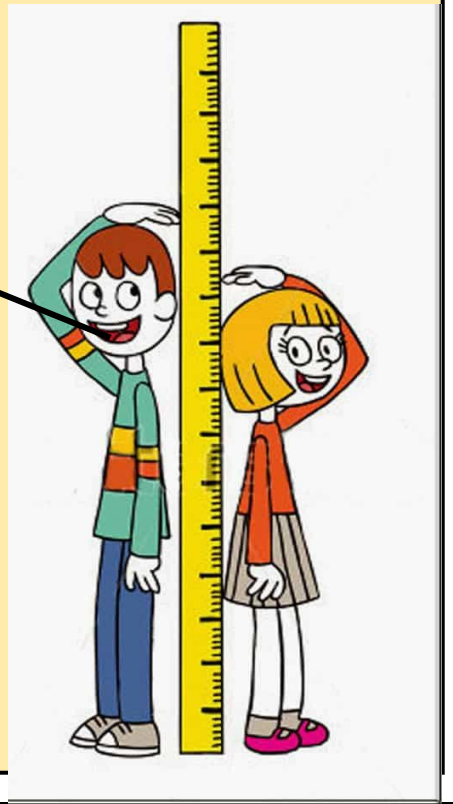

Практическая работа

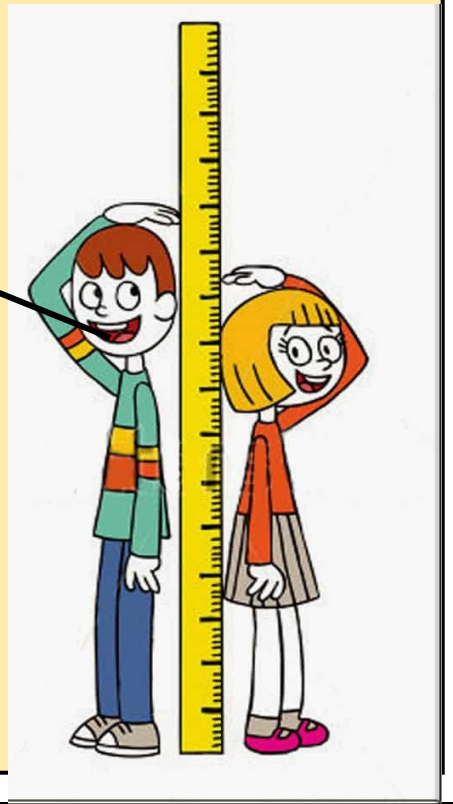

Измерьте длину и ширину класса

Запиши

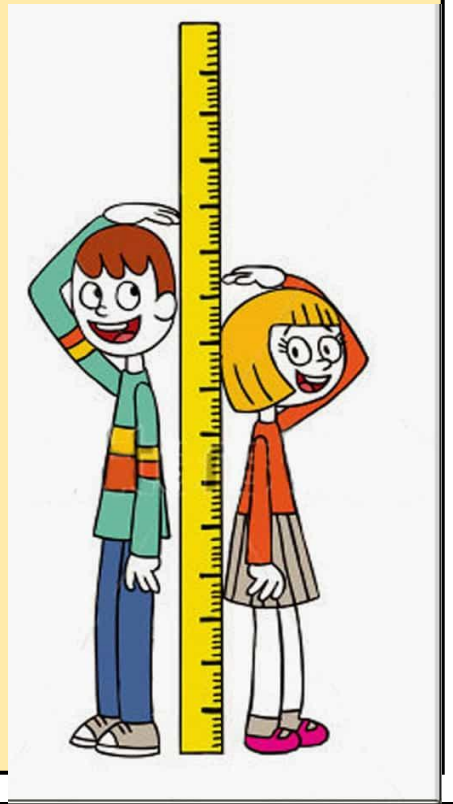

47 40 70 74

44 77

4 7 0

Задача

1 сказка — 40 стр.

2 сказка — 60 стр.

?

40 + 20 = 60 (стр.)

40 + 60 = 100 (стр.)

Ответ: 100 страниц.

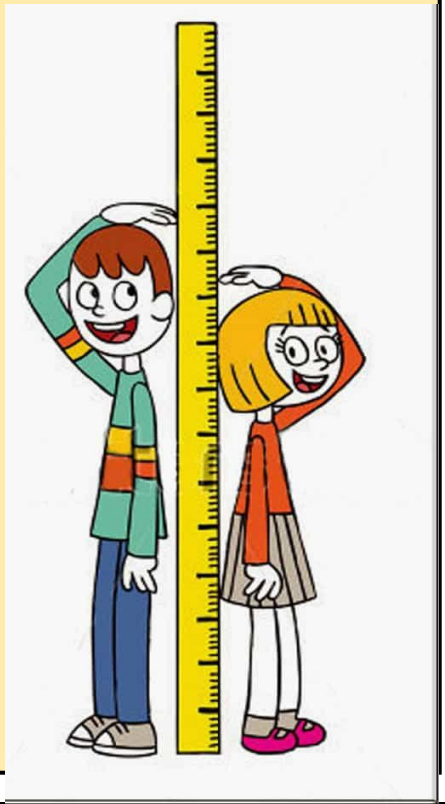

Задача

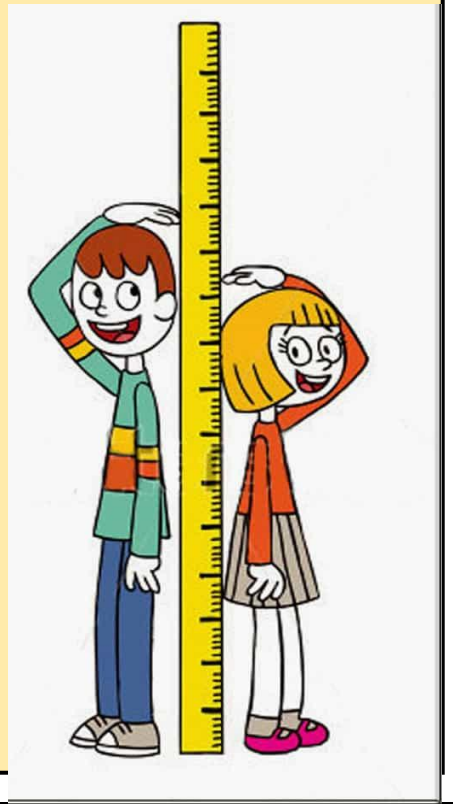

На уроке физкультуры ученик залез до середины каната – это было 3 м. Чему равен весь канат?

6 м

Самооценка

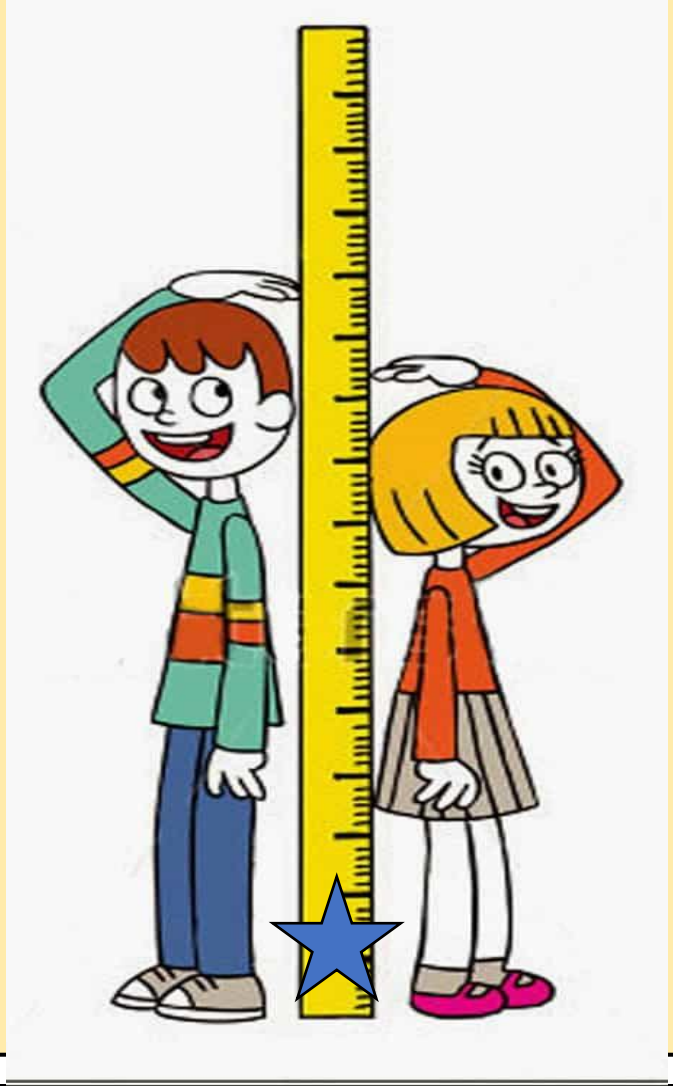

Итог урока

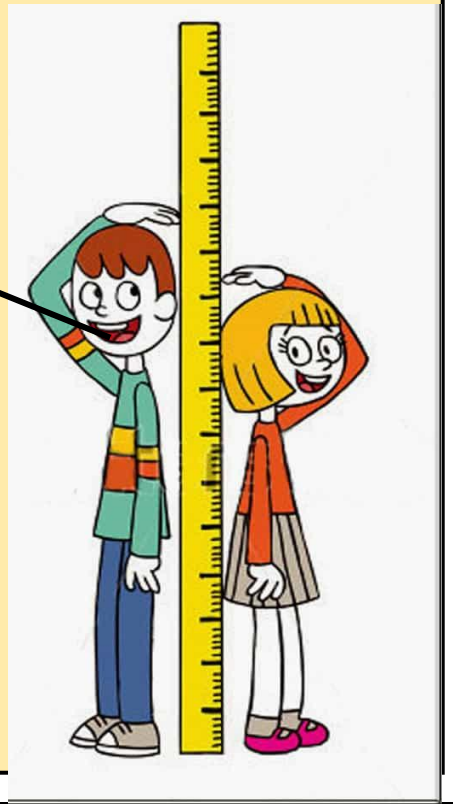

Мы познакомились …