Урок математики во 2 классе

Автор презентации: Кадырова Ольга Игоревна,
Учитель начальных классов МАОУ СОШ №52 города Тюмени
2021

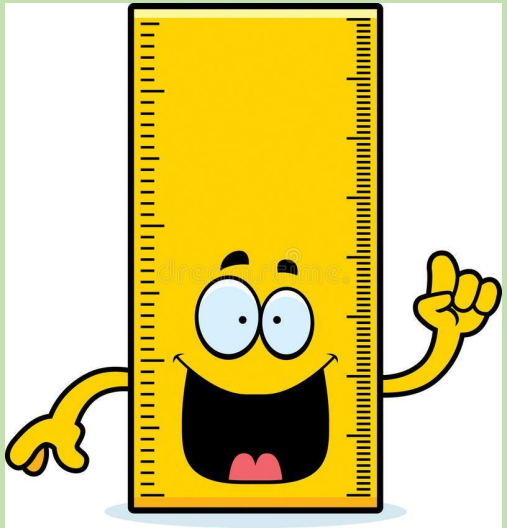

Настрой на урок

Если хорошее настроение - похлопайте

Если ножки спешили в школу - потопайте

Если готовы работать – поднимите руки

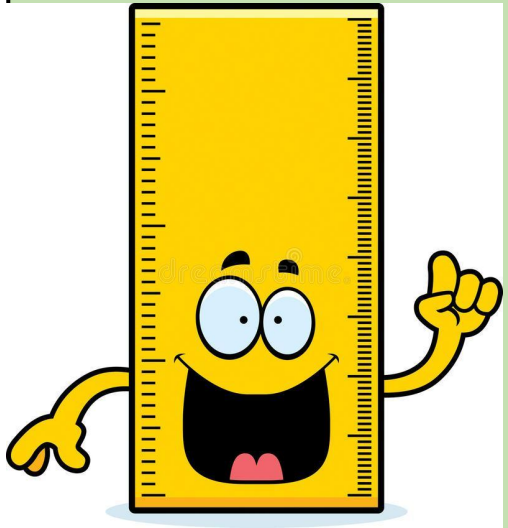

Что можно начертить?

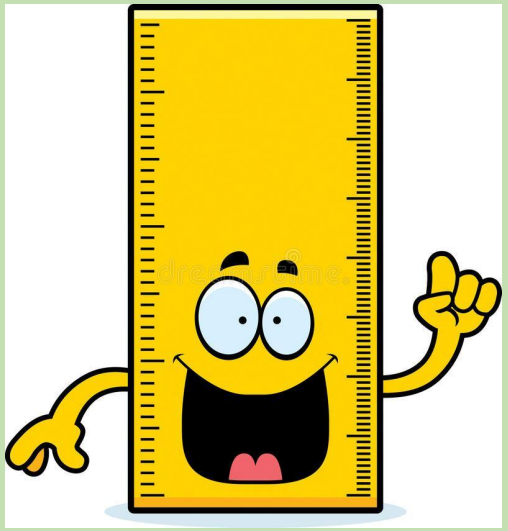

Тема урока

Виды углов

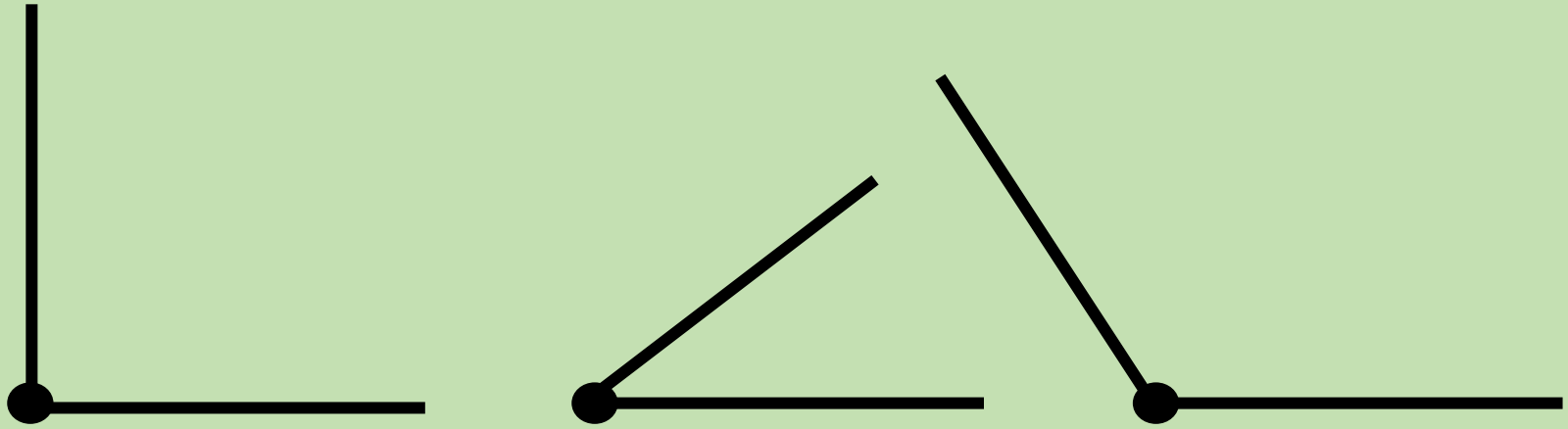

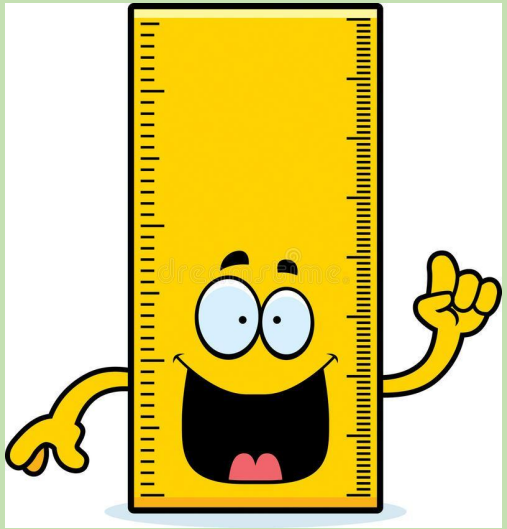

Что такое угол?

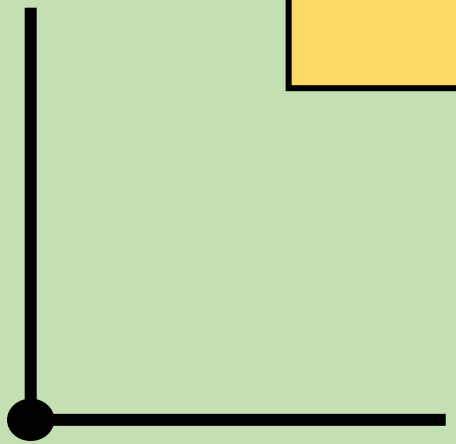

Это геометрическая фигура, образованная двумя лучами, выходящими из одной точки

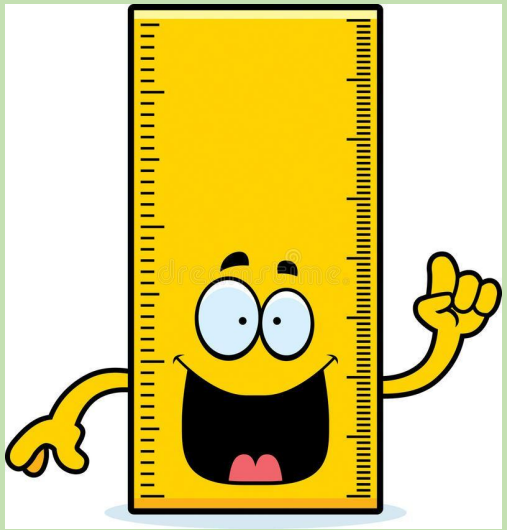

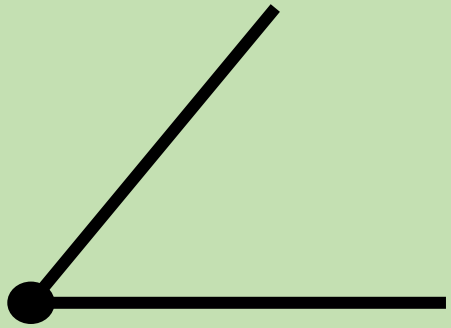

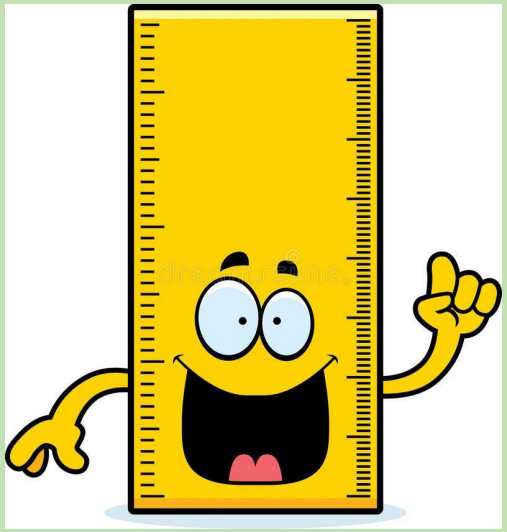

Что такое луч?

Это сторона угла

Что такое точка?

Это вершина угла

Начерти прямой угол

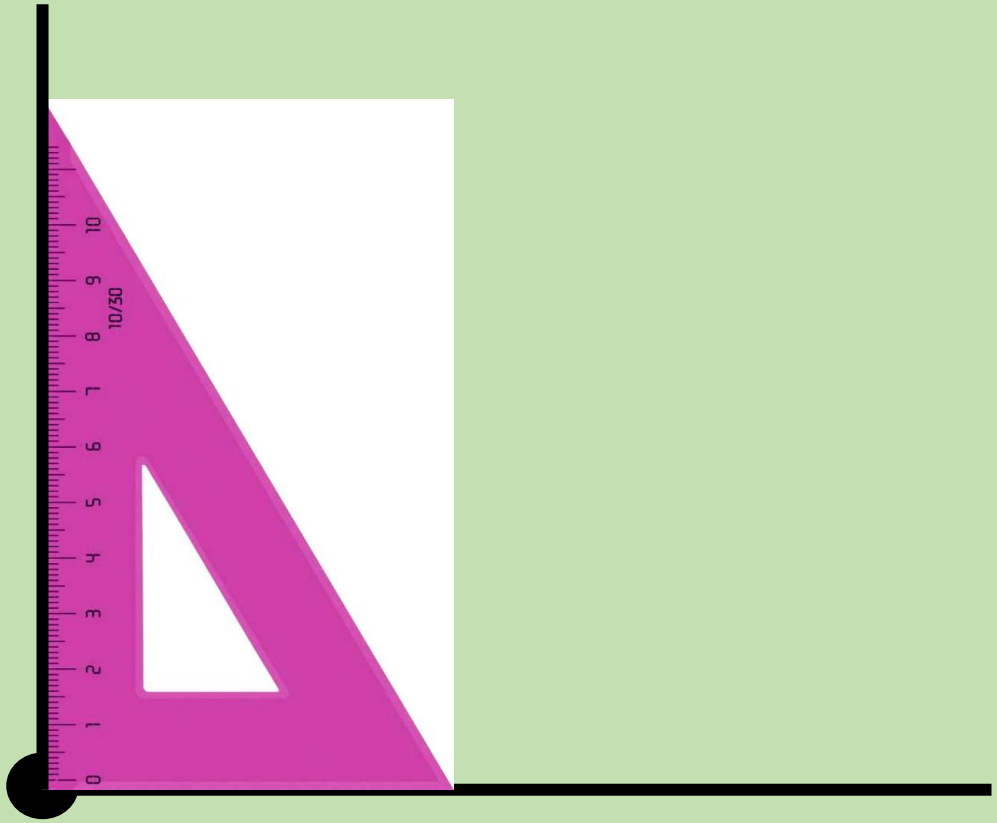

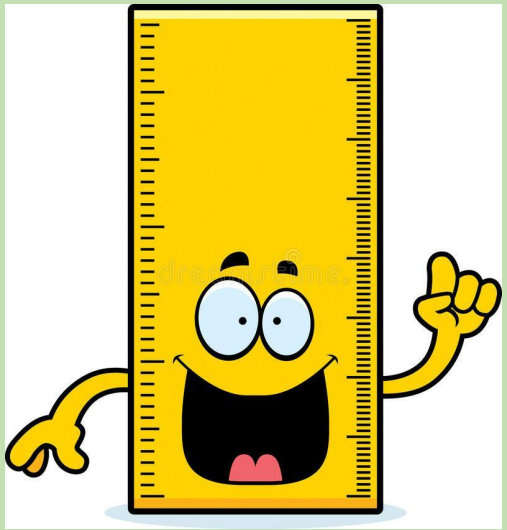

Начерти острый угол

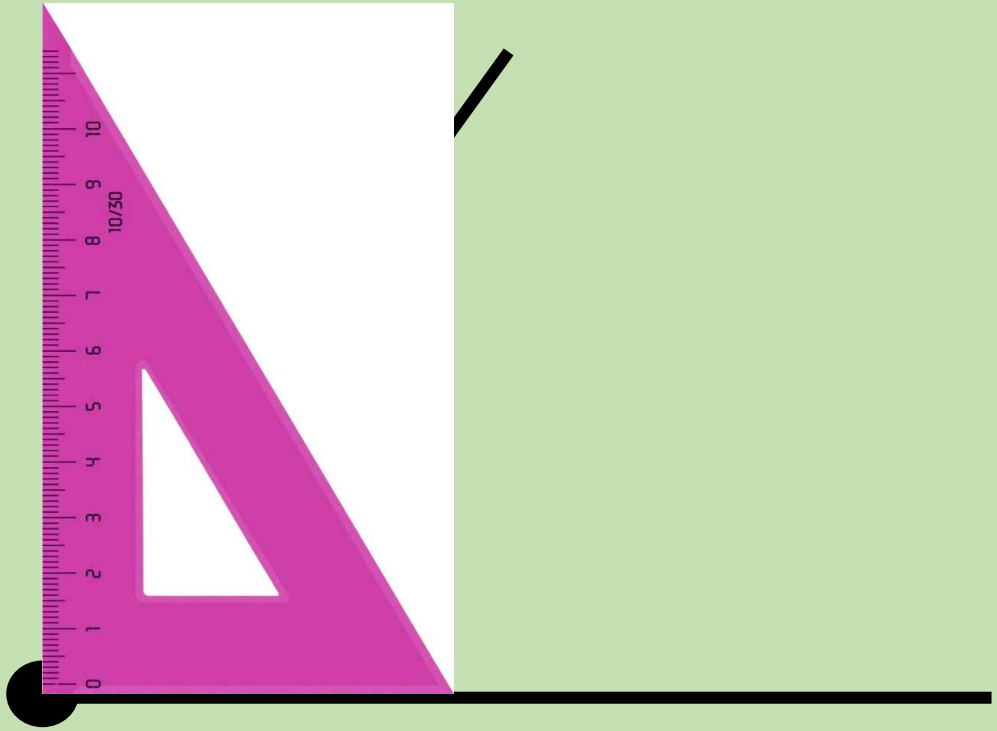

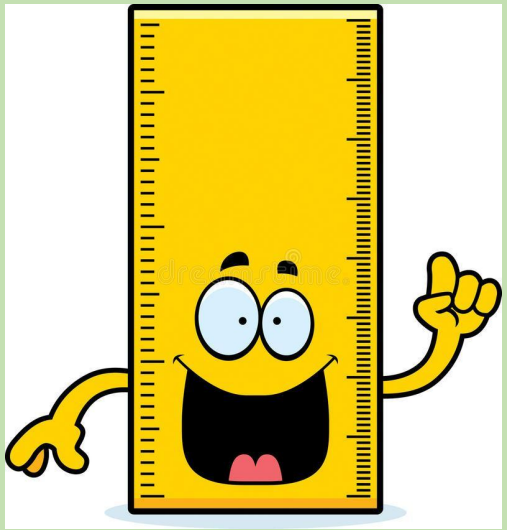

Угол, который МЕНЬШЕ прямого, называется ОСТРЫМ

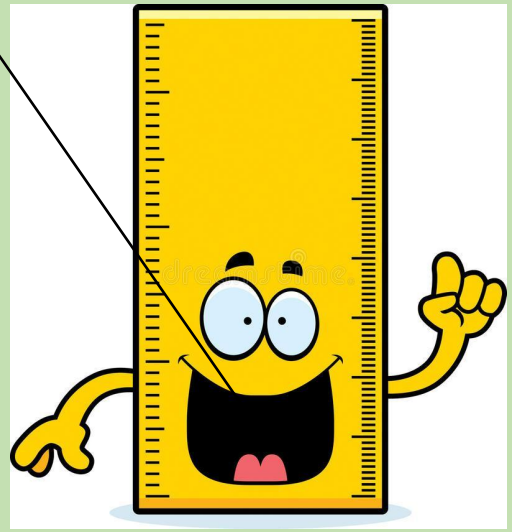

Начерти тупой угол

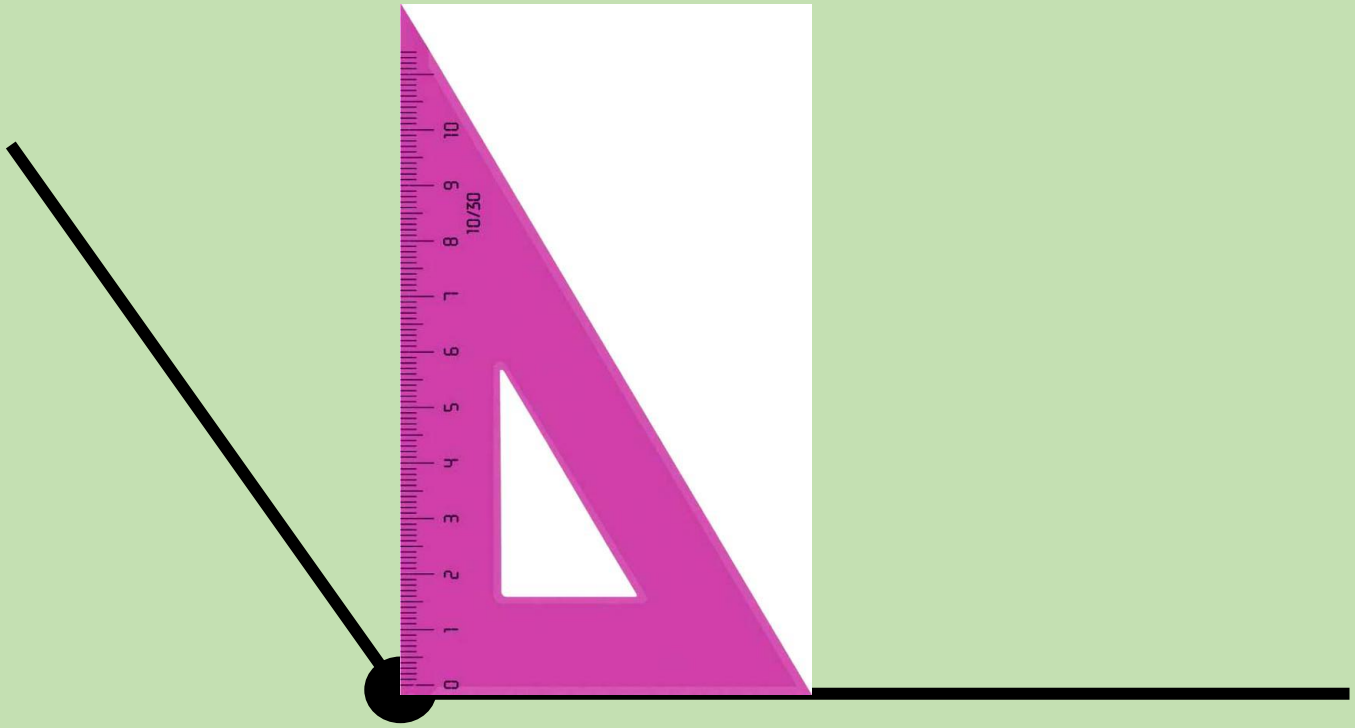

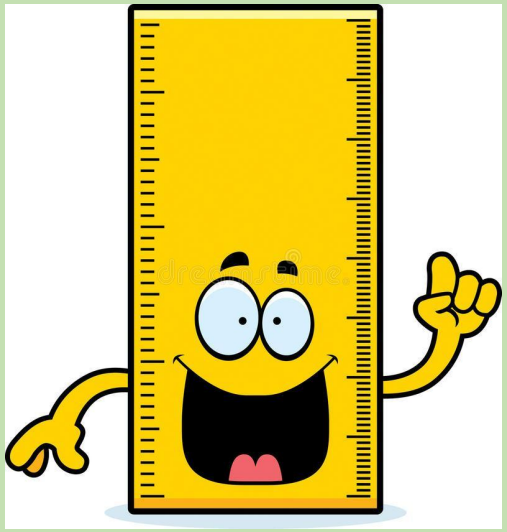

Угол, который БОЛЬШЕ прямого, называется **ТУПЫМ**

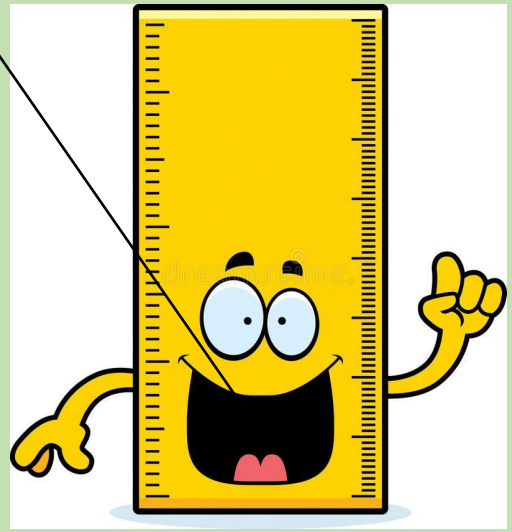

Продолжи

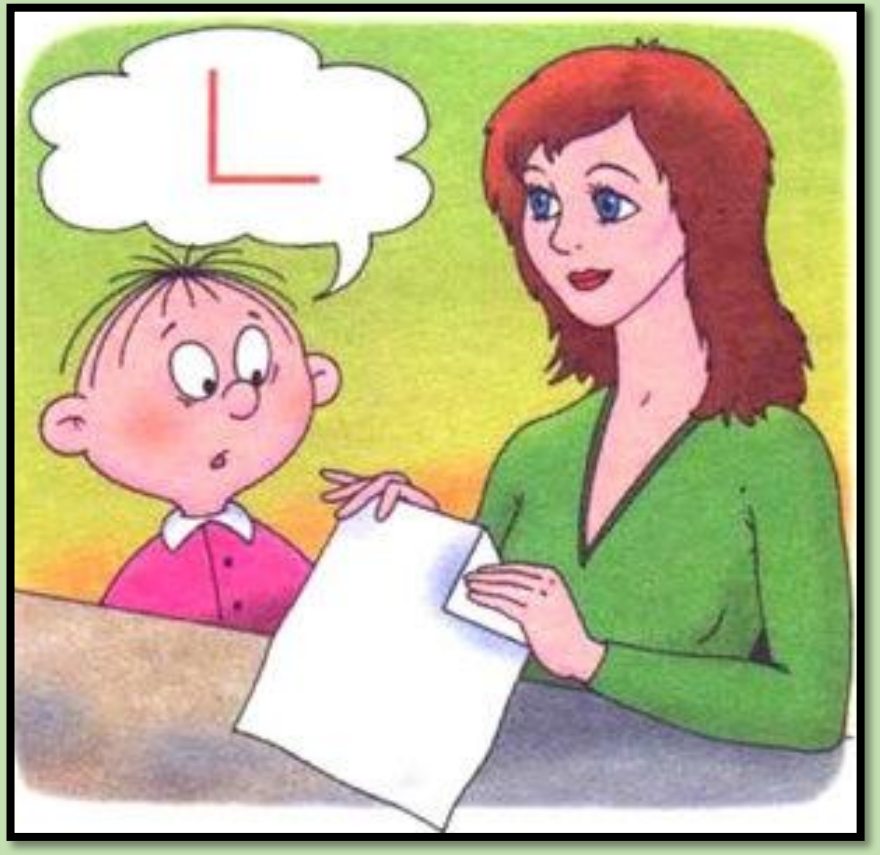

Мама мой взяла листок,
И загнула уголок,
Угол вот такой у взрослых
Называется ПРЯМОЙ
Если угол уже - ОСТРЫЙ
Если шире, то - ТУПОЙ

Начерти развёрнутый угол

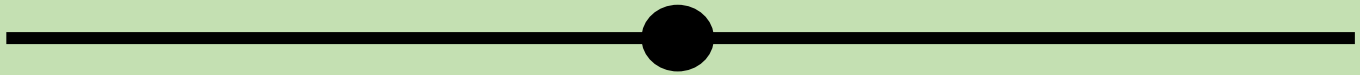

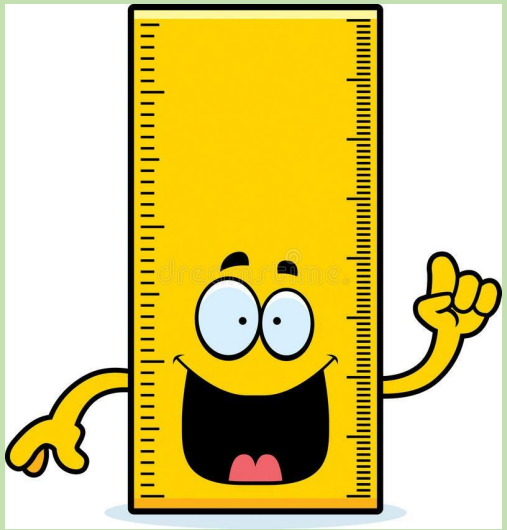

Найдите в классе разные углы

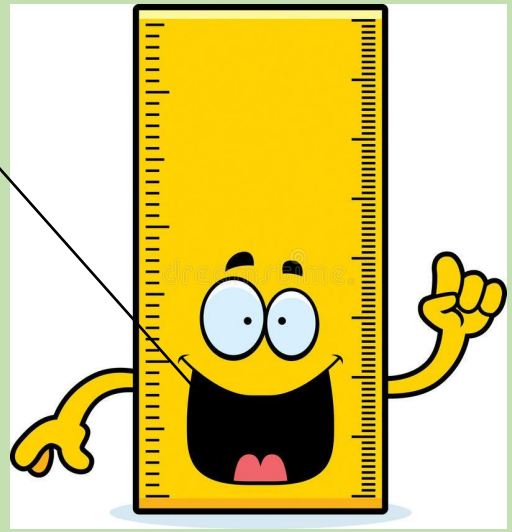

Запиши номера углов

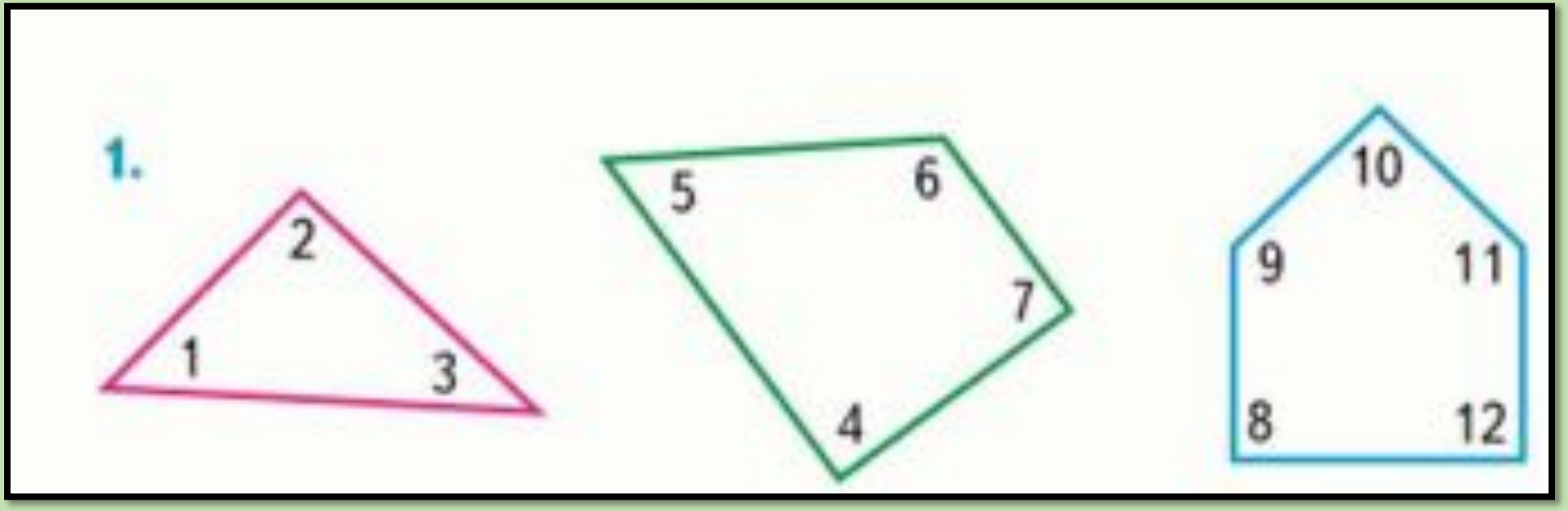

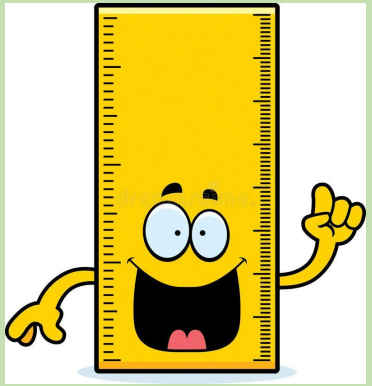

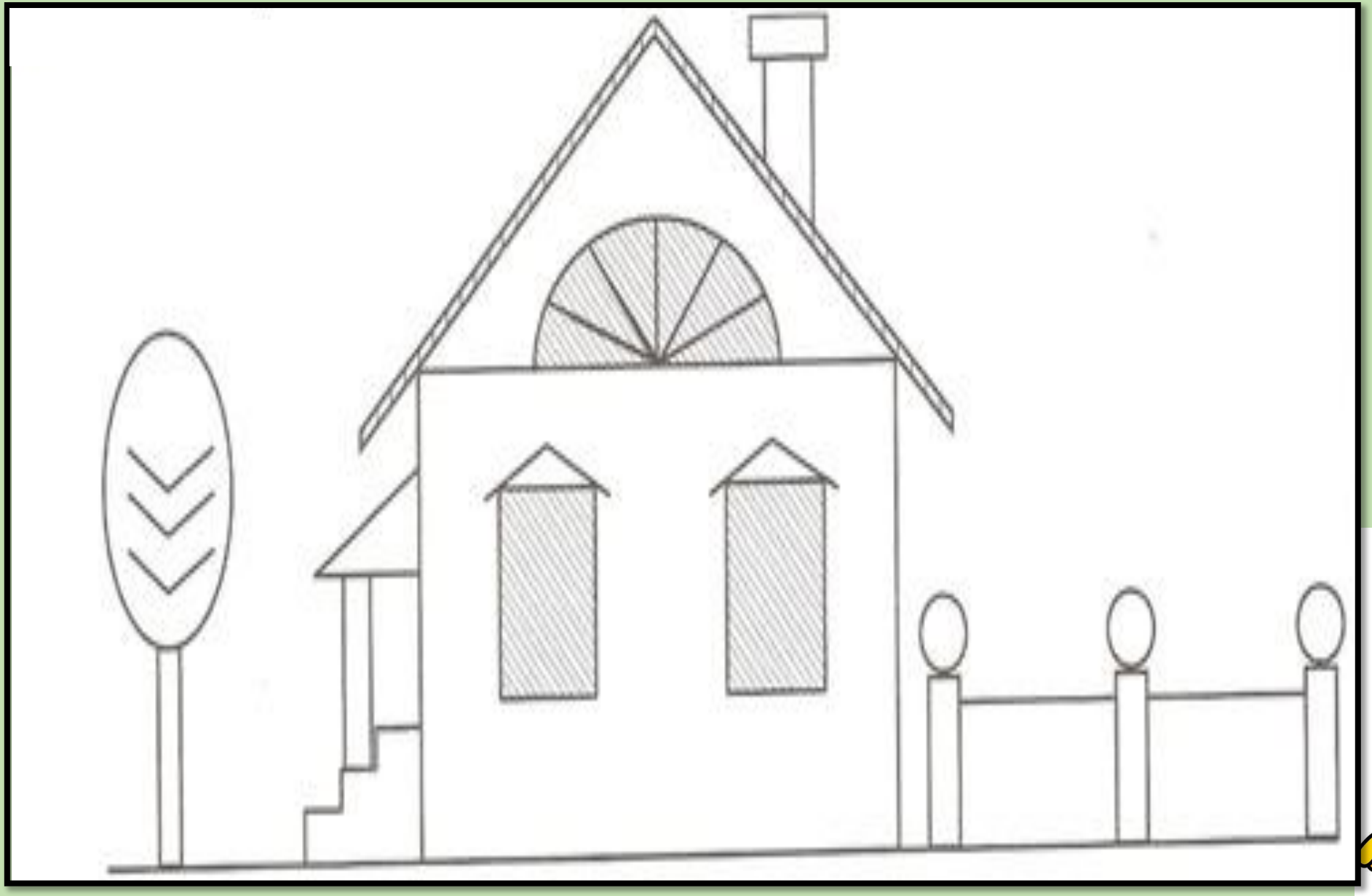

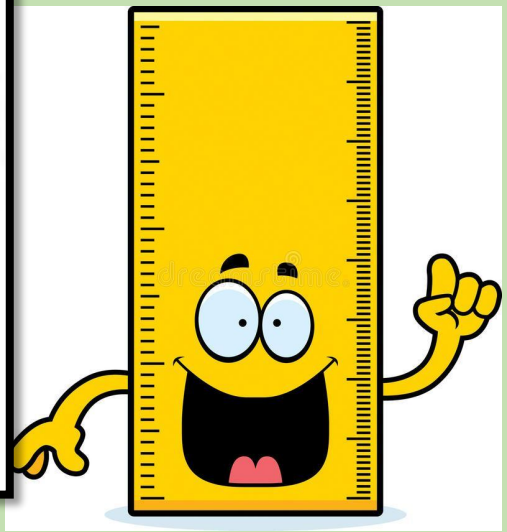

Фигура, у которой все углы прямые и все стороны равны

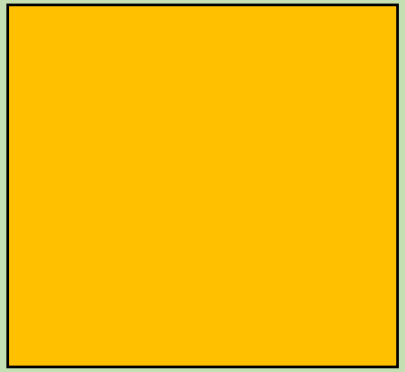

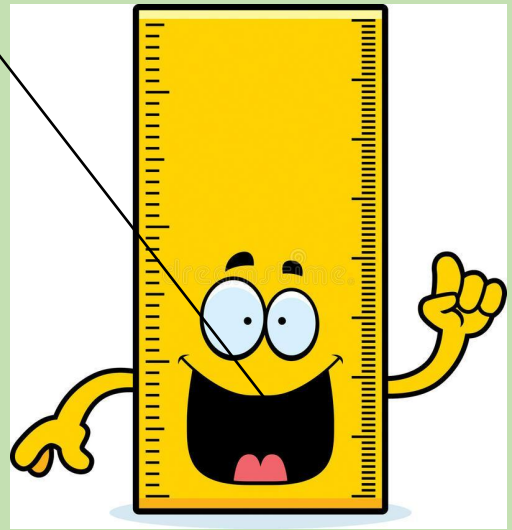

Фигура, у которой все три угла острые и все стороны равны

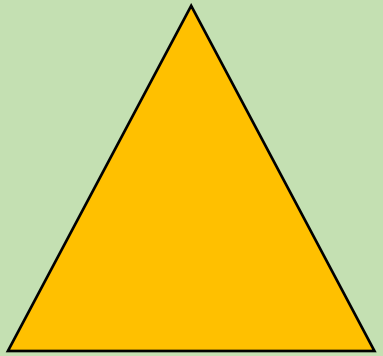

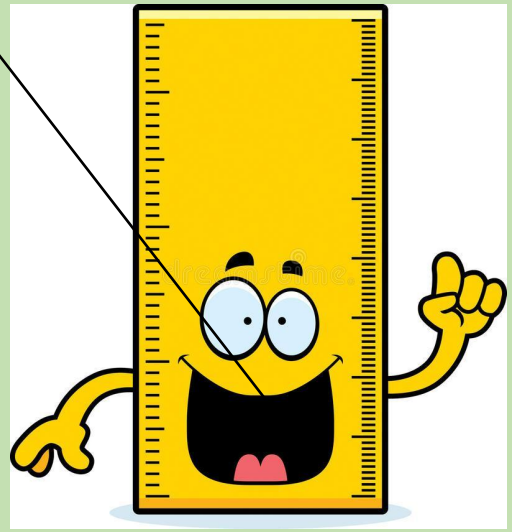

Фигура с тремя сторонами, тремя углами, один из которых прямой

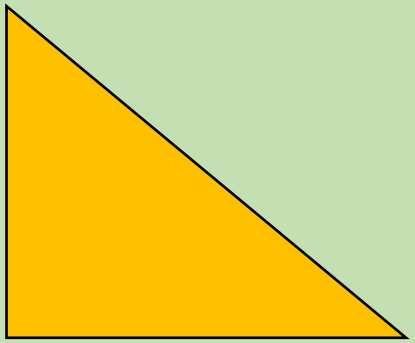

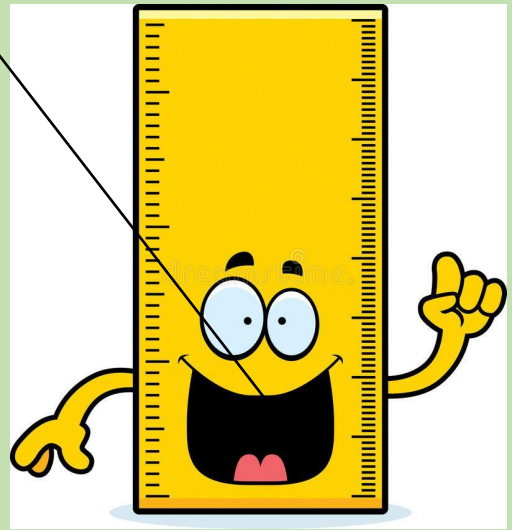

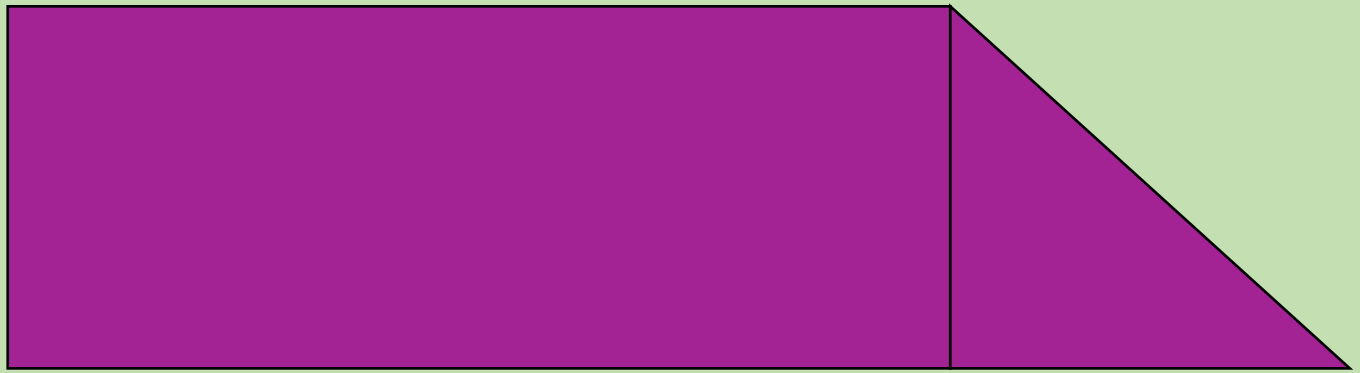

?????

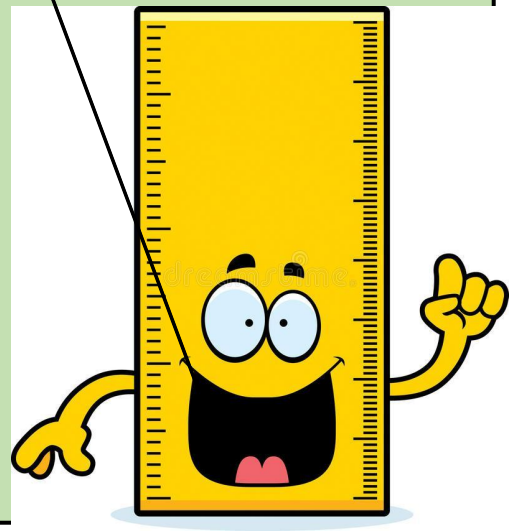

Сколько тупых углов?

Самооценка

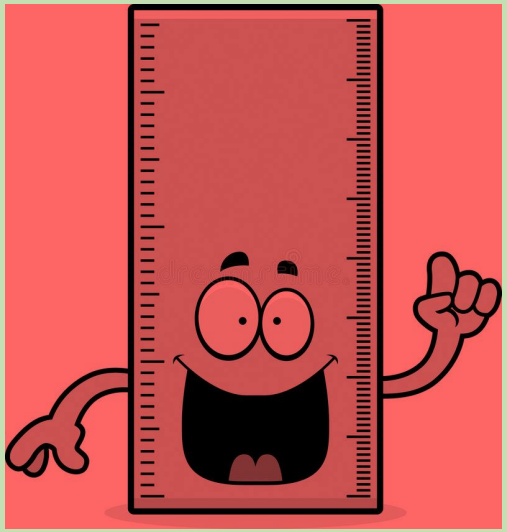

--

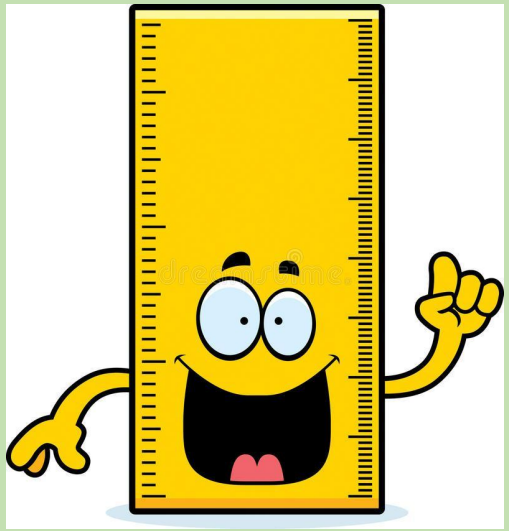

+-

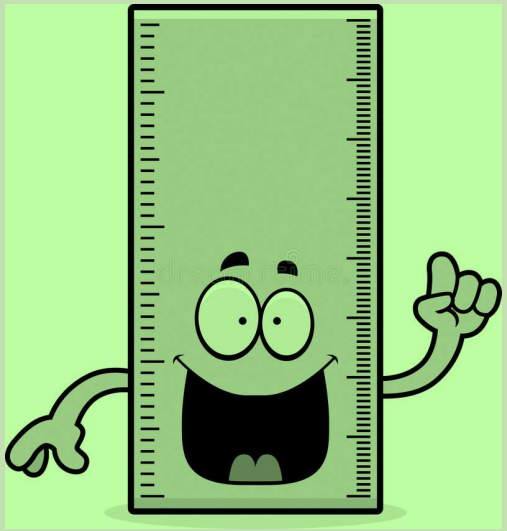

+

Итог урока

Острый угол – это…

Тупой угол – это…

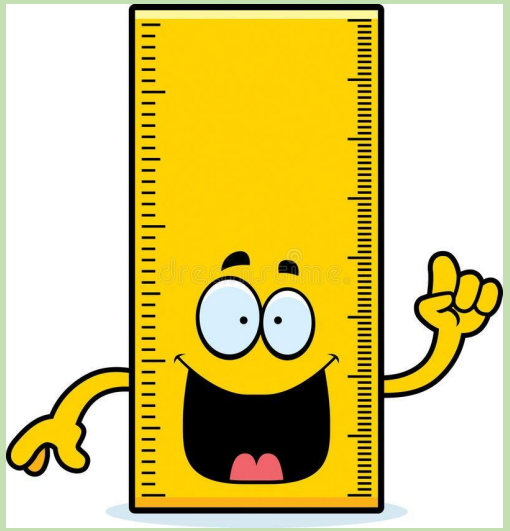

…. угол