Урок математики во 2 классе

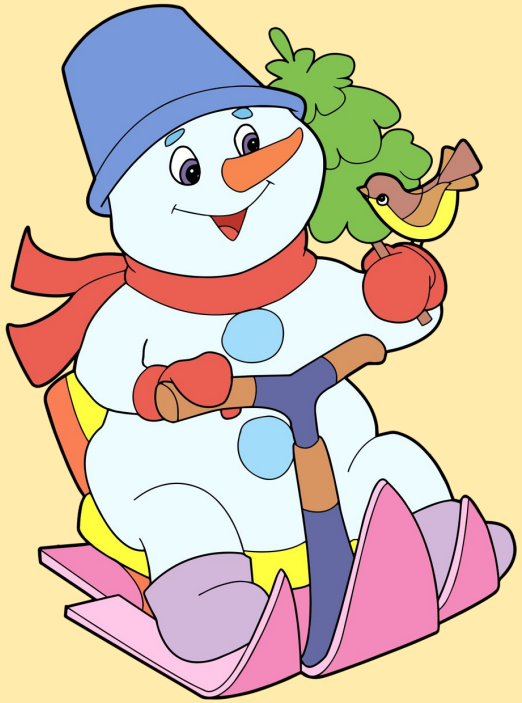

Автор презентации: Кадырова Ольга Игоревна,
Учитель начальных классов МАОУ ООШ №52 города Тюмени
2020

Настрой на урок

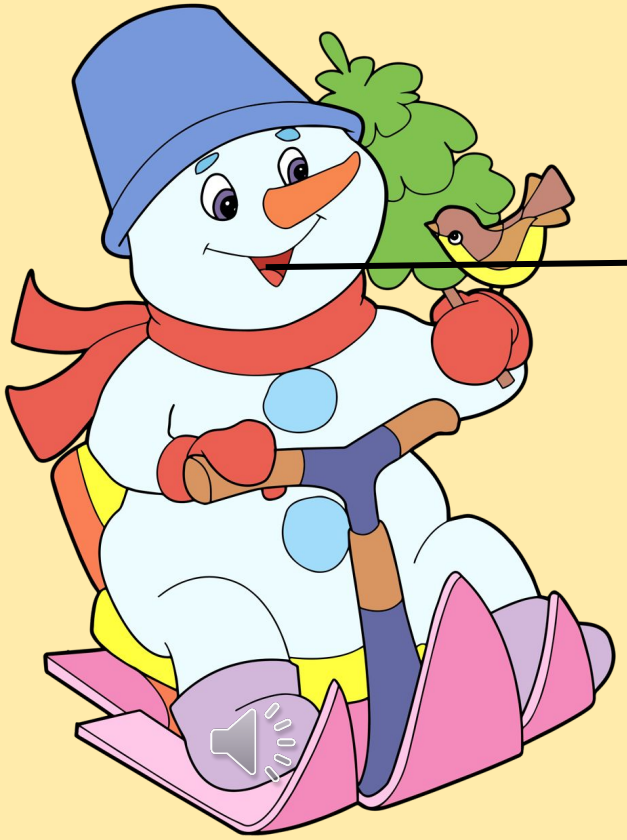

Пусть сегодня вам только повстречаются …

?????

$a - 30 = 50$

$80 - x = 40$

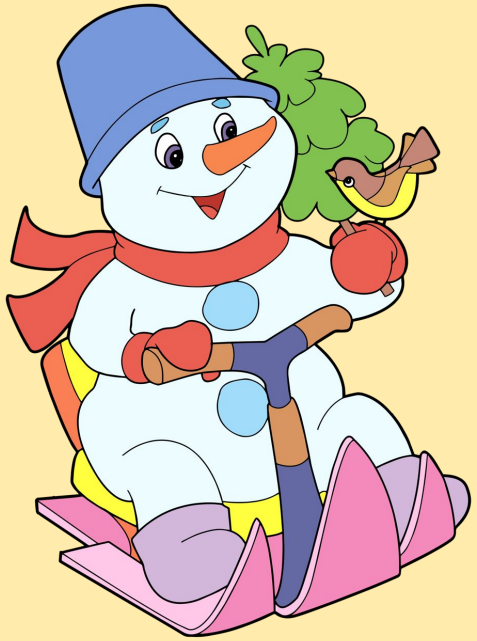

$в + 12 = 20$

$40 + c = 90$

Тема урока

Уравнения

Закрепление

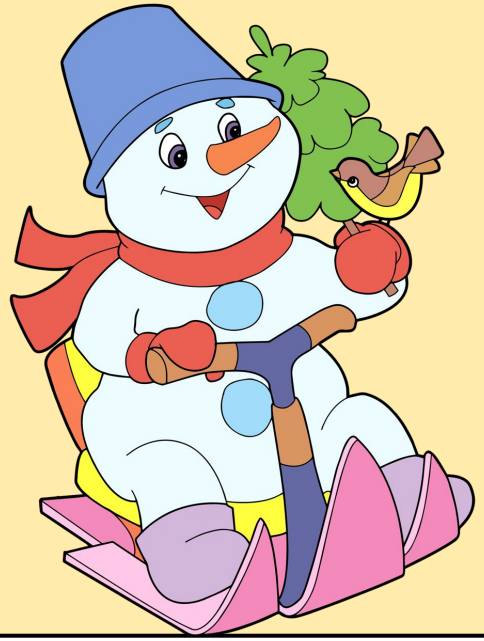

Зимние ребусы

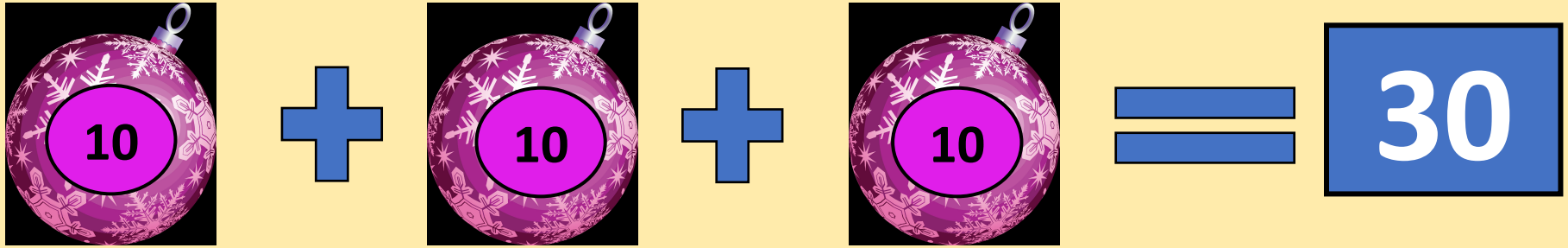

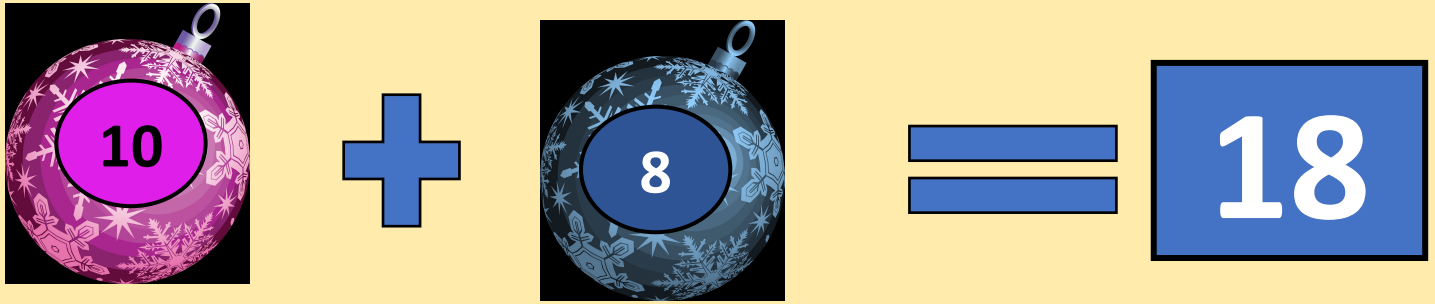

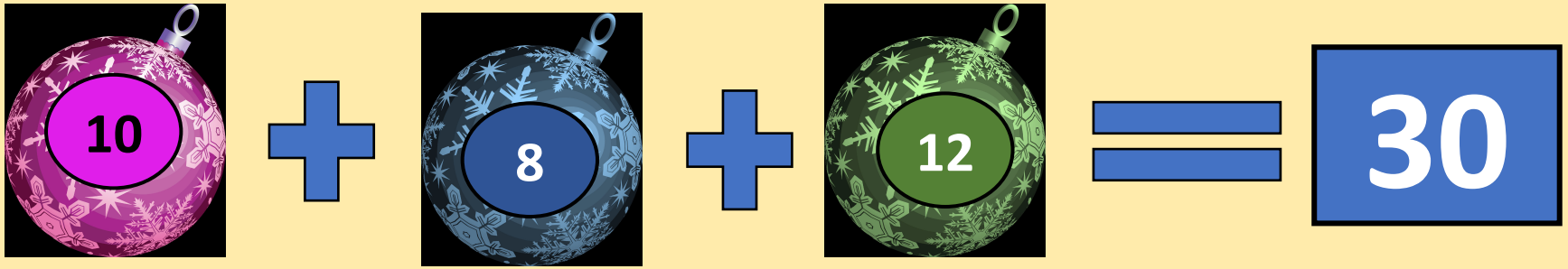

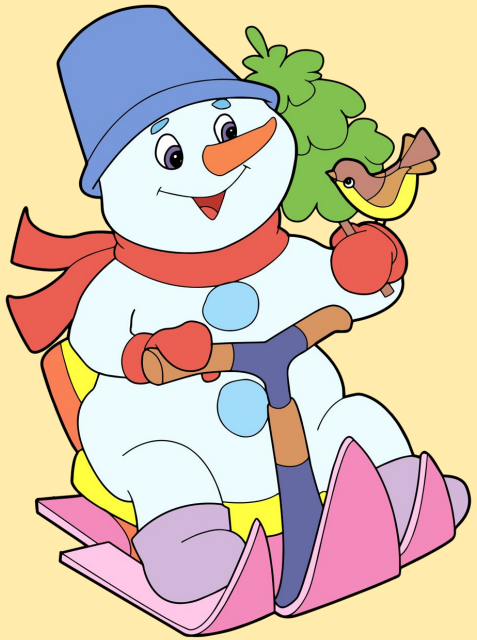

Найди корень уравнения

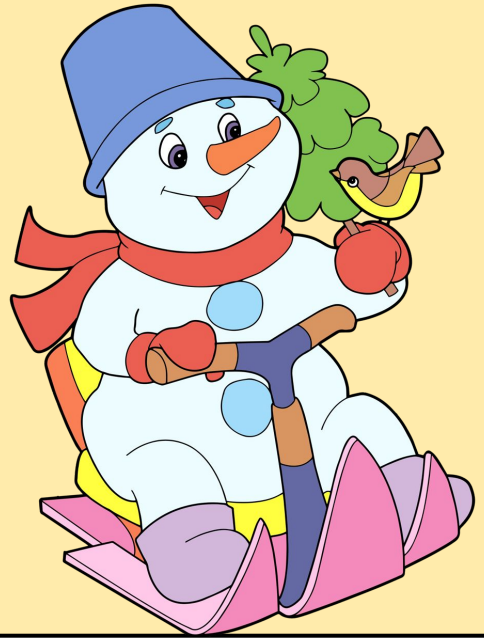

a – 12 = 30	в – 14 = 30
a =	в =
80 – x = 20	90 – y = 40
x =	y =
50 + c = 58	40 + d = 49
c =	d =

Реши уравнения, сделай вывод

$a + 30 = 45$

$17 + c = 47$

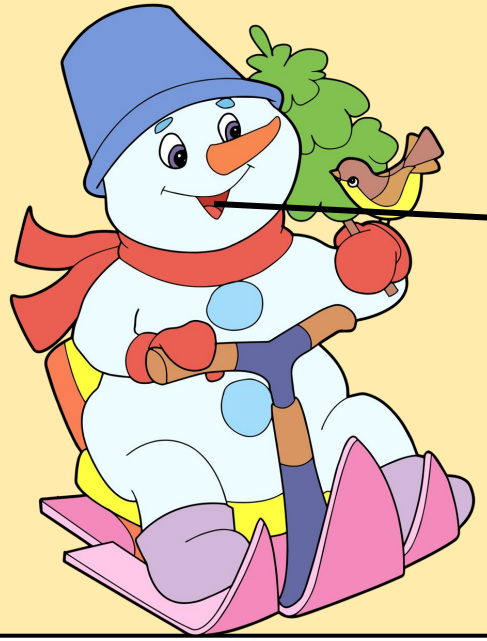

Проверка сложения проводится вычитанием

Реши уравнения, сделай вывод

$a - 40 = 16$

$68 - y = 8$

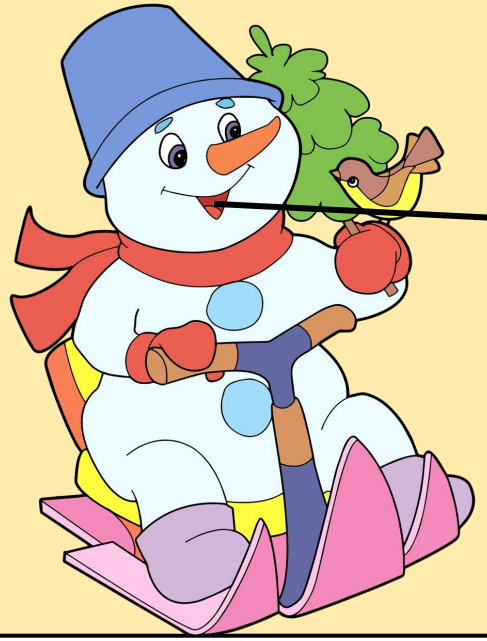

Проверка вычитания проводится сложением и вычитанием

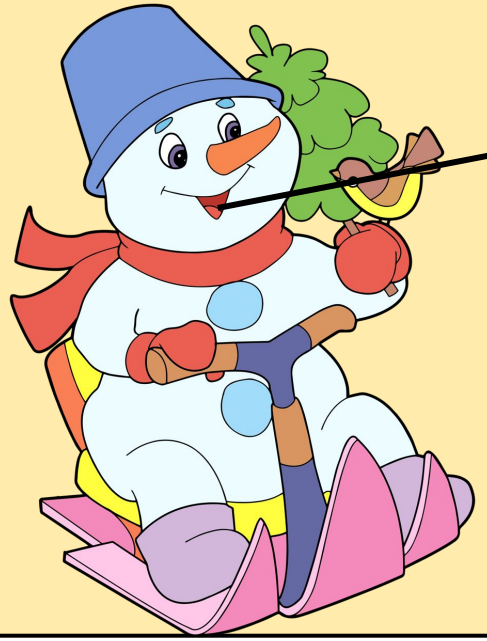

$x - 12 = 9$

$x + 9 = 12$

$x - 9 = 12$

$9 + x = 12$

Используя числа 12, x, 9, составь различные уравнения

Реши

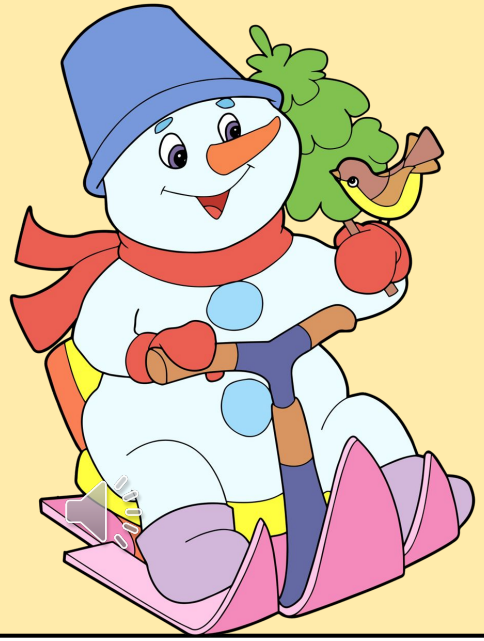

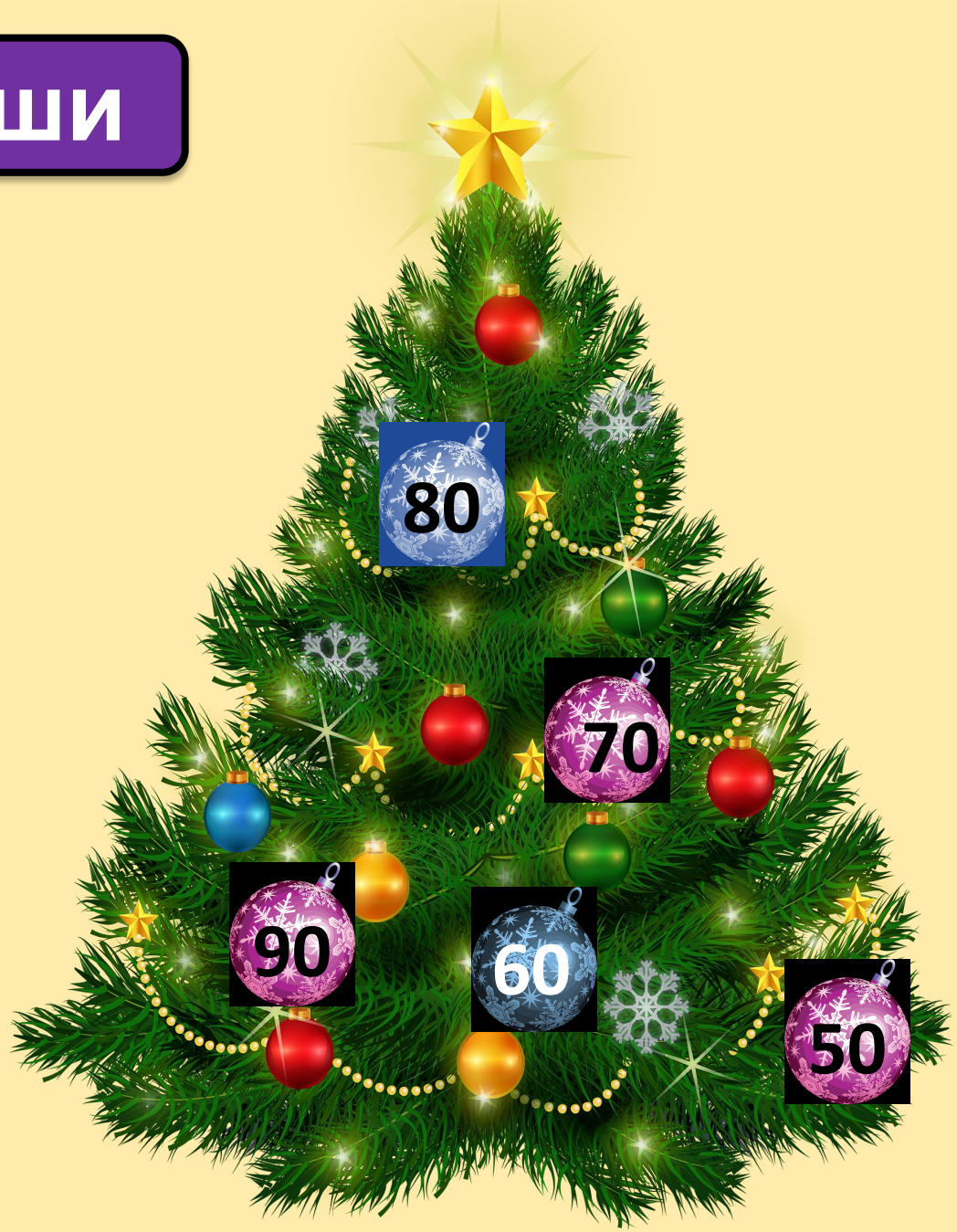

$85 - x = 5$

$x + 9 = 79$

$x - 20 = 70$

Задача

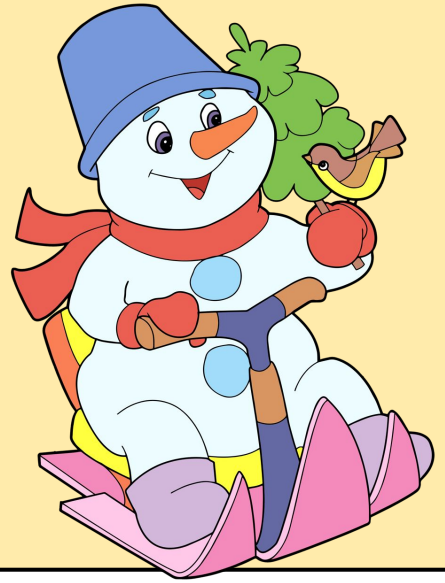

Снеговик заправил снегокат. Сколько стоит бензин, если Снеговик дал продавцу 100 р. и получил сдачу 20 р.?

Составь задачу

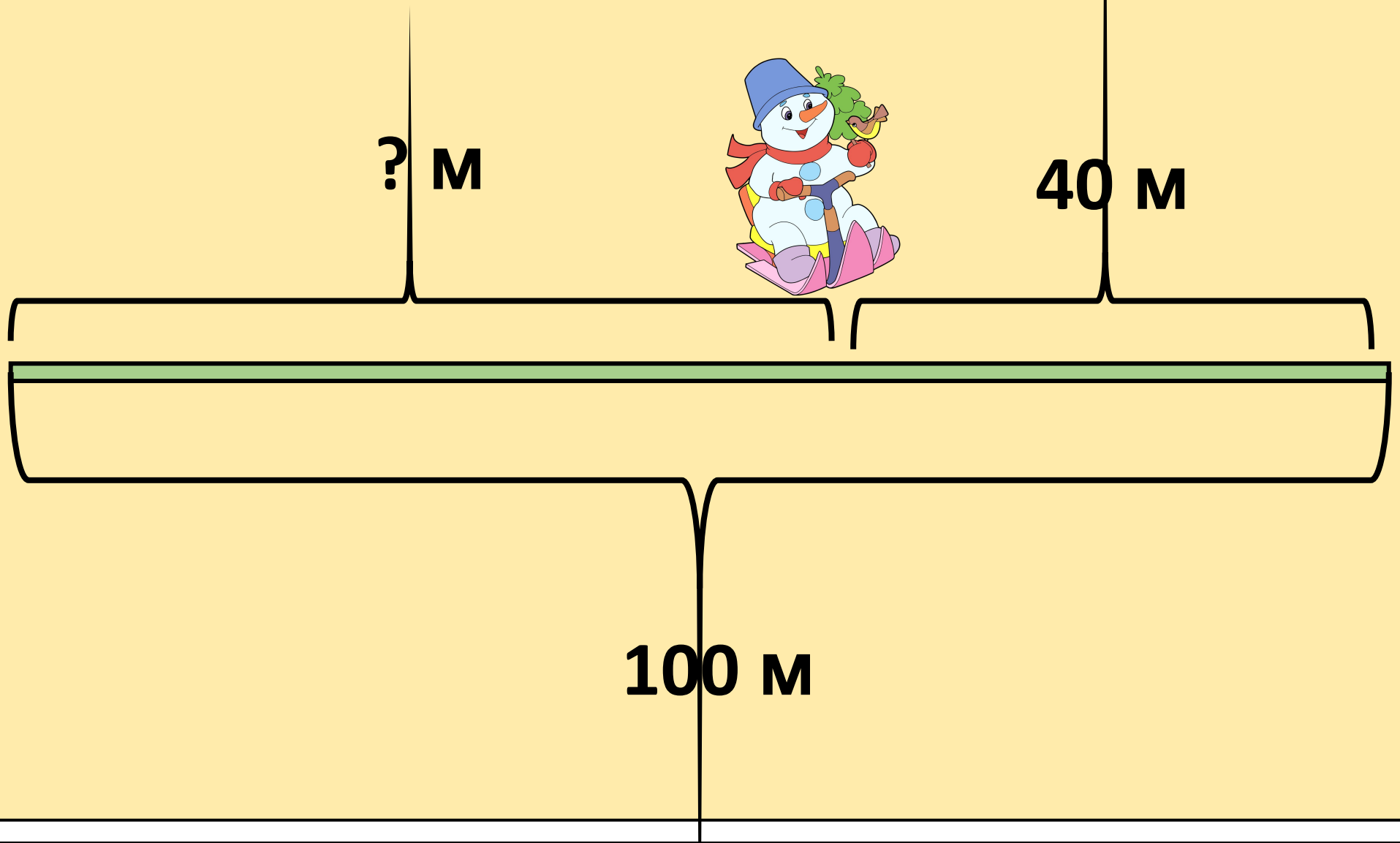

Какой снеговик самый весёлый и трудолюбивый, если он не самый большой и не самый маленький, если у него есть шарф и метла, но нет пуговиц?

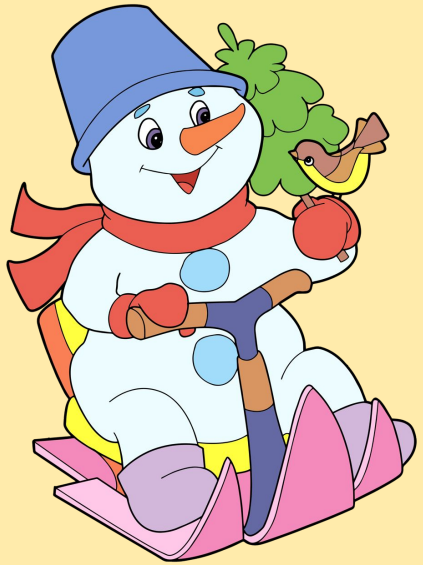

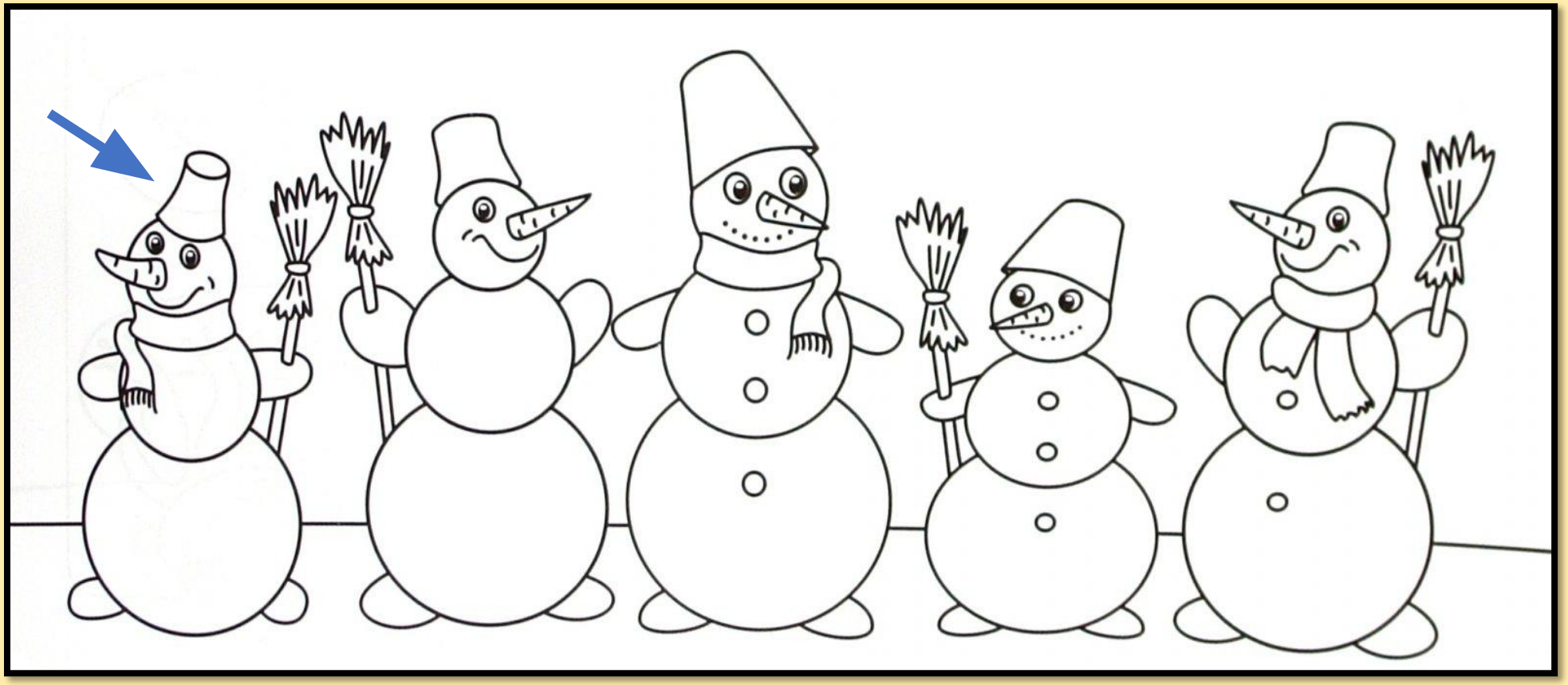

уравнения

Самооценка

задачи

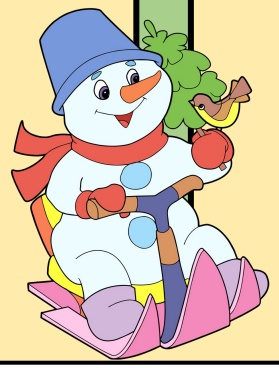

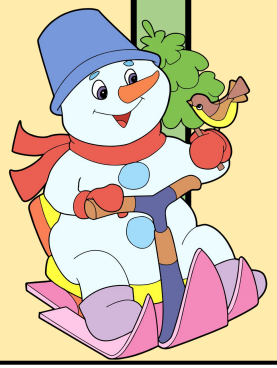

Итог урока

Самое лёгкое задание

Самое трудное задание

Самое интересное задание

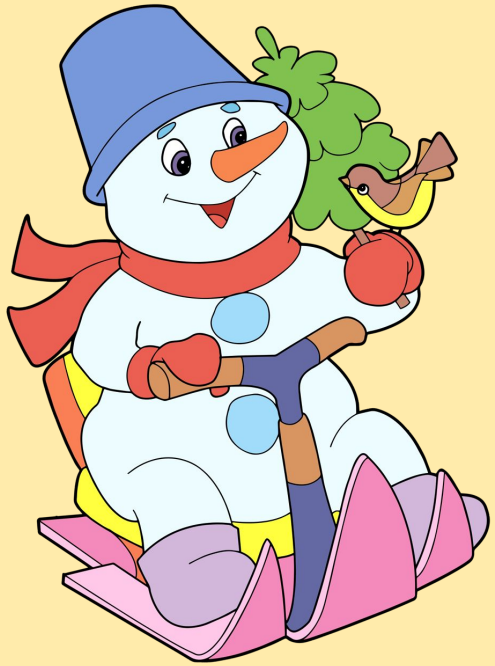