Урок математики во 2 классе

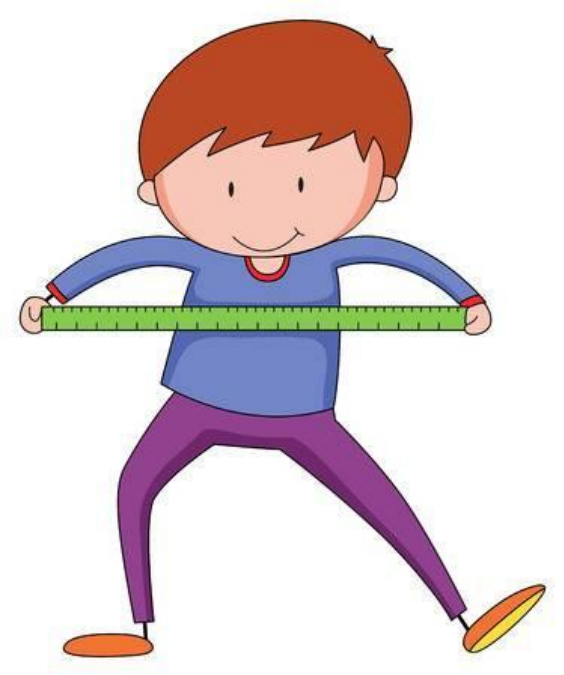

Автор презентации: Кадырова Ольга Игоревна,
Учитель начальных классов МАОУ ООШ №52 города Тюмени
2020

Настрой на урок

Урок математики мы ….

Ещё одну тайну сегодня …

Не отвлекайся, внимательным …

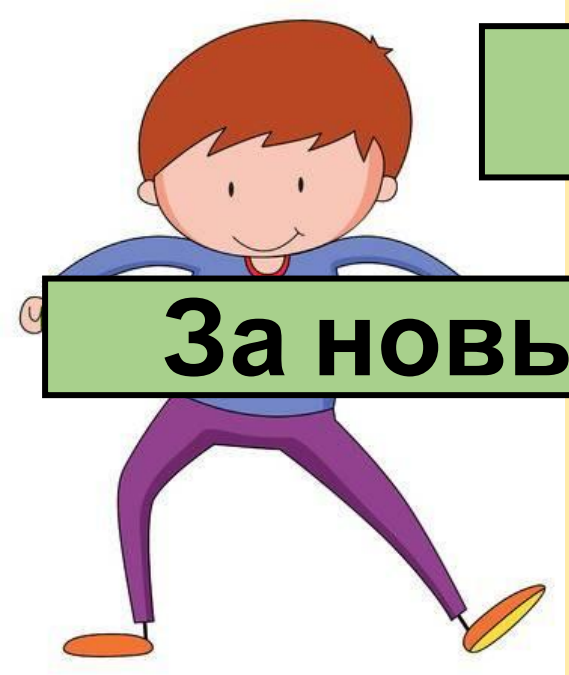

За новыми знаниями отправимся в ….!

Мозговая гимнастика

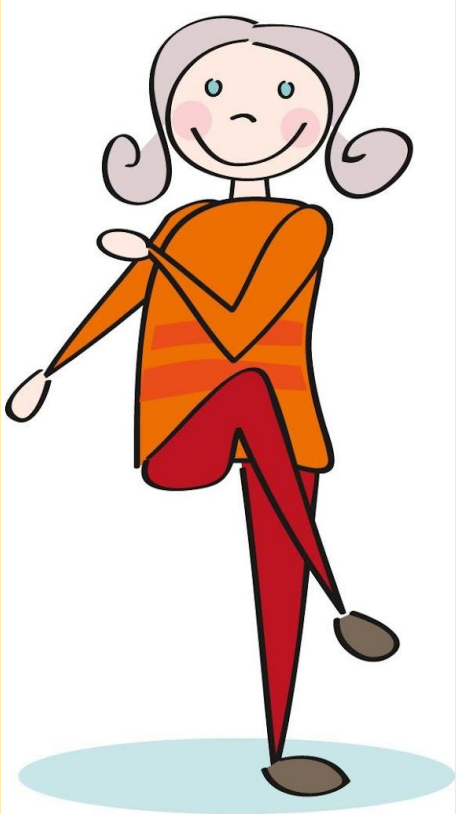

Перекрёстные шаги

Проверим ваши знания по теме: «Числа от 11 до 20»

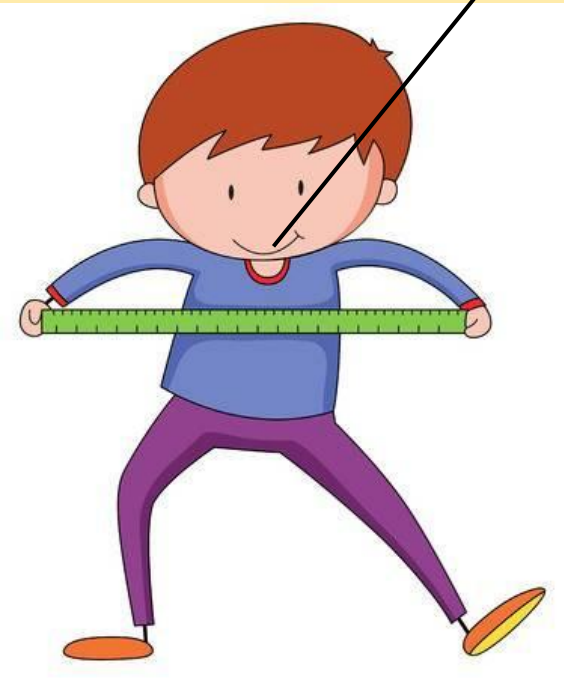

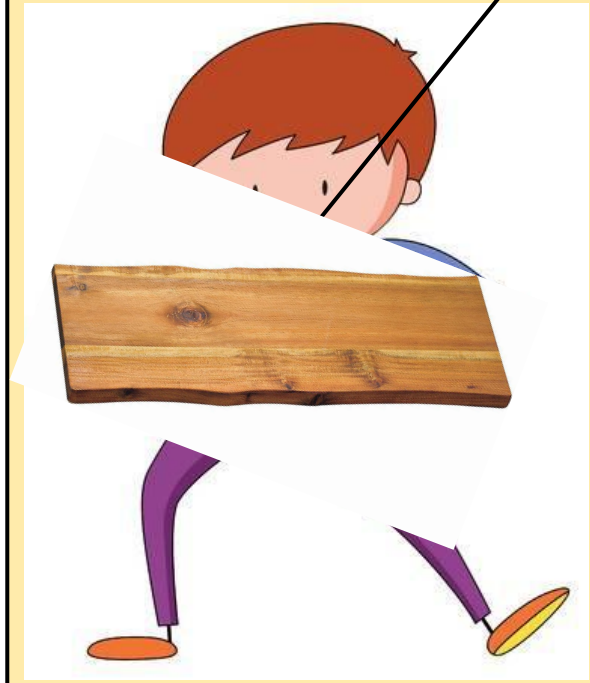

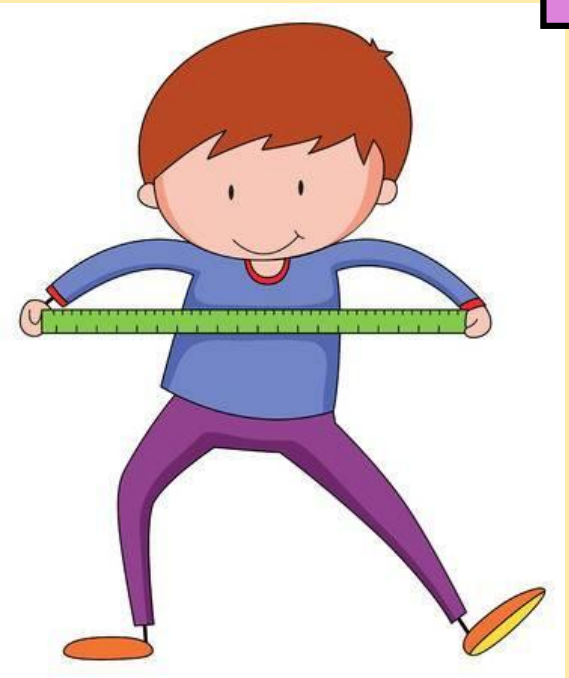

Дима отрезал кусок доски, который больше 3 см, но меньше 4 см

?????

ММ	СМ	ДМ

Тема урока

Миллиметр

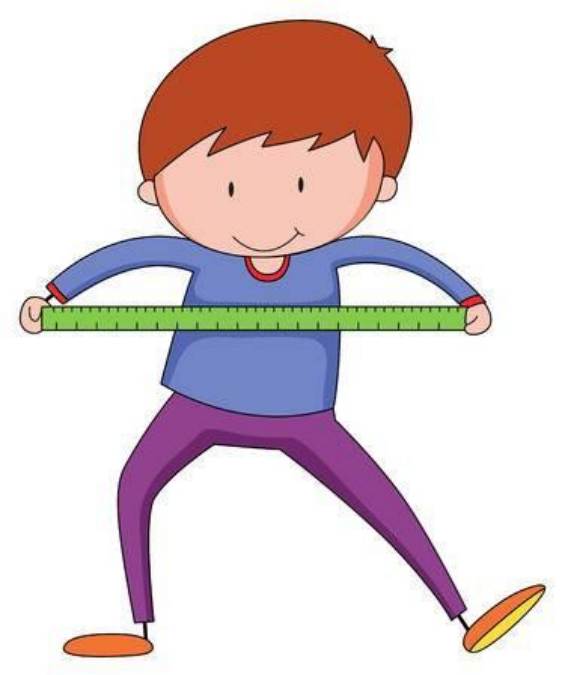

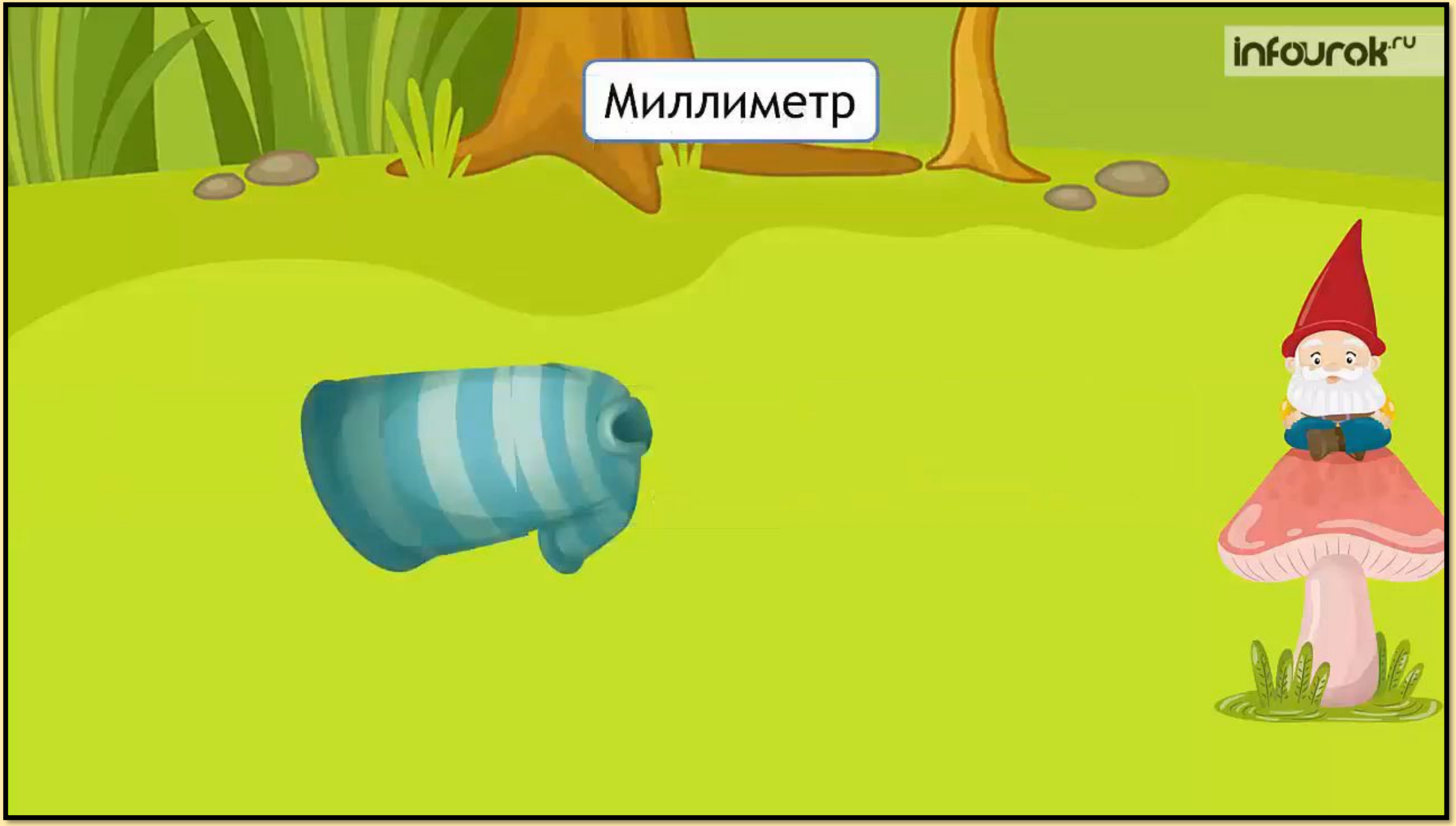
Миллиметр
infourok.ru

Запомни!

1 дм = 10 см

1 см = 10 мм

1 дм = 100 мм

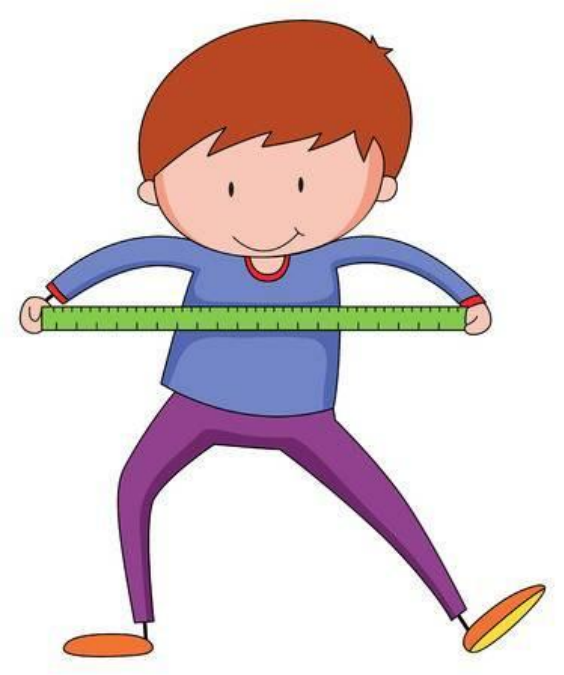

Что можно измерить при помощи мм?

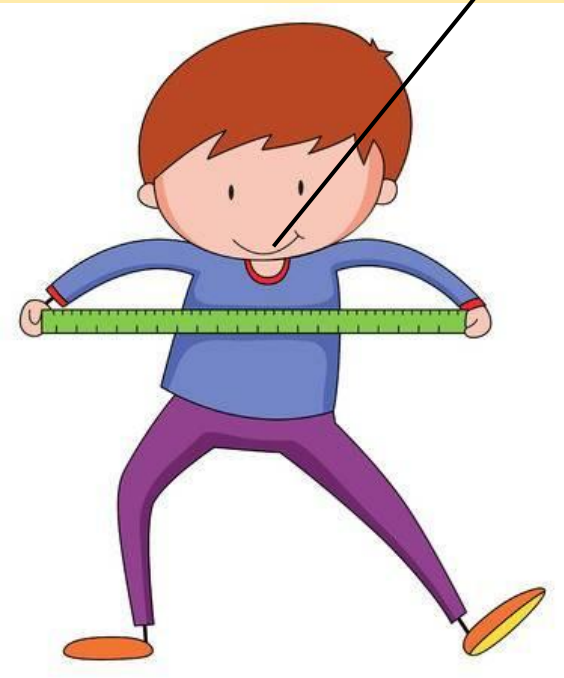

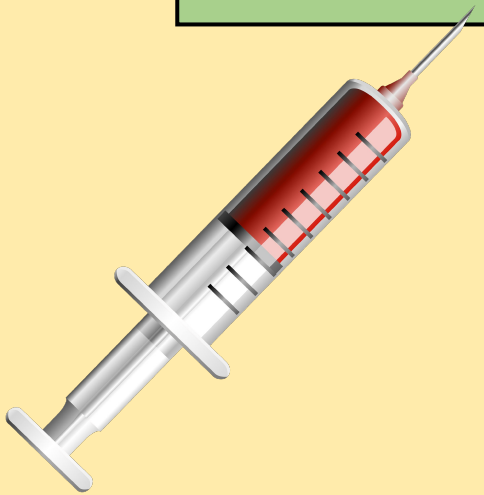

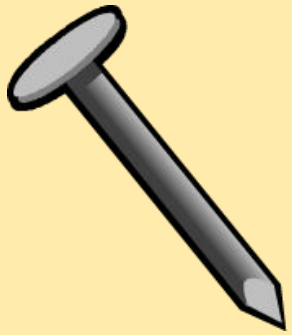

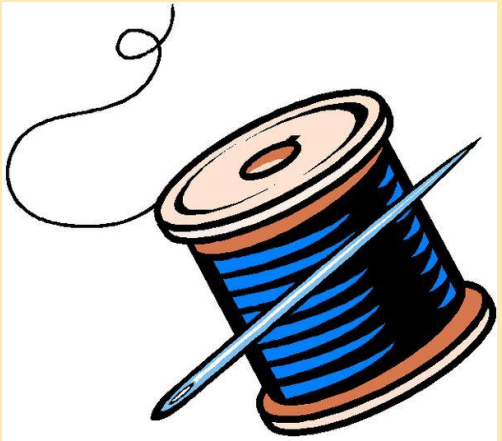

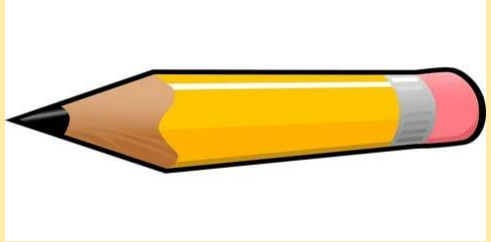

Начерти отрезок

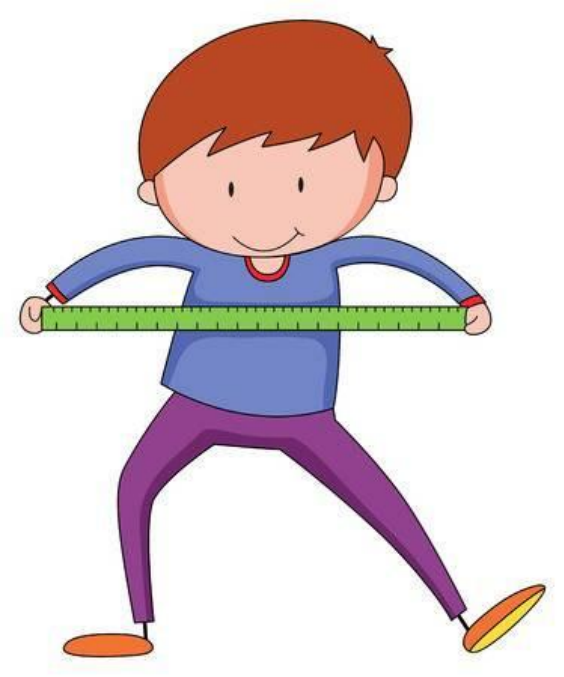

Длиной 30 мм

Длиной 50 мм

Длиной 6 см 5 мм

Состав чисел

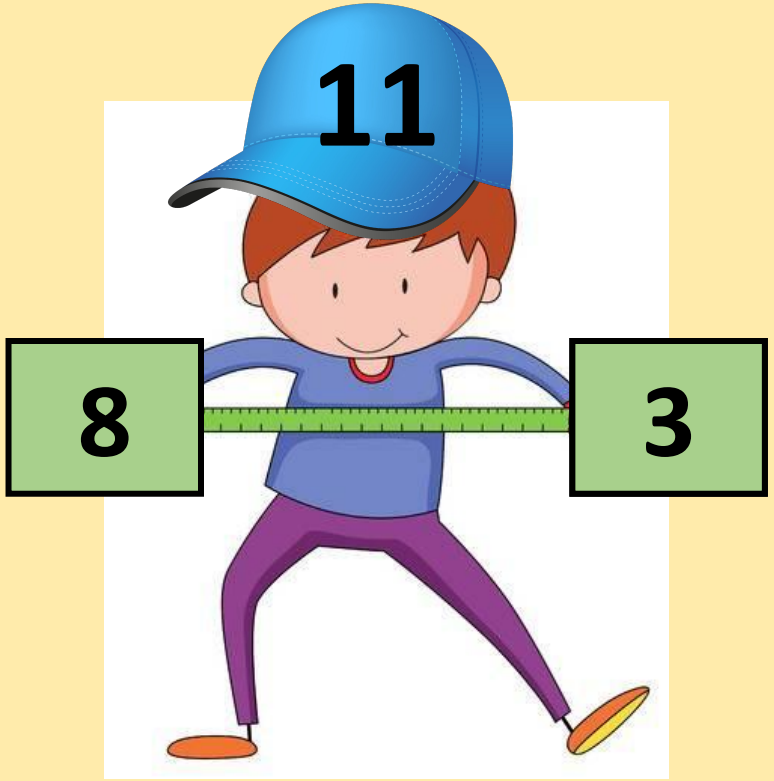

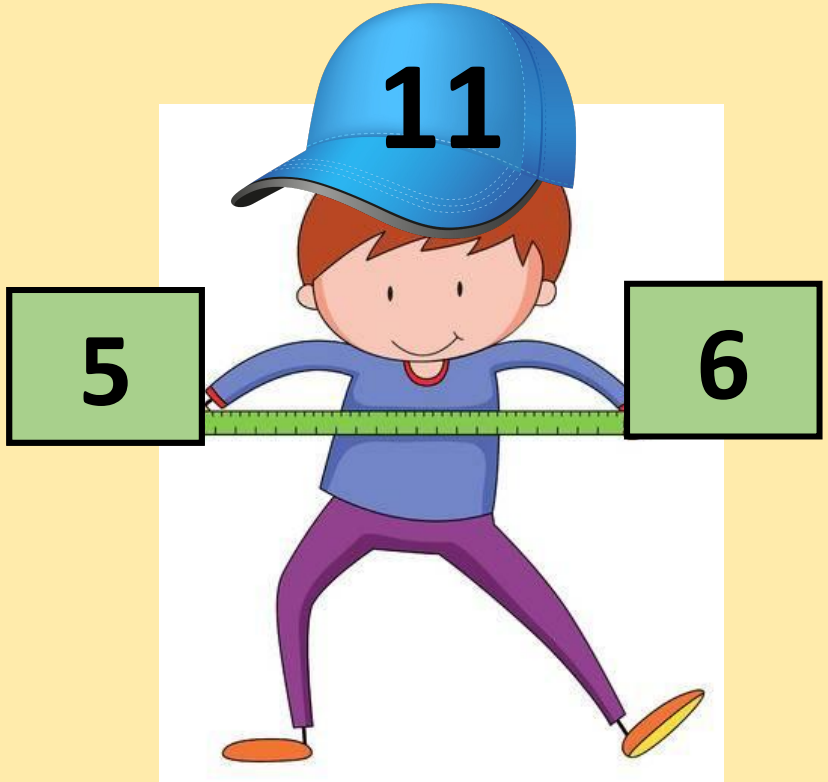

Состав чисел

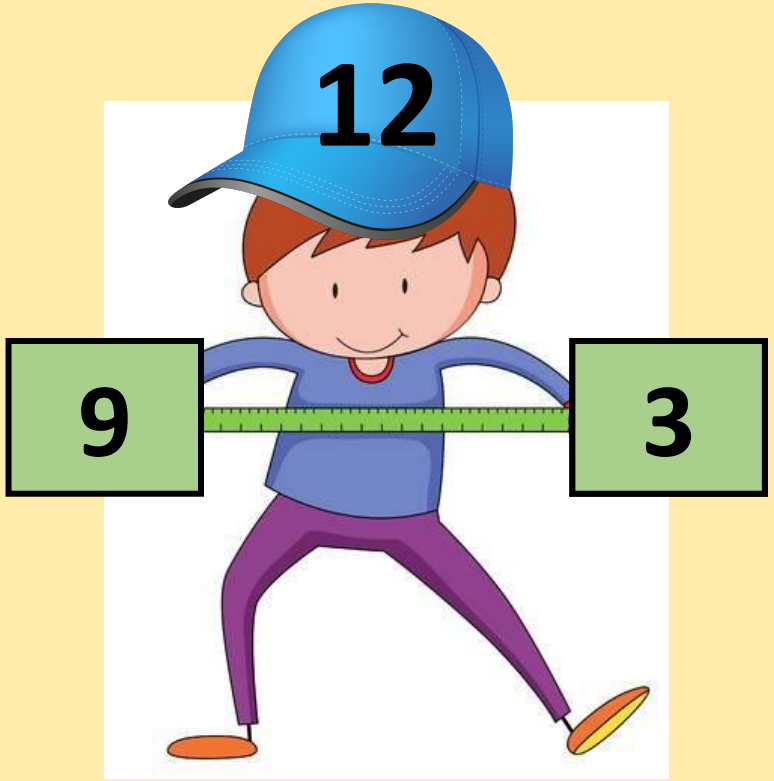

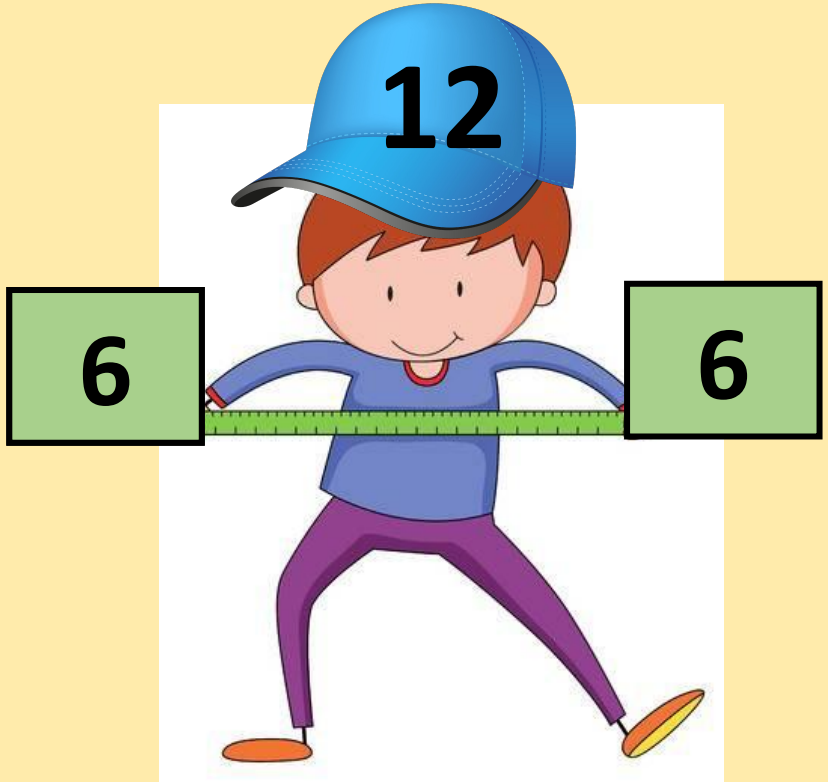

Состав чисел

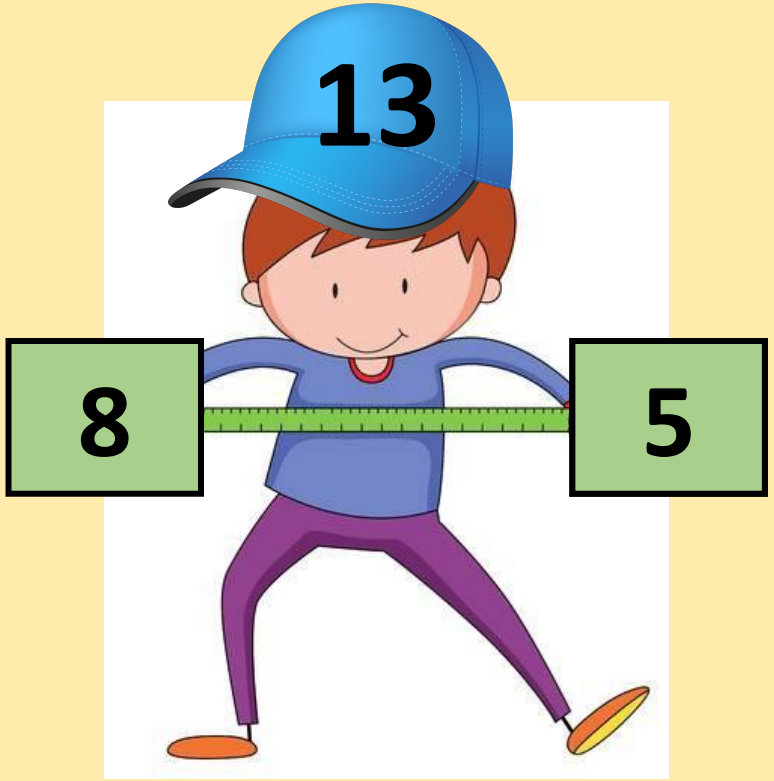

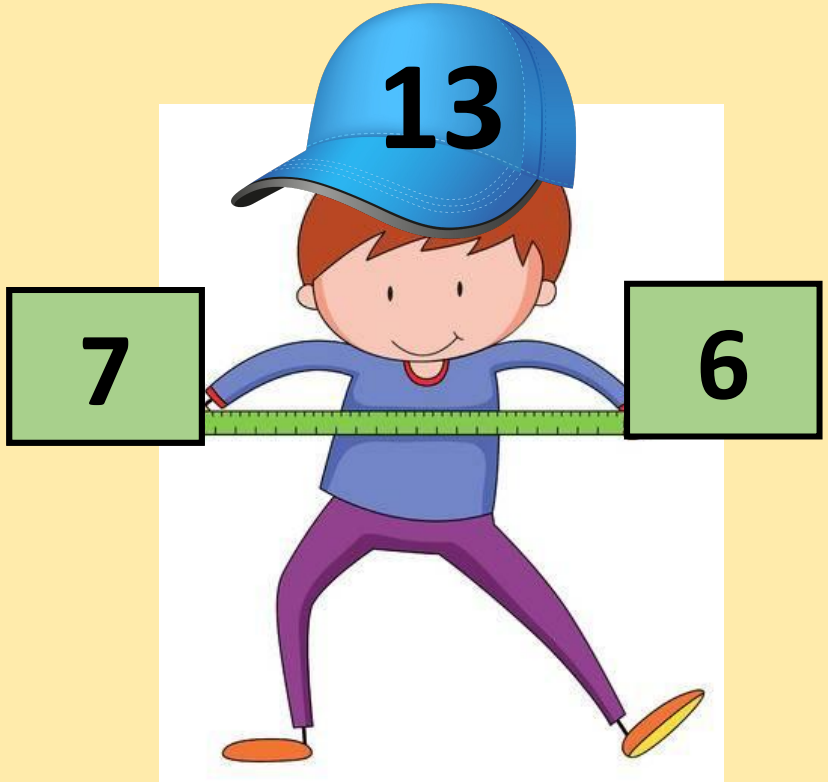

Задача

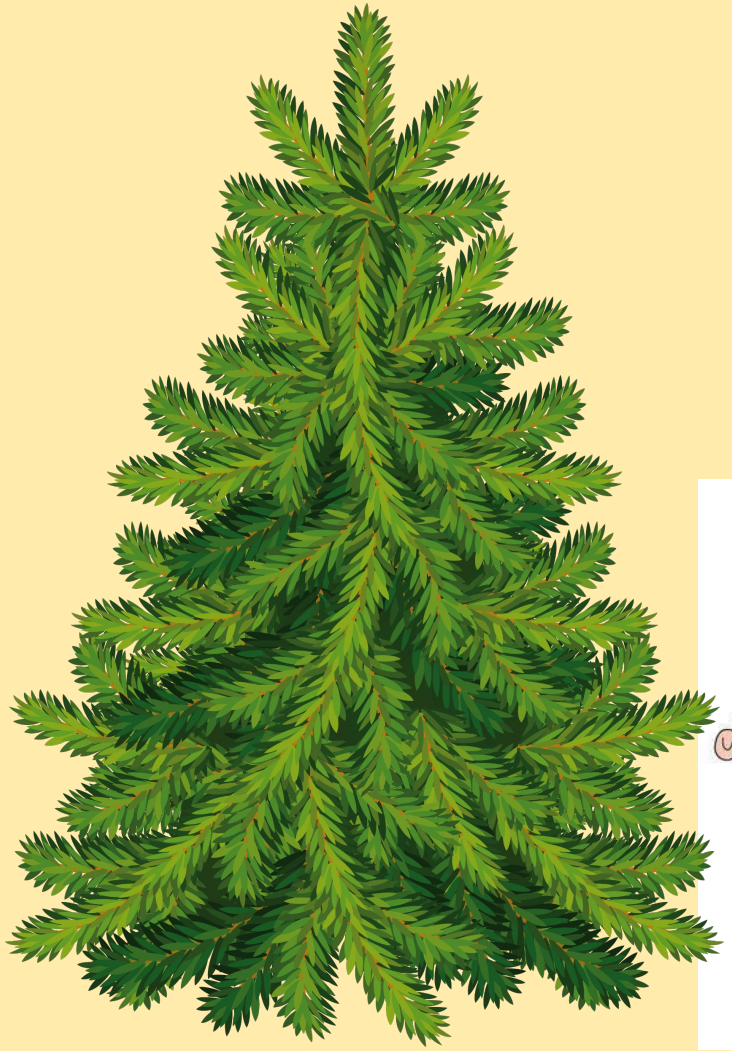

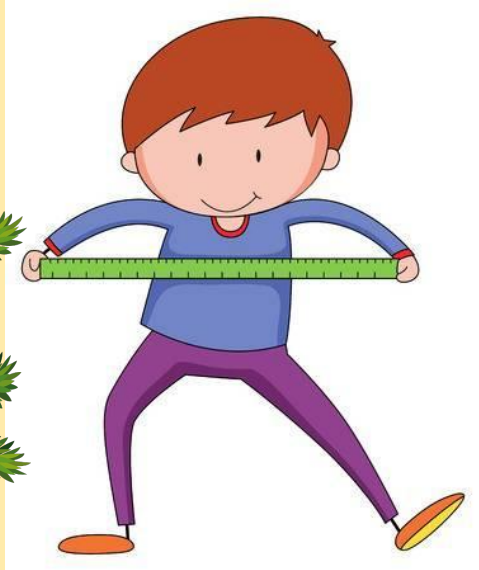

7 дм

20 см

9 дм

Вычисли

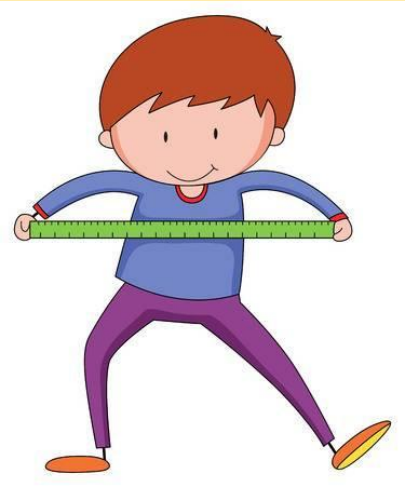

9 дес. – 4 дес.	5 дес.	6 дм – 20 см	2 дм
9 дм – 4 дм	5 дм	6 см - 20 мм	4 см
90 - 40	50	60 - 20	40

Самопроверка

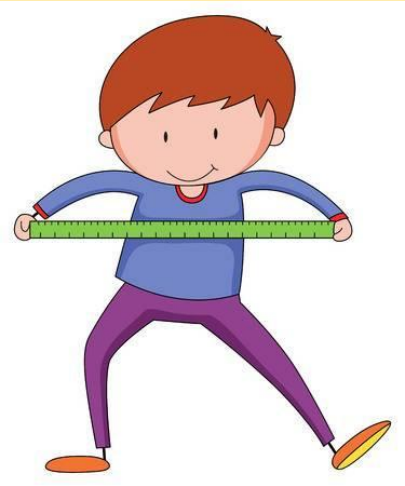

8 дес. – 6 дес.	2 дес.	5 дм – 20 см	30 см 3 дм
8 дм – 6 дм	2 дм	6 см - 40 мм	20 мм 2 см
90 - 30	60	60 - 40	20

Что длиннее?

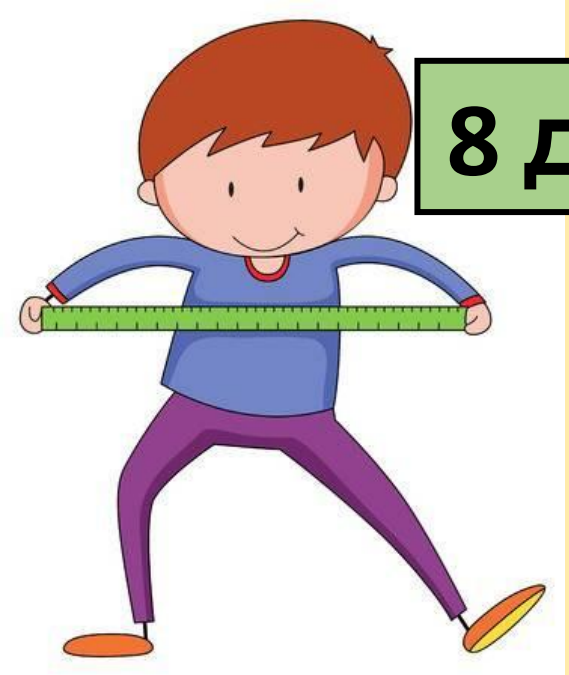

5 см каната	=	50 мм верёвки
70 мм нитки	<	8 см ленты
8 дм тесьмы	>	700 мм верёвки

Самооценка

Легко!

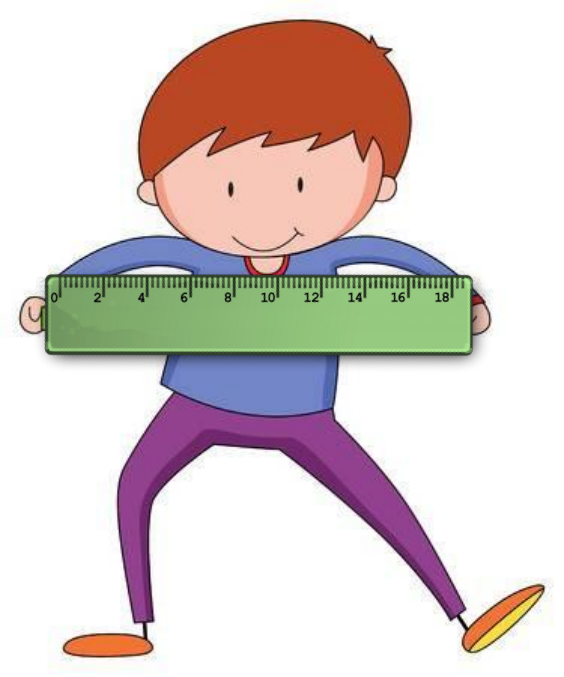

Сложно!

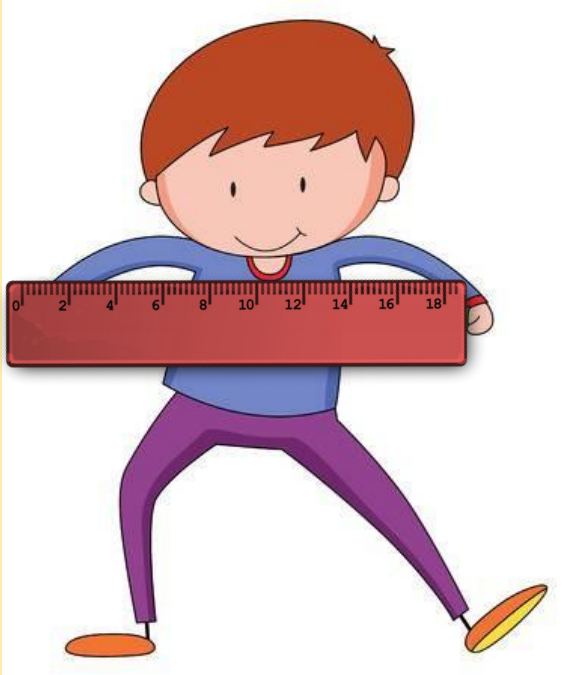

??????

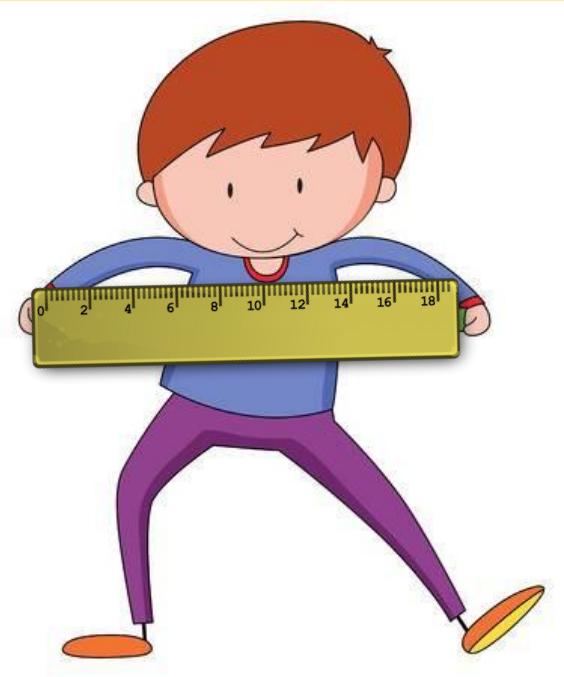

Итог урока

Мы познакомились …

Эта тема может пригодиться …

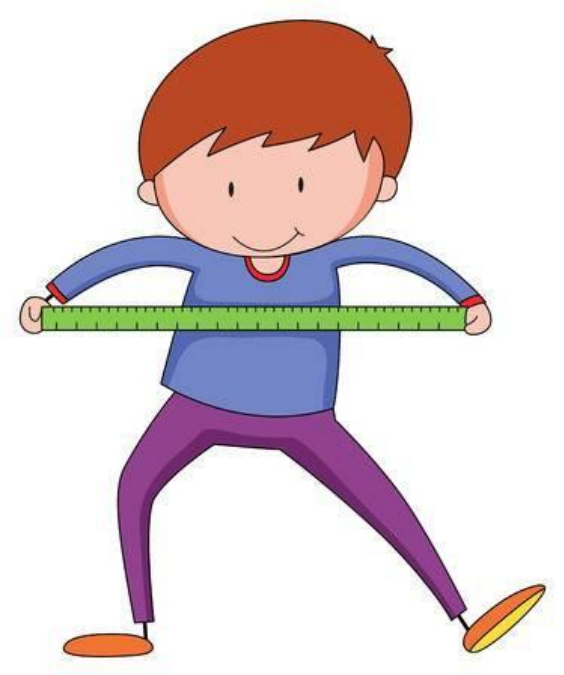