ПНШ 1 класс
математика

Вычитание. Знак -

МБОУ ОСОШ №3
Накарякова Светлана Анатольевна

Сколько конфет осталось в вазе после того, как из нее взяли одну конфету?

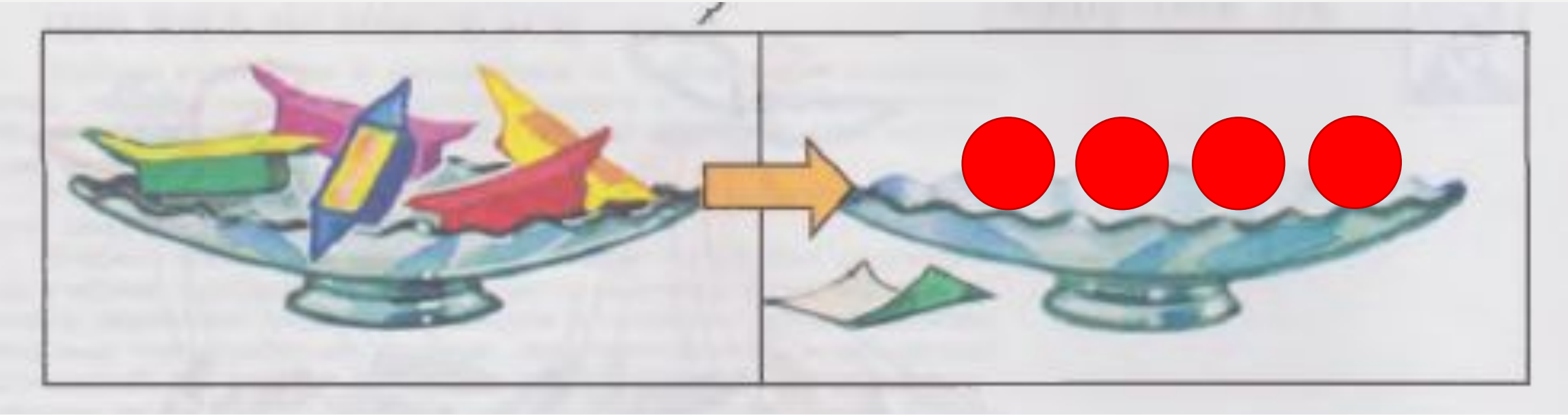

Составь рассказ по рисункам, используя числа 7,2 и 5

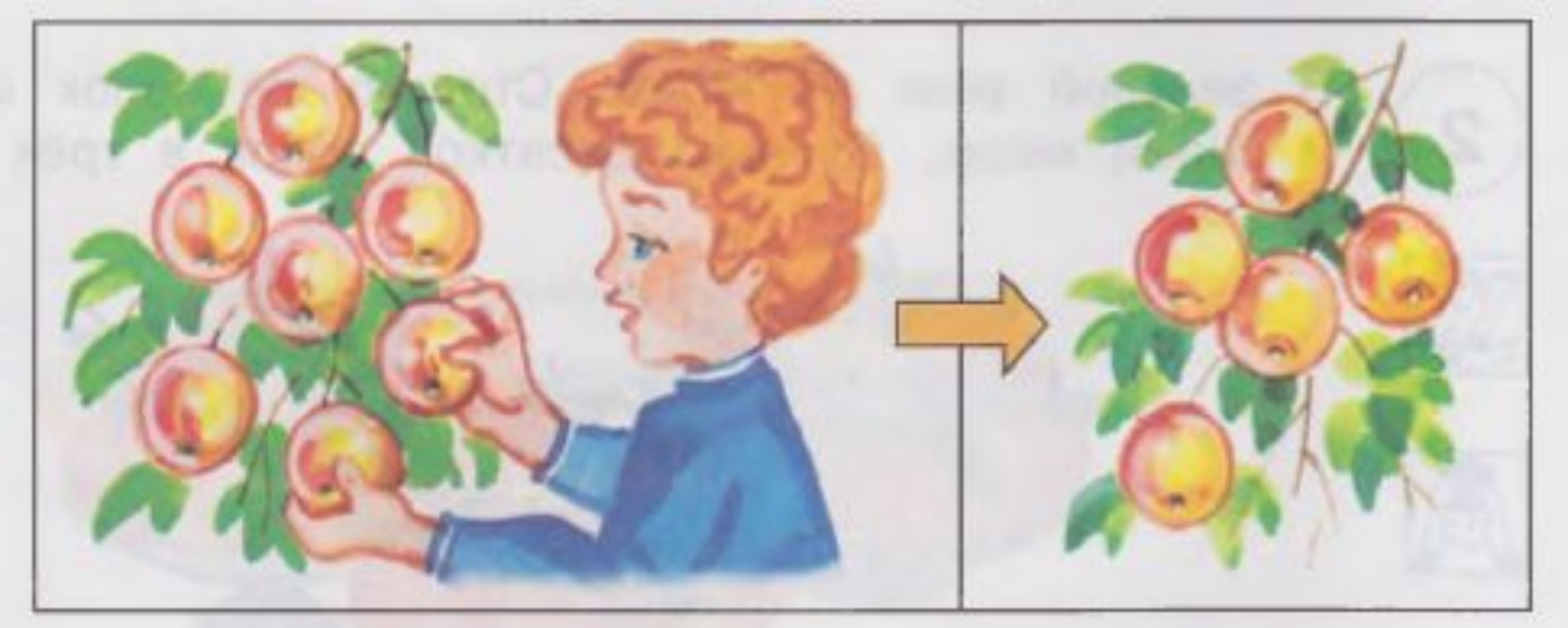

ВЫЧИТАНИЕ

7 – 2 = 5

Объясни, что обозначает каждый знак в этой записи

Рассмотри знак — . Этот знак называется МИНУС.
Он обозначает ВЫЧИТАНИЕ.
Прочитай запись, используя название знака вычитания.

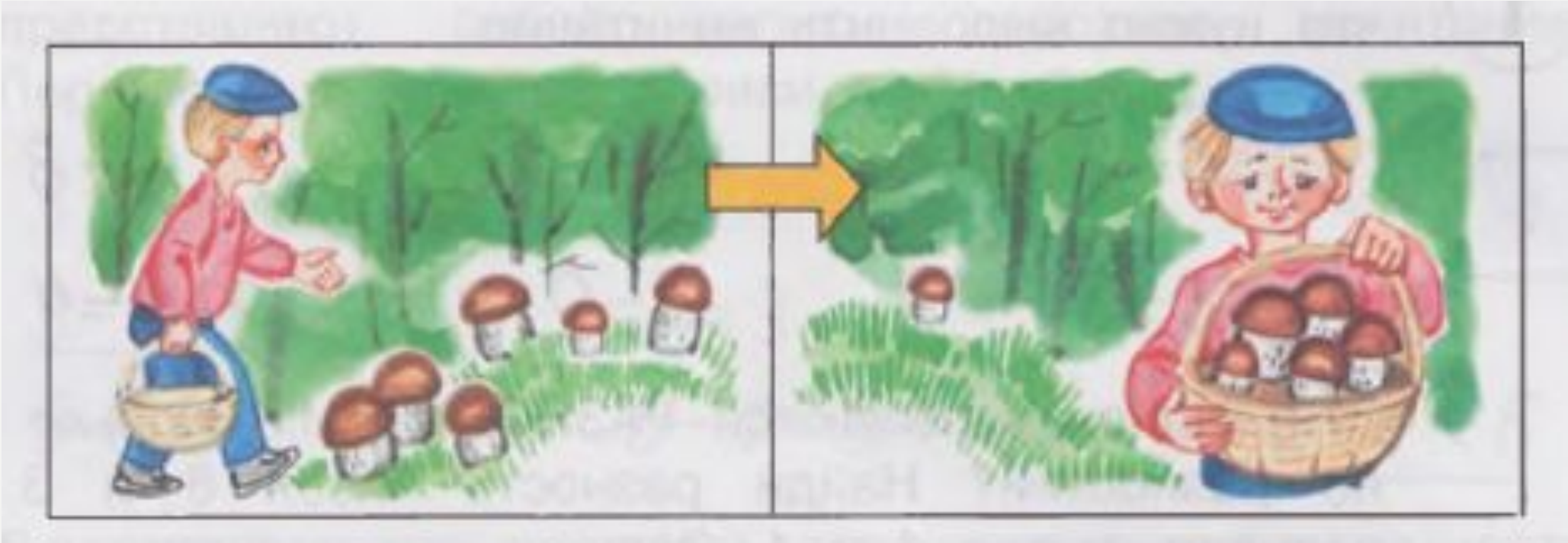

$$7 - 2 =$$

$$5$$

6 – 5 =

1

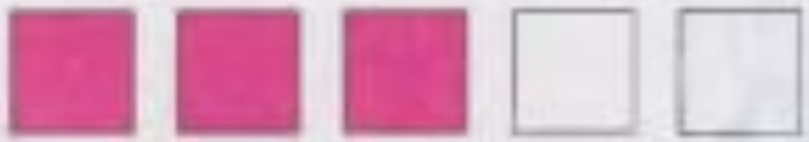

5 − 3 = 2

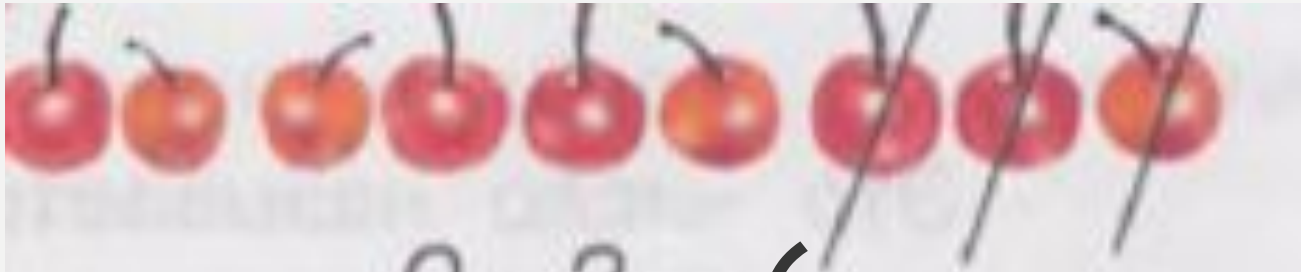

9 − 3 = 6

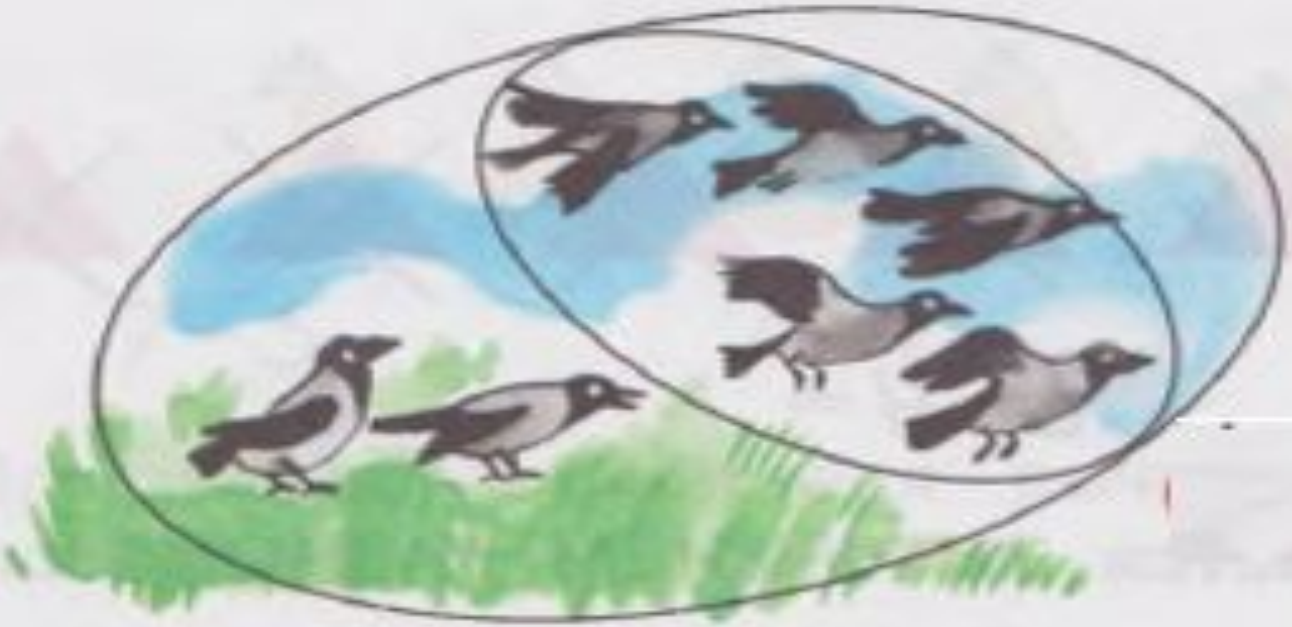

7 − 5 = 2

Придумай рассказ по математической записи к рисунку.

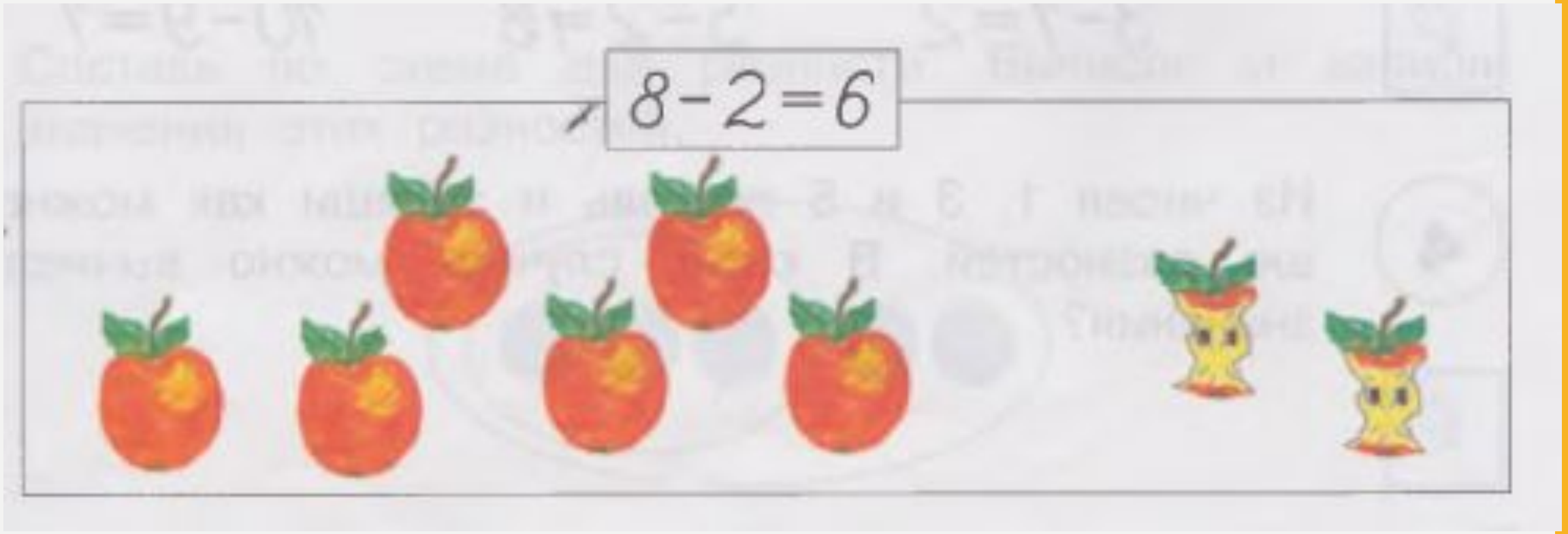

Рефлексия

- Я узнал …
- Я понял …
- Я смог …
- Меня удивило …
- Мне хочется …

Самооценка

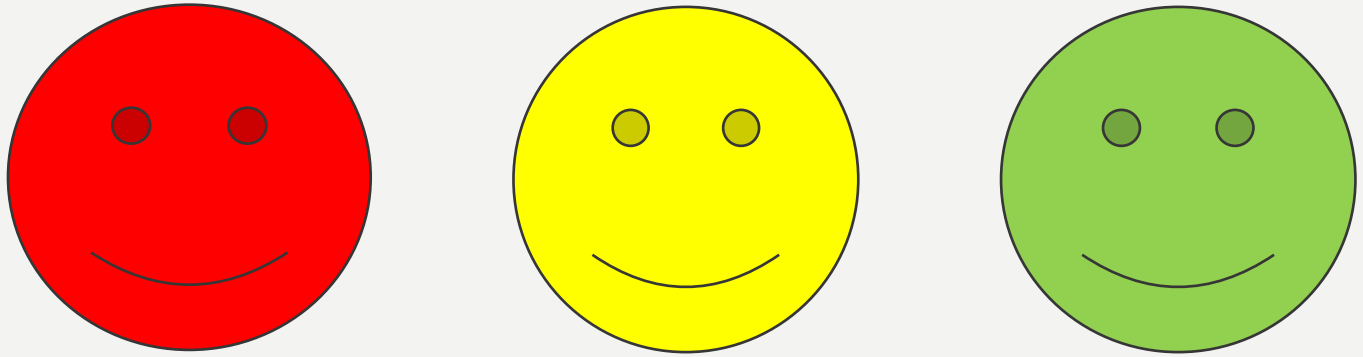

Молодцы, дети, вы сегодня очень хорошо поработали