ПНШ 1 класс
математика

Десяток и единицы

МБОУ ОСОШ №3
Накарякова Светлана Анатольевна

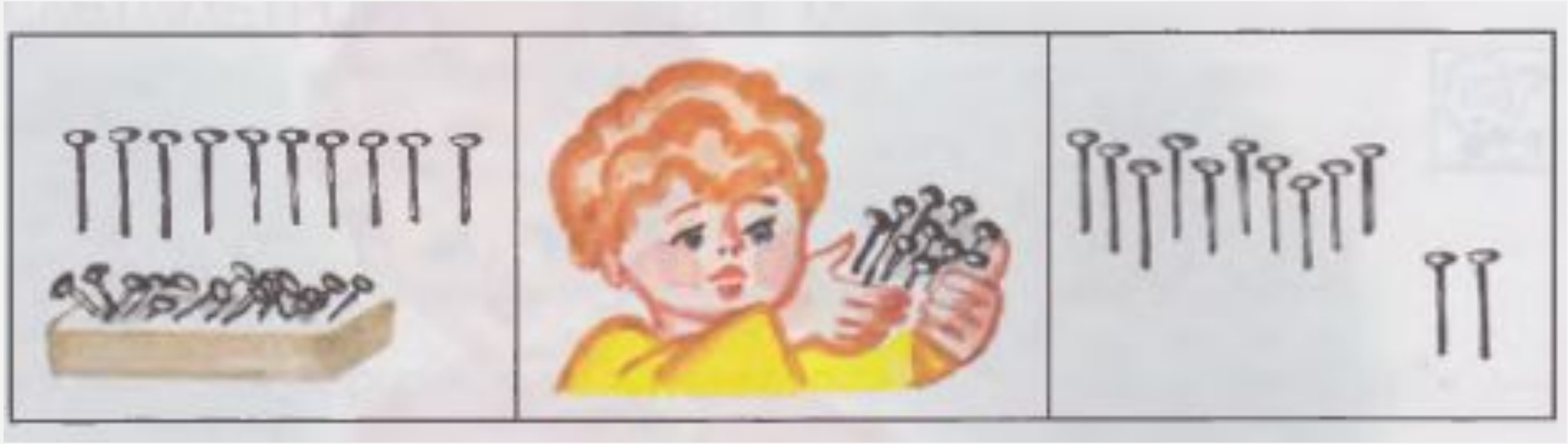

I

2

10 + 2 = __ __

12

1 - десяток

2 - единицы

Число 12 – Двузначное

Найди рисунок, на котором изображено 12 палочек.

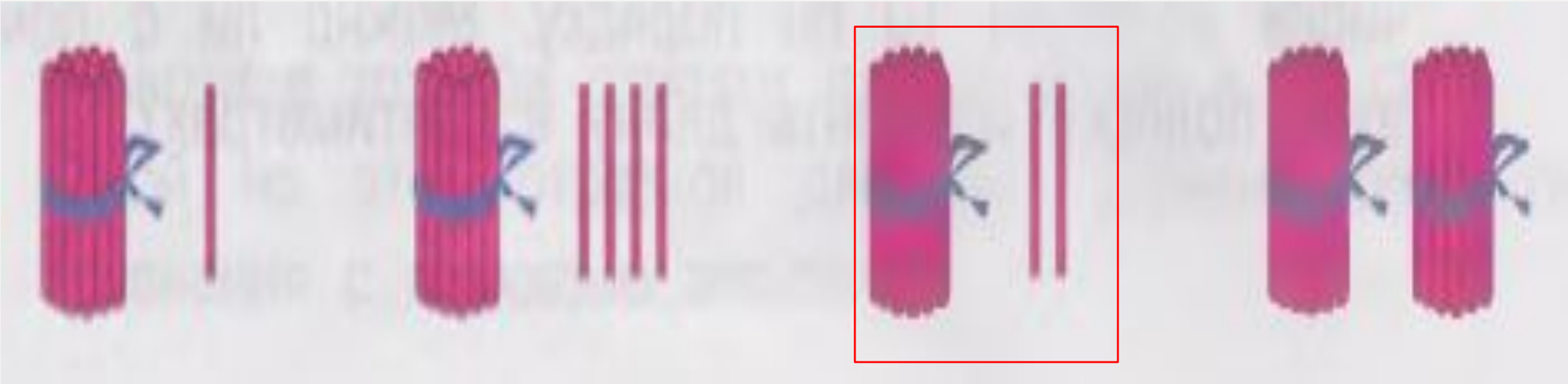

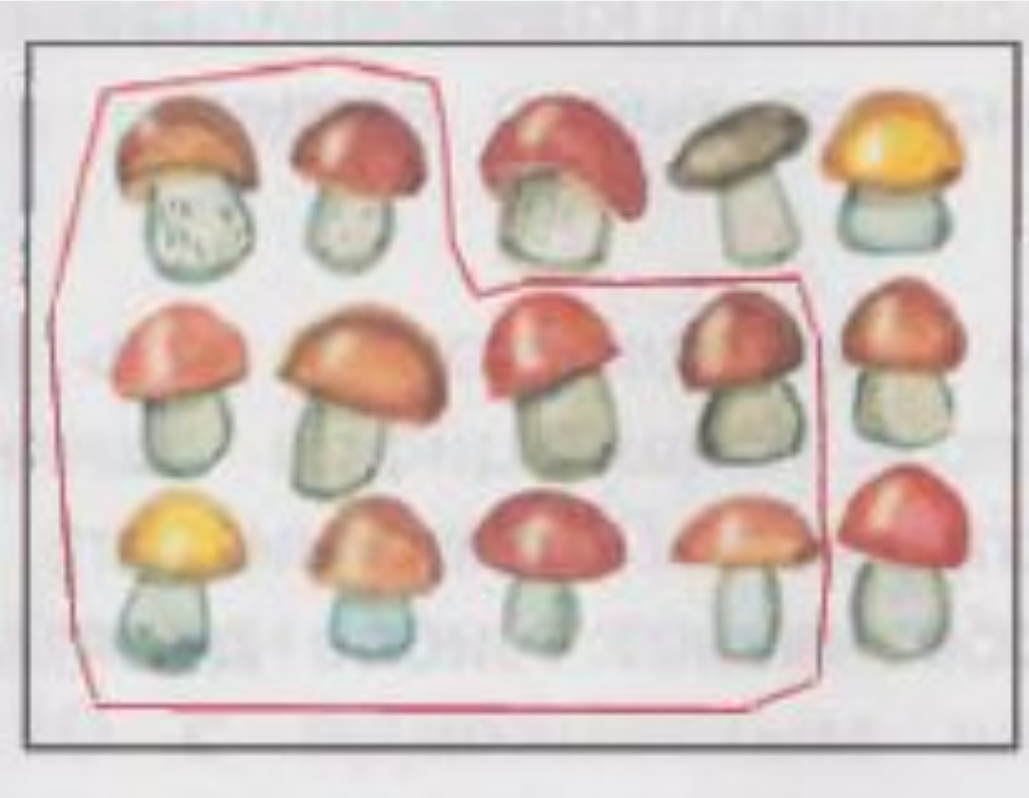

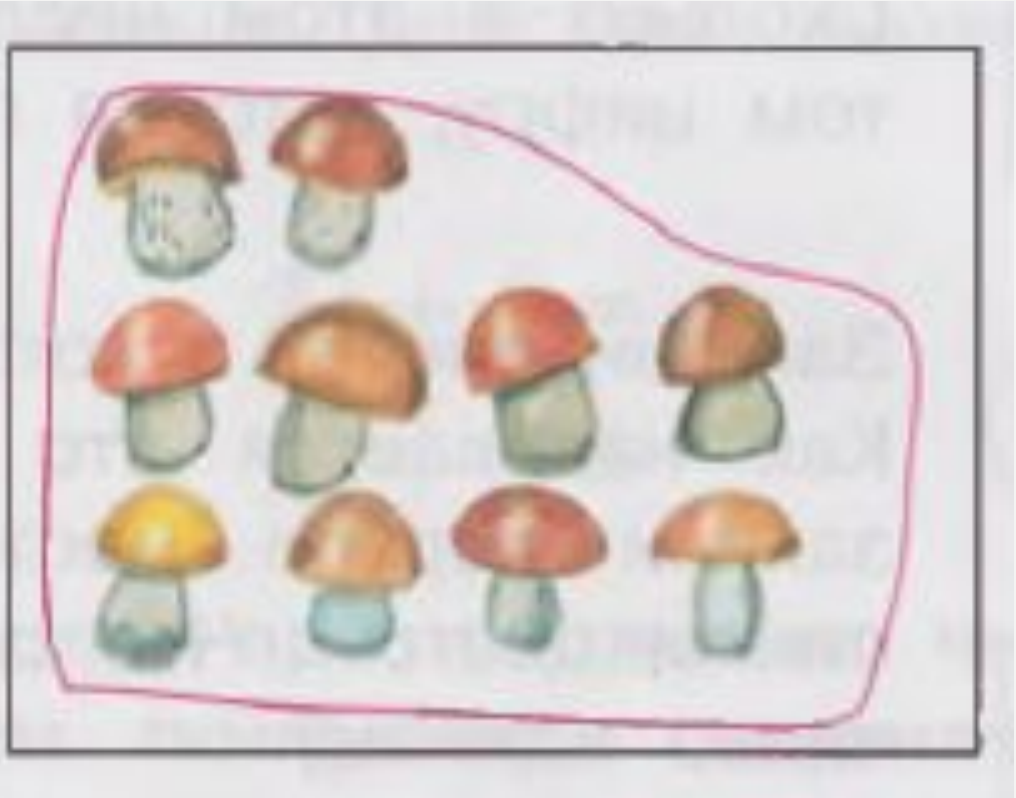

I

5

1 – десяток 5 -

I

0

1 – десяток 0 -

Запишите по порядку все двузначные числа, в которых 1 десяток

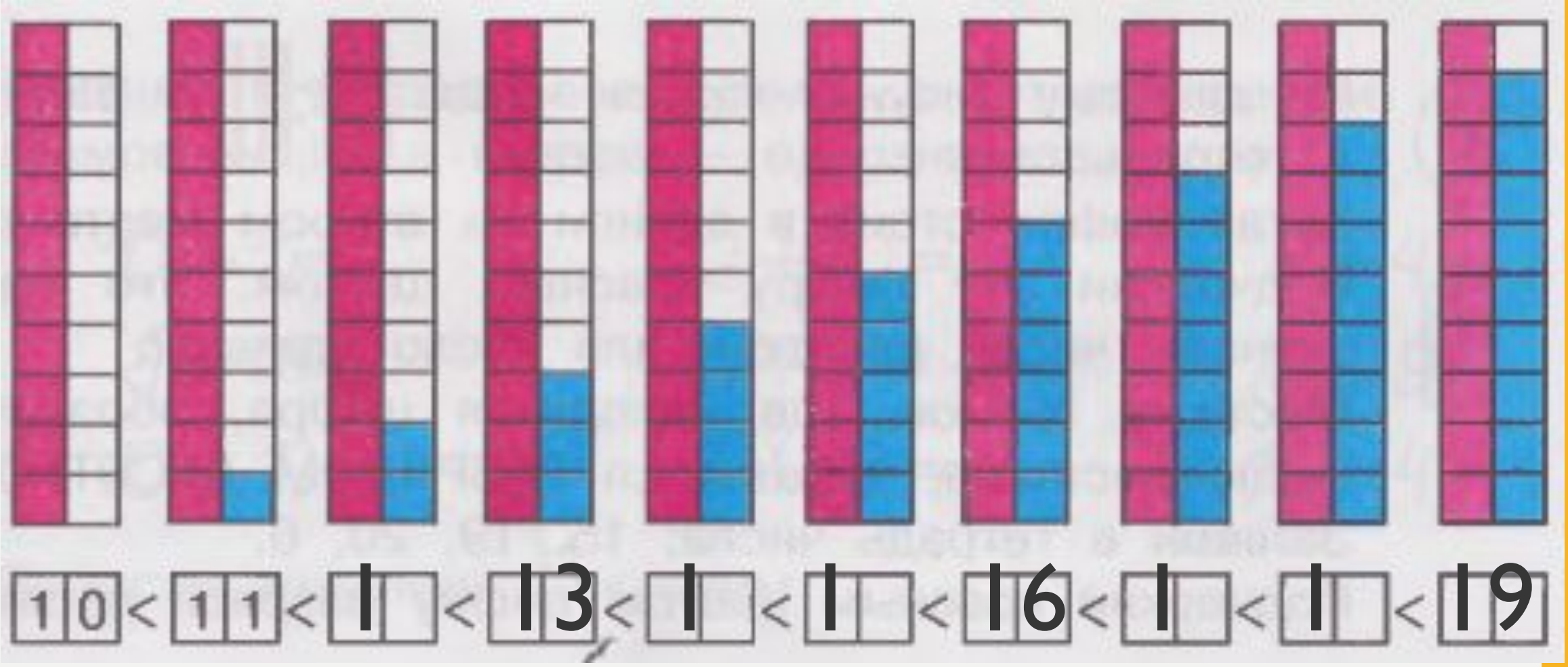

Эти числа называются так:

10 — ДЕСЯТЬ
11 — ОДИННАДЦАТЬ
12 — ДВЕНАДЦАТЬ
13 — ТРИНАДЦАТЬ
14 — ЧЕТЫРНАДЦАТЬ

15 — ПЯТНАДЦАТЬ
16 — ШЕСТНАДЦАТЬ
17 — СЕМНАДЦАТЬ
18 — ВОСЕМНАДЦАТЬ
19 — ДЕВЯТНАДЦАТЬ

Рефлексия

- Я узнал …
- Я понял …
- Я смог …
- Меня удивило …
- Мне хочется …

Самооценка

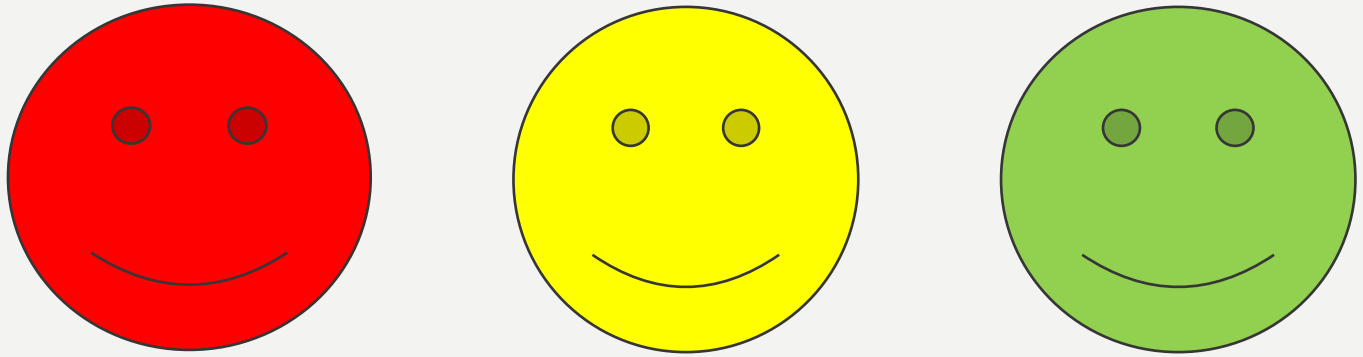

Молодцы, дети, вы сегодня очень хорошо поработали