Презентация по математике

Урок 1.21 Решение задач

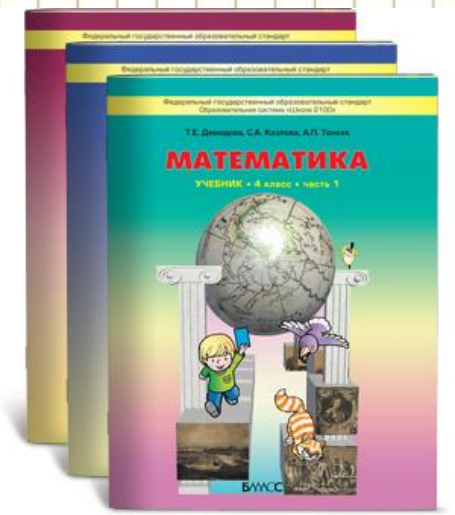

4 класс

Школа 2100

Выполнила: учитель начальных классов

Гридина Ольга Николаевна

2014 год

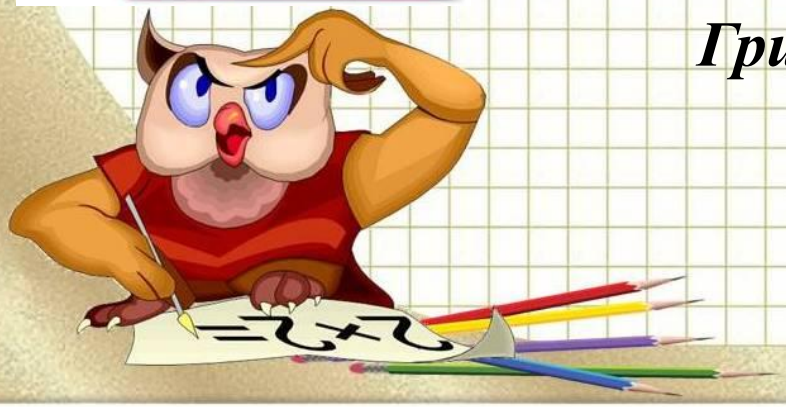

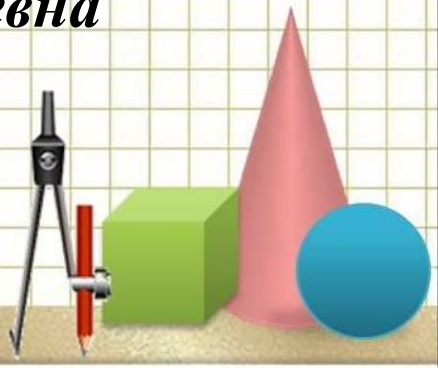

Цель урока:

- Закреплять понятие дроби;
- Продолжать учиться решать задачи с дробями;
- Закреплять навыки счета;

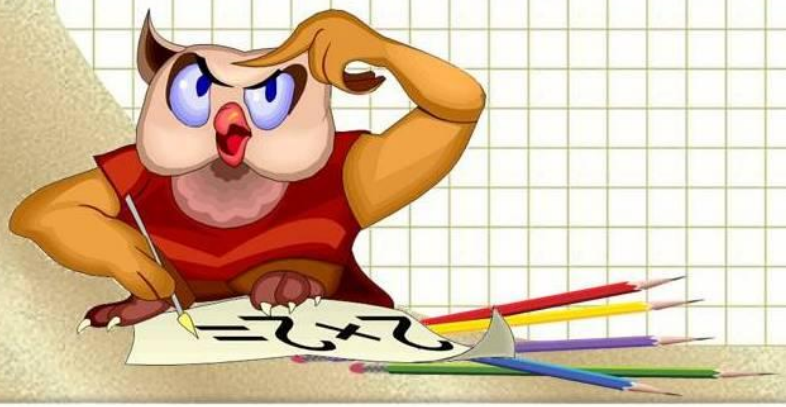

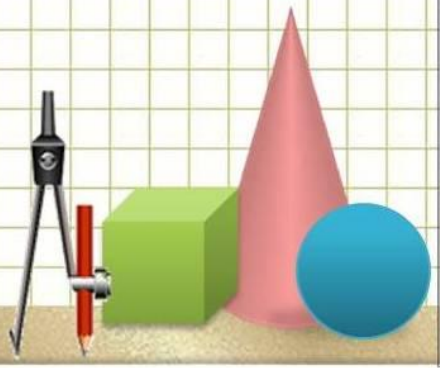

Девиз урока:

- Скажем: «Здравствуйте» друг другу
- И посмотрим на столы
- Всё, что нужно принесли?
- А теперь тихонько сели,
- На меня все посмотрели.
- Начинаем наш урок,
- Думаю, пойдет он впрок.

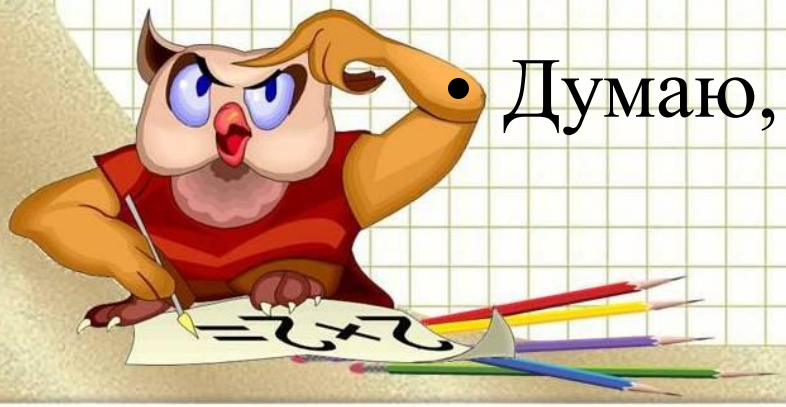

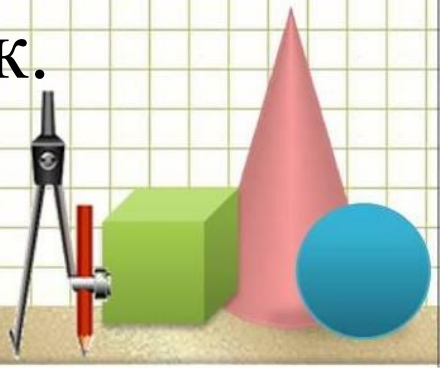

Устный счет

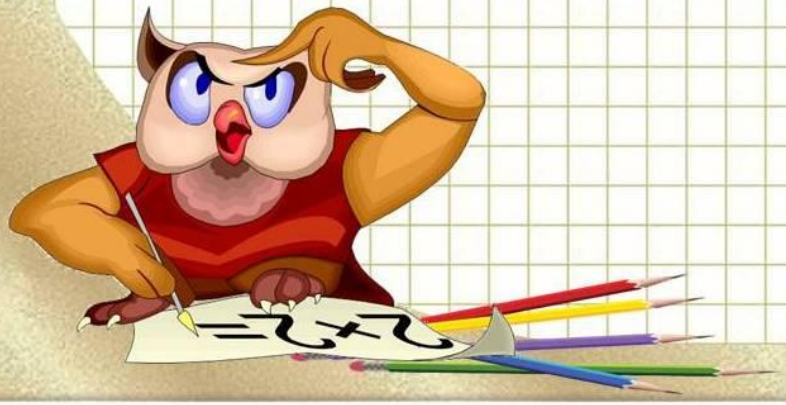

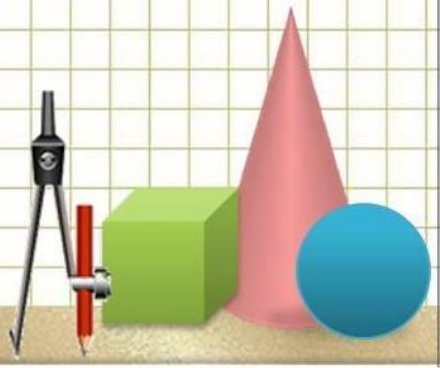

- **Определите выражение, значение которого нельзя записать натуральным числом:**
- а) 12 + 34
- б) 75 х 10
- в) 3 : 123
- г) 68 - 12

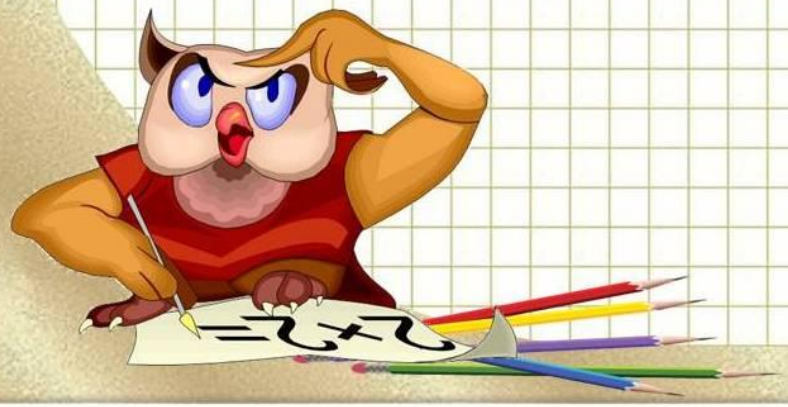

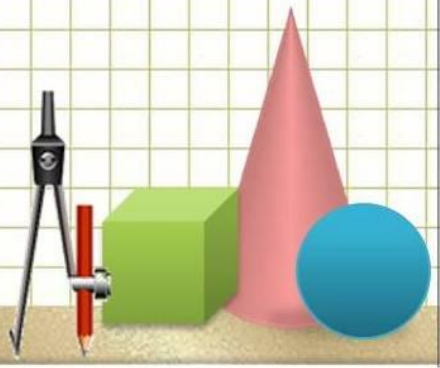

- Запишите обыкновенной дробью:
- а) шесть двадцатых;
- б) пять семнадцатых;
- в) тридцать восемь сороковых;
- г) сто шесть девятисотых.
-

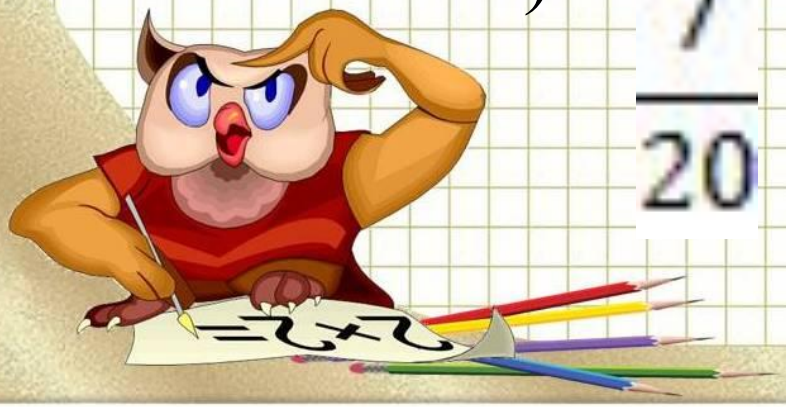

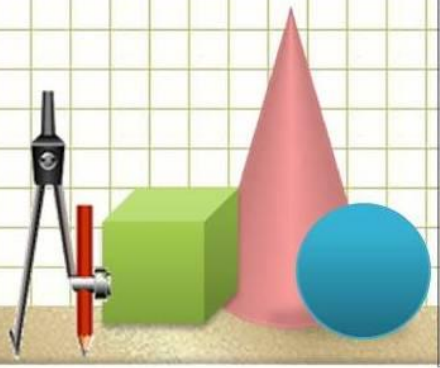

- Сколько минут содержится:
- а) $\frac{1}{12}$

б) $\frac{1}{5}$

в) $\frac{7}{20}$

Физминутка для глаз!

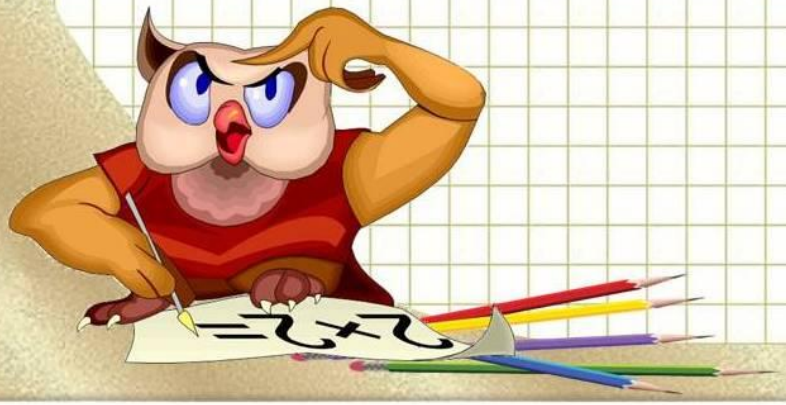

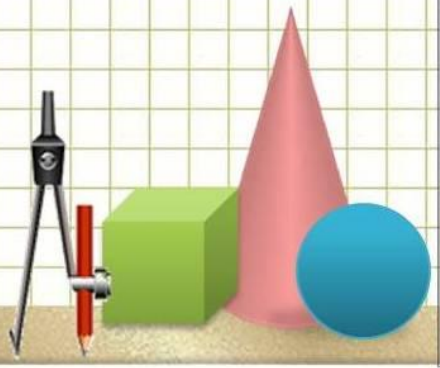

На уроке математики :

•

Учитель был ужасно удивлён:
«Ты все задачи смог решить, Антон?!»
«А что вам показалось удивительным?
Я просто стал **примерным** и
решительным!»

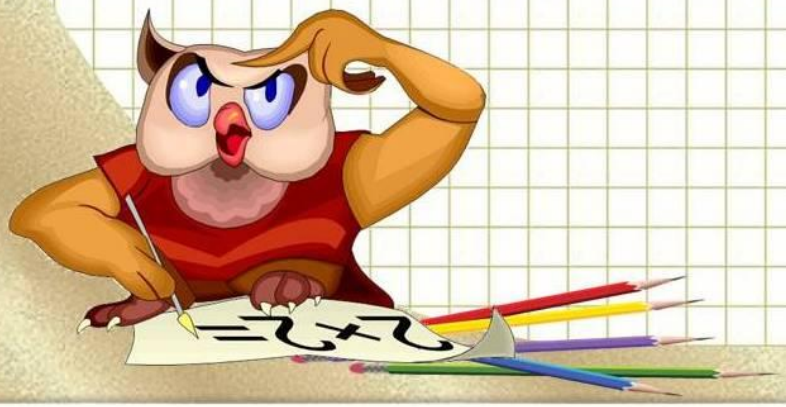

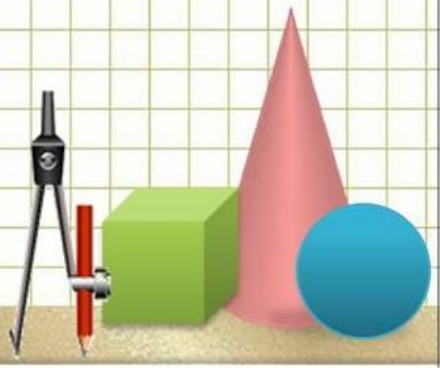

1 Решите задачи.

а)

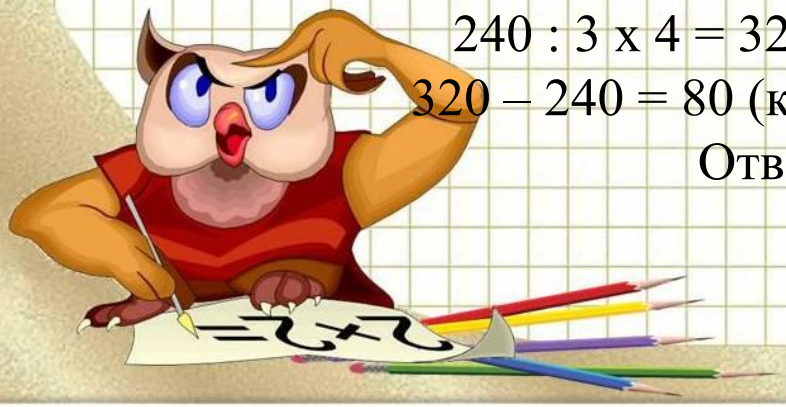

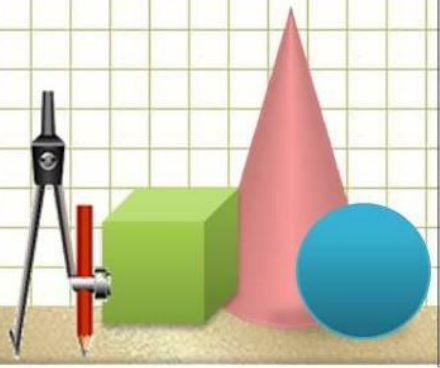

Автобус выехал в Углич в 8 часов утра и ехал четыре часа со скоростью 60 км/ч. За это время было пройдено $\frac{3}{4}$ всего расстояния. С какой скоростью автобус проехал оставшуюся часть пути, если в Углич экскурсанты прибыли ровно в час того же дня?

Найдем какое расстояние проехал автобус
4 х 60 = 240 (км) – проехал автобус.
Узнаем сколько ему нужно проехать.
240 : 3 х 4 = 320 (км) – расстояние.
320 – 240 = 80 (км) осталось проехать.
Ответ: 80 км.

в)

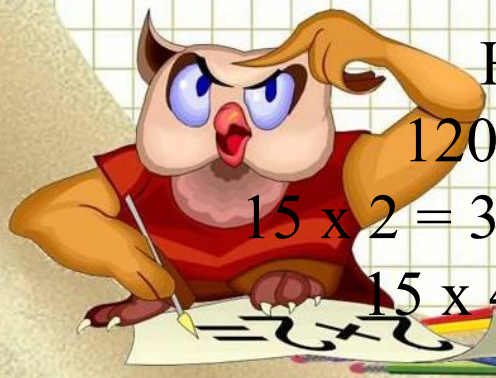

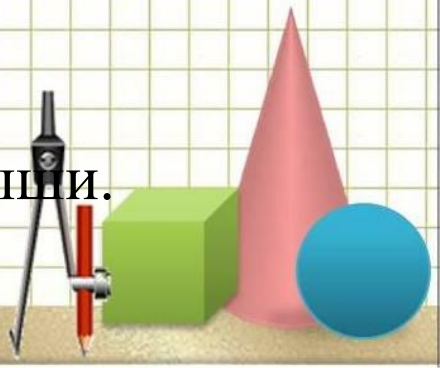

В Мышкине ребята побывали в трёх музеях: музее ремёсел, музее Мыши и краеведческом. В первом и втором музеях по два зала, а в краеведческом – 4, и в каждом из этих залов экскурсия проходила за одно и то же время. Сколько времени провели ребята в каждом музее, если всего они пробыли там 120 минут?

Решение:

Посчитаем, сколько всего залов

2+2+4 = 8 (з.)

Найдем время в одном зале.

120 : 8 = 15 (мин.) – в одном зале.

15 х 2 = 30 (мин.) – в музее ремесел и Мыши.

15 х 4 = 60 (мин.) – в краеведческом.

Ответ: 30 минут, 60 минут.

4

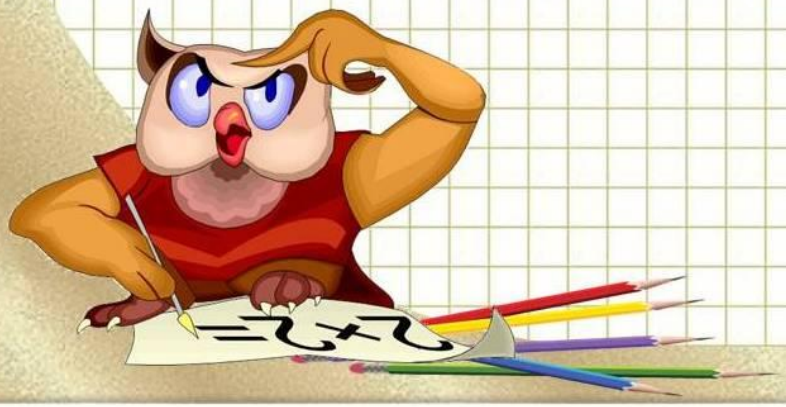

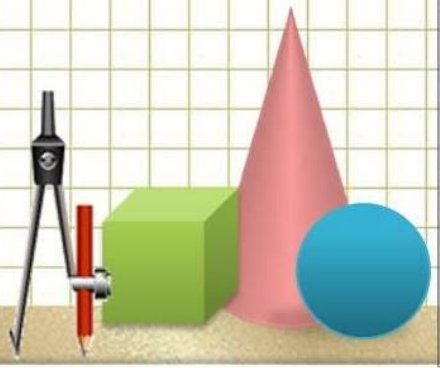

В сувенирной лавке остались сувениры только по 60 руб. и по 30 руб. Ребята купили 4 сувенира. Чему может быть равна стоимость этой покупки?

4 сувенира по 30 рублей – всего 120 рублей.
3 сувенира по 60 рублей и 1 сувенир по 30 рублей – всего 210 рублей.
3 сувенира по 30 рублей и 1 сувенир по 60 рублей – всего 150 рублей.
2 сувенира по 60 рублей и 2 сувенира по 30 рублей – всего 180 рублей.
4 сувенира по 60 рублей – всего 240 рублей.

б)

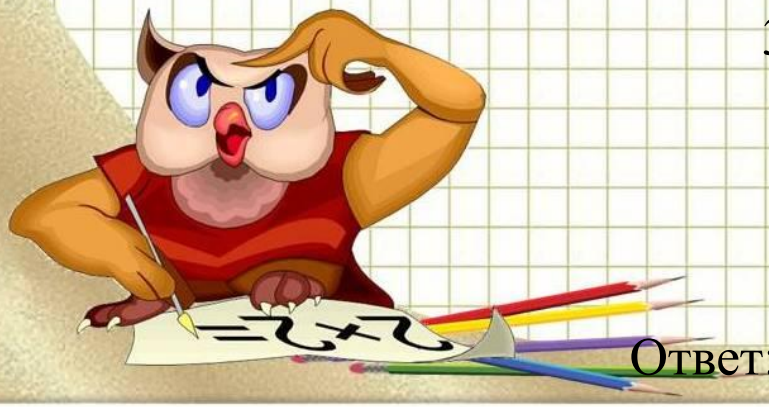

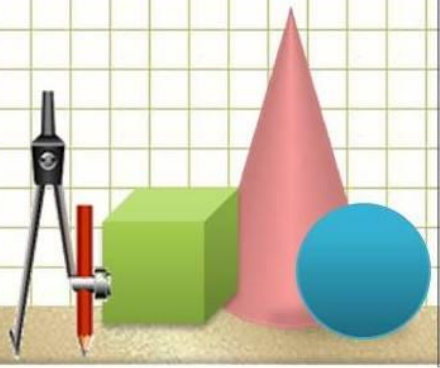

Рядом с Угличем расположен старинный торговый городок Мышкин. Экскурсия по этому городку занимает в 3 раза меньше времени, чем по Угличу. Сколько часов продлится экскурсия по Мышкину, если она на 240 минут короче экскурсии по Угличу?

Решение:

Пусть х часов длится экскурсия по г. Мышкину,

Тогда по Угличу длится 3 х *х,*

Составляем уравнение:

3 * х = х + 240,

3х – х = 240,

2х = 240,

х = 240 : 2,

х = 120 (мин.)

Ответ: 120 минут = 2 часа.

РЕФЛЕКСИЯ

- **Если понравился урок: это было актуально, полезно, интересно – покажите зеленую карточку.**
- **Если вас это не тронуло – покажите желтую.**

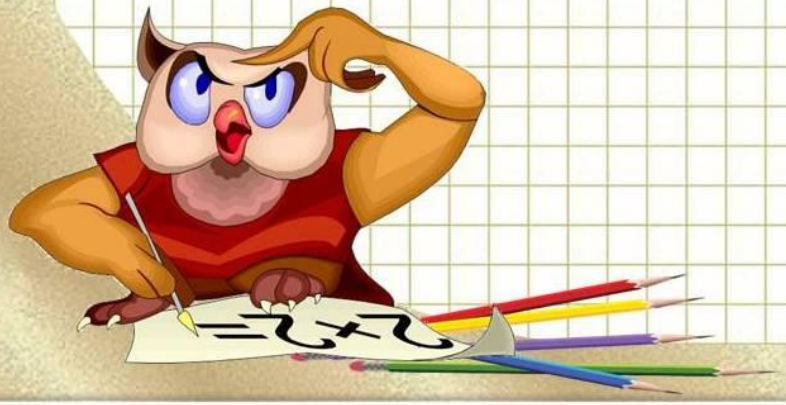

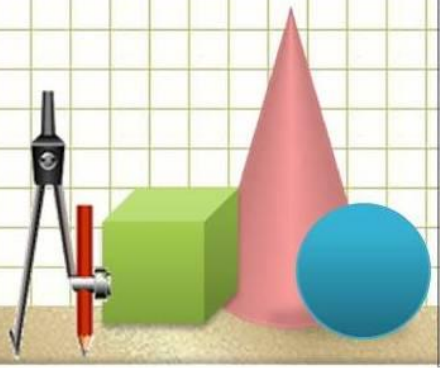

Спасибо за внимание!

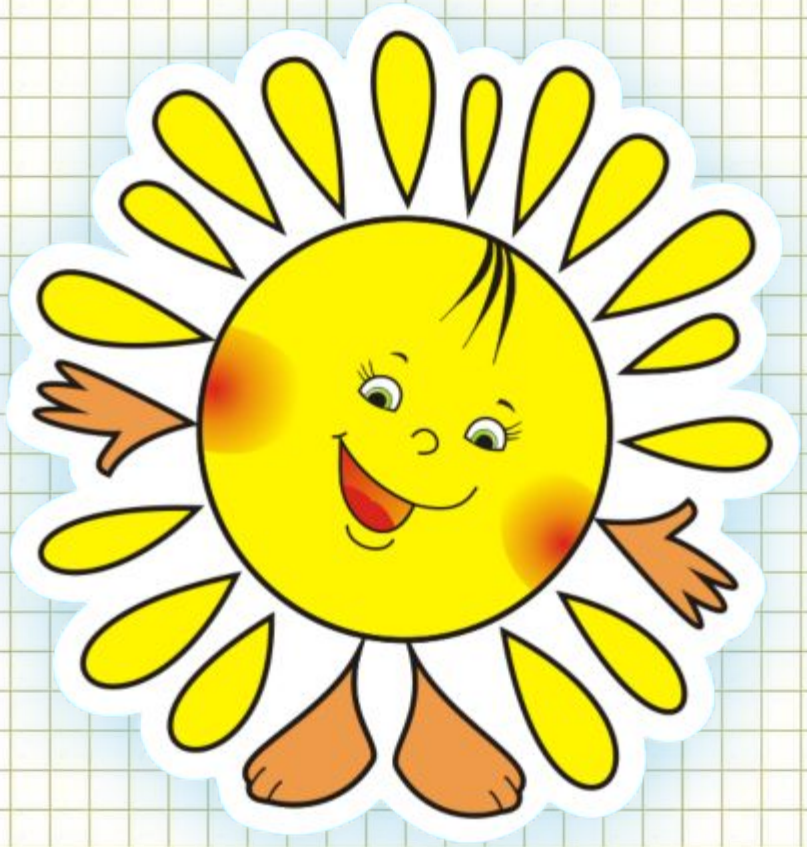

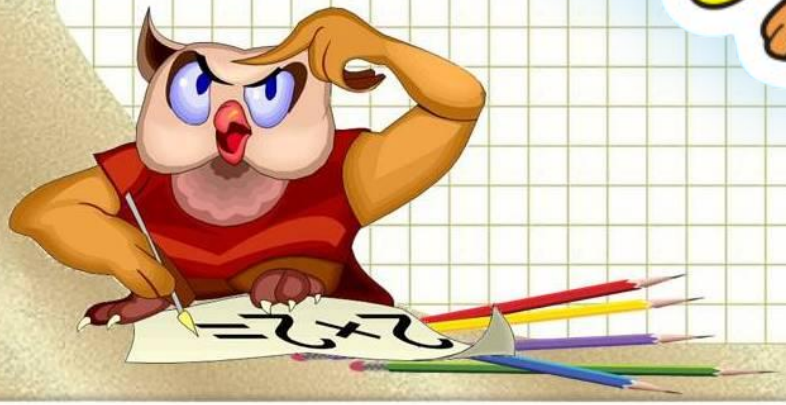

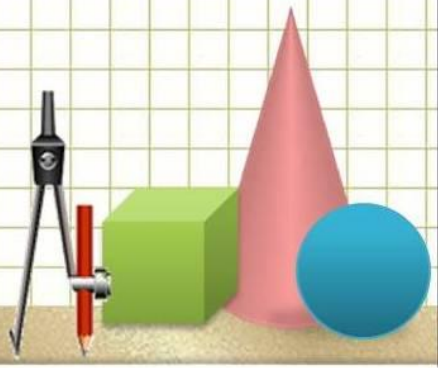