Математика

Слагаемое	3	62	52	785	448	1017
Слагаемое	4	20	24	179	75	7175
Сумма	7	82	76	964	523	8192

Какое правило нужно знать, чтобы заполнить пропуски?

37 + 85 + 115

49 + 275 + 51

827 + 406 + 594

499 + 697 + 303

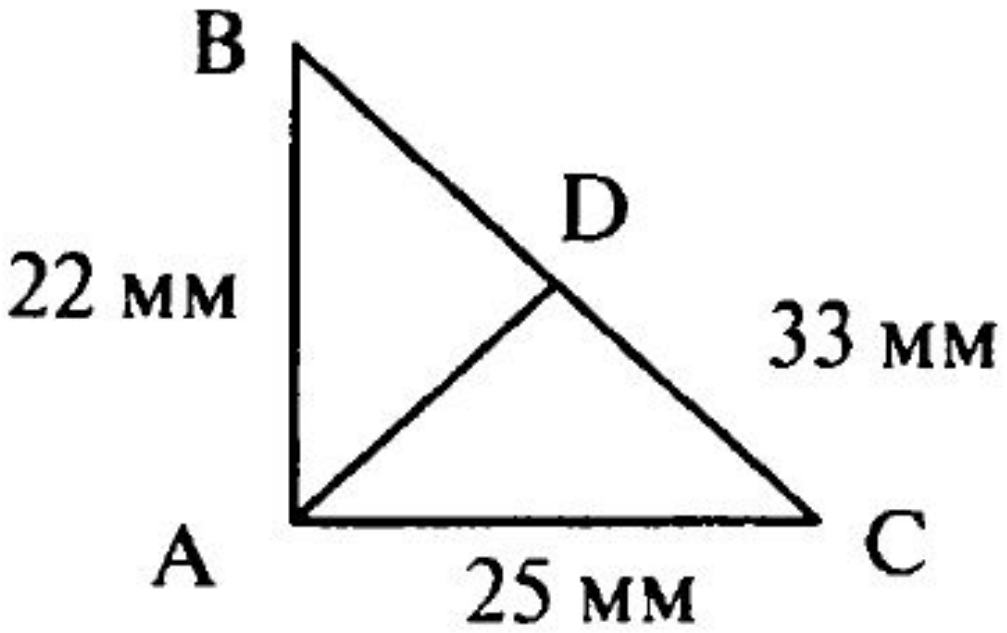

Назовите прямые углы.

За день завод перерабатывает 15.000 т свеклы. Сколько завод переработает за 10 дней?

Ширина стола 3 метра, длина 5 метров. Какая площадь у этого стола?

42-……=36 ….-45=85

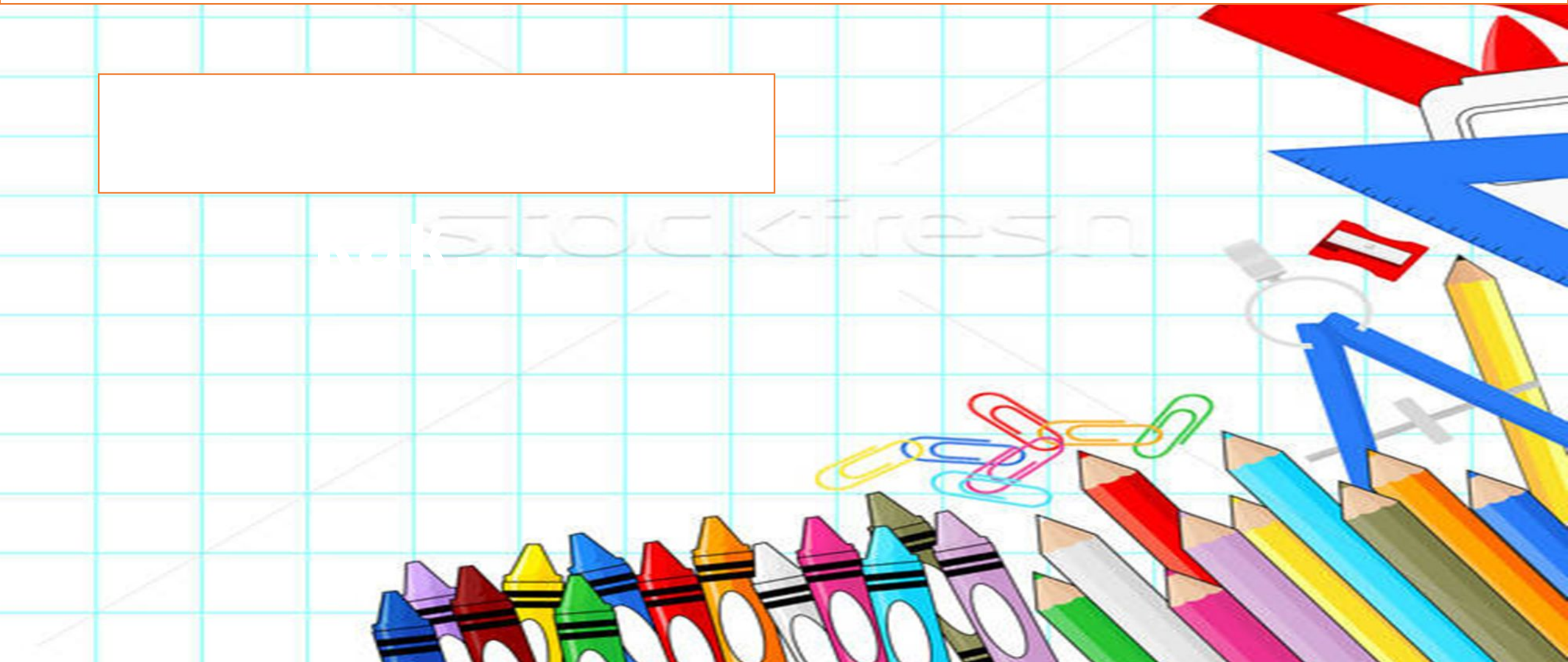

В.=ум.+р. **Ум.=р-в.**