Математика

(990-90):100*9 990-40+25*7*4 1000:(1000*1)-1

12*5+(85-72:3)

13*(10+2)=13*10+13*2 15*(10*2)=15*10*2

(20+5)*4=20+5*4 72:(8*3)=72:8*3

На борту корабля 23 моряка и 870 пассажиров. Сколько потребуется лодок для эвакуации, если в одну лодку можно вместить 8 человек?

Ферма имеет прямоугольную форму, со сторонами 22 м и 5 м. Она занимает 6 часть от площади участка. Чему равна площадь участка?

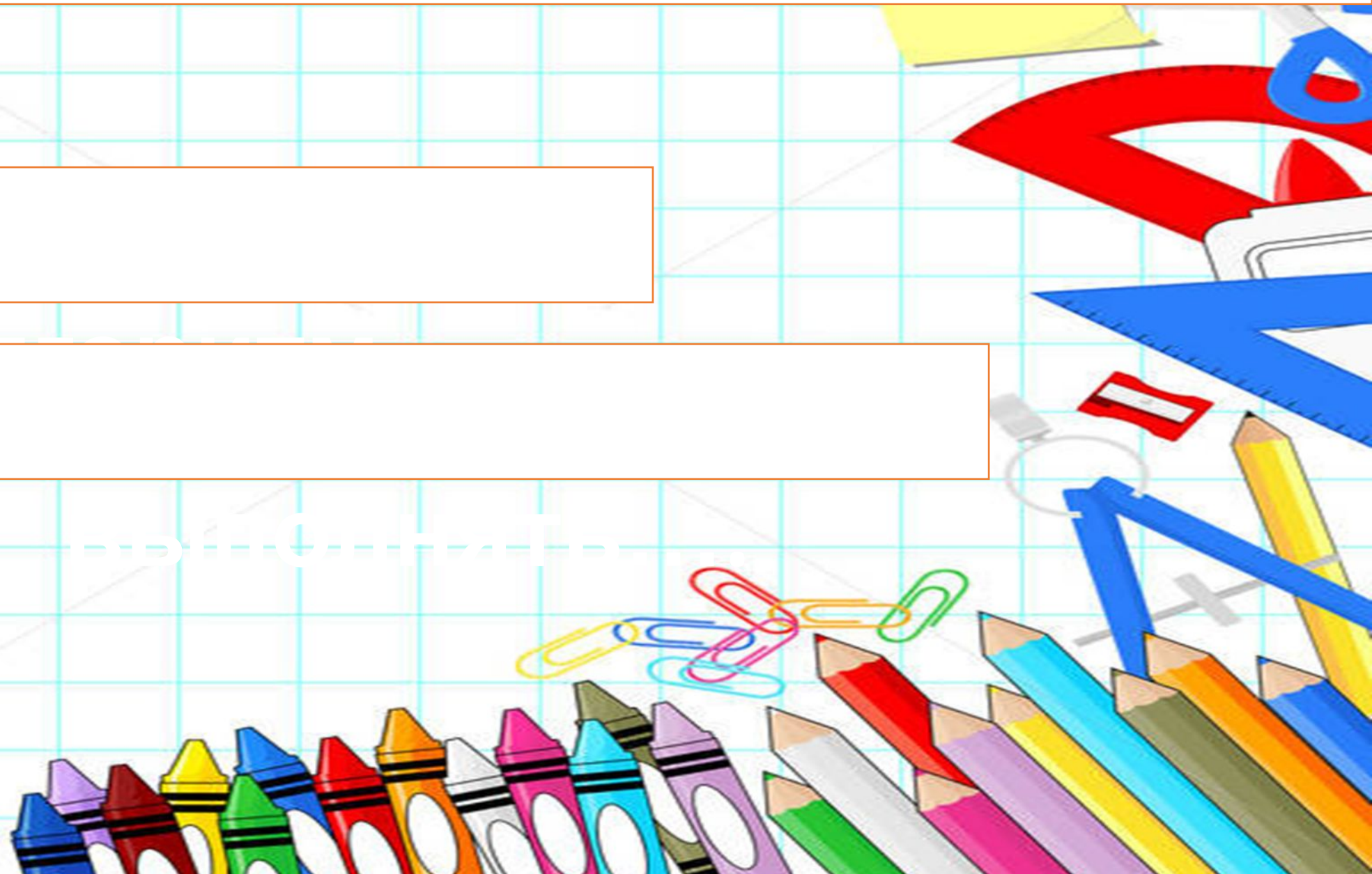

В сад привезли 492 саженца березы. Было решено высадить ее на 82 улицах. Сколько берез будет посажено на каждой улице?