Математика

75*20 44*17 35*70 41*19 24*18 69*80 74*11

25*50 56*12 502*40 69*80 74*80 41*40 52*40

59:7 68:4 63:10 502:10 6210:100 52004:10

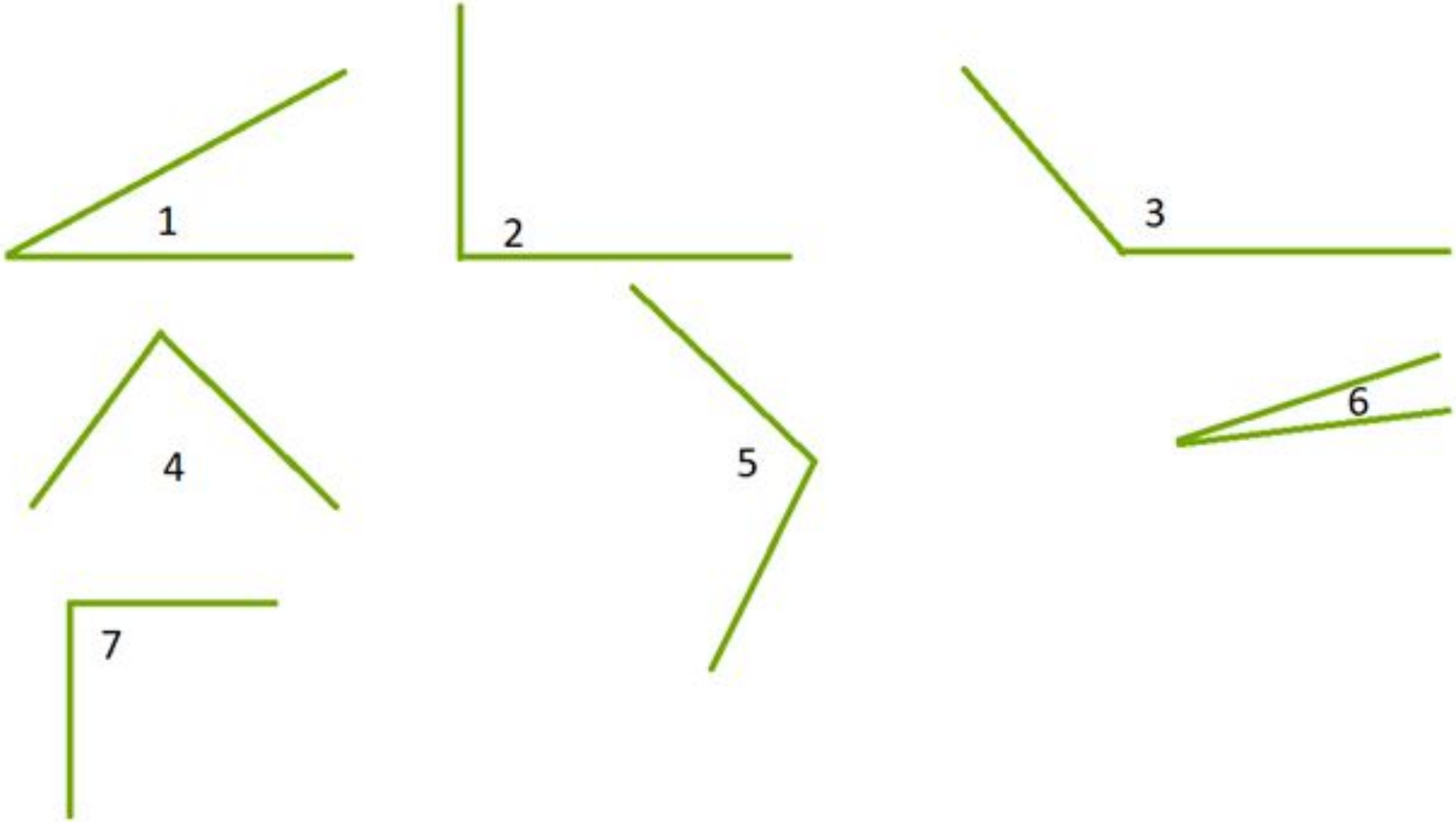

Четвертая часть отрезка равна 18 см. Найдите его длину.

1
2
3
4
5
6
7

Когда в Москве 12 часов утра, в Норильске 16 часов утра. Какое время будет в Москве, когда в Норильске будет 19.40?

На судне 842 пассажира. Сколько нужно шлюпок для спасения пассажиров, если в одну помещается 90 человек?

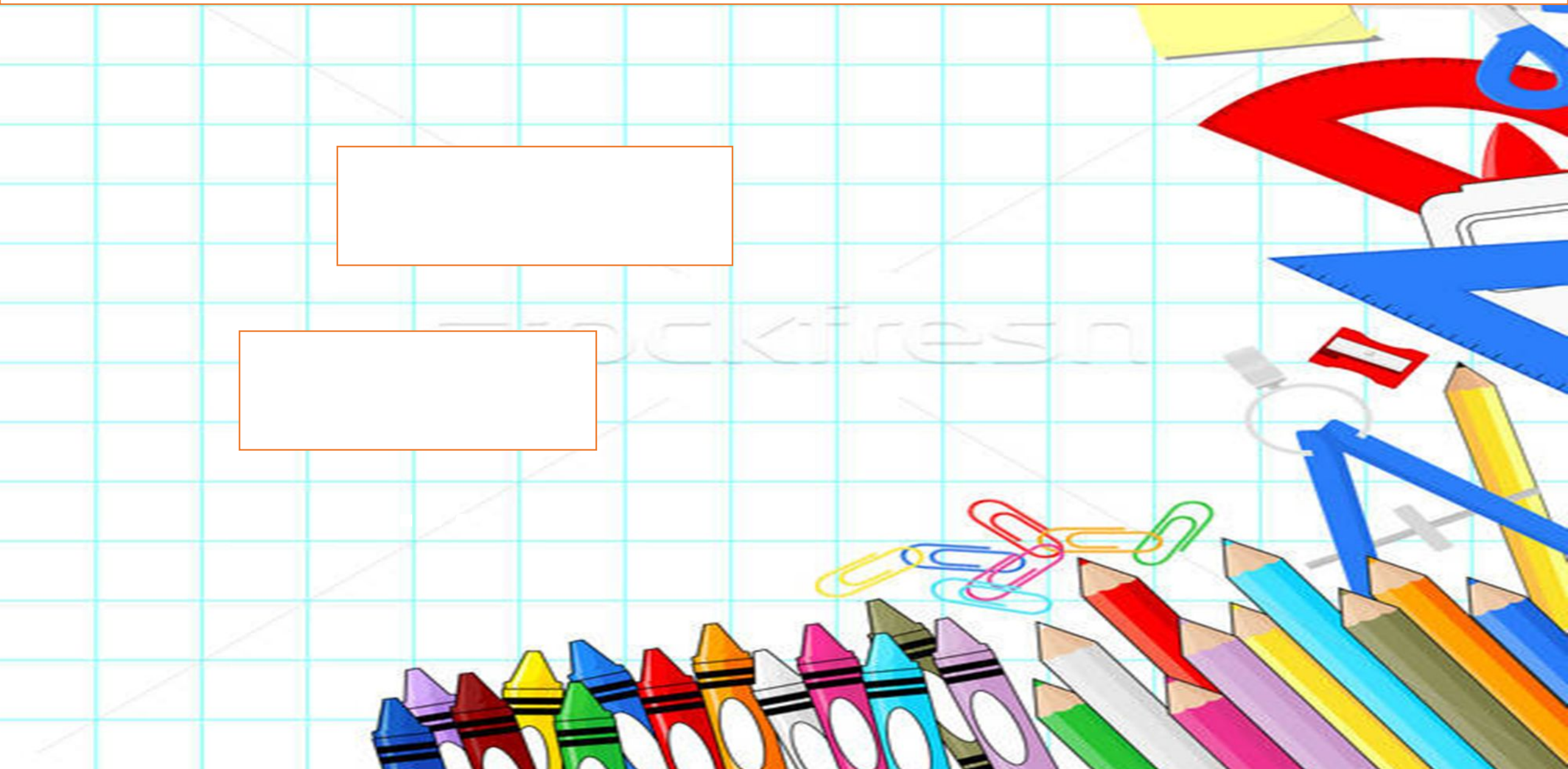

На рынок привезли 82 коробки с бананами. Масса одной коробки 24 кг. Сколько всего килограммов бананов привезли?