Математика

1. Как найти периметр?

2. Как найти площадь?

3. Единицы измерения периметра.

4. Единицы измерения площади.

23*40 54*6

365*20 200*4

804*20 63*60

52*40 96*300

500*10

1000:500

200:100

20*20*100

630:10*5

480:8+200

T	V	S
5 ч		500 км
13 ч	20 км/ч	
	60 км/ч	480 км

Позавчера было воскресенье, какой день будет послезавтра?

Найдите периметр прямоугольника со сторонами 18 см и 12см.

Мама хочет разбить клумбу со сторонами 9 м и 4 м. Какую площадь она займет?

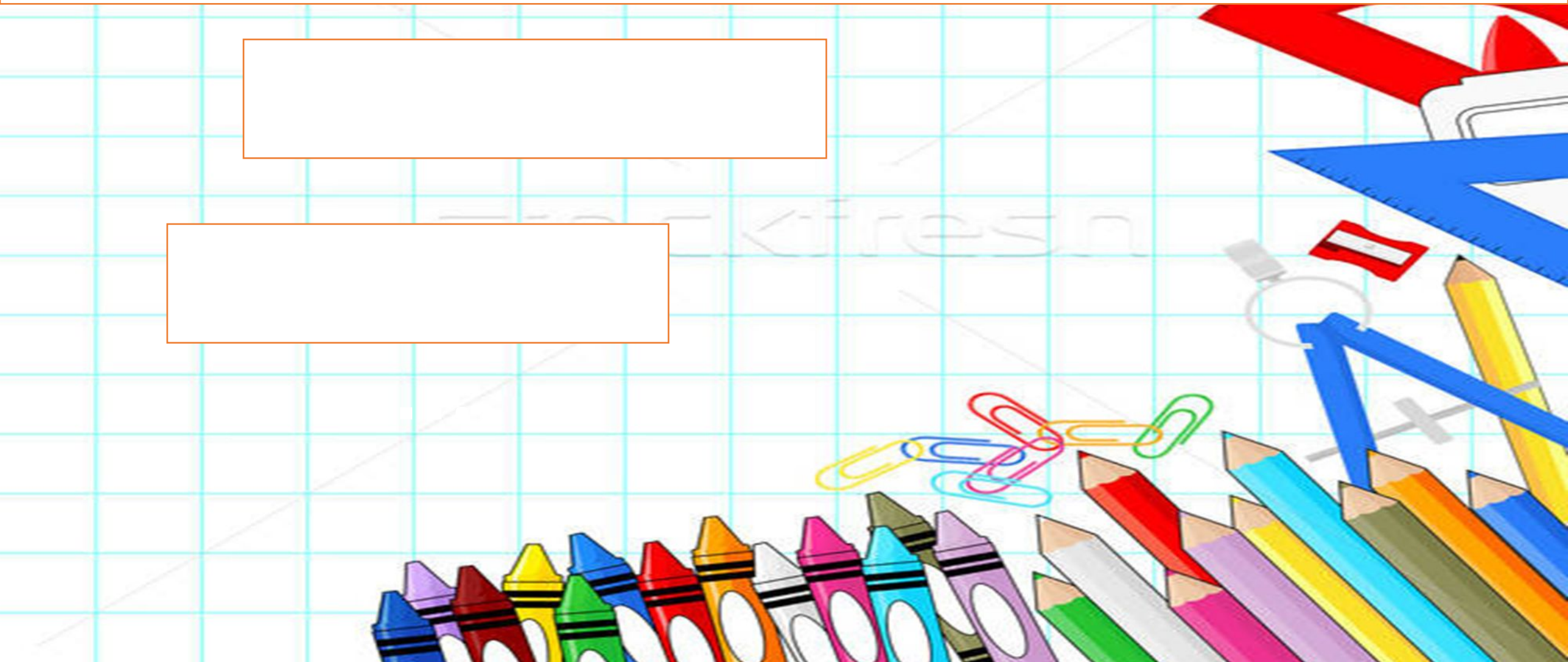

На завод приехали 20 грузовиков с грузом по 38 тонн в каждом. Сколько всего груза привезли грузовики?