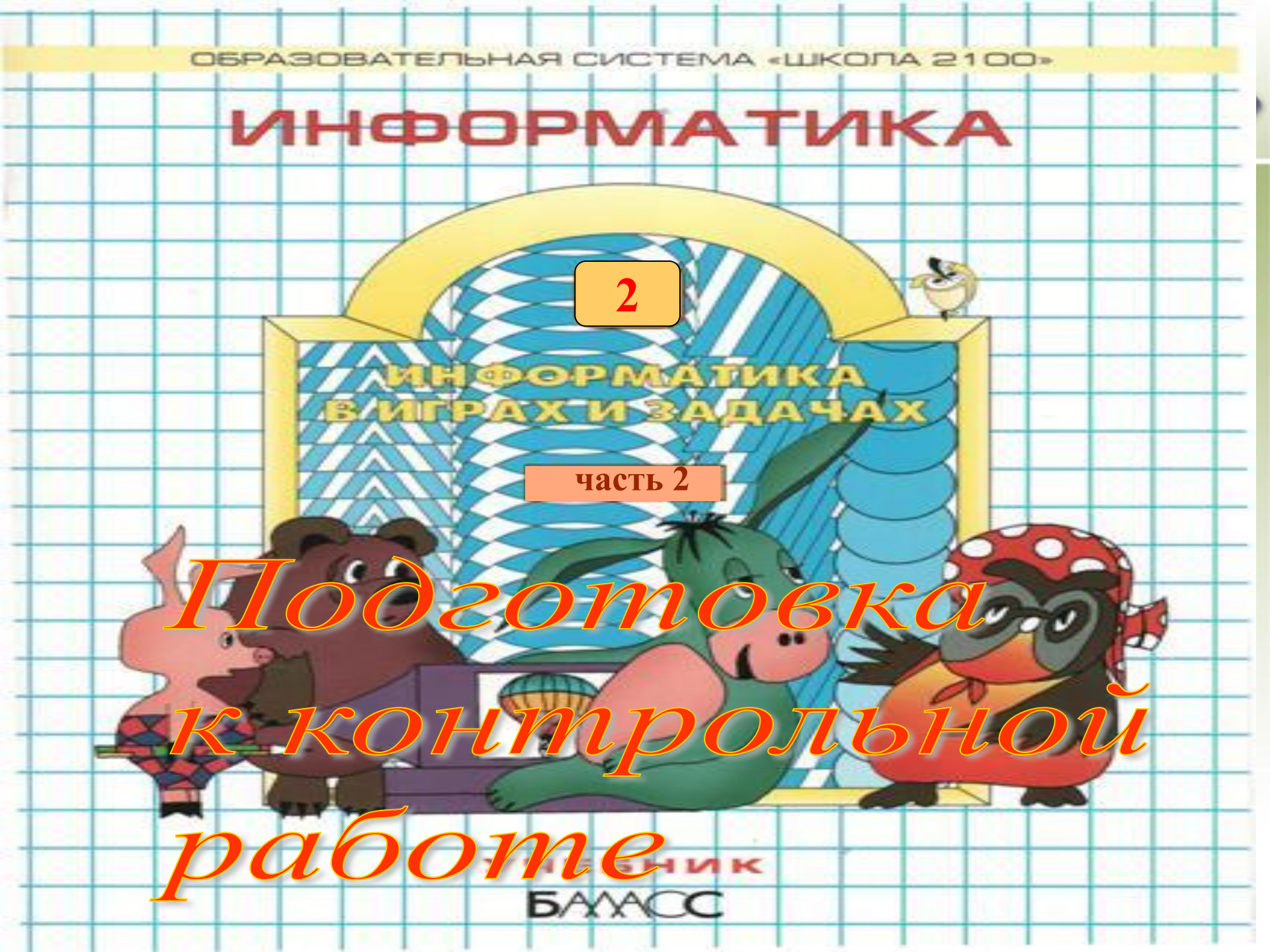
ОБРАЗОВАТЕЛЬНАЯ СИСТЕМА «ШКОЛА 2100»
ИНФОРМАТИКА
2
ИНФОРМАТИКА В ИГРАХ И ЗАДАЧАХ
часть 2
Подготовка к контрольной работе
БАЛАСС

80)

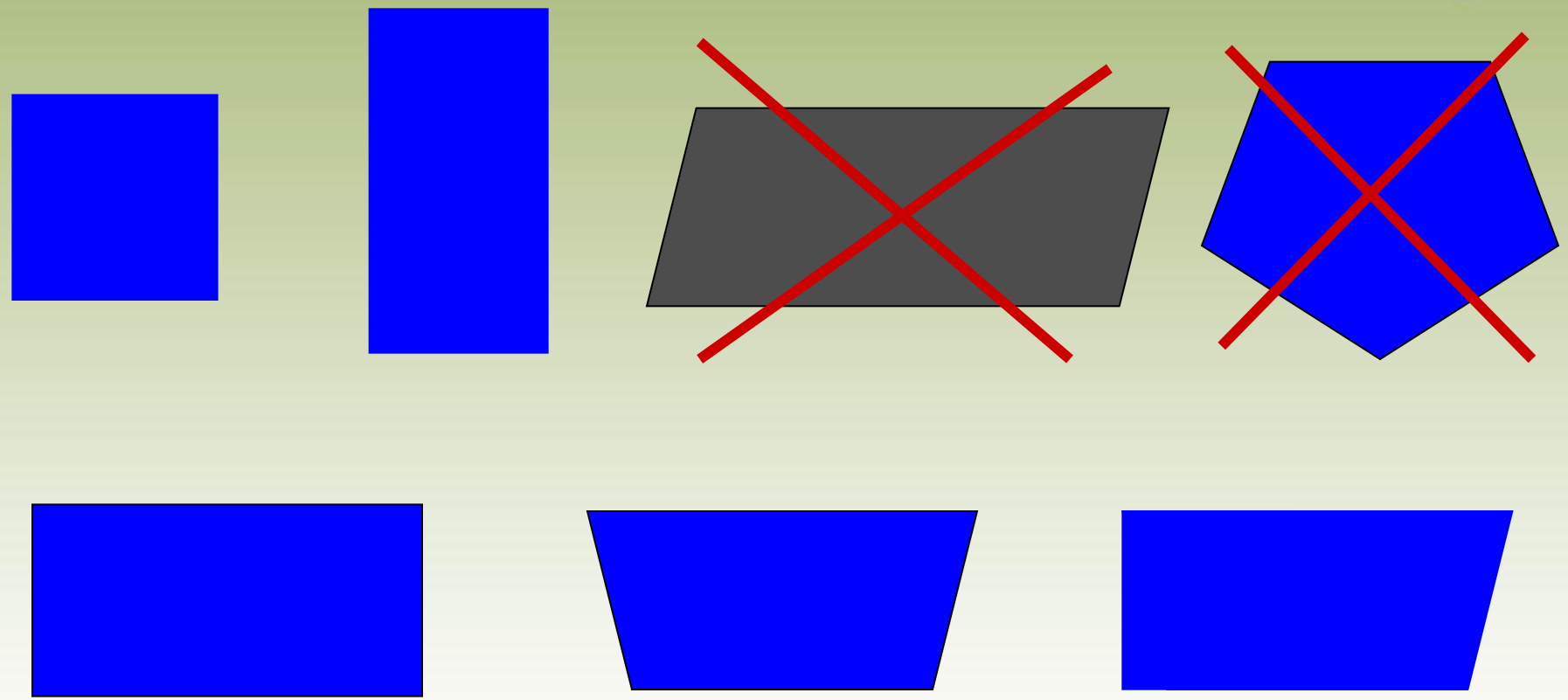

Зачеркни лишнюю фигуру. Назови множество оставшихся фигур.

Четырёхугольные фигуры

Синие фигуры

81) Подчеркни названия зверей.

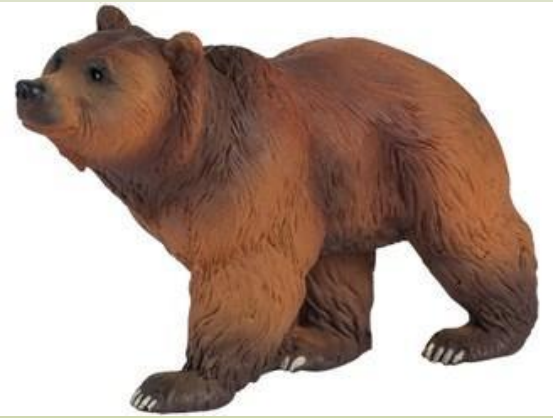

Медведь

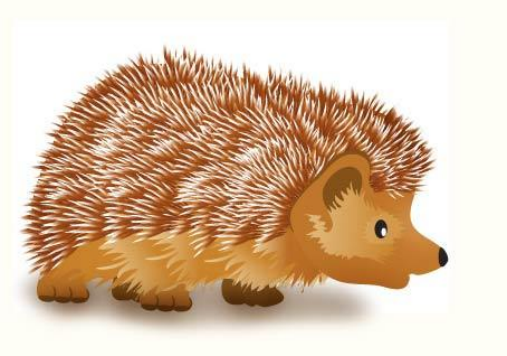

Ёж

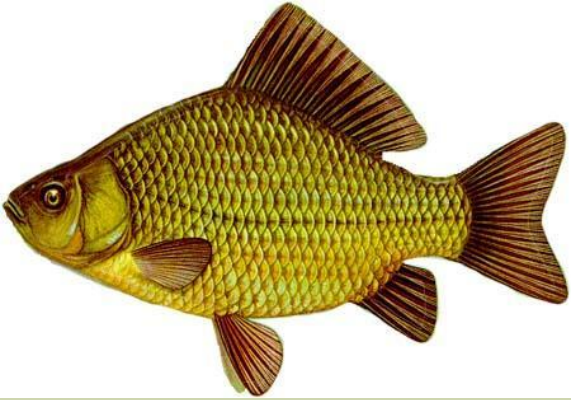

Карась

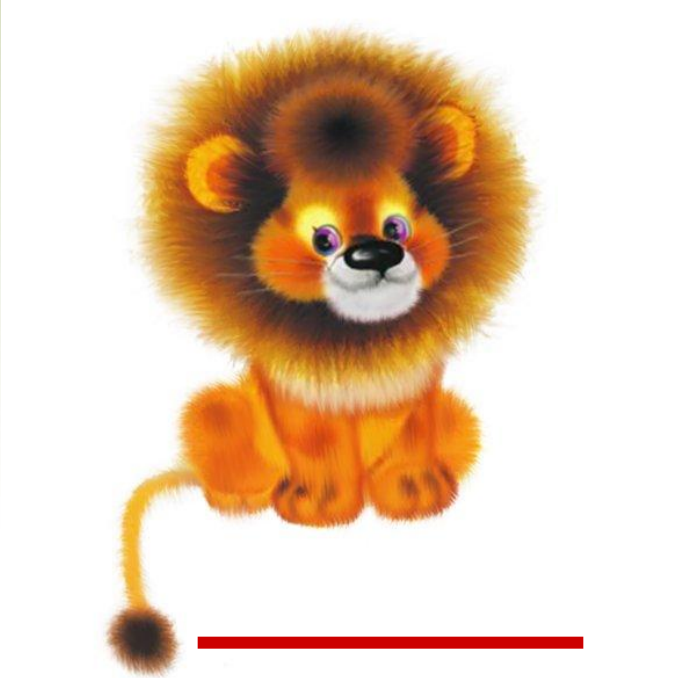

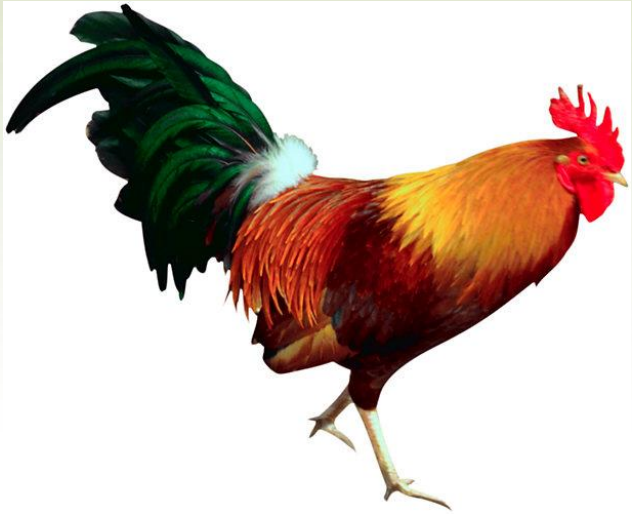

Петух

82)

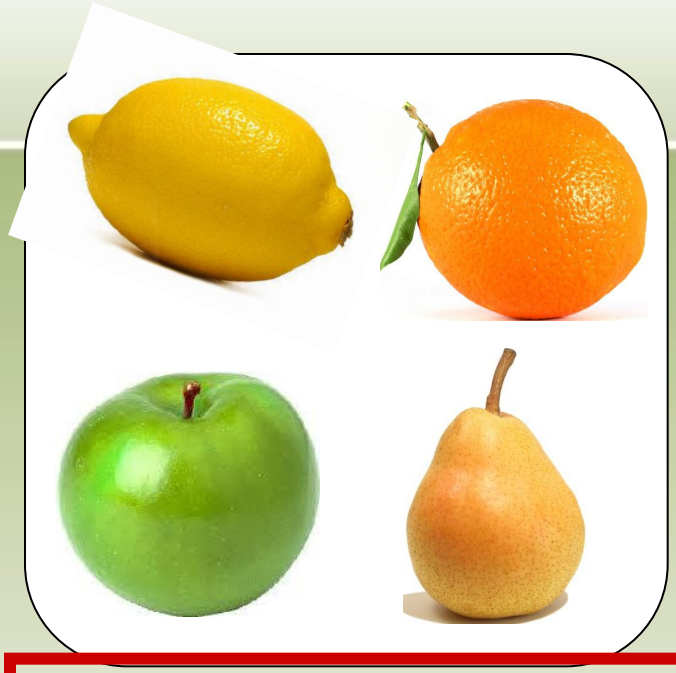

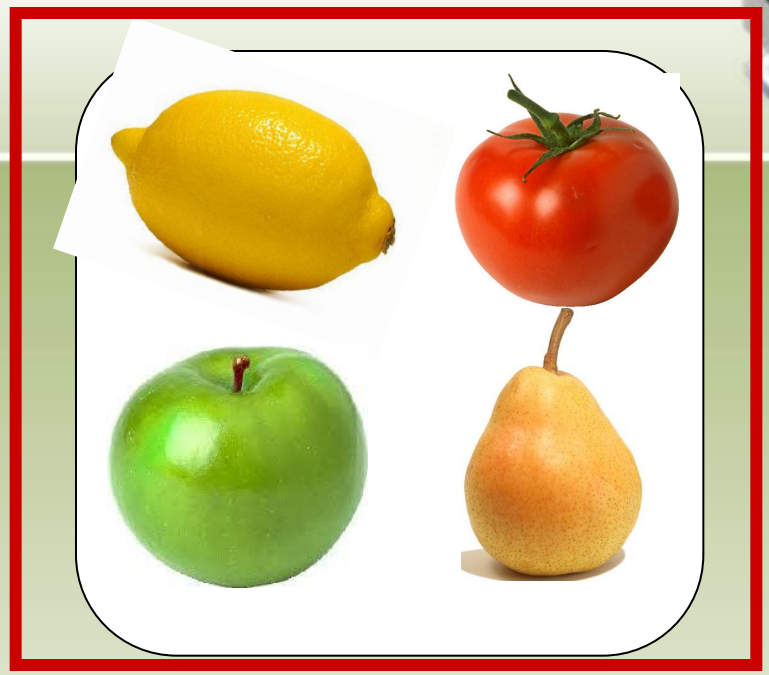

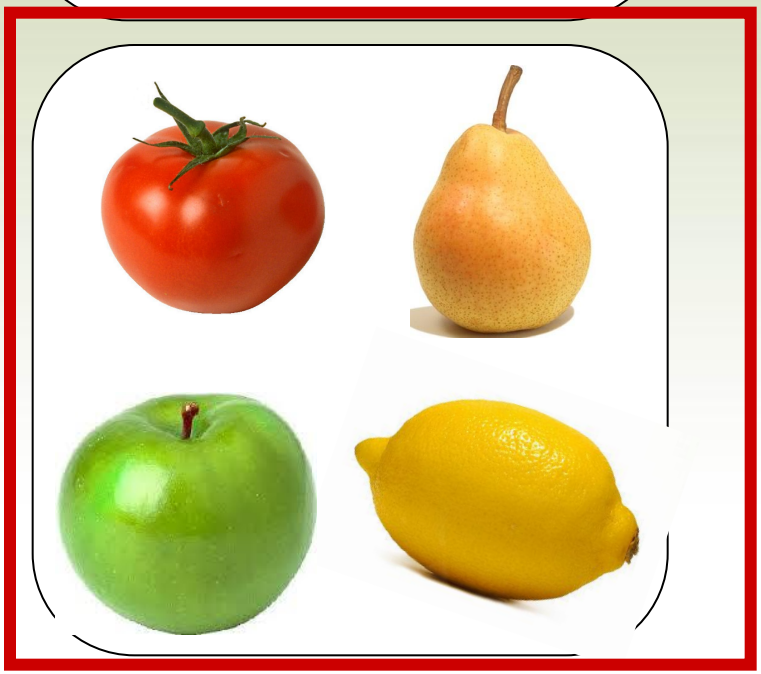

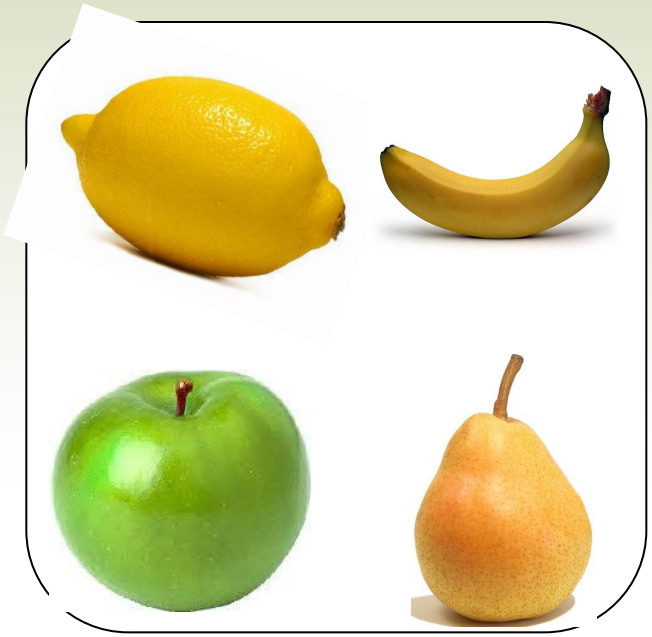

Обведи красным карандашом равные множества.

83)

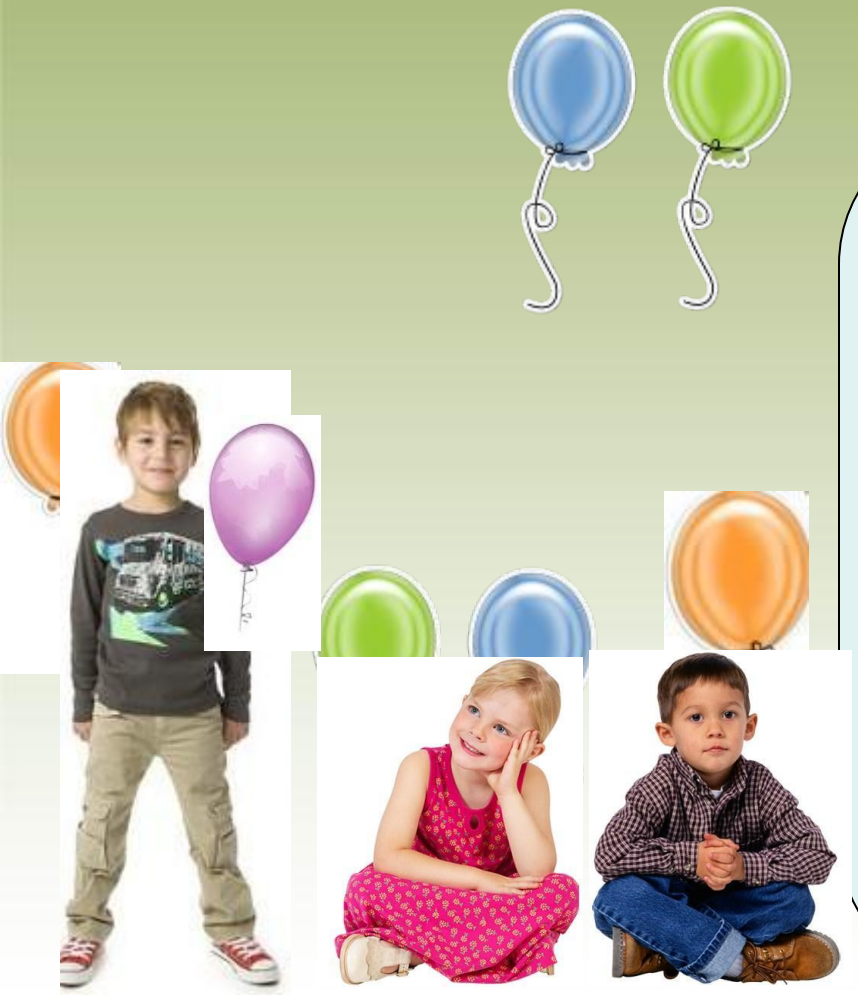

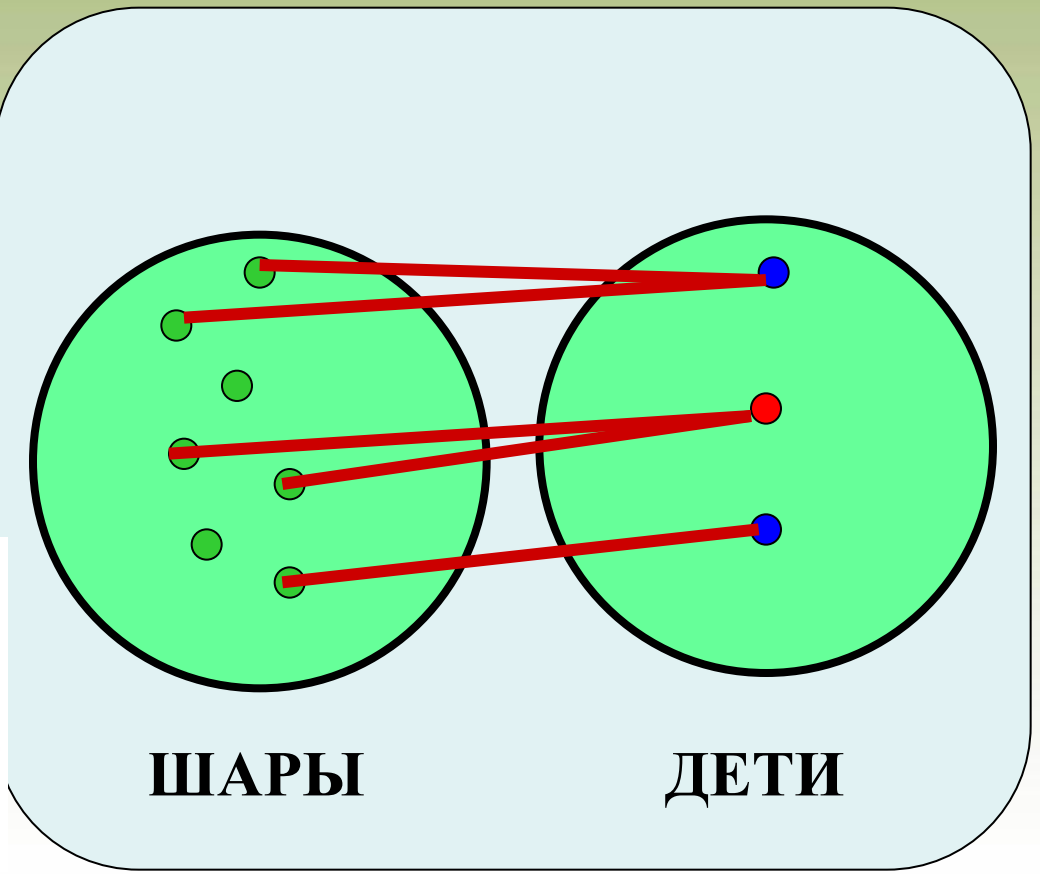

По картинке нарисуй схему

84) Расшифруй слово

(2, 2)	(1,1)	(1,3)	(3,2)
С	**Л**	**О**	**Н**

3	**О**	**Т**	**М**
2	**К**	**С**	**Н**
1	**Л**	**А**	**У**
	1	2	3

85) Впиши в овалы названия множеств:

– «БЕРЁЗЫ»
– «ДЕРЕВЬЯ»

ДЕРЕВЬЯ

БЕРЁЗЫ

86)

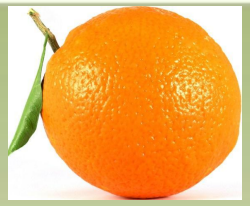

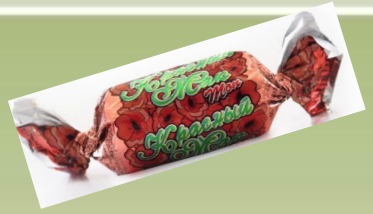

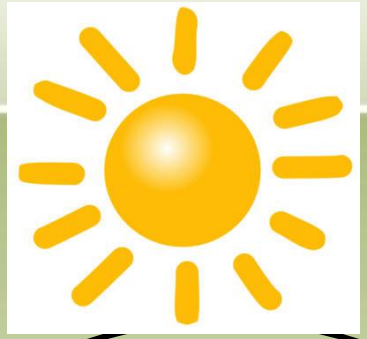

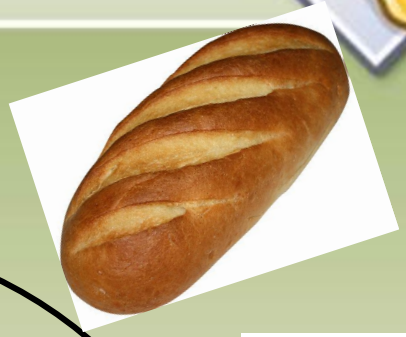

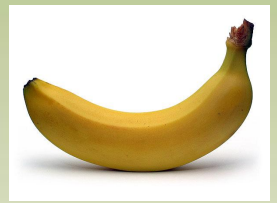

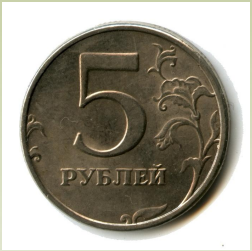

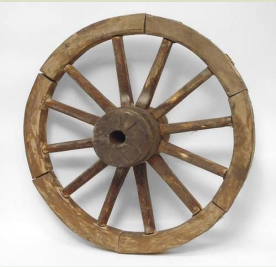

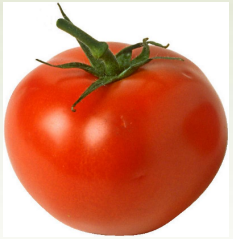

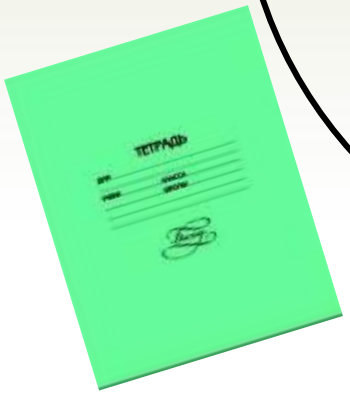

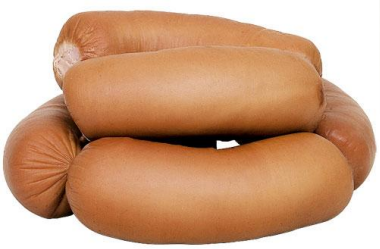

Найди место для каждого предмета

КРУГЛЫЕ

СЪЕДОБНЫЕ

87)

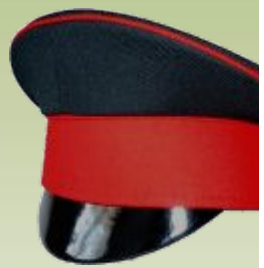

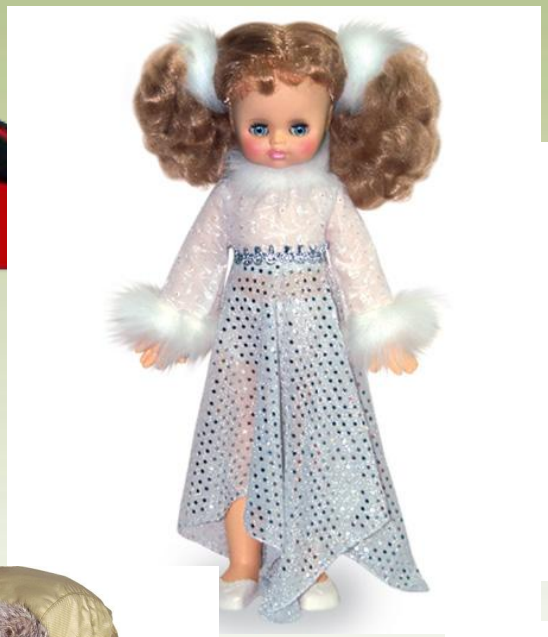

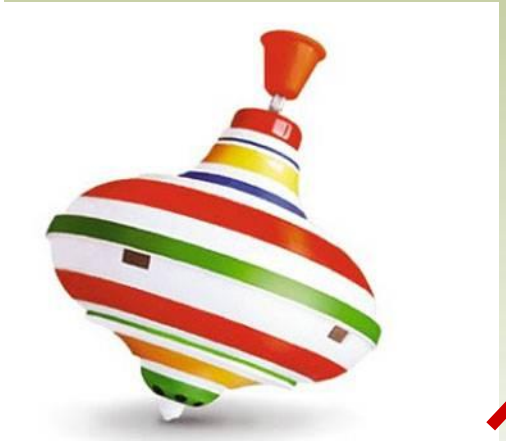

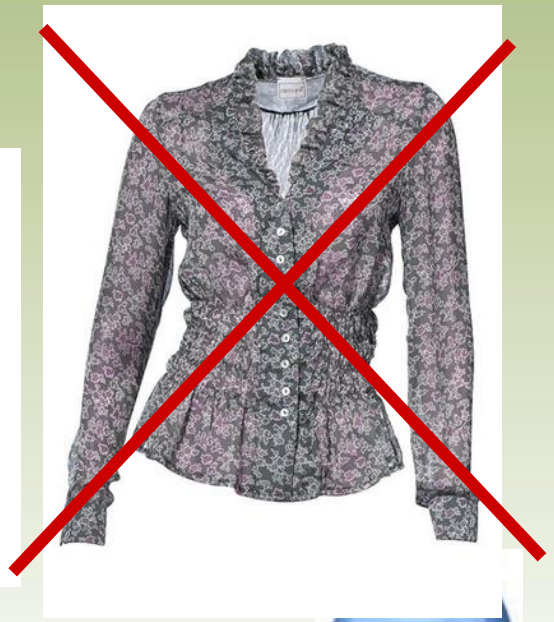

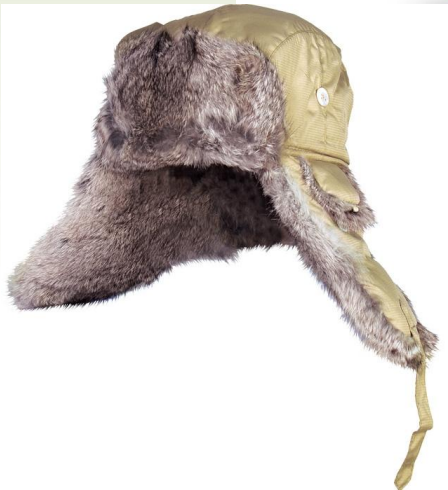

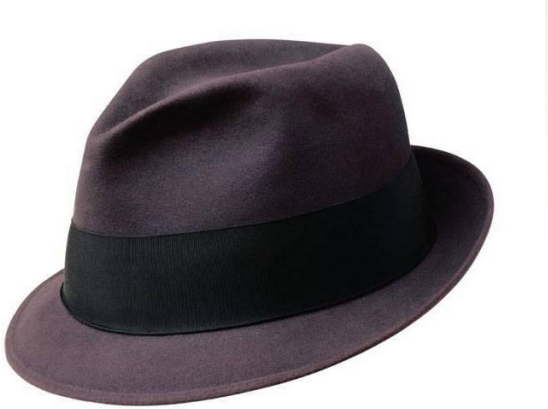

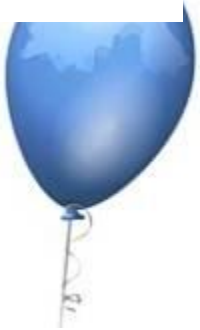

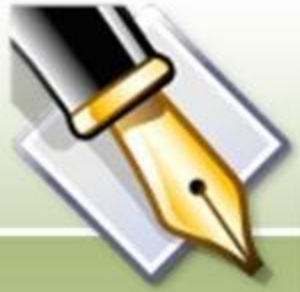

Вычеркни предмет, который не принадлежит объединению двух множеств:

«ИГРУШКИ»; «ГОЛОВНЫЕ УБОРЫ»

Удачи при выполнении контрольной работы !

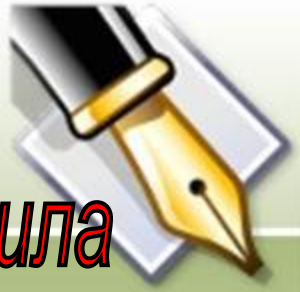

Презентацию подготовила

Поспелова Г.В.

Учитель информатики МБОУ «СОШ № 20»

г. Новомосковск

Тульская область

Желаю всем приятного просмотра!!!