Понятие обыкновенной дроби

Мой Университет – www.moi-universitet.ru

«Знание – самое превосходное из владений.
Все стремятся к нему, само же оно не приходит».

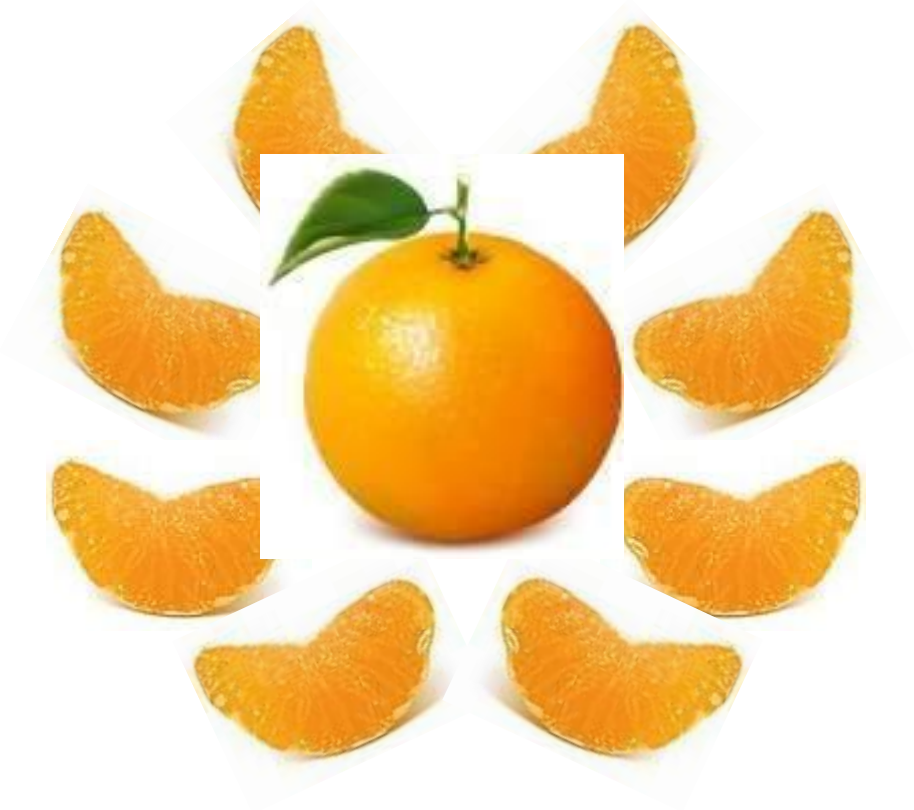

Мы делили апельсин

Слова Л. Зубковой
Музыка И. Егикова

Мы делили апельсин,
Много нас, а он один.
Эта долька — для ежа,
Эта долька — для стрижа,
Эта долька — для утят,
Эта долька — для котят,
Эта долька — для бобра,
А для волка — кожура.
Он сердит на нас — беда!!!
Разбегайтесь кто куда!

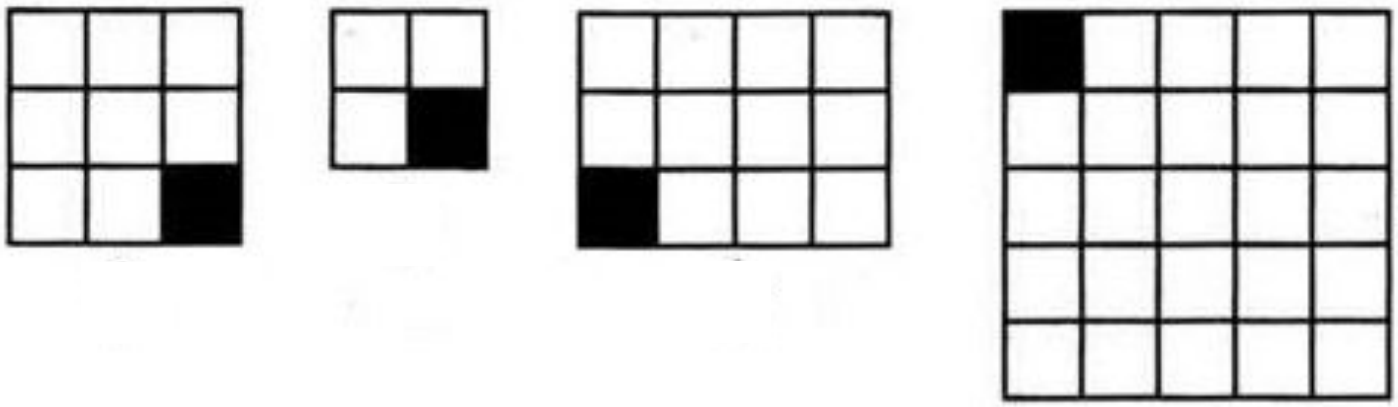

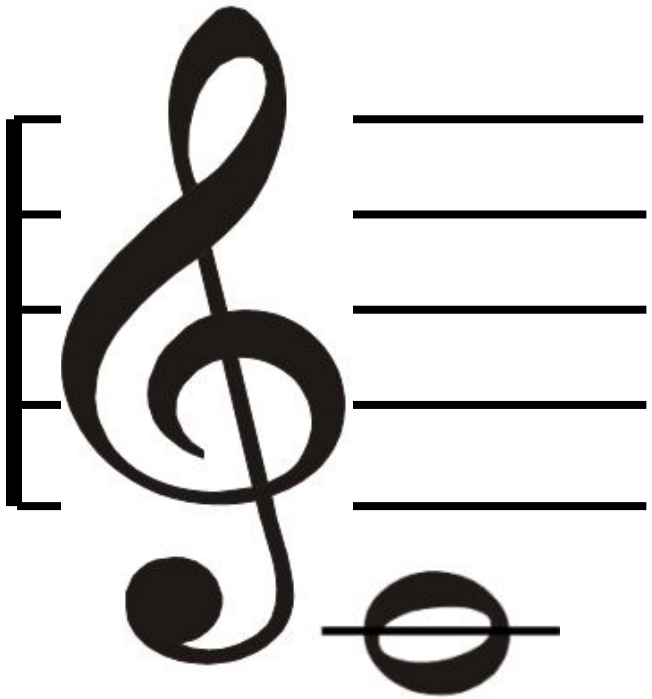

,

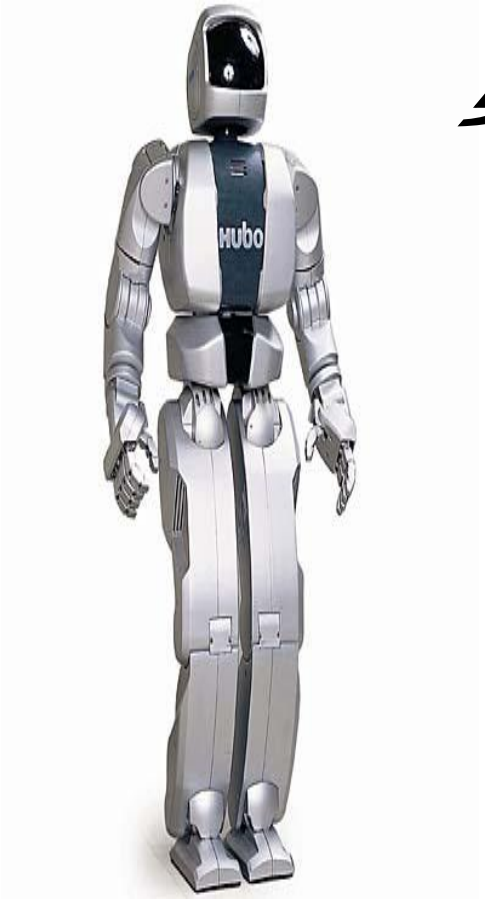

,,

b

Понятие обыкновенной дроби.

числитель

$$\frac{a}{b}$$ – *обыкновенная дробь*

знаменатель

a, b- натуральные числа

$\frac{1}{2}$ – *половина;* $\frac{1}{3}$ – *треть;* $\frac{1}{4}$ – *четверть*

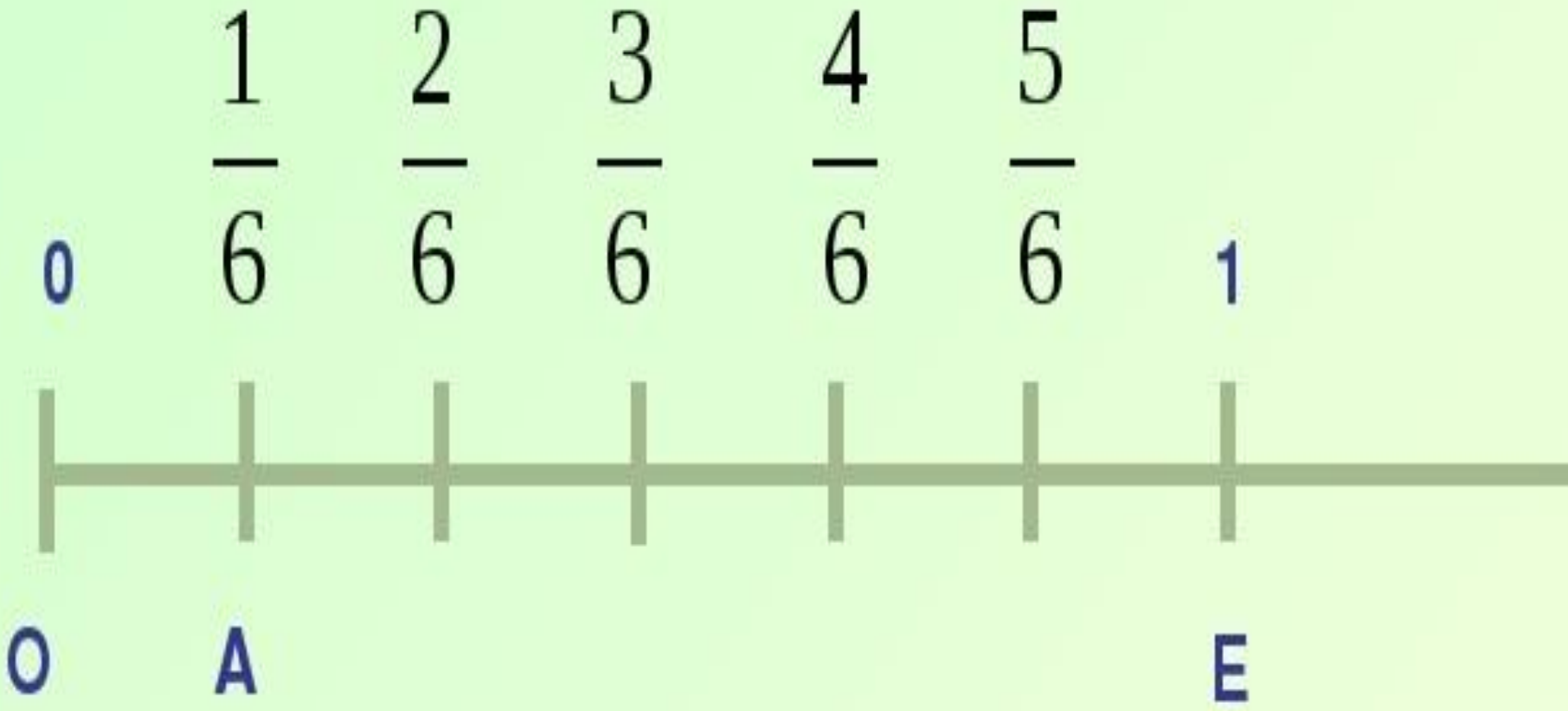

OE - единичный отрезок

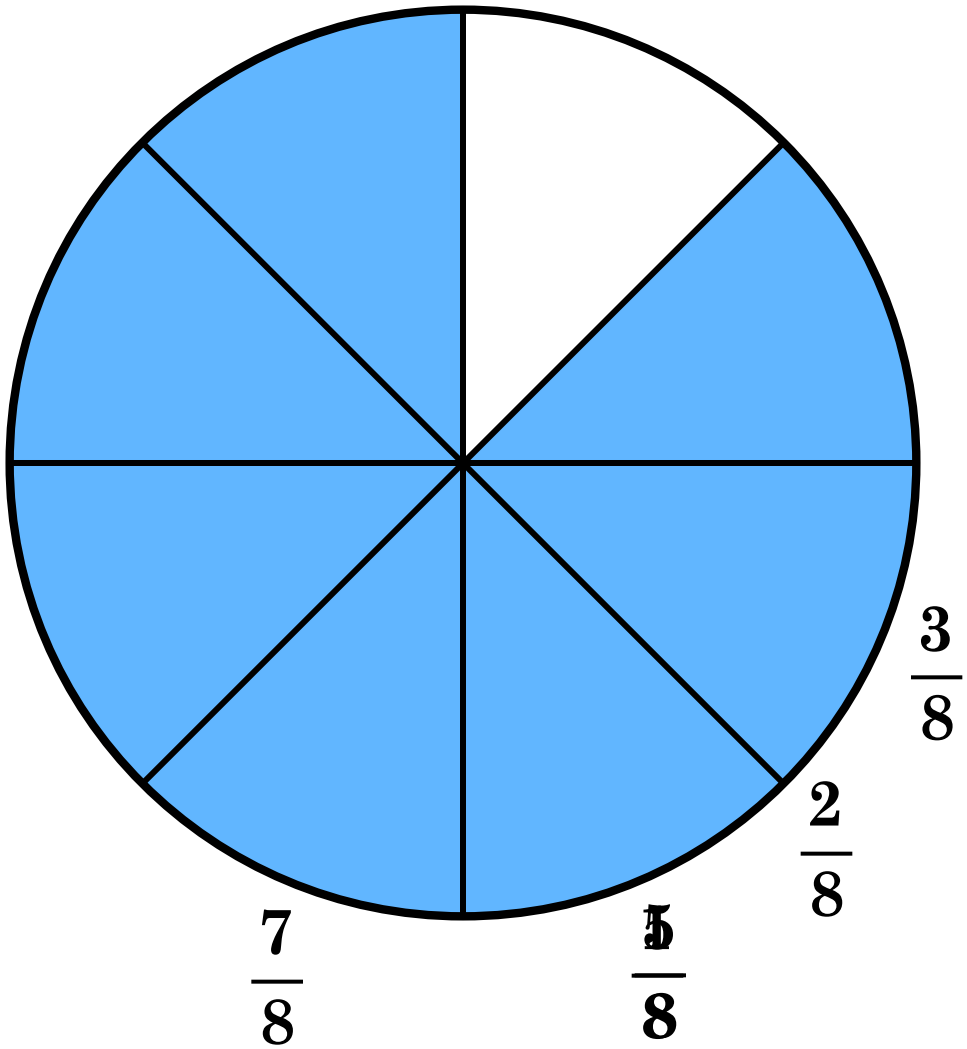
$\frac{3}{8}$
$\frac{2}{8}$
$\frac{5}{8}$
$\frac{7}{8}$

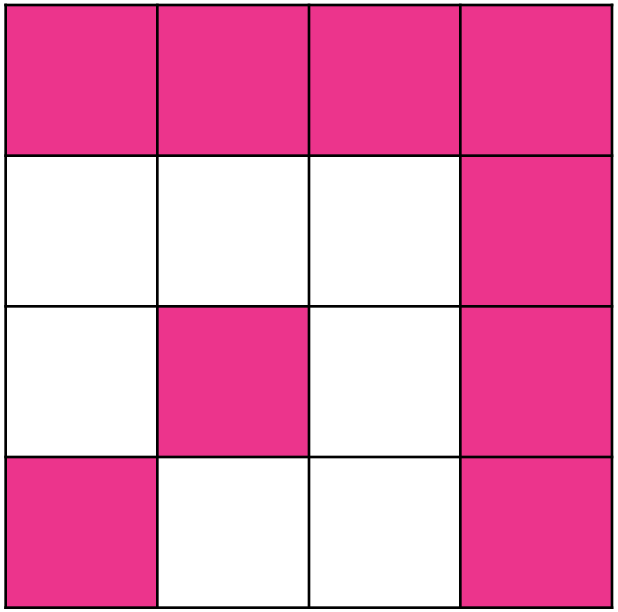

$\frac{9}{16}$

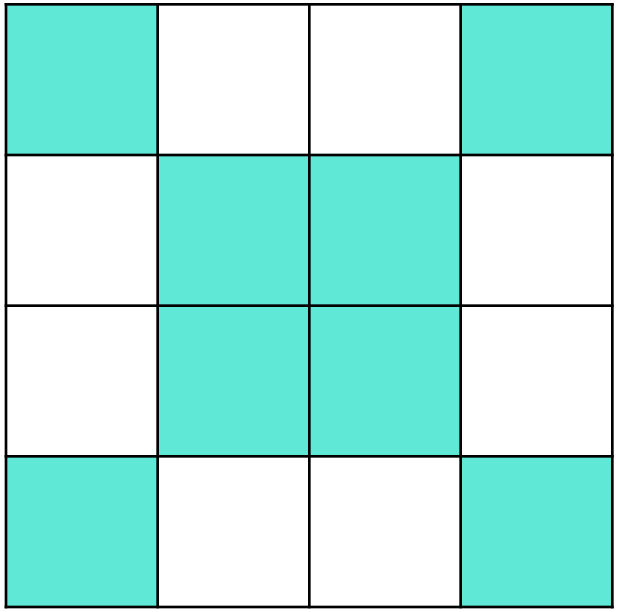

$\frac{8}{16}$

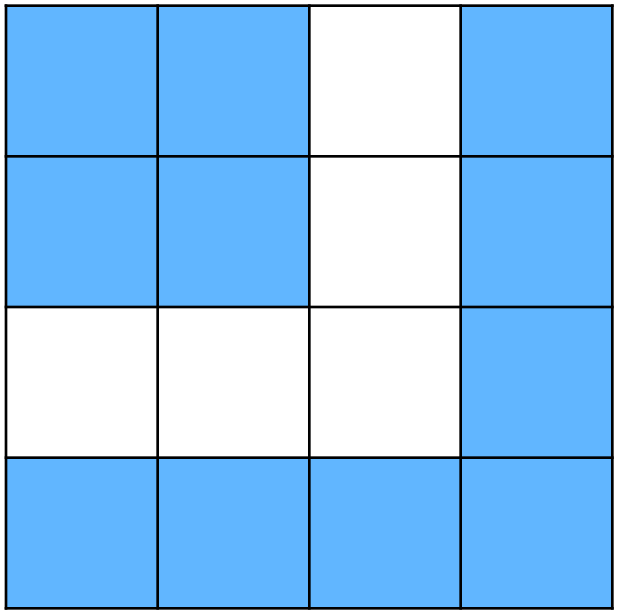

$\frac{11}{16}$

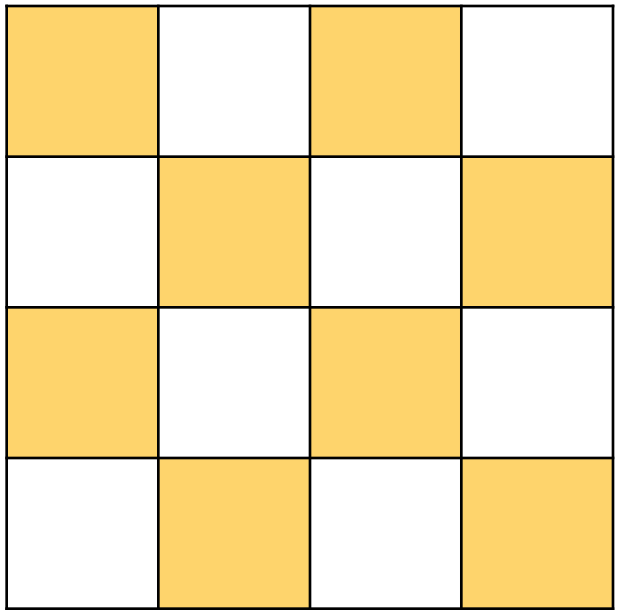

$\frac{8}{16}$

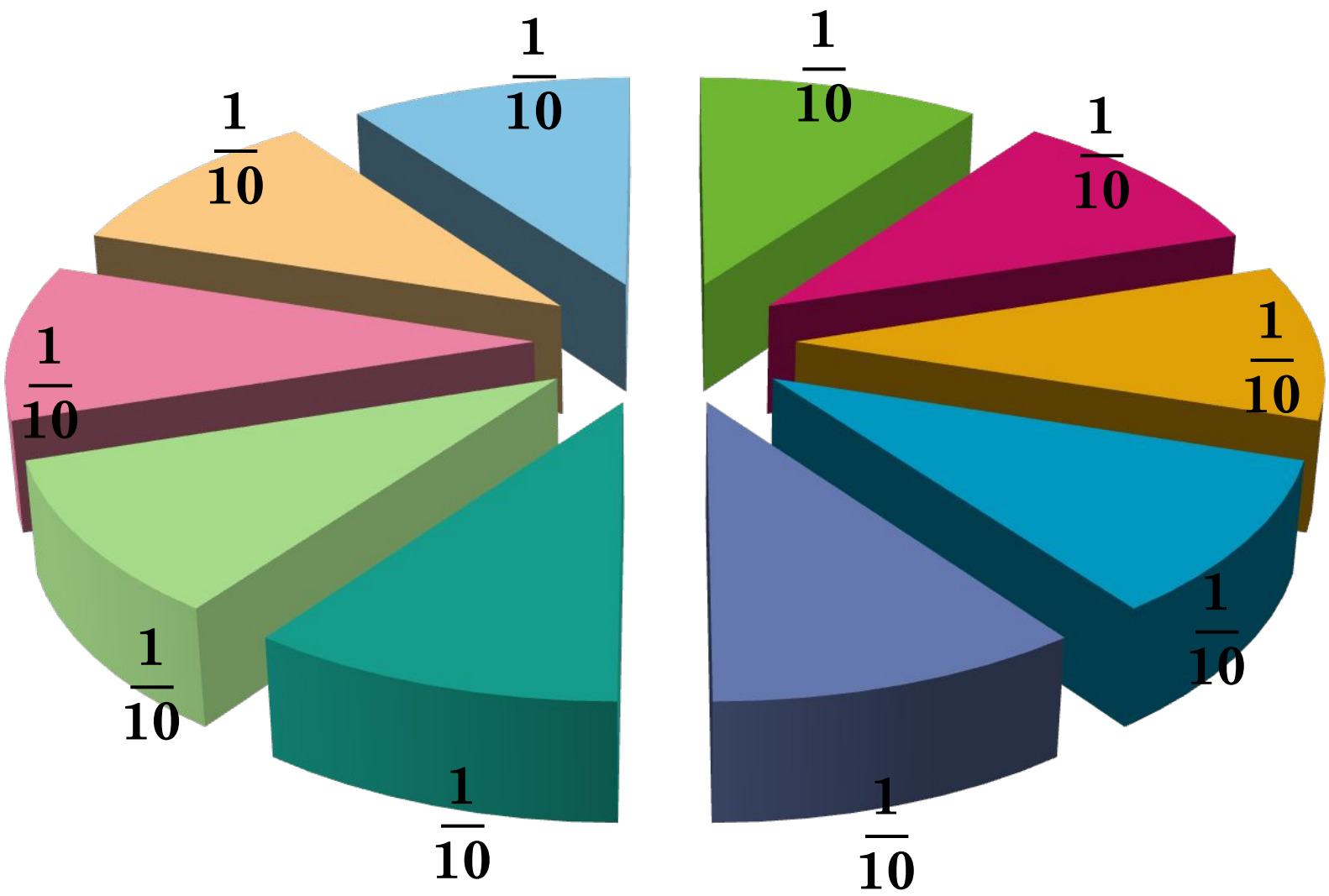
$\frac{1}{10}$
$\frac{1}{10}$
$\frac{1}{10}$
$\frac{1}{10}$
$\frac{1}{10}$
$\frac{1}{10}$
$\frac{1}{10}$
$\frac{1}{10}$
$\frac{1}{10}$
$\frac{1}{10}$

$$\frac{7}{10}$$

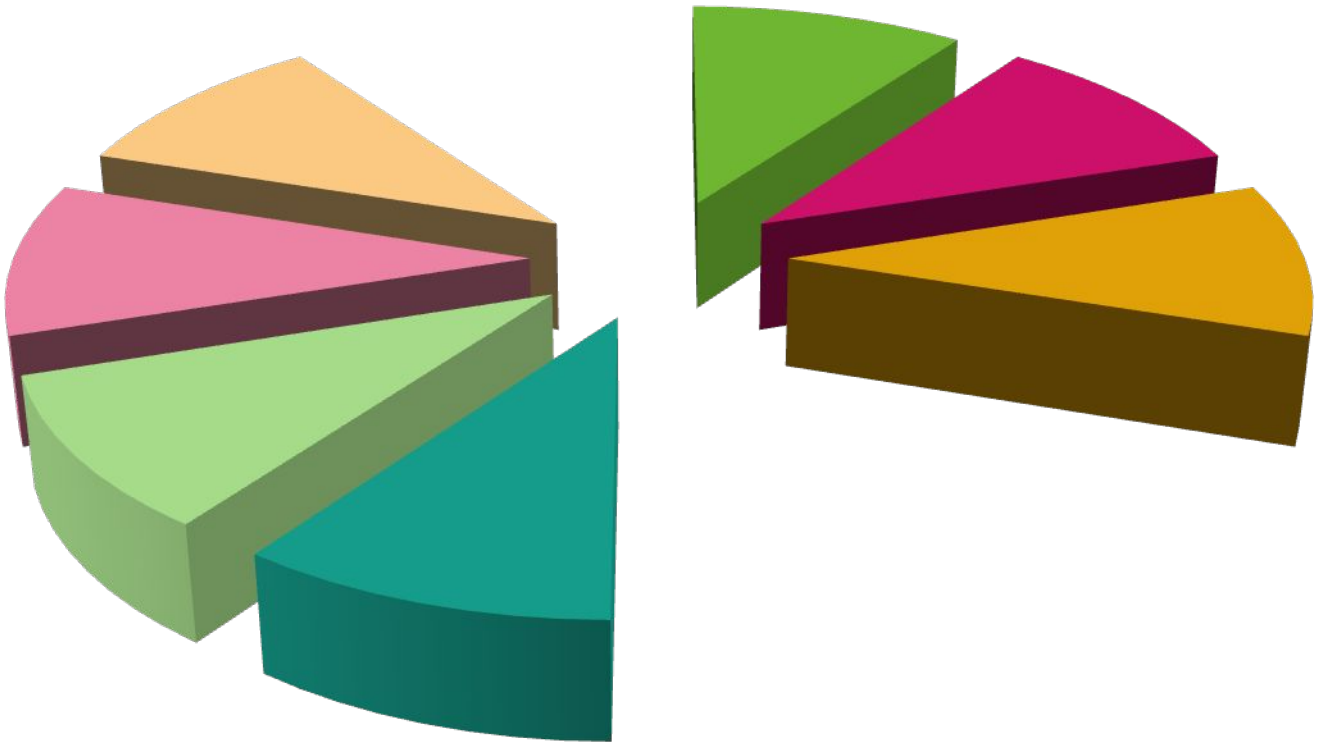

$$\frac{5}{10}$$

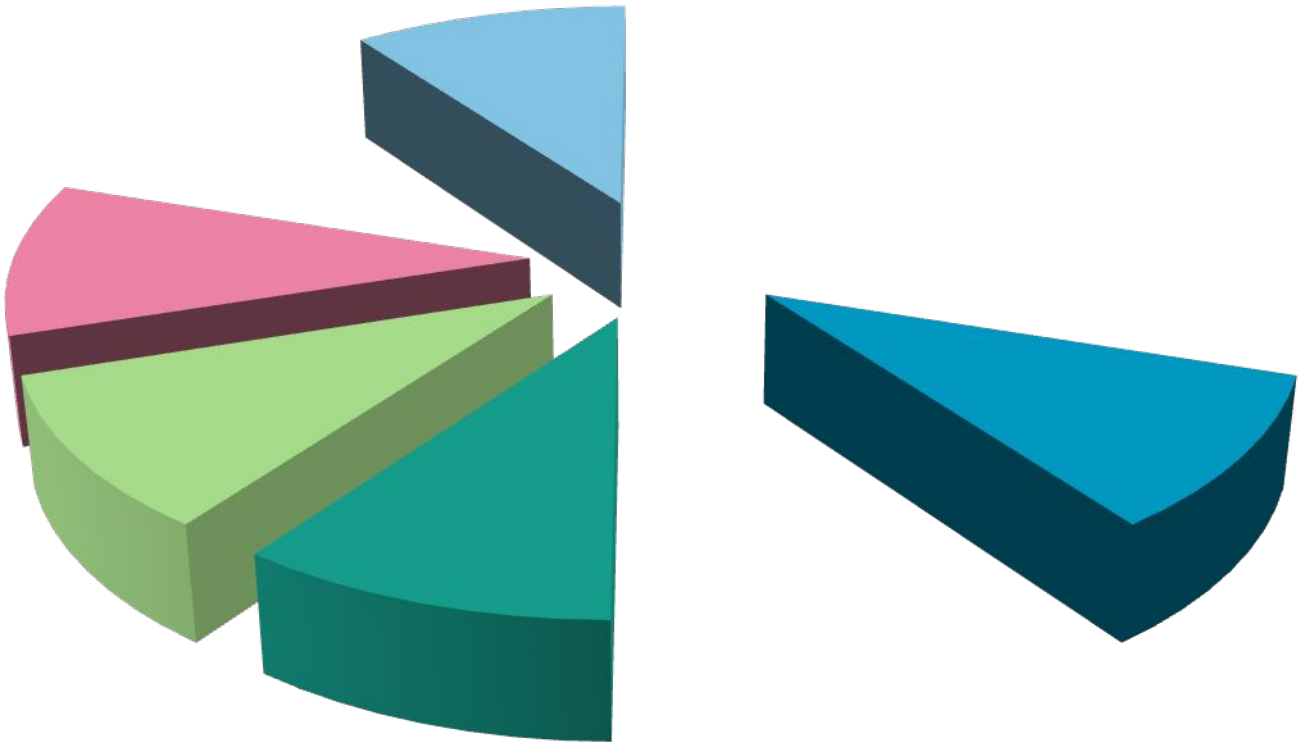

$$\frac{3}{10}$$

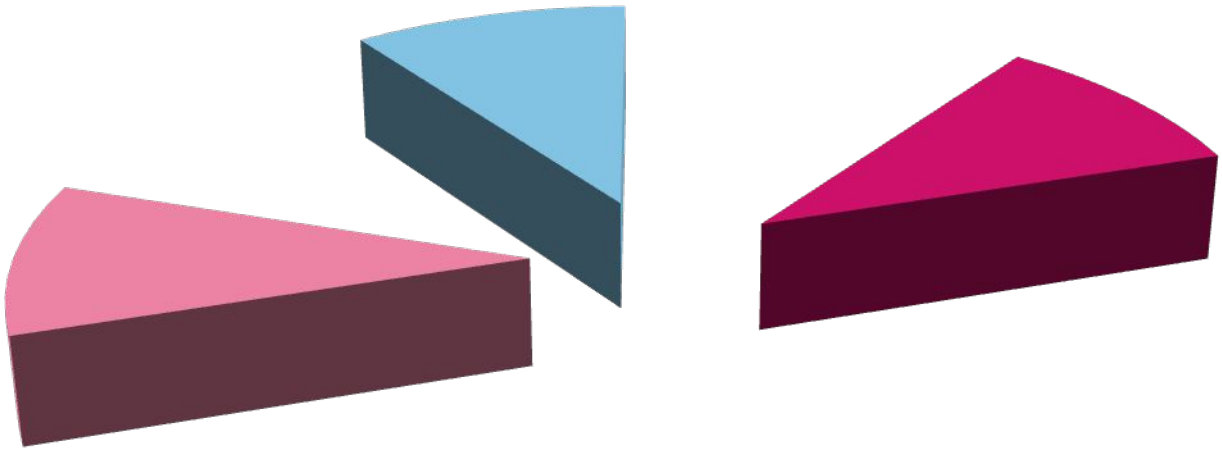

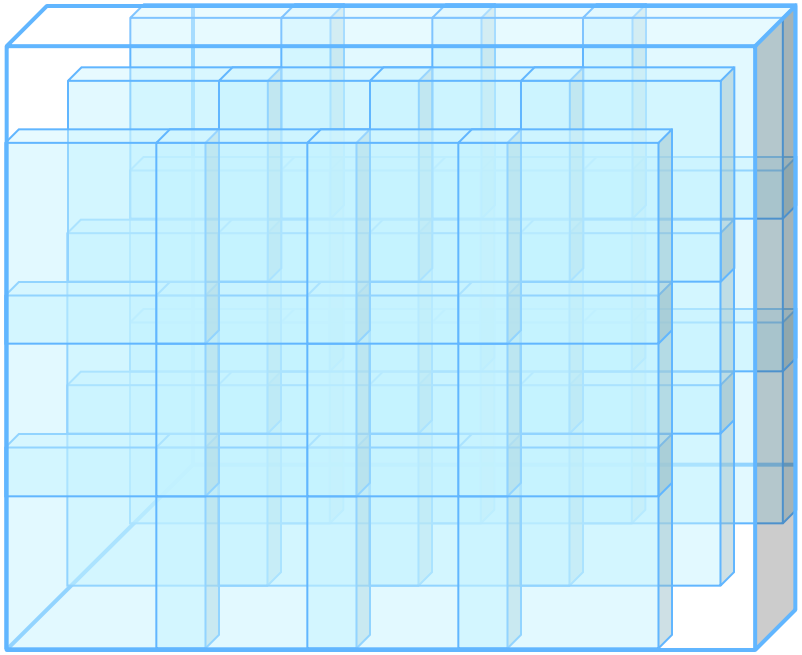

$\frac{36}{36}$

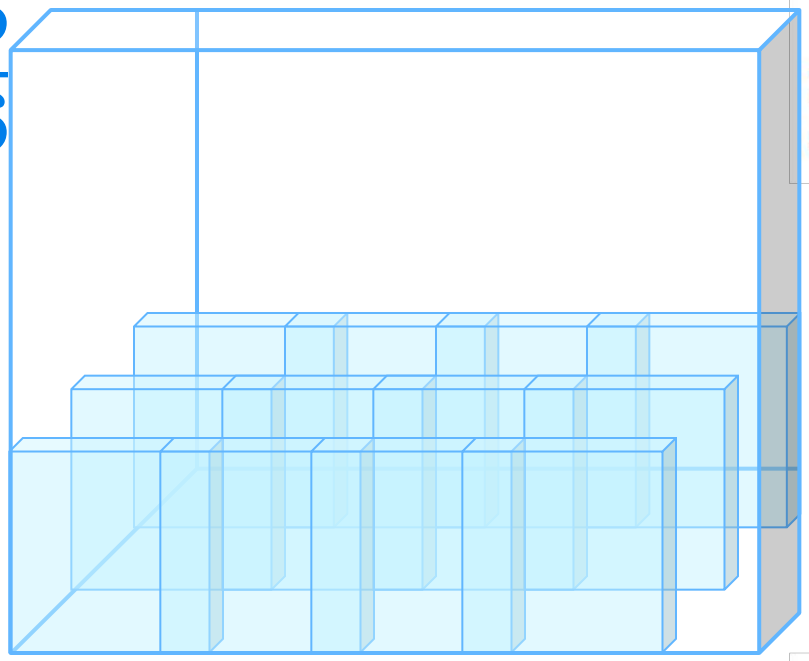

$\frac{12}{36}$

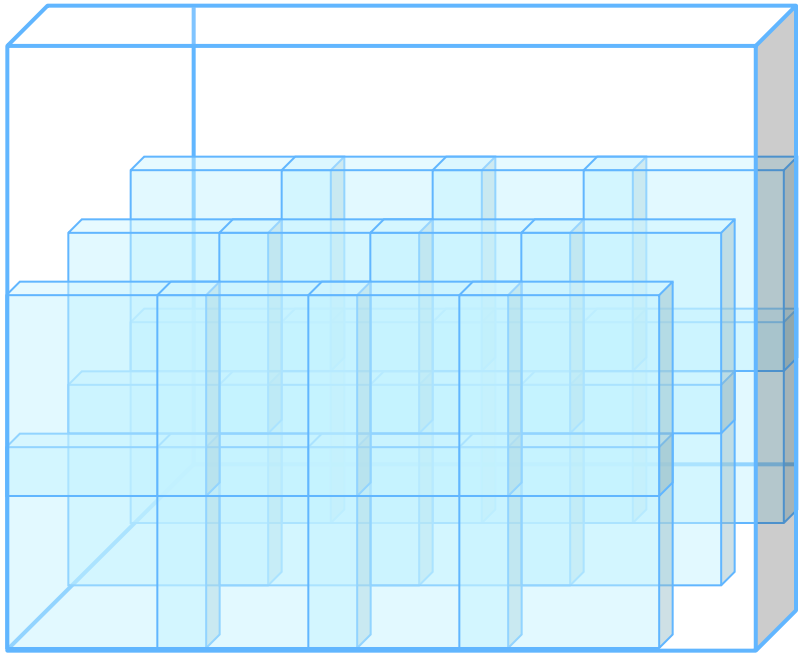

$\frac{24}{36}$

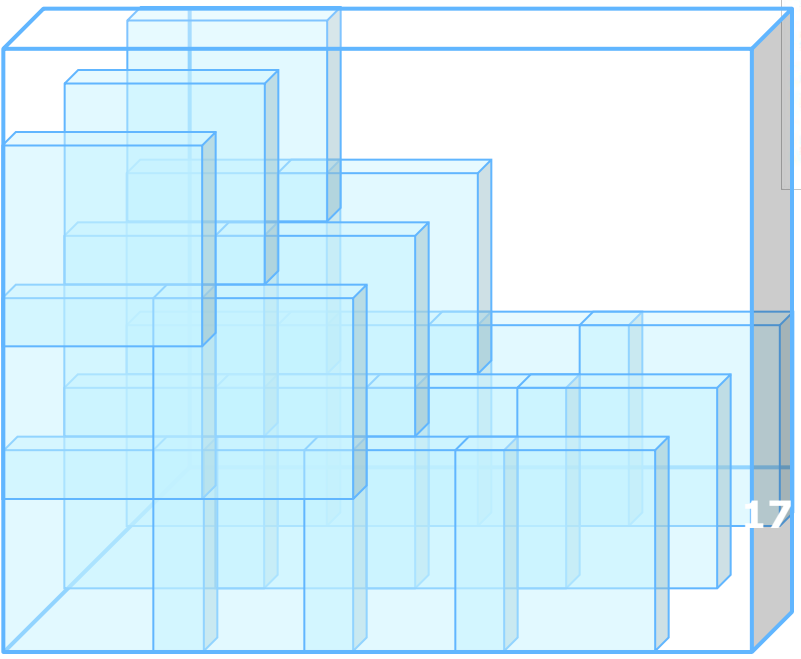

$\frac{21}{36}$

Физкультминутка

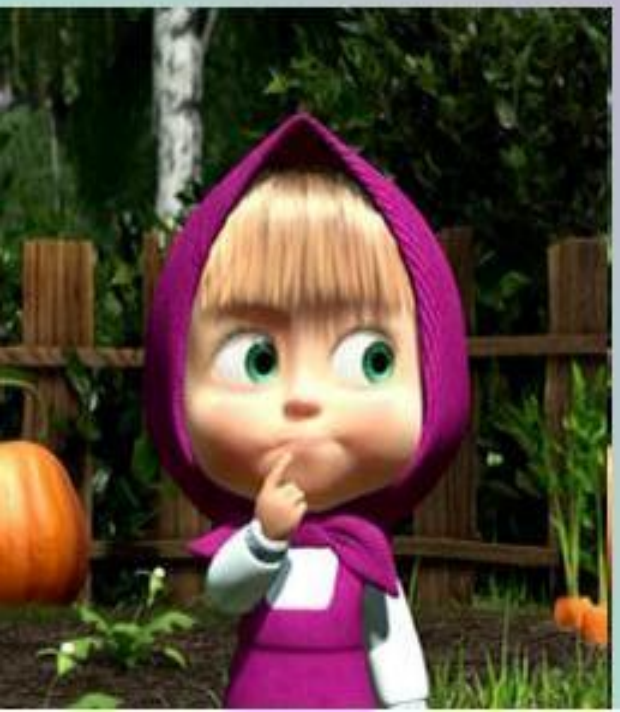

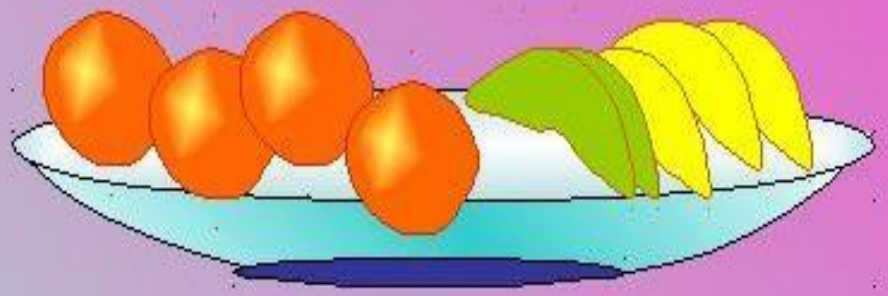

- В вазе лежит 13 фруктов, из них 5 бананов и 4 апельсина. Какую часть составляют бананы от всех фруктов?

МАТЕМАТИЧЕСКИЙ ДИКТАНТ

«5» - 0 ОШИБОК
«4» – 1-2 ОШИБКИ
«3» - 3-4 ОШИБКИ
«2» - ОТ 5 И ВЫШЕ ОШИБОК

ИЗ ИСТОРИИ МАТЕМАТИКИ: «ЗАПИСЬ ДРОБЕЙ»

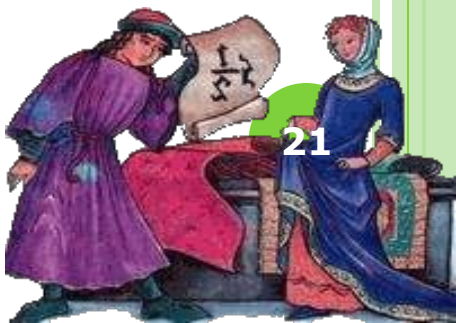

- Народы прошли через многие варианты записи дробей, пока не пришли к современной записи.

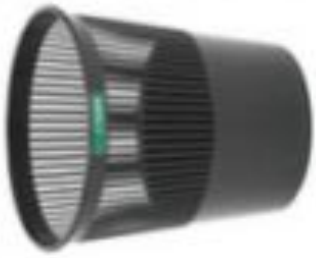

- **Черта дроби** стала постоянно использоваться лишь около **300** лет назад.

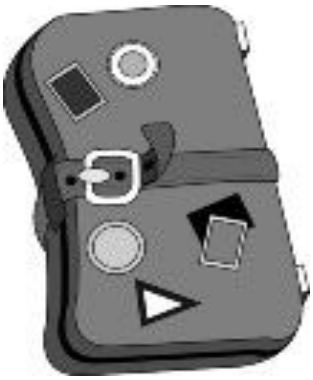

- Первым европейским ученым, который стал использовать и распространять современную запись дробей, был итальянский купец и путешественник, сын городского писаря **Фибоначчи** (Леонардо Пизанский). В **1202 г**. он ввел слово ***«дробь»***.

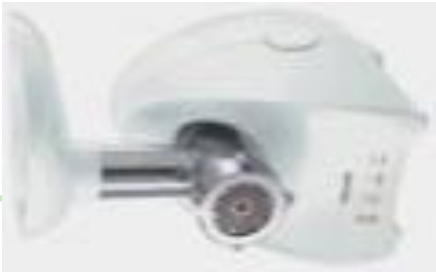

- Названия ***«числитель»*** и ***«знаменатель»*** ввел в **XIII** веке **Максим Плануд** – греческий монах, ученый математик.

Домашнее задание:

§25,

с. 179-180 «Когда сделаны уроки» (прочитать)

№ 677 (по новой теме)

№ 716 (на повторение)

Ответьте на вопросы:

Кусок материала разрезали на 12 равных частей.

1. *Какую долю всего куска составляет каждая часть?*
2. *Какую часть куска составят 5 таких долей?*
3. *Что показывает знаменатель дроби?*
4. *Что показывает числитель дроби?*
5. *Какой доле килограмма равен 1 грамм?*