Развитие логического мышления на занятии

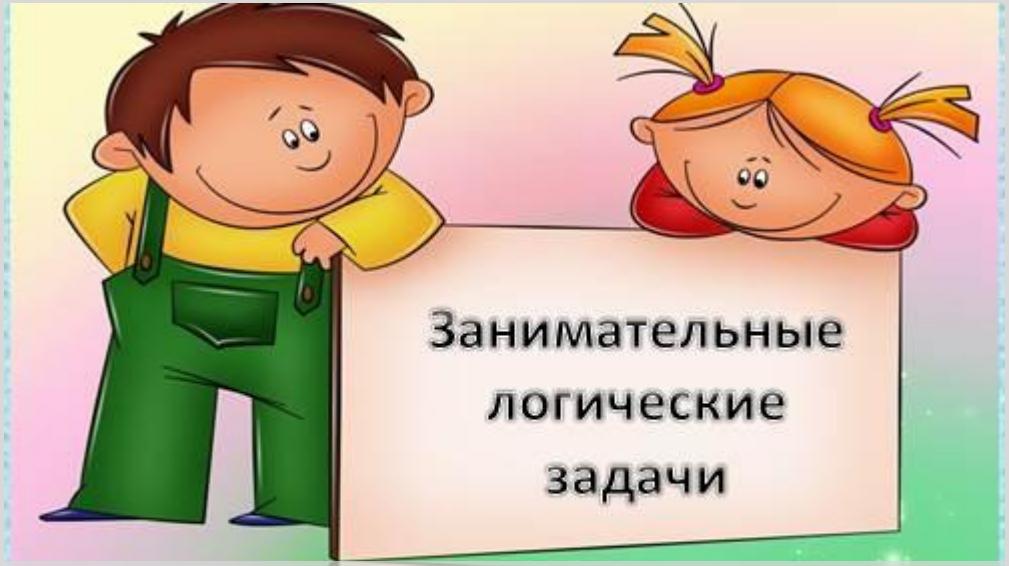

Автор : Ястребова Элла Ревнеровна

http://linda6035.ucoz.ru/

Решение логических задач заставляет мозг думать и тренирует логику, память, мышление.
Поэтому решение поможет вам, как проверить, так и повысить вашу сообразительность, логическое мышление.

Правила работы с презентацией

1. На слайдах представлены логические задачки и ответы к ним.
2. На каждом слайде – задача и ответ к ней.
3. Чтобы увидеть ответ на задачу, необходимо нажать на пустое поле под словом ответ.

http://linda6035.ucoz.ru/

Какое число скрыто под парковочным местом?

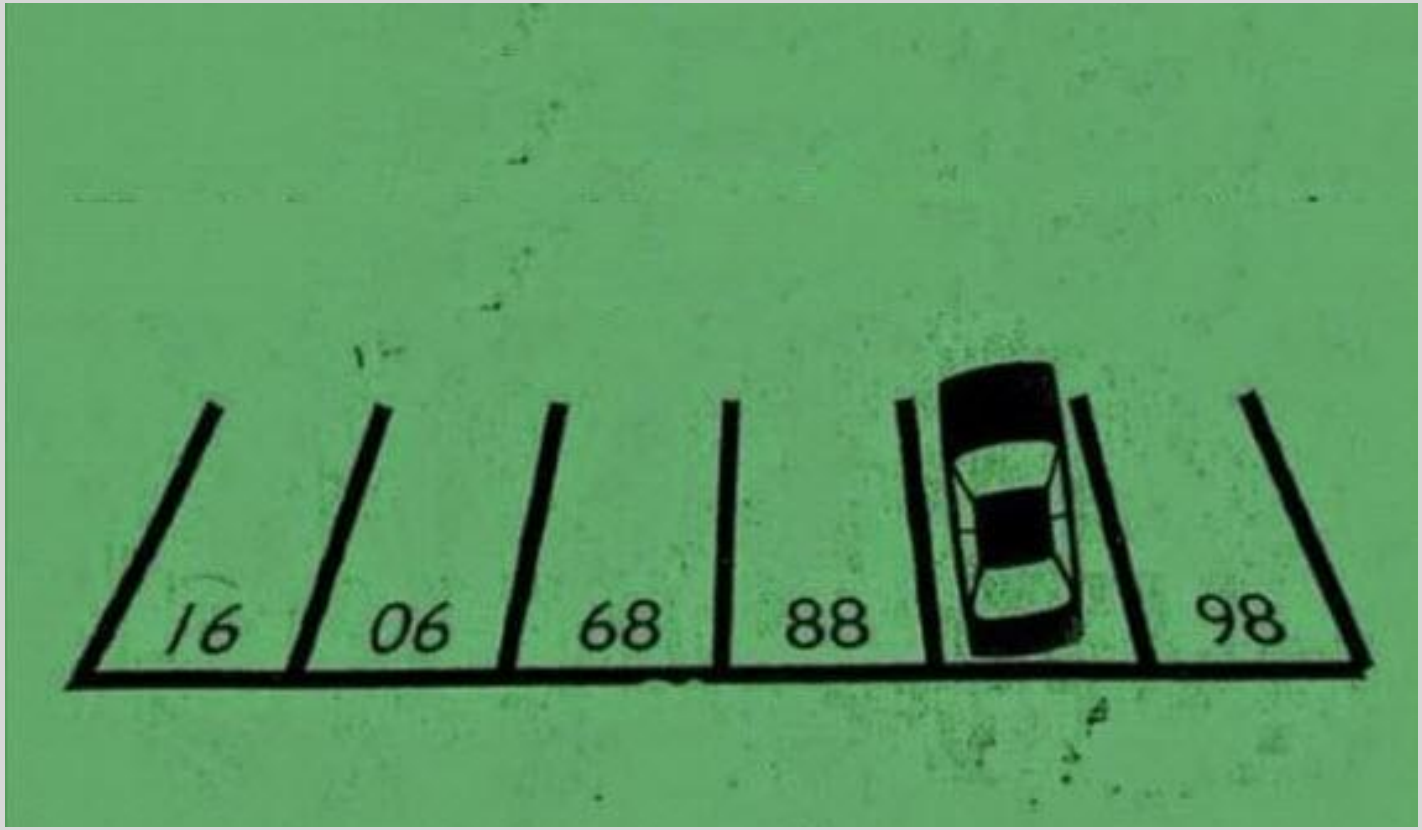

Ответ

Картинку надо просто перевернуть

http://linda6035.ucoz.ru/

Куда едет автобус?

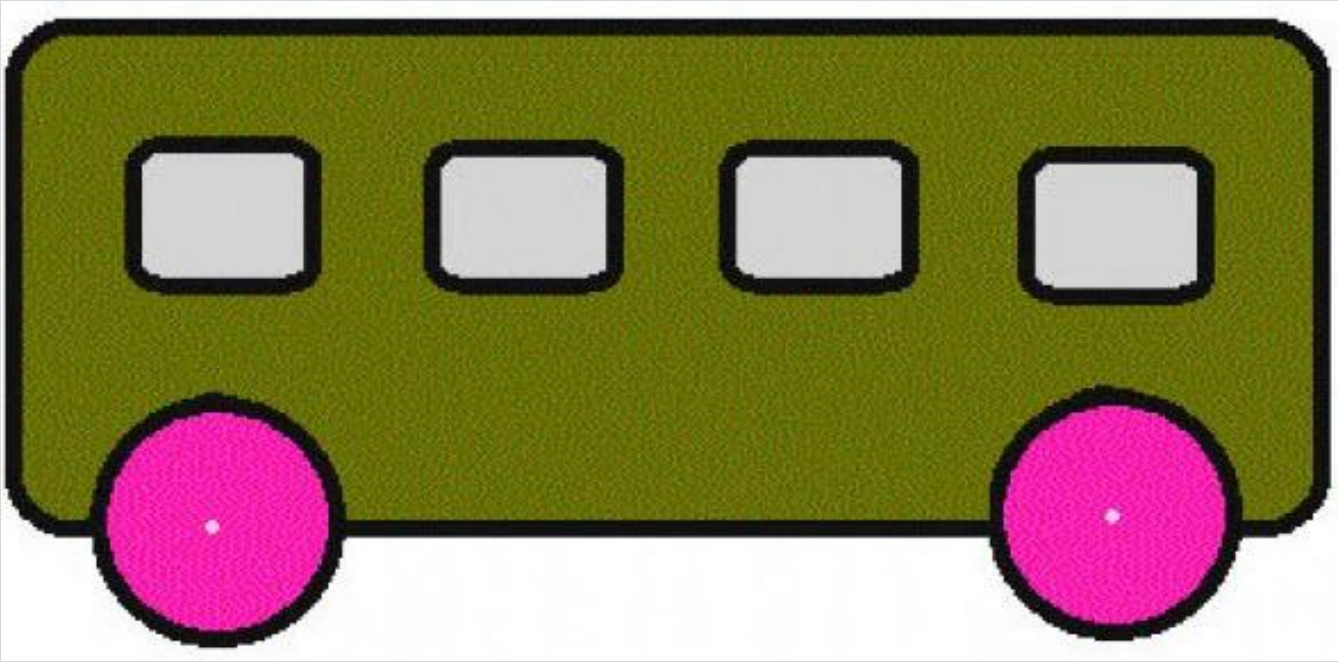

Ответ

На картинке не хватает дверей. Значит, автобус едет влево.

http://linda6035.ucoz.ru/

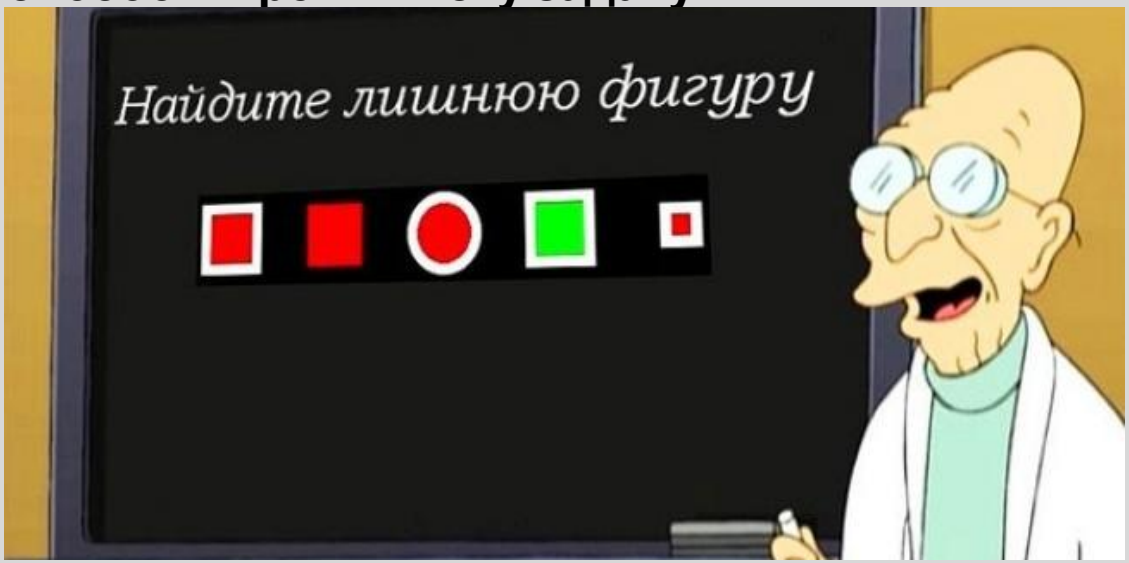

Загадка для гения

Гений находит решение за 10 секунд.

Билл Гейтс — за 20 секунд.

Выпускник Гарварда— за 40 секунд.

Если вы нашли ответ за 2 минуты, то вы принадлежите к 15% наиболее одаренных людей.

75% людей не способны решить эту задачу.

Ответ

Фигура № 1 Пояснение: Сначала вам кажется, что это фигура, у которой нет какого-то общего со всеми признака. Но тут происходит самое интересное:

— Да, № 2 без белой рамки.

— Но как же тогда № 3 — единственный круг?

— № 4 — зеленый, когда остальные красные.

— № 5 явно меньше остальных... Логика загадки в том, что только № 1 не содержит явных отличий от большинства. И в этом его главное отличие.

http://linda6035.ucoz.ru/

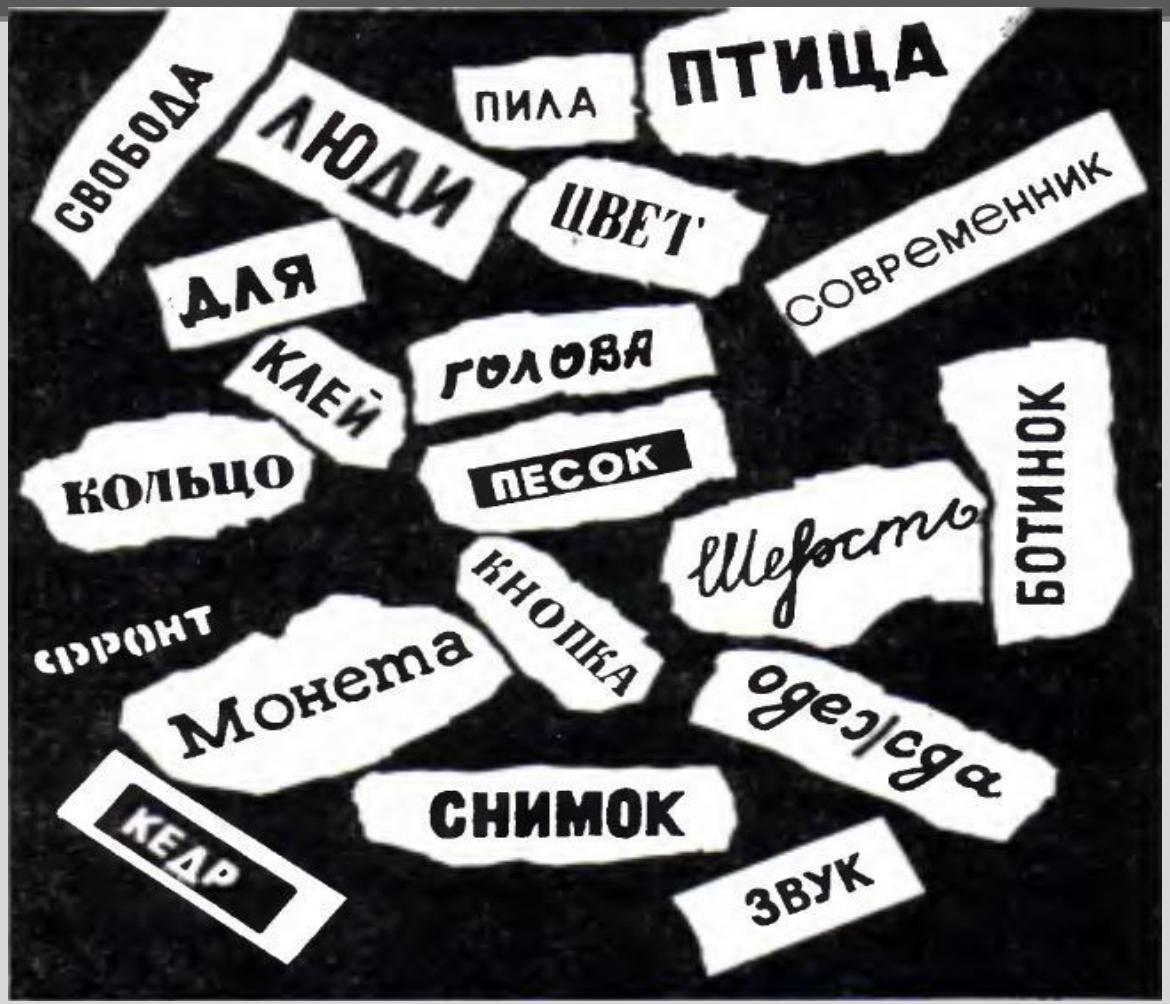

Запомните слова

Вам дается 2 минуты для того, чтобы запомнить слова, изображенные на рисунке. Можете переписать их. Потом закройте рисунок и напишите по памяти, столько слов, сколько сможете вспомнить. Если Вы записали меньше пятнадцати слов, советуем Вам всерьез заняться тренировкой внимания, памяти.

http://linda6035.ucoz.ru/

Шесть кругов

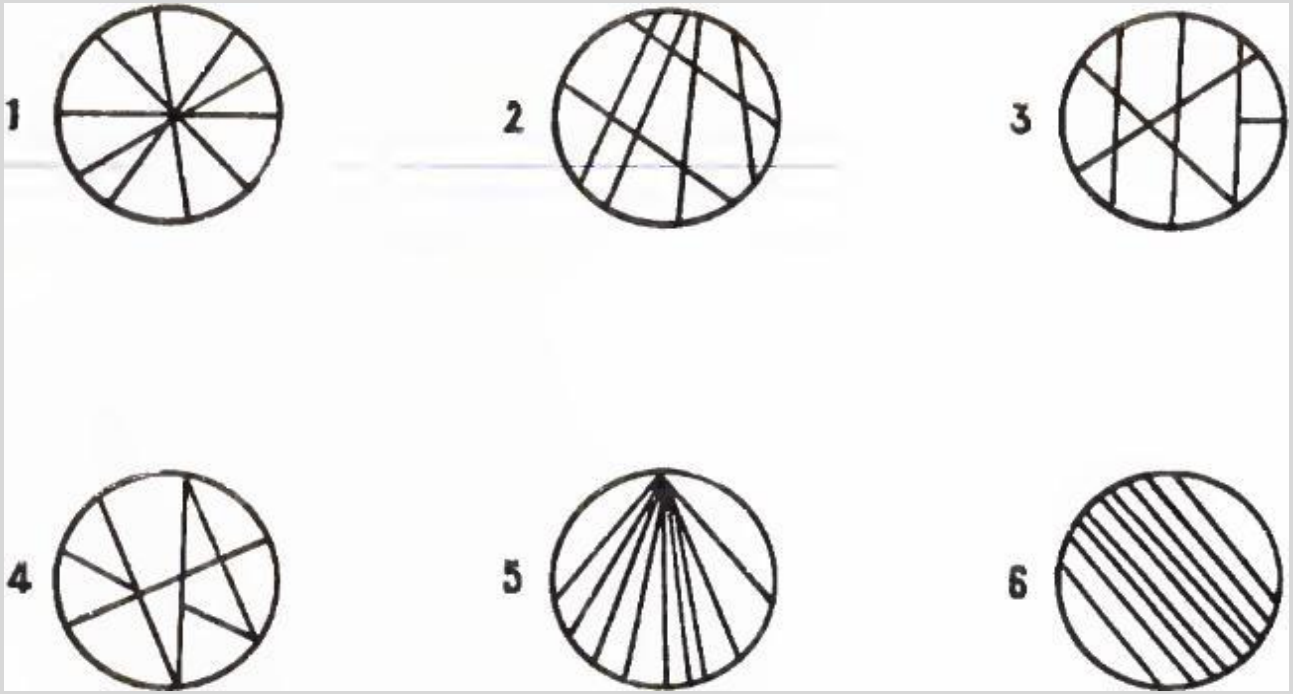

6 кругов разделены на части. Вам дается полминуты на то, чтобы решить, какие два круга разделены на наибольшее число частей. Если начать заниматься подсчетами, Вы не уложитесь в отведенное время. Единственный выход – оценивать на глаз.

Ответ

2 и 3

http://linda6035.ucoz.ru/

Пять пар кубиков

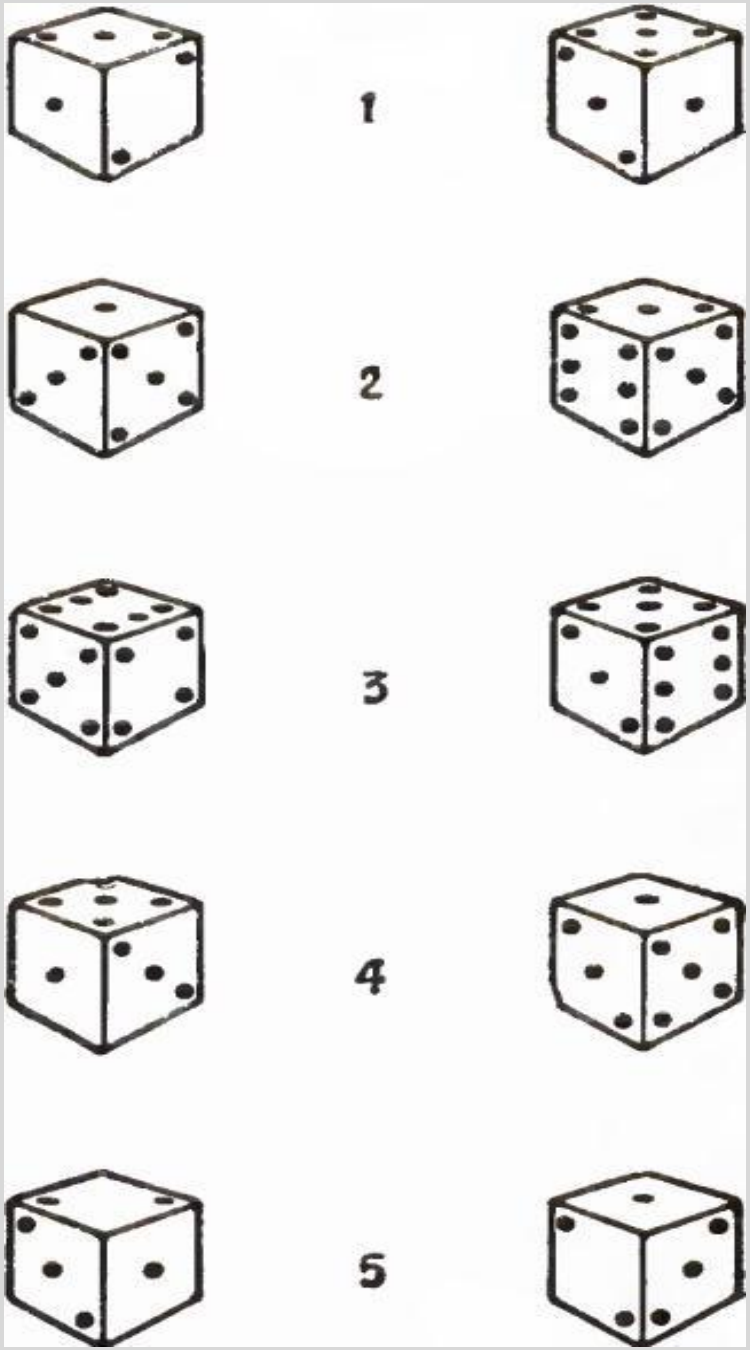

Перед Вами пять пар кубиков. Посмотрите на них внимательно. Найдите пары, в которых кубики совершенно одинаковы. Срок – 30 сек.

Ответ

4 и 5

http://linda6035.ucoz.ru/

Одинаковые кружки

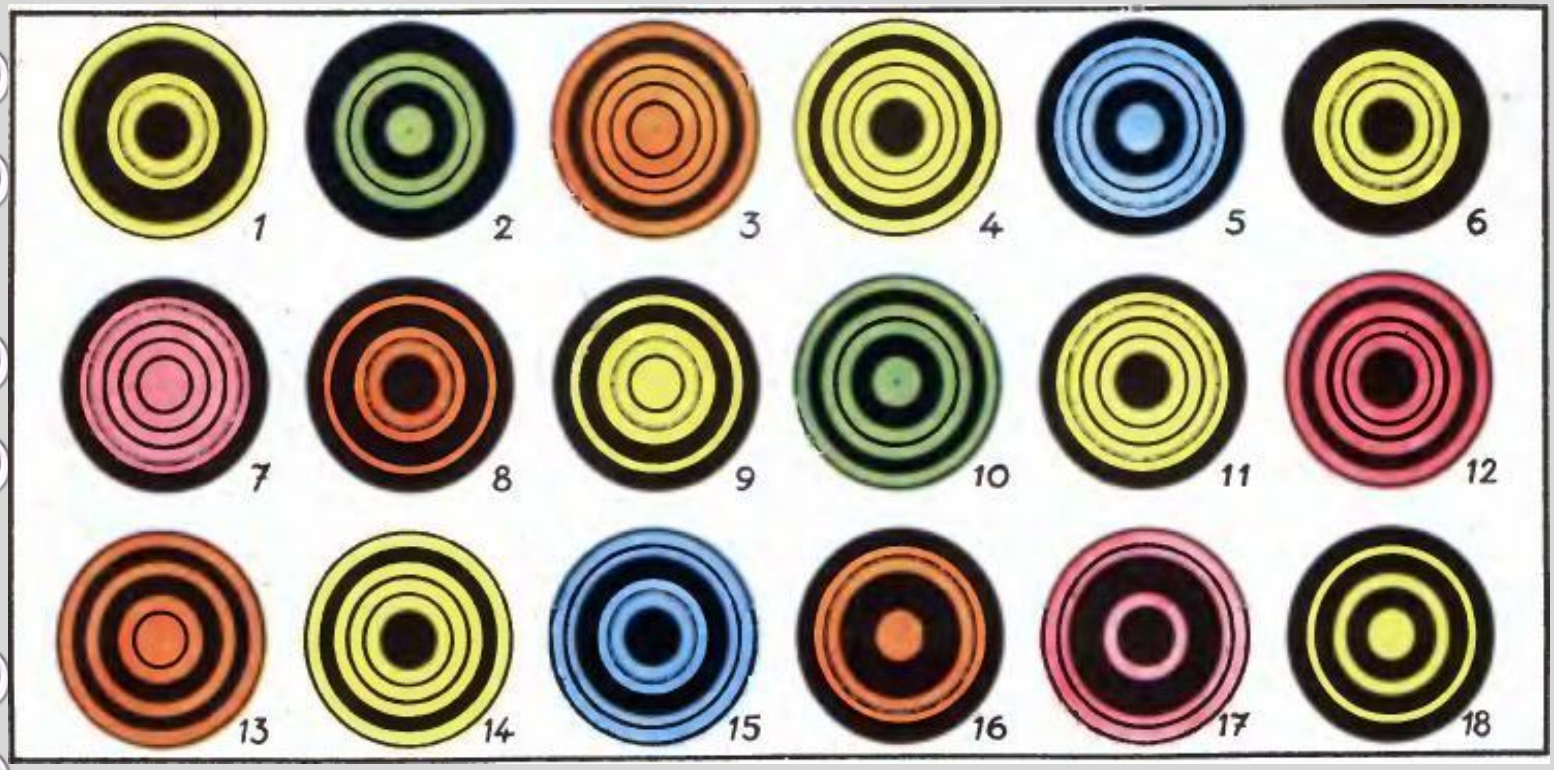

Из этих 18 кружков только два совершенно одинаковы. Найдите их.

Ответ

4 и 14

http://linda6035.ucoz.ru/

Точки

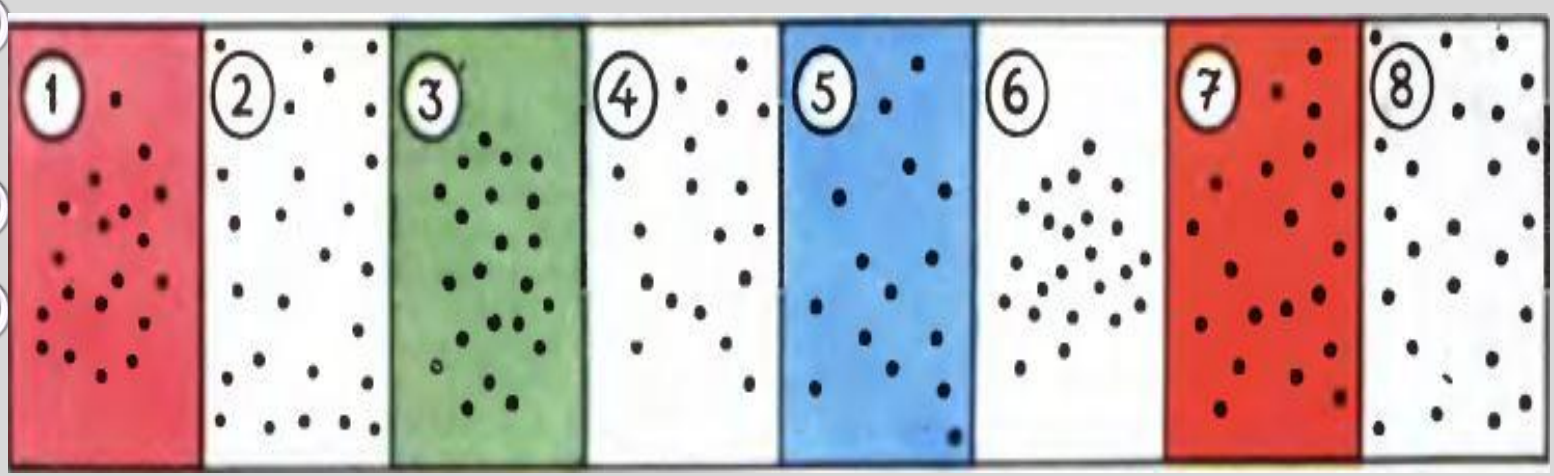

В какой из клеток, по Вашему мнению, содержится больше всего точек, и в какой меньше всего? На размышление дается 10 секунд.

Ответ

8

http://linda6035.ucoz.ru/

Пять фигур

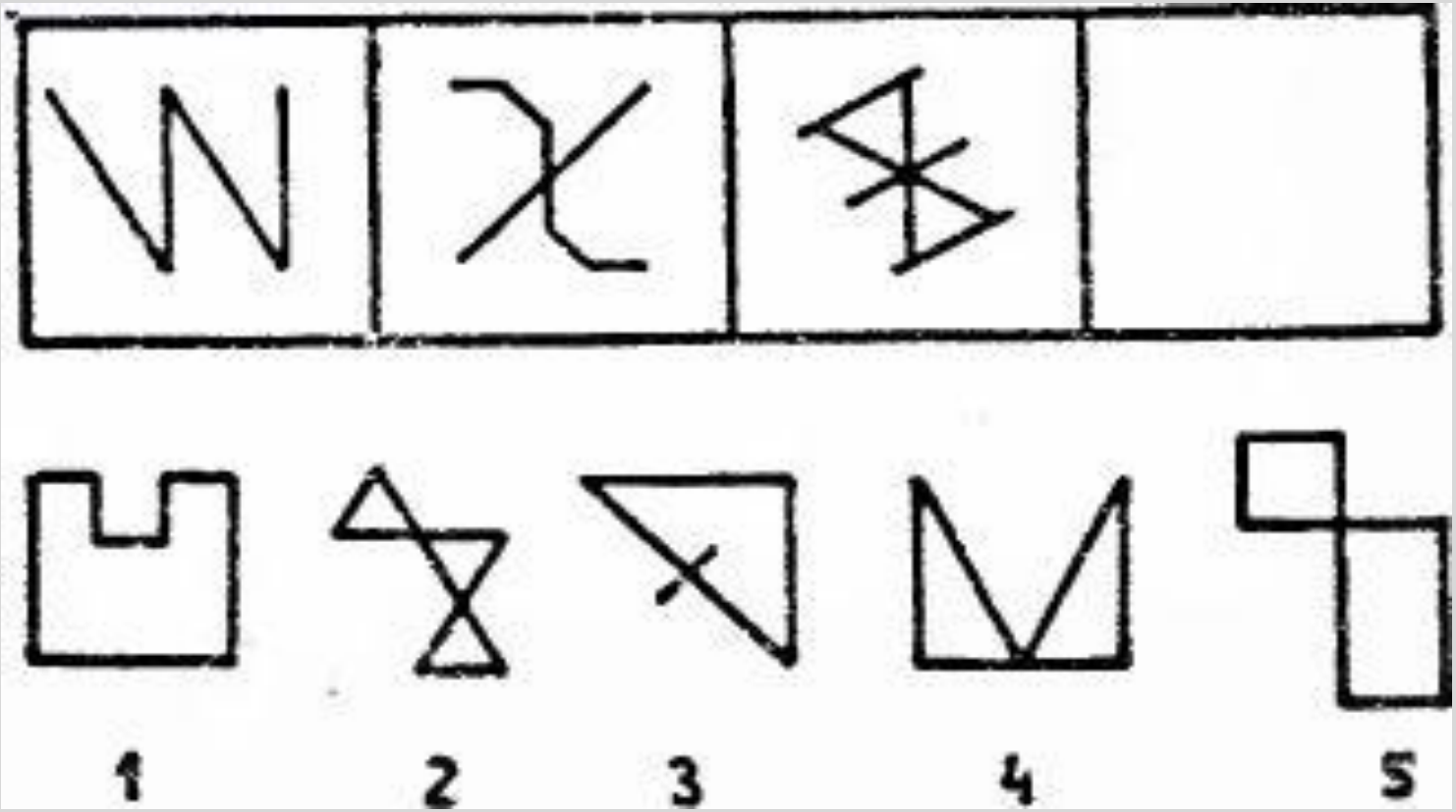

Какую из пяти фигур, изображенных внизу, Вы поместили бы в свободный квадрат?

Ответ

Фигуру под номером 2. Она не имеет прямых углов, как и все фигуры в квадратах.

http://linda6035.ucoz.ru/

Левша

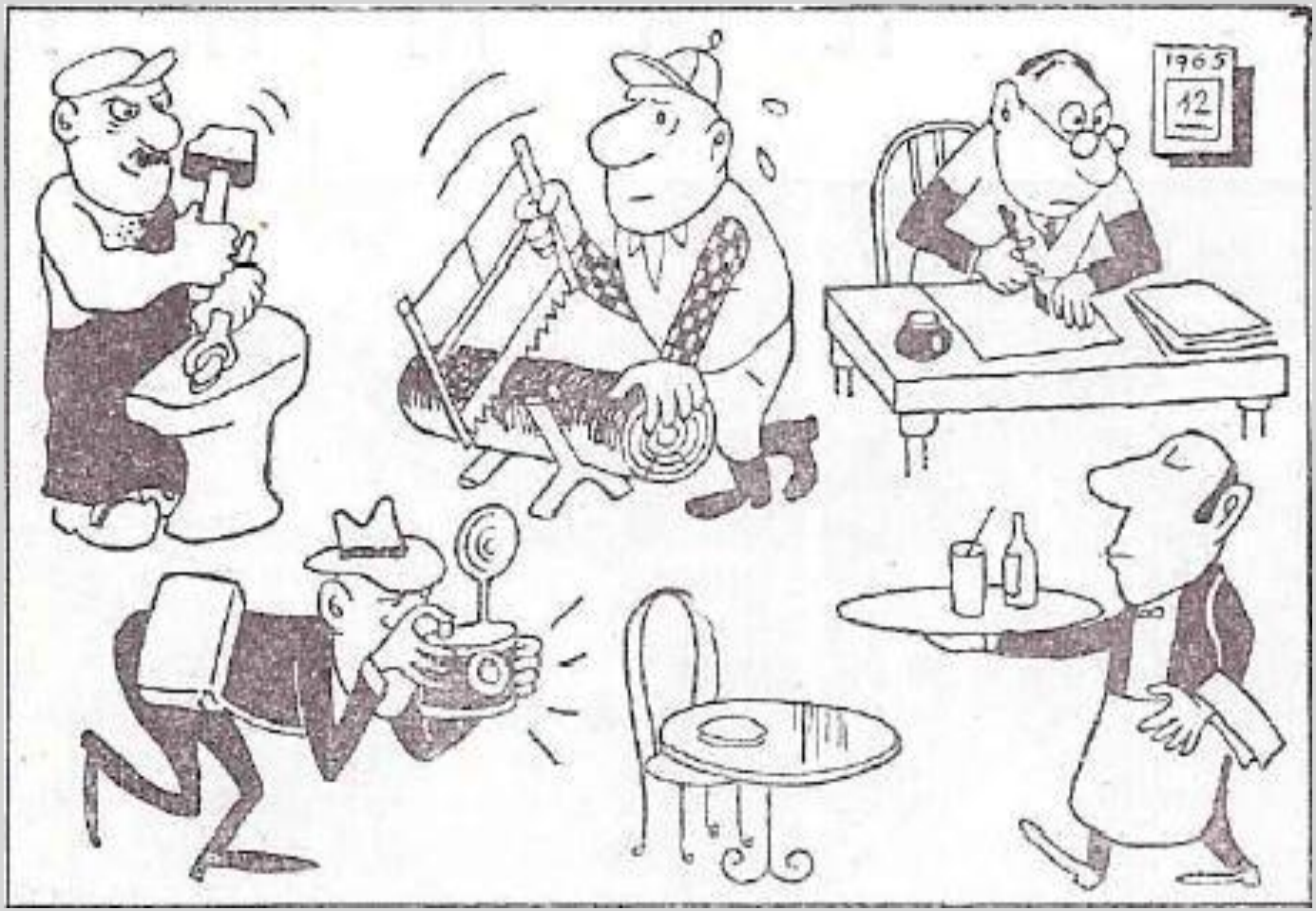

Кто из них левша?

Ответ

Официант

http://linda6035.ucoz.ru/

Трехбуквенное слово

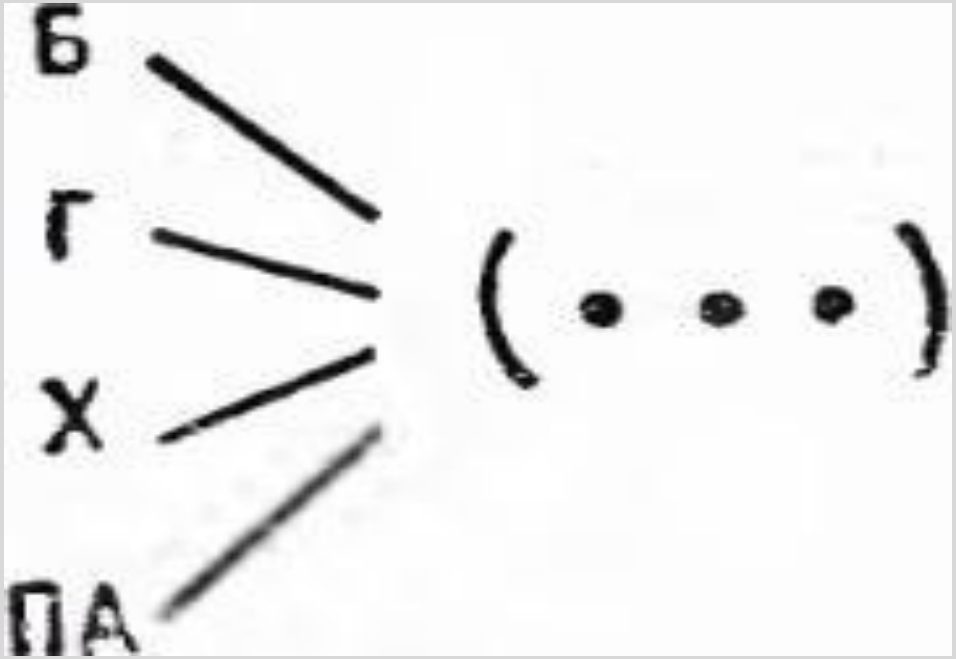

Вставьте в скобки такое трехбуквенное слово, которое образовывало бы новые слова в сочетании с буквами, стоящими впереди.

Ответ

Ром

http://linda6035.ucoz.ru/

Вычеркните слово

Какое слово здесь, по-вашему, стоит вычеркнуть как «из ряда вон выходящее»:

падеж, кортик, сироп, полотно, балласт, паркет

Ответ

Паркет. Во всех остальных словах последние две буквы соседствуют в алфавите.

http://linda6035.ucoz.ru/

Перечень городов

Перед вами перечень городов:

Лондон, Париж, Нью-Йорк, Москва, Брюссель, Буэнос- Айрес, Оттава.

Какой из них попал не по адресу в ряд с остальными?

Ответ

Нью-Йорк. Все остальные города – столицы

http://linda6035.ucoz.ru/

Ряд слов

Перед Вами ряд слов:

сельдь, кит, акула, тунец, треска.

Какое слово выпадает из этого ряда?

Ответ

Слово «**кит**».
(Кит – млекопитающее, все остальные слова – названия рыб.)

http://linda6035.ucoz.ru/

Назовите пять дней недели,
не повторяя ни понедельника,
ни вторника, ни среды, ни четверга,
ни пятницы, ни субботы,
ни воскресенья.

Ответ

Позавчера, вчера, сегодня,
завтра, послезавтра

http://linda6035.ucoz.ru/

Интернет-ресурсы:

https://www.profguide.ru/myshlenie/Kakoye_slovo_vypadayet_iz_ryada.html

https://www.adme.ru/zhizn-nauka/5-zadach-na-logiku-posle-kotoryh-mozg-zarabotaet-na-vsyu-katushku-1691565/ © AdMe.ru

источник шаблона:
Шнуровка
http://img-fotki.yandex.ru/get/9155/16969765.145/0_75db2_f012258_L.png

Фокина Лидия Петровна
учитель начальных классов
МКОУ «СОШ ст. Евсино»
Искитимского района
Новосибирской области Сайт http://linda6035.ucoz.ru/

http://linda6035.ucoz.ru/