Решение логарифмических уравнений

Цель:

1. Систематизировать знания учащихся о решении логарифмических уравнений.
2. Сформировать умения решать логарифмические уравнения.
3. Показать возможности применения свойств логарифма в решении уравнений.

Цель нашего урока:

Решение логарифмических уравнений различными методами

- Решая логарифмические уравнения мы часто пользуемся определением логарифма

I. Устно

1°. Что называется логарифмом положительного числа?

Логарифмом положительного числа «b» по положительному и отличному от «1» основанию «a» называют показатель степени, в которую нужно возвести число «a», чтобы получить число «b».

Найдите ошибку

а) $\log_2 8 = 3$

Верно, т.к. $2^3 = 8$

б) $\log_{\frac{1}{5}} 25 = -2$,

Верно, т.к. $\left(\frac{1}{5}\right)^2 = 25$

в) $\log_3 \frac{1}{27} = 3$

Неверно, т.к. $3^3 \neq \frac{1}{27}$

2°. Какова область определения логарифмической функции?

Множество всех положительных чисел.

а) $y = \log_8(4 – 5x)$, заданная функция определена только для тех «x», при которых $4 – 5x>0$, $x<0,8$

Область определения: $(- \infty; 0,8)$;

б) $y = \lg(x – 7)$; $x – 7>0$, $x>7$

Область определения: $(7; +\infty)$;

в) $y = \log_4 x^2$

Область определения:

все числа, кроме $x = 0$.

3°. Решите уравнение

а) $\log_{1/3}x = -1$

$x = 3$

б) $\lg x = 1/3$

$X = \sqrt[3]{10}$

в) $\log_2(x - 7)$

$x - 7 = 16;\ x = 23$

Работа по карточкам

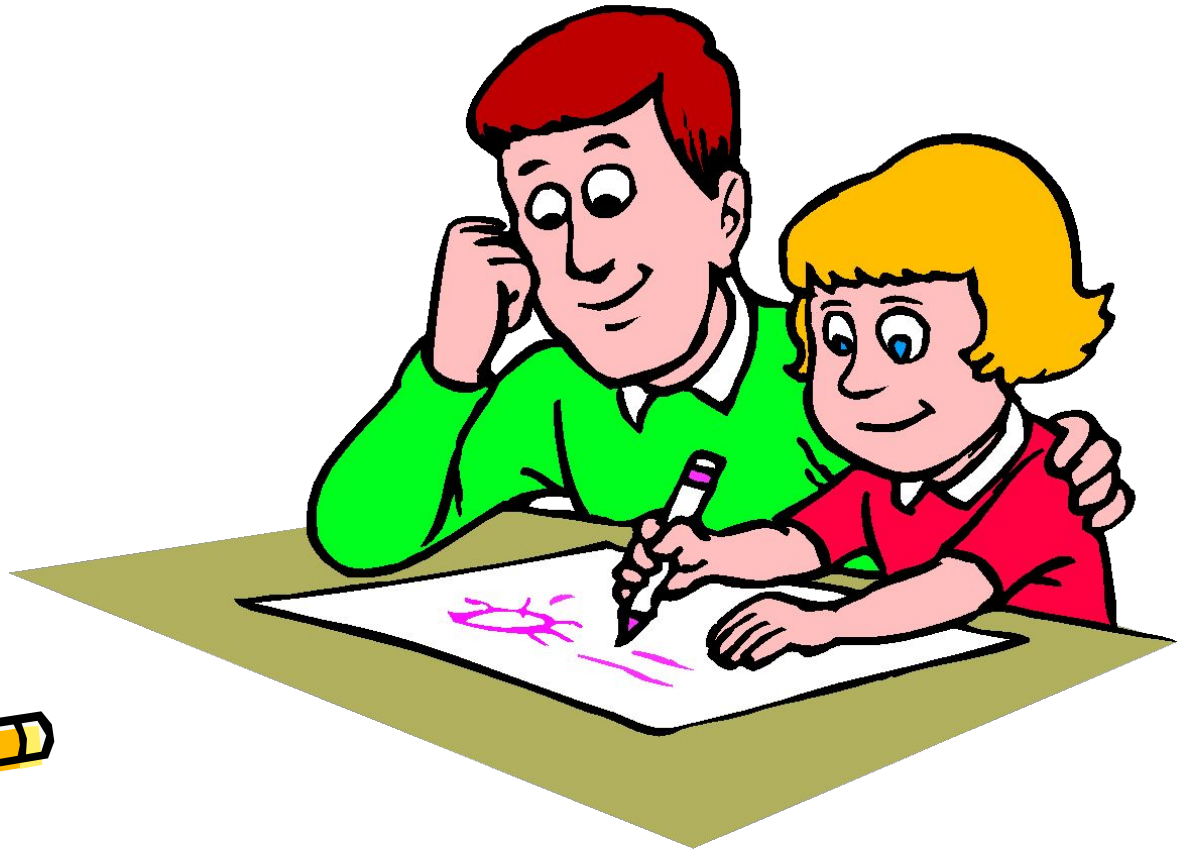

Карточка № 1

Найдите «х»

$\log_2 x = 3$

$x = 8$

$\log_x 16 = 2$

$x = 4$

$\log_7 x = -1$

$x = 1/7$

$\log_x 1/8 = -3,$

$x = 2$

$\log_{16} x = ½,$

$x = 4$

$\log_x 4 = 2$

$x = 2$

Карточка № 2

Расположите в порядке возрастания

$\log 20{,}7$; $\log_2 2{,}6$; $\log_2 0{,}1$; $\log_2 1/6$; $\log_2 3{,}7$

$\log_2 0{,}1$; $\log_2 1/6$; $\log_2 0{,}7$; $\log_2 2{,}6$; $\log_2 3{,}7$

Карточка № 3

Сравните

1. $\log_{0.3}17$ и $\log_{0.3}1/2$
2. $\log_2 0{,}7$ и $\log_2 3{,}7$
3. $\log_{0,4}25$ и $\log_{0,4}(1/5)^{-2}$
4. $\log_7 49$ и 4

1. $\log_{0.3}17 < \log_{0.3}1/2$
2. $\log_2 0{,}7 < \log_2 3{,}7$
3. $\log_{0,4}25 = \log_{0,4}(1/5)^{-2}$
4. $\log_7 49 < 4$

Творческая работа

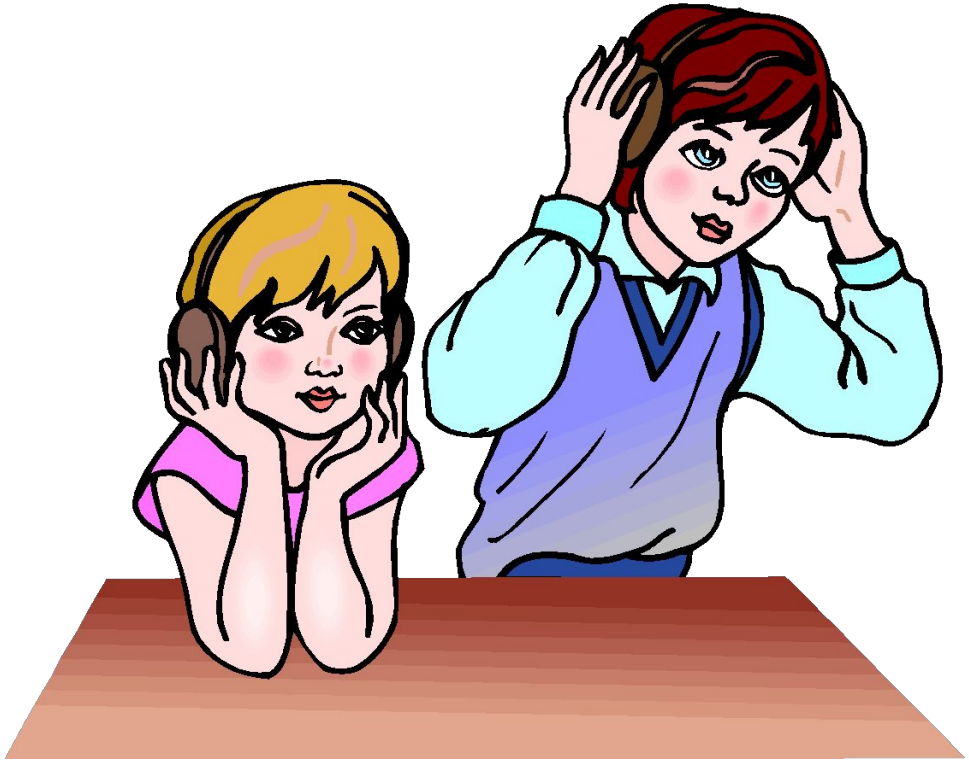

Решите графически

I вариант

$y = \log_2(-x)$

$y = x + 1$

II вариант

$y = \log_2(x)$

$y = -x + 1$

Какие основные методы решения логарифмических уравнений можно выделить?

I вариант

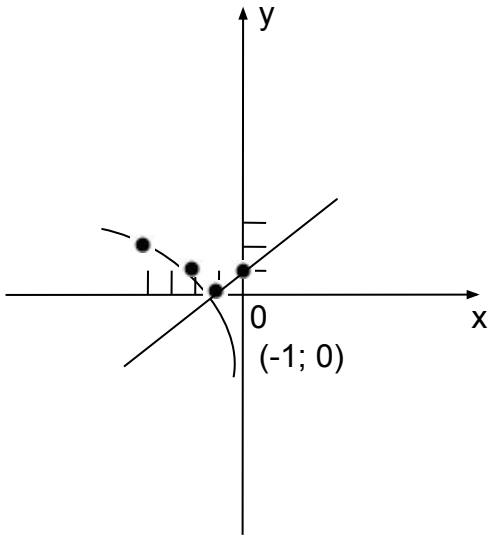

II вариант

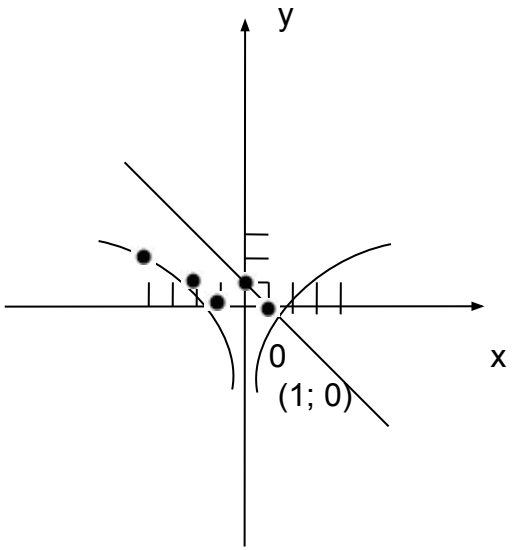

Методы решений логарифмических уравнений

1.Функционально – графический.

2. Метод потенцирования.

3. Метод введения новой переменной.

4.Метод логарифмирования

Самостоятельная работа

I вариант

$$\begin{cases} 2^x \times 2^y = 16 \\ \log_3 x + \log_3 e = 1 \end{cases}$$

Система уравнений имеет 2 решения:

(1; 3), (3; 1)

II вариант

$$\begin{cases} 9^x \times 3^y = 81 \\ \log_2 x + \log_2 y = 1 \end{cases}$$

Система уравнений имеет 1 решение:

(1; 2)