Строим теремок

9 + 5

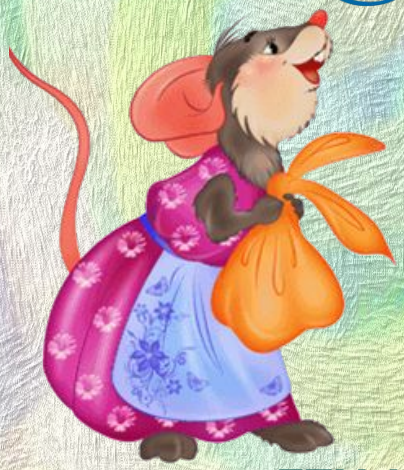

Математика, 1 класс

Таблица сложения в пределах 20

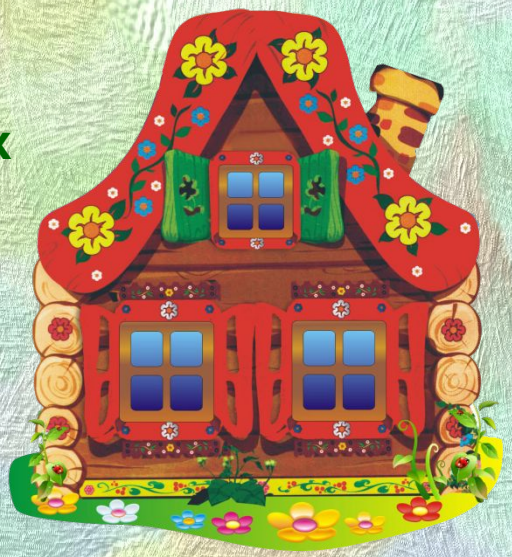

Долгобородова Л.А.,
учитель начальных классов
ГБУ АО «Архангельский многопрофильный РЦ для детей»

Дорогие ребята!

Я уверена, что вы хорошо знаете таблицу сложения
в пределах 20. Помогите, пожалуйста, зверятам найти
правильный пример с нужным ответом. Если всё будет

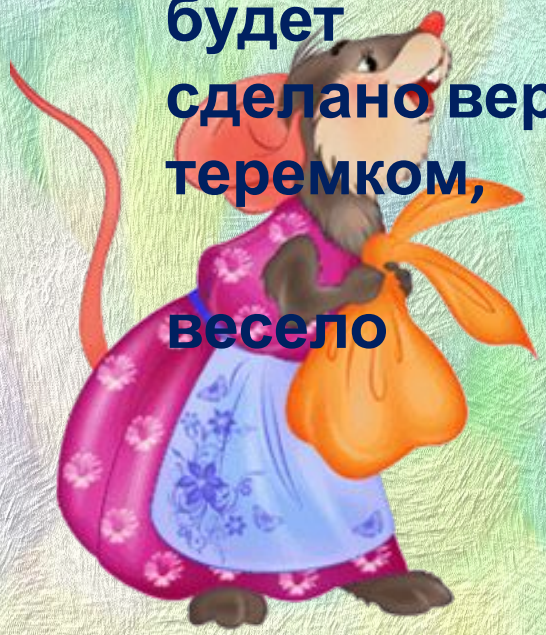

сделано верно, то откроется картинка с нашим теремком,
в котором мы будем жить дружно, весело
и счастливо.

Удачи вам!

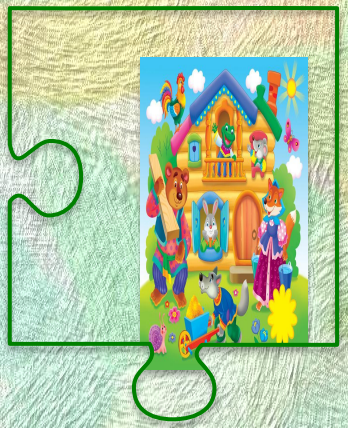

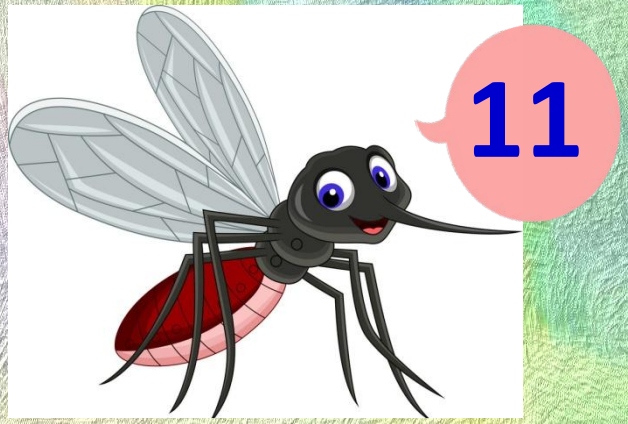

7 + 5

6 + 8

9 + 4

6 + 5

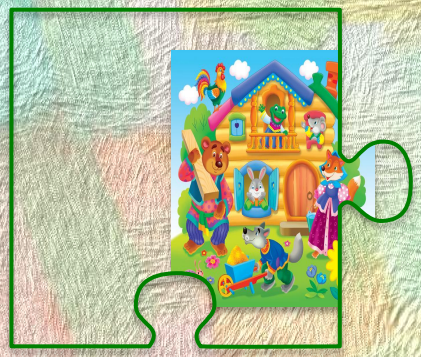

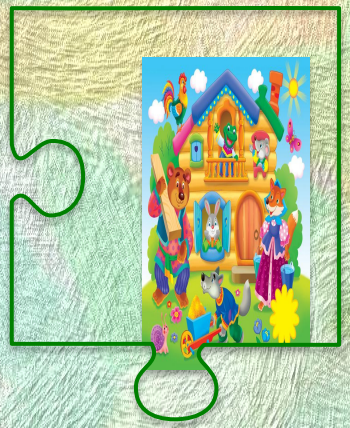

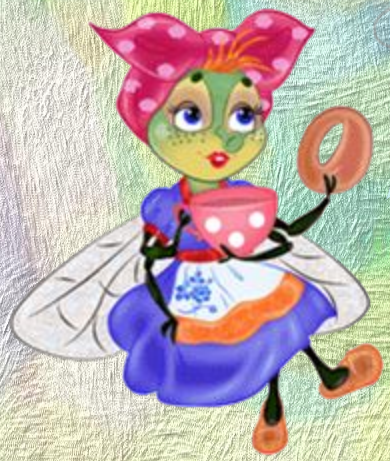

8 + 7

9 + 2

6 + 6

7 + 7

14

9 + 6

7 + 9

5 + 8

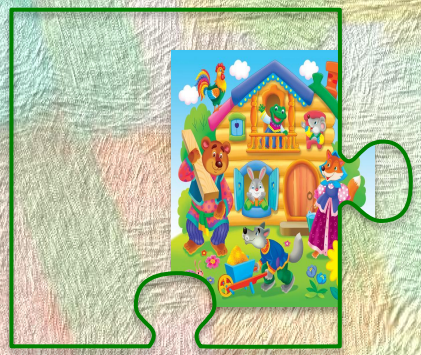

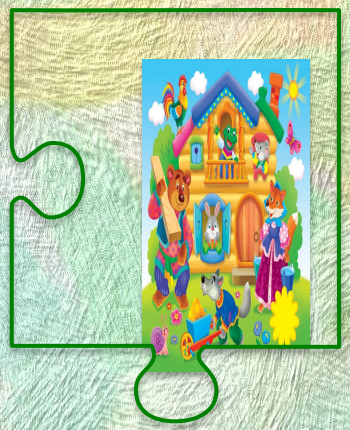

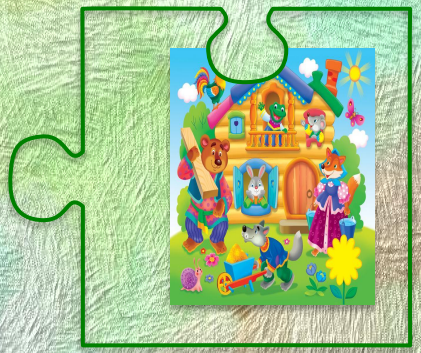

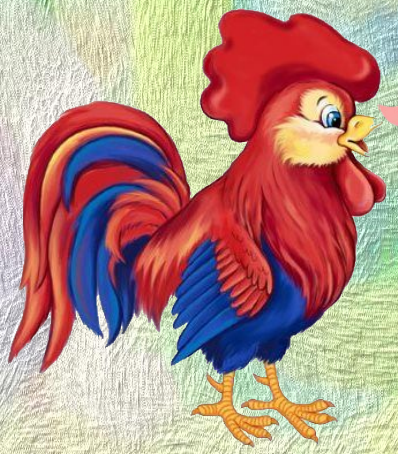

3 + 9

15

6 + 7

8 + 5

5 + 7

9 + 4

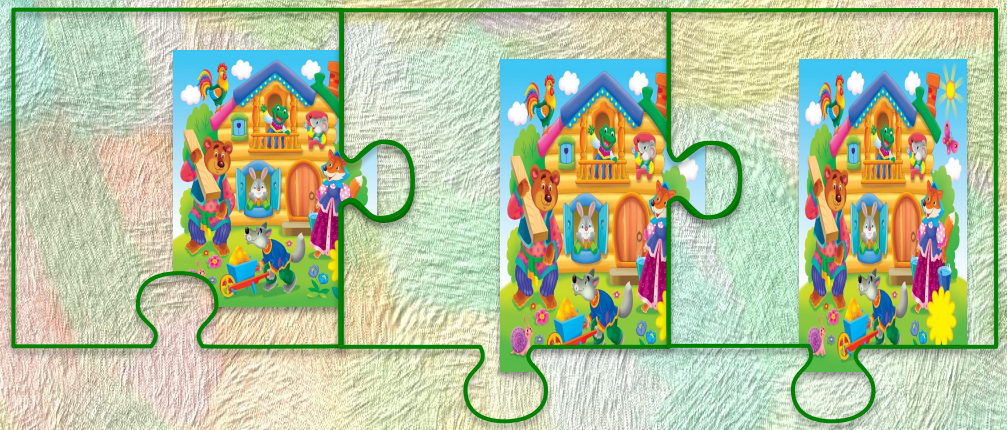

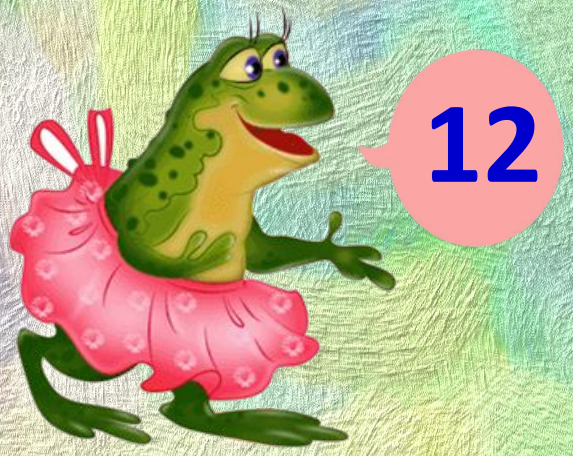

12

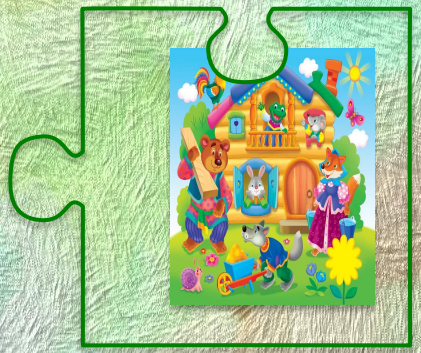

4 + 7

8 + 6

3 + 9

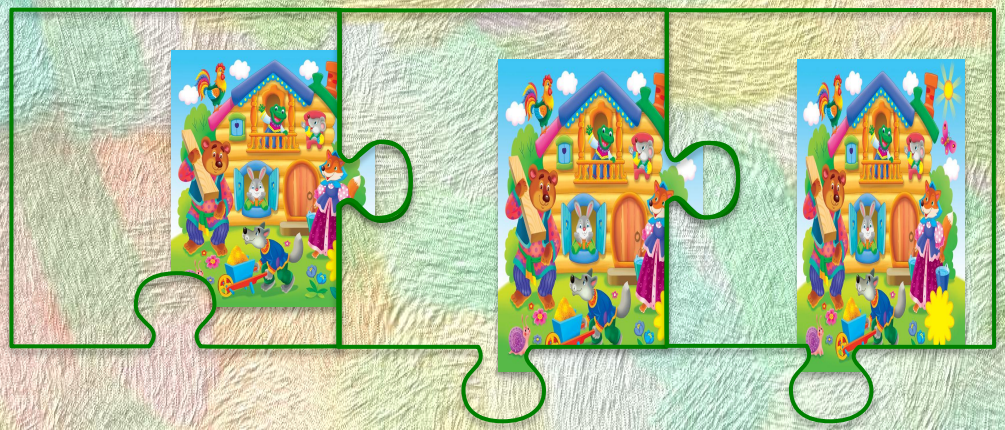

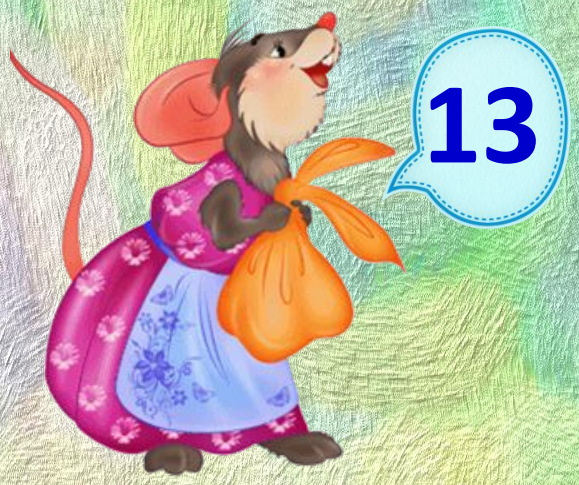

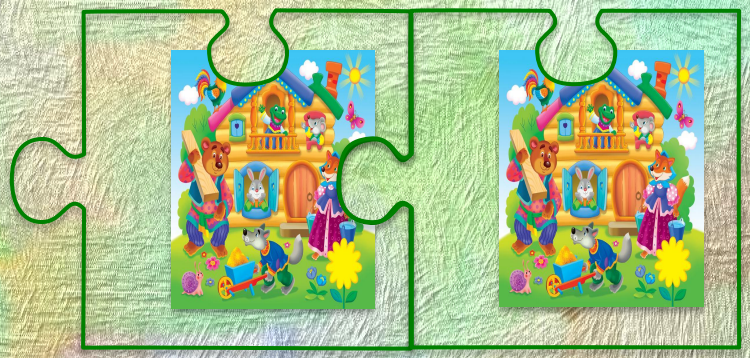

8 + 5

9 + 6

9 + 9

8 + 9

7 + 8

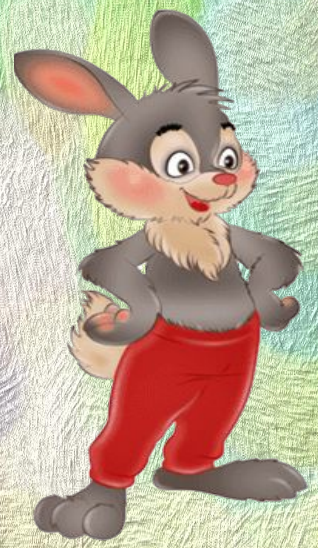

17

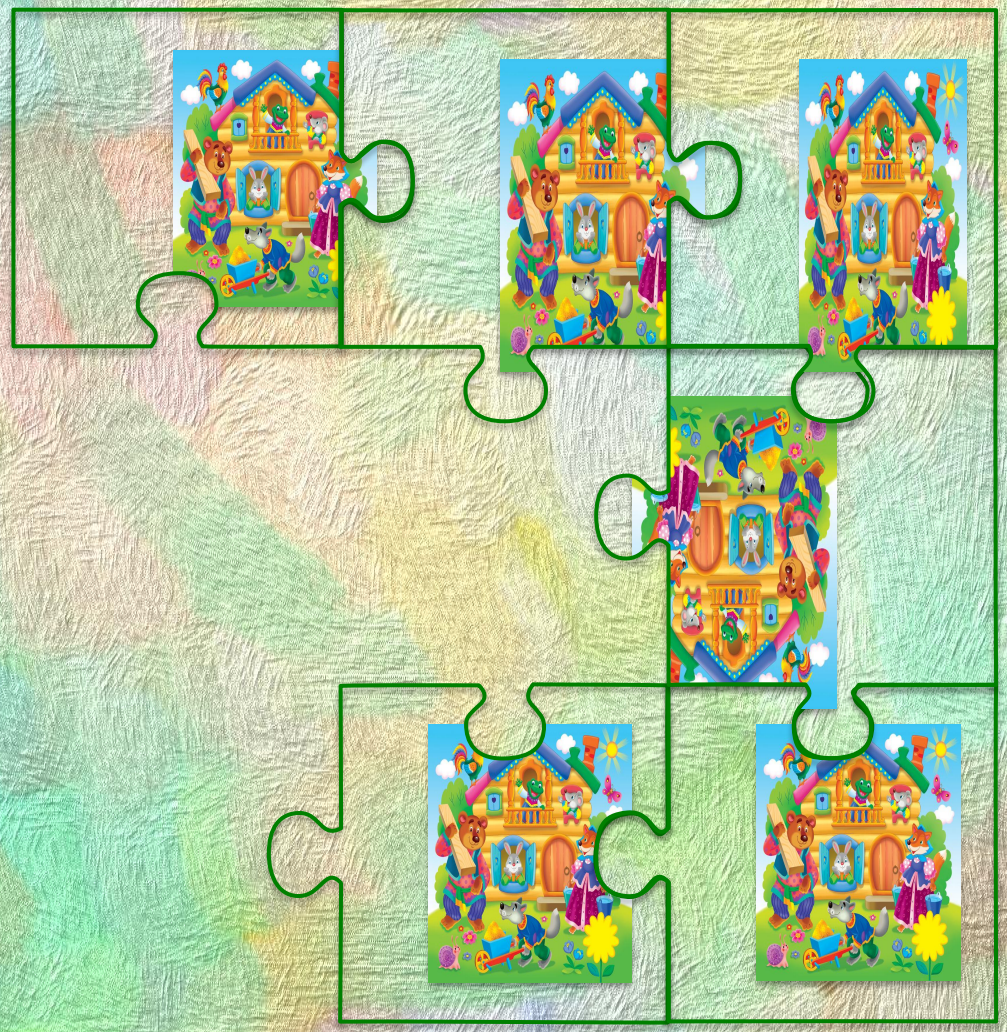

8 + 9

9 + 7

8 + 8

9 + 9

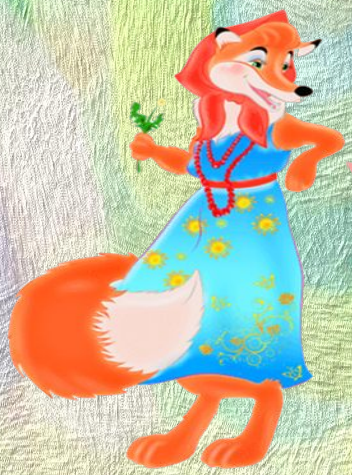

18

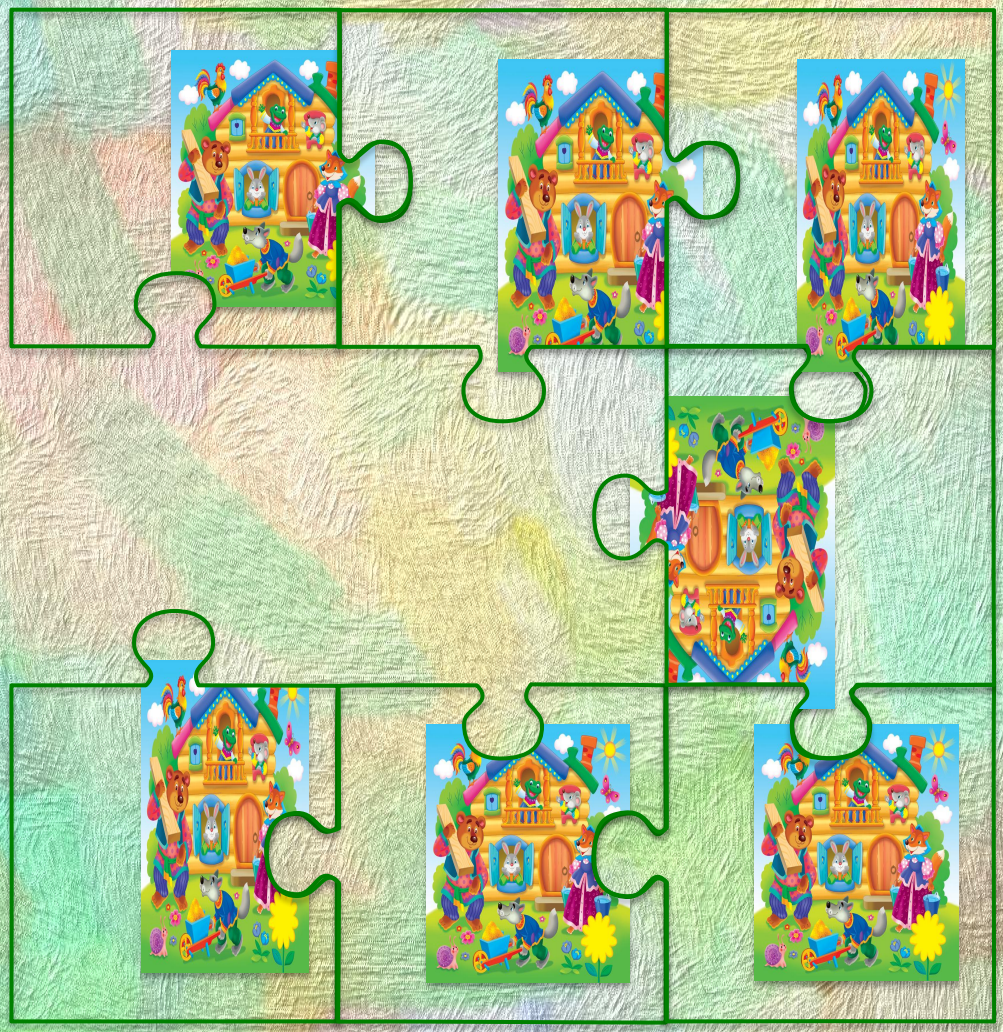

6 + 9

9 + 7

7 + 8

7 + 7

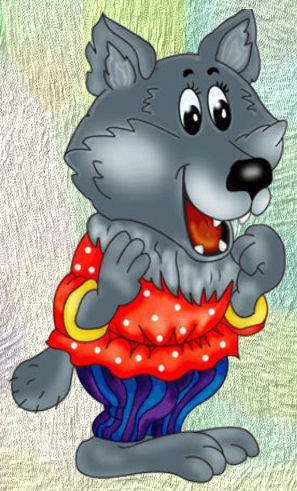

16

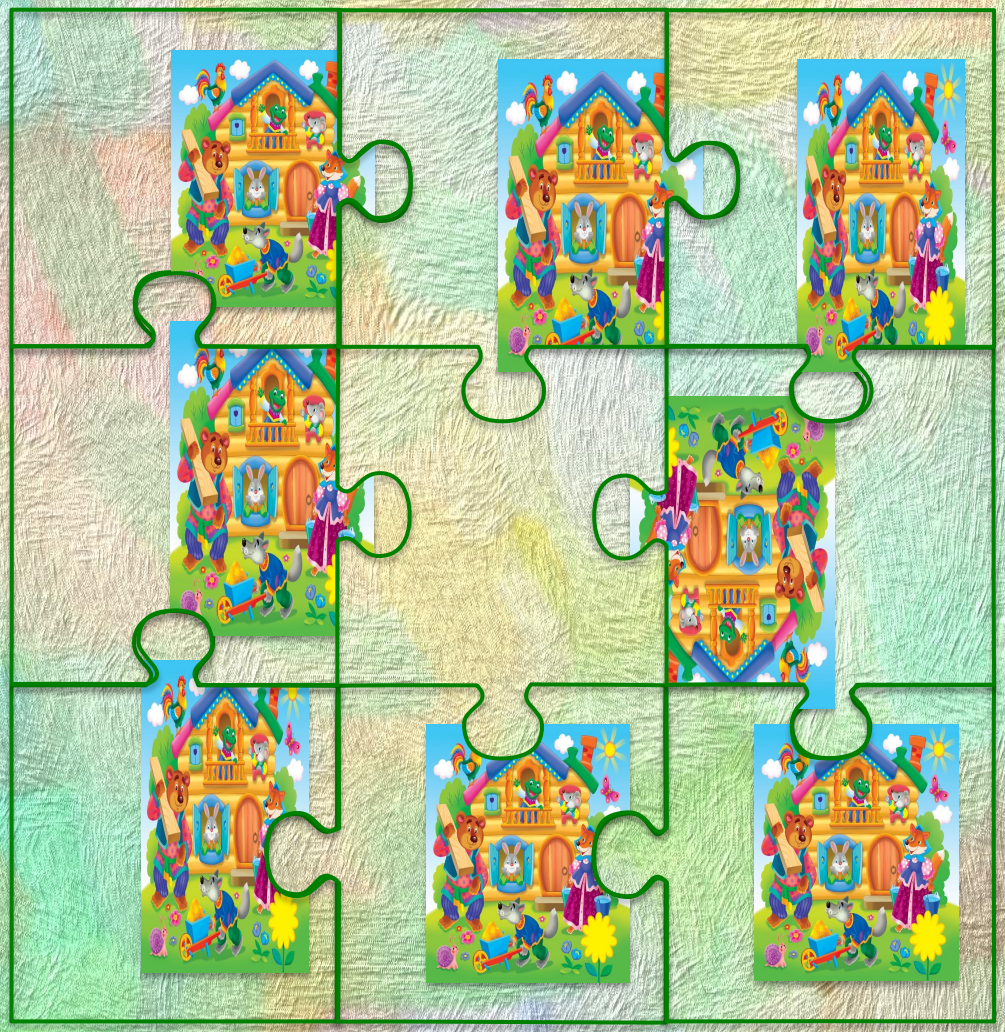

7 + 7

9 + 6

9 + 7

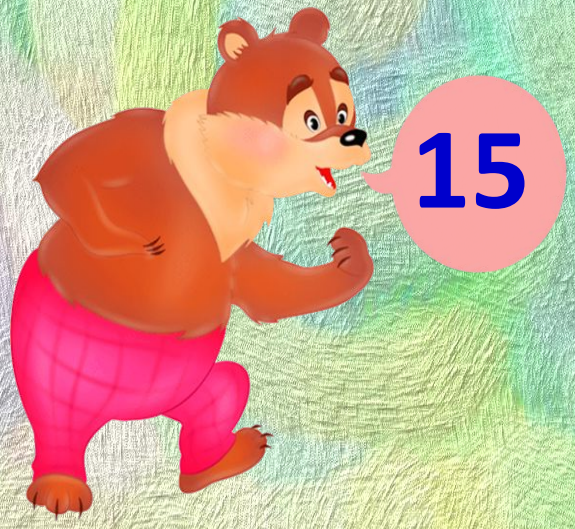

6 + 7

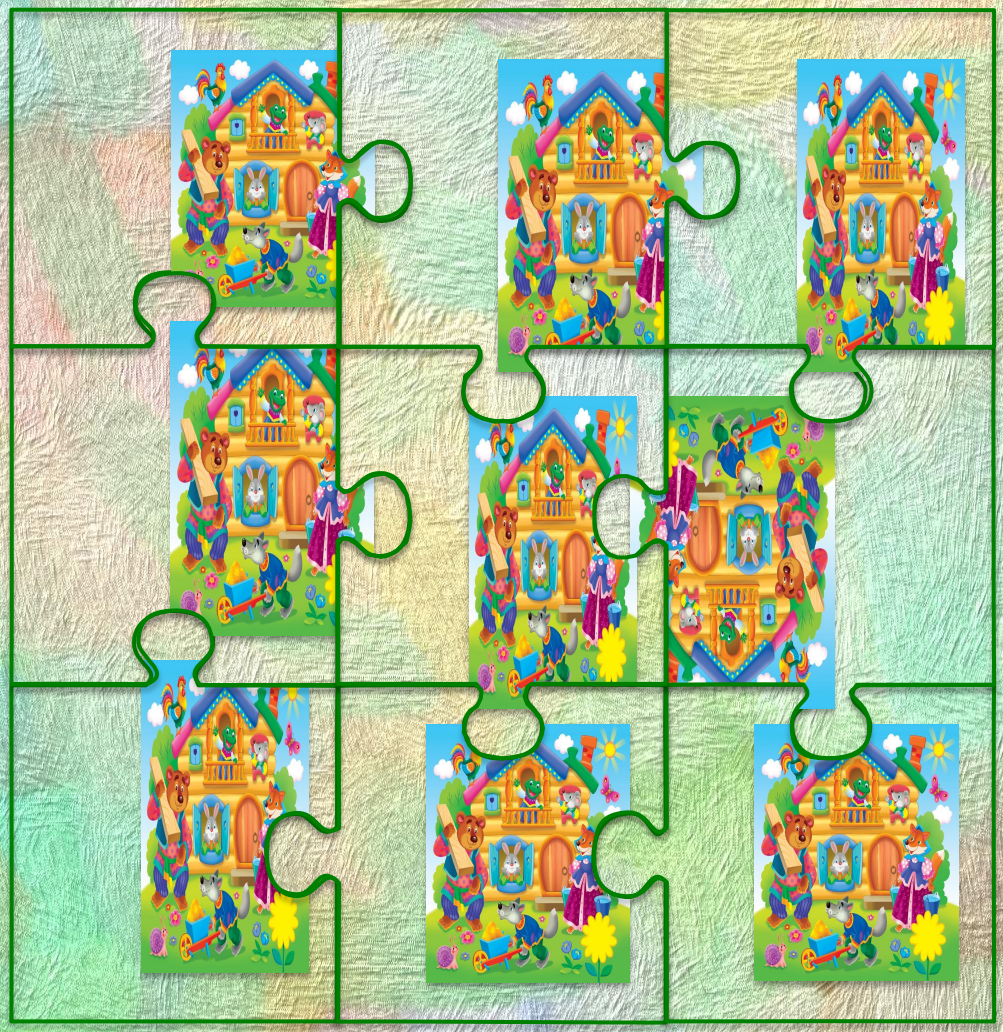

Источники информации

- Фон
- Теремок
- Картинка к сказке
- Картинка с животными
- Волк
- Петушок
- Комар
- Облако
- Бирка с цветком
- Бирка с книгами
- Бирка с ягодой