Умножение и деление десятичных дробей

Цель:

Образовательная – обеспечение, повторение, обобщение и систематизация материала темы.

Развивающая – развитие математического кругозора, мышления, речи, внимания и памяти.

Воспитательная – содействие воспитанию интереса к математике, организованности, активности, умению общаться.

Устно

1. Замените букву так, чтобы полученное равенство было верным.

а) 3,8 : X = 0,01

x = 380

б) 0,04 x 5 = b

b = 0,2

в) 0,1 x X = 5,8

x = 58

г) X : 2 = 3,4

x = 6,8

д) X x 10 = 63

x = 6,3

е) 27,4 : X = 2,74

x = 10

Устно

2. Назовите правильный результат.

а) 0,134 х 1000 = 13,4

134

б) 16,12 : 4 = 4,3

4,03

в) 16,5 : 0,1 = 1,65

165

г) 3,2 х 100 = 32

320

д) 5 :100 = 0,05

Верно

Устно

3. Задача из мультфильма

Длина удава из мультфильма «38 попугаев» равна 38 попугаям. Длина попугая – 0,24 м.Какова длина удава?

0,24 х 38 = 9,12 м

Узнайте фамилию русского писателя

А	Б	В	Г	Д	Е	Ж	З
447	474	74,4	35	53	3,5	54,9	9,45

И	К	Л	М	Н	О
2,9822	94,5	98,2	0,03	0,00301	63

П	Р	С	У	Т	Ш
44,7	32	17	0,35	2	3,6

Узнайте фамилию русского писателя

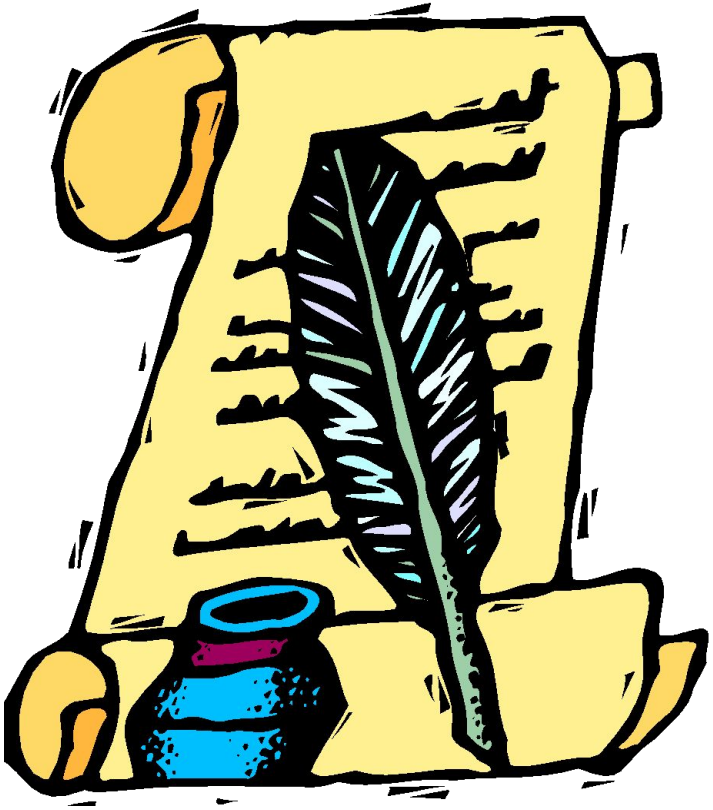

ПУШКИН

Найдите правильный ответ

12,831 : 2,73

4,9 x 0,79

(7,5+8,2+8,8+
7,4+9,1) : 5

3,871

38,71

4,7

47

82

8,2

- Физкультминутка

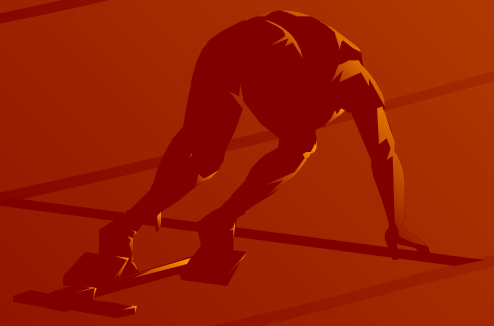

Самостоятельная работа

Даны три варианта задания

«2» - ● - черный, нет задания

«3» - ● - синий

«4» - ● - зеленый

«5» - ● - красный

Можно выбрать любой вариант задания

Гимнастка за выполненное упражнение получила оценки: 9,5; 9,4; 9,6; 9,2; 9,3.

Найдите среднюю оценку за упражнение.

Велосипедист ехал 3 ч со скоростью 14 км/ч и 2 ч со скоростью 18 км/ч. Найдите среднюю скорость велосипедиста за все время движения.

Одно число больше другого в 1,5 раза, среднее арифметическое этих двух чисел равно 40. Найдите эти числа.

(9,5+9,4+9,6+9,2+9,3) : 5 = 9,4

14 х 3 = 42 км – за 3 ч

18 х 2 = 36 км – за 2 ч

42 + 36 = 78 км за 5 ч

78 : 5 = 15,6 км/ч – средняя скорость

Пусть I число – Х, тогда II число – 1,5Х. Среднее арифметическое двух чисел

(Х + 1,5Х) : 2, а по условию 40. Тогда

(Х + 1,5Х) : 2 = 40

Х = 32 – I число, 32 х 1,5 = 48 – II число.

Математическое лото

0,09 x 90 = ?

1,6 : 0,2 = ?

0,12 : 6 = ?

6,4 x 0,1 = ?

96 : 20 = ?

5	8,1	8
4,8	2	64

80	81	0,2
0,64	0,02	0,48

Свой вариант ответа

5	~~8,1~~	~~8~~
~~4,8~~	2	64

80	81	0,2
~~0,64~~	~~0,02~~	0,48

Свой вариант ответа

Домашнее задание

Дробь 1/ 1000 = 0,001 очень мала, например, 0,001 с это очень короткий отрезок времени.

Однако за этот короткий отрезок времени

- пуля пролетит 70 м (ее скорость составляет 700 – 800 м/с)

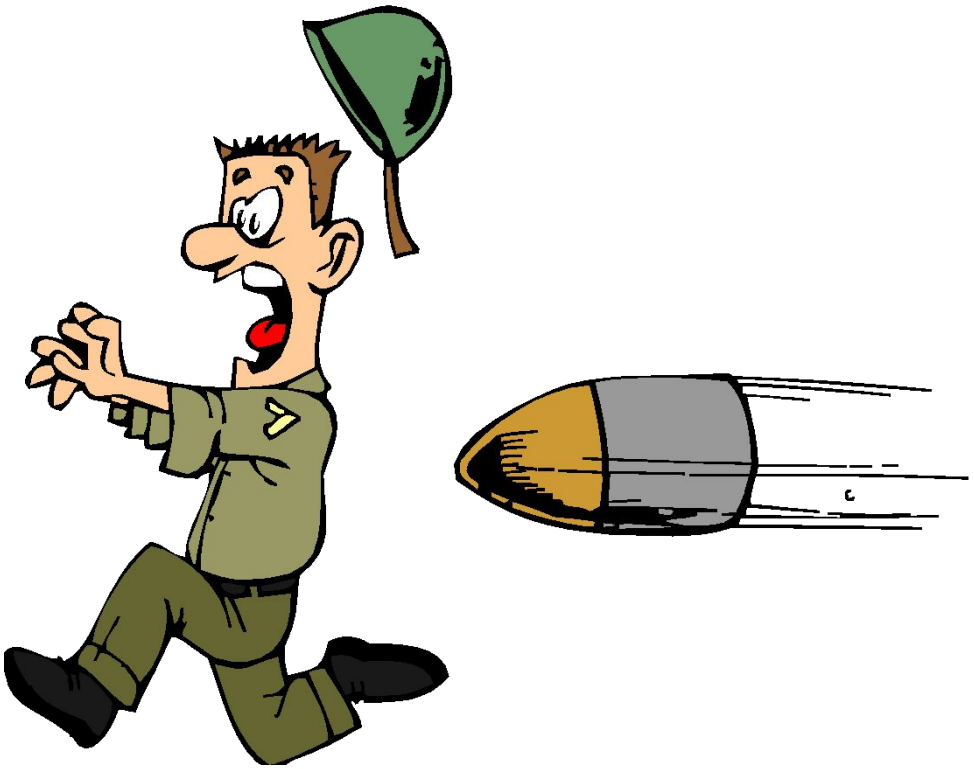

- земной шар переместится вокруг солнца на 30 м

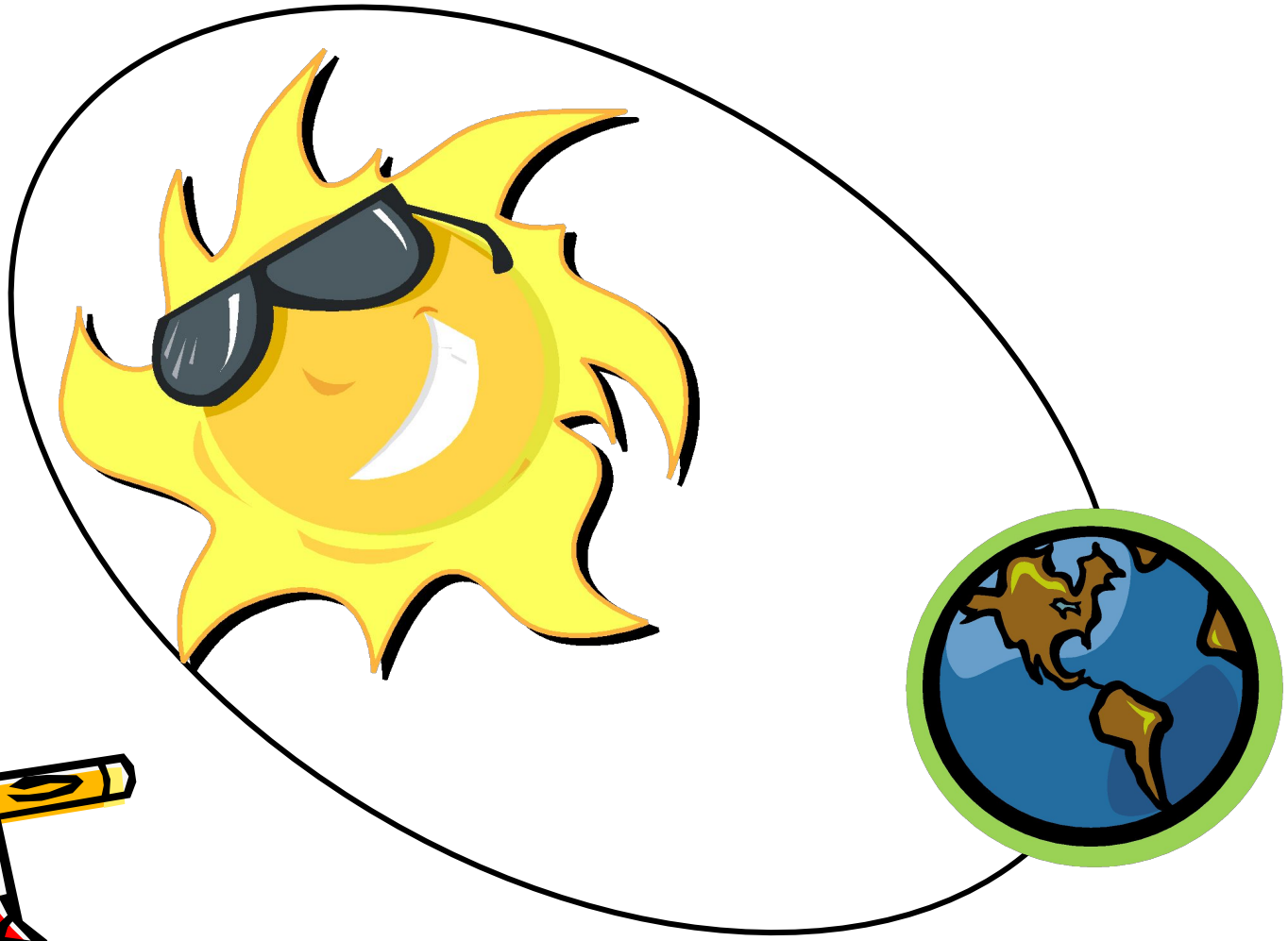

- за это время комар успевает взмахнуть вверх и вниз своими крылышками

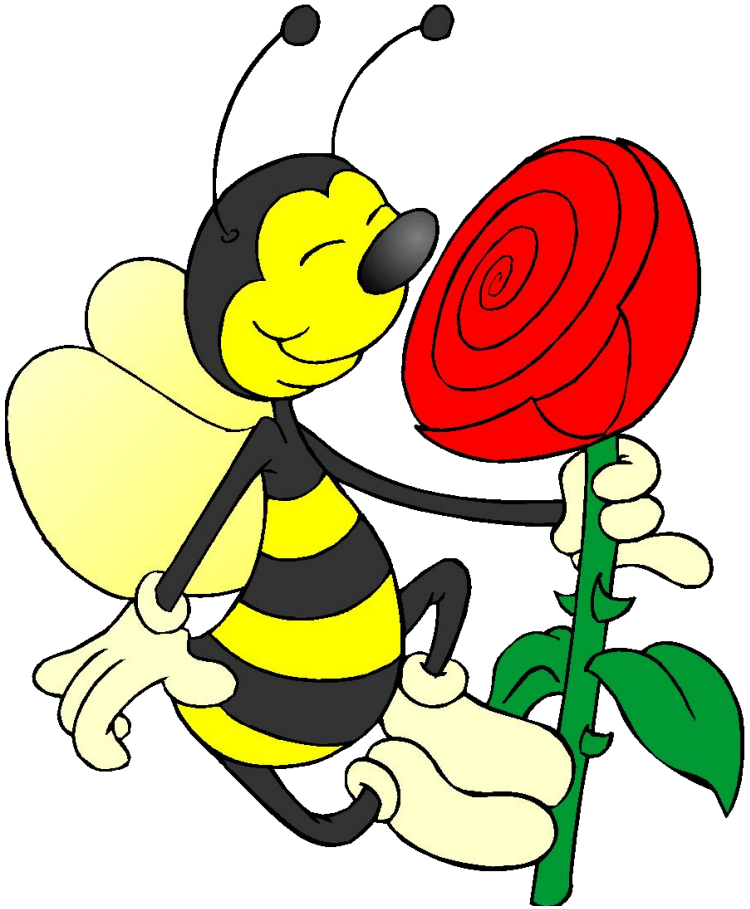