Урок математики в 3 классе

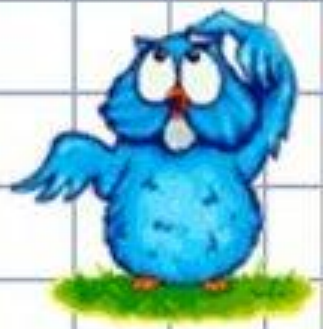

Настрой на урок

Всем, всем - добрый день!
Прочь с дороги, злая лень!
Не мешай учиться,
Не мешай трудиться!

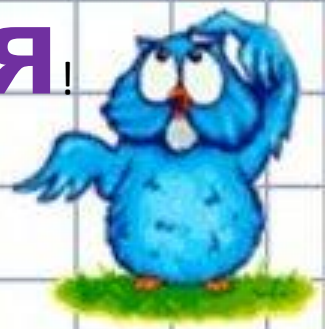

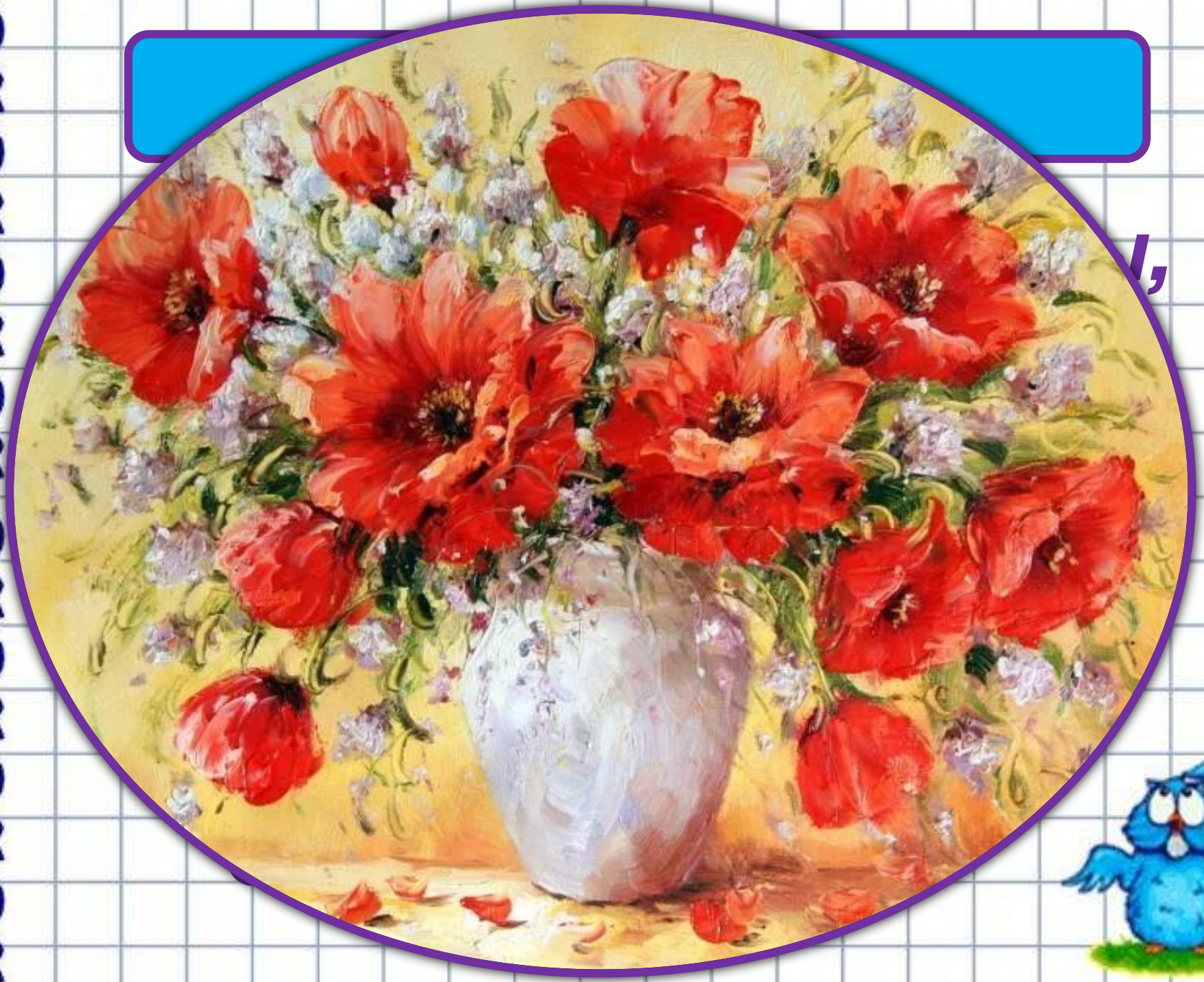

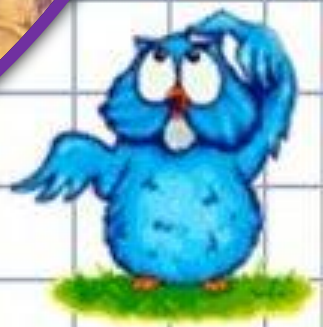

Шарада

Слог первый мой —
предлог,
Второе — летний дом,
А целое, порой,
решается с трудом.

ЗАДАЧА

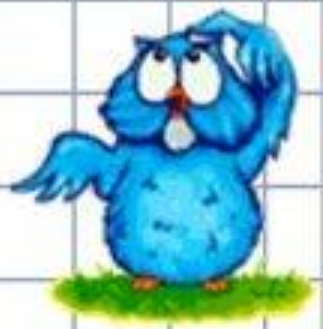

Придумай задачу на разностное сравнение

На…

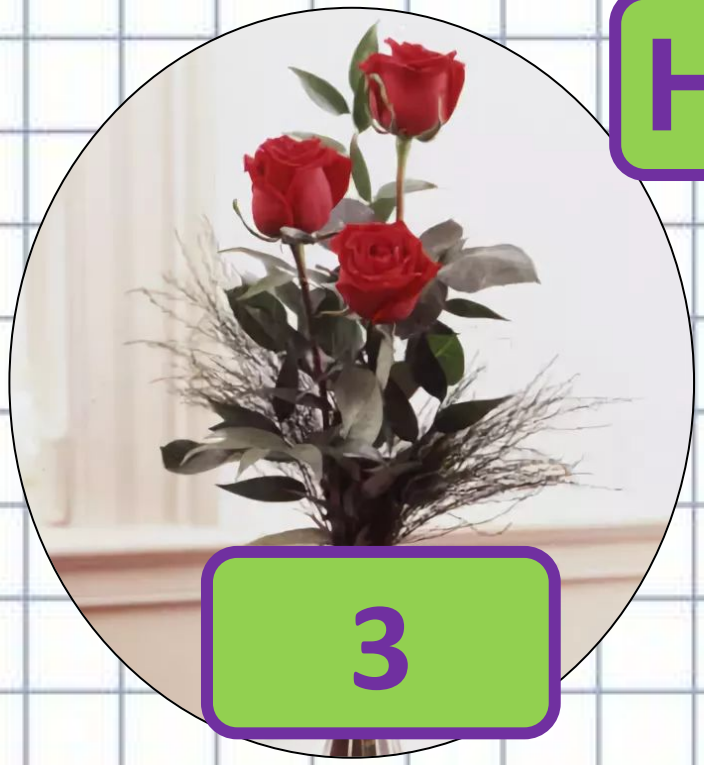

3

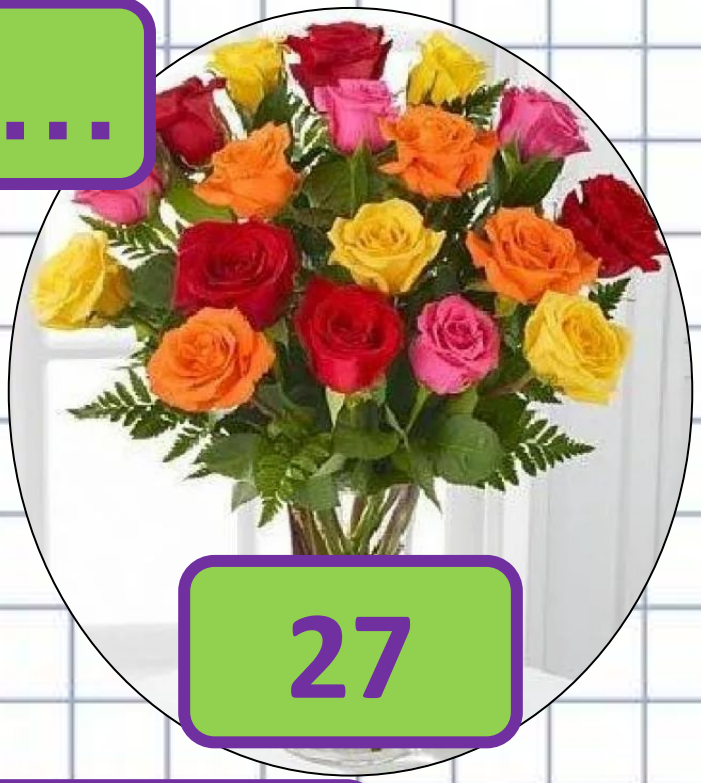

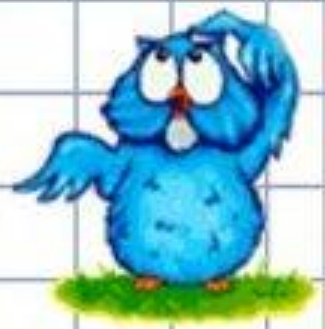

27

27 – 3 = 24

Придумай задачу кратное сравнение

Во

...

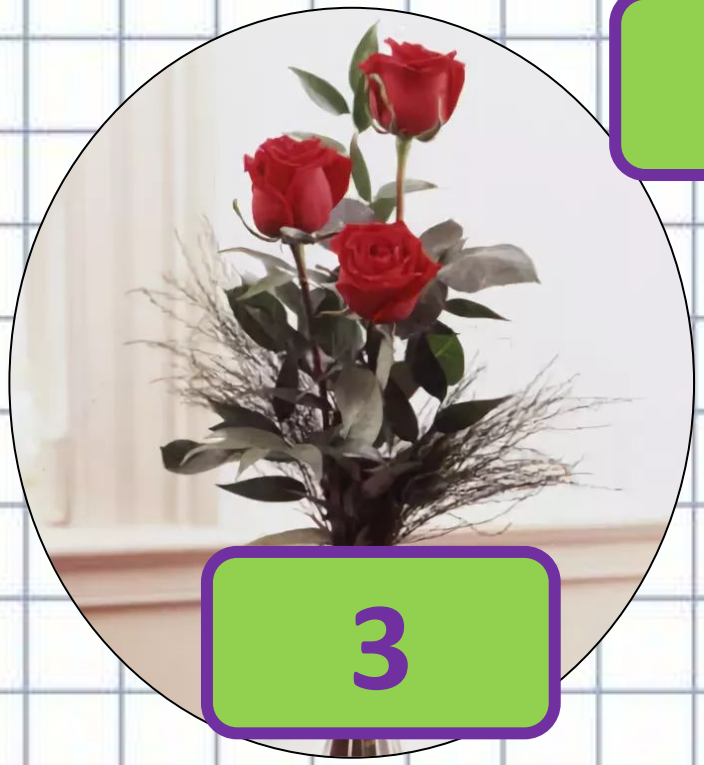

3

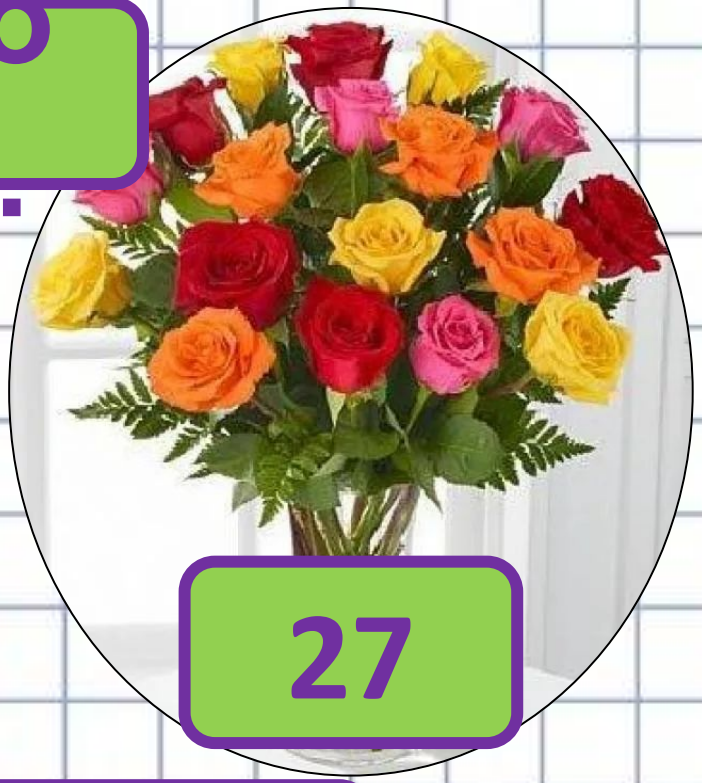

27

27 : 3 = 9

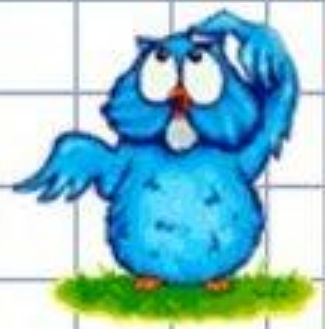

Запиши ответы на таблицу умножения на 9 в порядке увеличения

9,18,27,36,45,54,63,72,81,90

Объединитесь по 4 человека, назовите ответы

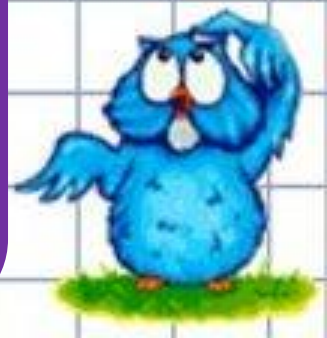

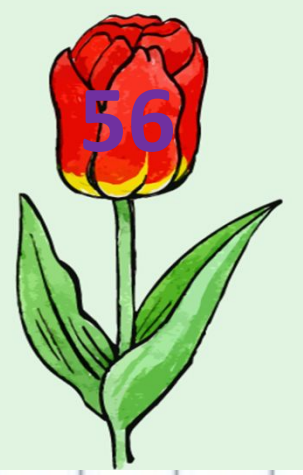
56

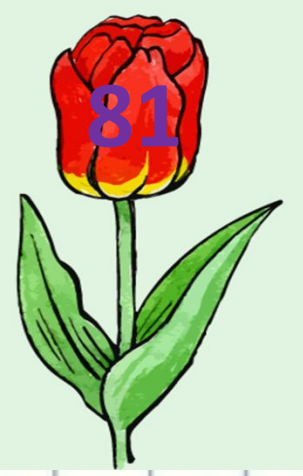
81

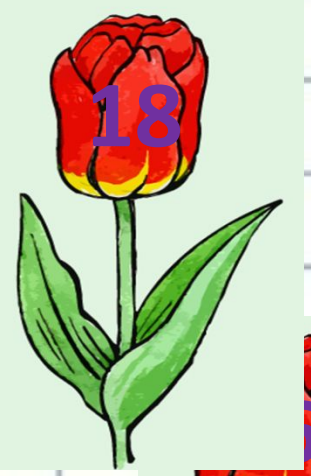
18

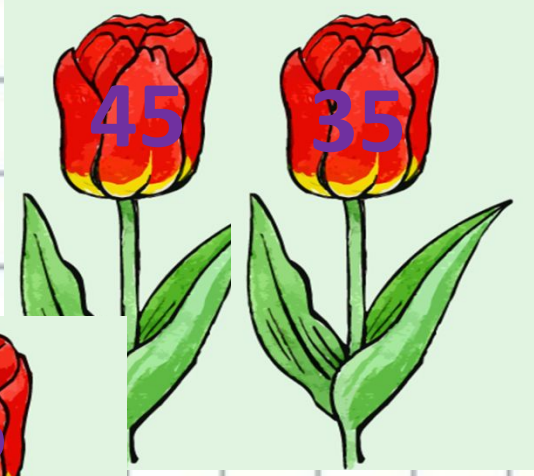
45
35

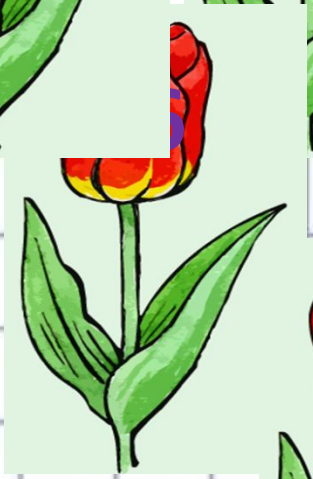

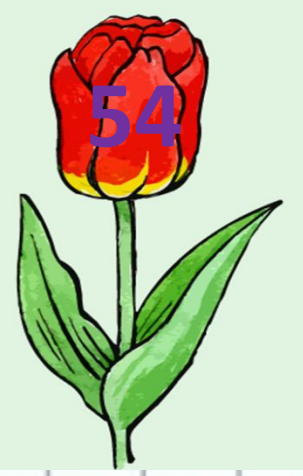
54

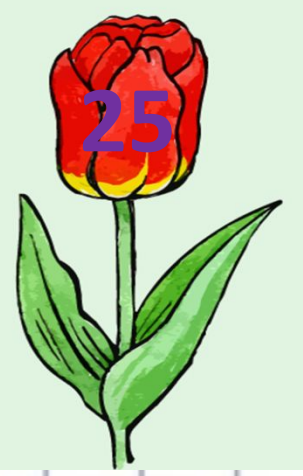
25

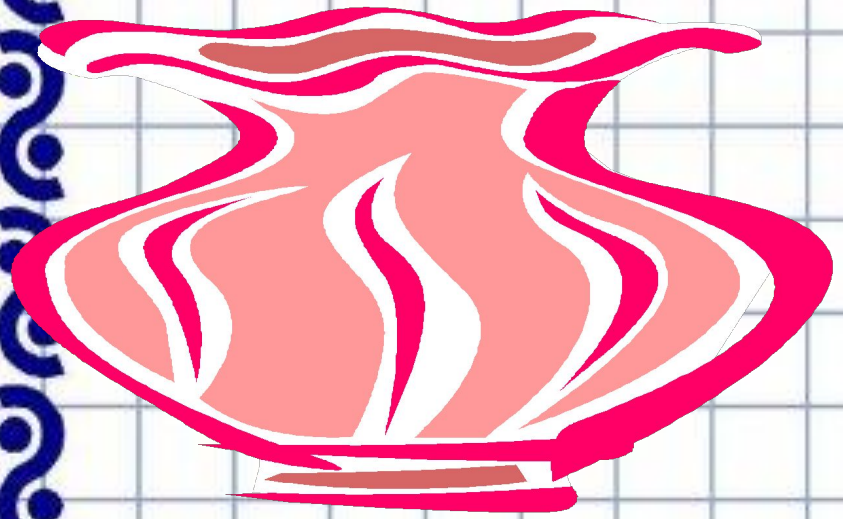

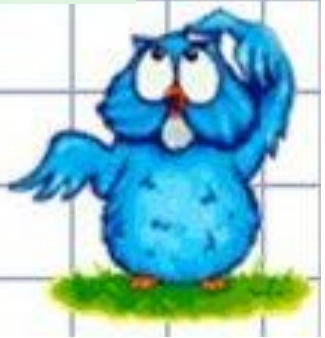

Выполни круговую проверку в группе

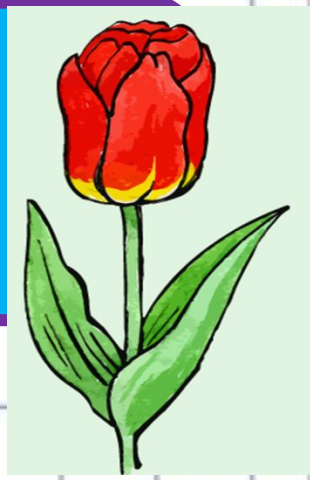

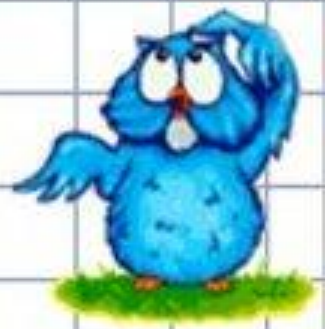

№1 – отметь точки 3, 5, 6

№2 – отметь точки 2, 4, 7

№3 – отметь точки 2, 5, 8

№4 – отметь точки 1, 6, 9

Выполни круговую проверку в группе

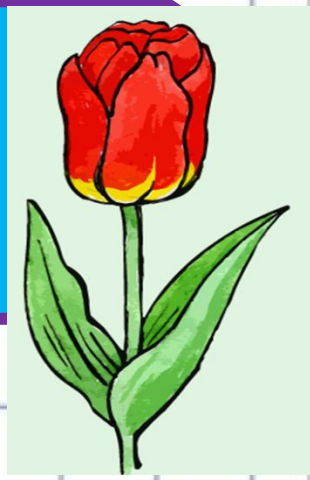

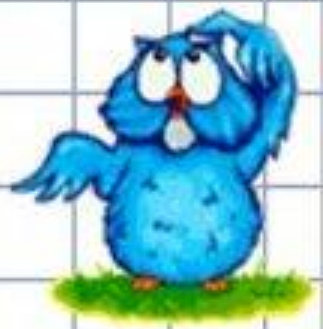

№1 – отметь точки 2, 4, 8

№2 – отметь точки 3, 6, 9

№3 – отметь точки 3, 5, 7

№4 – отметь точки 4, 5, 10

Выполни круговую проверку в группе

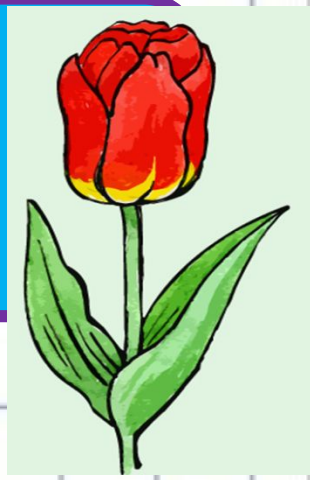

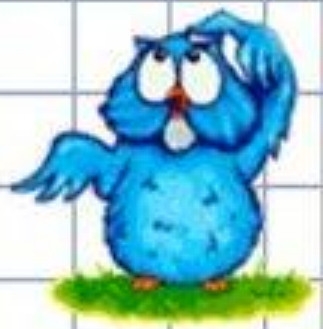

№1 – отметь точки 2, 3, 4

№2 – отметь точки 3, 5, 6

№3 – отметь точки 2, 4, 5

№4 – отметь точки 1, 3, 4

Самостоятельная работа

0 ошибок – 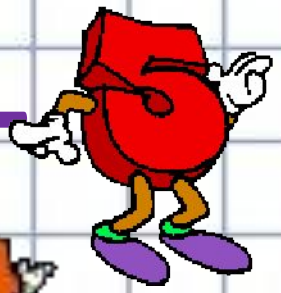

1 ошибка 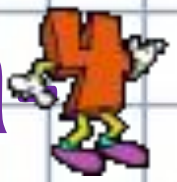

2-3 ошибки 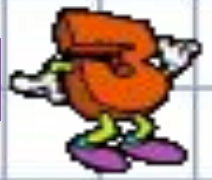

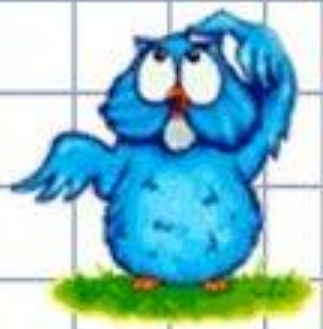

Начерти числовой луч с единичным отрезком 1 клетка

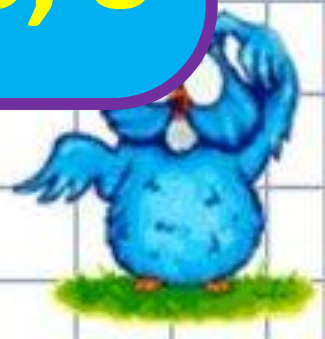

1 вар.
Отметь точки 3, 5, 9

2 вар.
Отметь точки 2, 6, 8

Начерти числовой луч с единичным отрезком 1 см

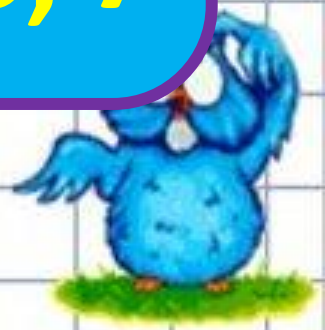

1 вар.
Отметь точки 2, 4, 7

2 вар.
Отметь точки 3, 5, 7

Начерти числовой луч с единичным отрезком 2 см

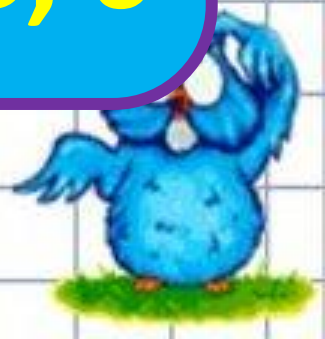

1 вар.
Отметь точки 1, 4, 5

2 вар.
Отметь точки 2, 3, 6

Начерти числовой луч с единичным отрезком ….

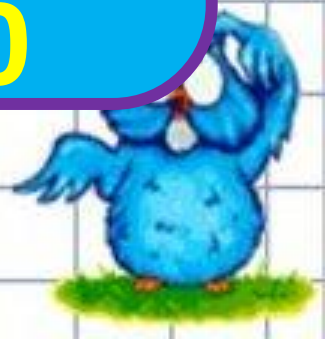

1 вар.
Отметь точки 20,40,70

2 вар.
Отметь точки 10,50,80

Домашнее задание

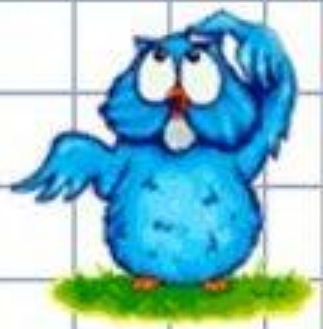

№391, с. 113, придумать своё подобное задание

Физминутка

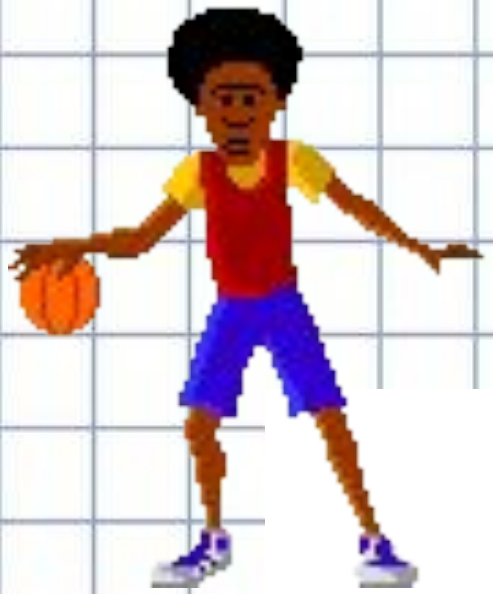

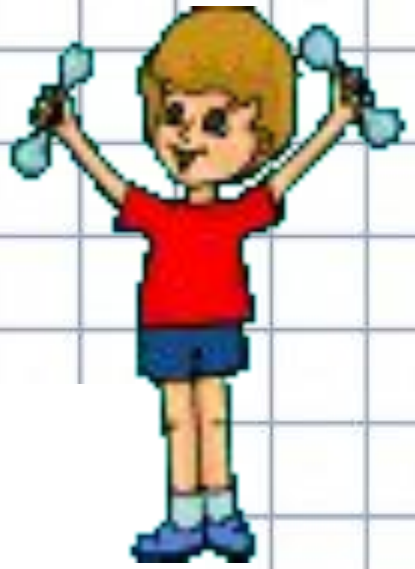

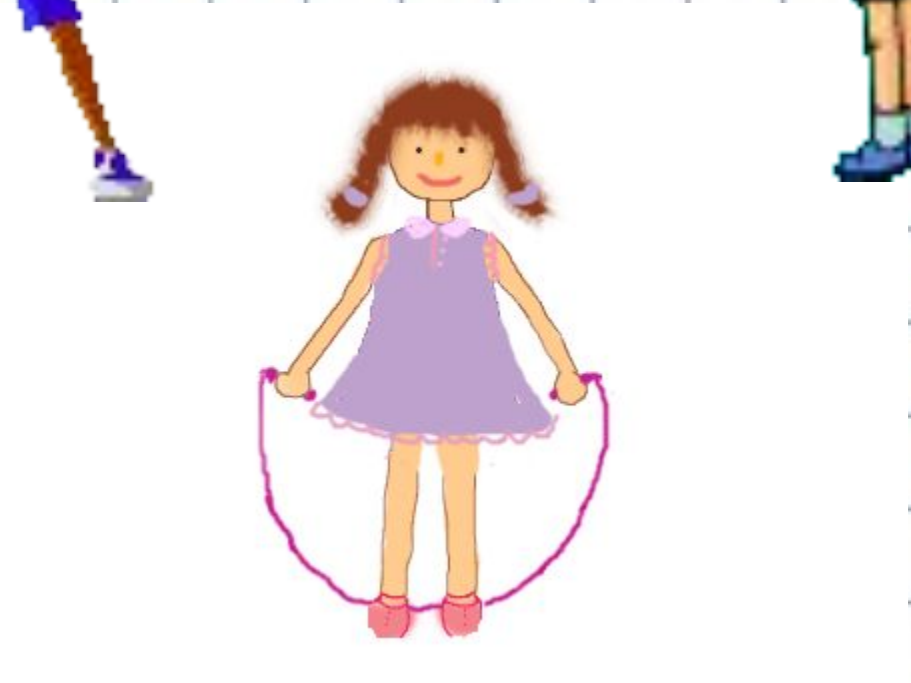

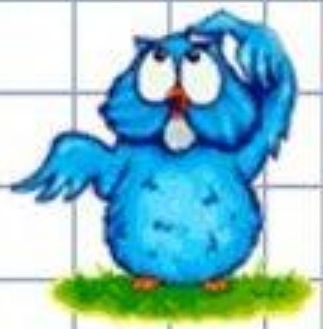

??????

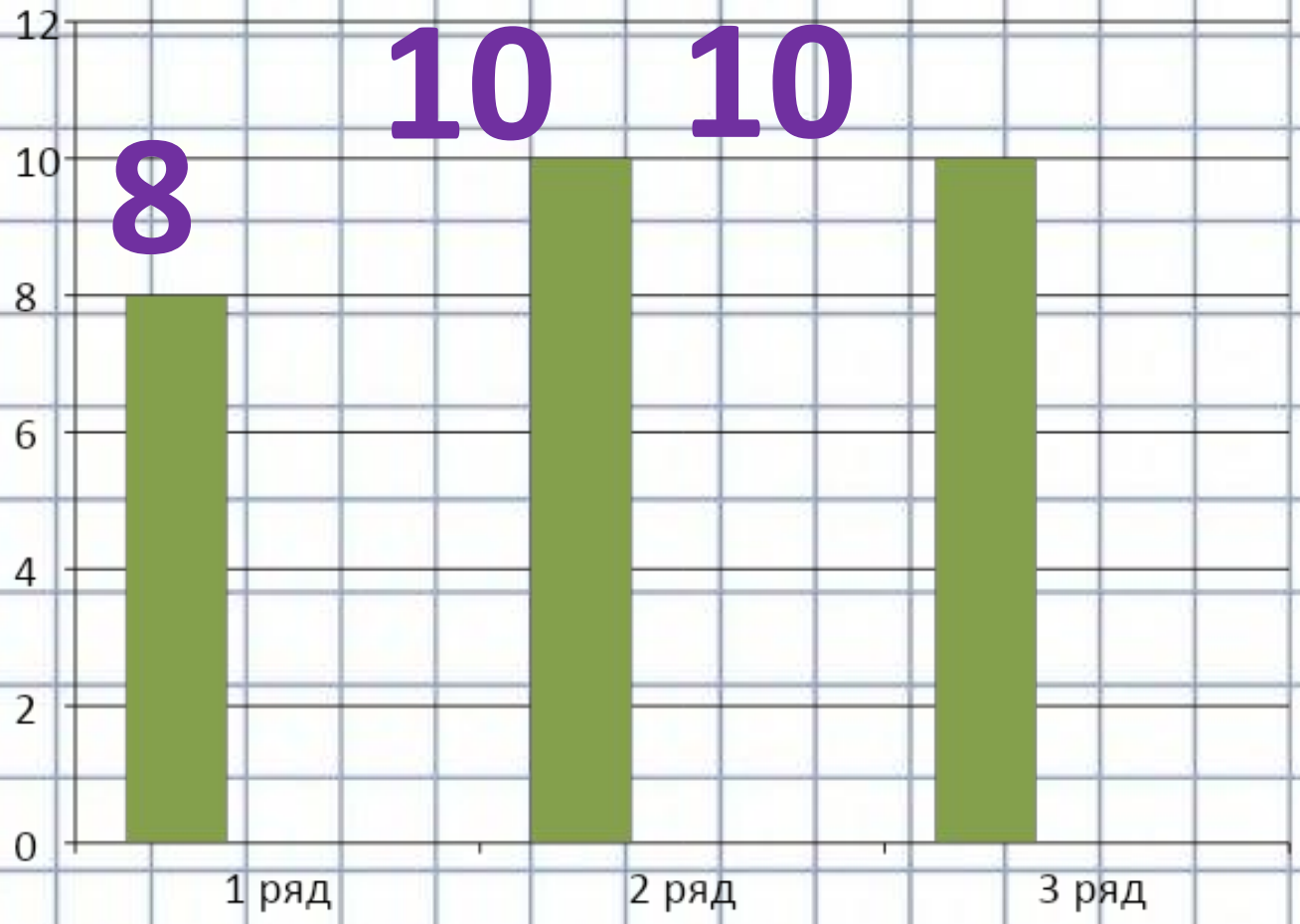
12
10
8
6
4
2
0
8
10
10
1 ряд
2 ряд
3 ряд

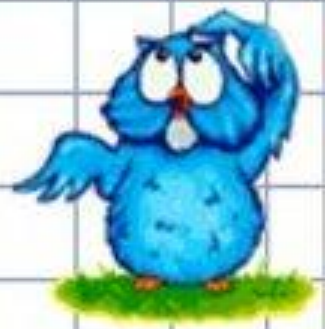

количество детей в За классе

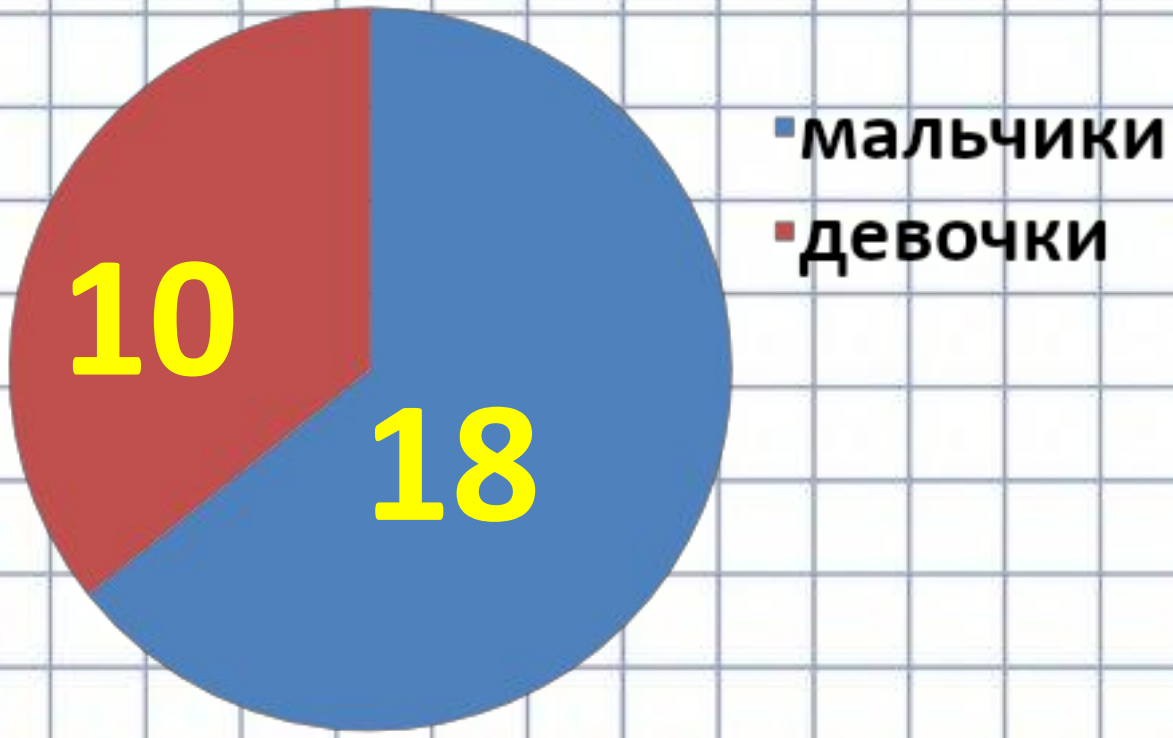

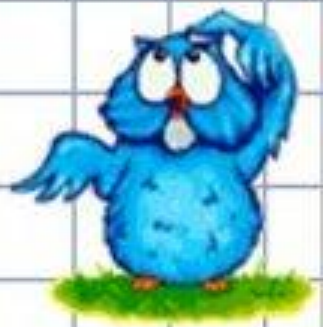

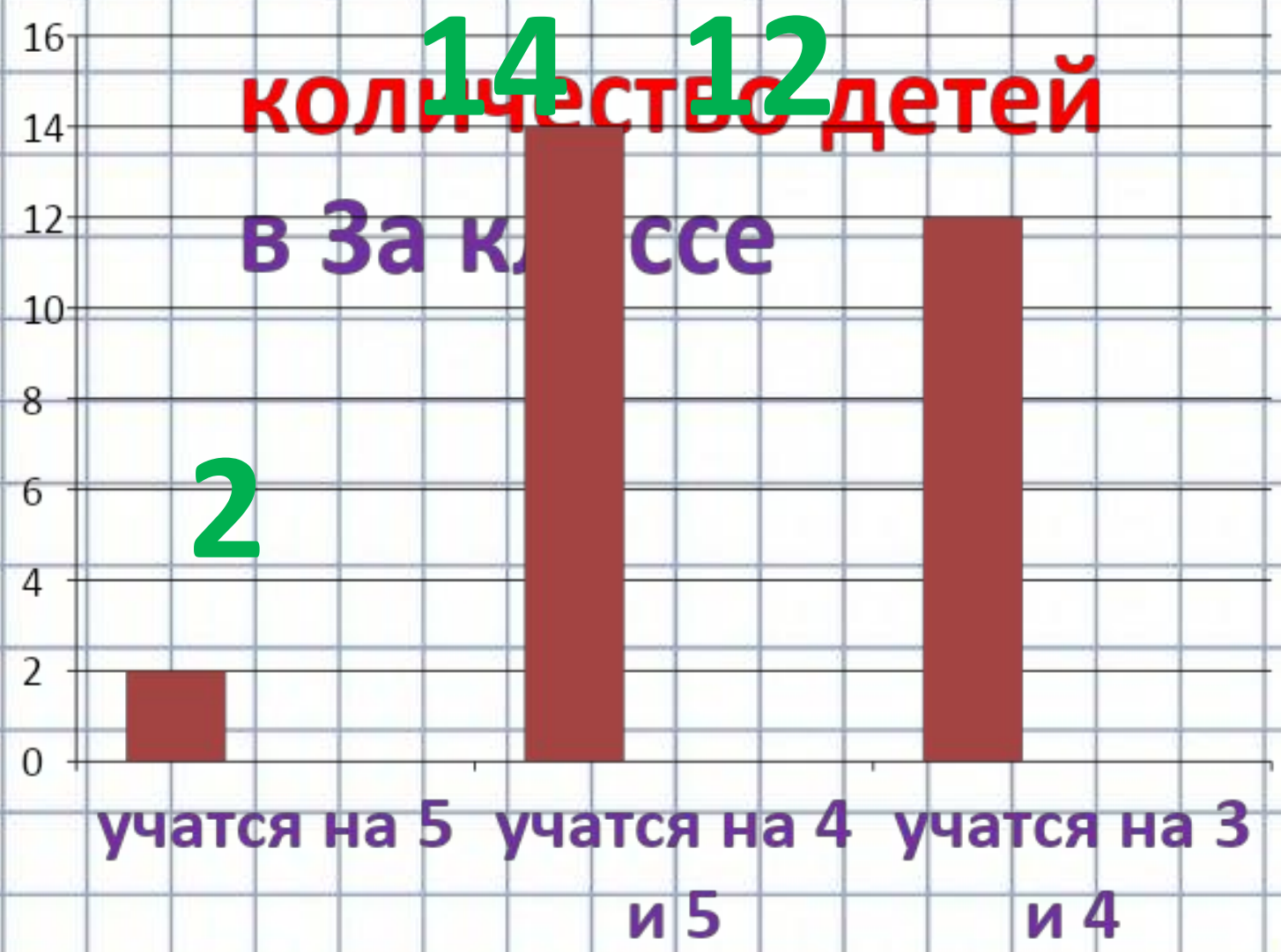
количество детей
в За классе
16
14
12
10
8
6
4
2
0
2
14
12
учатся на 5
учатся на 4 и 5
учатся на 3 и 4

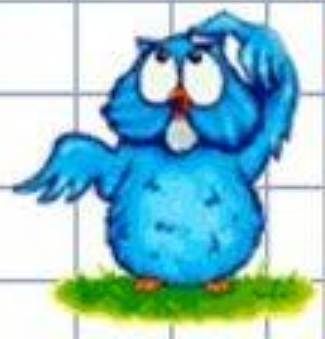

Тема урока

Изображение данных с помощью диаграммы

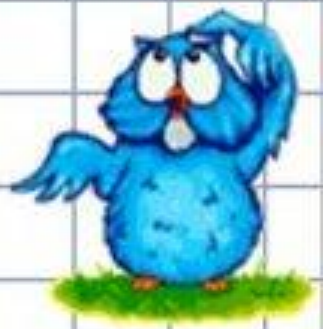

Цель урока

Узнать, что такое ...

диаграмма

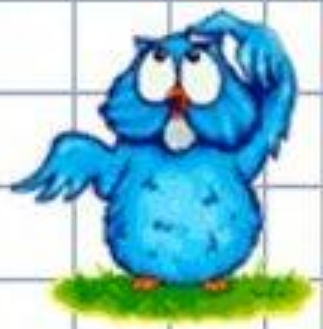

Что такое диаграмма?

схема, которая наглядно показывает соотношение между различными величинами

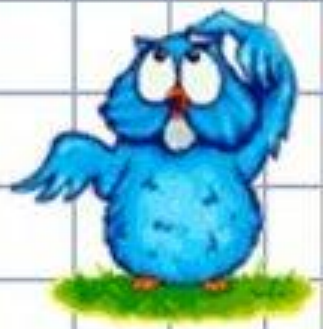

Кардиограмма

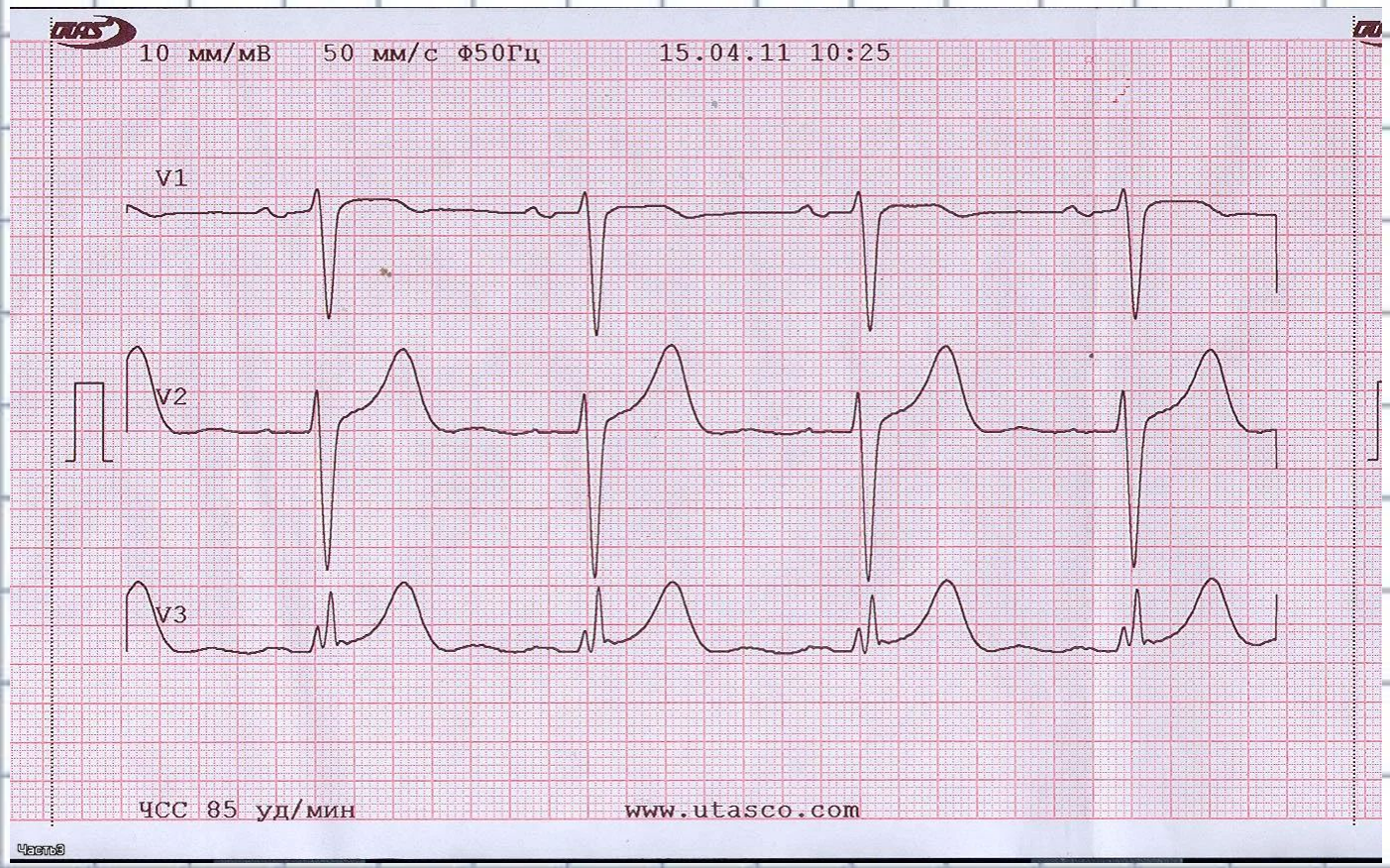

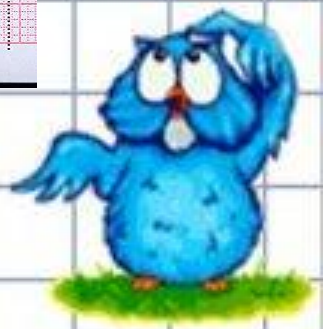

Диаграмма погоды

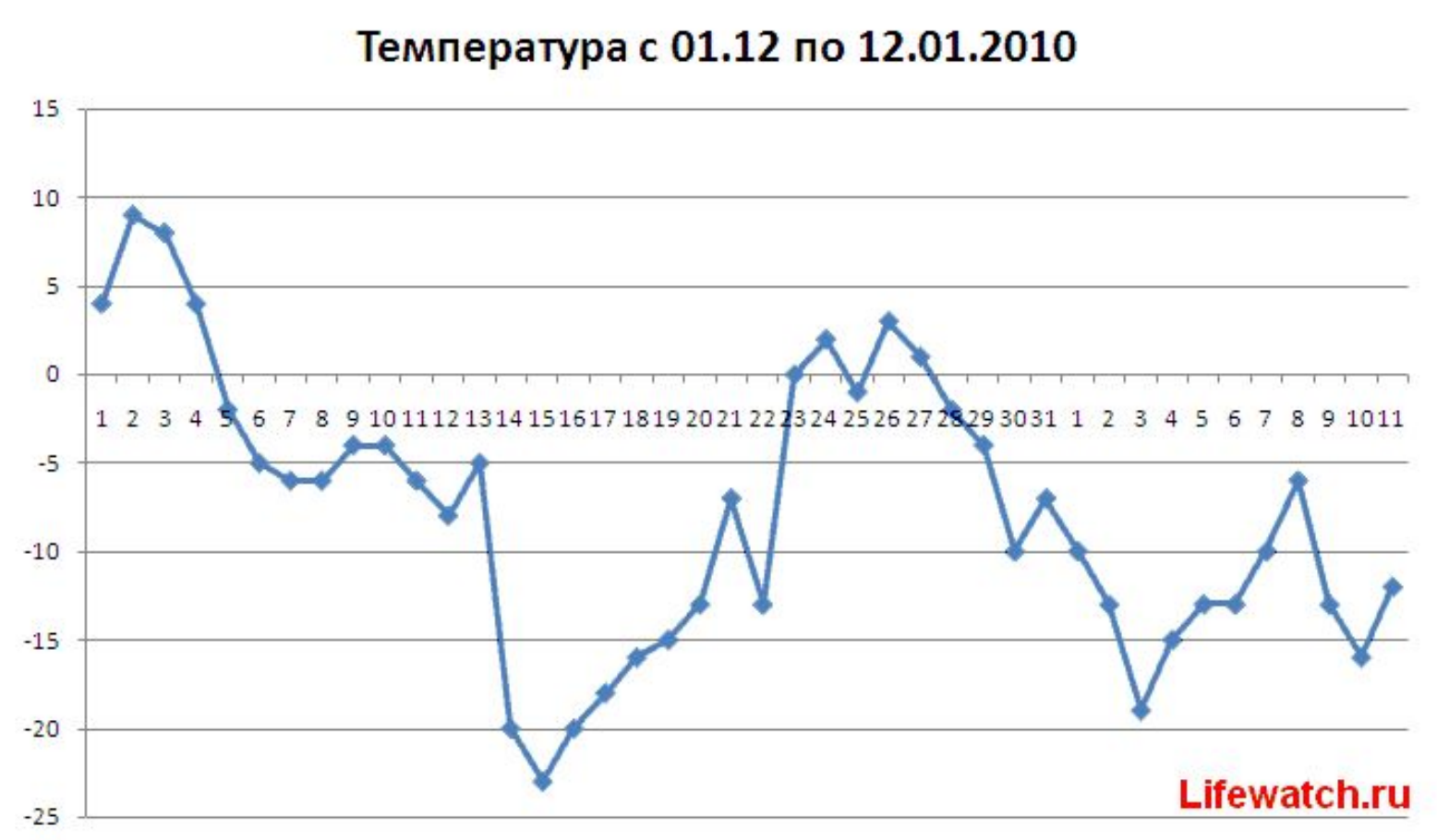

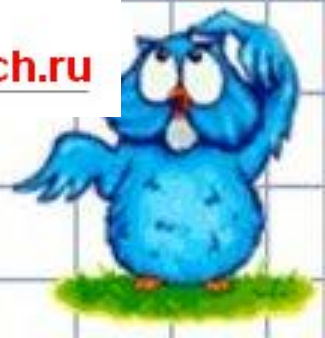

Круговая диаграмма

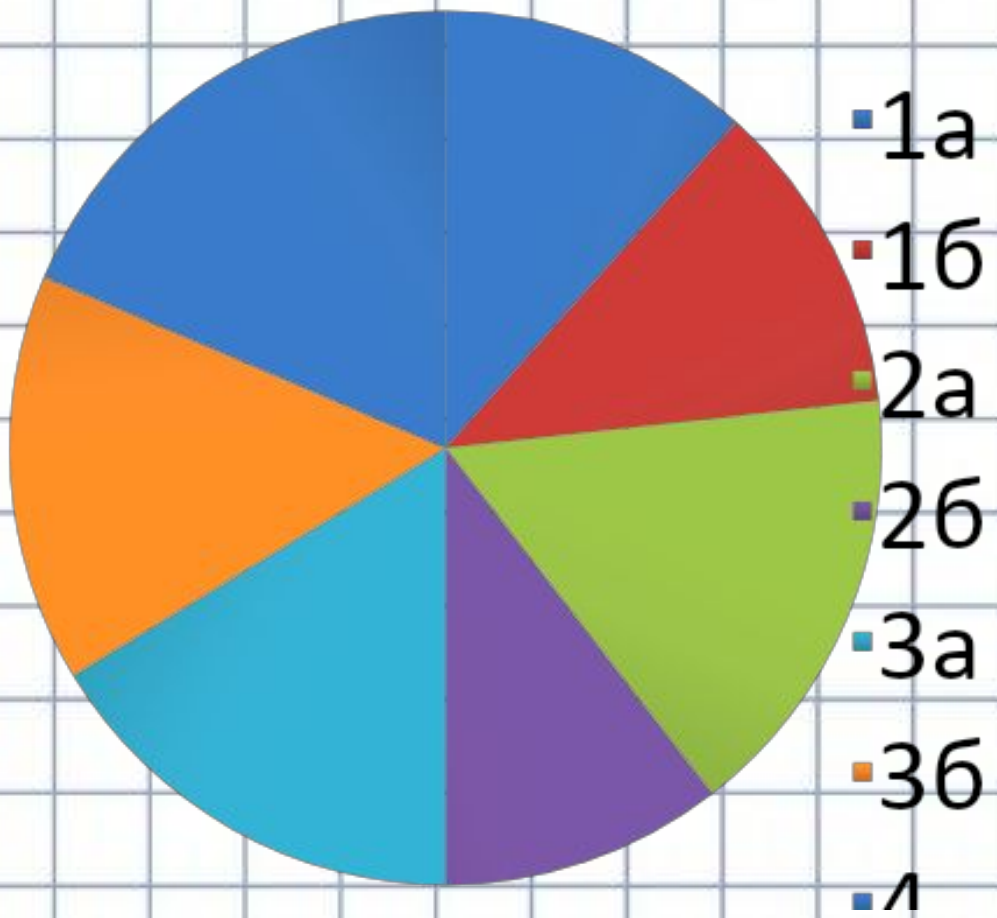

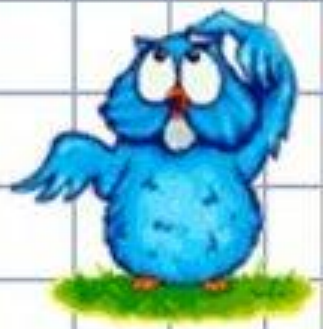

Диаграмма сравнения

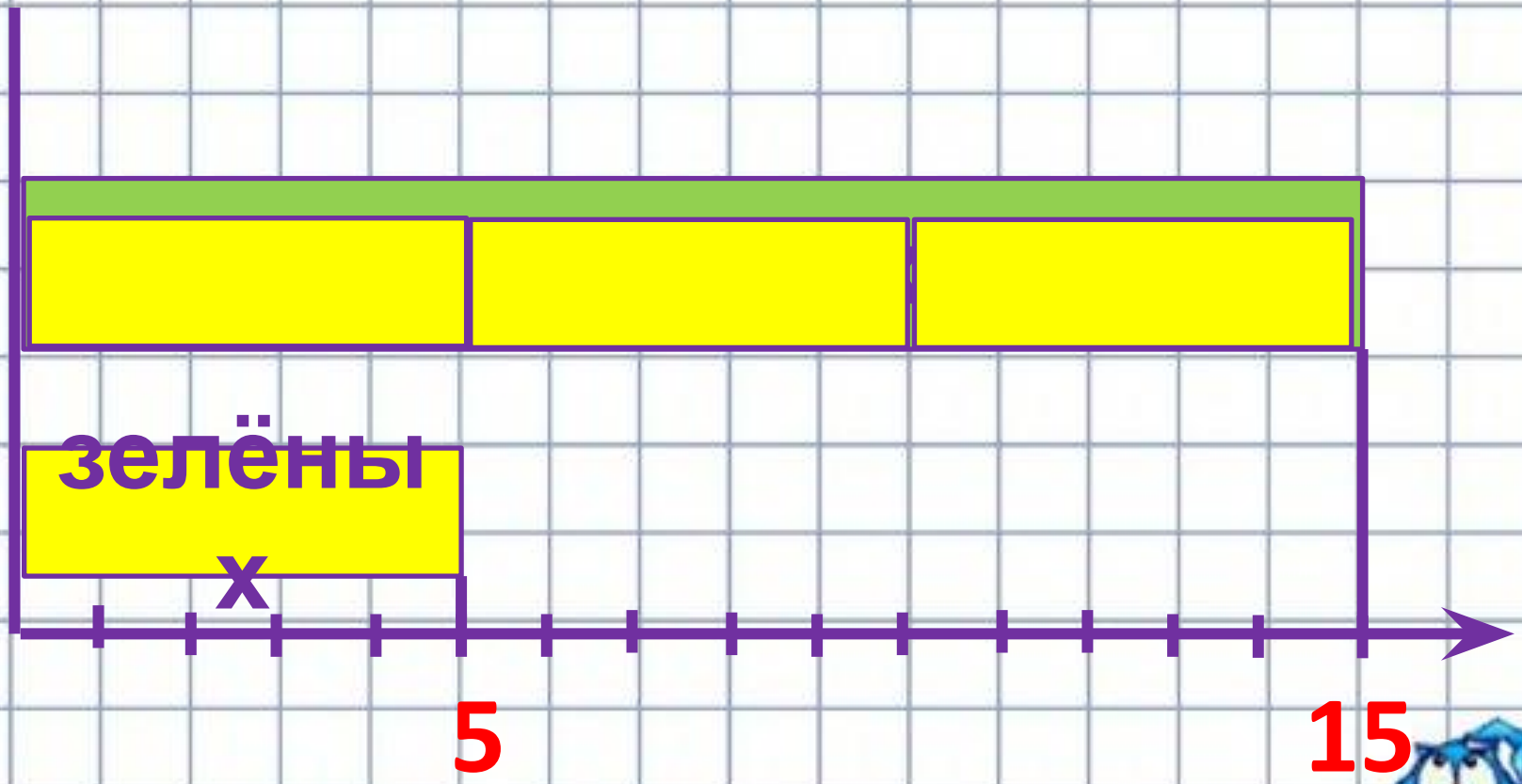

15 :

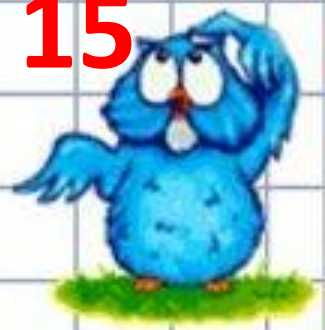

5 = 3 (раза)

№388.

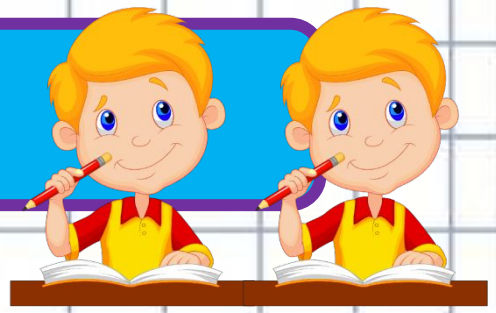

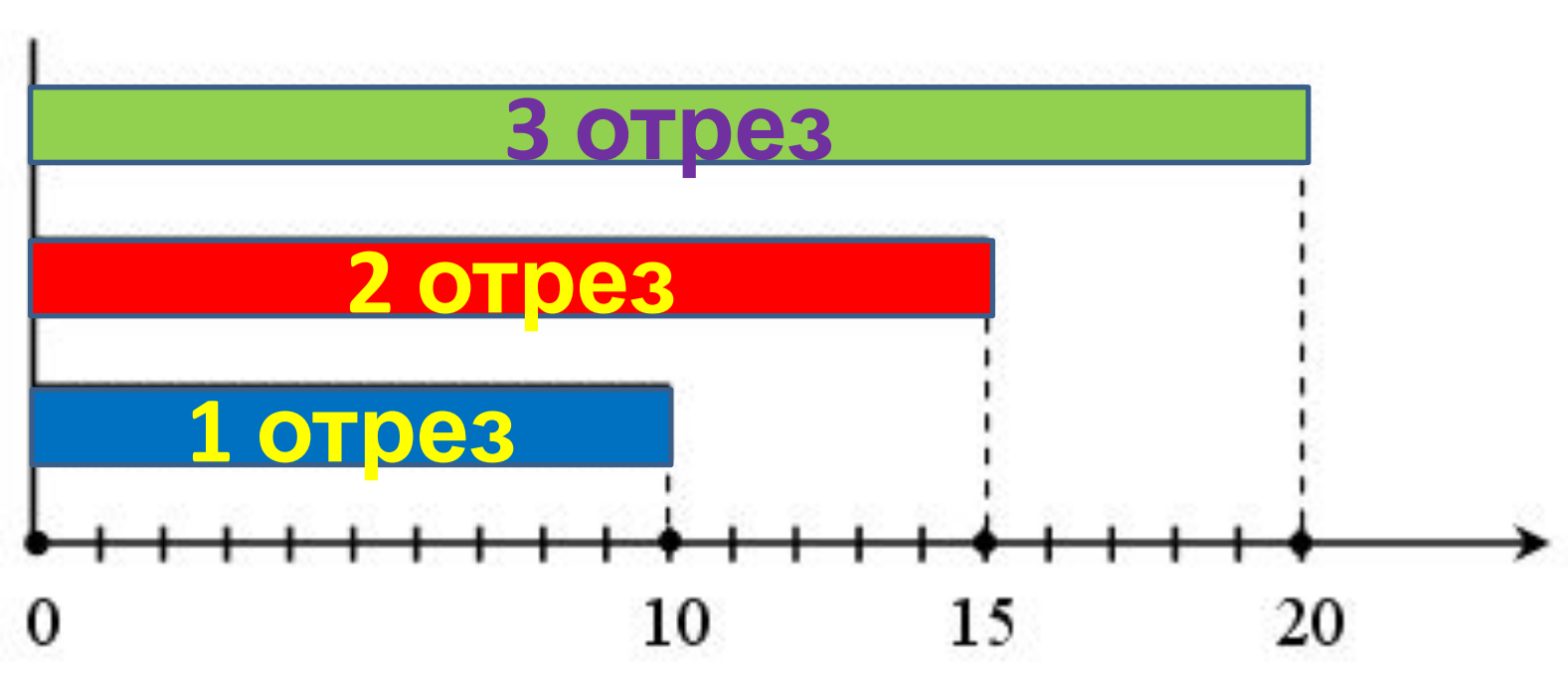

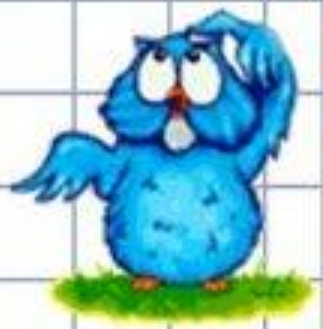

с. 113

Во сколько раз…

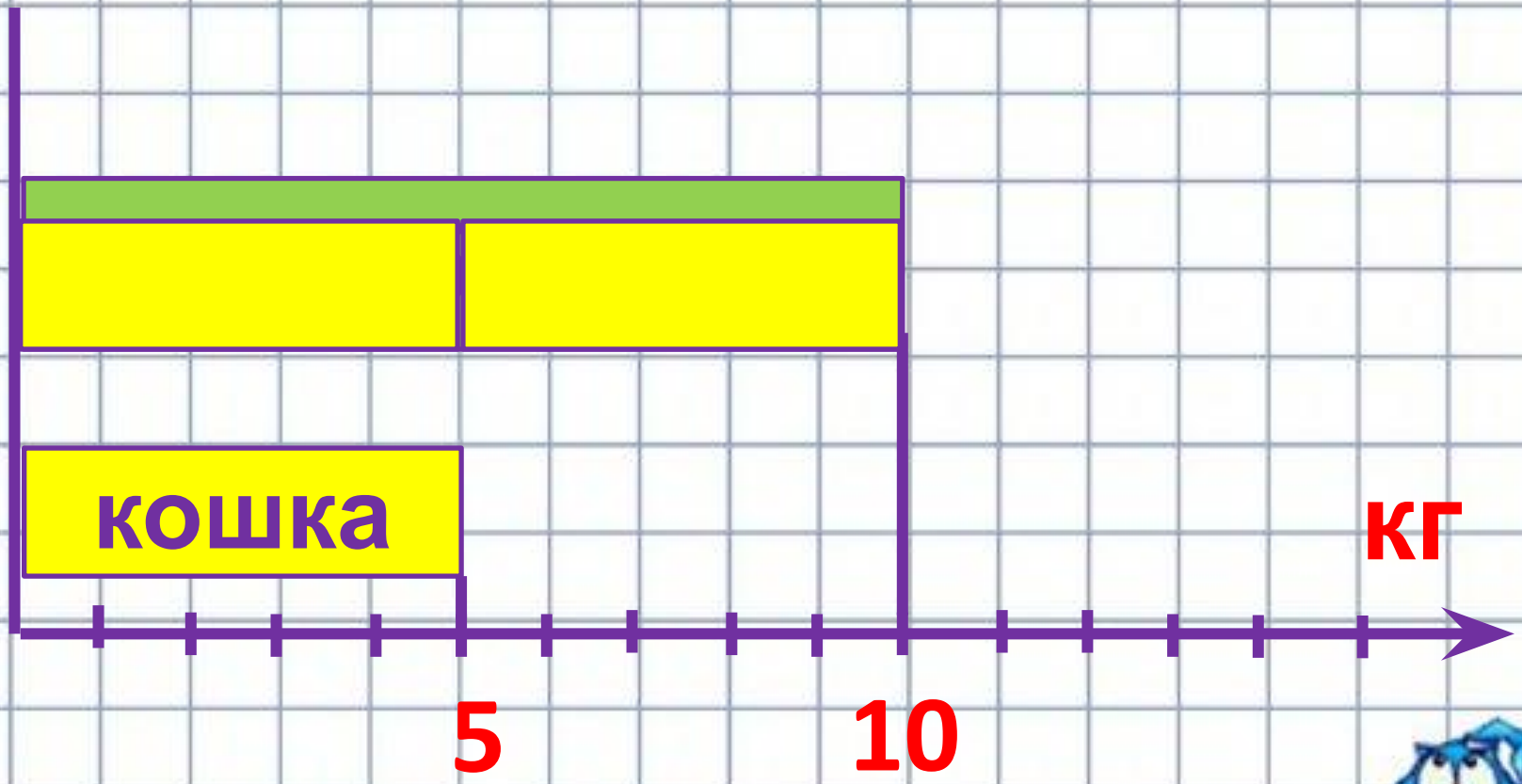

10 :

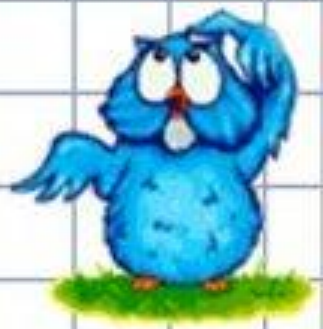

5 = 2 (раза)

Проведи разностное и кратное сравнение

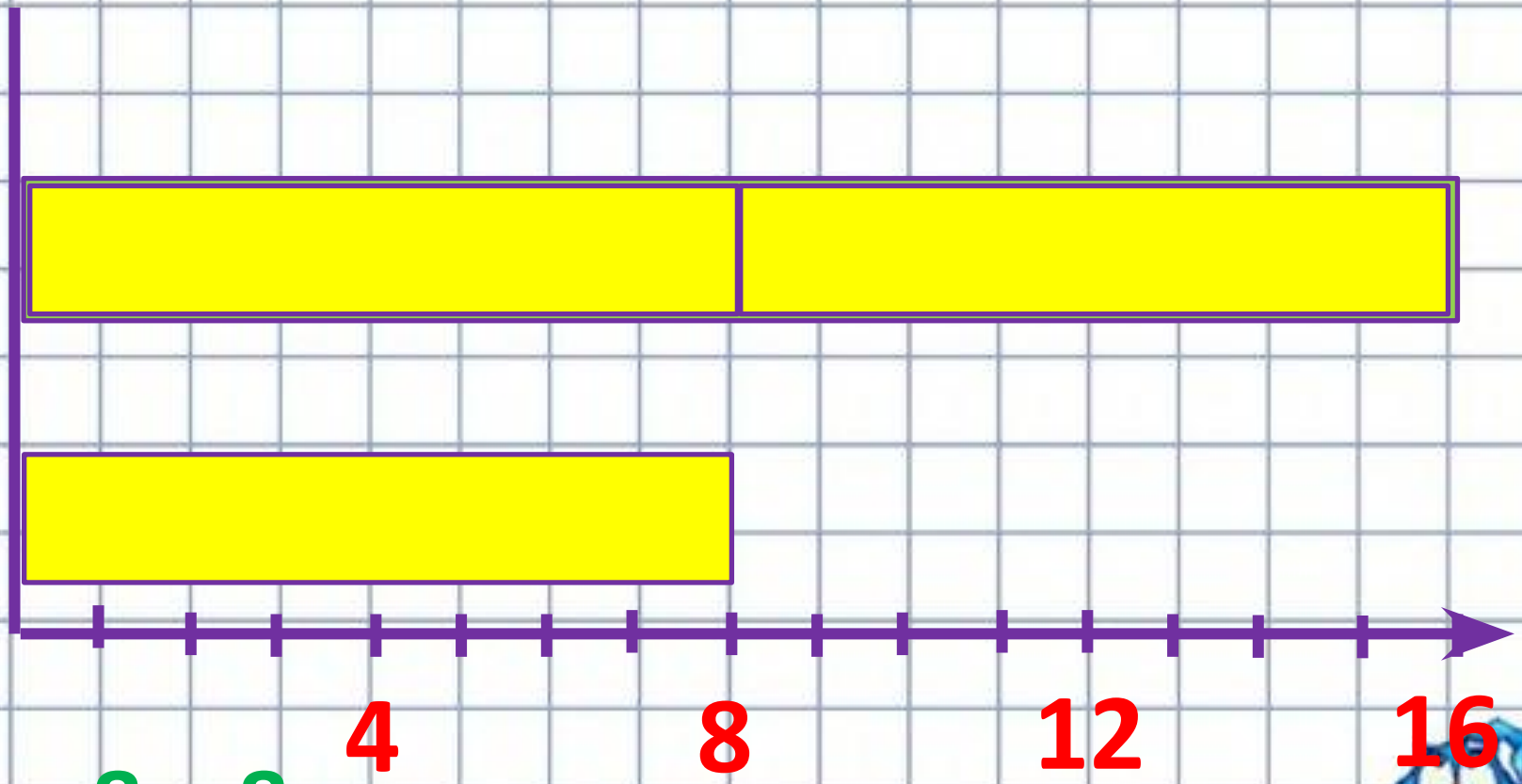

16 – 8 = 8

16 : 8 = 2

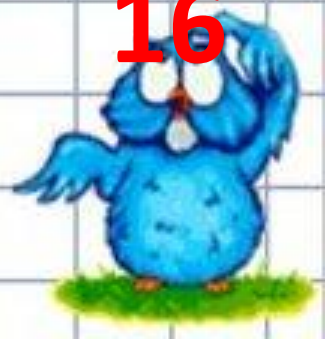

Проведи разностное и кратное сравнение

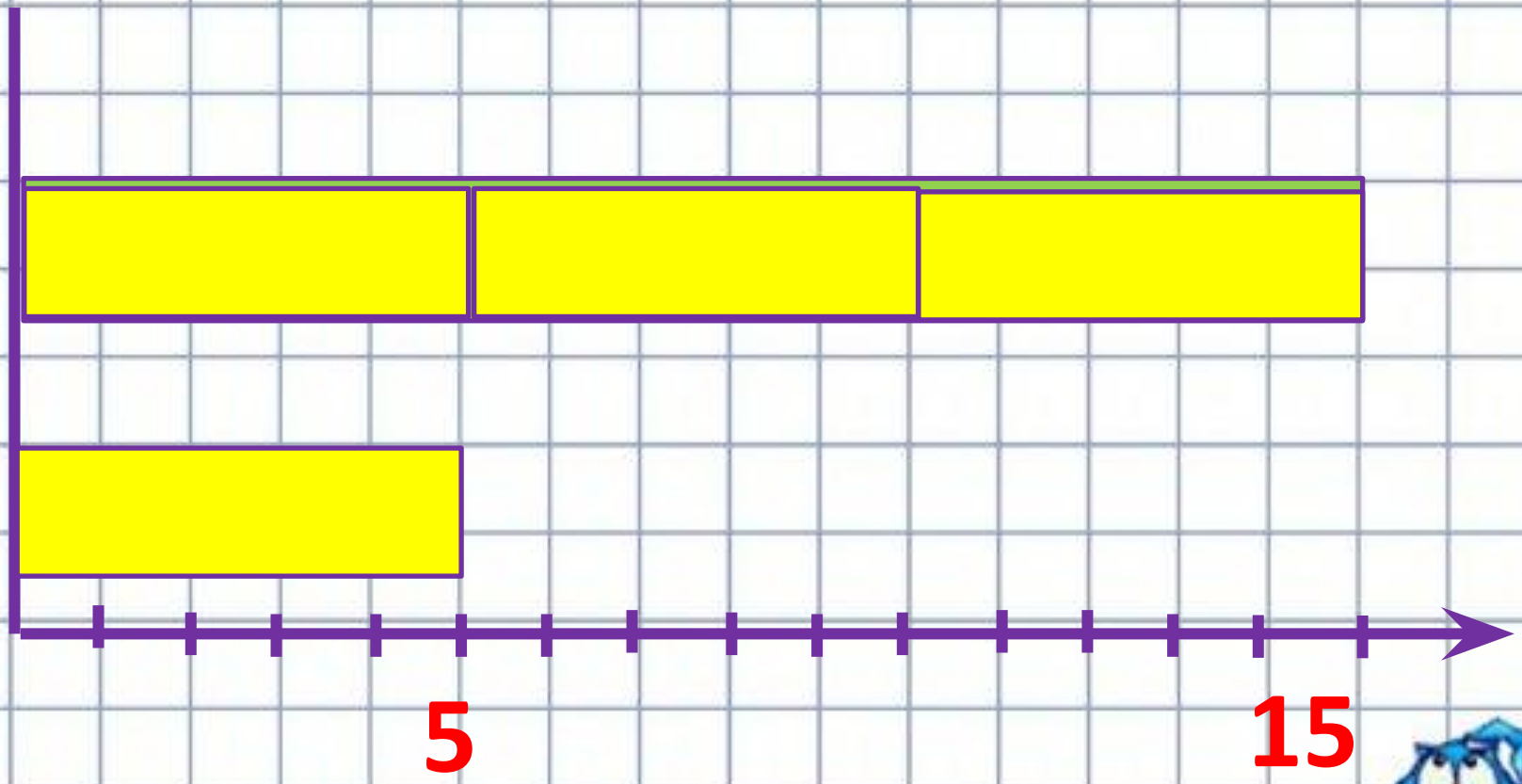

15 – 5 = 10

15 : 5 = 3

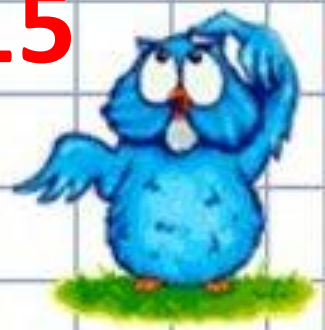

Самооценка

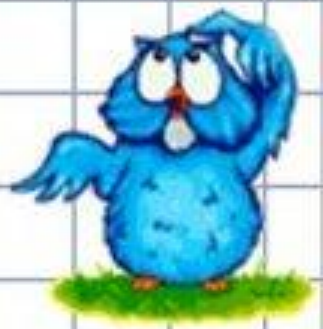

Все понятно!

Есть ???

Пока сложно!

3 4 5

Итог урока

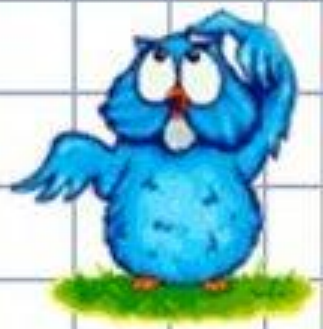

Я узнал(а)….

Я удивился…

Я понял (а)…