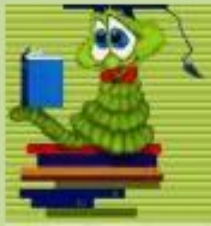

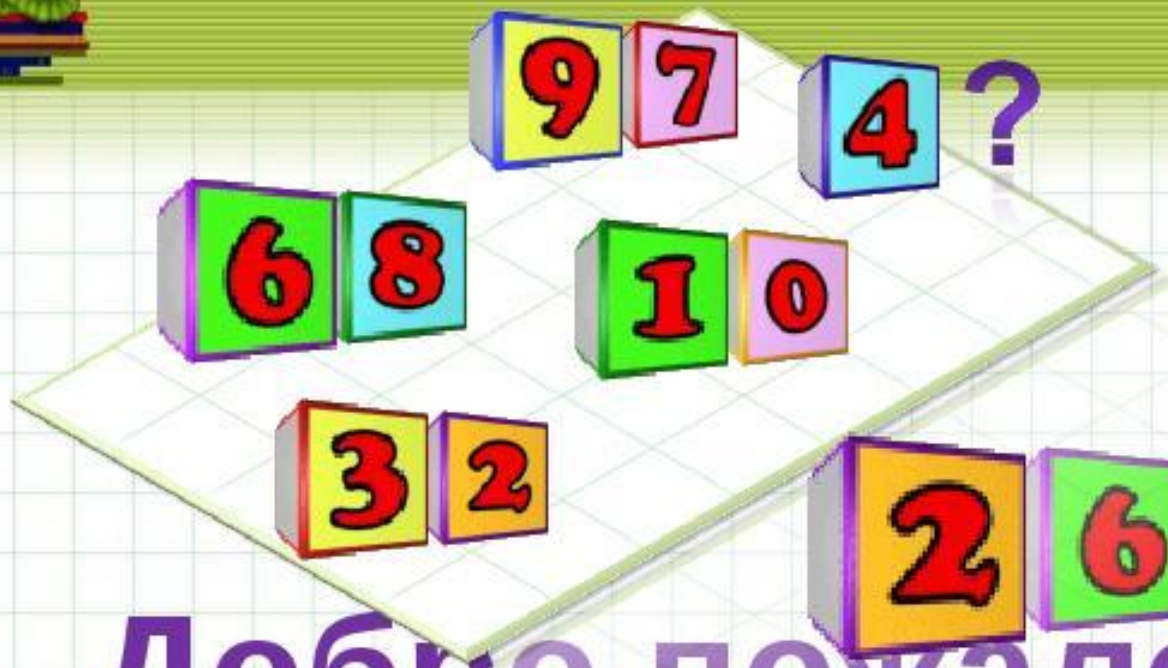

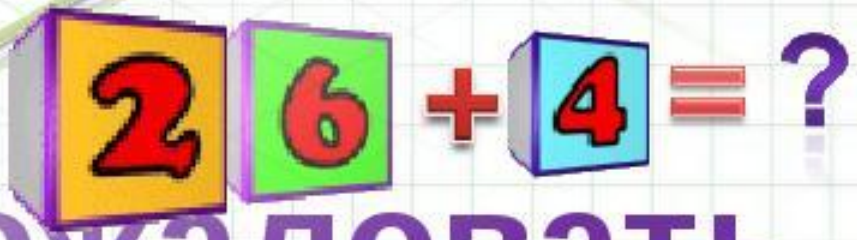

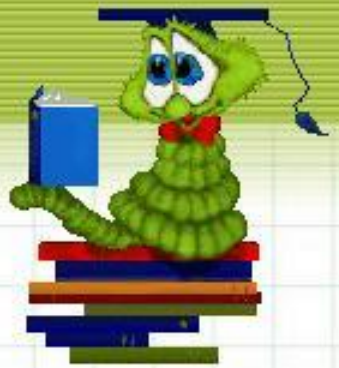

Добро пожаловать на урок математики!

Как будем работать на уроке?

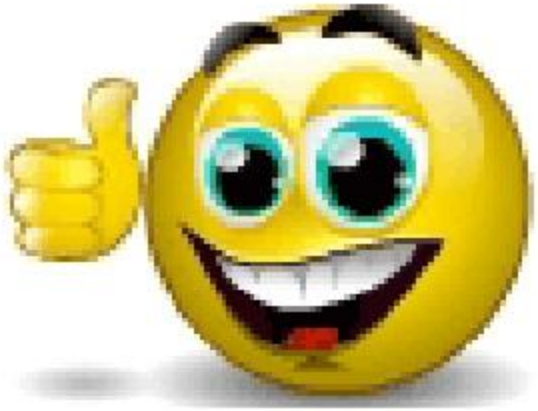

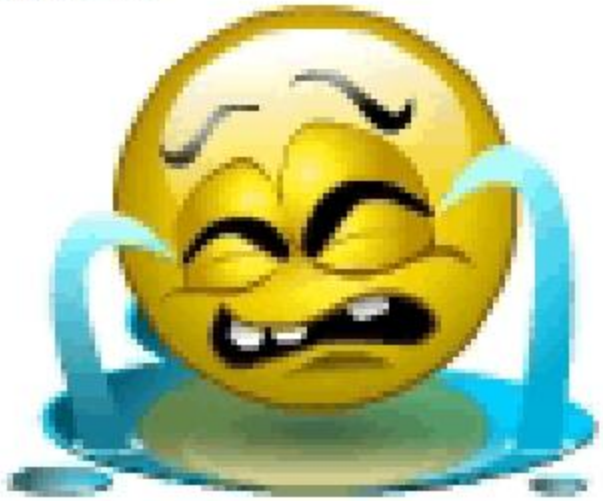

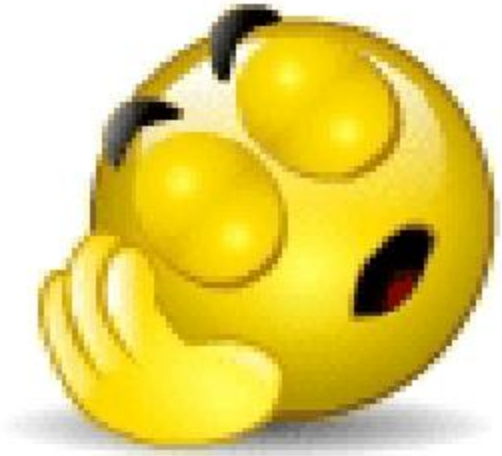

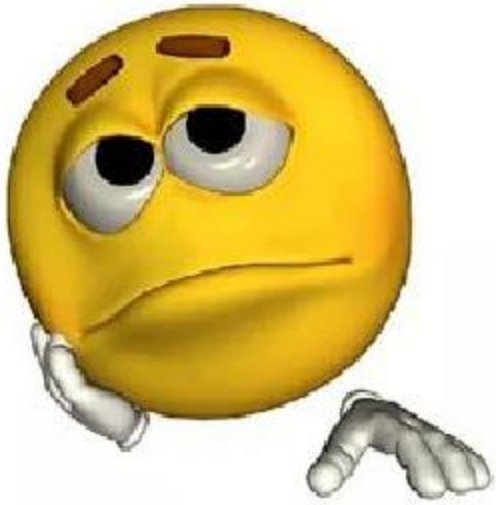

Девиз урока

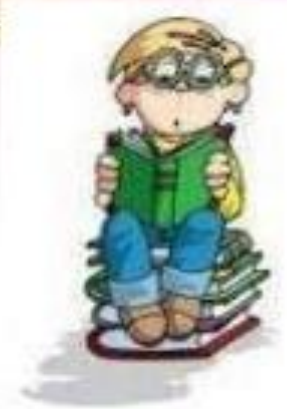

Мы сможем,

мы сумеем,

у нас получится

pedsovet.su

Задачи на смекалку

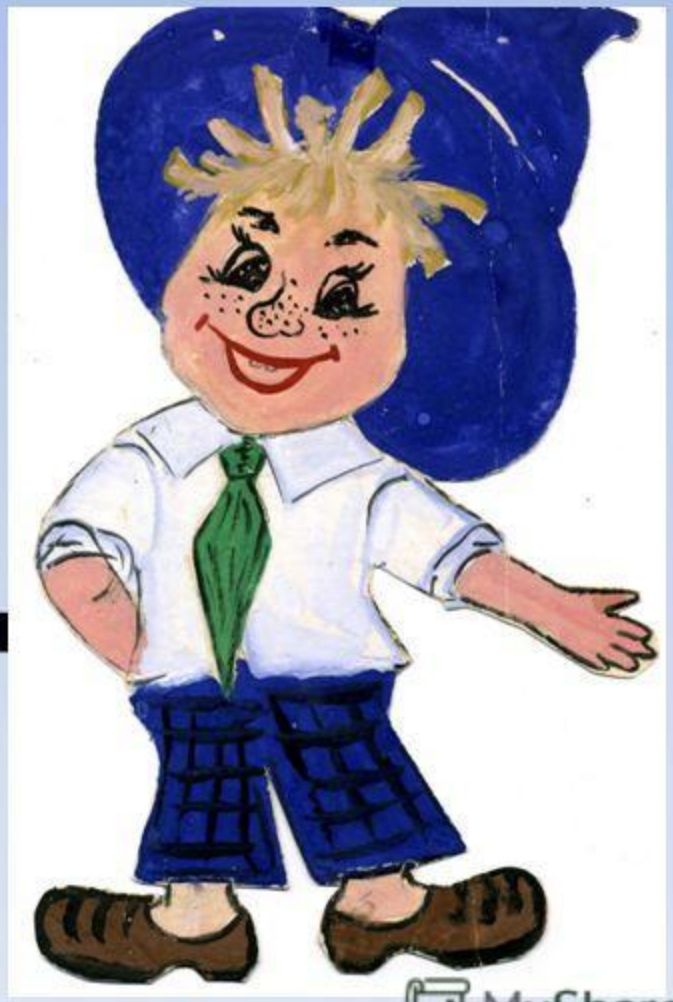

Доктор Пилюлькин приписал Незнайке принимать ложку лекарства каждые 20 минут. На какое время хватит Незнайке этого лекарства, если в пузырь его ровно на 3 приёма?

MyShared

Задачи на смекалку

Доктор Пилюлькин приписал Незнайке принимать ложку лекарства каждые 20 минут. На какое время хватит Незнайке этого лекарства, если в пузырь его ровно на 3 приёма?

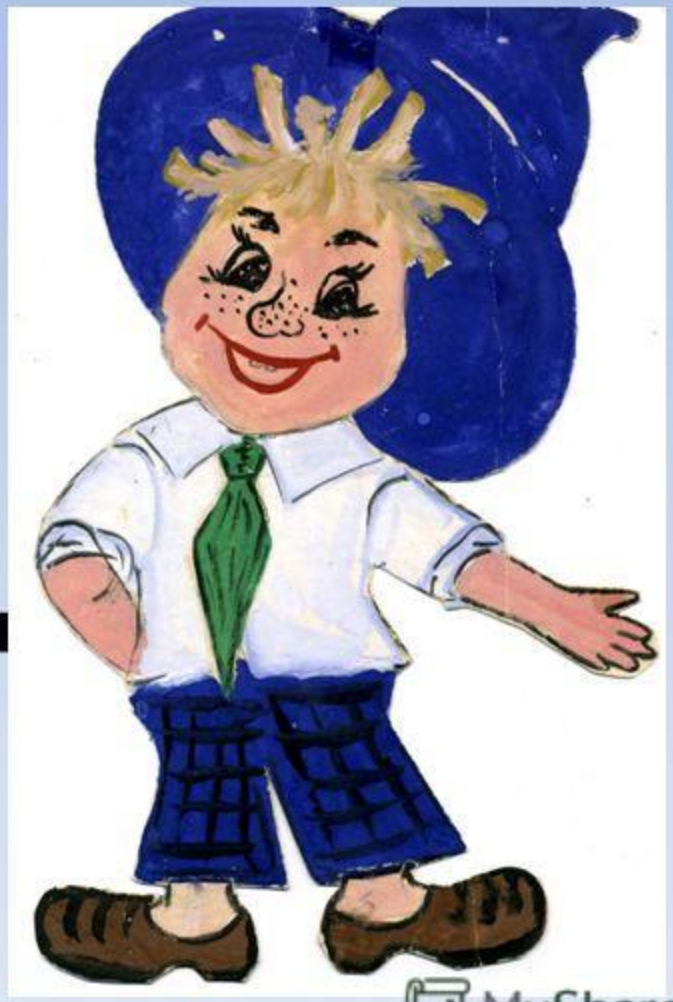

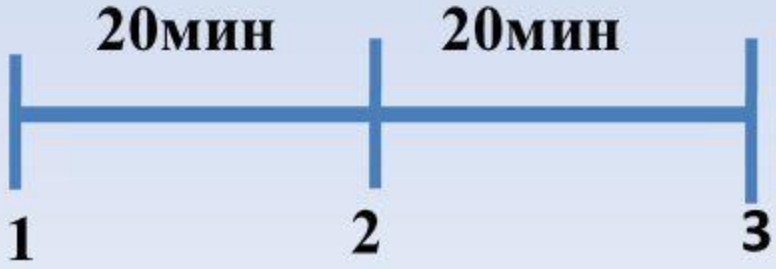

MyShared

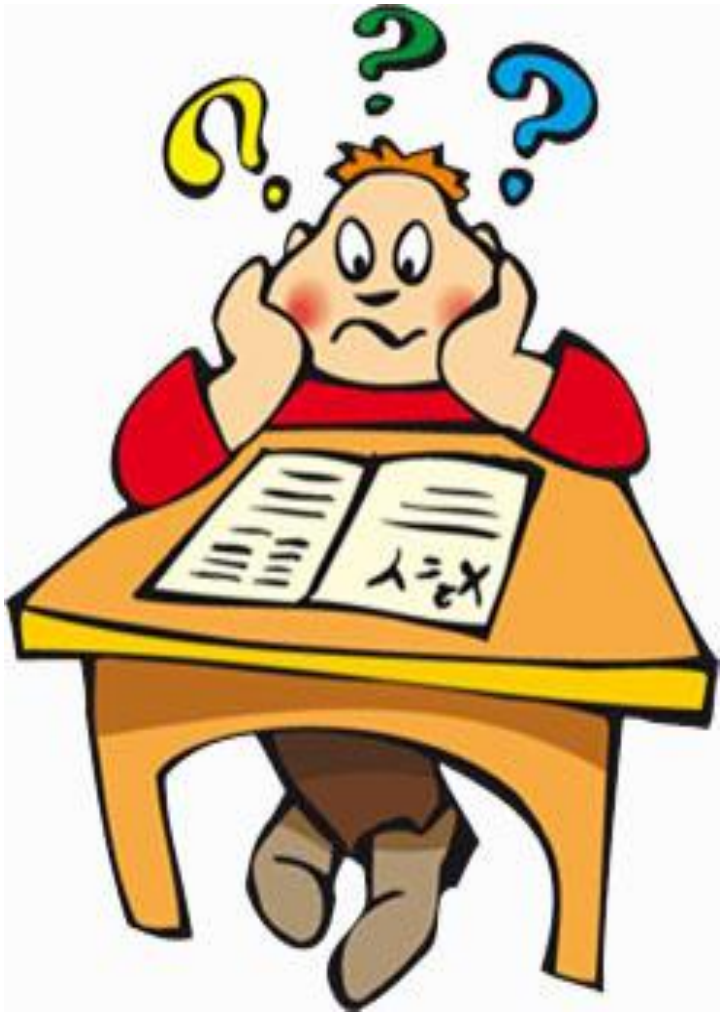

1. Запишите цифрами

4 дес. 9 ед.

3 дес.

3 дес. 7 ед.

1. Проверьте! (3 б.)

4 дес. 9 ед. = 49

3 дес. = 30

3 дес. 7 ед.=37

2.Выполните действия:

47 + 2

36 + 43

45 + 25

79 – 5

84 - 12

2.Проверьте! (5 б.)

47 + 2 = 49

36 + 43 =79

45 + 25 = 70

79 – 5 =74

84 - 12 = 72

3.Решите задачу:

У Маши 50 конфет, а у Миши 30 конфет. У кого конфет больше и на сколько?

3. Проверьте! (4 б.)

50 – 30 = 20 (к.)

Ответ: на 20 конфет у Маши больше.

4.Выполните сравнение:

35…56

87…37

40 + 4…40 + 5

44 + 6…43 + 7

4.Проверьте! (4 б.)

35 < 56

87 > 37

40 + 4 < 40 + 5

44 + 6 = 43 + 7

5.

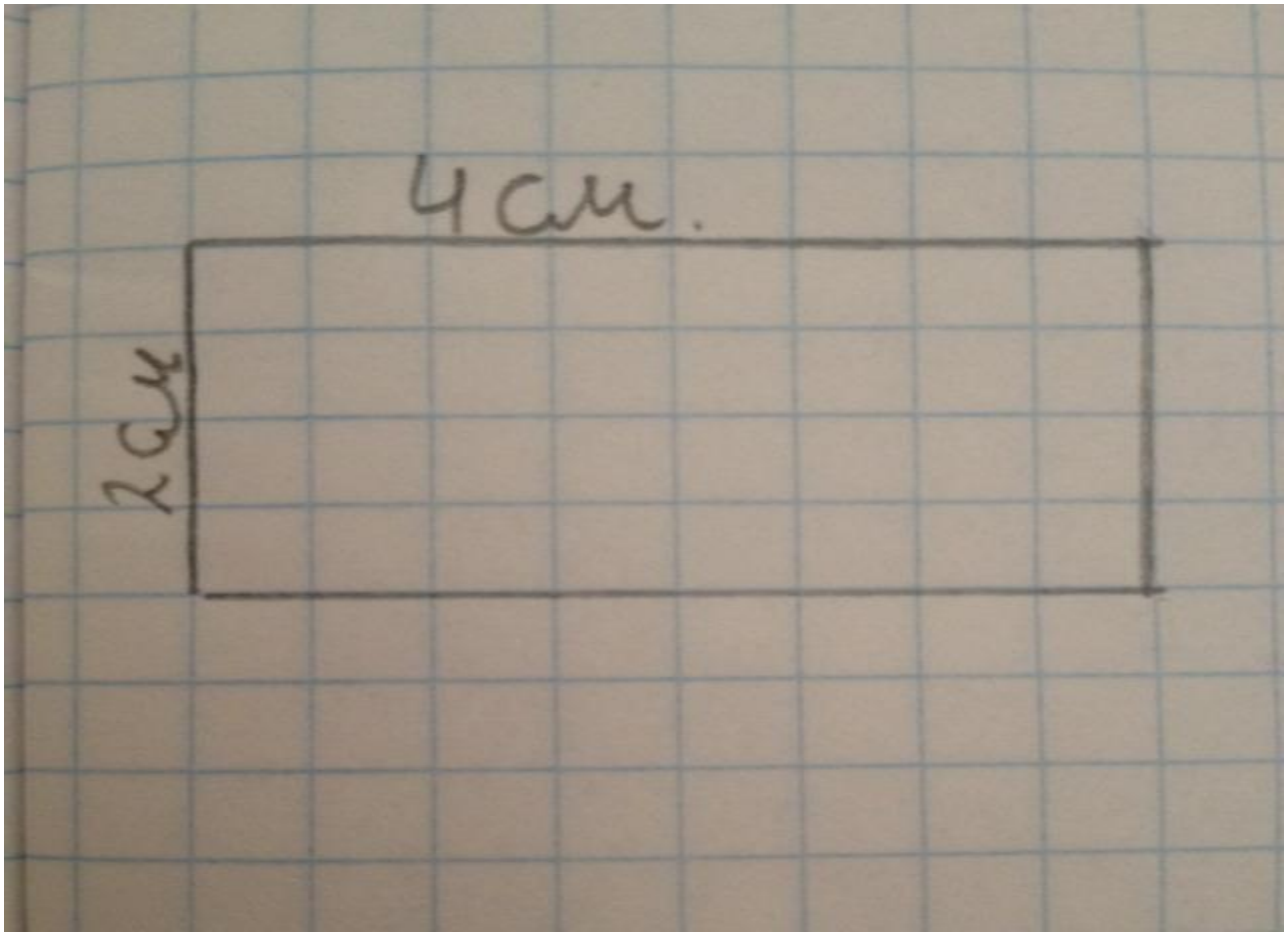

Начертите прямоугольник со сторонами 2 см и 4 см

5.Проверьте! (2 б.)

Сосчитай баллы!

17-18 баллов

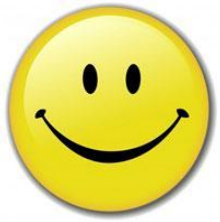

15-16 баллов

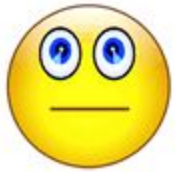

10-14 баллов

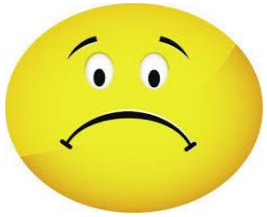

Найди лишнее

40, 60, 100, 20, 70

Найди лишнее

40, 60, 100, 20, 70

Тема:

10 десятков, или сотня.

Цель:

Открыть секрет…

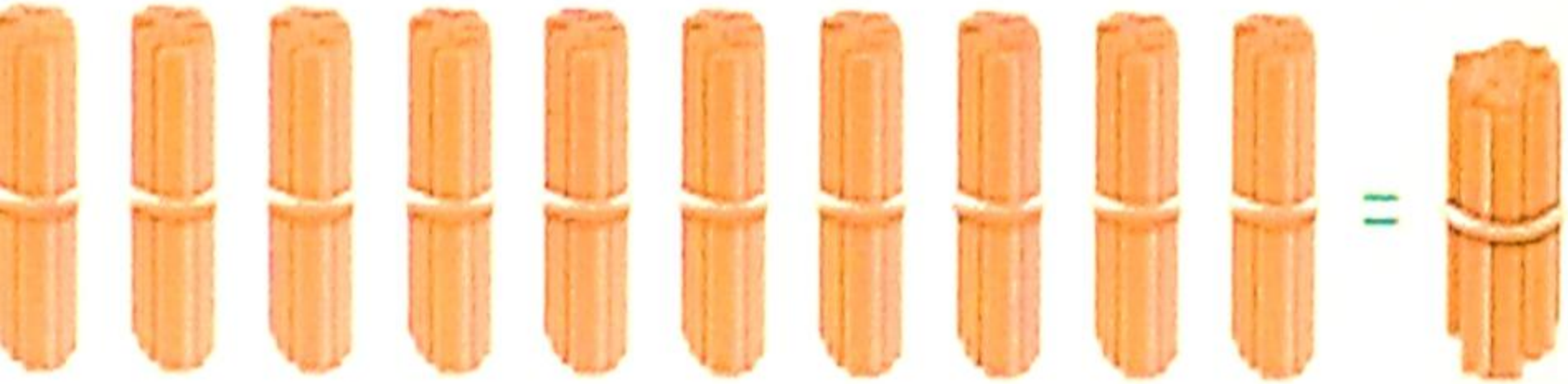

10 десятков или сотни.

10 дес. = 1 сот.

1 сот. = 10 дес.

1 сот. = 100 ед.

Самооценка

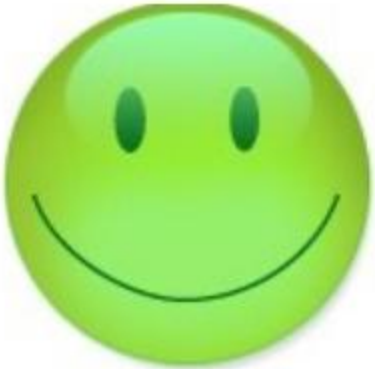

Всё отлично

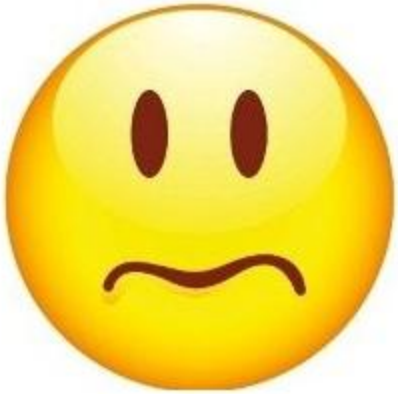

Хорошо,
но надо
поучиться

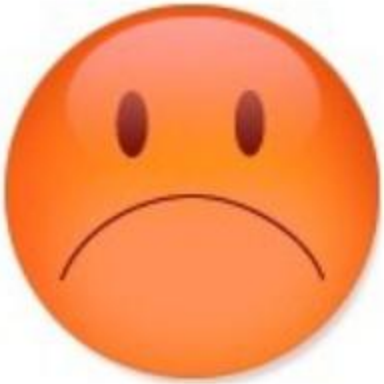

Ещё не
научился