Урок математики во 2 классе

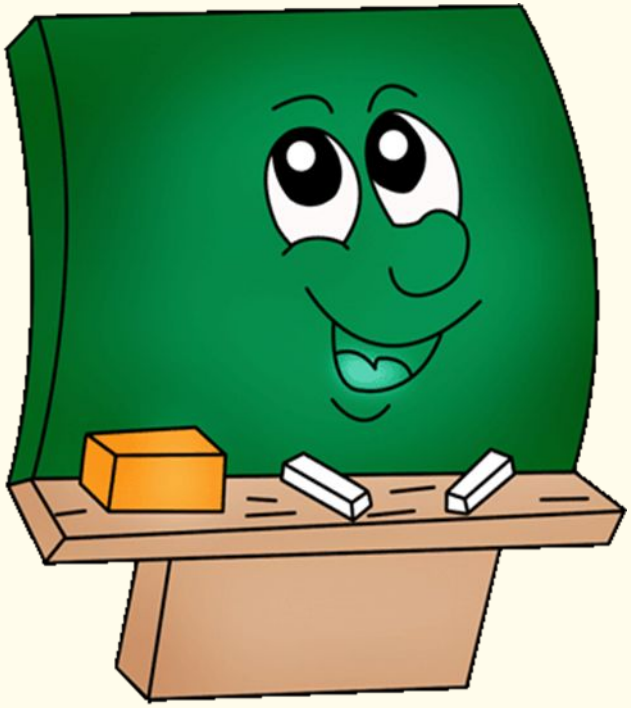

ДЕВИЗ УРОКА:

ДУМАТЬ,ПРОБОВАТЬ, ИСКАТЬ

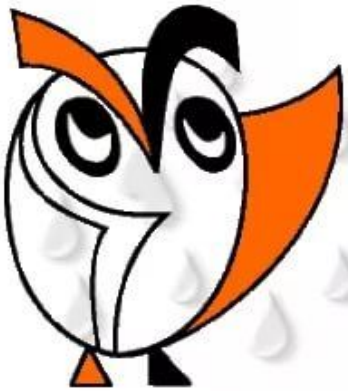

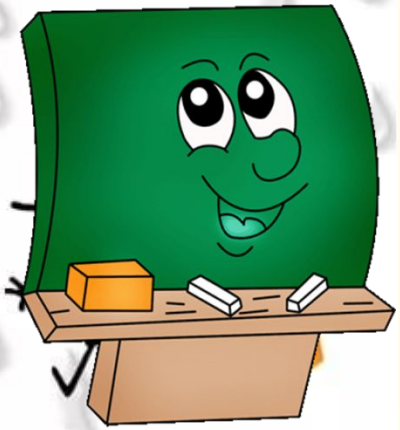

Что мы знаем о часе и минутах?

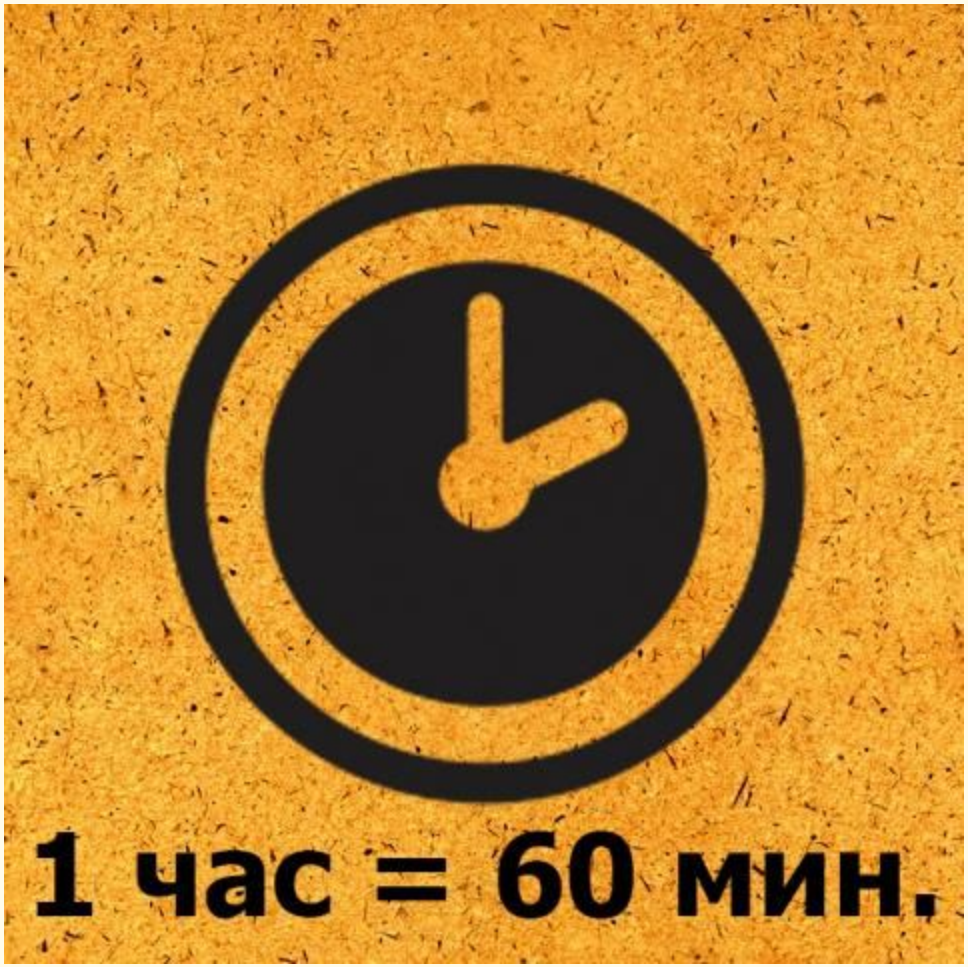

Переведи в минуты

1 ч 5 минут

1 ч 20 минут

1 ч 30 минут

1 ч 45 минут

1 ч 55 минут

Вырази в часах и минутах

65 минут

80 минут

95 минут

100 минут

240 минут

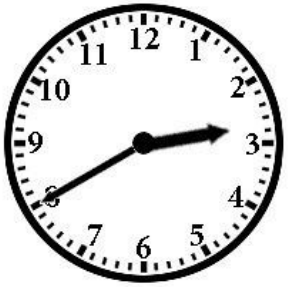

1. _____

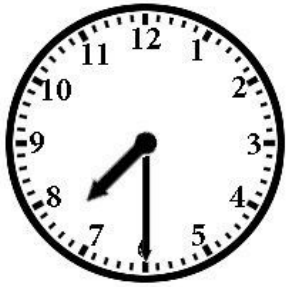

2. _____

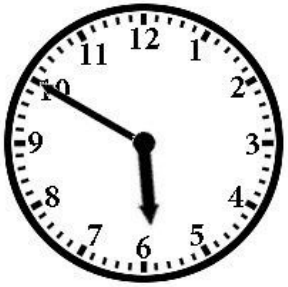

3. _____

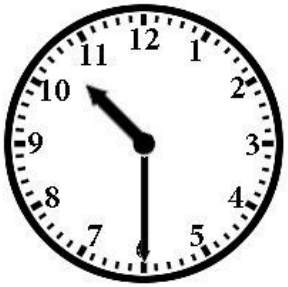

4. _____

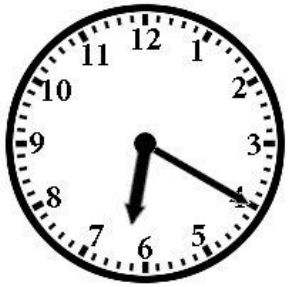

5. _____

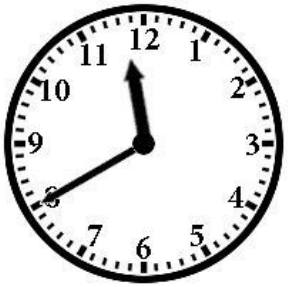

6. _____

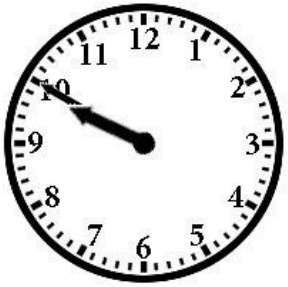

7. _____

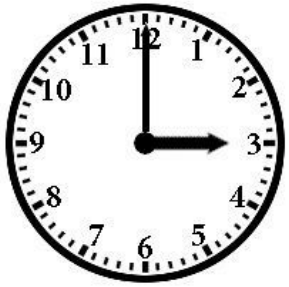

8. _____

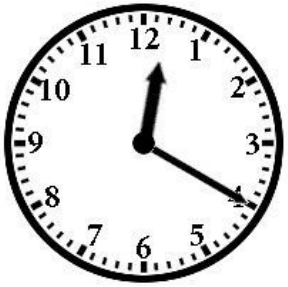

9. _____

MathATube.com

Найдите составную задачу

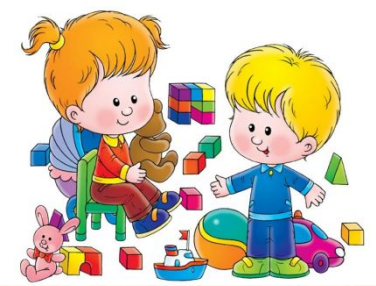

1.В одном классе было 20 детей, а в другом на 3 человека больше. Сколько детей было во 2 классе?

2.В одном классе было 20 детей, а в другом на 3 человека больше. Сколько всего детей было в двух классах?

Найдите составную задачу

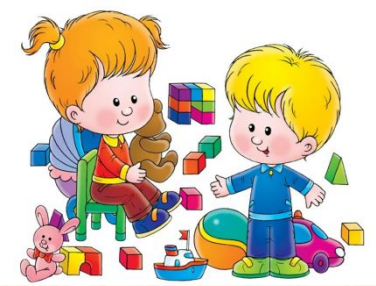

1.В одном классе было 20 детей, а в другом на 3 человека больше. Сколько детей было **во 2 классе?**

2.В одном классе было 20 детей, а в другом на 3 человека больше. Сколько **всего** детей было **в двух классах**?

Решение

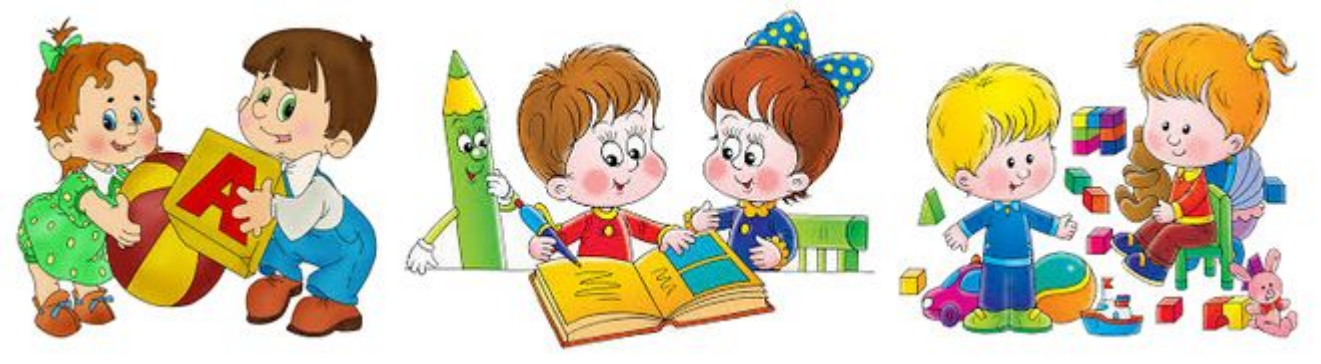

1)20 + 3 = 23 (реб.) – в 2 классе

2) 20 +23 = 43 (реб.) – в 2 классах

Ответ: всего было 43 ребёнка в двух классах

Луч

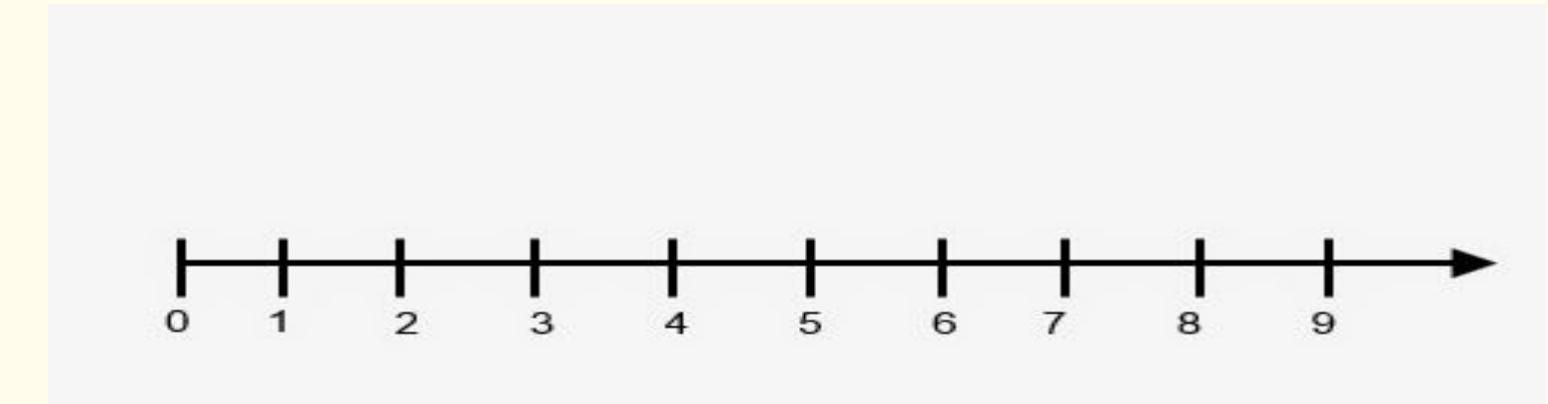

Тема урока:

Числа на числовом луче

Цель урока:

Узнать, что такое…

числовой луч.

№1.

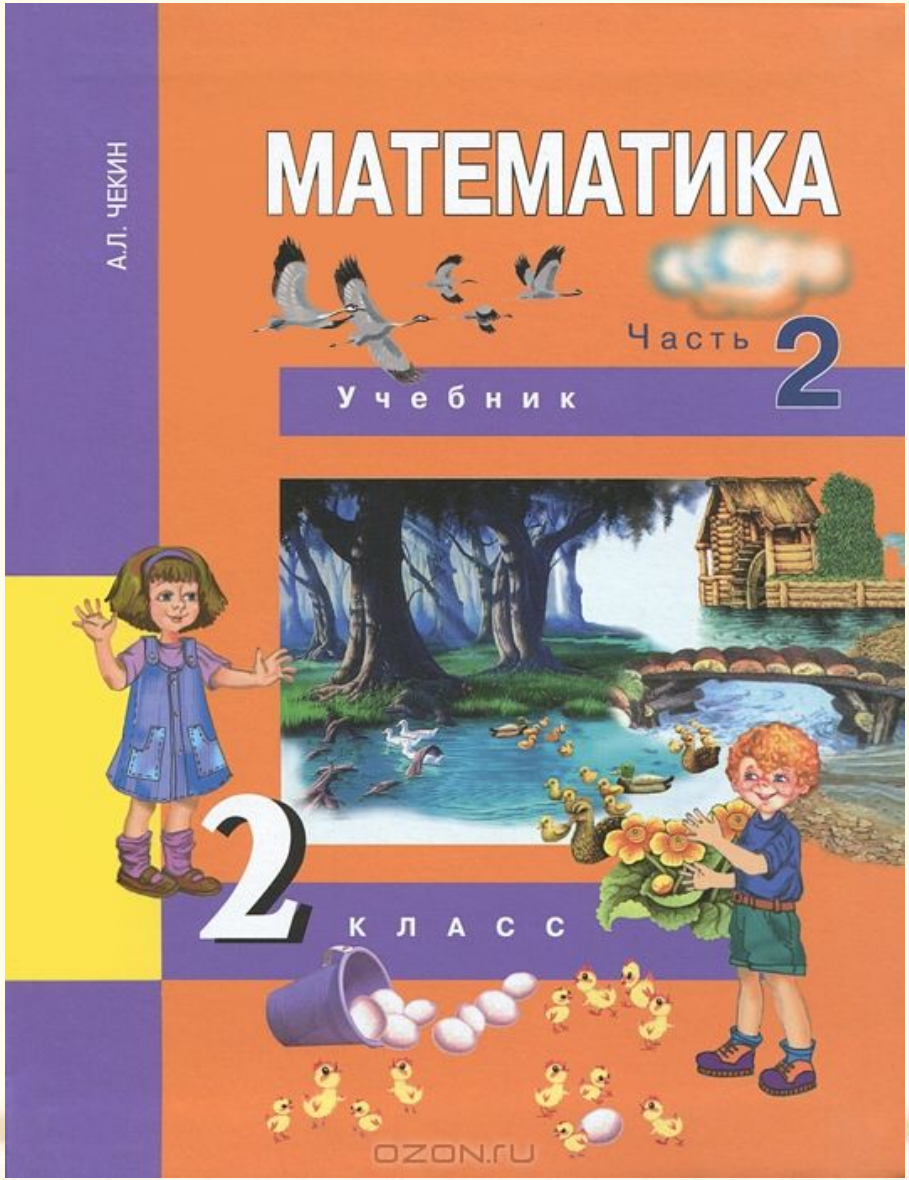

с. 123

?????????

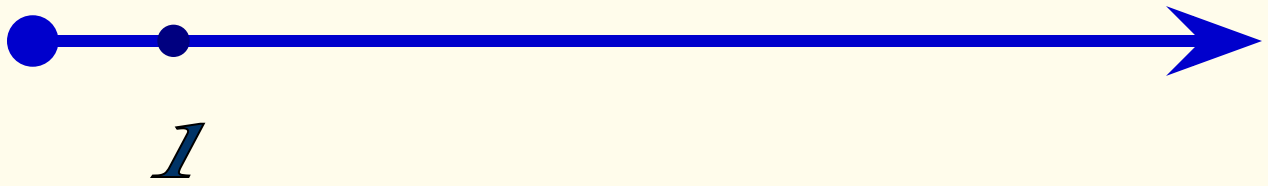
1

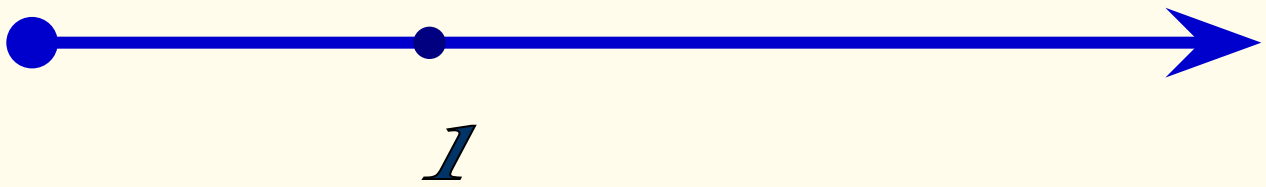
1

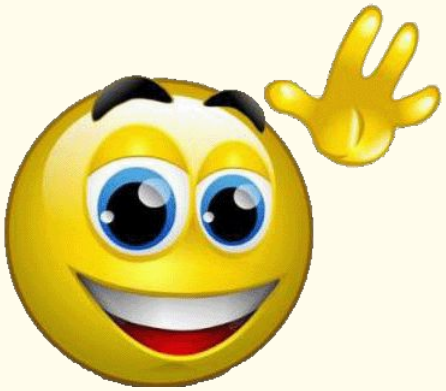

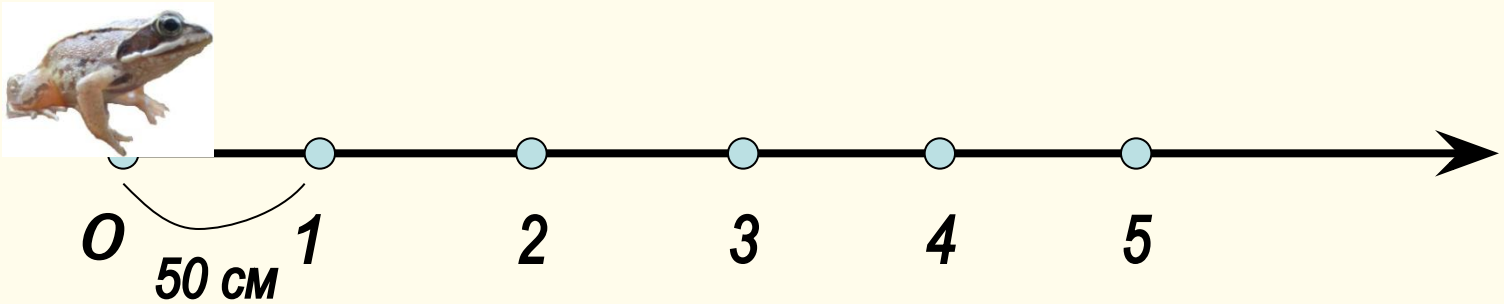
0
1
2
3
4
5
50 см

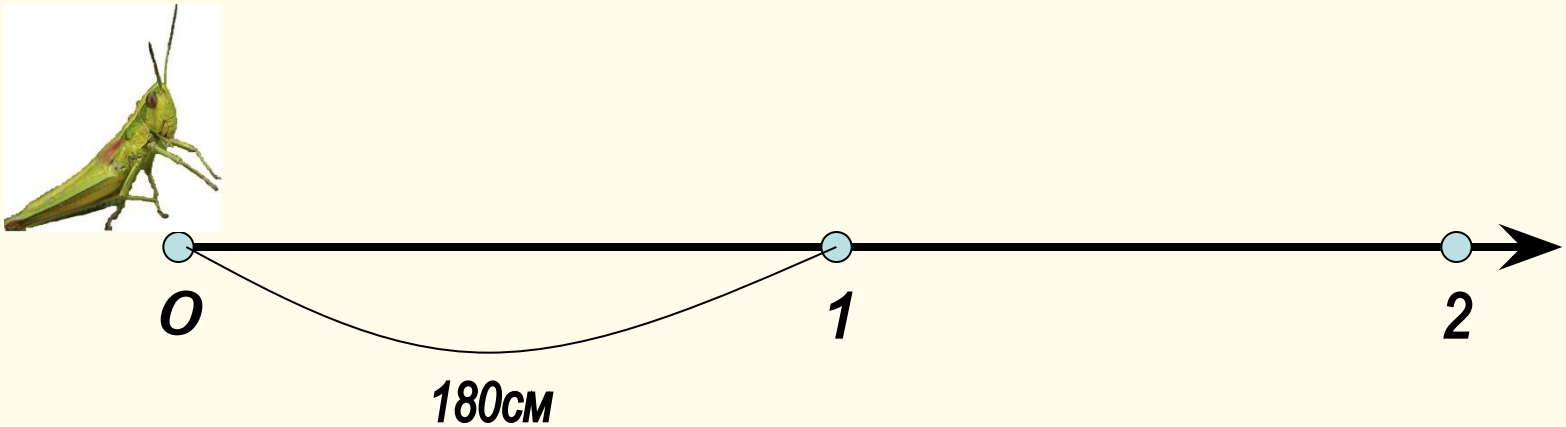
0
1
2
180см

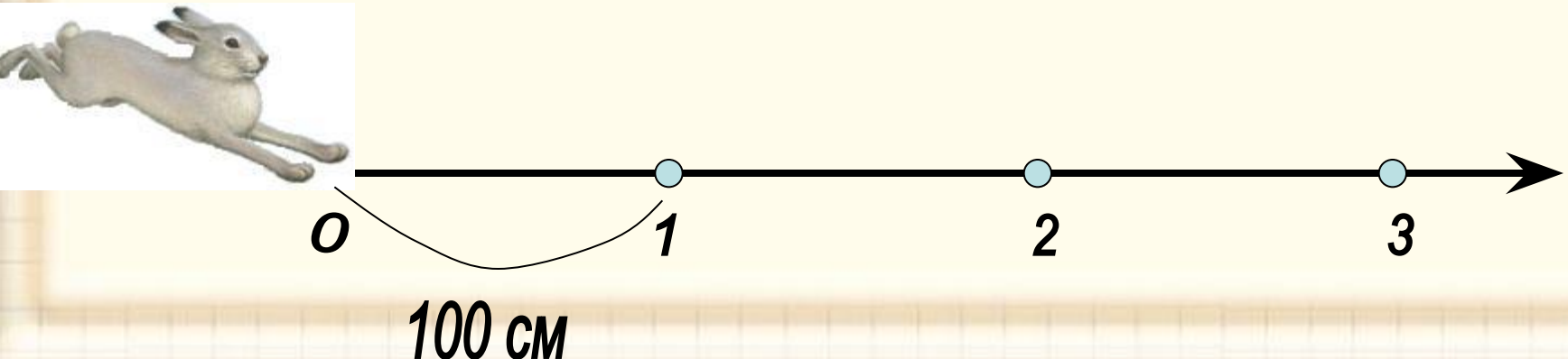
0
1
2
3
100 см

Построй числовой луч с единичным отрезком

1 клетка и отметь точки

3, 5, 10

Построй числовой луч с единичным отрезком 1 см и отметь точки 2, 4, 8

Построй числовой луч с единичным отрезком

3 клетки и отметь точки

3, 4, 6

Построй числовой луч с единичным отрезком 2 см и отметь точки

2, 3, 5

Найдите ошибки

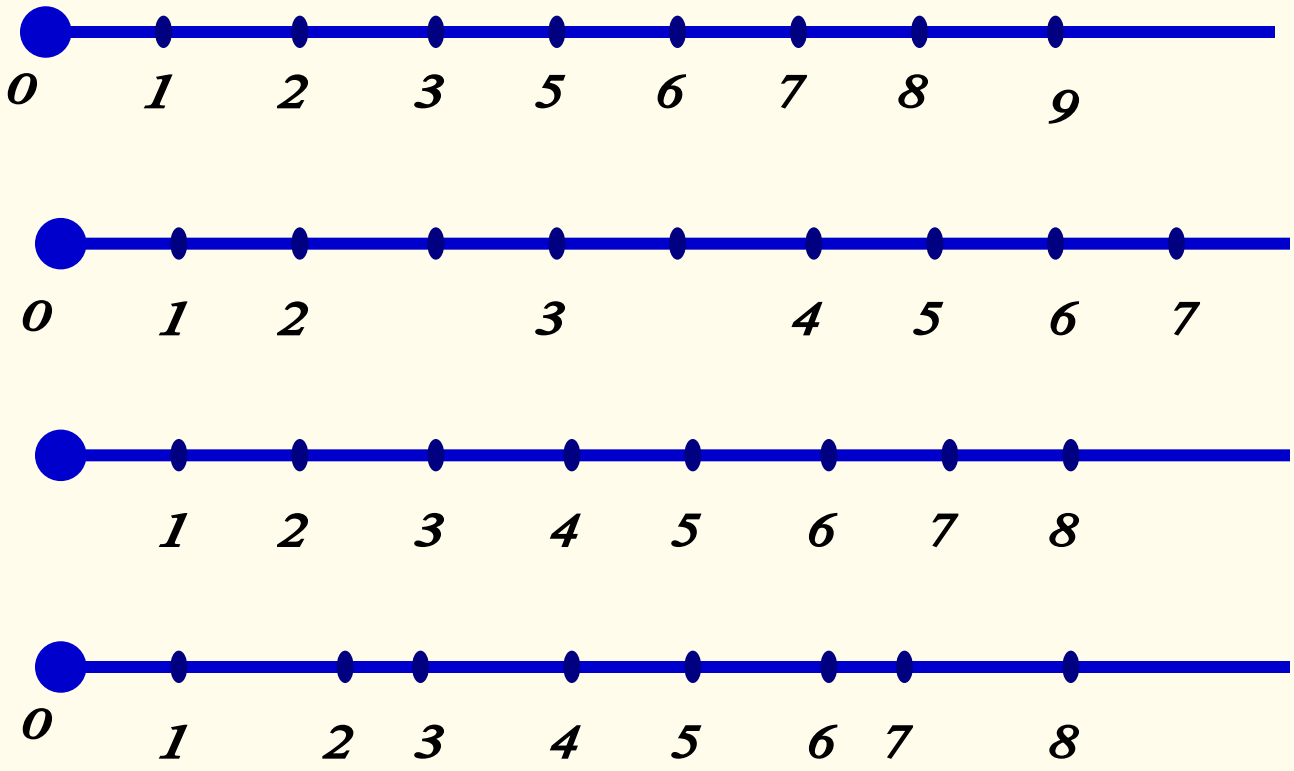

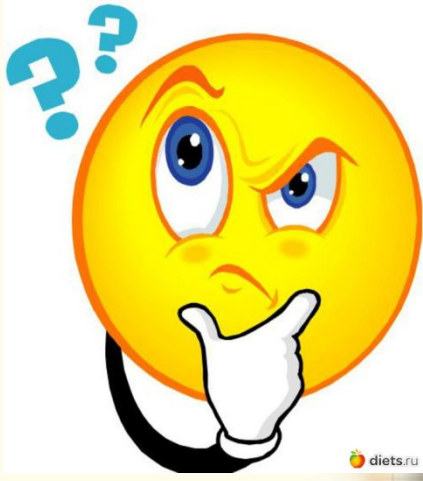

Найдите правильный числовой луч

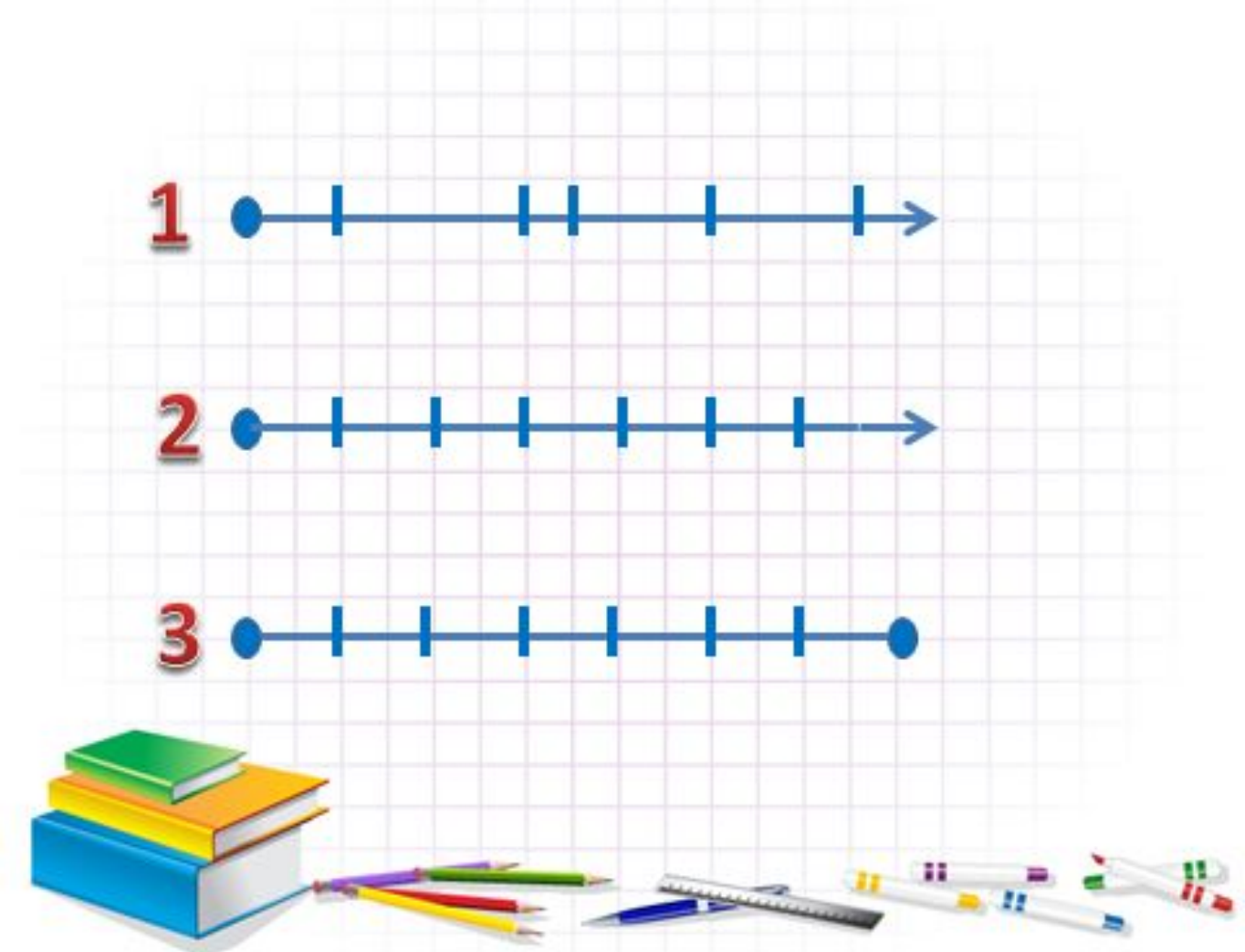

A - ? A - 4

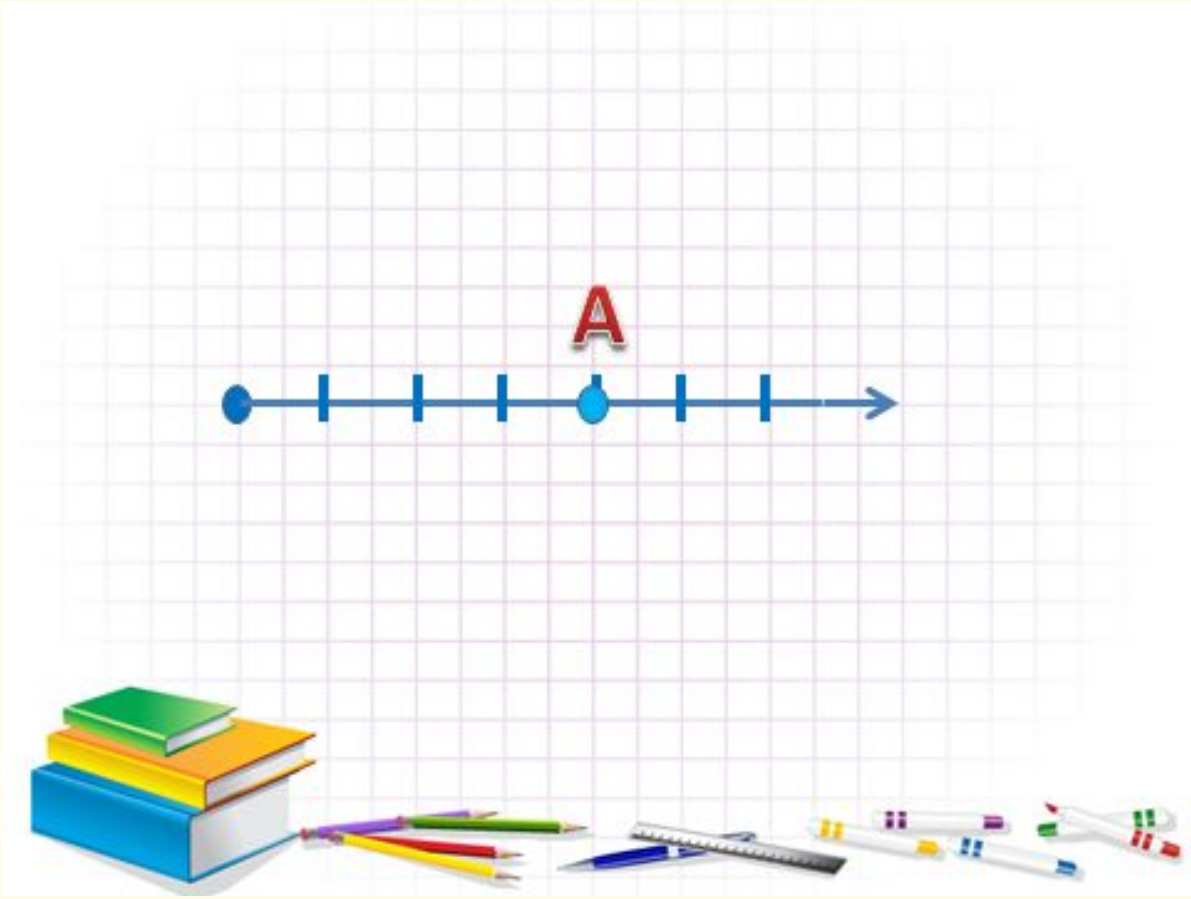

A- ? A- 6

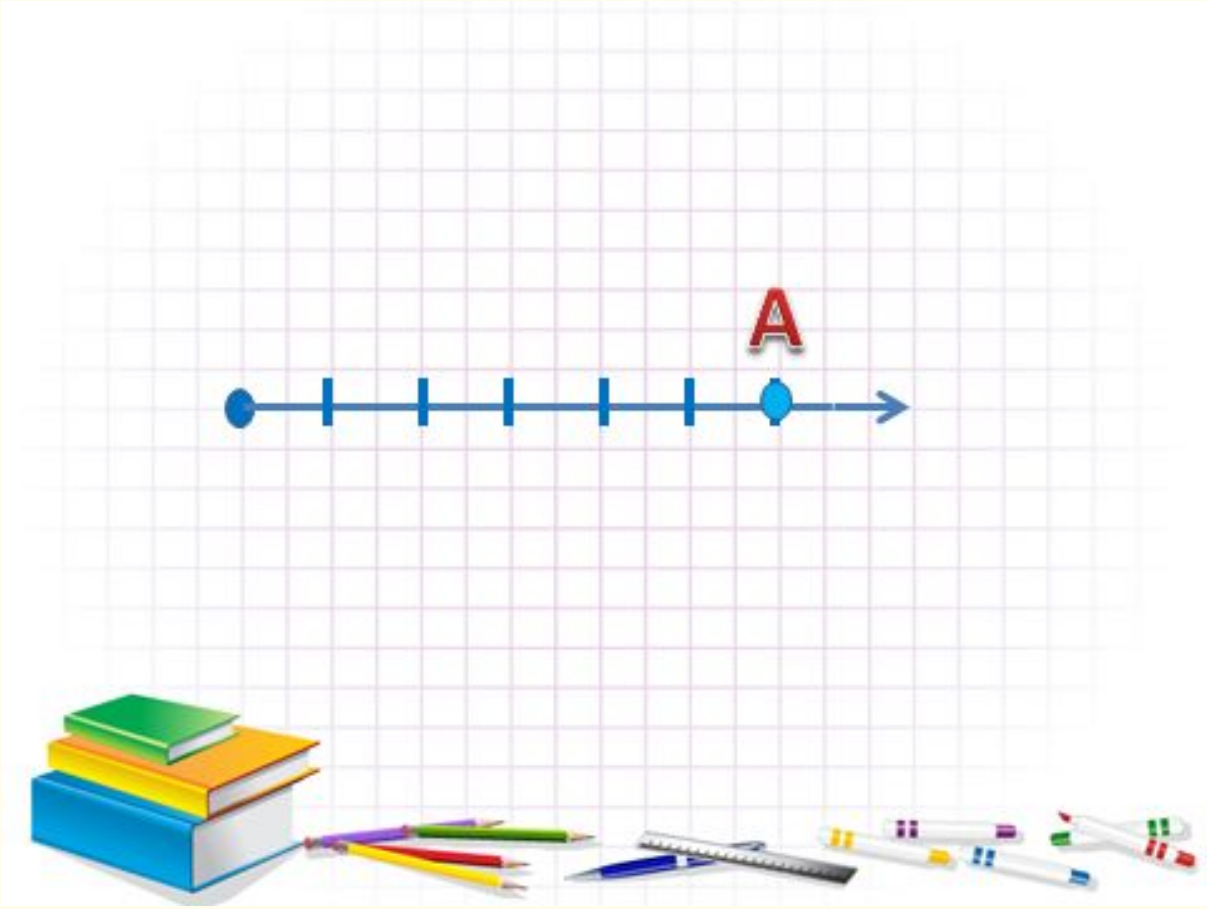

A- ? A- 2

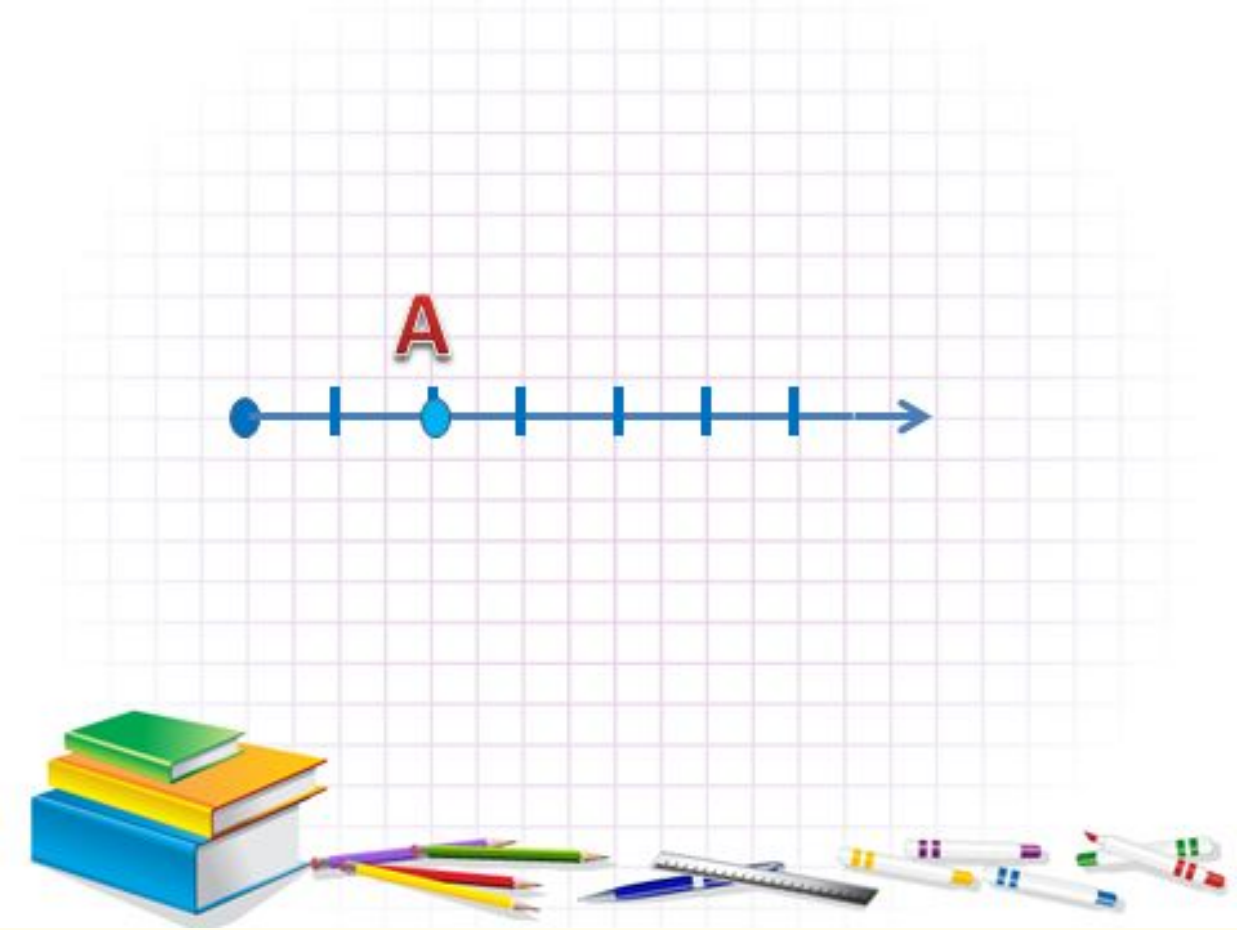

Отметьте ваши знания на уроке на числовом луче

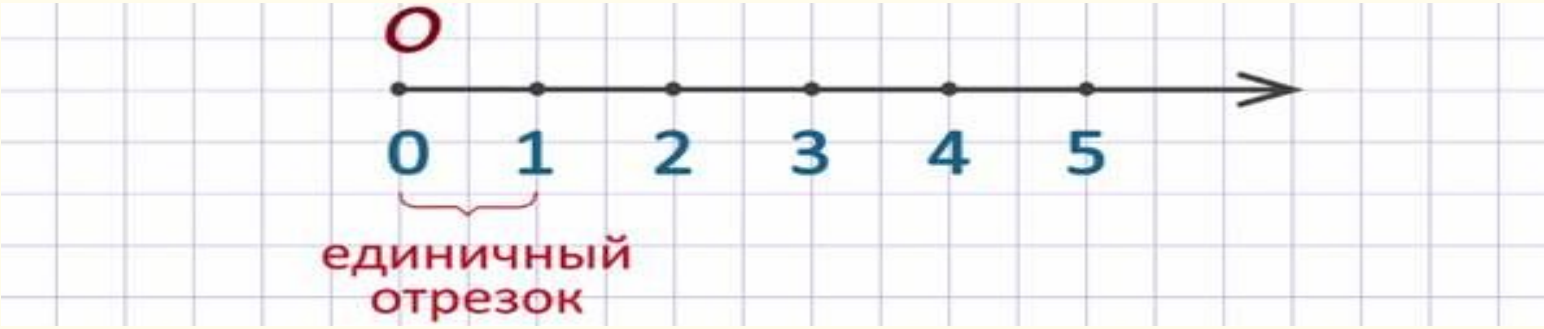

Итог урока

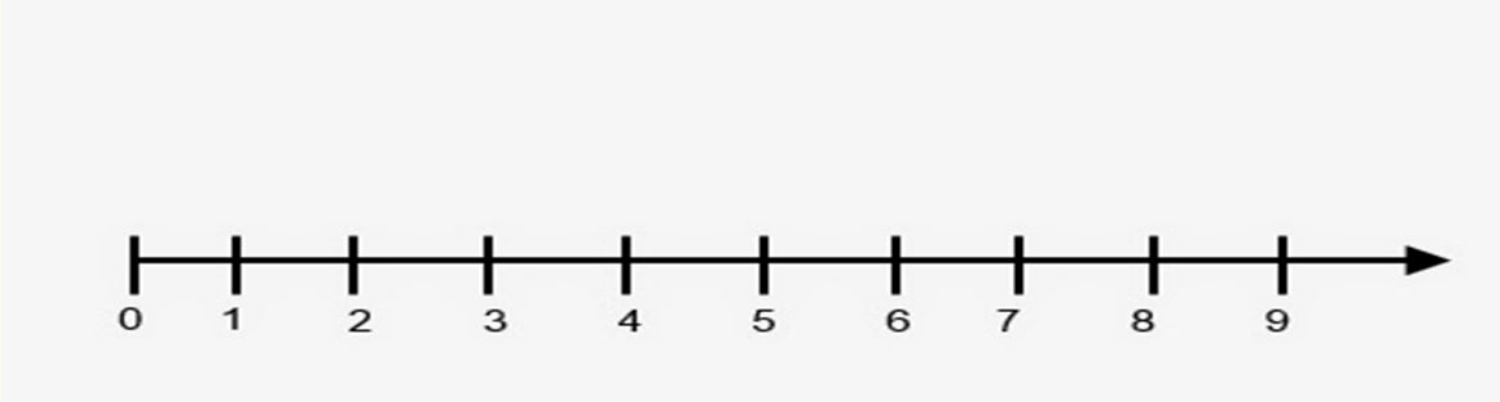

- Сегодня на уроке я узнал (а)…
- Сегодня на уроке мне понравилось…
- Сегодня на уроке было трудно…