Урок математики во 2 классе

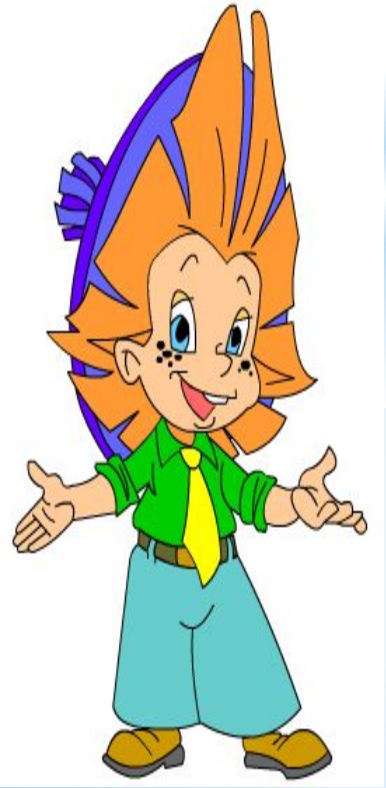

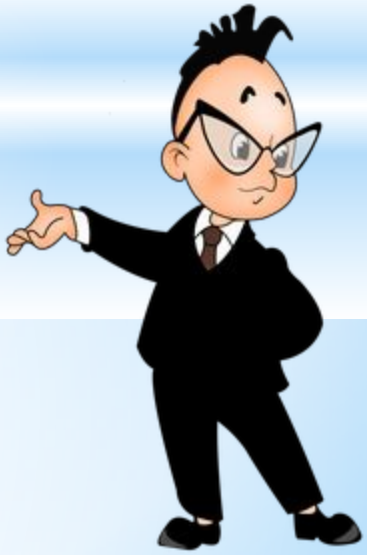

Девиз урока:

В школу мы пришли учиться
В жизни это пригодится.
Тот кто хочет много знать
Должен сам все постигать.

MyShared

Задача на смекалку

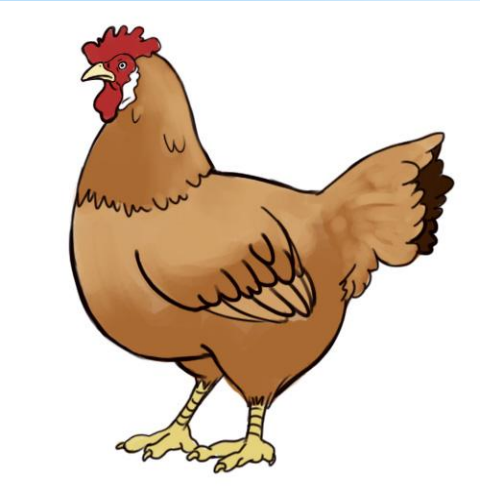

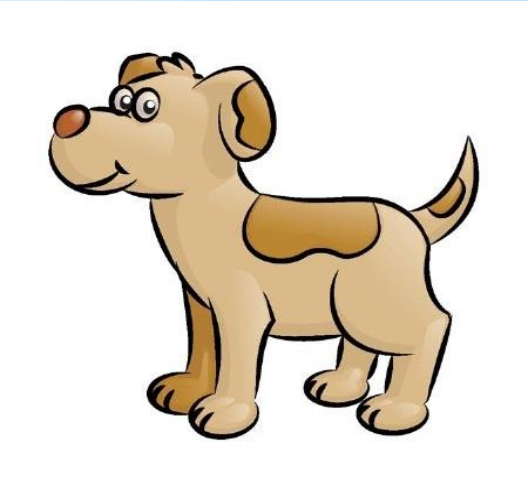

Во дворе гуляли куры и собаки. Мальчик посчитал их лапы. Получилось 10. Сколько могло быть кур и собак?

Задача на смекалку

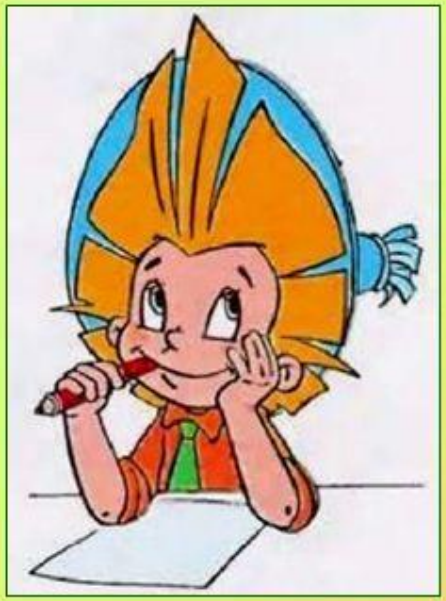

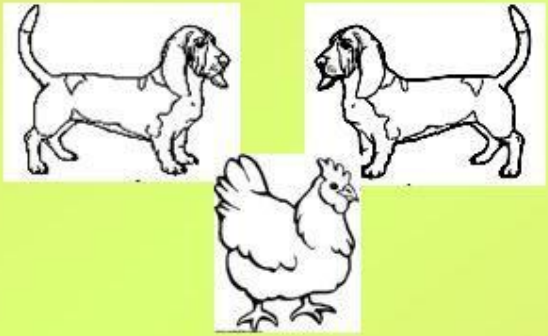

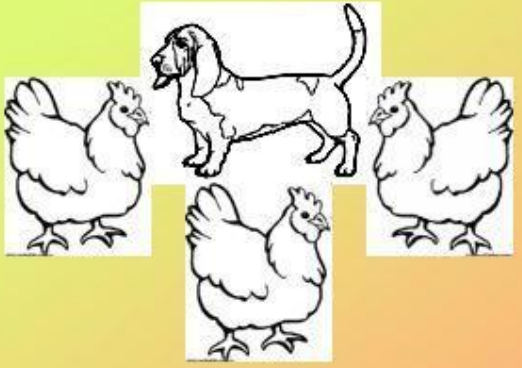

Во дворе гуляли куры и собаки. Мальчик посчитал их лапы. Получилось десять. Сколько могло быть кур и сколько собак?

2 собаки и 1 курица *или* **1 собака и 3 курицы**

MyShared

Что вы знаете???

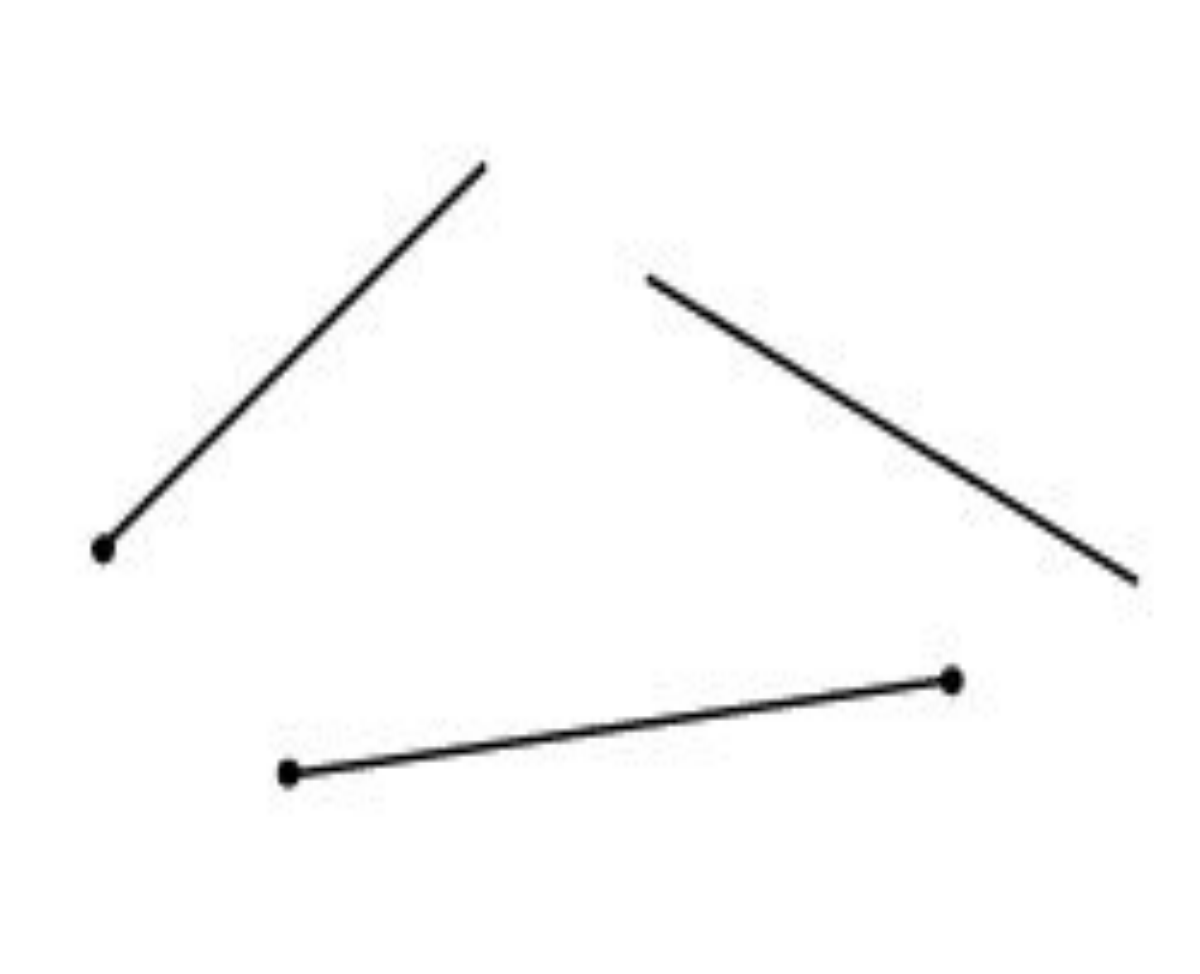

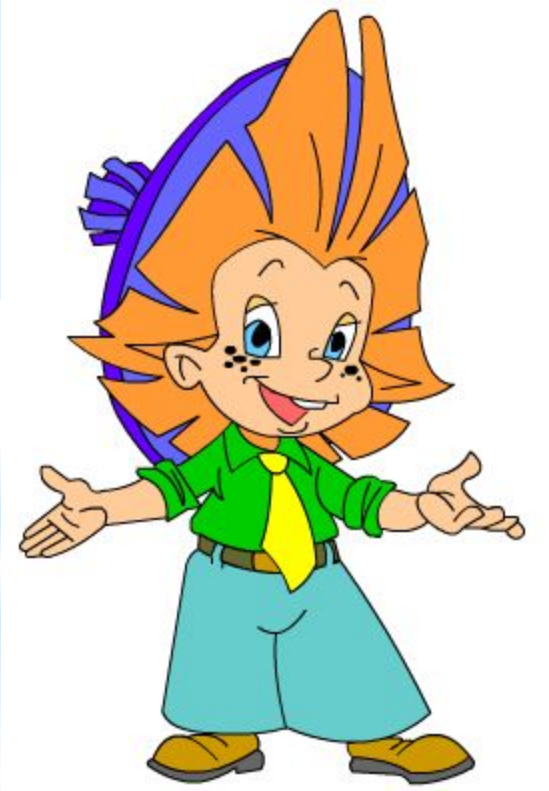

Самостоятельная работа

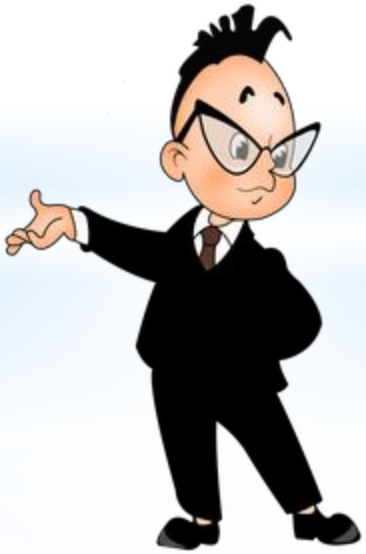

1. Начерти прямую линию.
2. Начерти луч.
3. Начерти 2 луча, которые пересекаются.
4. Начерти 2 луча, которые никогда не пересекутся.
5. Начерти 2 луча, у которых общее начало.

Оцени себя!

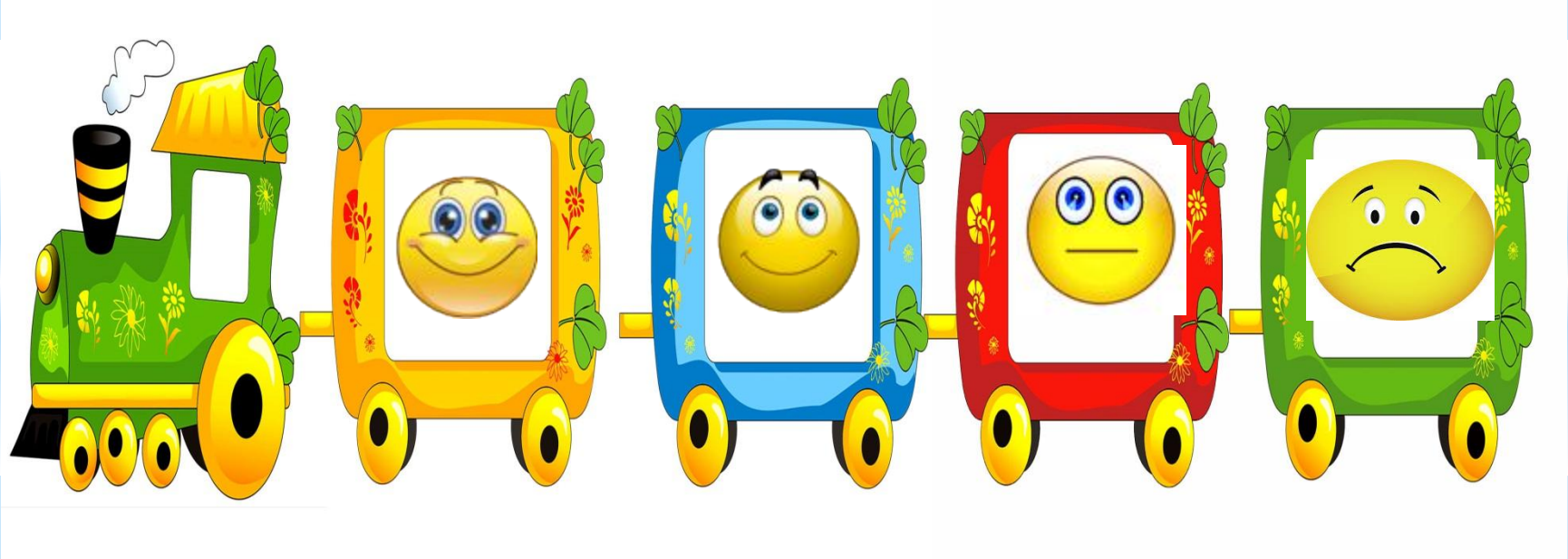

Найди лишний пример

40 + 50

50 + 20

70 +30

20 + 45

30 + 10

Найди лишний пример

40 + 50

50 + 20

70 +30

20 + 45

30 + 10

Тема урока:

Сложение круглого десятка и двузначного числа

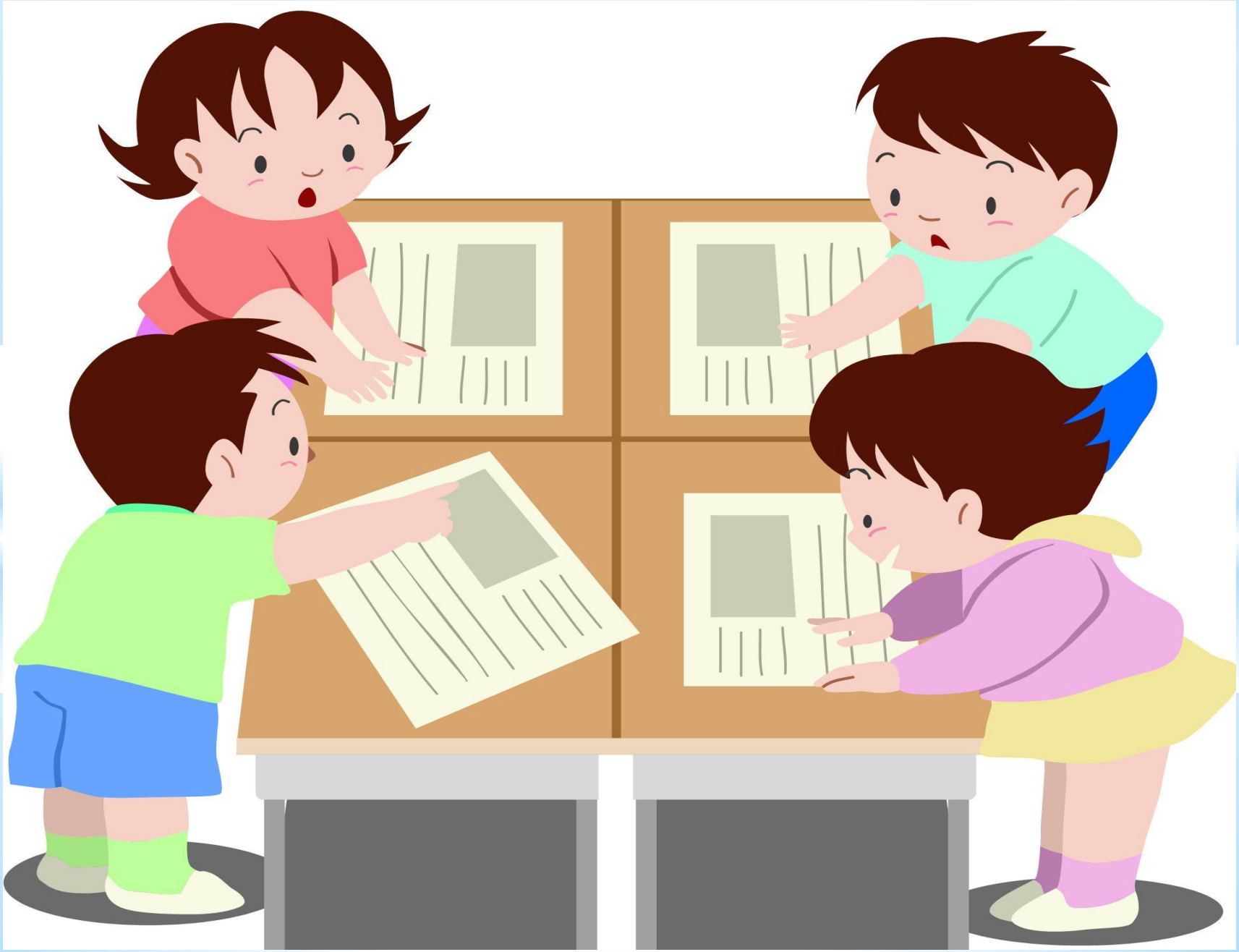

Уметь выполнять сложение вида…

40+35

Работа в группах.
Вычисли.

10 + 25

20 + 34

40 + 27

50 + 26

80 + 19

Проверь!!!

10 + 25= 35

20 + 34= 54

40 + 47= 87

50 + 26 = 76

80 + 19 = 99

Сделай вывод по теме урока???

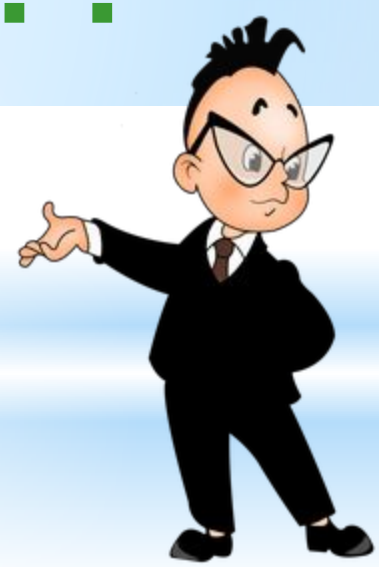

СКЛАДЫВАЕМ ДВУЗНАЧНЫЕ ЧИСЛА С «КРУГЛЫМИ» ДЕСЯТКАМИ

67+20=87

6дес.+2 дес.=8 дес.

7 ед. +0 ед.=7 ед.

Найди пару и расскажи вывод

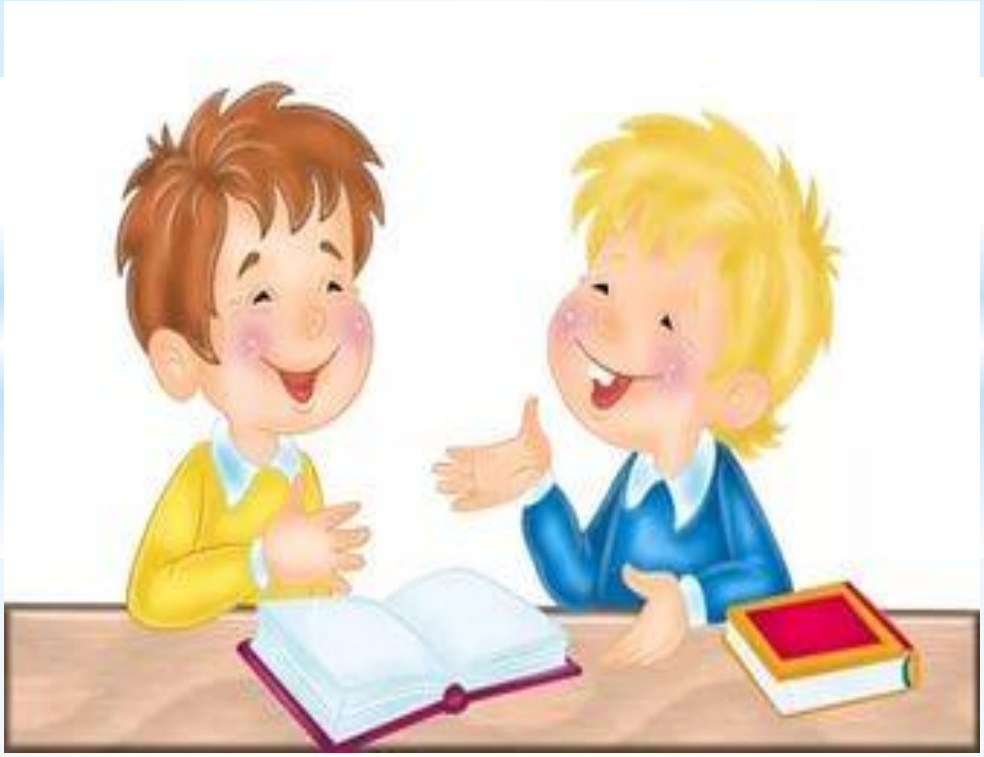

*Оцени себя!

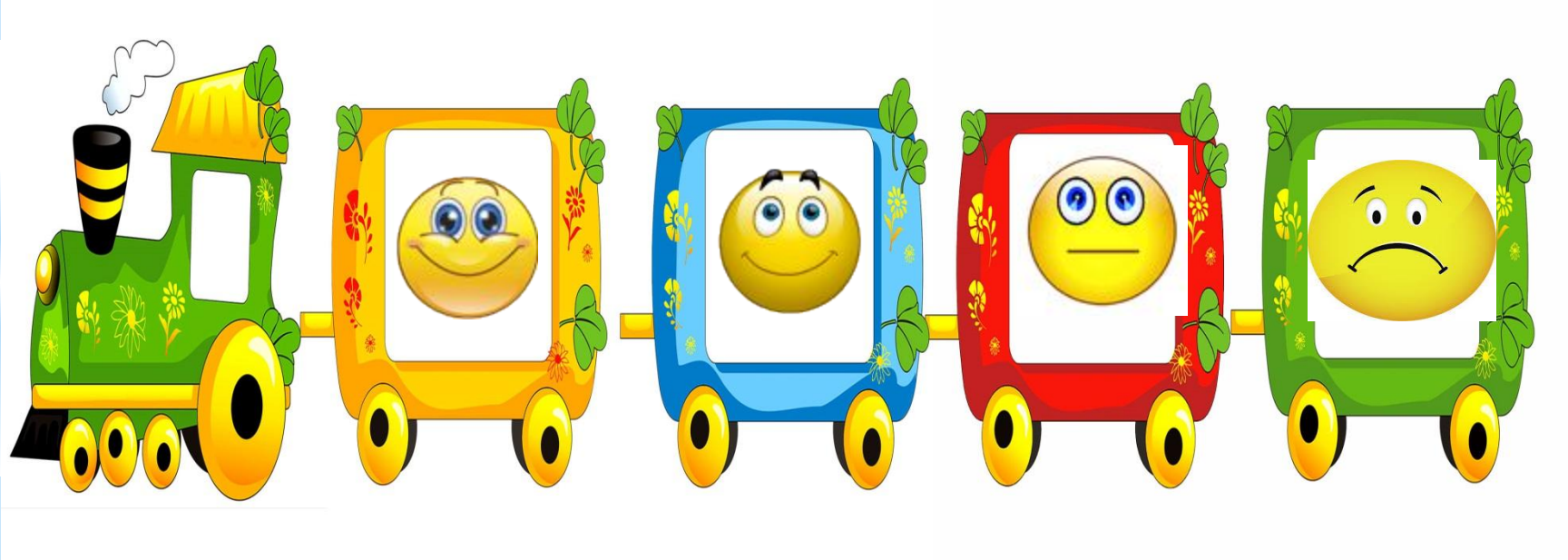

Рефлексия

было интересно…

было трудно…

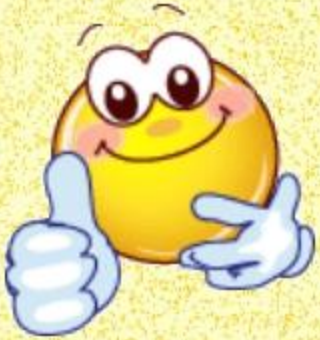

я научилась…

теперь я могу…

мне захотелось…

меня удивило…