6 класс
Урок №132
Тема «Комбинаторные задачи»

# Устный счёт

Автор: Белянина С.Н. учитель математики
МОУ СОШ д.Сарафаново им.Героя России Ю.П.Яковлева

# Прочитайте запись и скажите, верно ли утверждение:

$$-17 \in Z$$

Даны множества

$A=\{7; 9; 11\}$, $B=\{5; 7; 9; 11; 13; 17\}$,

$C=\{9; 11; 13\}$

Найти:

Объединение множеств А и В

Объединение множеств А и С

Объединение множеств В и С

Даны множества

$A=\{7; 9; 11\}$, $B=\{5; 7; 9; 11; 13; 17\}$,

$C=\{9; 11; 13\}$

Найти:

Пересечение множеств A и B

Пересечение множеств A и C

Пересечение множеств B и C

## Задания на повторение:

Вычислить:

$$(-20):(14+6\cdot(-3))$$

# Задания из ВПР

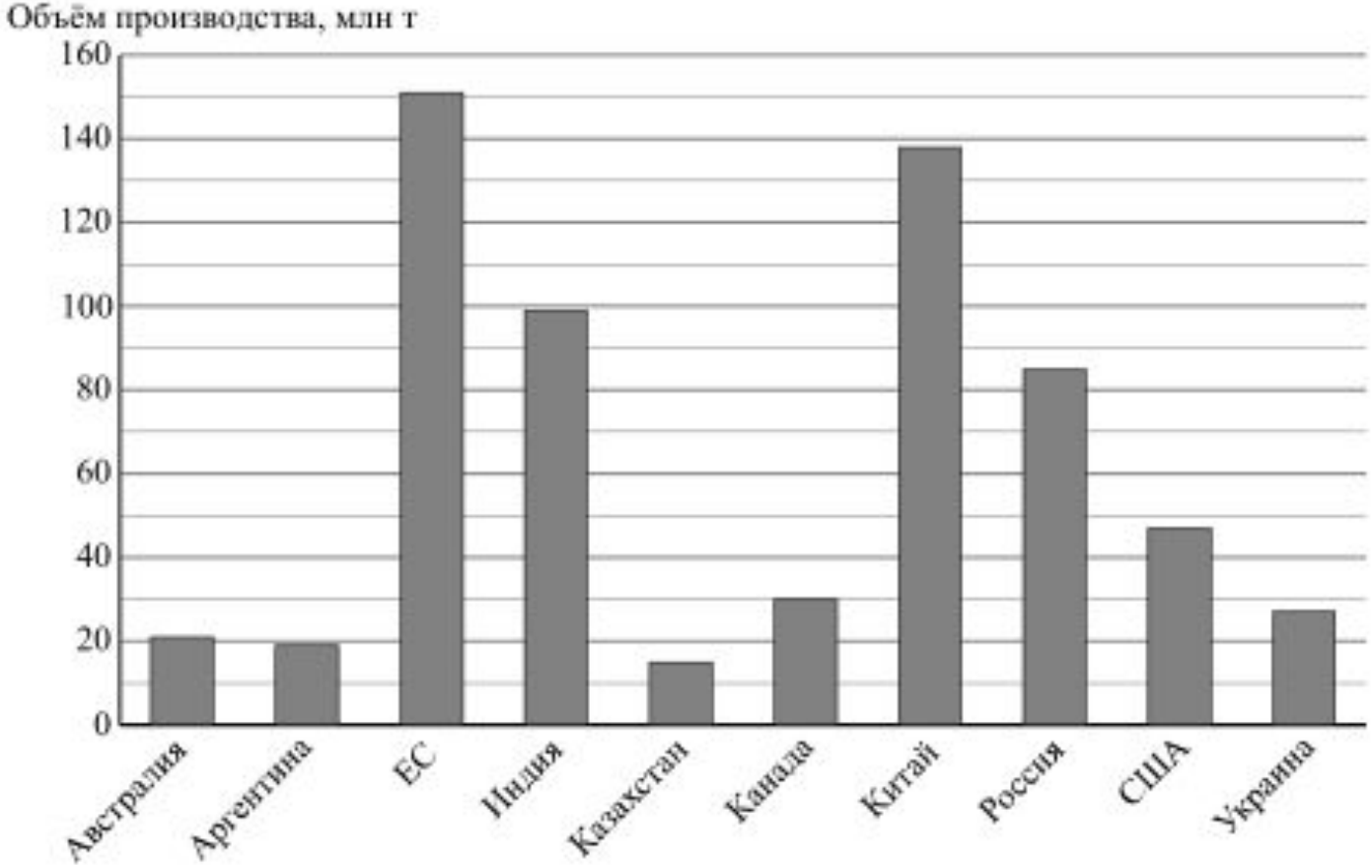

На диаграмме показаны объёмы производства пшеницы с 1 июля 2017 года по 30 июня 2018 года 10 крупнейших производителей пшеницы: девяти стран и Европейского союза (на диаграмме обозначен ЕС).

Китай занимал 2 место. Определите по диаграмме, какое место по производству пшеницы занимали США.

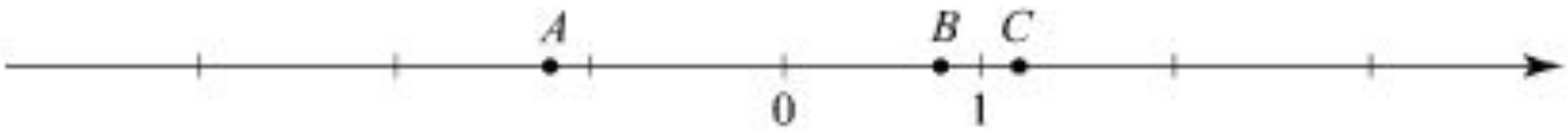

Даны числа: $-0,8$; $-1$; $0,8$; $-1,2$ и $1,2$. Три из них отмечены на координатной прямой точками $A$, $B$ и $C$.

Установите соответствие между точками и числами.

| ТОЧКИ | ЧИСЛА |
|---|---|
| А) $A$ | 1) $-0,8$ |
| Б) $B$ | 2) $-1$ |
| В) $C$ | 3) $0,8$ |
| | 4) $-1,2$ |
| | 5) $1,2$ |

В таблице для каждой точки укажите номер соответствующего числа.

Ответ:

| А | Б | В |
|---|---|---|
| | | |

Перед футбольным турниром измерили рост игроков футбольной команды. Оказалось, что рост каждого из футболистов этой команды больше 170 см и меньше 190 см.

Выберите утверждения, которые верны при указанных условиях.

1) В этой футбольной команде обязательно есть игрок, рост которого равен 170 см.
2) Разница в росте любых двух игроков этой футбольной команды составляет более 10 см.
3) Рост любого футболиста этой команды меньше 190 см.
4) В этой футбольной команде нет игроков с ростом 169 см.

В ответе запишите номера выбранных утверждений.

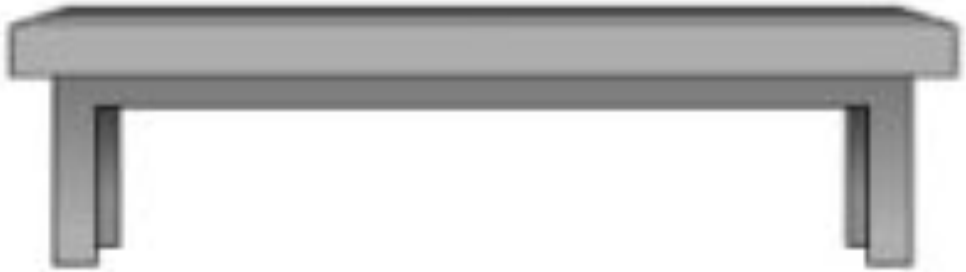

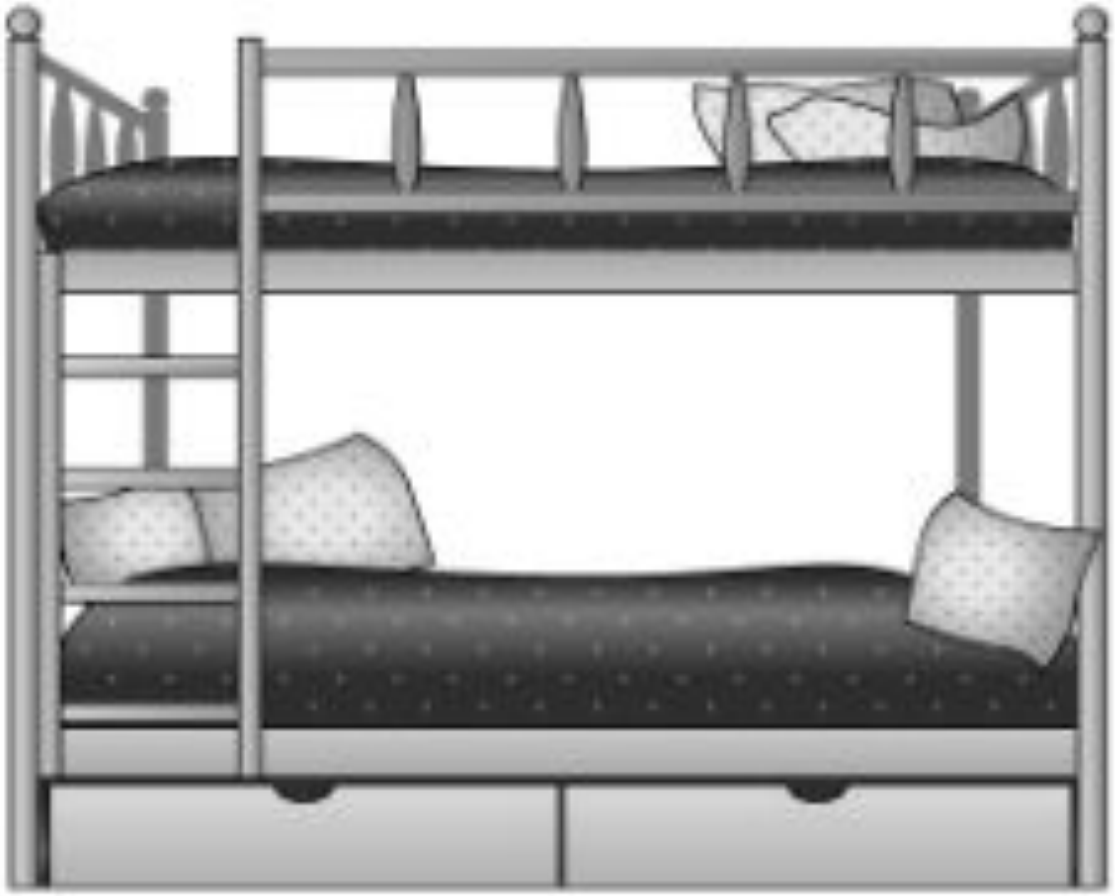

На рисунке изображены скамейка и двухъярусная кровать. Высота скамейки 50 см. Какова примерная высота двухъярусной кровати? Ответ дайте в сантиметрах.

# Благодарю за работу!