Треугольники

(по углам и сторонам)

5 класс

Введите фамилию и имя

Всего заданий **11**

Начать тестирование

Выберите треугольник

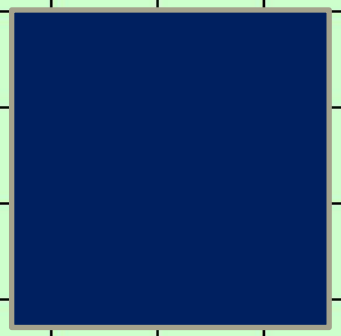

1

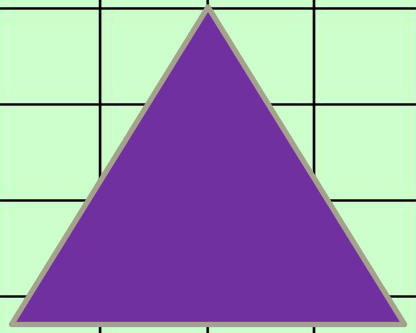

2

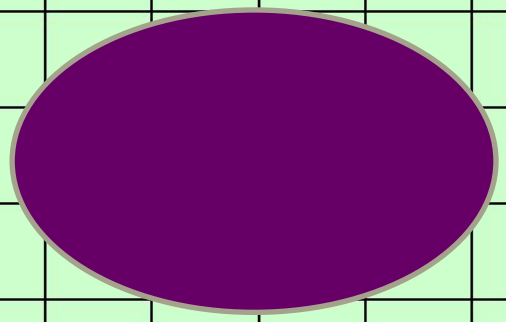

3

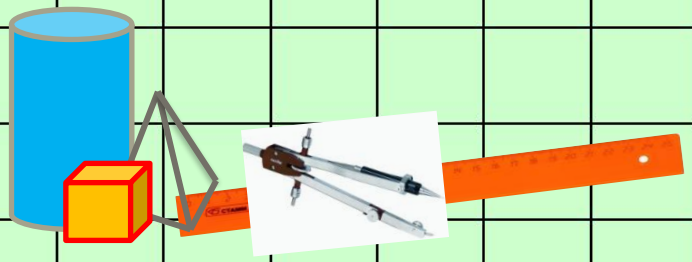

Сколько элементов у треугольника?

1 **1**

2 **2**

3 **3**

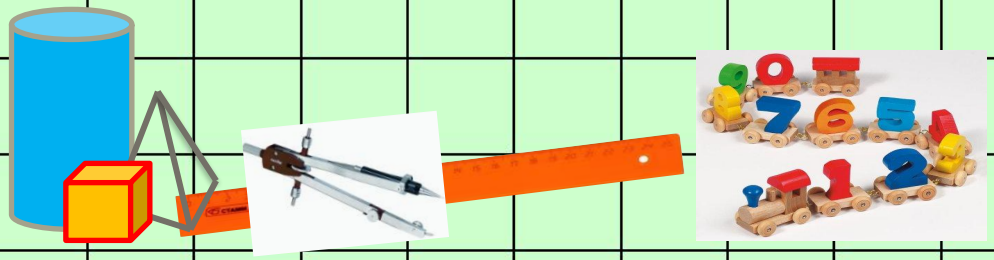

Треугольник, у которого один из углов прямой, называется

1. остроугольным
2. прямоугольным
3. тупоугольным

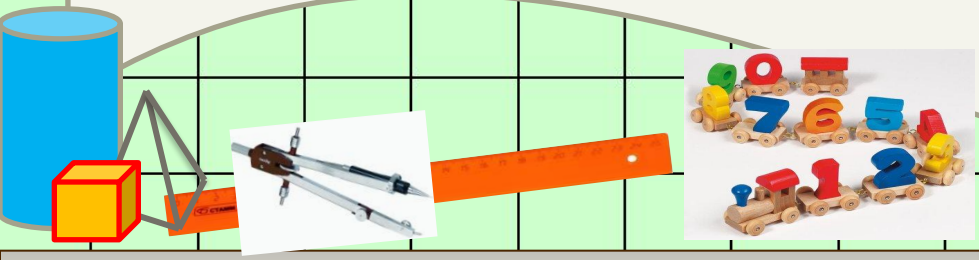

Треугольник, у которого один из углов тупой, называется

1. **остроугольным**
2. **прямоугольным**
3. **тупоугольным**

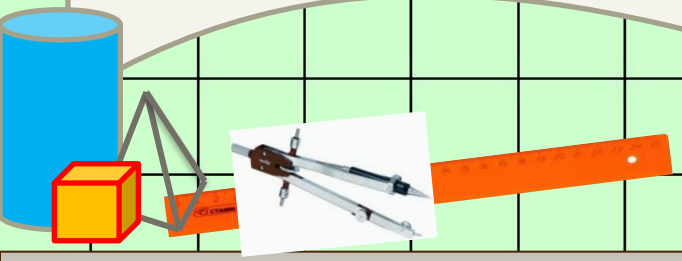

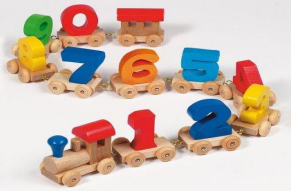

Треугольник, у которого все углы острые, называется

1. **остроугольным**
2. **прямоугольным**
3. **тупоугольным**

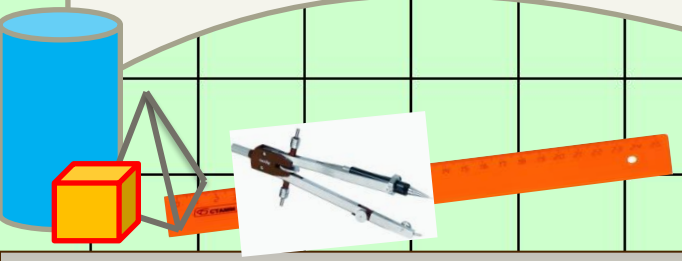

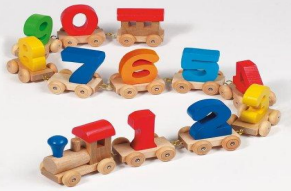

Найдите остроугольный треугольник

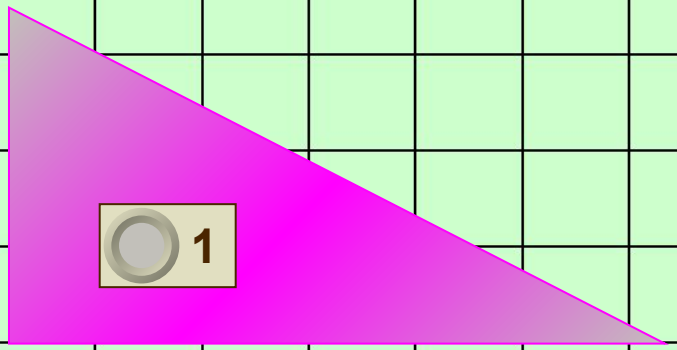

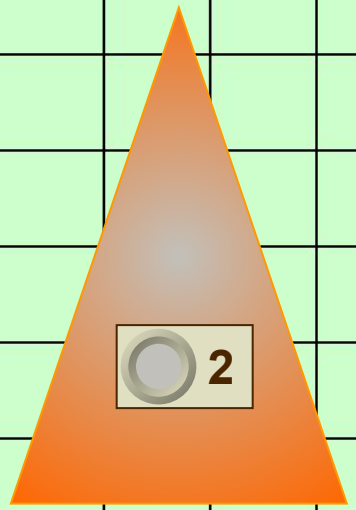

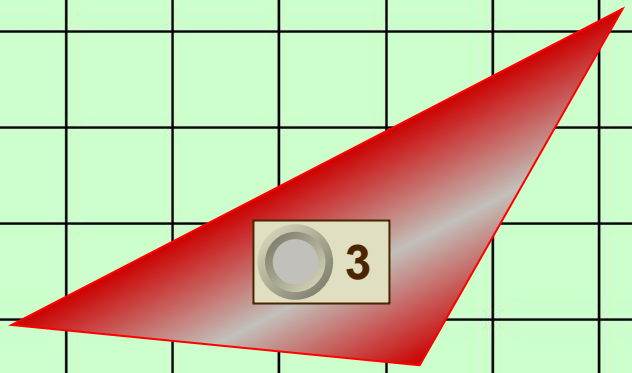

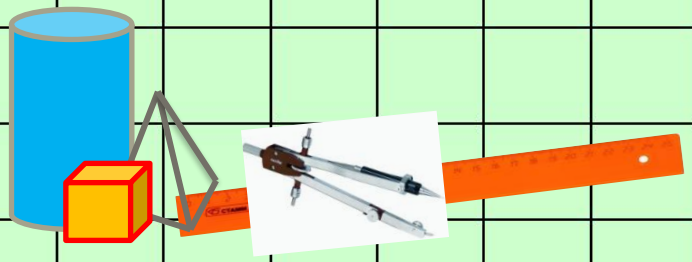

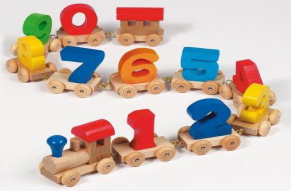

Найдите прямоугольный треугольник

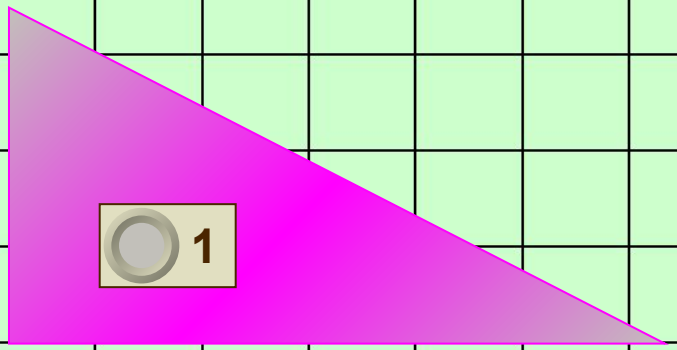

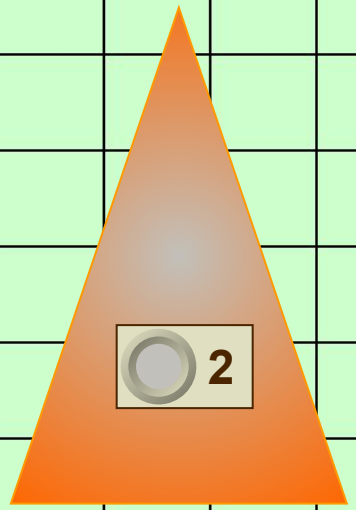

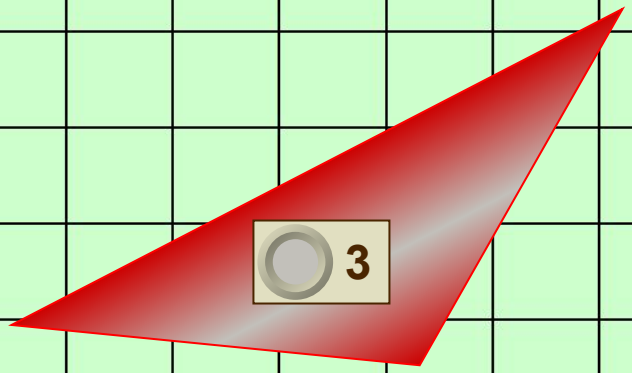

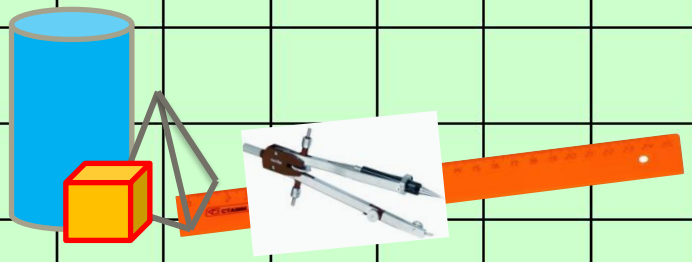

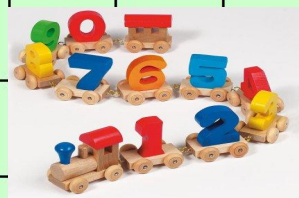

Найдите тупоугольный треугольник

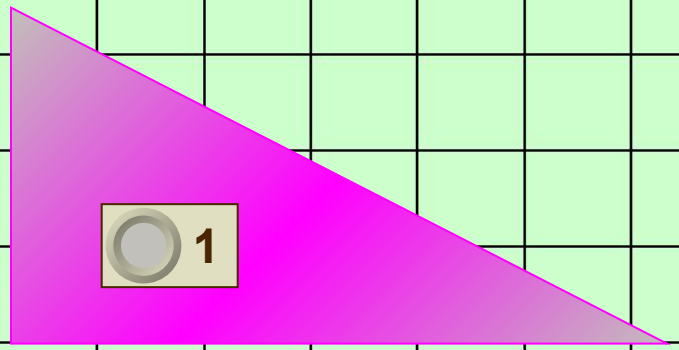

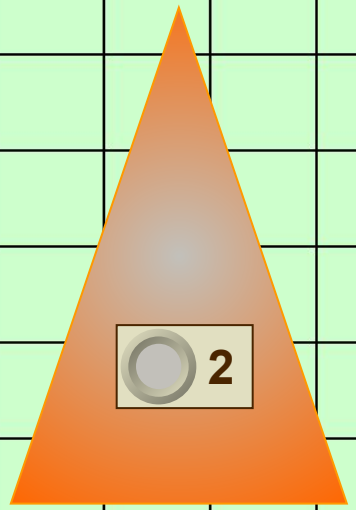

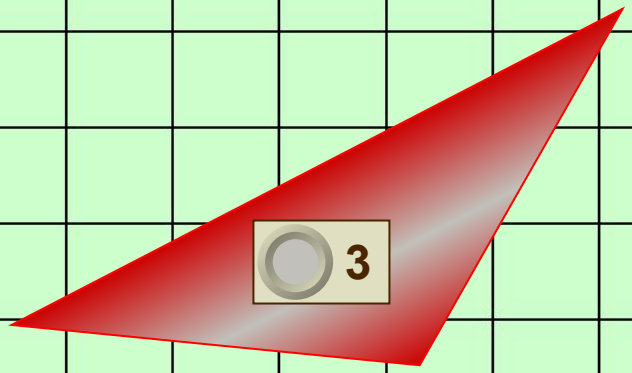

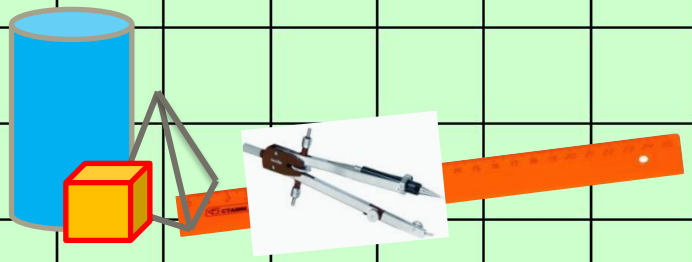

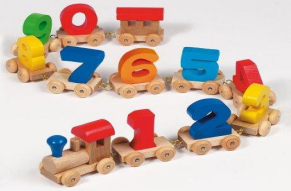

Треугольник, у которого все стороны разной длины, называется

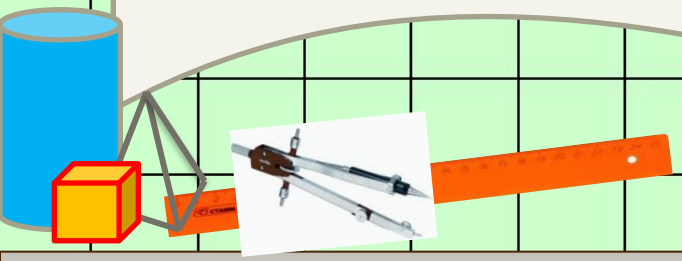

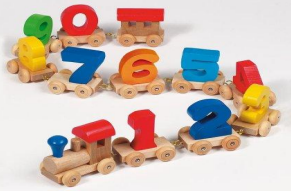

1. равносторонним
2. равнобедренным
3. разносторонним

Треугольник, у которого две стороны равны, называется

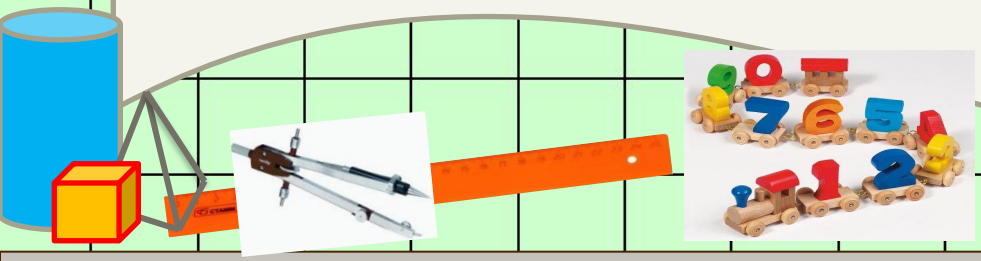

1. равносторонним
2. равнобедренным
3. разносторонним

Треугольник, у которого все стороны равны, называется

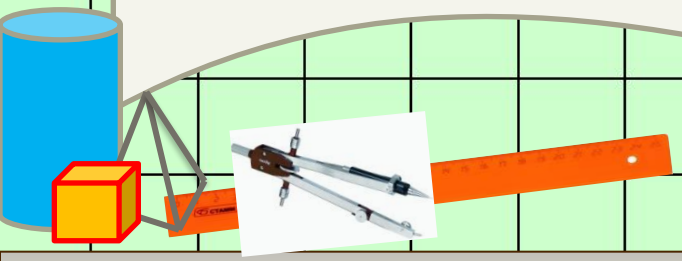

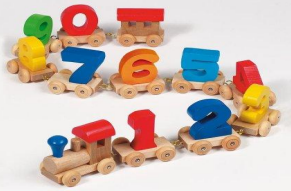

1. равносторонним
2. равнобедренным
3. разносторонним

Результаты тестирования

Оценка

Правильных ответов

Набранных баллов

Ошибки в выборе ответов на задания:

Всего заданий бал.

Снова

Выход

Затрачено времени