Урок математики
3 класс

«Решение задач»
(презентация)

Цель: закреплять умение решать задачи изученных видов, знание таблицы умножения и деления.

ПУТЕШЕСТВИЕ С ГЕРОЯМИ СКАЗКИ

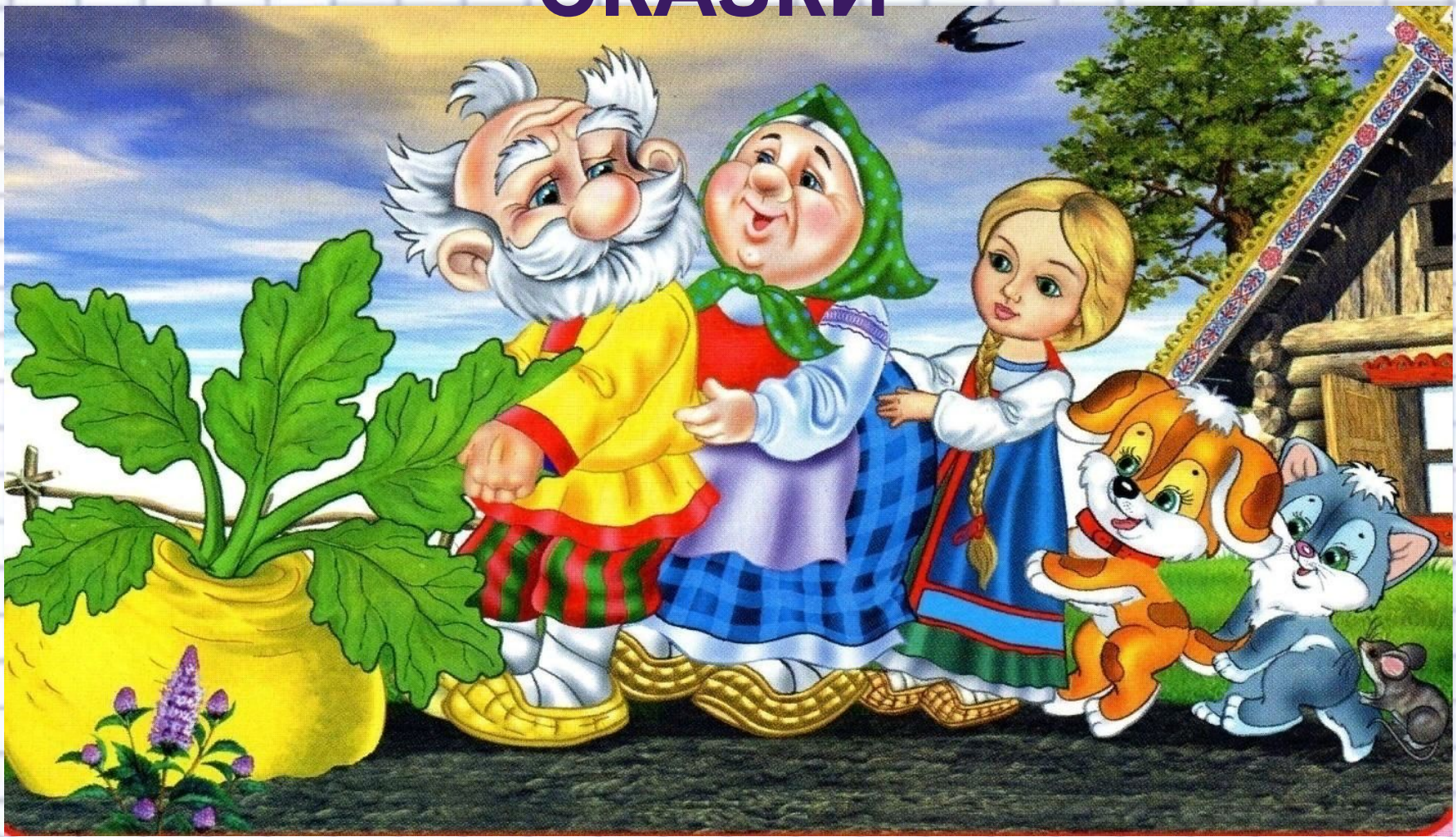

РАЗМИНКА

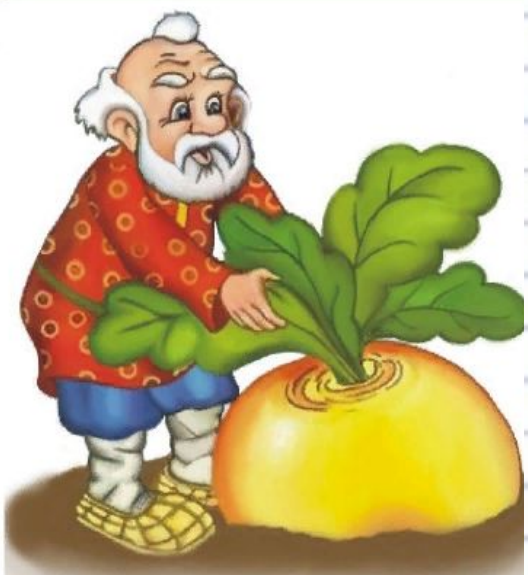

На двух полках лежало по 5 книг на каждой. С первой полки на вторую переложили 4 книги. На сколько книг стало больше на второй полке, чем на первой?

на 8 книг

ТЯНЕТ – ПОТЯНЕТ, А ВЫТЯНУТЬ НЕ МОЖЕТ

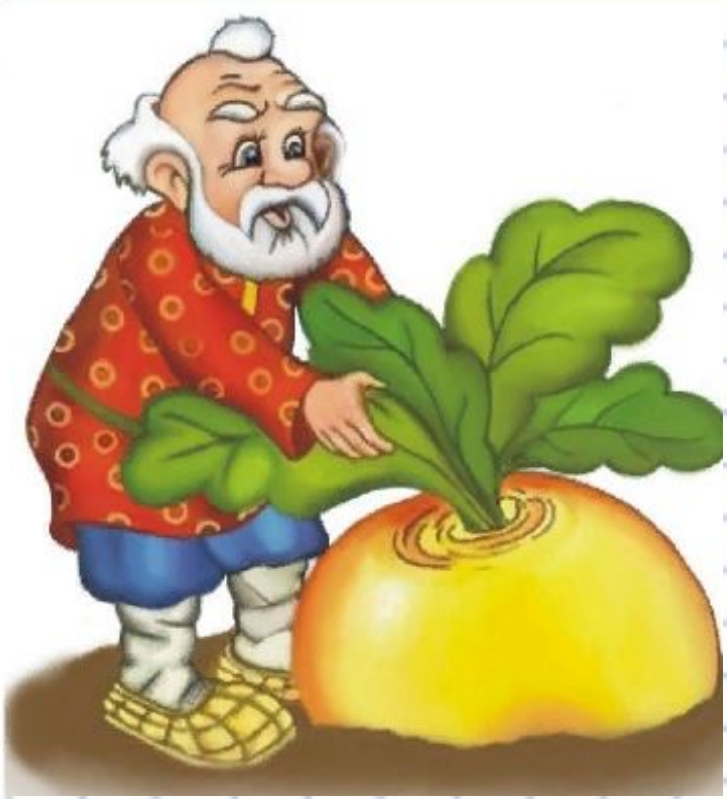

ПОЗВАЛ ДЕД БАБКУ

РАЗМИНКА

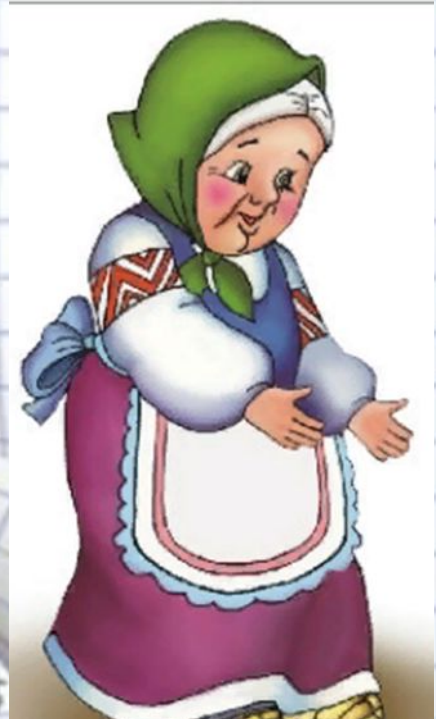

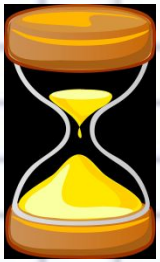

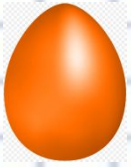

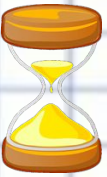

Имеются песочные часы на 3 минуты и на 7 минут. Надо опустить яйцо в кипящую воду ровно на 4 минуты. Как это сделать с помощью песочных часов?

Одновременно переворачиваешь часы, когда закончится 3 минут кидаешь яйца 7-3=4 минуты

ТЯНУТ – ПОТЯНУТ, А ВЫТЯНУТЬ НЕ МОГУТ

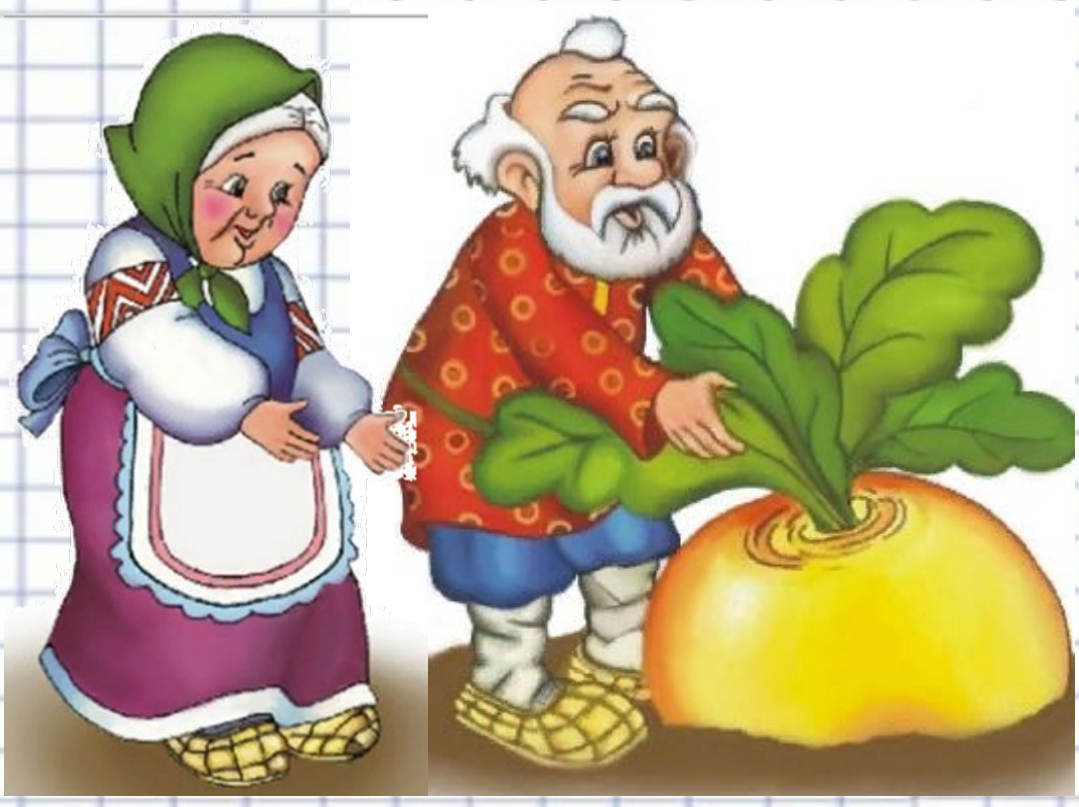

ПОЗВАЛА БАБКА ВНУЧКУ

ЗАДАЧА

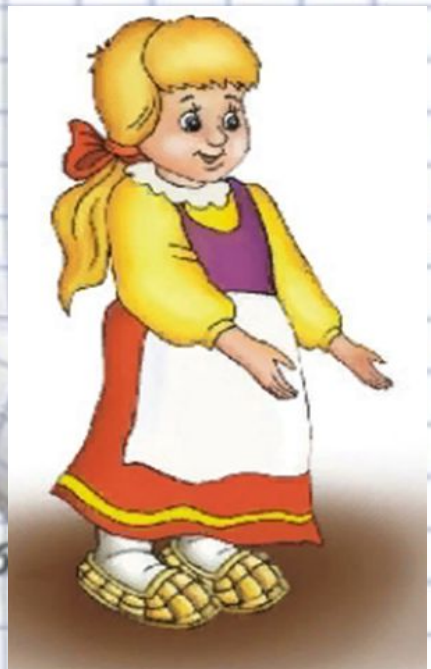

Внучка испекла 32 пирожка с капустой, а кексов — в 4 раза меньше. Сколько кексов испекла внучка?

32: 4 = 8 (к.)

Ответ: 8 кексов испекла внучка.

ТЯНУТ – ПОТЯНУТ, А ВЫТЯНУТЬ НЕ МОГУТ

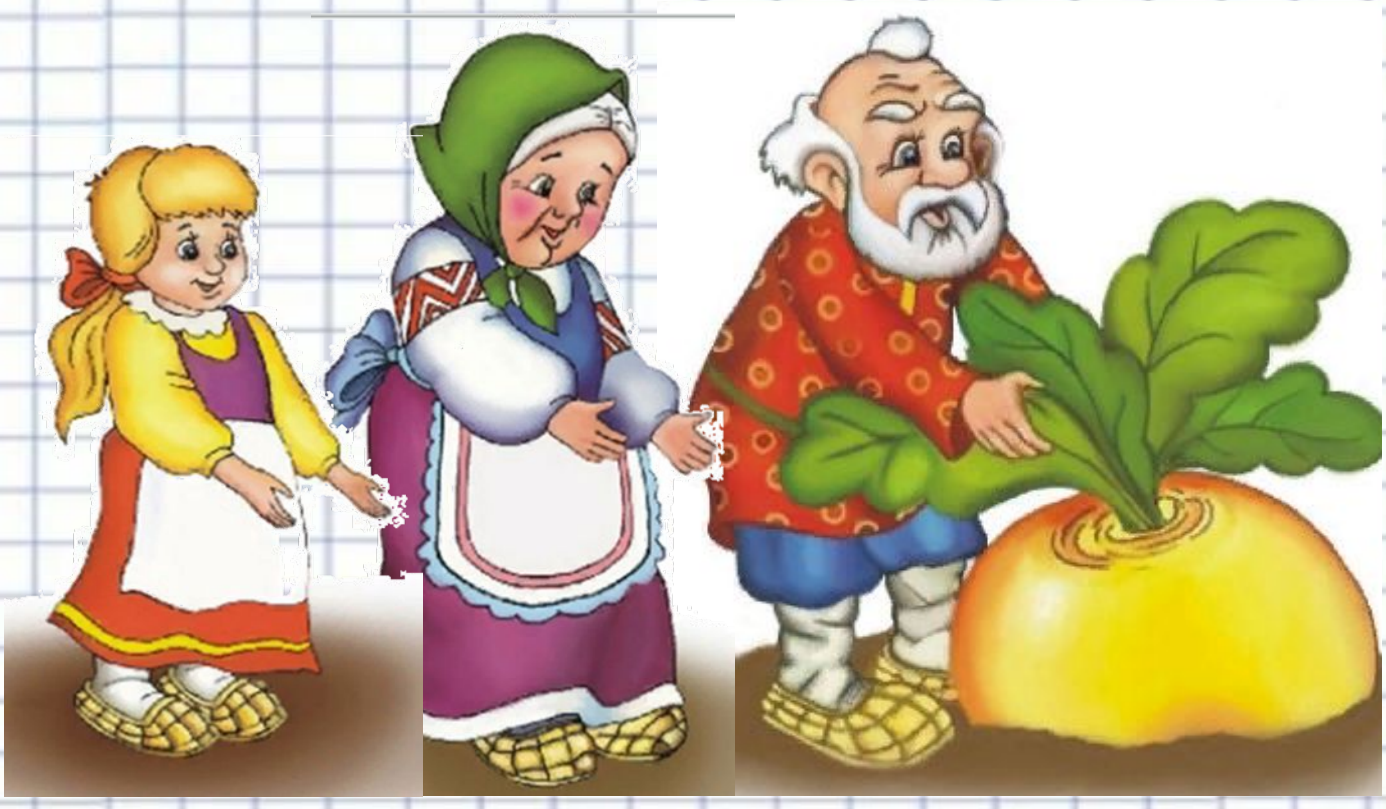

ПОЗВАЛА ВНУЧКА ЖУЧКУ

ЗАДАЧА

Бабушке 54 года, а внучке 6 лет. Во сколько раз внучка моложе бабушки?

54: 6 = 9 (раз)

Ответ: в 9 раз внучка моложе бабушки.

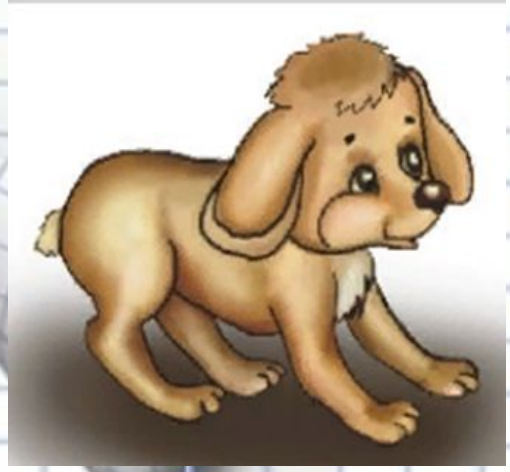

ТЯНУТ – ПОТЯНУТ, А ВЫТЯНУТЬ НЕ МОГУТ

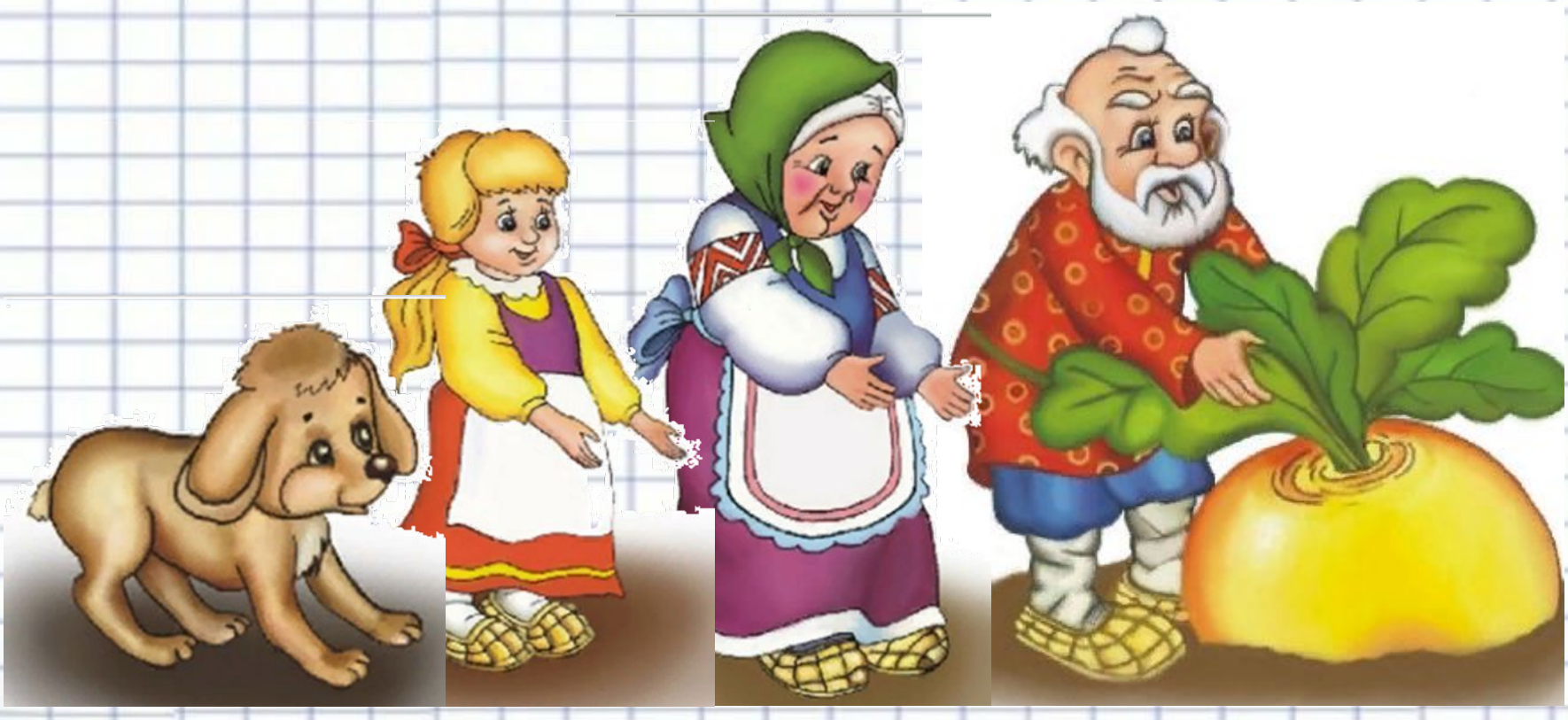

ПОЗВАЛА ЖУЧКА

КОШКУ

ЗАДАЧА

Бабушка разложила на 7 тарелок по 5 пирожков. Сколько пирожков было у бабушки?

5 х 7 = 35 (п.)

Ответ: 35 пирожков было у бабушки.

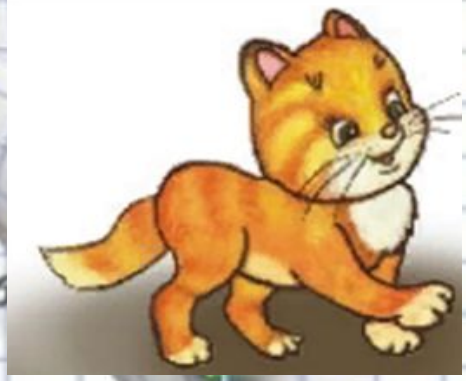

ТЯНУТ – ПОТЯНУТ, А ВЫТЯНУТЬ НЕ МОГУТ

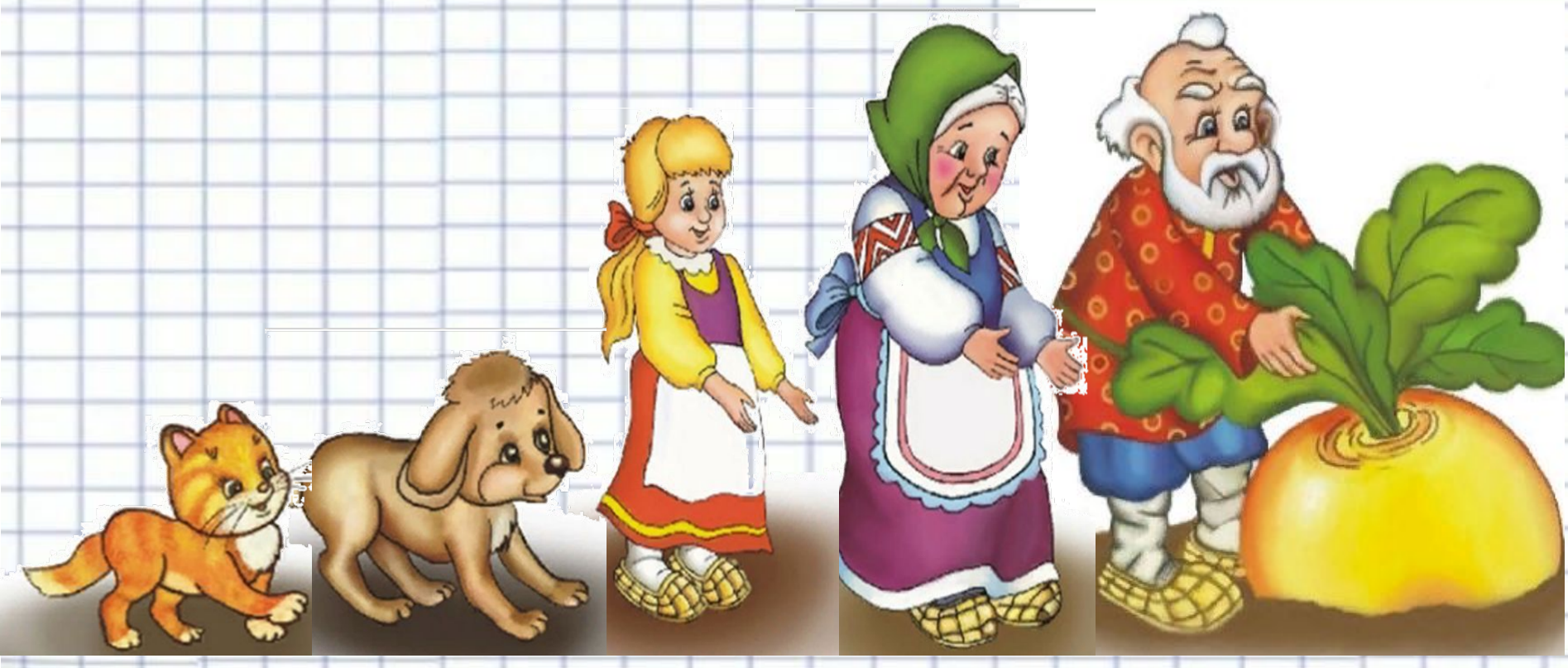

ПОЗВАЛА КОШКА МЫШКУ

ЗАДАЧА

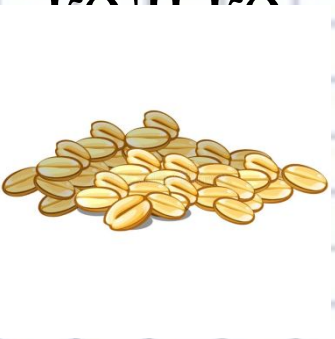

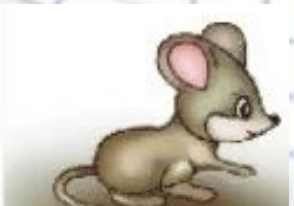

На тарелке у мышки лежало 12 зернышек. Она съела половину всех зернышек. Сколько зернышек съела мышка?

12 : 2 = 6 (з.)

Ответ: 6 зернышек съела мышка

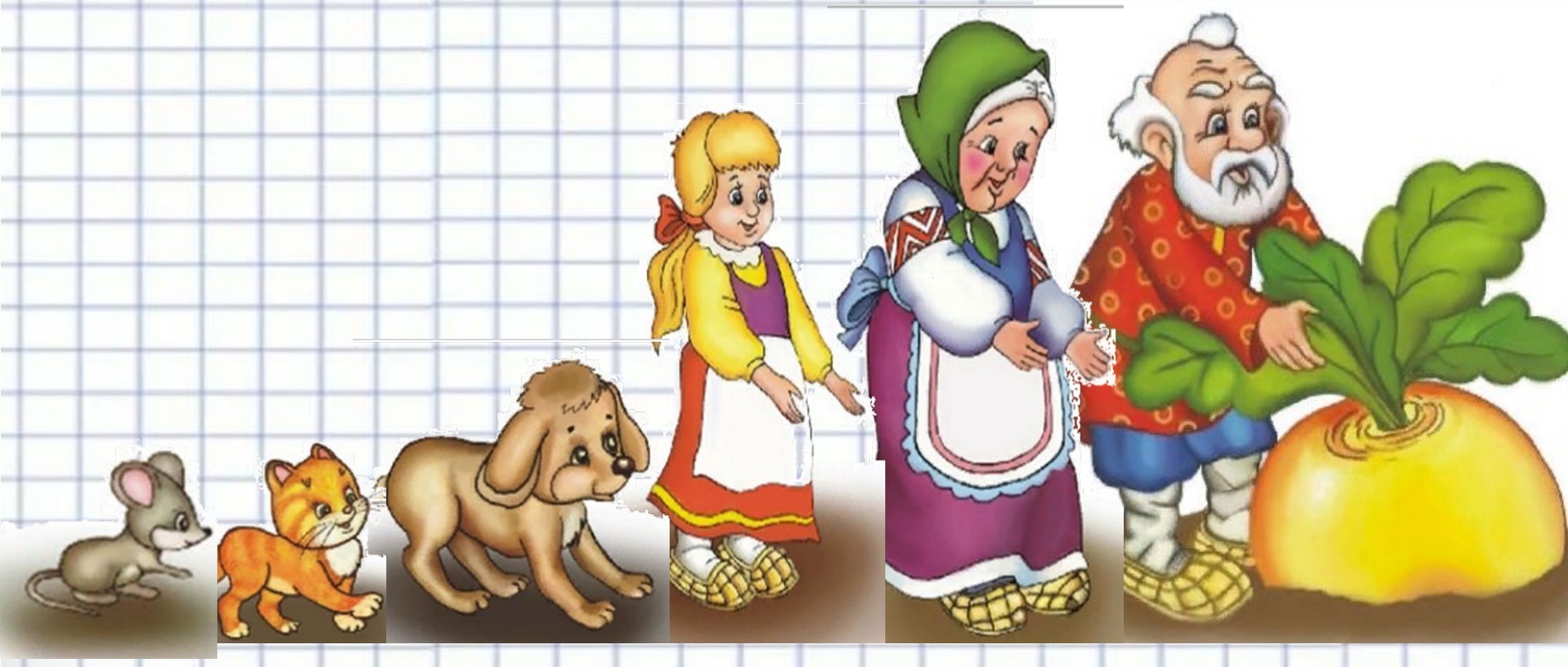

ТЯНУТ –
ПОТЯНУТ

ВЫТЯНУЛИ
РЕПКУ!!!

ИСТОЧНИКИ

https://kartinkin.com/uploads/posts/2020-11/1606686949_21-p-fon-dlya-prezentatsii-po-matematike-26.jpg - шаблон презентации
https://ds02.infourok.ru/uploads/ex/0f6f/00033036-15b4e4fb/img2.jpg - герои сказки
https://sklad.freeimg.ru/rsynced_images/hourglass-23654_1280.png - песочные часы
https://img2.freepng.ru/20180323/cuw/kisspng-sphere-circle-egg-peach-eggs-5ab4d1473ba6a4.3645617315217994952444.jpg - яйцо
https://thumbs.dreamstime.com/b/пригорошня-зерен-пшеницы-изолированных-на-белой-предпосылке-хлопья-123406491.jpg - зернышки