Сложение и вычитание отрезков

2 класс

Учитель начальных классов
Росс Ирина Борисовна

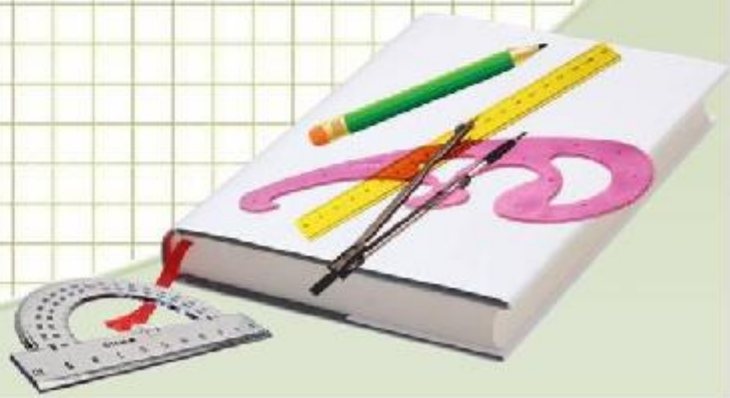

РАЗМИНКА

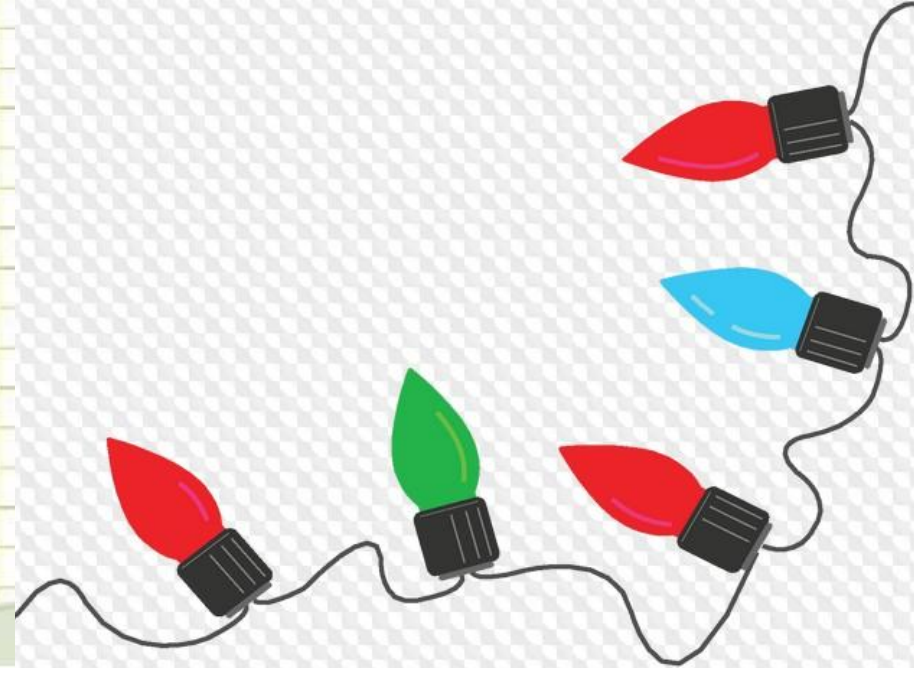

В гирлянде 5 красных лампочек, между каждыми двумя красными лампочками по 1 синей лампочке, между красными и синими лампочками по 1 зелёной лампочке. Сколько в гирлянде синих и сколько зелёных лампочек?

4 синих и 8 зелёных

РАЗМИНКА

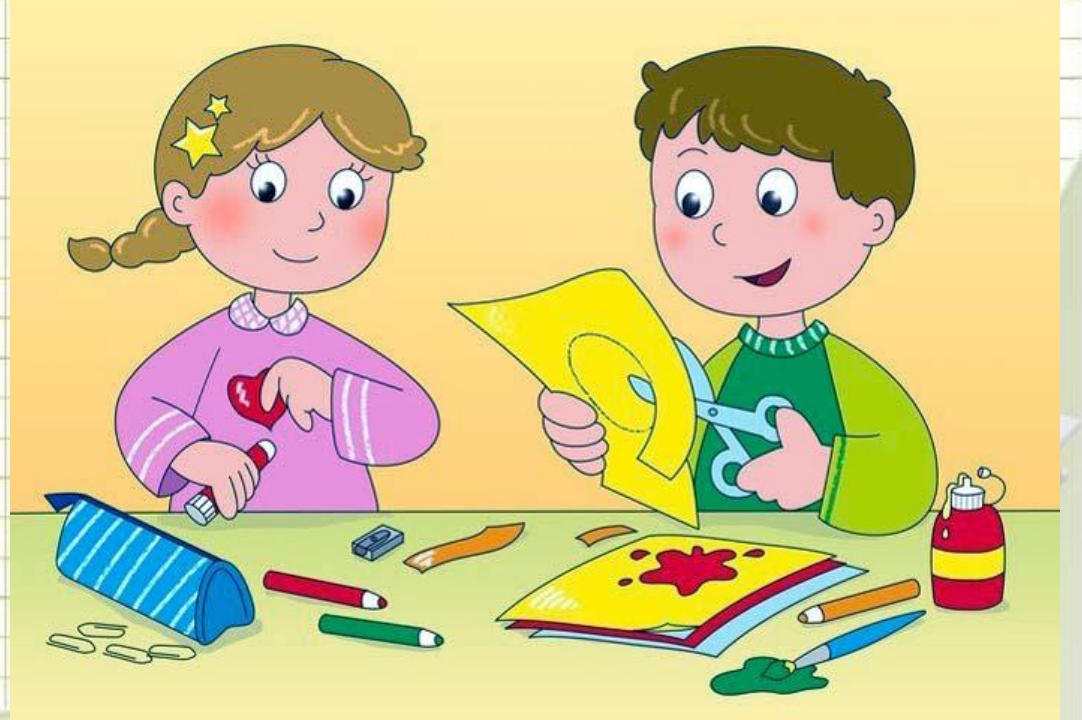

Даша за 1 день делает 2 поделки, а Костя – 1 поделку. За сколько дней они вместе сделают 12 поделок? Сколько из этих поделок сделает Даша?

за 4 дня

8 поделок сделает Даша

РАЗМИНКА

В каждой тройке чисел расположение чисел подчинено определённой закономерности. Найди общее правило для всех троек чисел. 21 18 3 38 35 20 25 22 7

21 18 3 38 35 20 25 22 7

Сначала число уменьшили на 3,
а затем уменьшили на 15

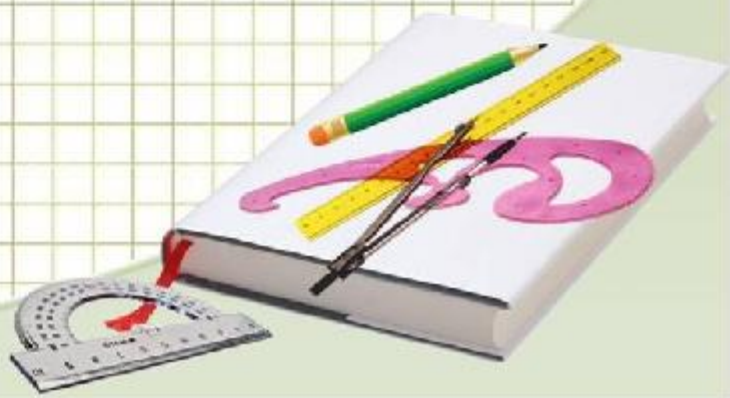

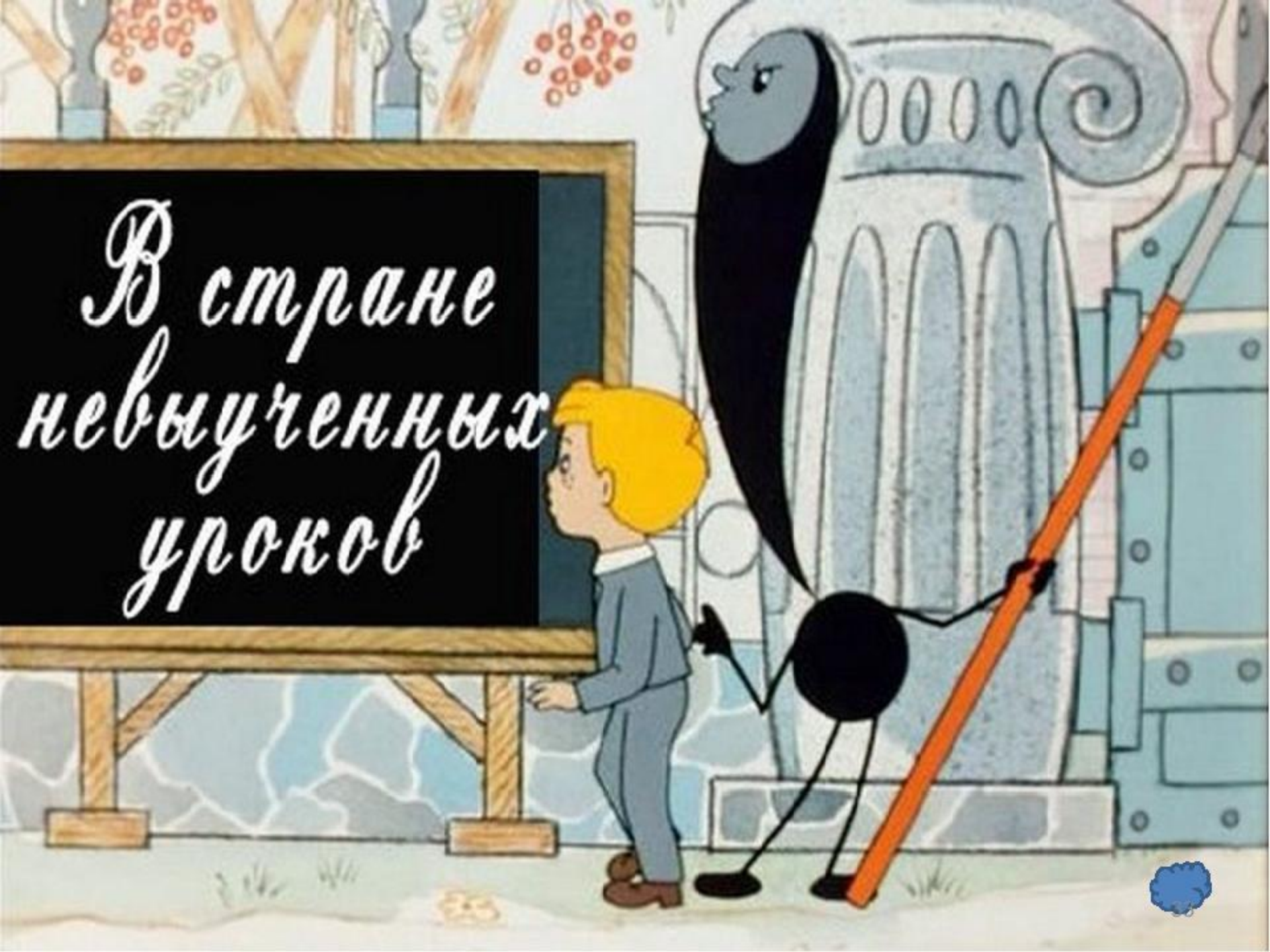
В стране невыученных уроков

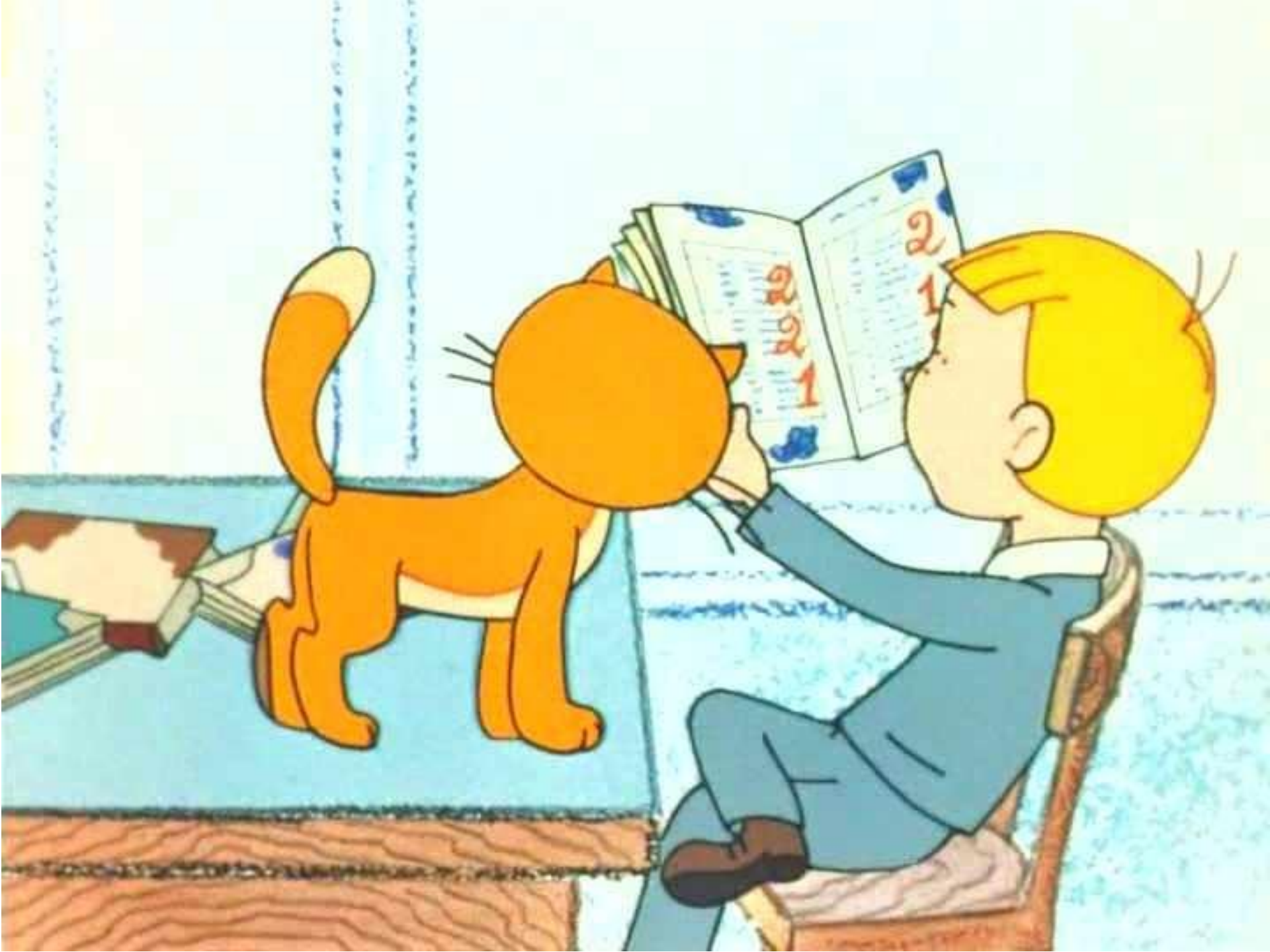

УСТНЫЙ СЧЕТ

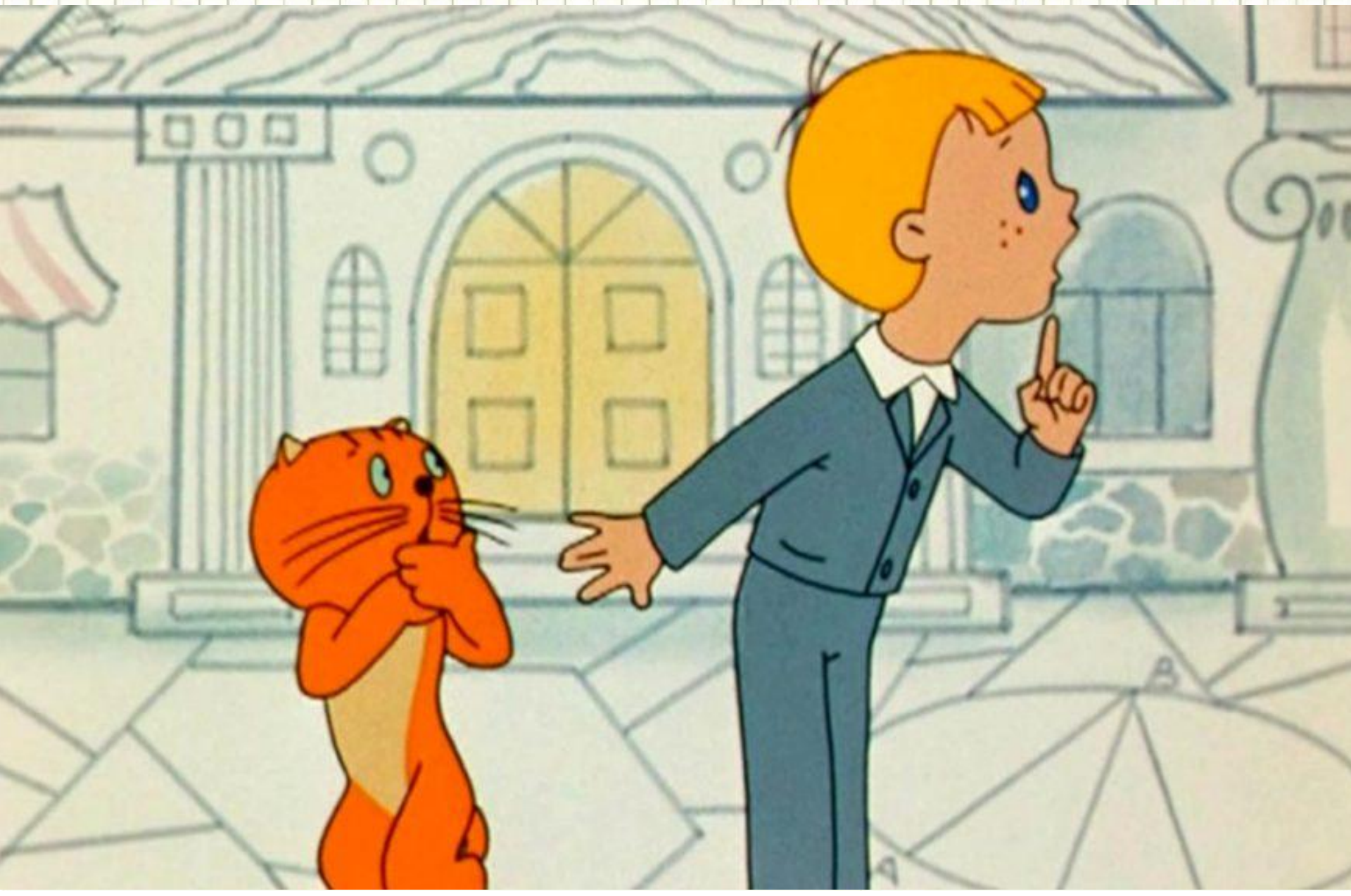

НАЗОВИ ФИГУРЫ

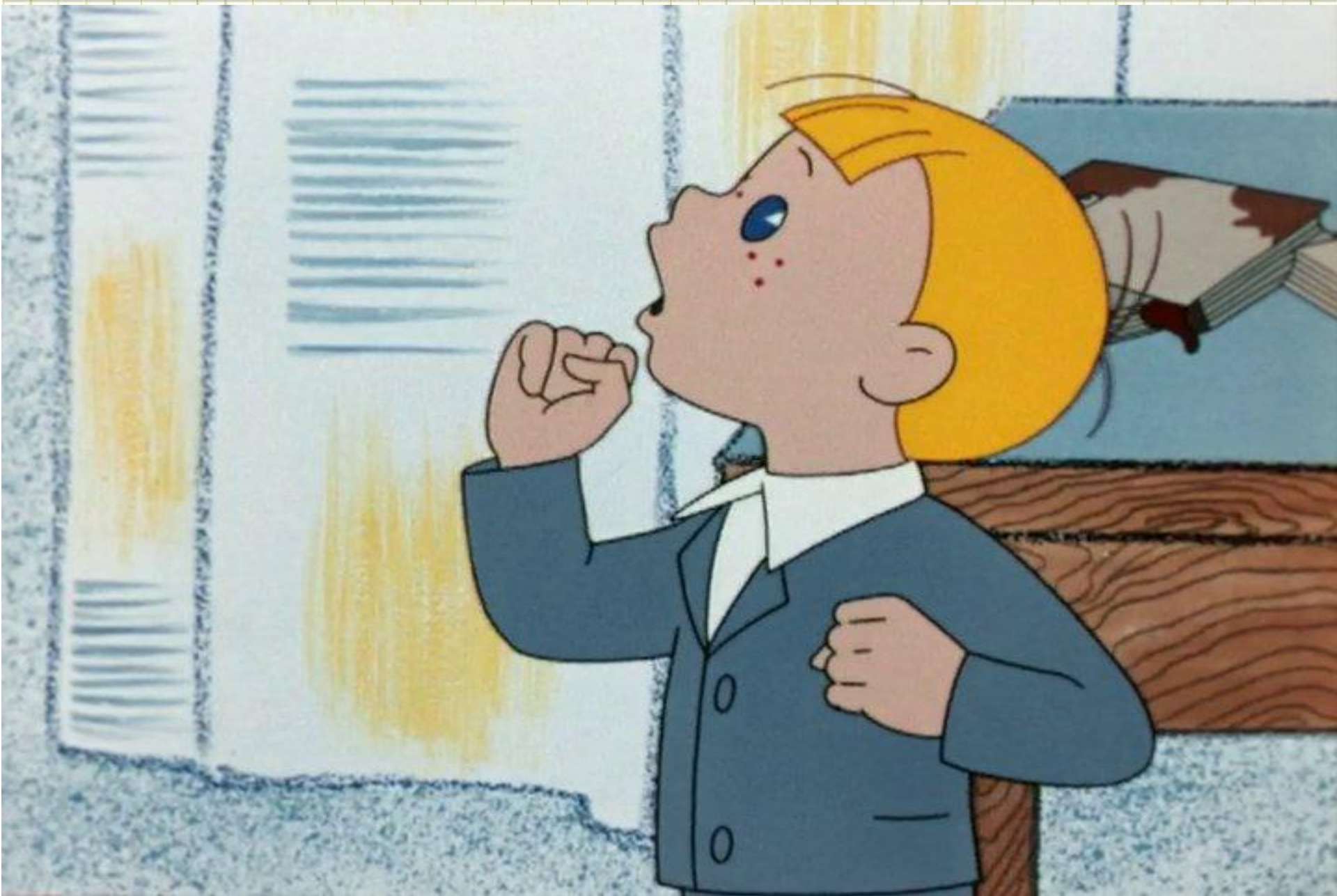

СКОЛЬКО ОТРЕЗКОВ?

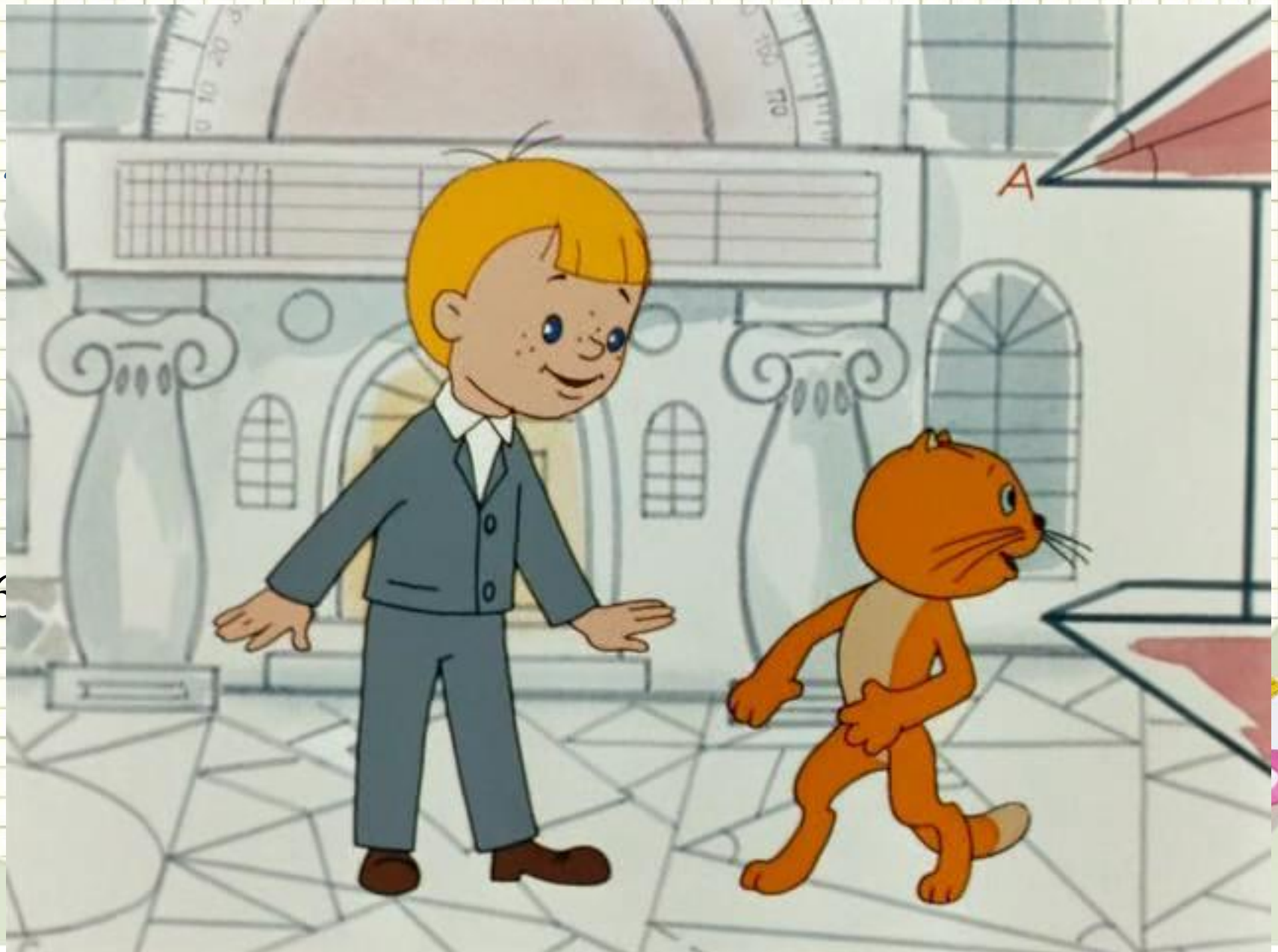

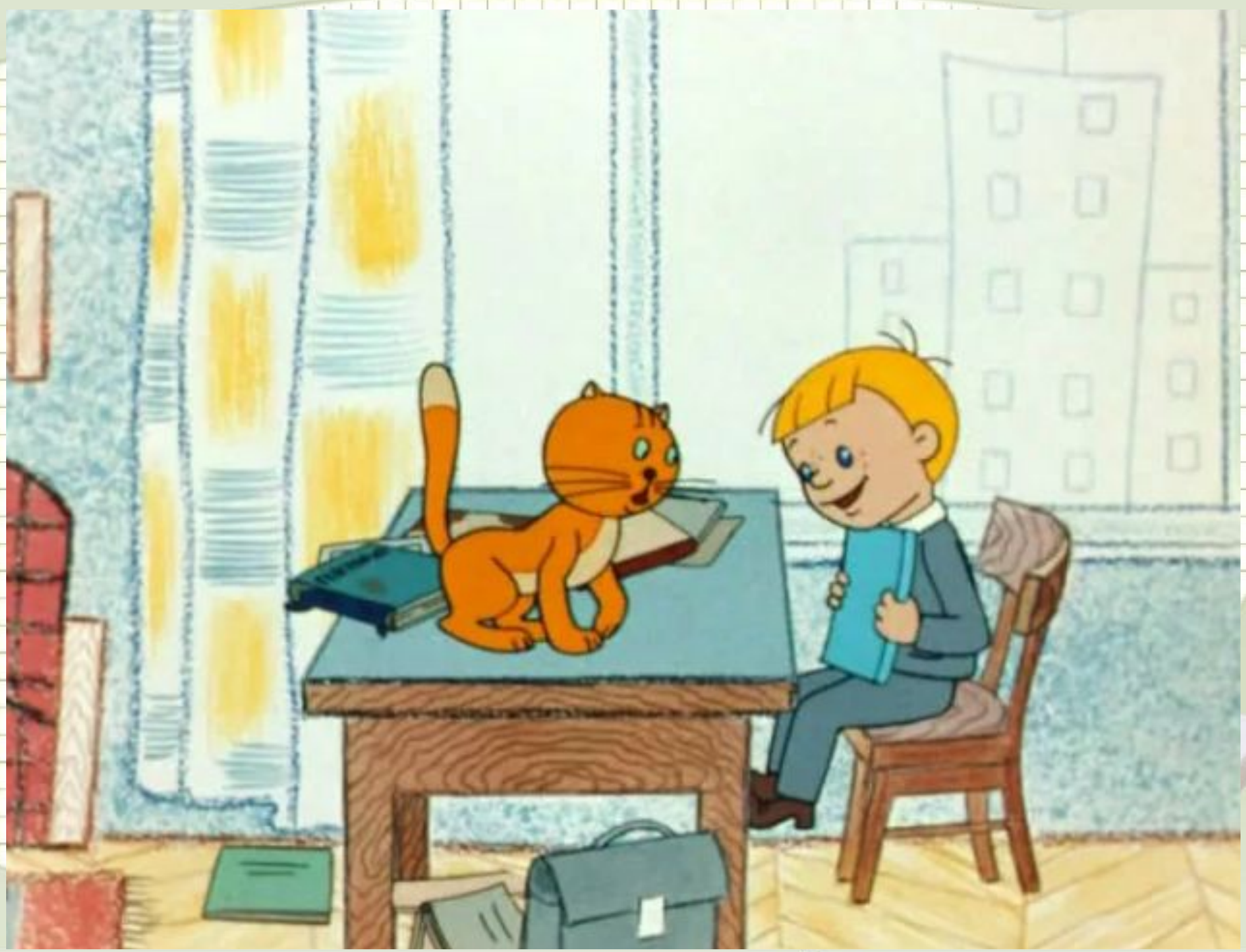

РАБОТА С УЧЕБНИКОМ

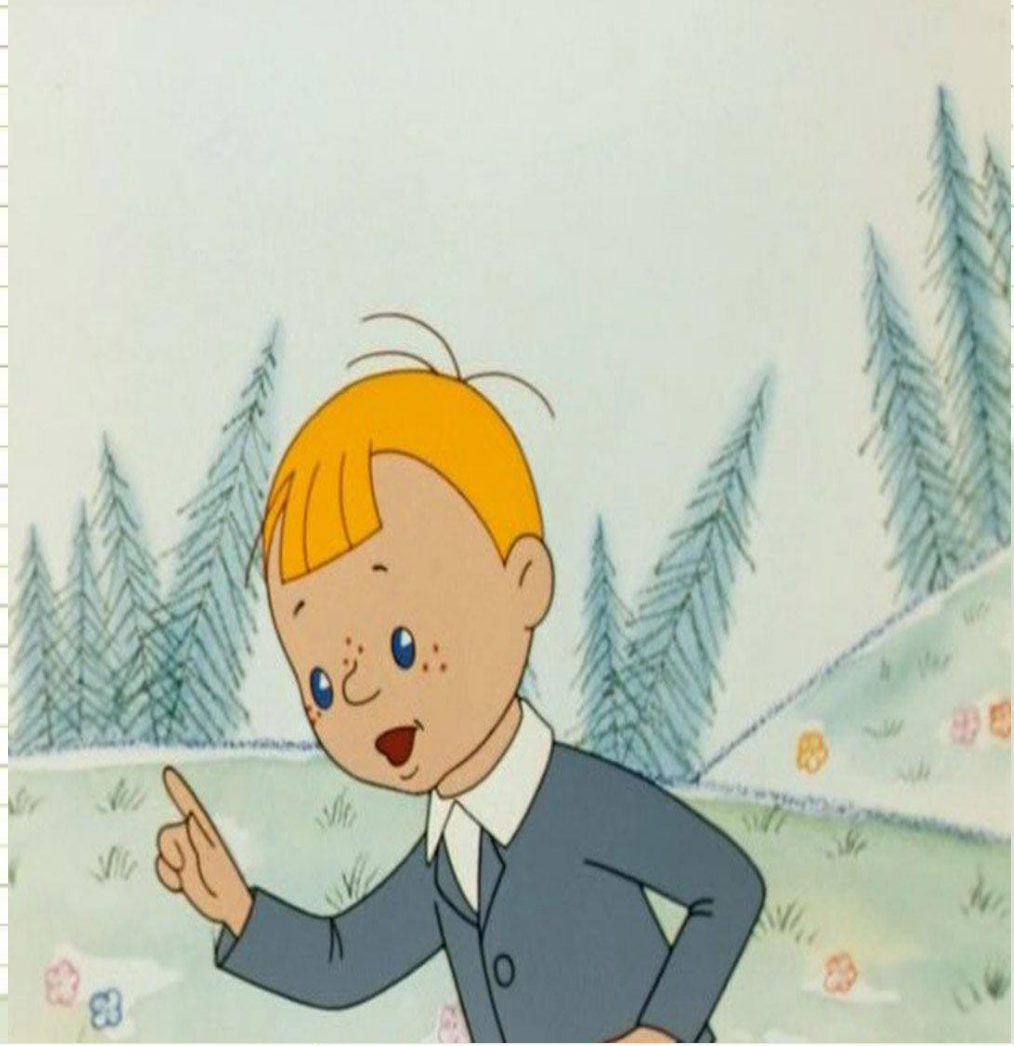

стр.27 , № 4, № 6

ИСТОЧНИКИ

https://static.my-shop.ru/product/pdf/243/2423948.pdf
https://photoshop-kopona.com/uploads/posts/2019-11/1573462718_fairy-lights-1.jpg
https://vscolu.ru/wp-content/uploads/2017/10/applikacya-v-det-sadu-259475-3622-7942.jpg
https://www.comboplayer.ru/static/video_images/8b1/d15/8b1d1583a7e7f7f3.jpg
https://afishanovgorod.ru/wp-content/uploads/2018/07/в-стране-невыученных-уроков-870x560.jpg
https://afishanovgorod.ru/wp-content/uploads/2018/07/в-стране-невыученных-уроков-870x560.jpg

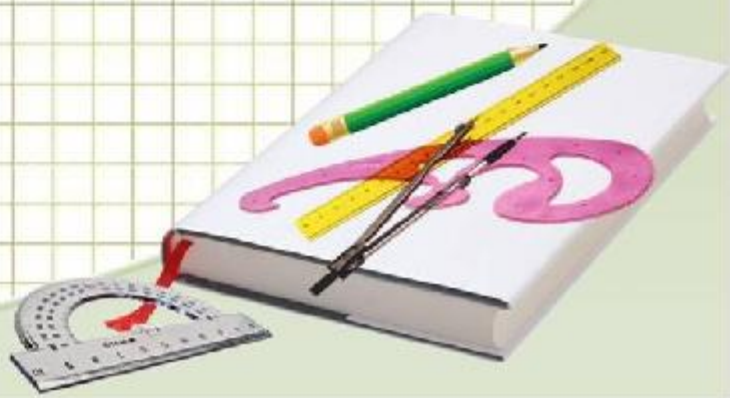