МАТЕМАТИКА

Число и цифра 10.

Реши примеры.

Космонавтом хочешь стать?
Научись писать, решать.
Кто примеры все решит –
На ракете улетит.

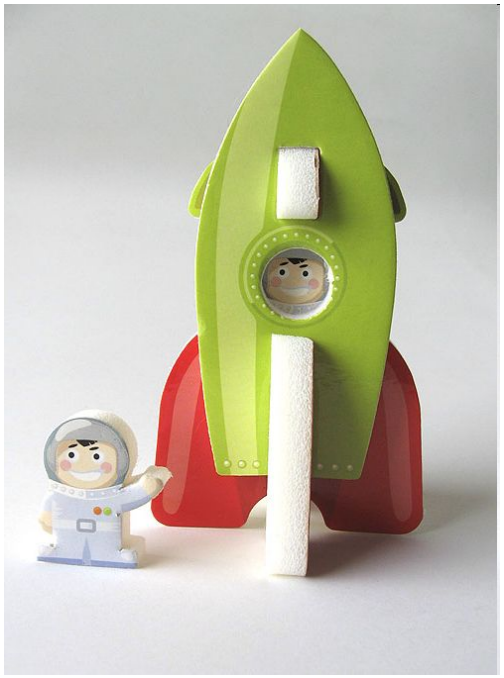

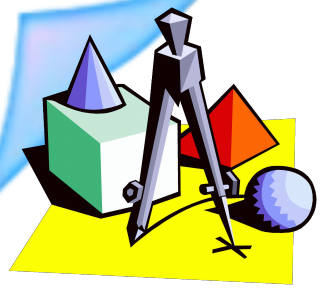

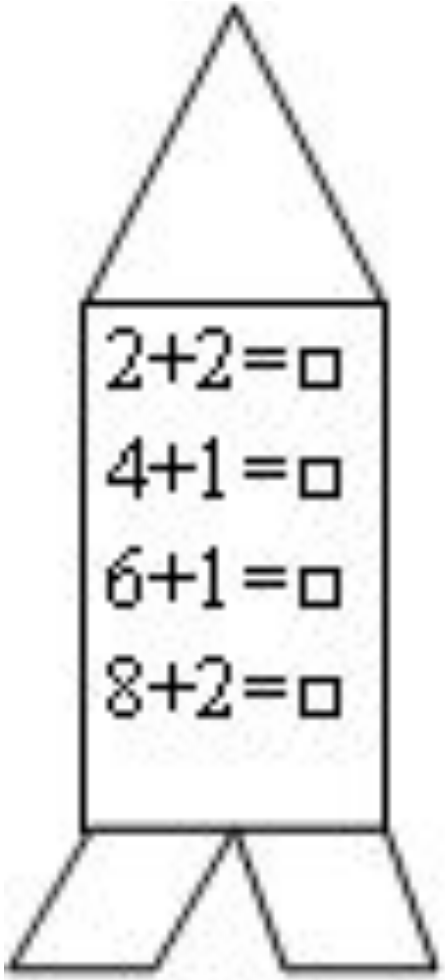
2+2=□
4+1=□
6+1=□
8+2=□

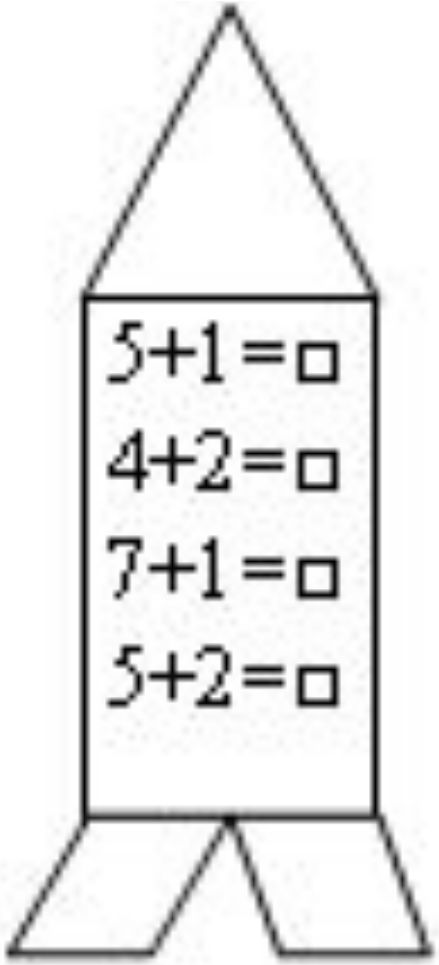
5+1=□
4+2=□
7+1=□
5+2=□

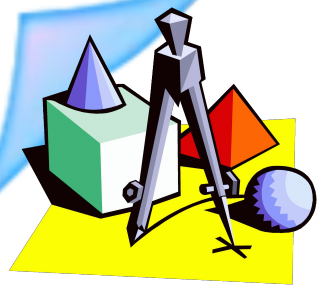

Напиши цифры!

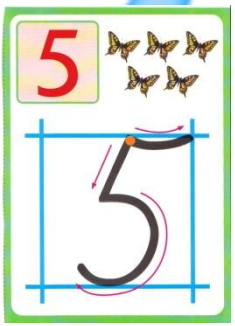

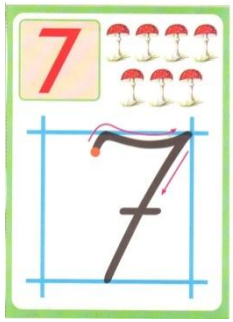

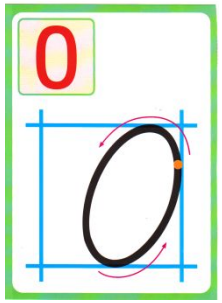

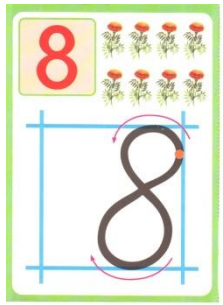

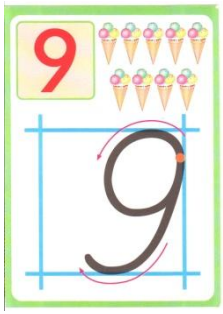

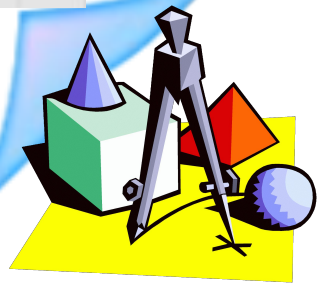

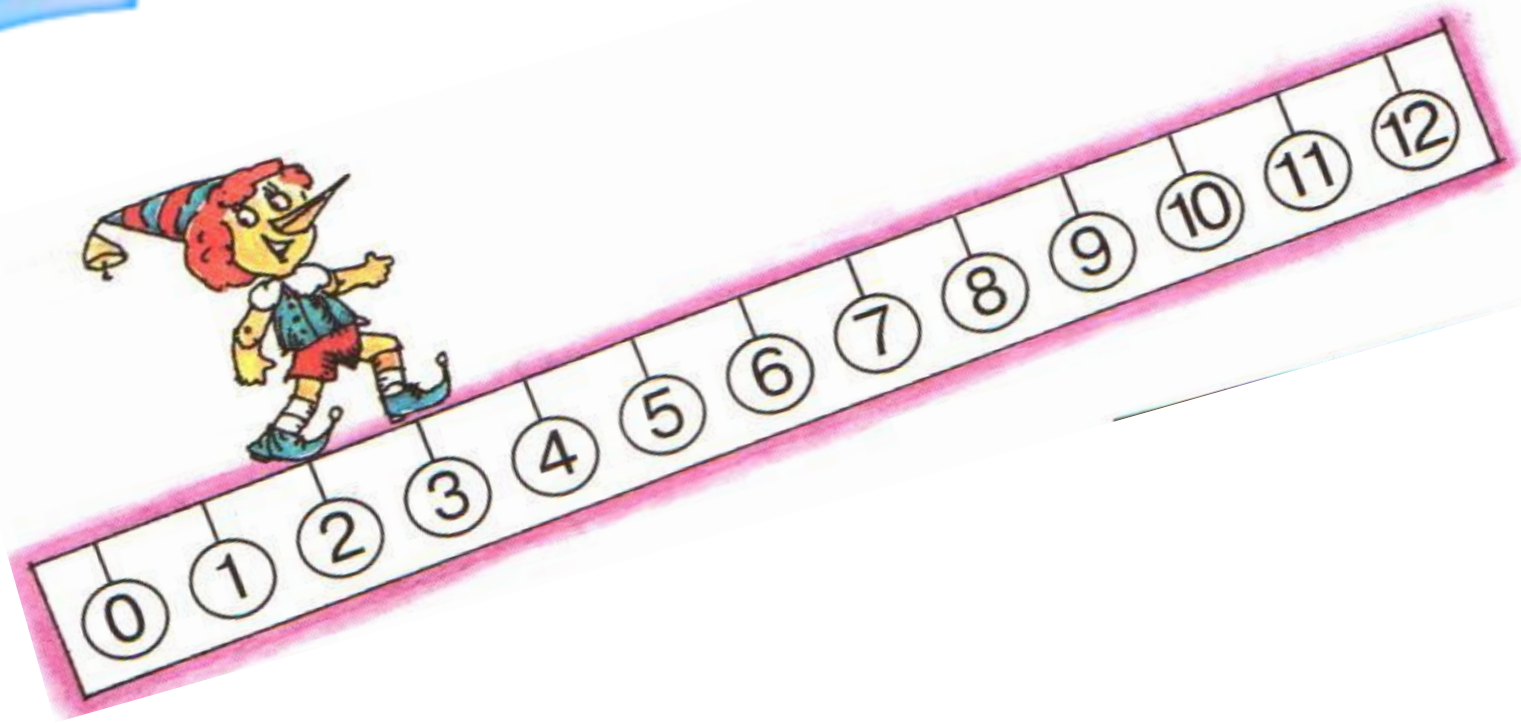
0
1
2
3
4
5
6
7
8
9
10
11
12

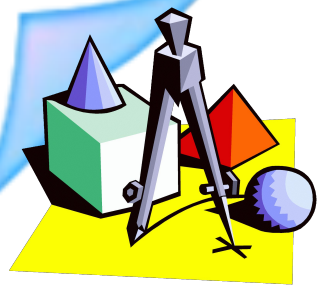

Раз, два, три, четыре,
пять,
Все умеем мы считать.
Отдыхать умеем тоже –
Руки за спину положим,
Голову поднимем выше
И легко-легко подышим
Подтянитесь на носочка
столько раз,
Ровно столько, сколько
пальцев на руках у вас.

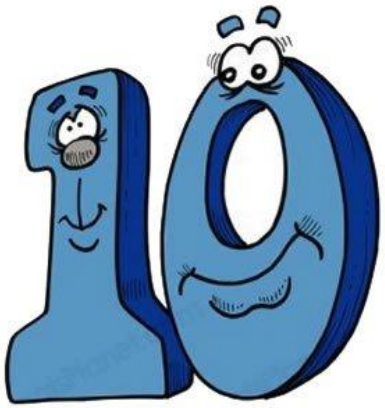

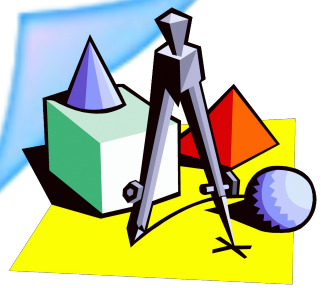

10

9	1
8	2
7	3
6	4
5	5

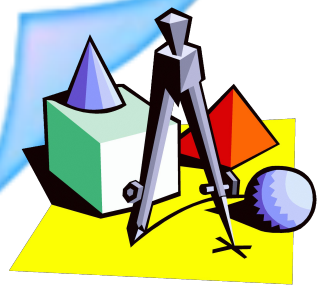

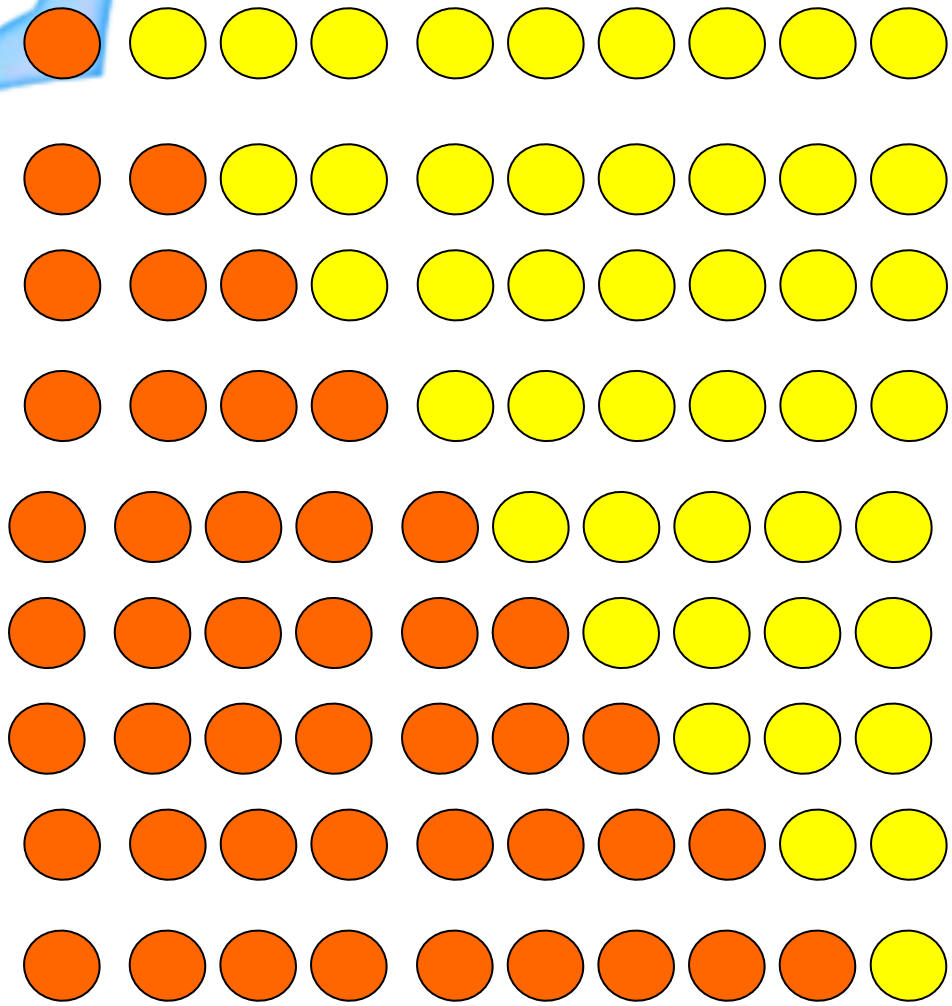

1+9=10

2+8=10

3+7=10

4+6=10

5+5=10

6+4=10

7+3=10

8+2=10

9+1=10

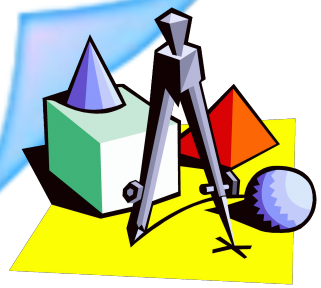

Дорисуй фишки. Дополни записи.

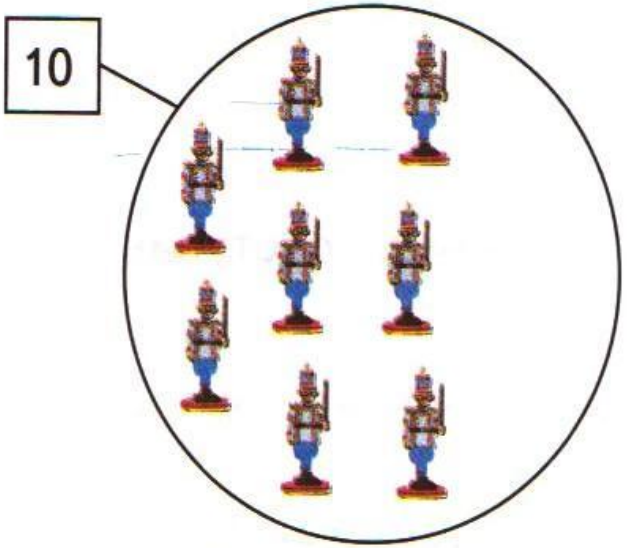

8 + ☐ = 10

10 = 8 + ☐

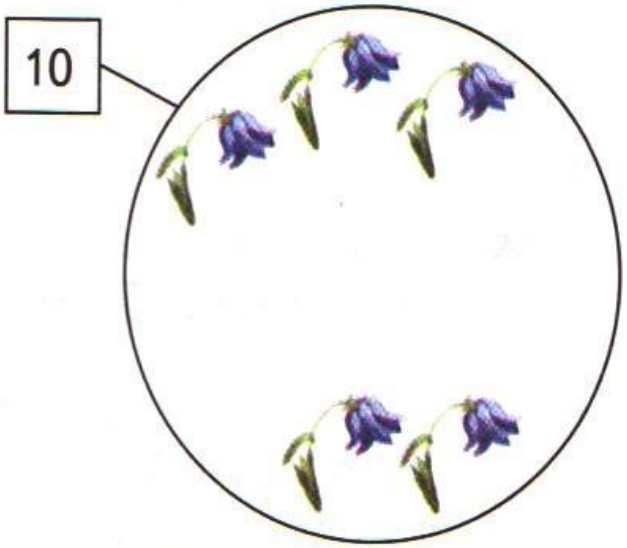

5 + ☐ = 10

10 = ☐ + ☐

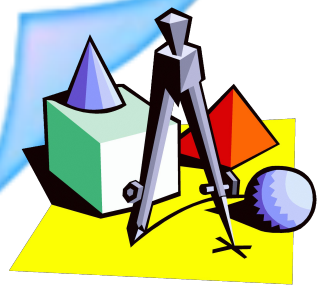

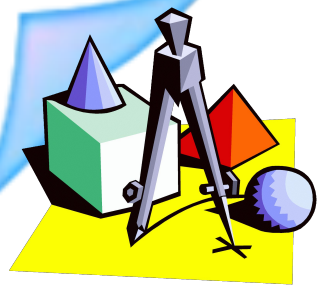

Вычисли. Соедини линиями примеры с одинаковыми ответами.

6 + 2 = 8	5 + 4 =	5 + 1 =
6 + 1 =	7 − 1 =	9 − 1 = 8
4 + 2 =	7 + 1 = 8	8 + 1 =
7 + 2 =	9 − 2 =	5 + 2 =