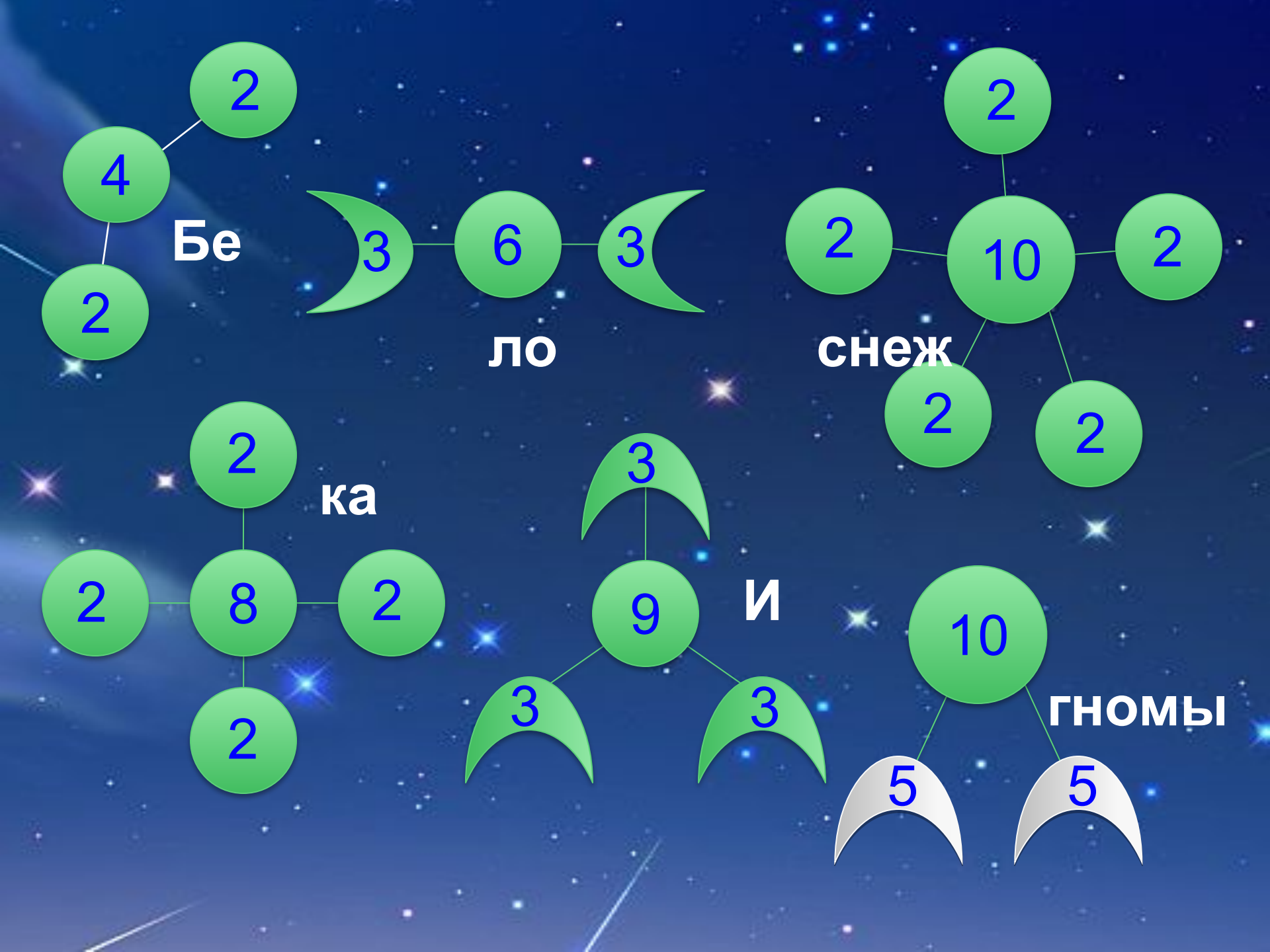

27 23 19 15 11 7 3

2
4
Бе
2
3
6
3
ло
2
2
10
2
снеж
2
2
2
ка
2
8
2
2
3
9
и
3
3
10
гномы
5
5

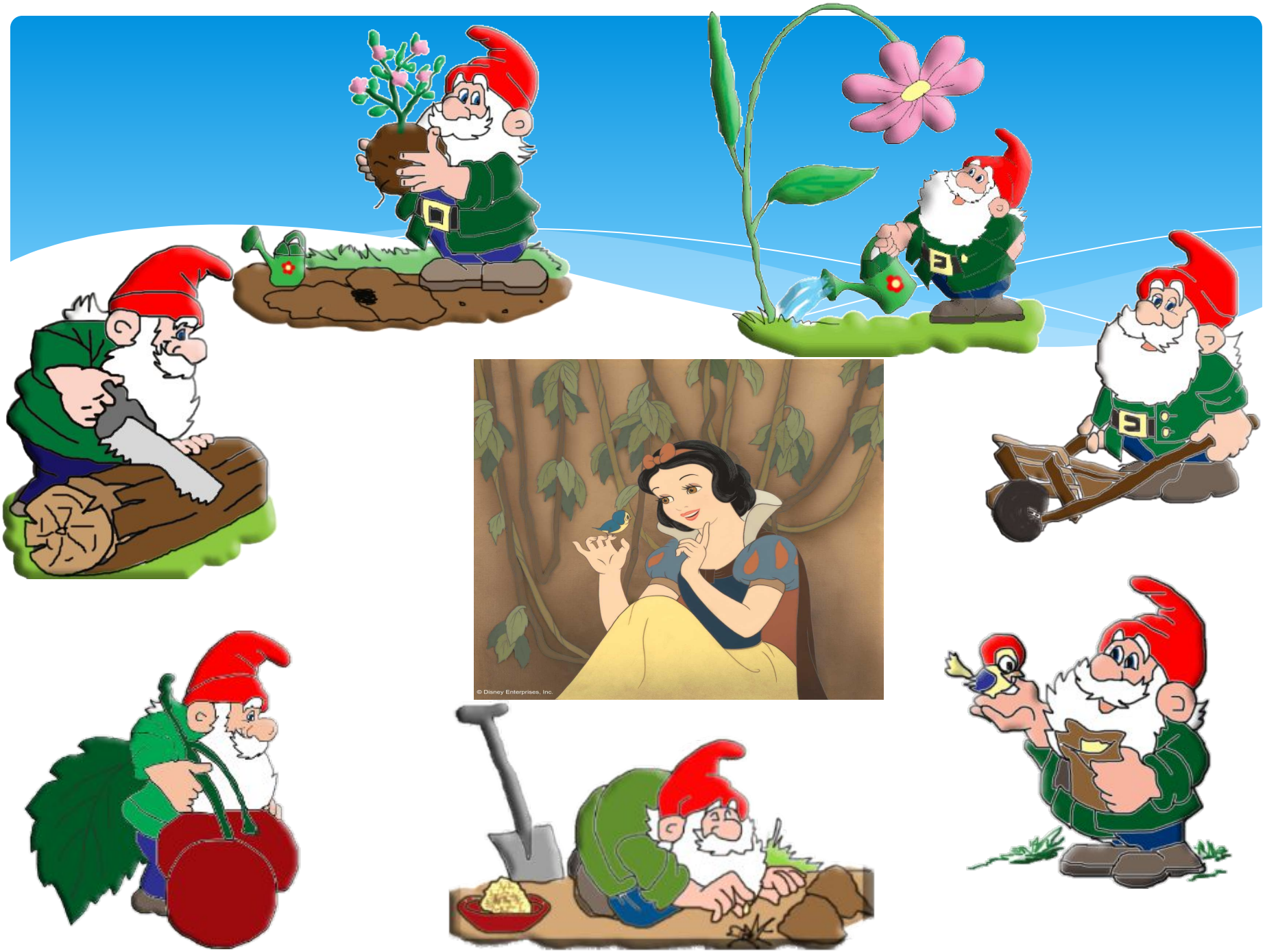
© Disney Enterprises, Inc.

* Сколько всего цветов?

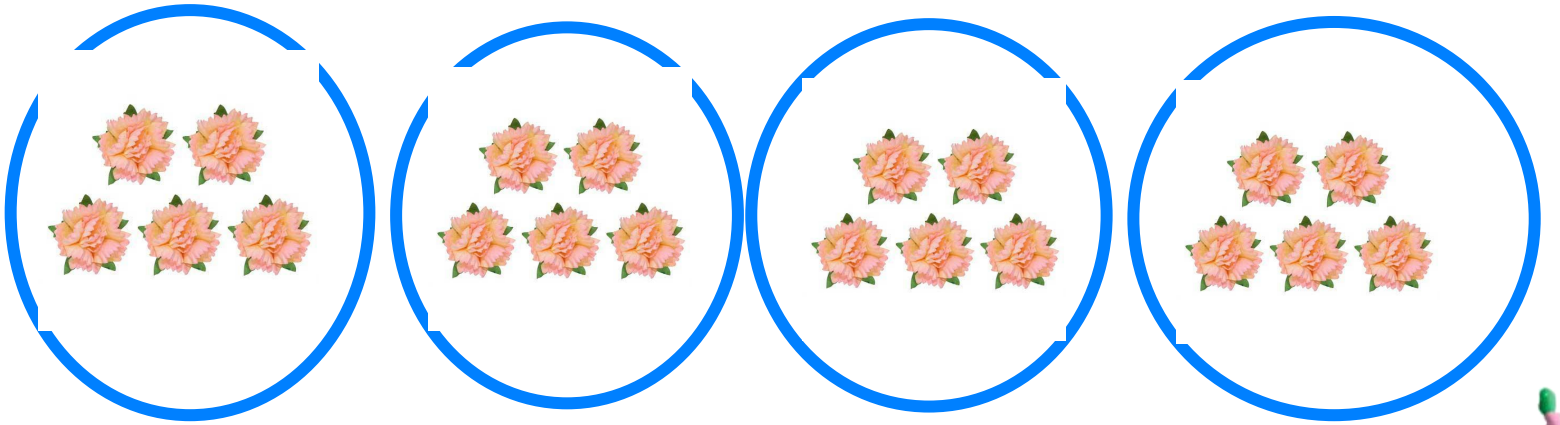

5 + 5+ 5+ 5 = 20 (ц.)

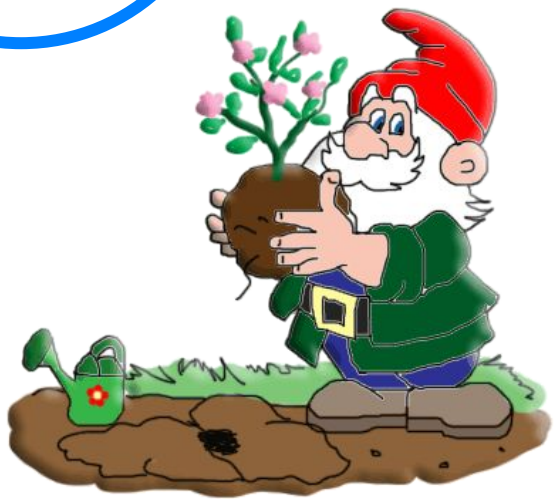

Совет Белоснежки

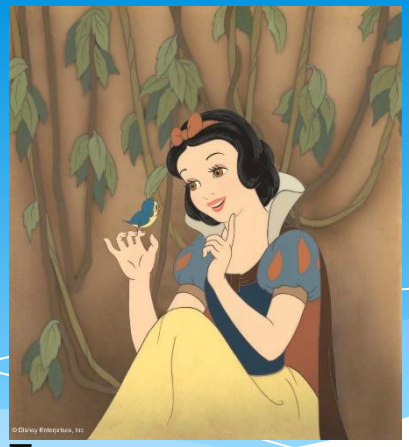

Чтобы записать **сумму одинаковых слагаемых**, удобнее использовать **умножение.**

Умножение. Знак действия умножения.

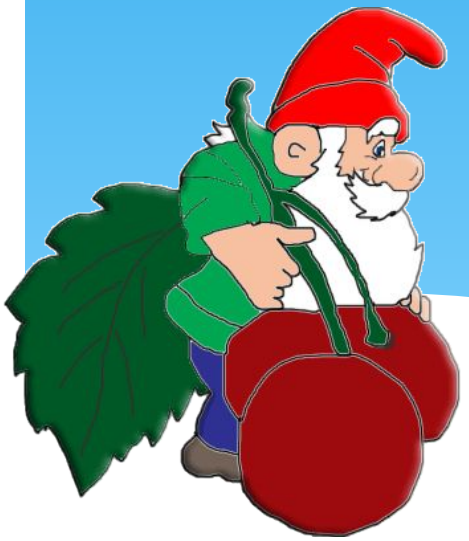

-Замените умножением

5+6+7+8+9= 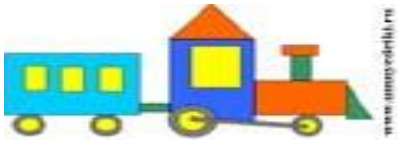

7+7-7-7+7-7= 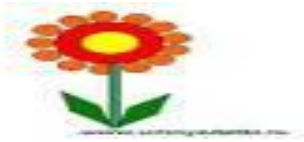

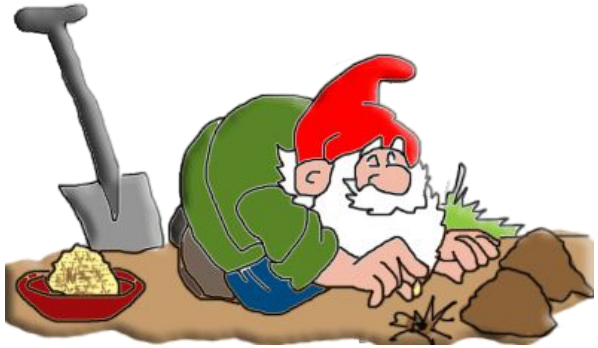

Работа в группах

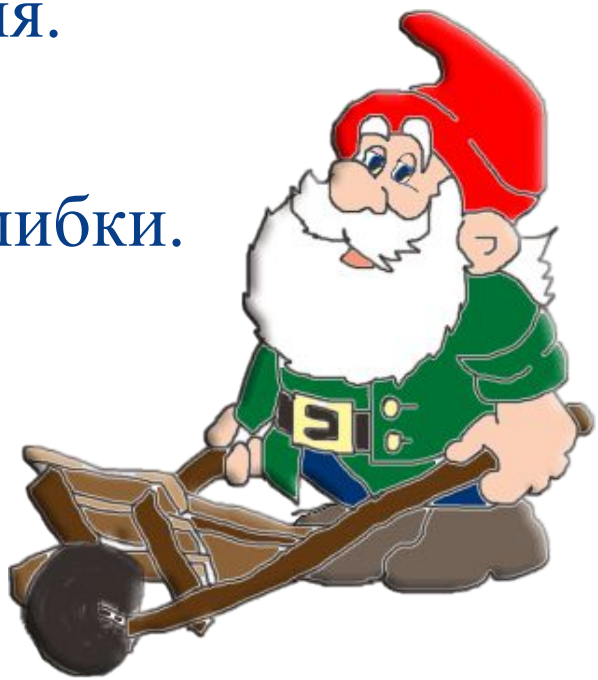

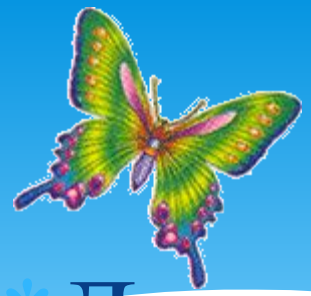

1)Придумай 2 примера на сложение одинаковых слагаемых.

2)Поменяйтесь с соседней группой.

3)Запиши суммы в виде произведения.

4)Верни карточку группе.

5)Проверьте. Оцените. Исправьте ошибки.

$$6+6+6=6*3$$

$$4+4+4+4=4*4$$

Белоснежка

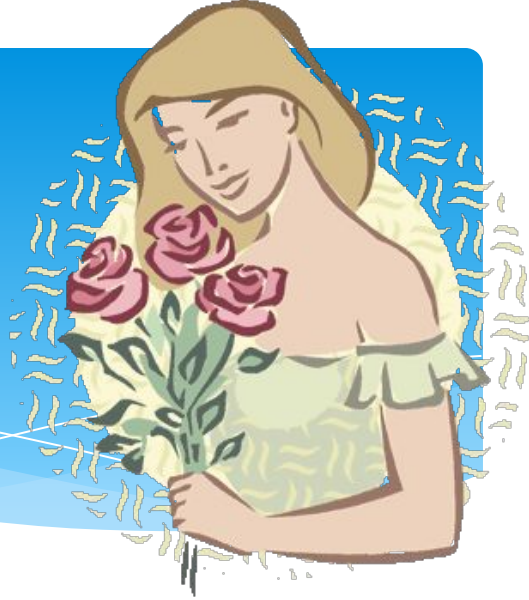

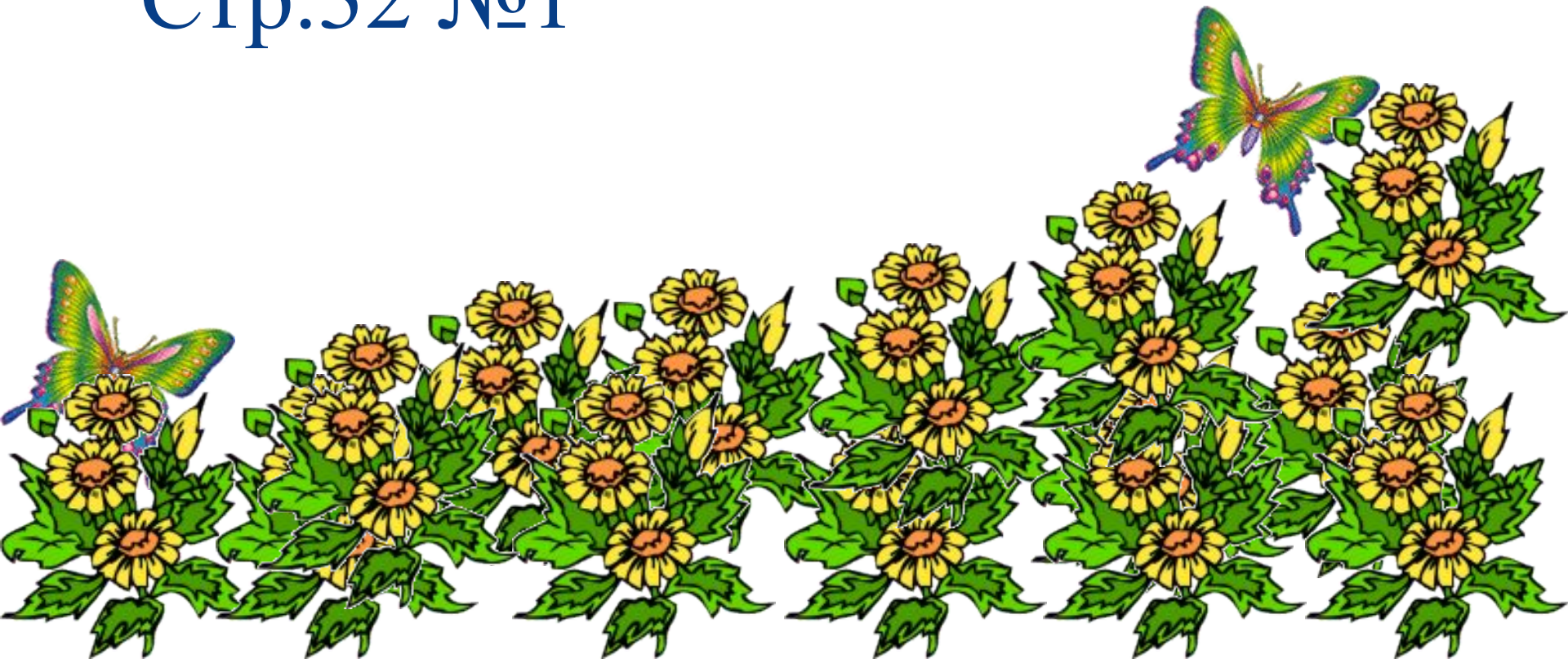

* Домашнее задание

* Стр.32 №1

Спасибо за урок!

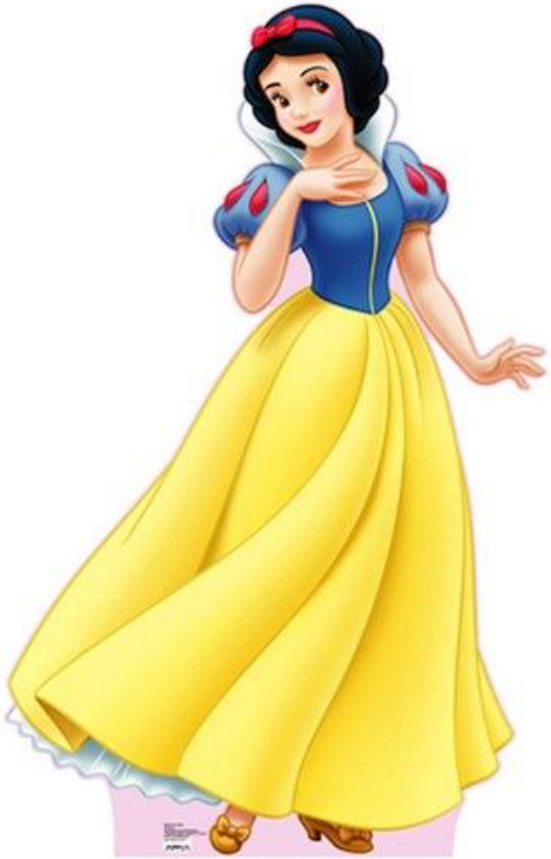

Молодцы!