В государстве Z установлен демократический политический режим,
а в государстве Y – тоталитарный. Сравните эти два политических режима.
Выберите и запишите в первую колонку таблицы порядковые номера черт
сходства, а во вторую колонку – порядковые номера черт различия.

1) пресечение нарушений общественного порядка
2) наличие органов исполнительной власти
3) свободные выборы на альтернативной основе
4) вынесение приговоров внесудебными органами

Ответ:

Черты сходства	Черты различия

Установите соответствие между правами (свободами) человека и группами прав (свобод), к которым они относятся: к каждому элементу первого столбца подберите соответствующий элемент из второго столбца.

ПРАВА (СВОБОДЫ) ЧЕЛОВЕКА ГРУППЫ ПРАВ (СВОБОД)

А) право на охрану здоровья и медицинскую помощь

Б) защита от произвольного вмешательства в личную жизнь

В) право на защиту чести и достоинства

Г) право на свободу мирных собраний и ассоциаций

Д) право на жизнь

А	Б	В	Г	Д

1) гражданские (личные)
2) политические
3) социальные

Запишите в таблицу выбранные цифры под соответствующими буквами.

Прочитайте текст. Проанализируйте статистические данные
и выполните задания 23, 24.

В стране Z был проведён опрос общественного мнения. Гражданам,
участвующим в опросе, был задан вопрос: «Какой способ увеличения производительности труда Вы считаете наиболее эффективным?».

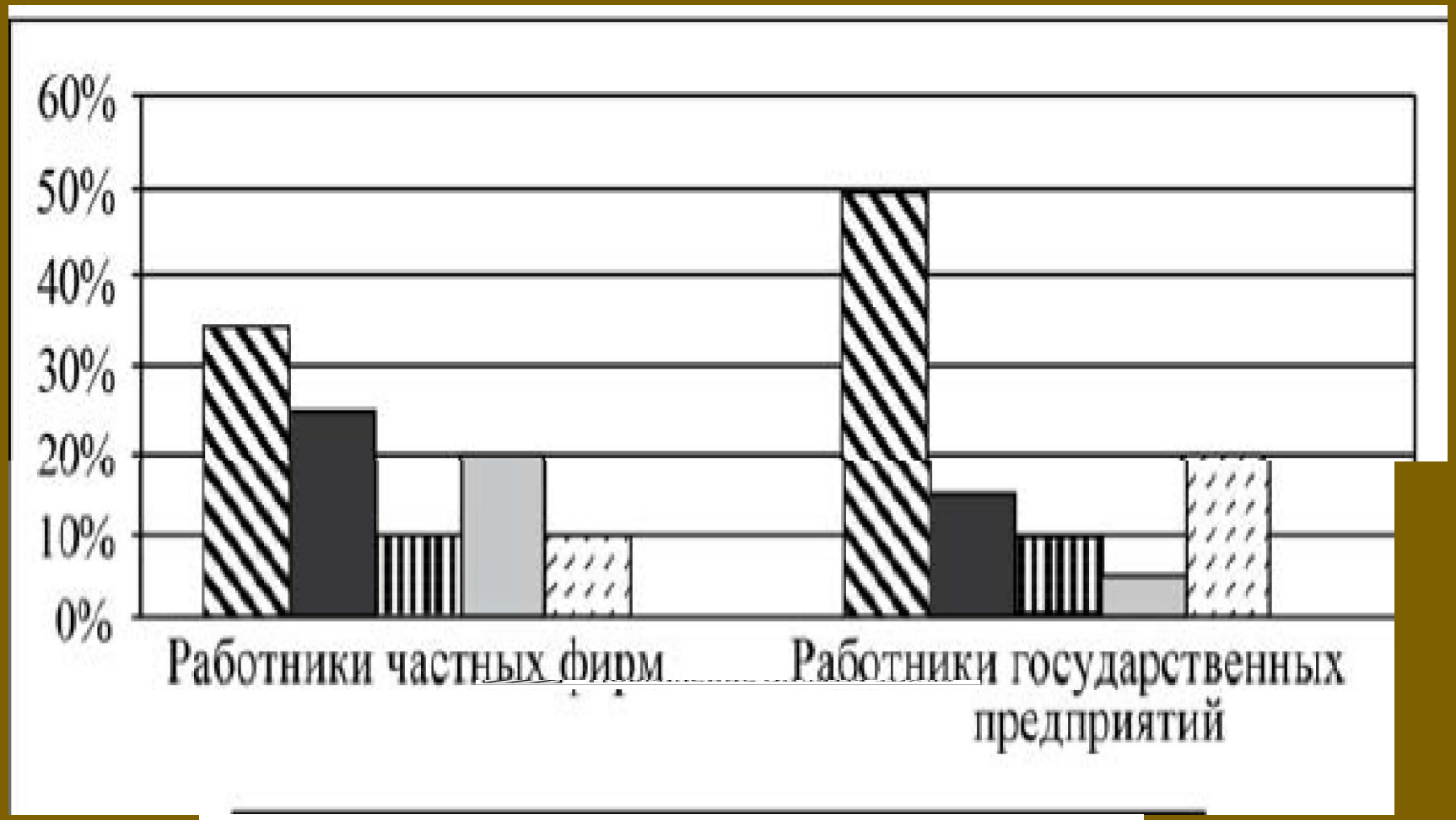

Результаты опроса (в % от числа опрошенных) представлены в виде диаграммы.

Повышение оплаты труда
Модернизация производства
Повышение квалификации кадров
Развитие инициативы работников
Создание комфортных условий труда

Найдите в приведённом списке выводы, которые можно сделать на основе диаграммы, и запишите цифры, под которыми они указаны.

1) Доля тех, кто рассматривает повышение оплаты труда как эффективный способ увеличения производительности труда, больше среди работников государственных предприятий, чем среди работников частных предприятий.

2) Значение модернизации производства как эффективного способа увеличения производительности труда для работников частных фирм ниже, чем для работников государственных предприятий.

3) Доля тех, кто считает повышение квалификации кадров эффективным способом увеличения производительности труда, выше среди работников государственных предприятий, чем среди работников частных фирм.

4) Равные доли работников частных фирм отмечают повышение квалификации работников и создание комфортных условий труда как наиболее эффективные способы увеличения производительности труда.

5) Мнение о повышении оплаты труда как наиболее эффективном способе увеличения производительности труда наиболее распространено среди работников обоих типов предприятий.

Ответ: _____.

Результаты опроса, отражённые на диаграмме, были опубликованы и прокомментированы в СМИ. Какие из приведённых ниже выводов непосредственно вытекают из полученной в ходе опроса информации? Запишите цифры, под которыми они указаны.

1) Большинство работников связывают повышение производительности труда с научно-техническим прогрессом.

2) Проблема повышения квалификации в равной мере неактуальна для работников как частных фирм, так и государственных предприятий.

3) Модернизация производства позволяет повысить заработную плату работников.

4) Материальные стимулы являются ведущими для значительной доли опрошенных.

5) Успешность фирмы зависит от уровня её технической оснащённости.

Ответ: _____.

Прочитайте приведённый текст, каждое положение которого отмечено буквой.

(А) Мария окончила институт и работает бухгалтером. (Б) Она читает профессиональную литературу, отслеживает изменения в законодательстве. (В) Мария правильно поступает: работнику необходимо заниматься самообразованием, чтобы быть конкурентоспособным в профессиональной сфере.

Определите, какие положения текста

1) отражают факты

2) выражают мнения

Запишите в таблицу цифры, обозначающие характер соответствующих положений.

Ответ:

А	Б	В