Общественный строй.

монарх

монах

крестьянство

христианство

Укажите, где абсолютная монархия, а где парламентская

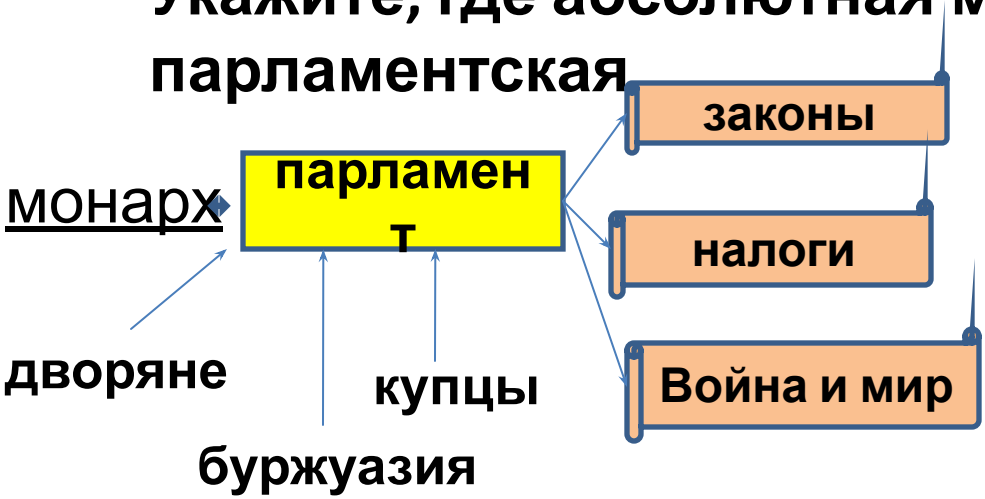

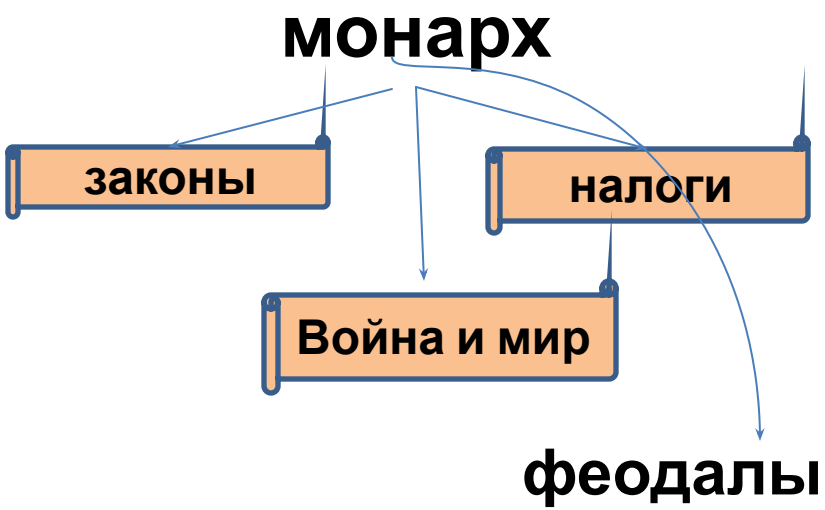

парламент - не созывается

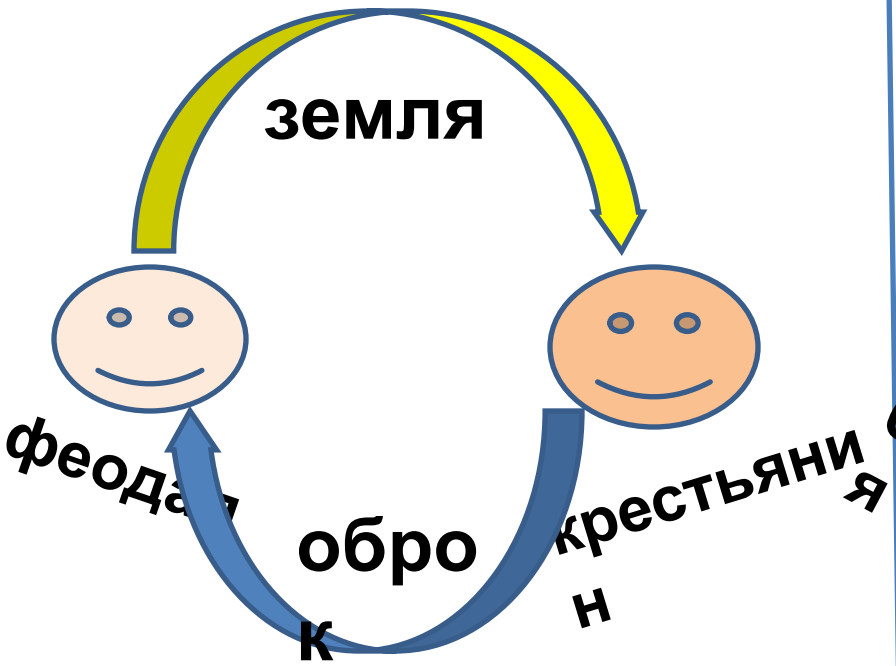

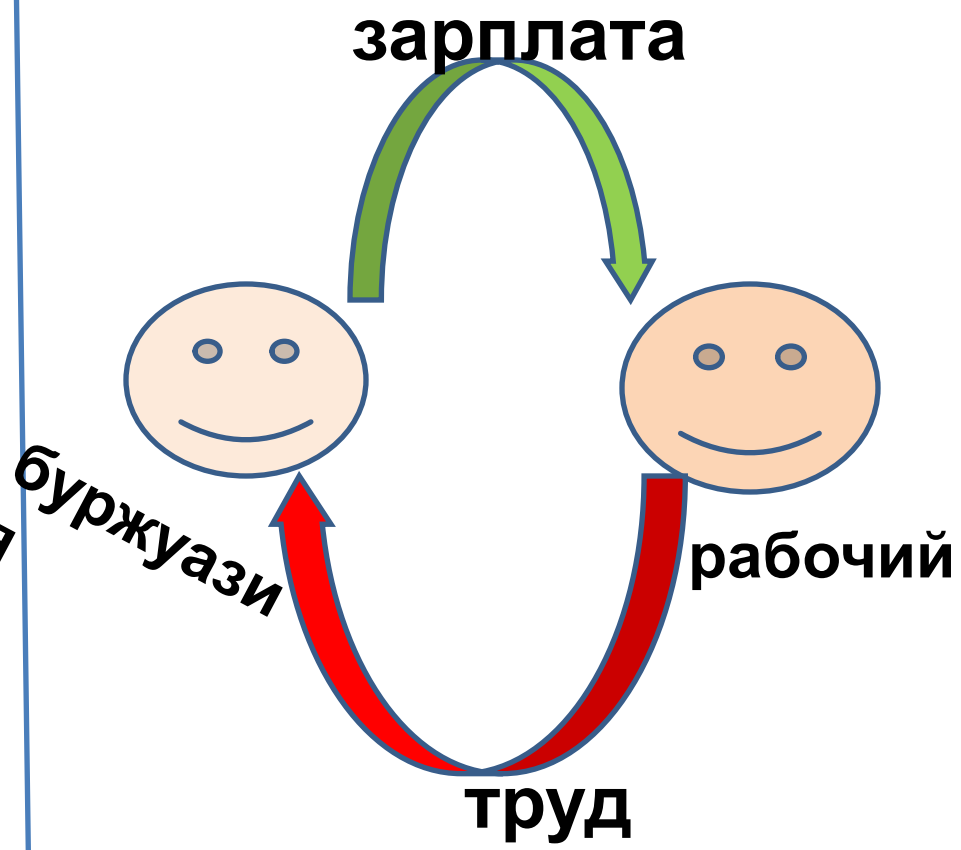

Укажите, какая схема иллюстрирует феодальное общество, а какая – капиталистическое.

Напишите синонимы к словам: <u>феодал, буржуазия, рабочий</u>.

Укажите, к какому общественному строю относятся изображения.

1.

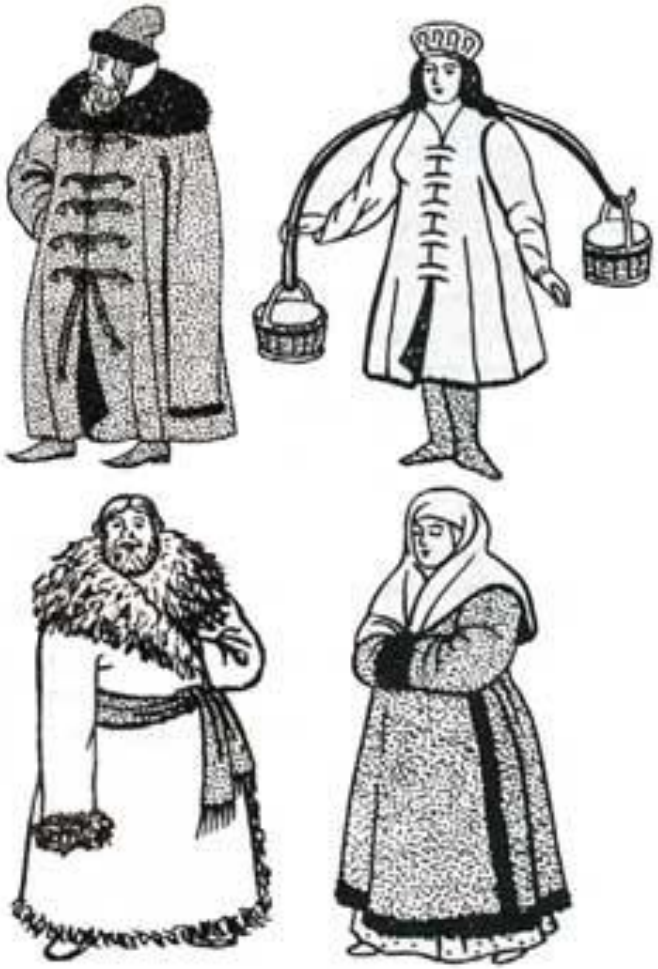

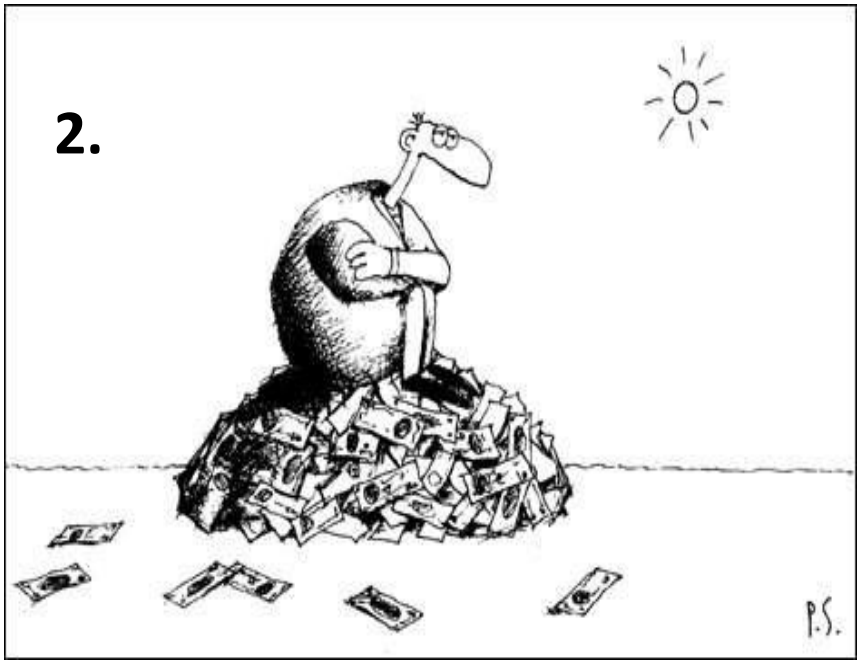

3.

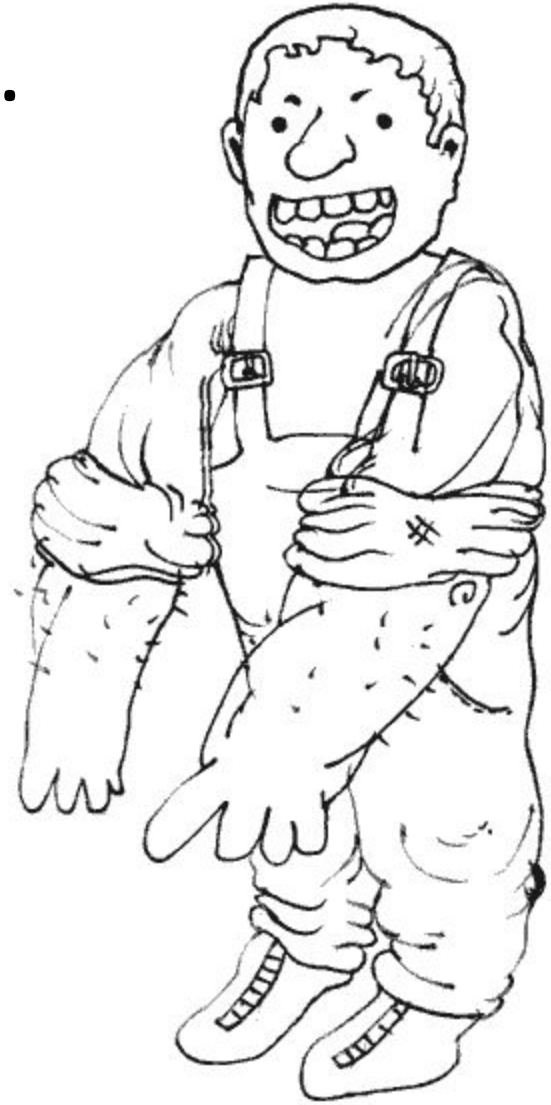

4.

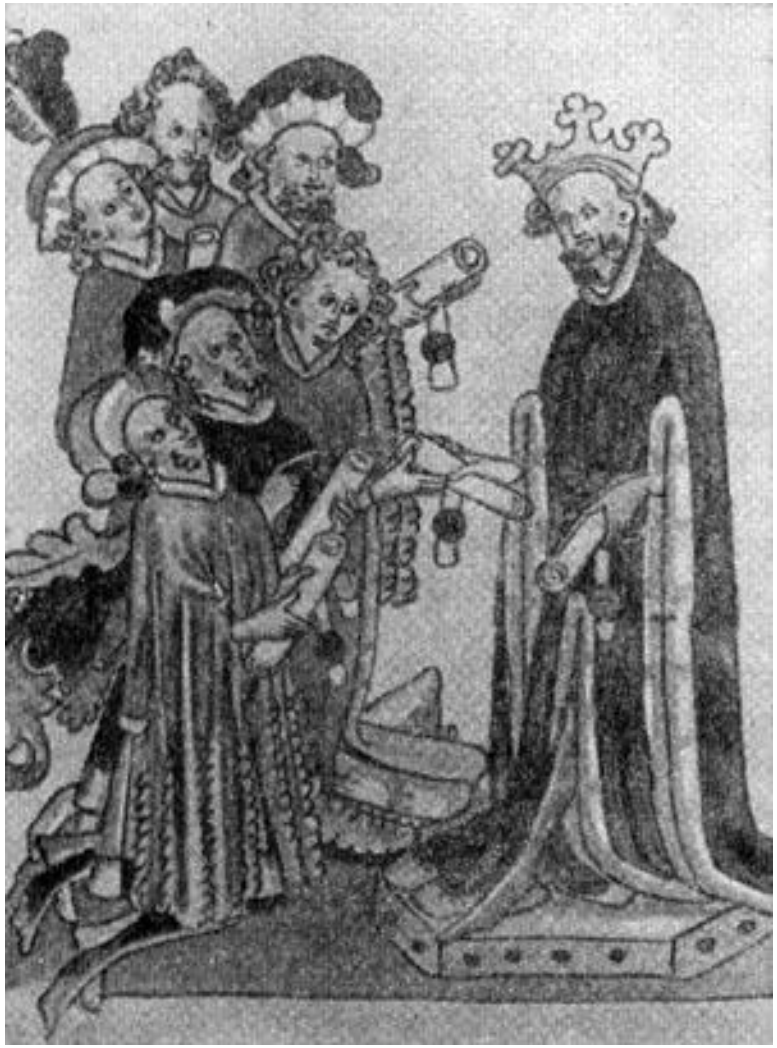

5.

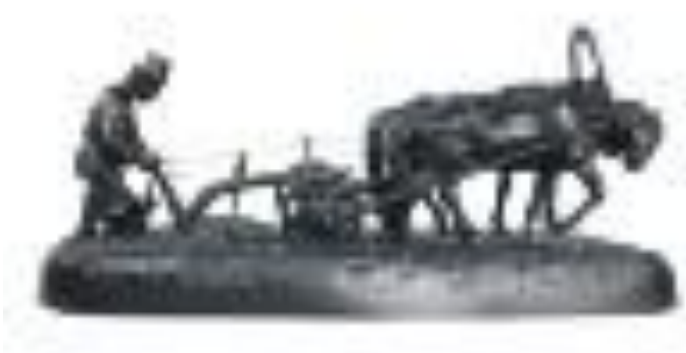

6.

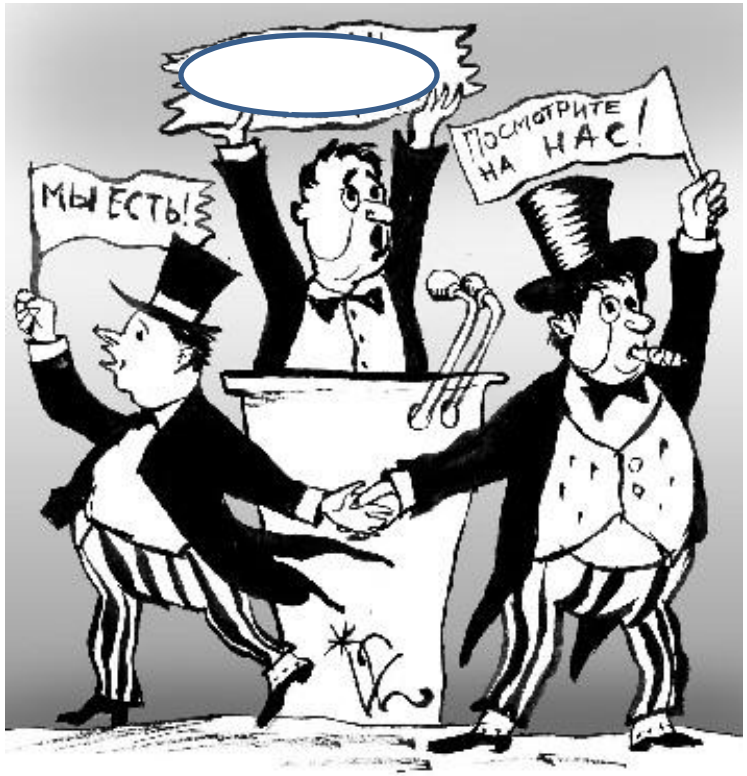

7.

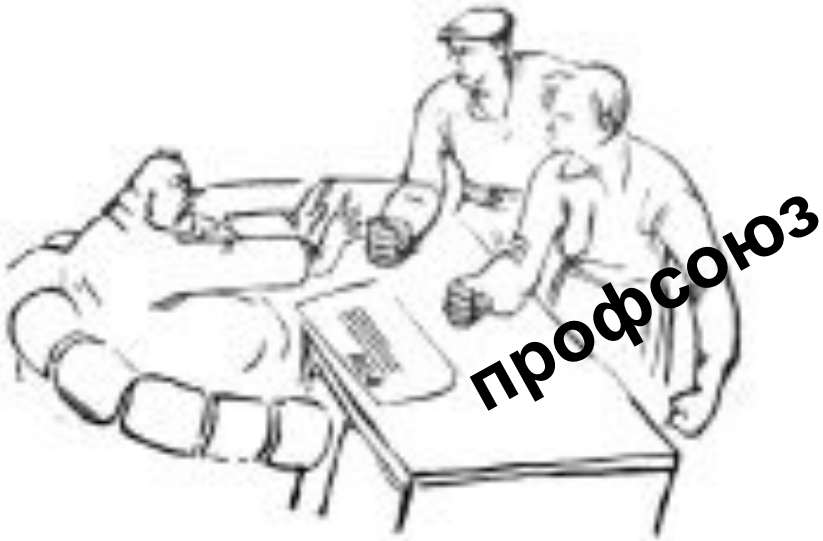

8.

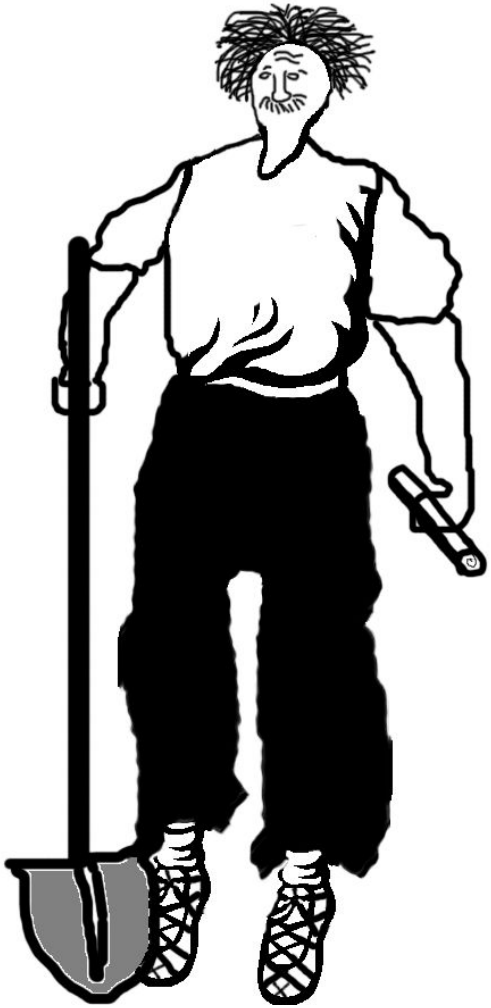

9.

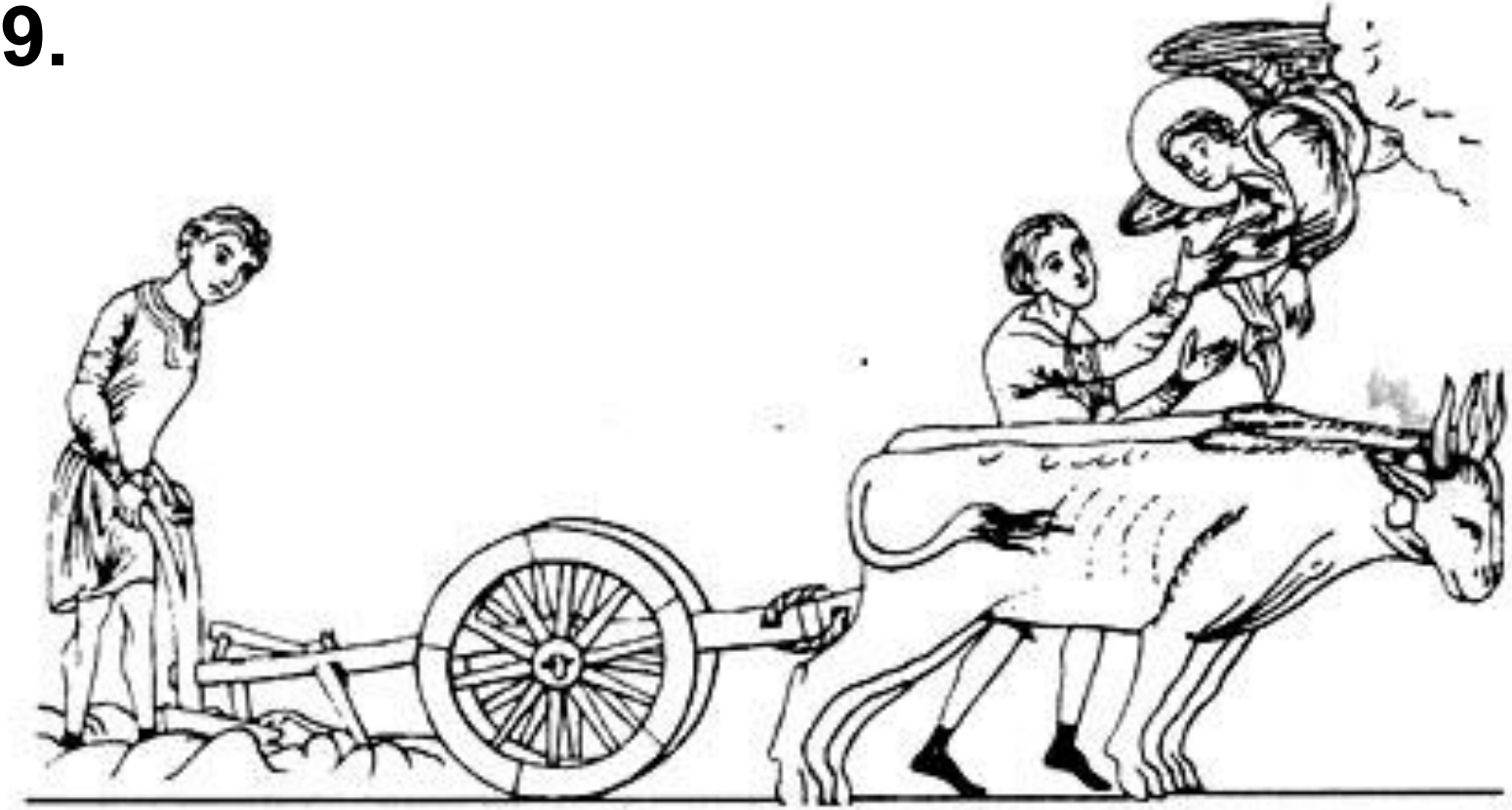

Кто и что изображены на рисунке? К какому общественному строю относится данное изображение?

А.

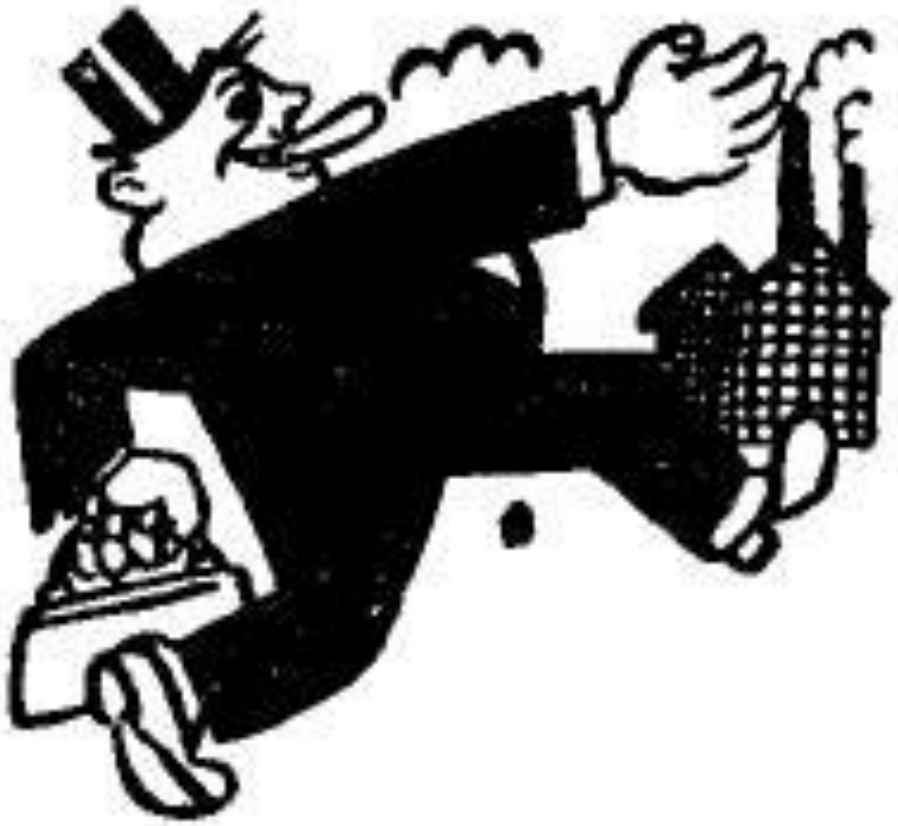

Б.

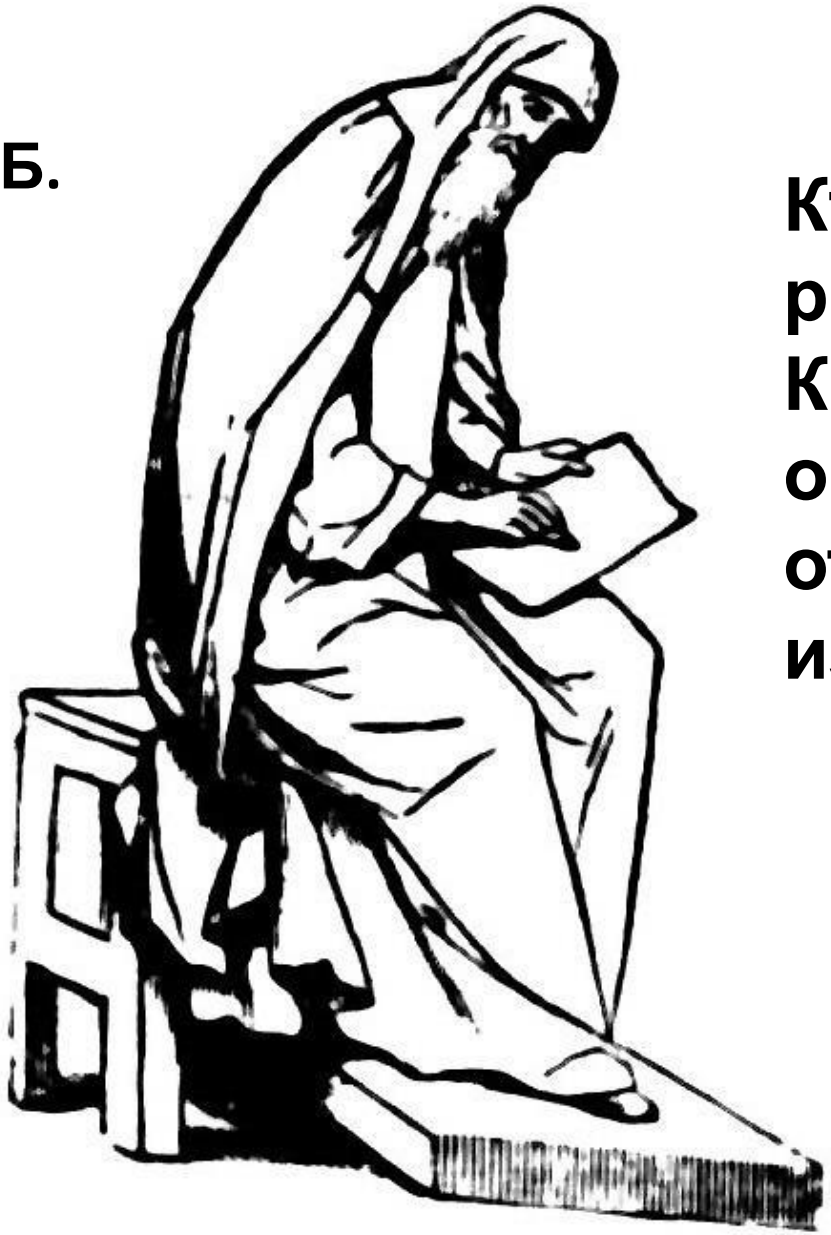

Кто изображён на рисунке?
К какому общественному строю относится данное изображение?

В.

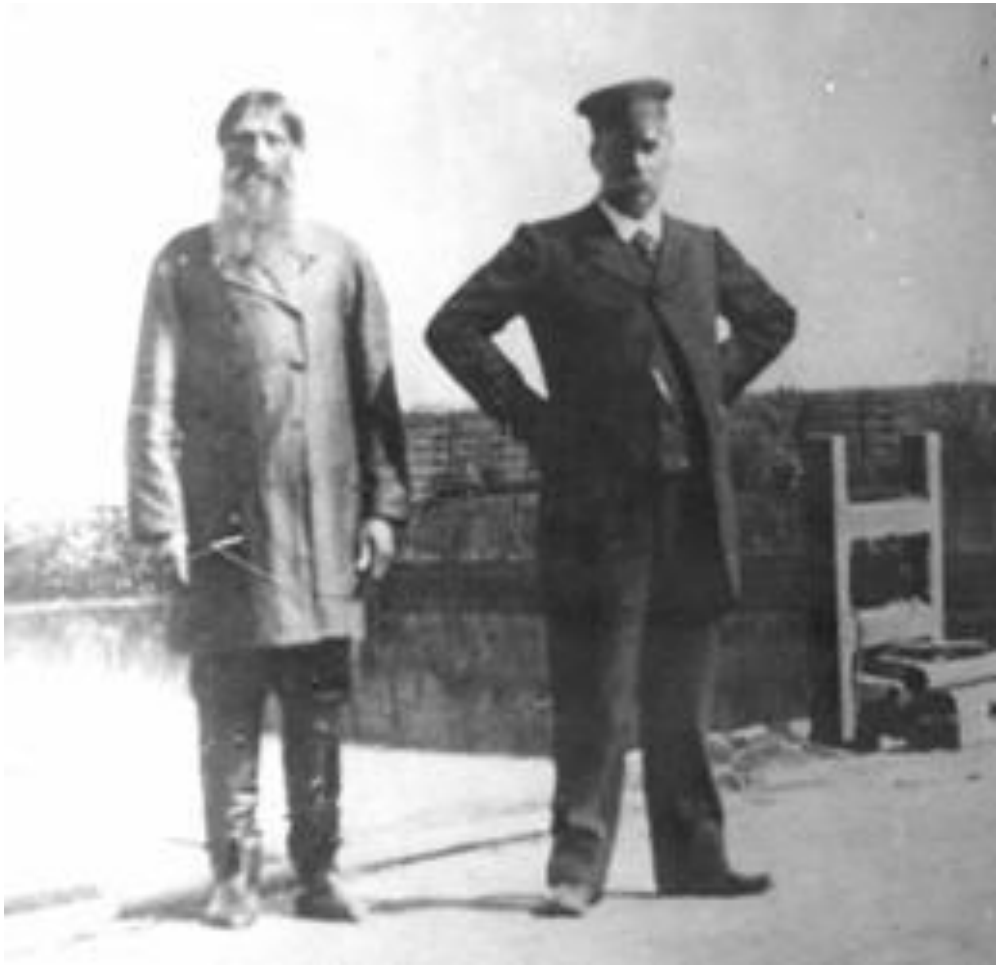

Здесь изображены представители двух основных классов буржуазного общества. Подпишите их: слева - ……., справа - …….. .

Г.

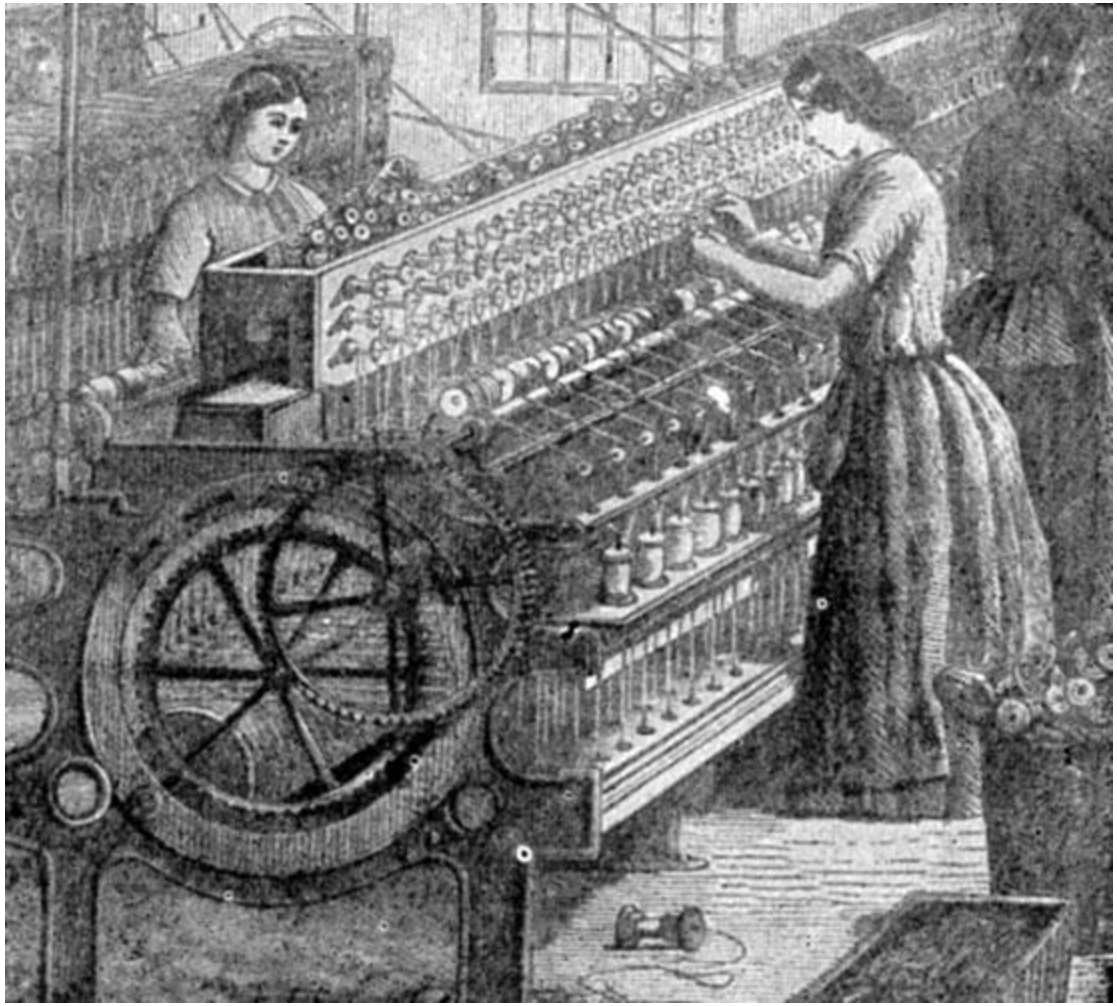

Что здесь изображено? К какому общественному строю относится данное изображение?

Д.

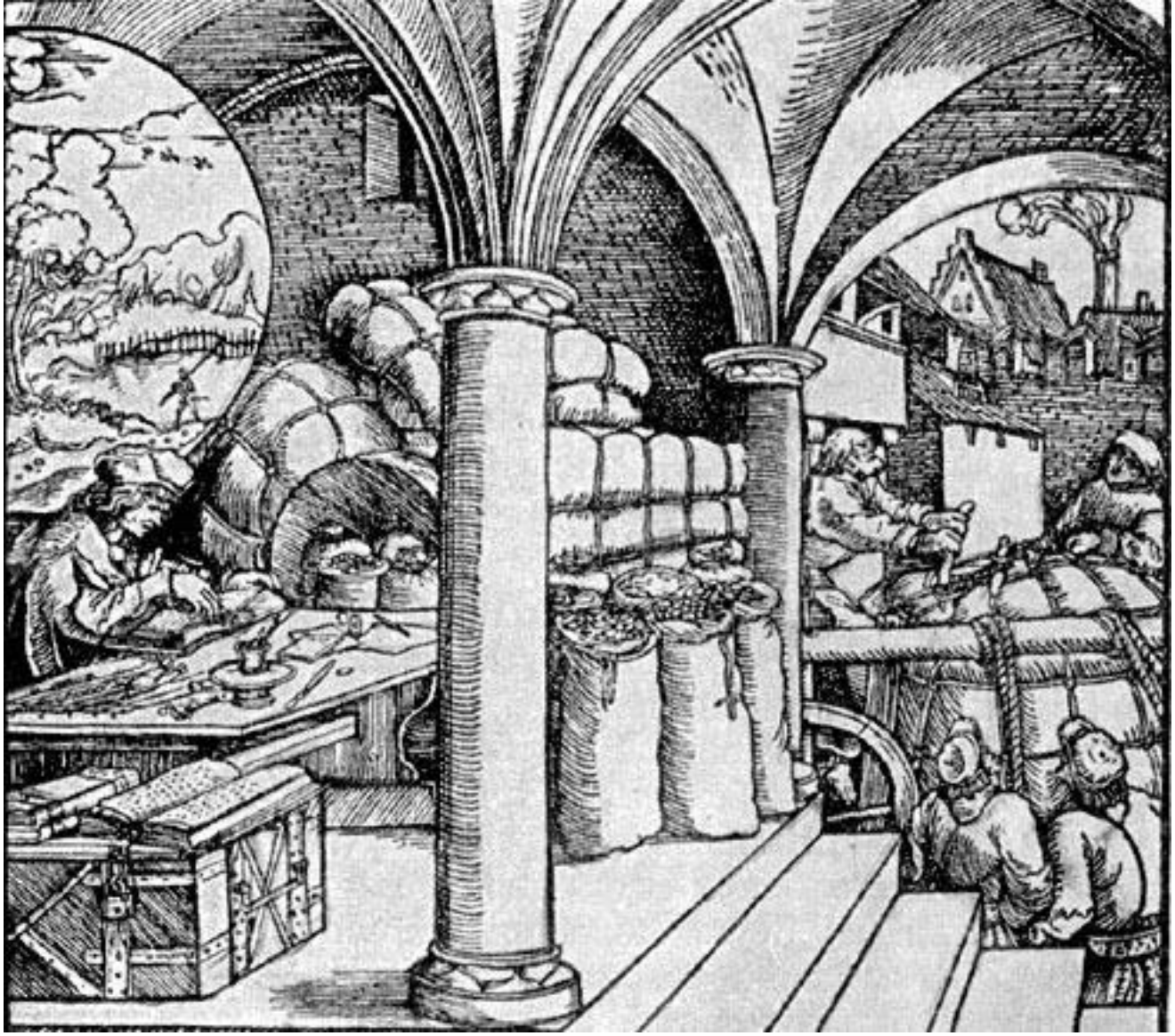

Что здесь изображено? К какому общественному строю относится данное изображение?

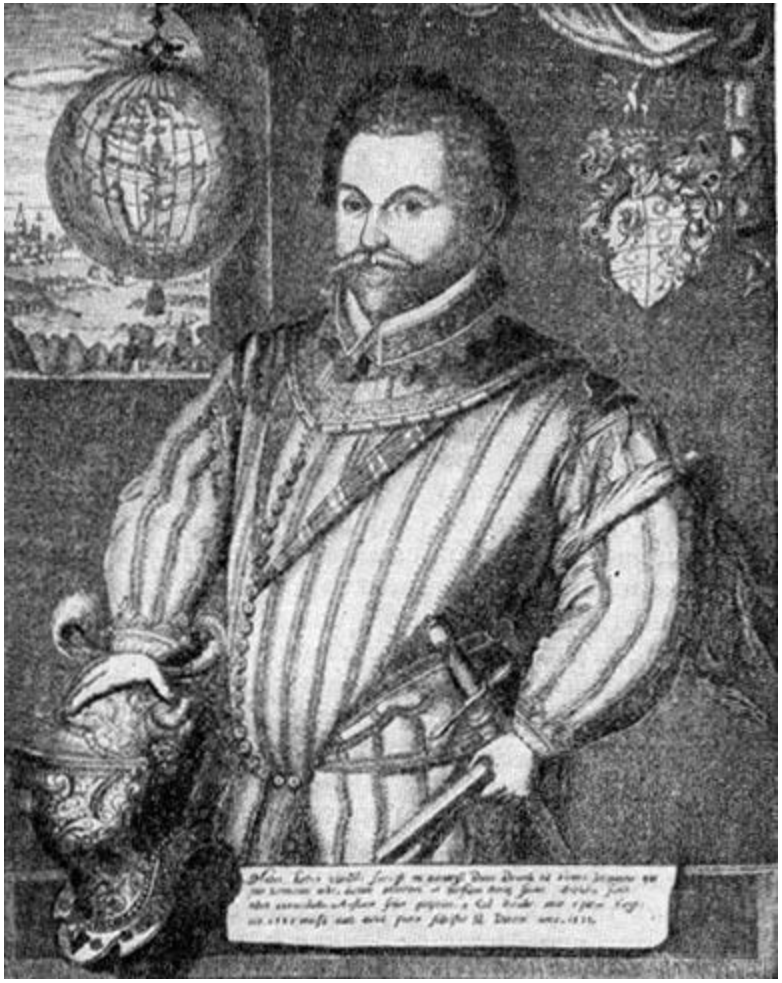

Френсис Дрейк.
Что вам известно об этом человеке?