Безопасное колесо 2012

Знатоки правил дорожного движения

Вопрос № 1 .

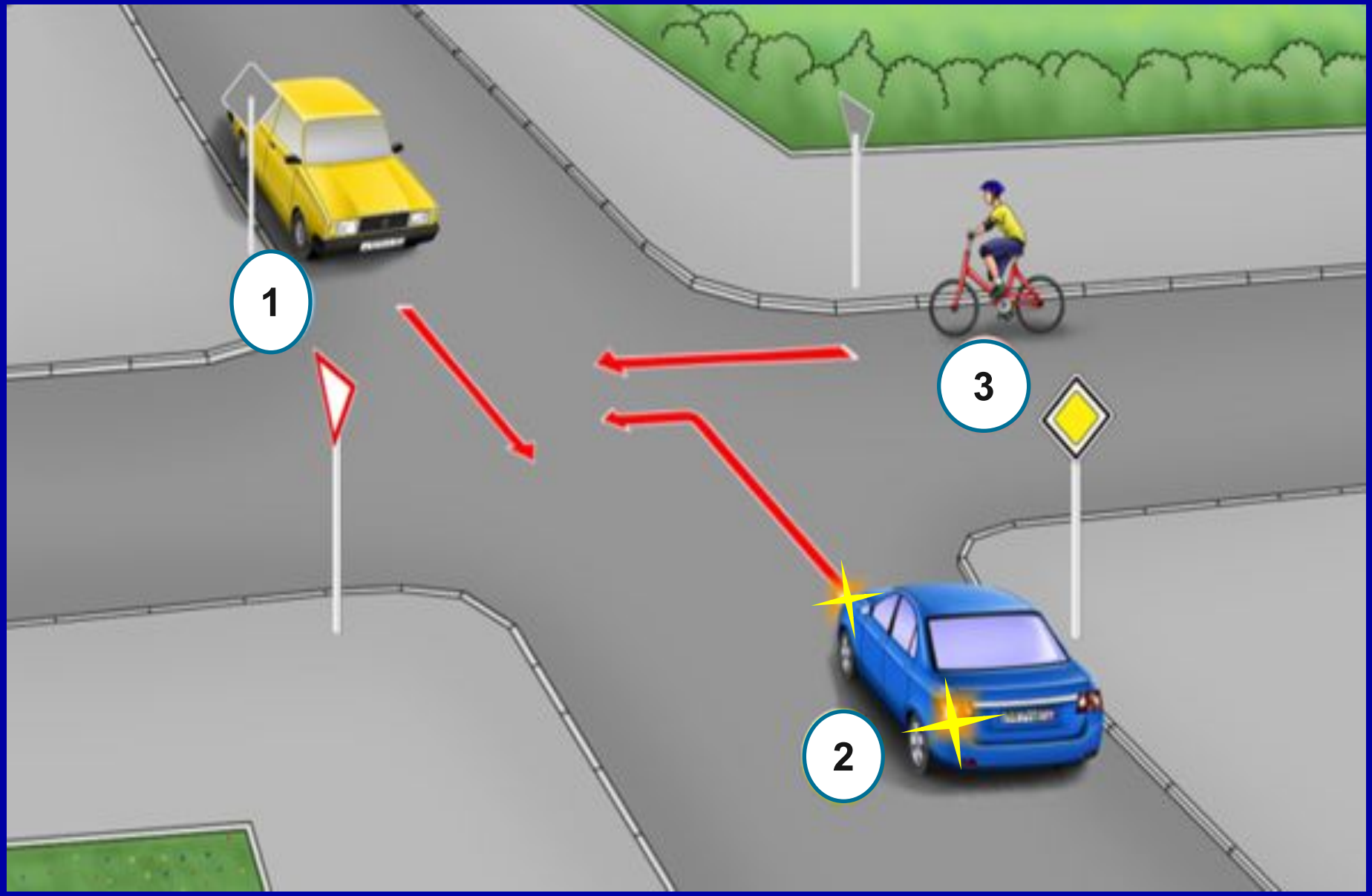

Кто проедет перекресток первым?

Вопрос № 2 .

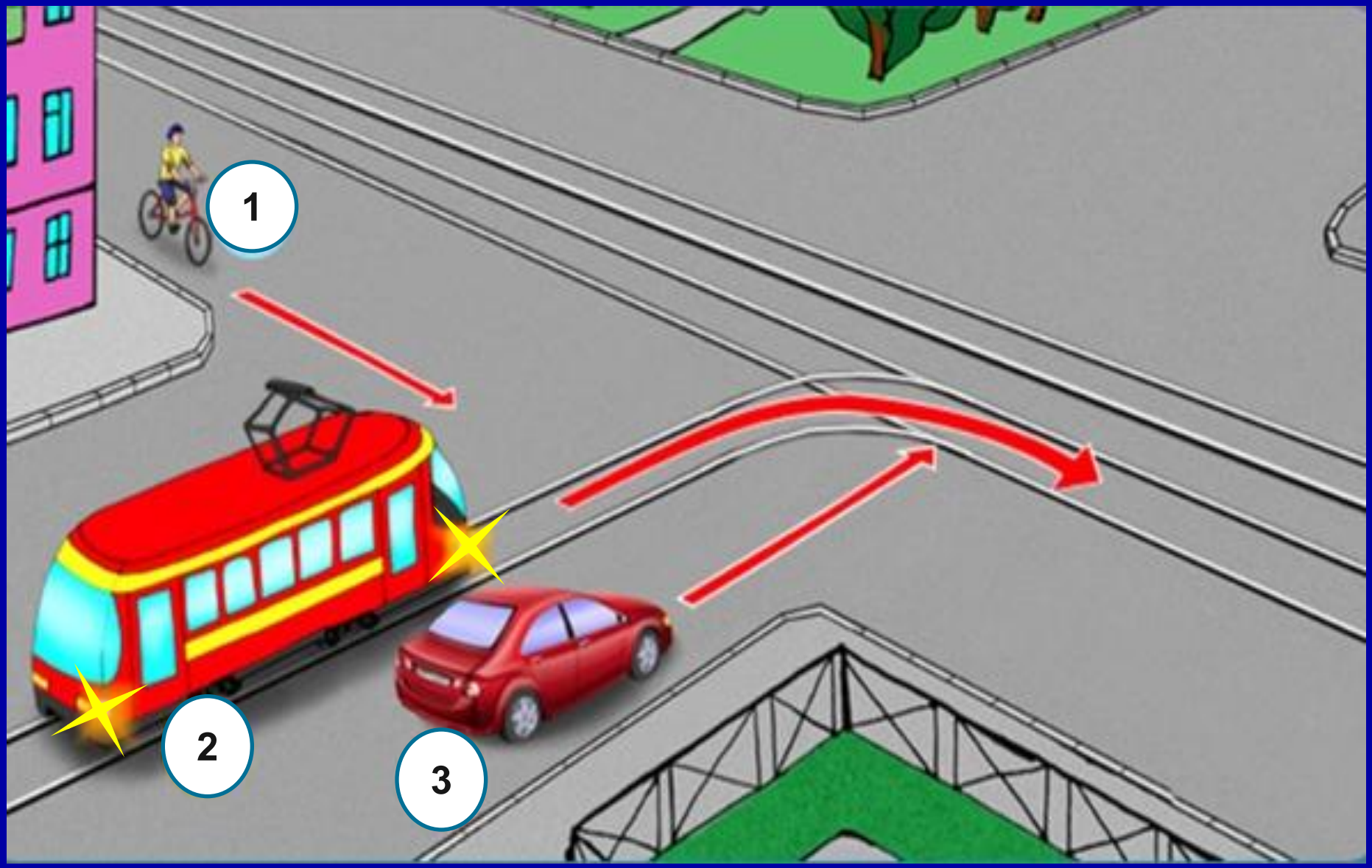

Кто проедет перекресток вторым?

Вопрос № 3 .

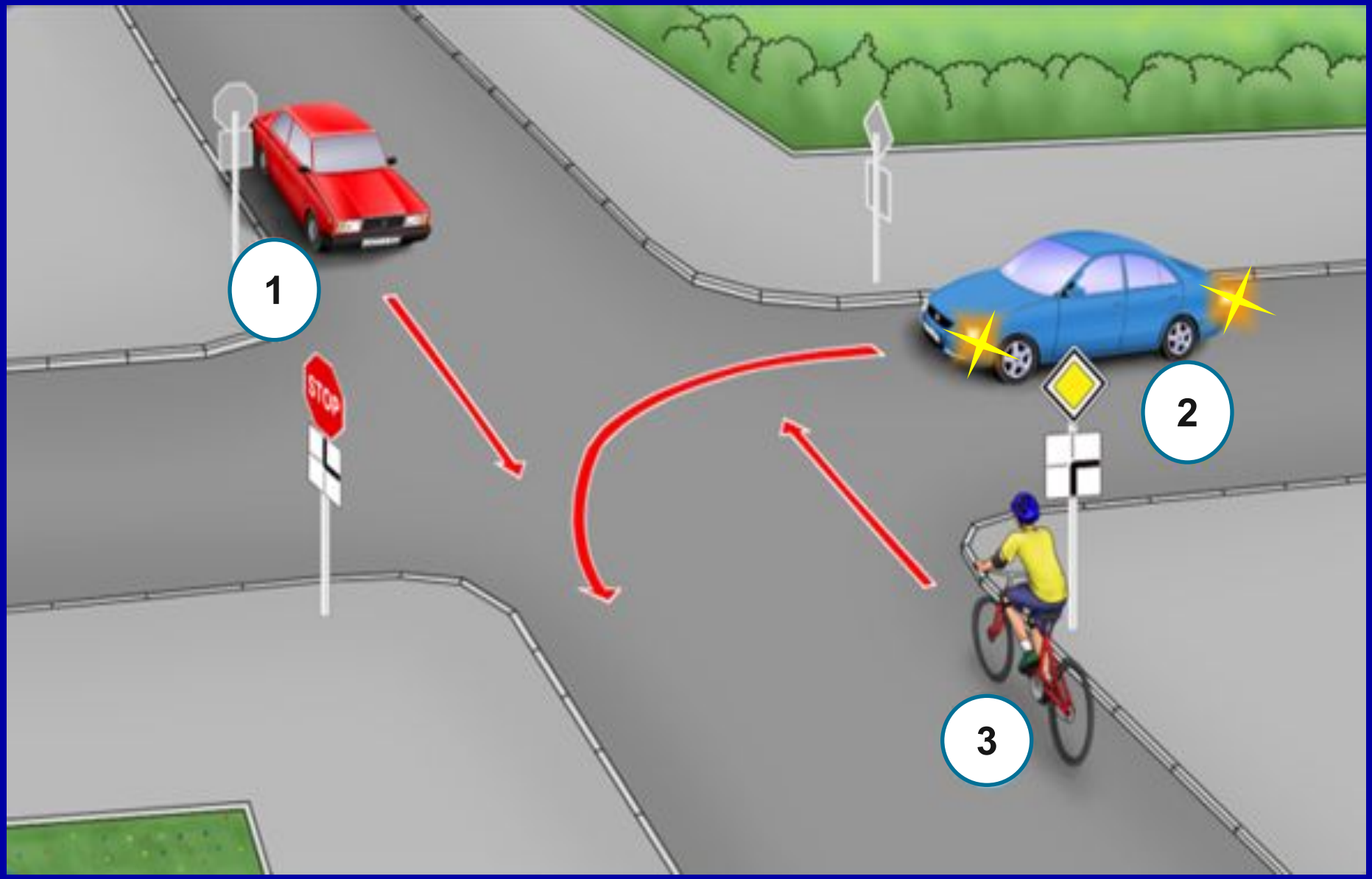

Кто проедет перекресток третьим?

Вопрос № 4 .

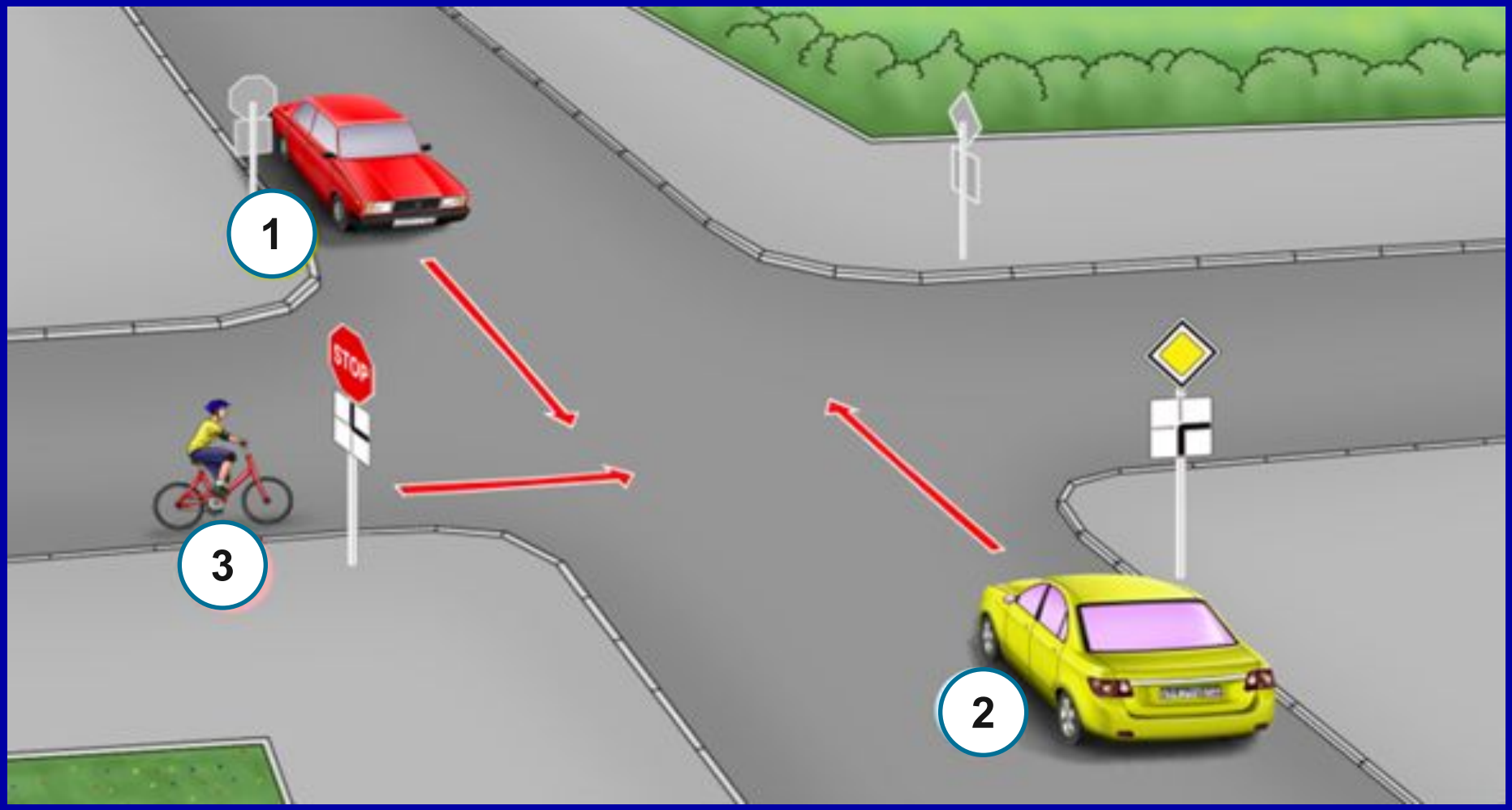

Определите порядок проезда перекрестка

Варианты ответа :

1). 1, 2, 3 2). 2, 3, 1 3). 3, 2, 1

Вопрос № 5 .

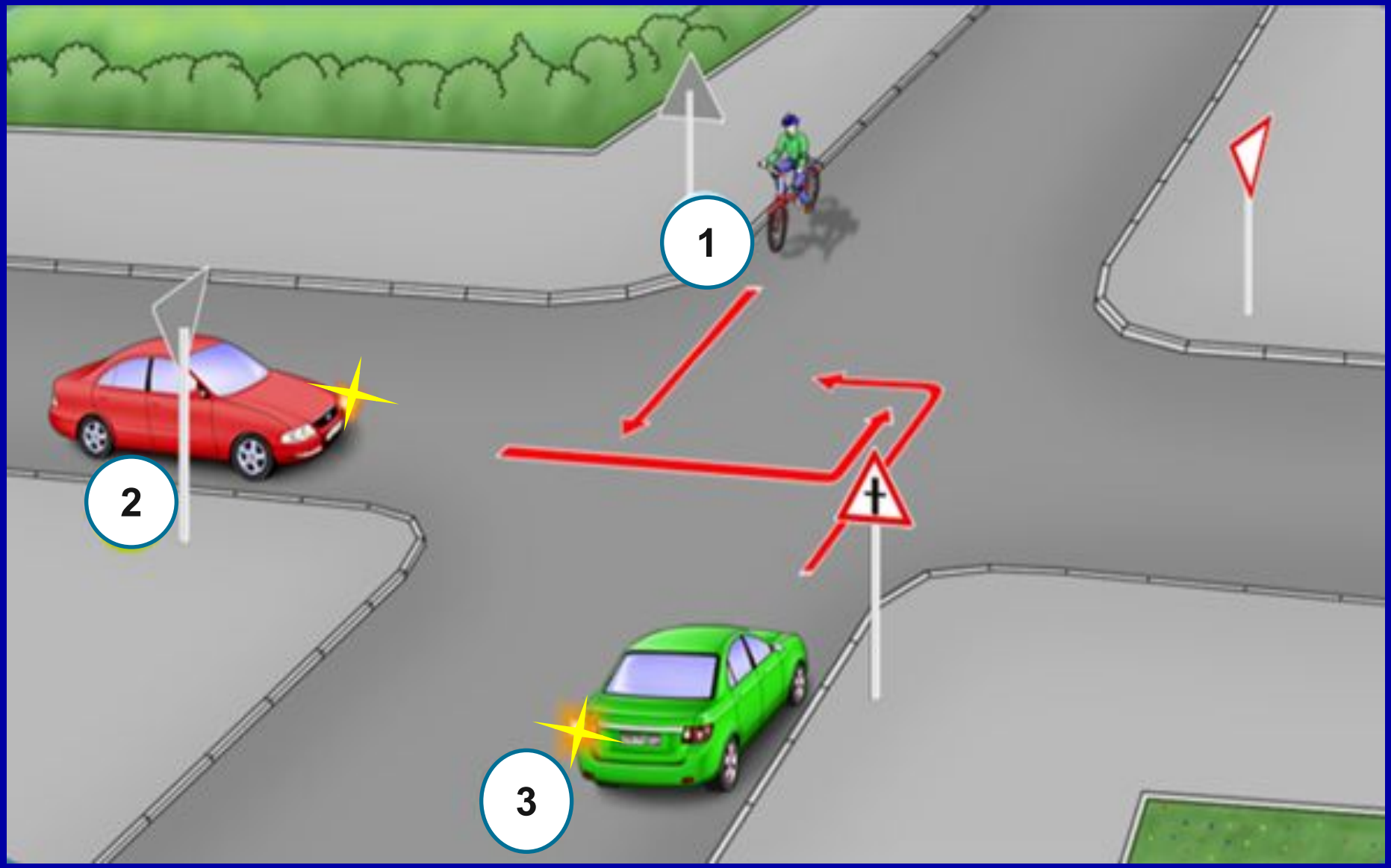

Определите кто проедет перекресток последним?

Вопрос № 6 .

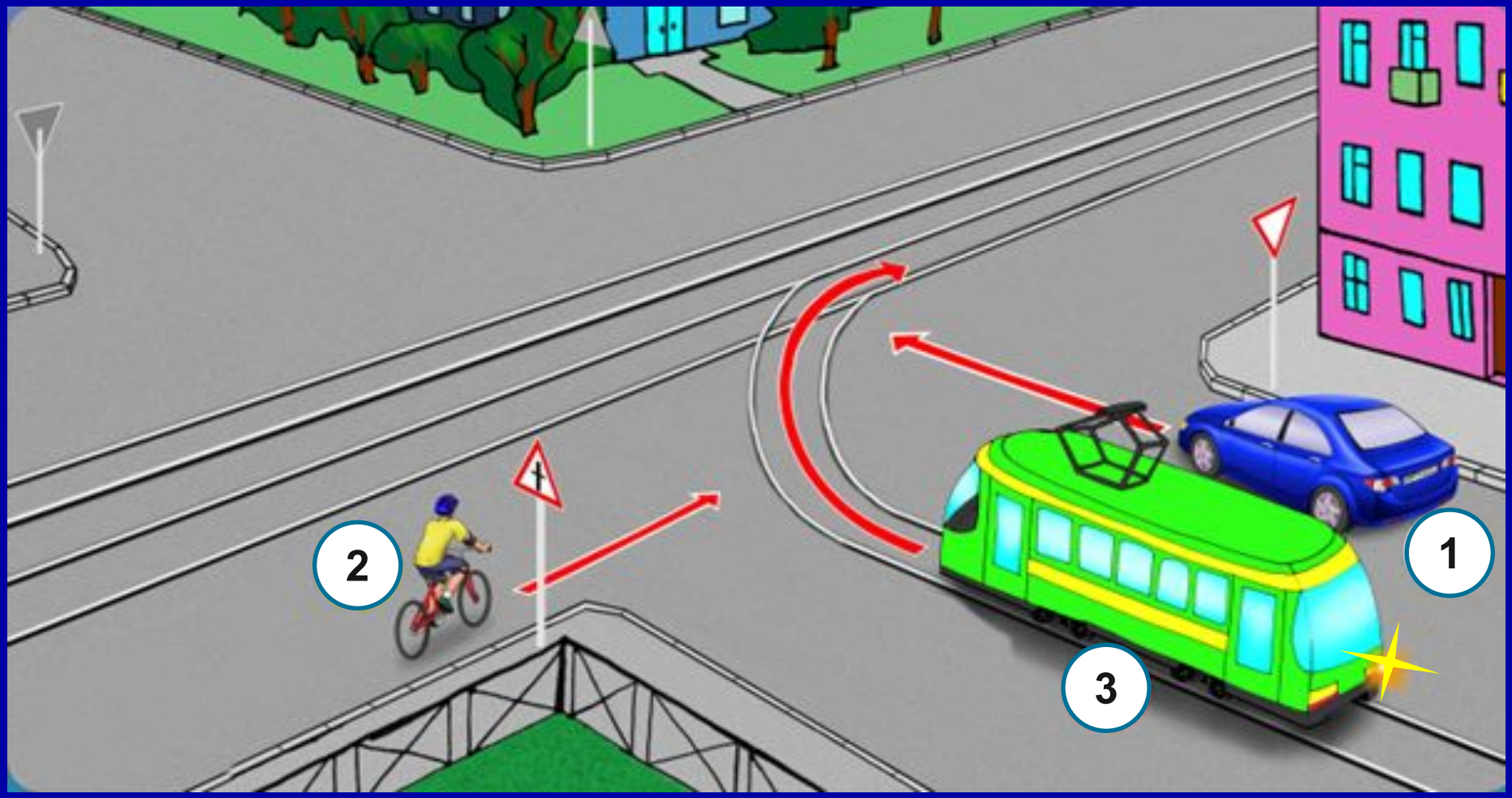

Кому должен уступить дорогу велосипедист?

Варианты ответа :

1). 3 2). 1 3). Никому 4). 3, 1

Вопрос № 7 .

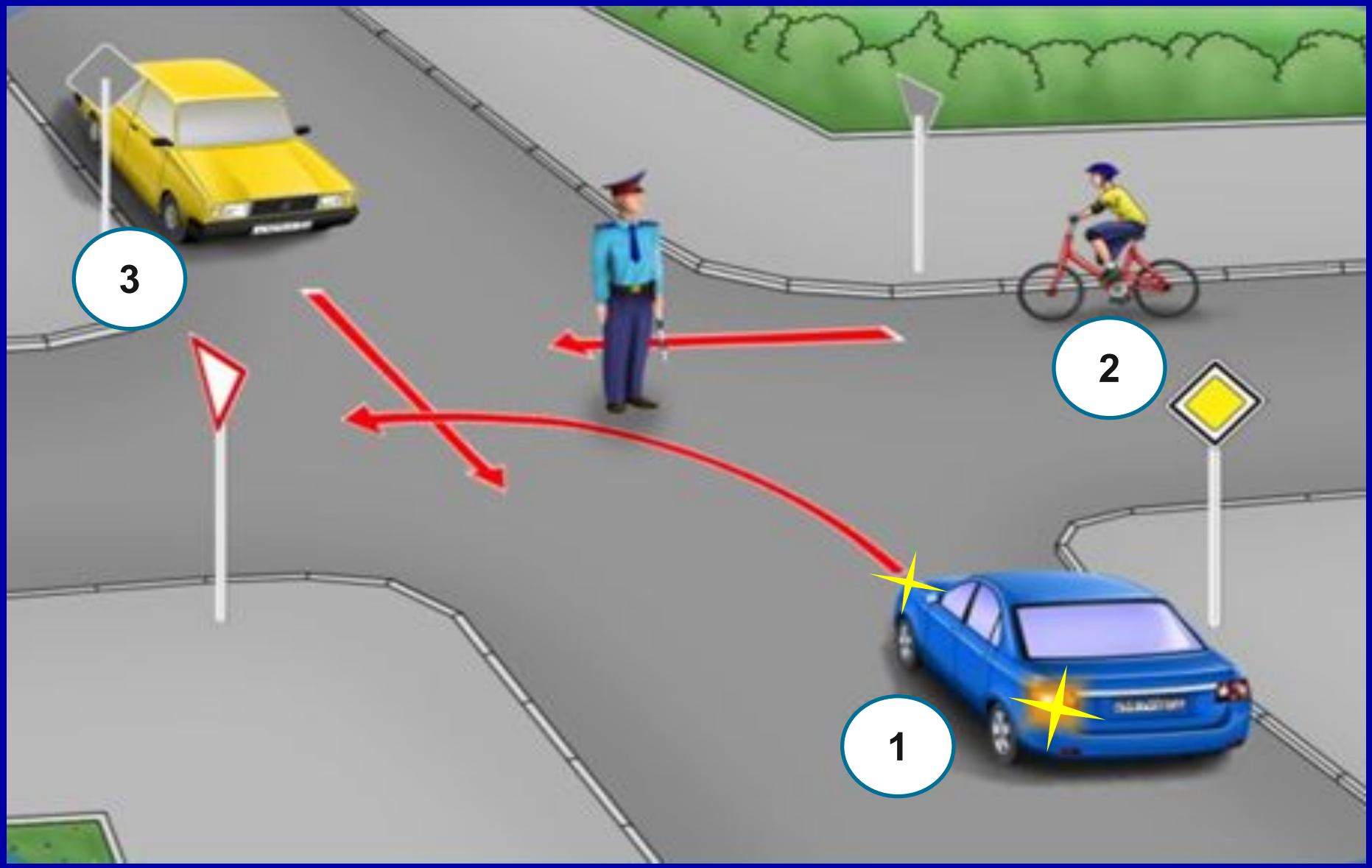

Определите кому движение запрещено?

Вопрос № 8 .

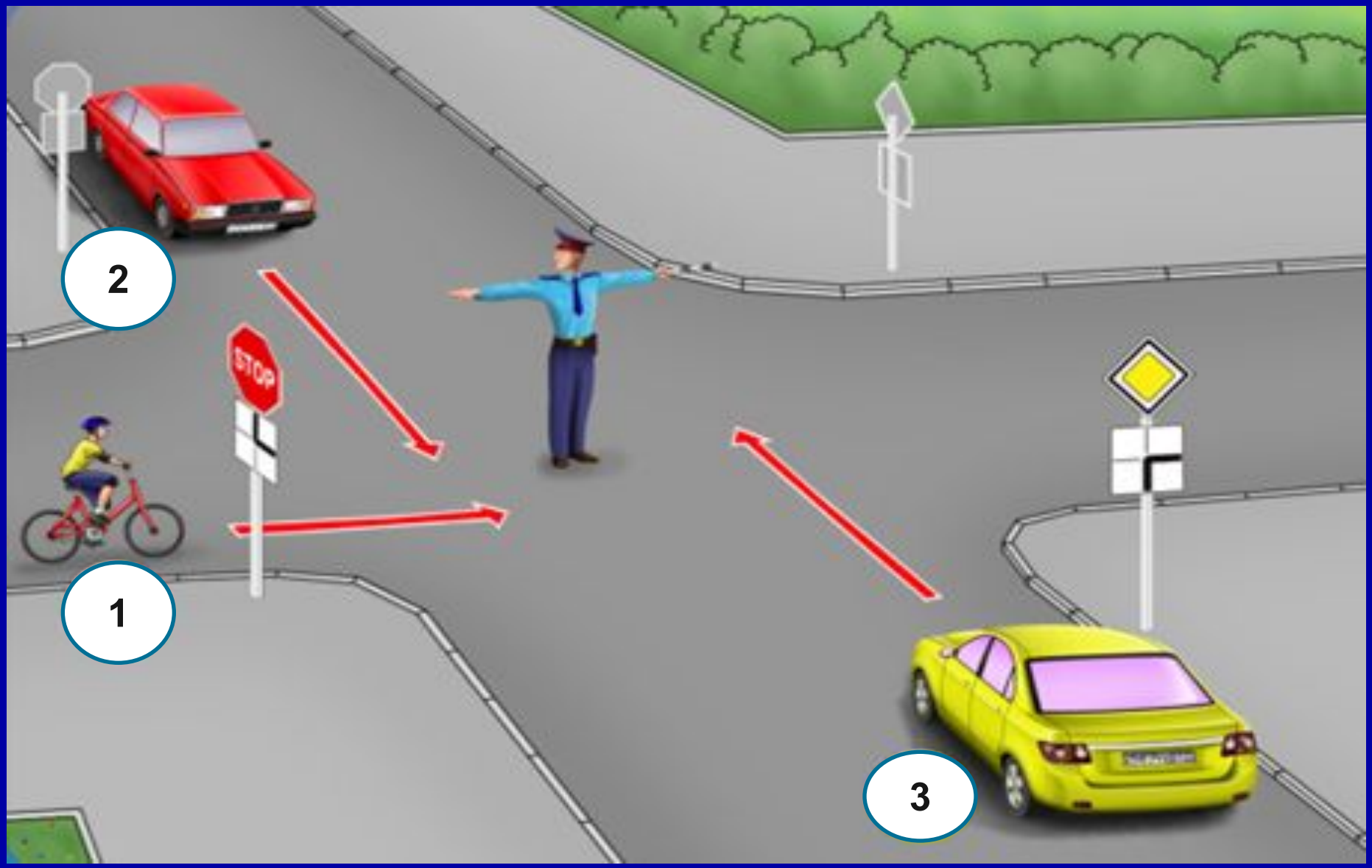

Определите кому движение разрешено?

Вопрос № 9 .

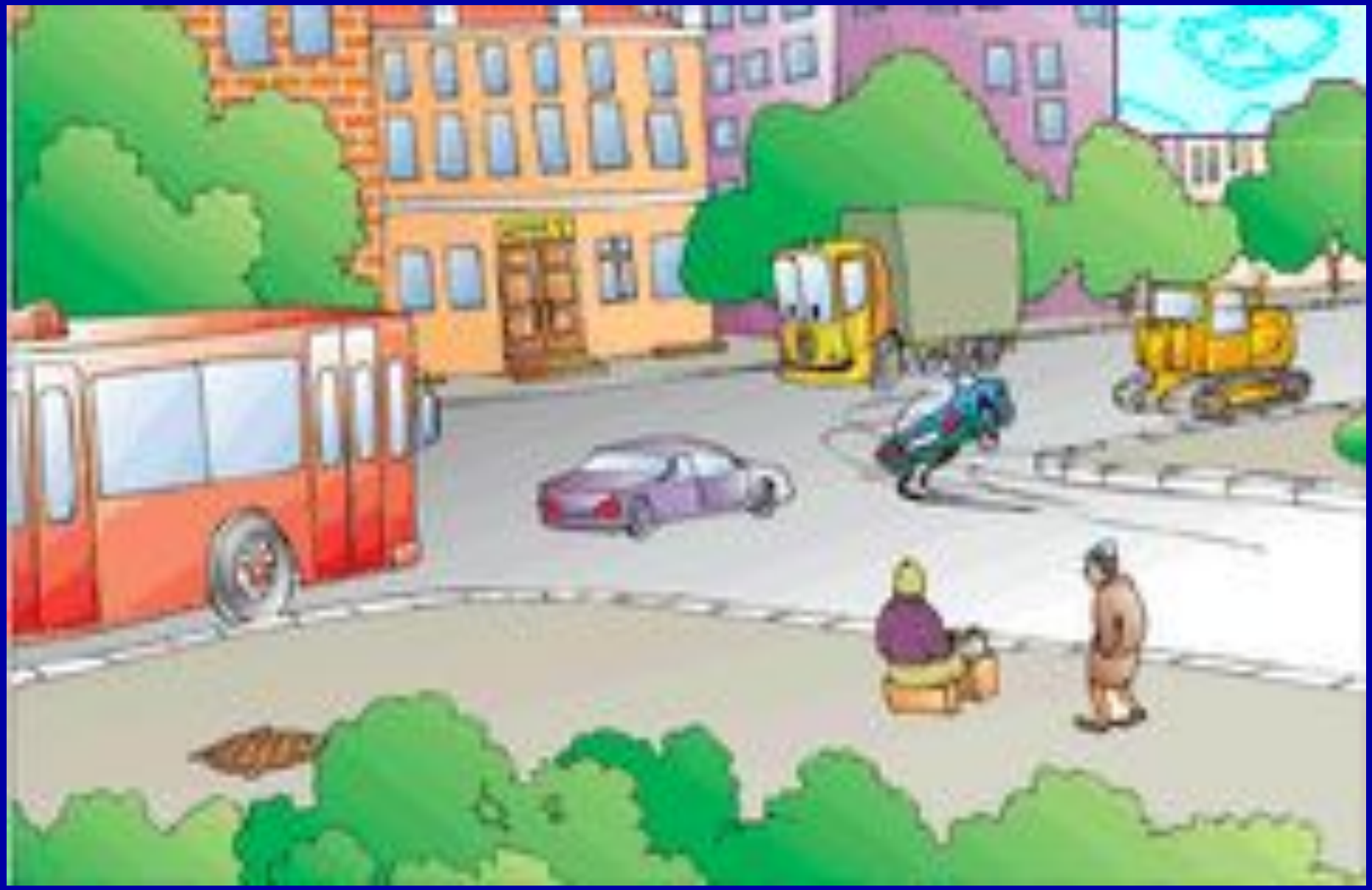

Вниматеьно посмотрите на фотографию и запомните ее.

Вопрос № 9 .

Выберите фотофрагменты не относящиеся к фотографии.

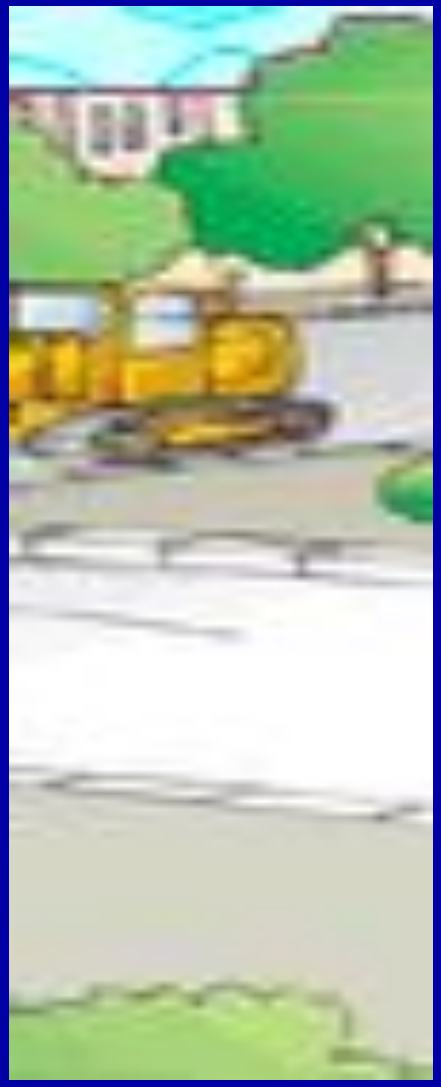

1

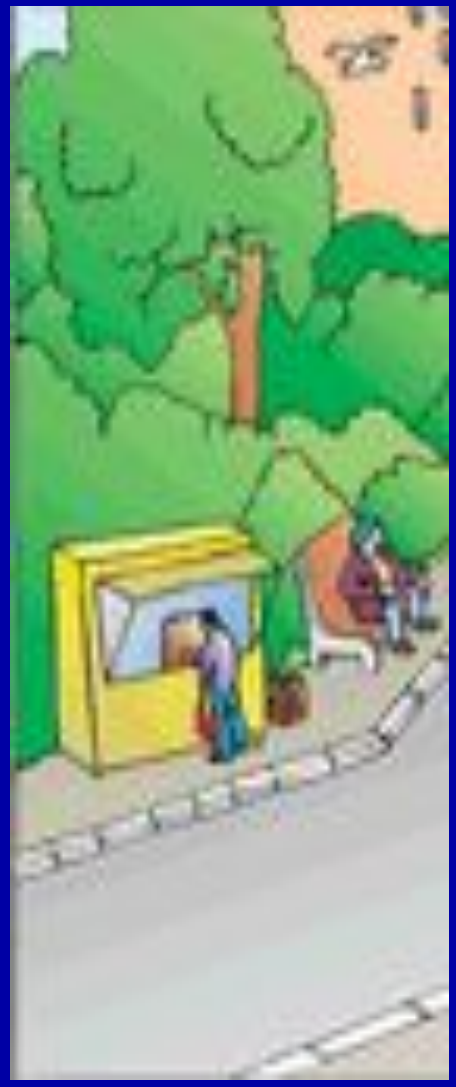

2

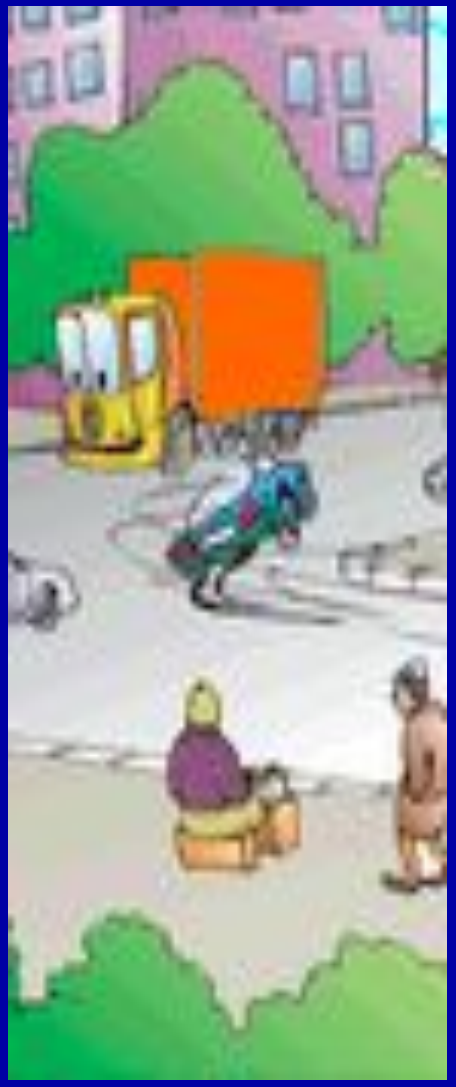

3

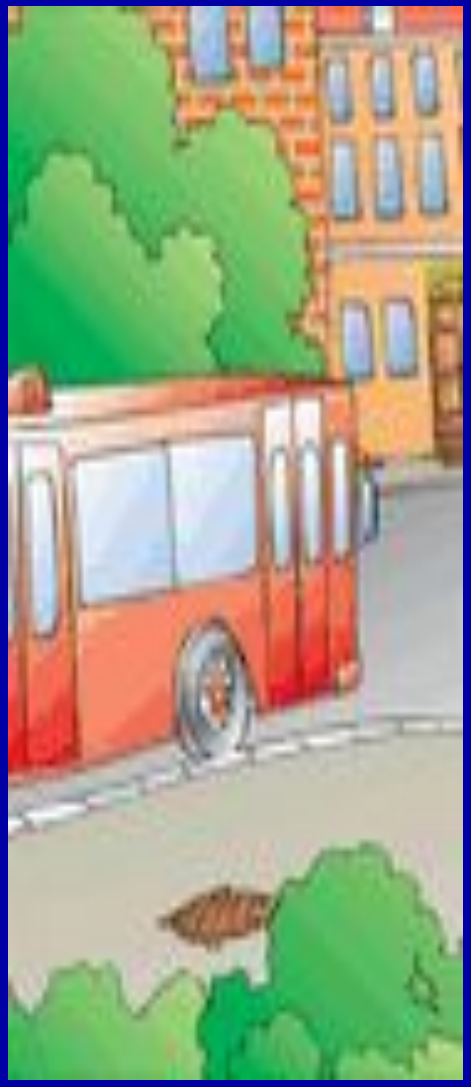

4

Вопрос № 10 .

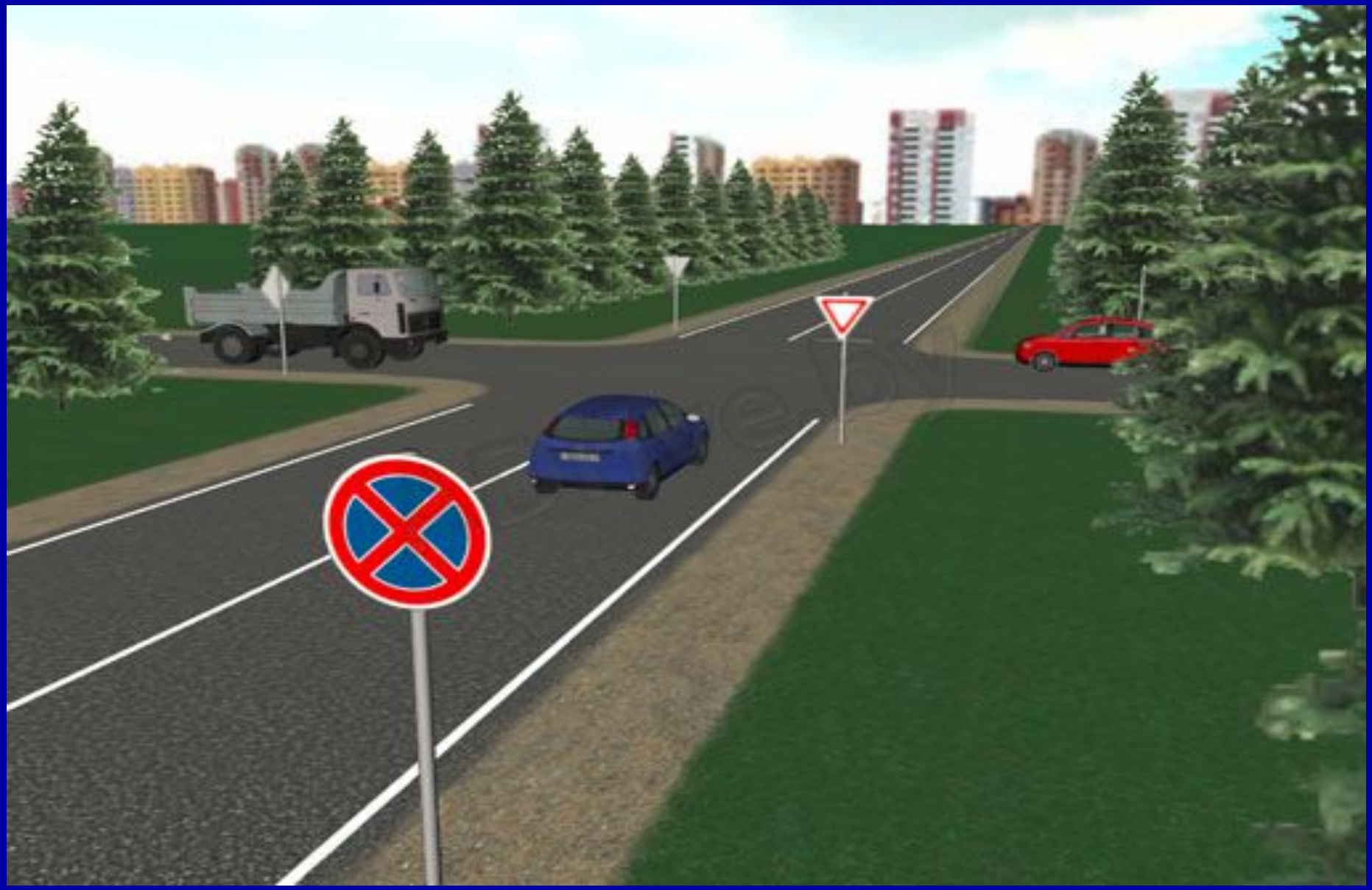

Вниматеьно посмотрите на фотографию и запомните ее.

Вопрос № 10 .

Выберите фотофрагменты относящиеся к фотографии.

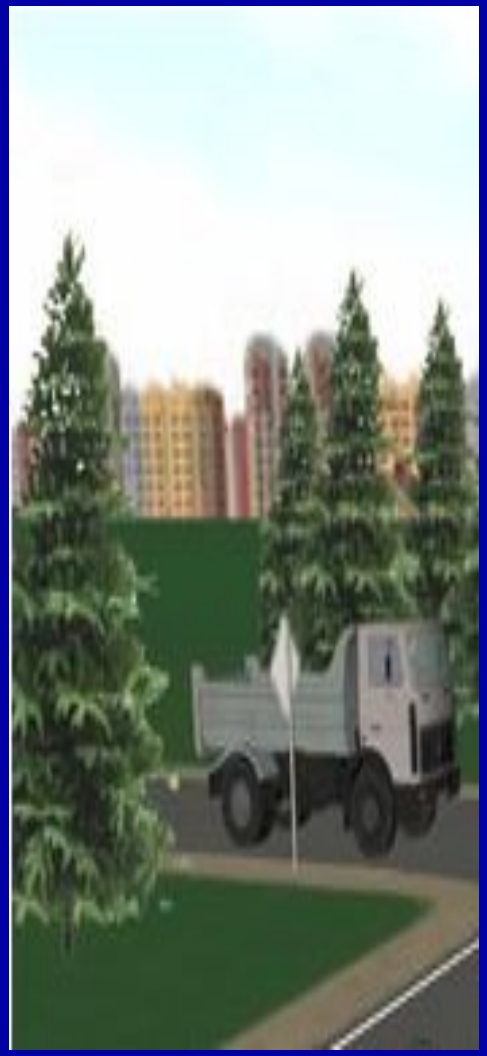

1

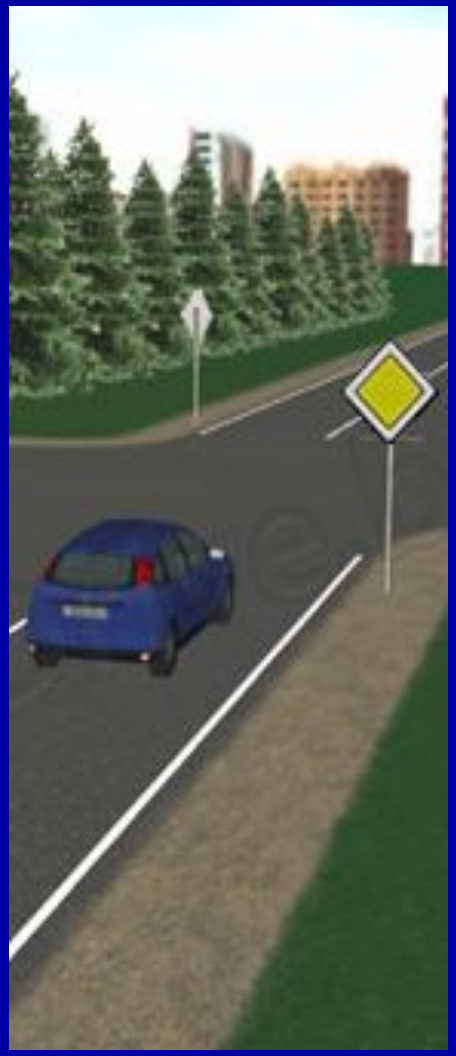

2

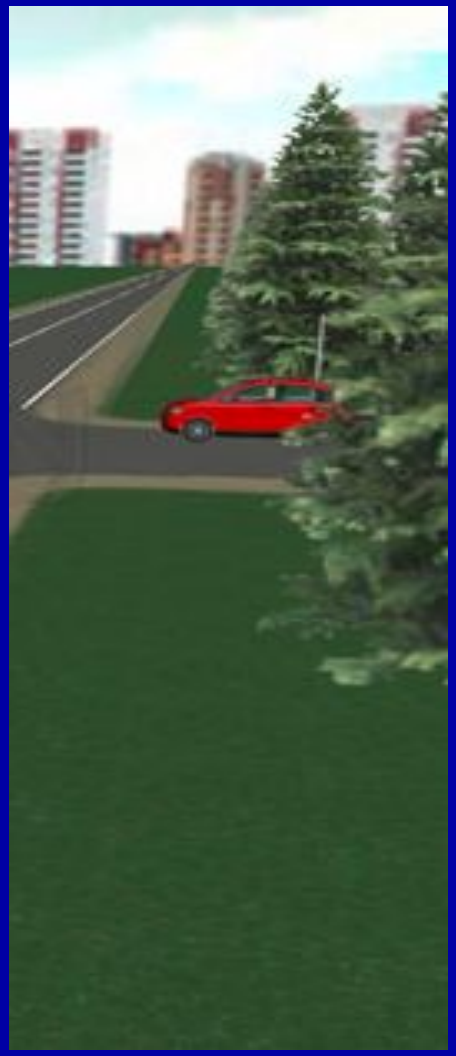

3

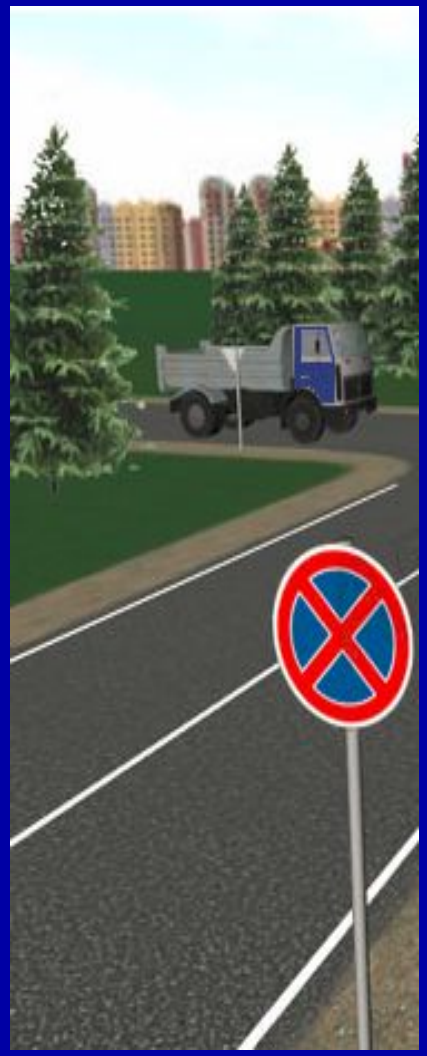

4

Вопрос № 11 .

Определите ,какие из предложенных деталей приводят велосипед в движение ?

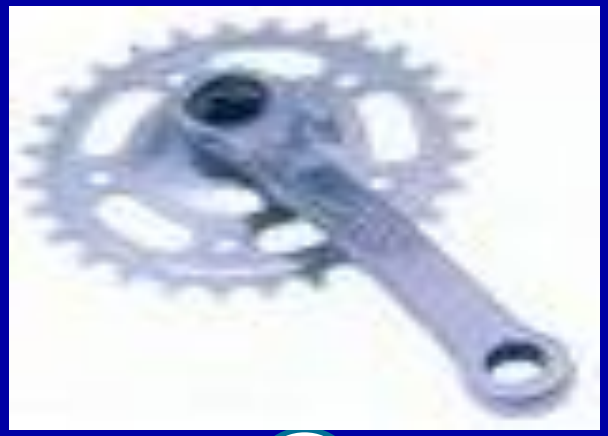

1

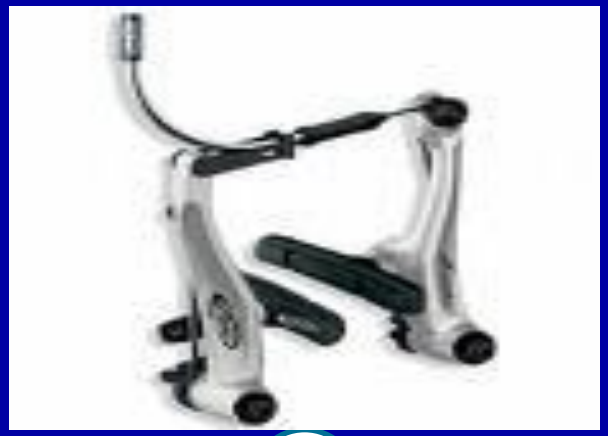

2

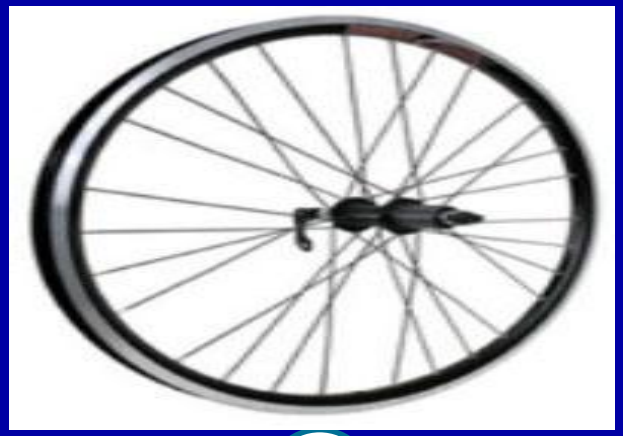

3

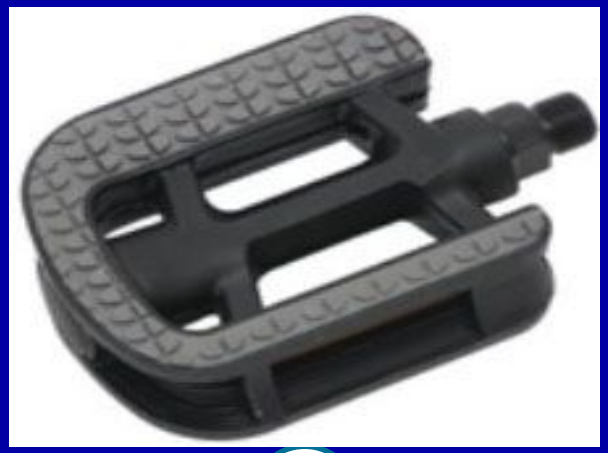

4

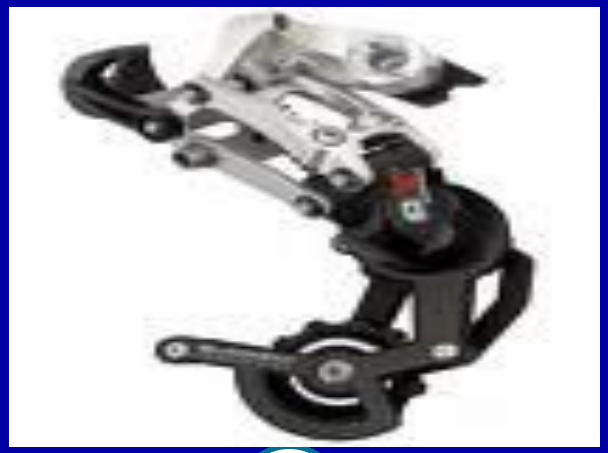

5

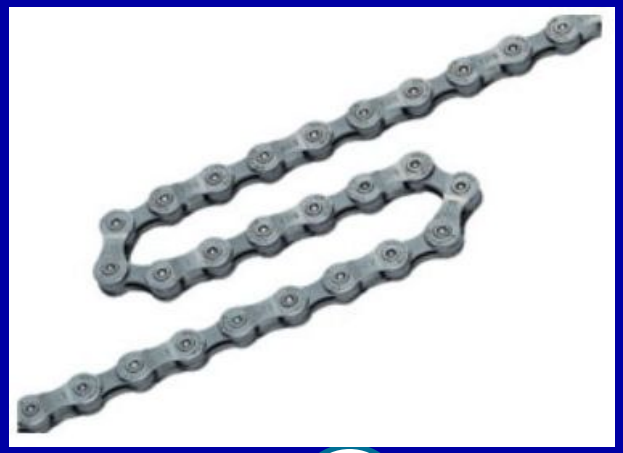

6

Вопрос № 12 .

Определите ,какая деталь названа правильно?

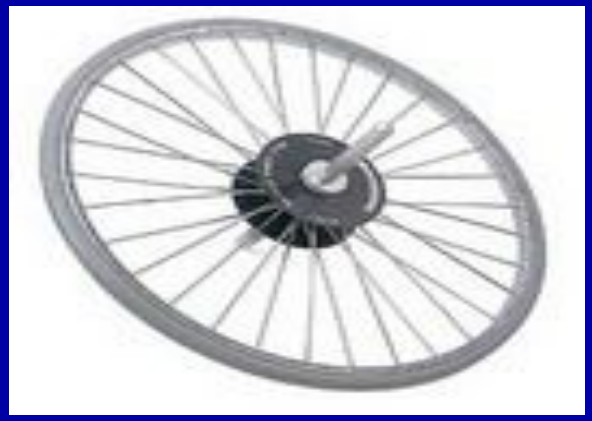

1 покрышка

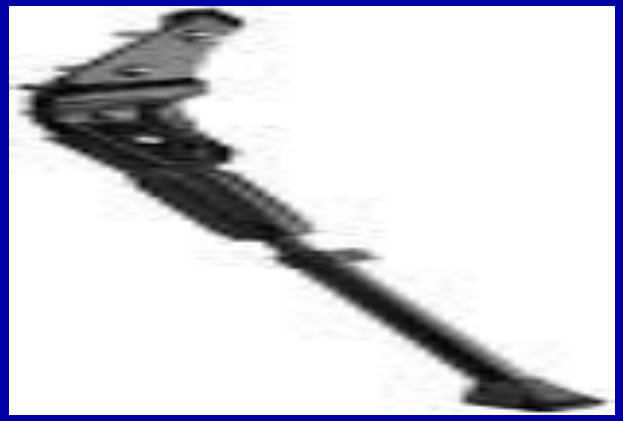

2 ручной тормоз

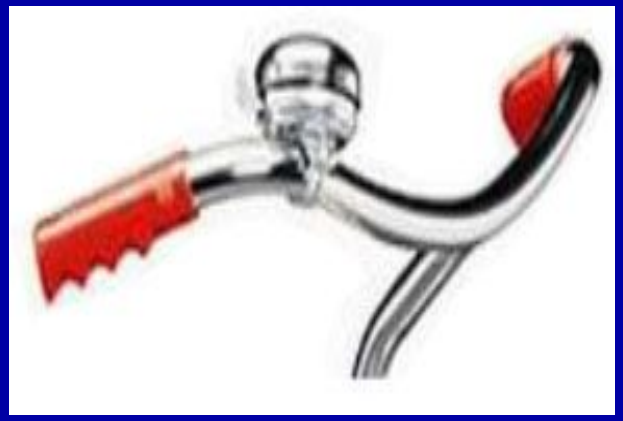

3 руль

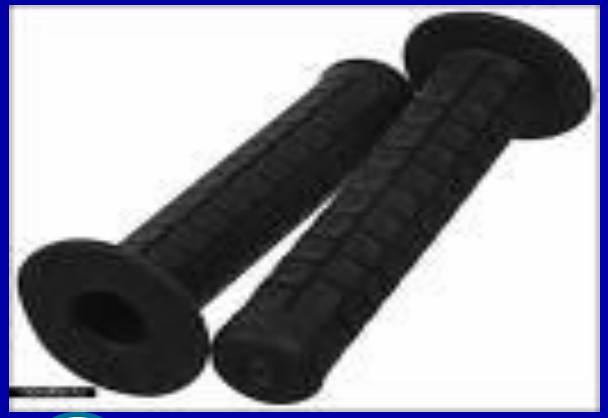

4 подножки

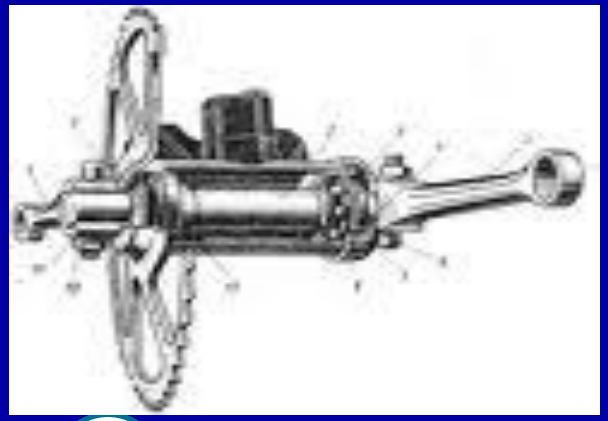

5 каретка

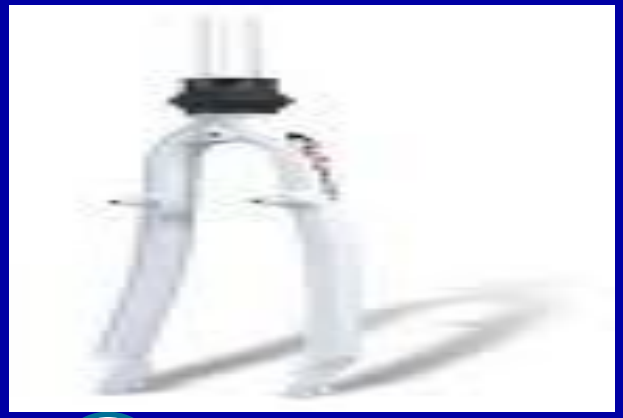

6 вилка

Вопрос № 13 .

Определите ,кто из велосипедистов и пешеходов соблюдает ПДД при движении вне населенного пункта?

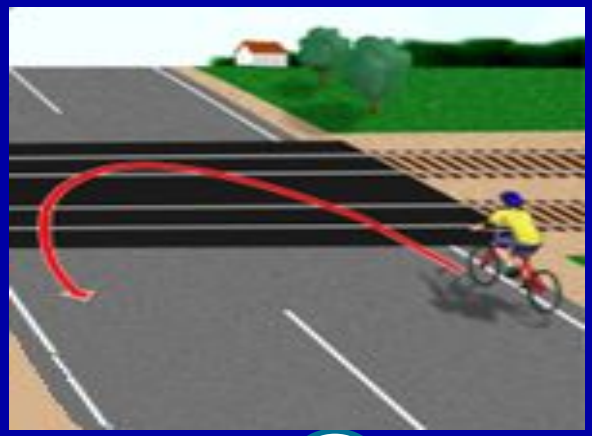

1

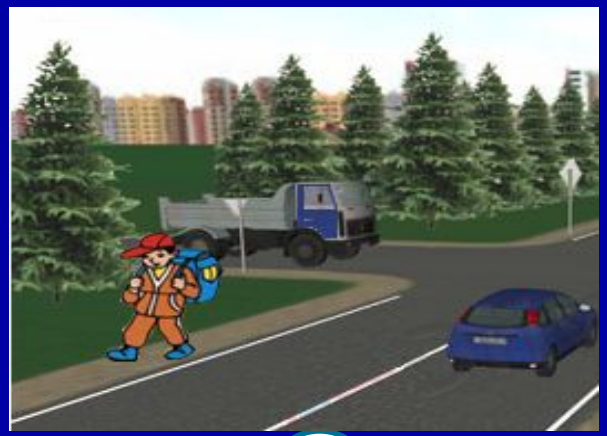

2

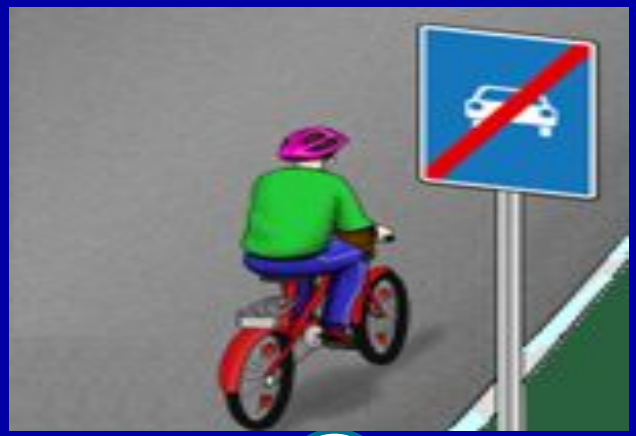

3

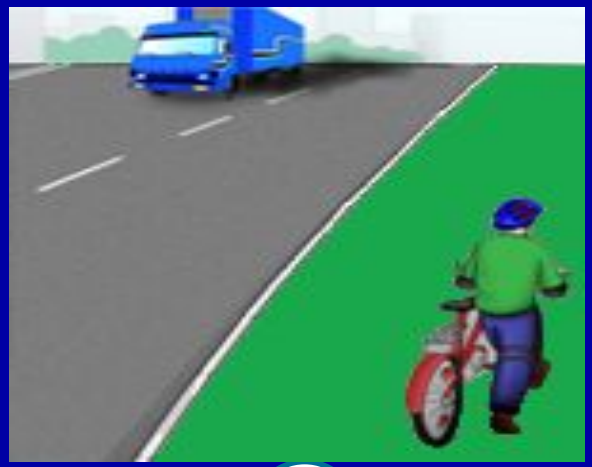

4

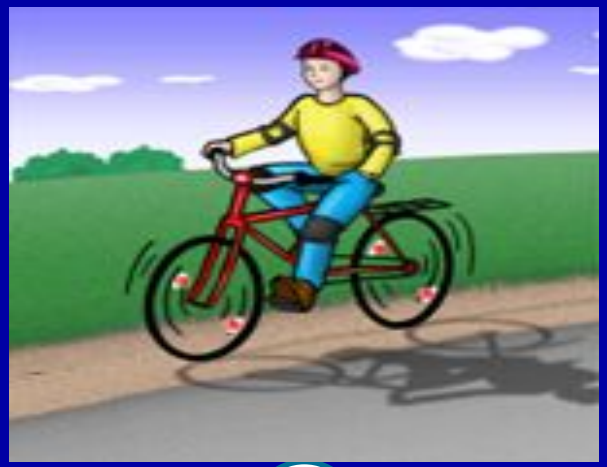

5

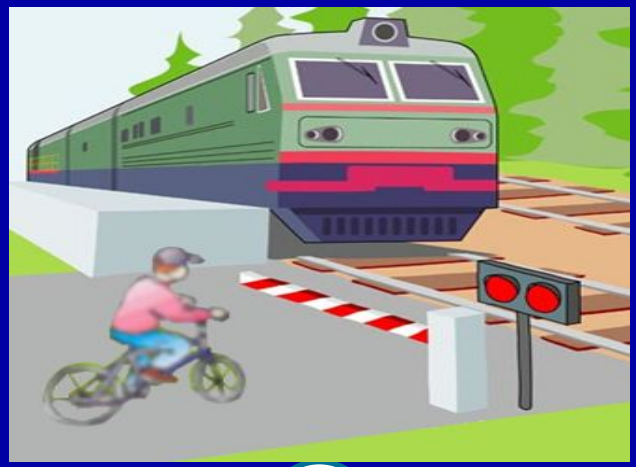

6

Вопрос № 14 .

Определите ,кто из велосипедистов и пешеходов не соблюдает ПДД при движении вне населенного пункта?

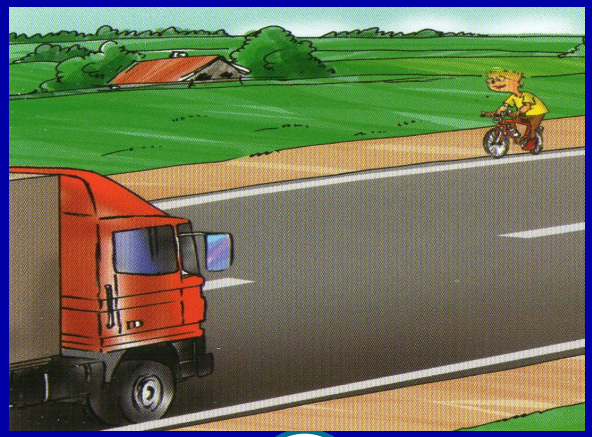

1

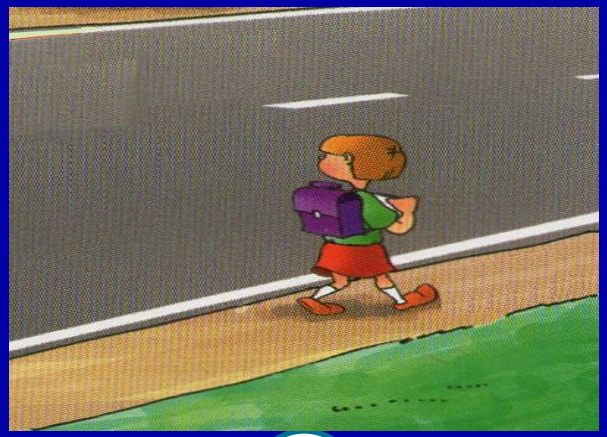

2

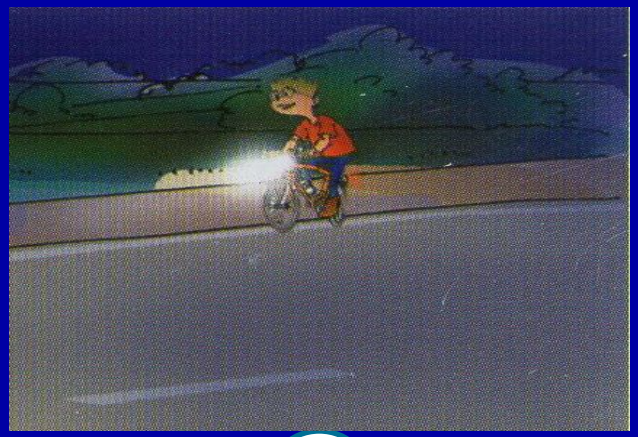

3

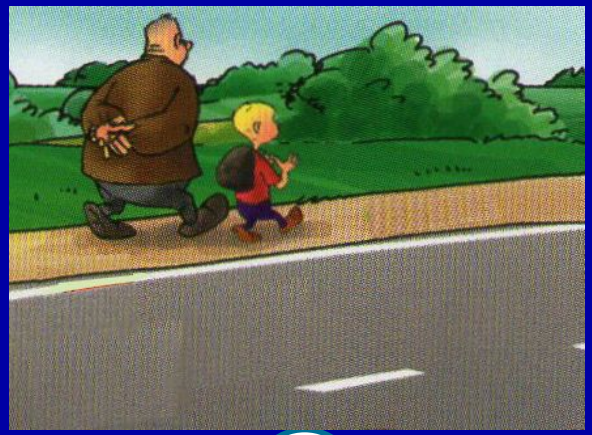

4

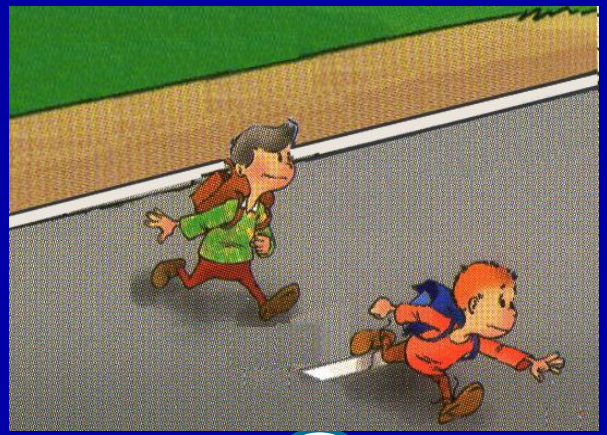

5

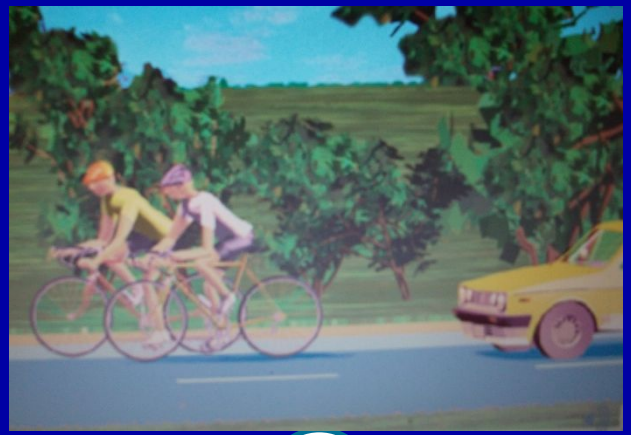

6

Вопрос № 15 .

Определите ,кто не соблюдает правила поведения в жилой зоне?

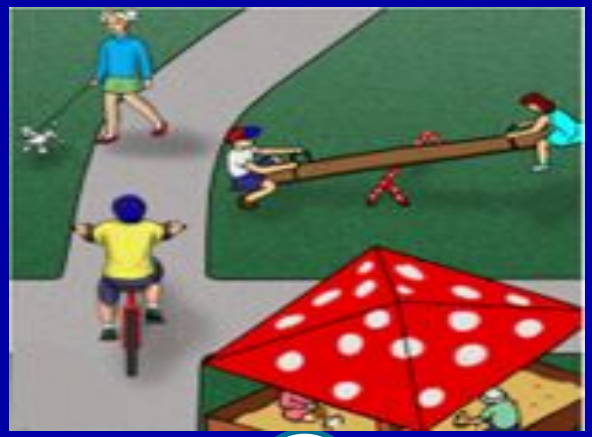

1

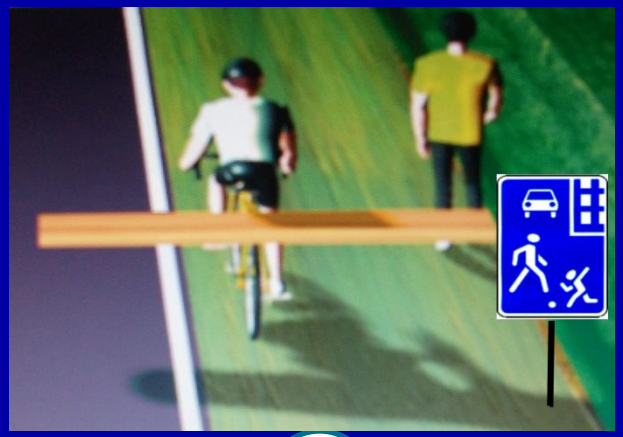

2

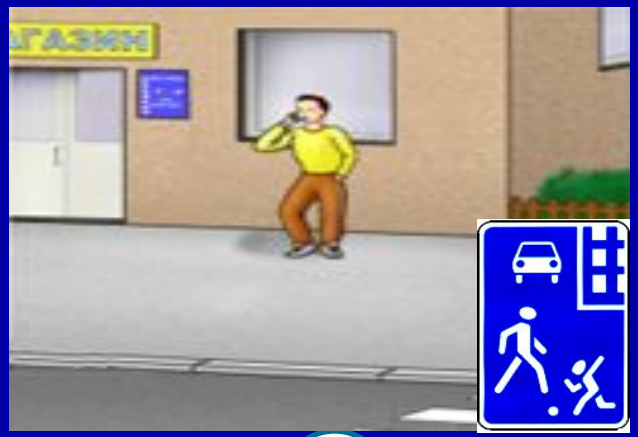

3

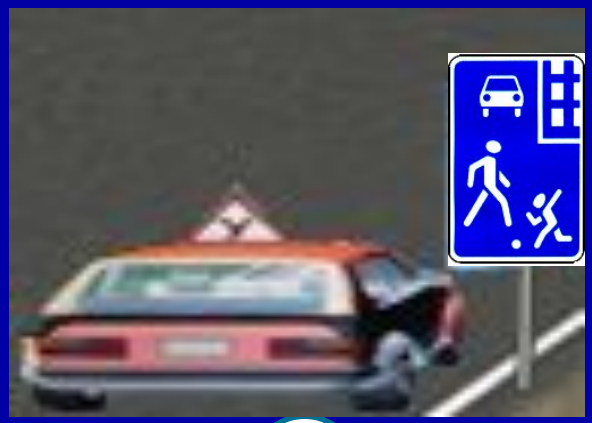

4

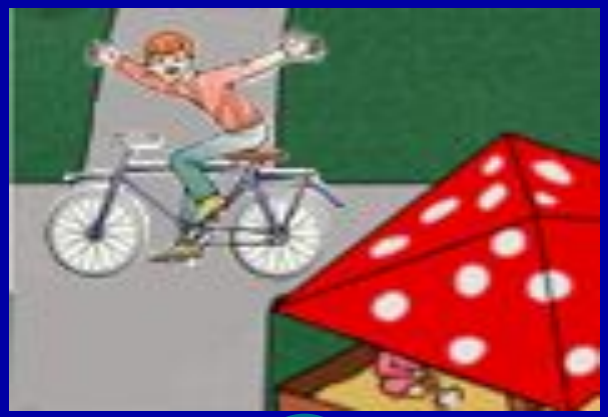

5

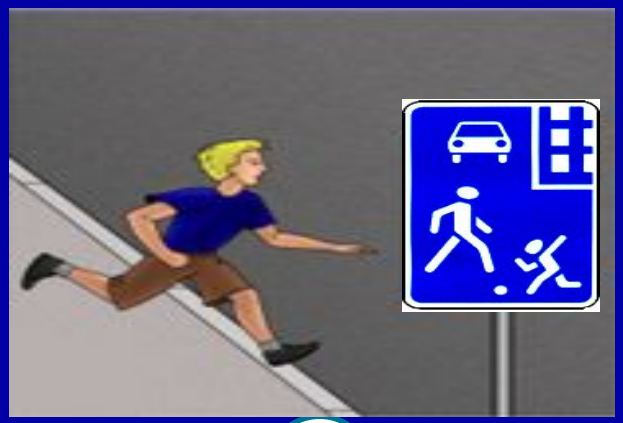

6

Вопрос № 16 .

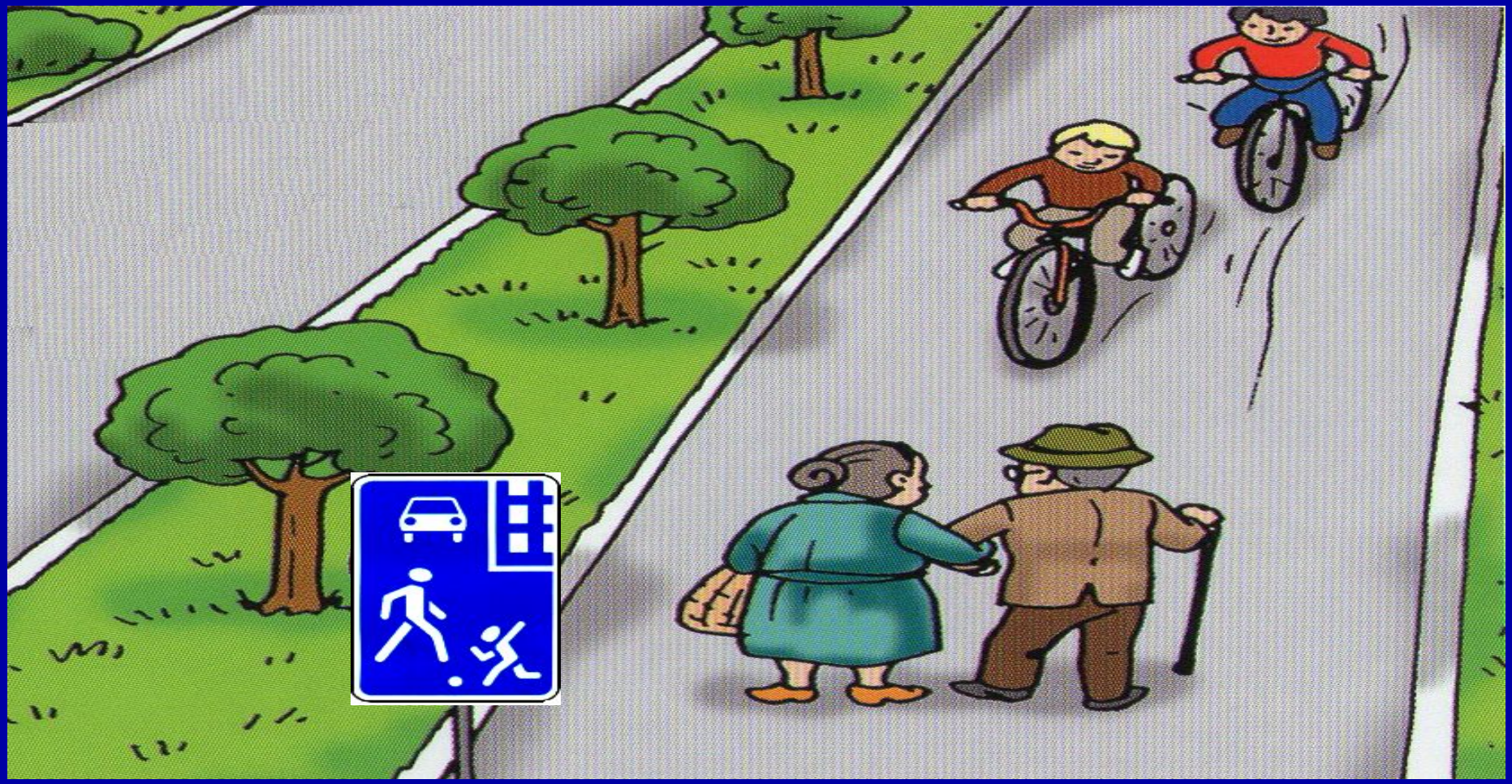

Определите ,кто - пешеходы или велосипедисты имеют преимущество в данной ситуации ?

Варианты ответа :

1). Велосипедисты 2). Пешеходы

Вопрос № 17 .

Определите ,каким пешеходам разрещено переходить проезжую часть ?

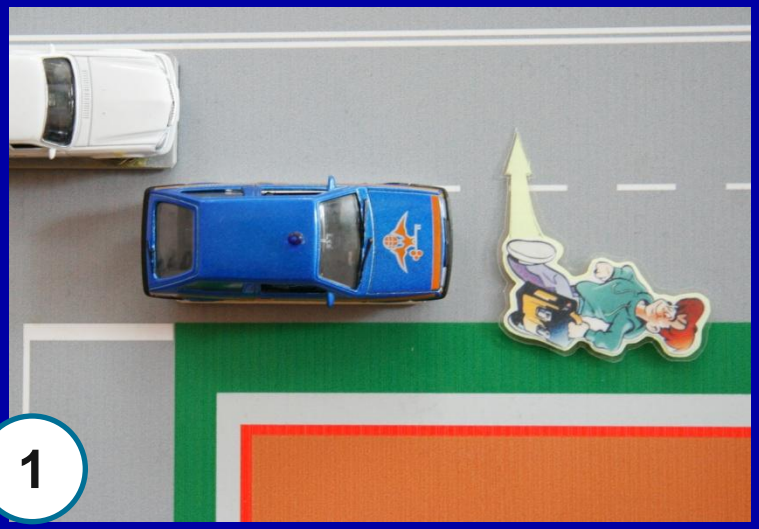

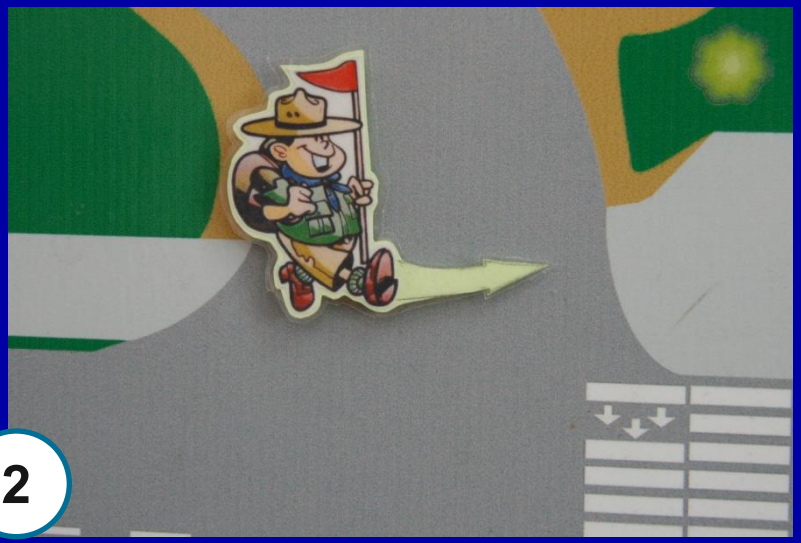

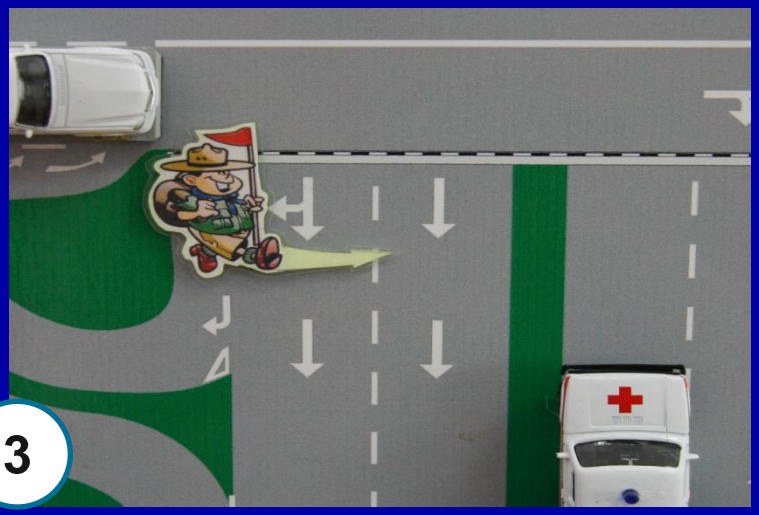

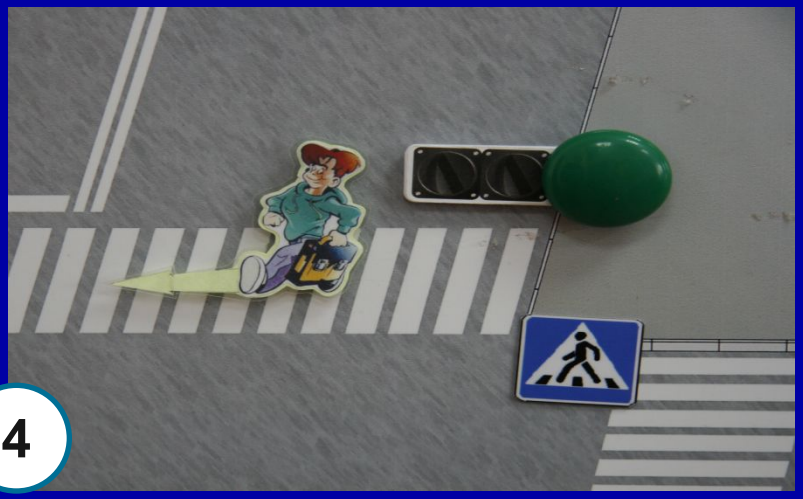

Вопрос № 18 .

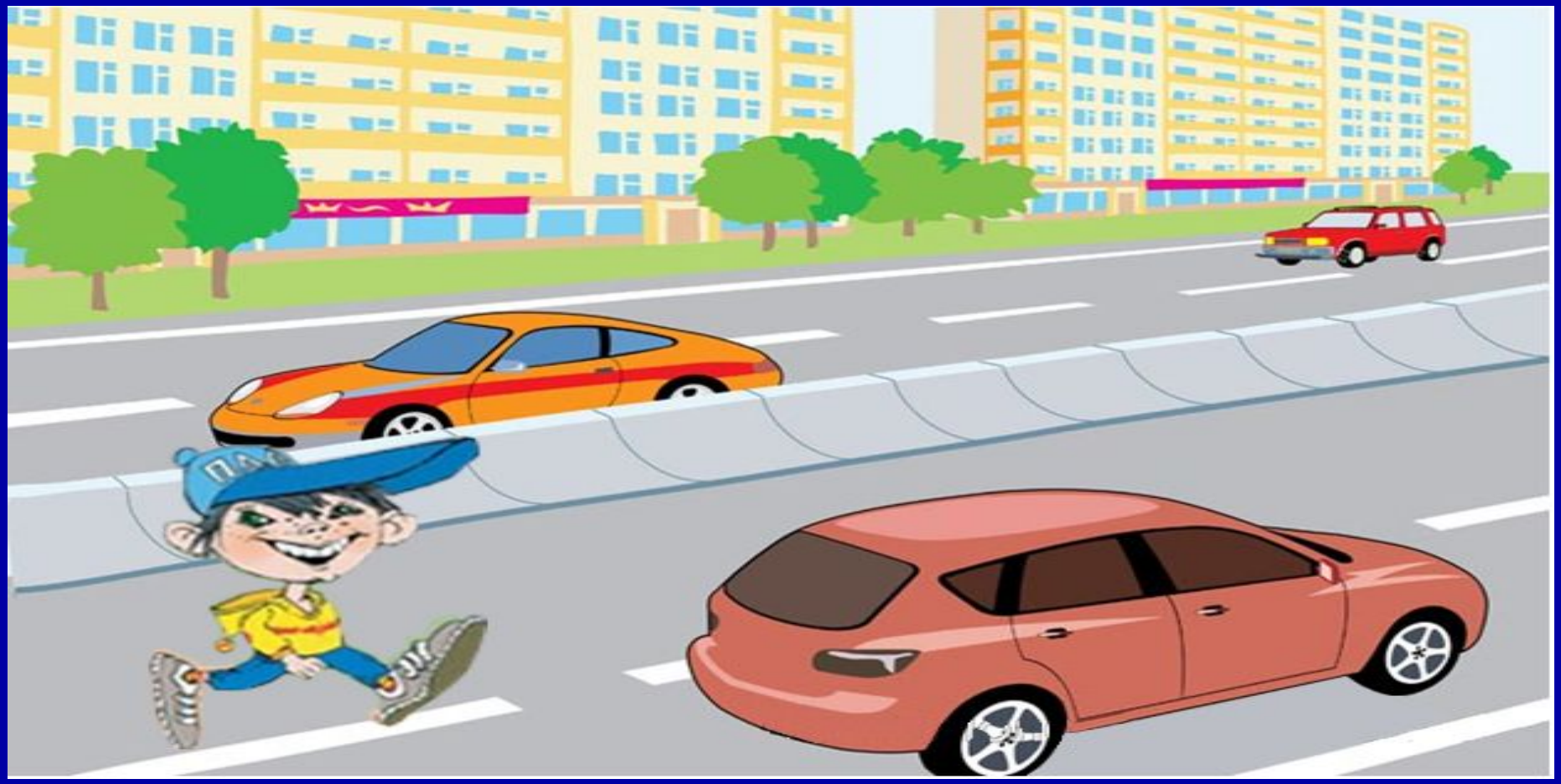

Разрешено ли пешеходу пересекать дорогу в данном месте ?

Варианты ответа :

1). Нет 2). Да

Вопрос № 19 .

Укажите дорожные знаки, у которых названия обозначены неверно?

1

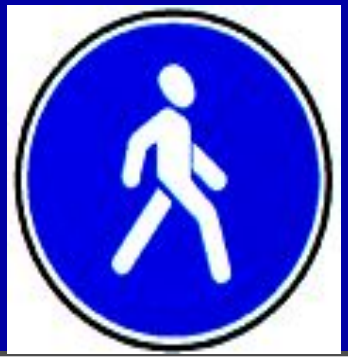

Пешеходная дорожка

2

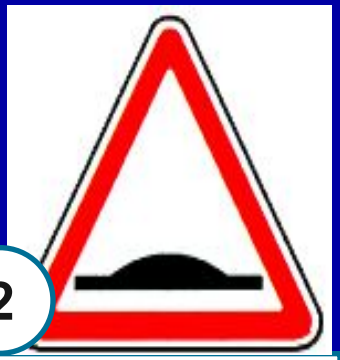

Неровная дорога

3

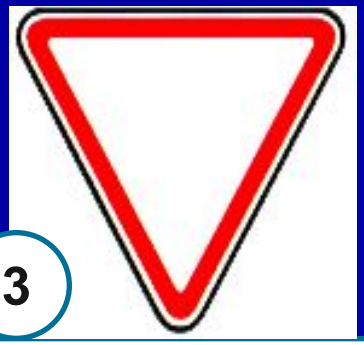

Уступите дорогу

4

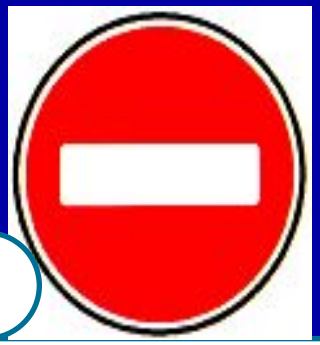

Движение запрещено

5

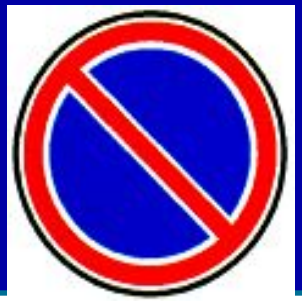

Остановка запрещена

6

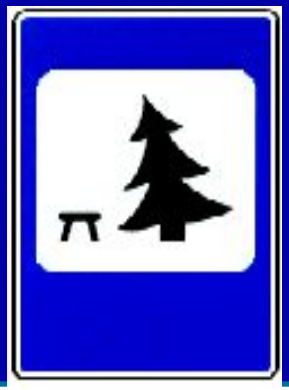

Место отдыха

7

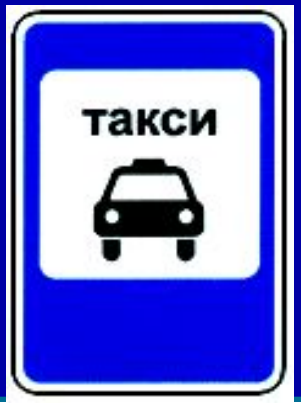

Место стоянки легковых такси

8

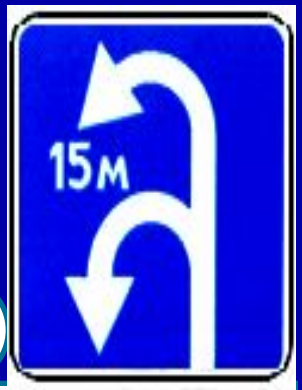

Место для разворота

Вопрос № 20 .

Выберите те дорожные знаки, которые относятся к знакам сервиса ?

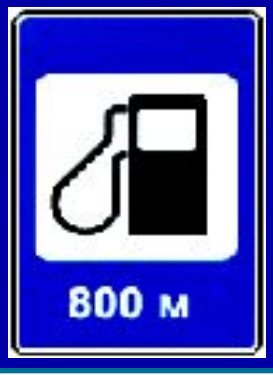

1

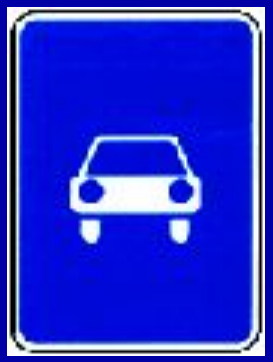

2

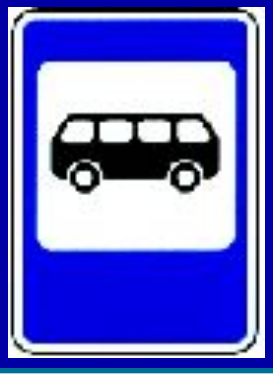

3

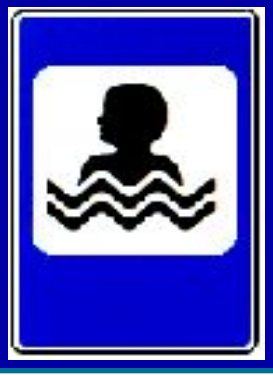

4

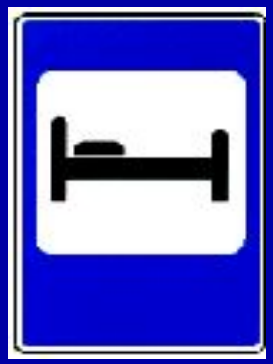

5

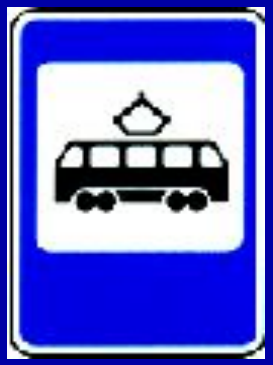

6

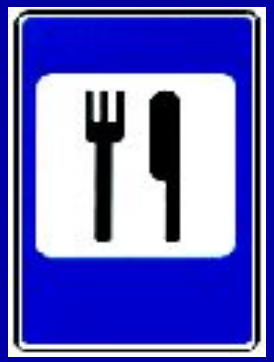

7

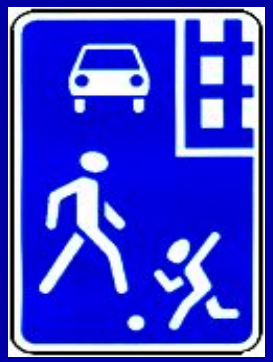

8

Конец задания

Ответы

1. 1
2. 3
3. 1
4. 2
5. 2
6. 3
7. 1, 3
8. 1
9. 2, 3
10. 1, 3
11. 1, 4, 6
12. 3, 5, 6
13. 4, 6
14. 2, 5, 6
15. 2, 4, 5
16. 2
17. 2, 4
18. 1
19. 2, 4, 5, 8
20. 1, 4, 5, 7