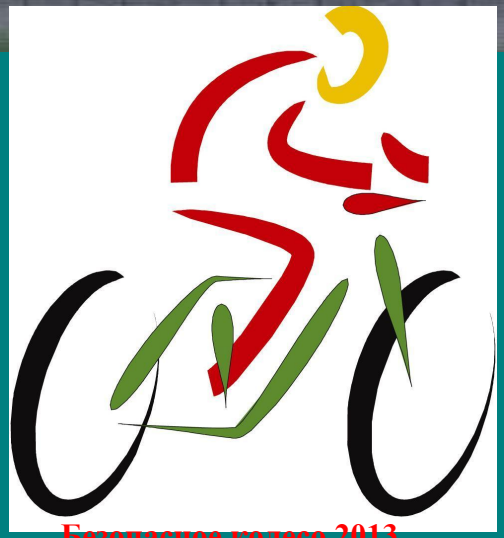

Знатоки Правил дорожного движения

В рамках выполнения Федеральной целевой программы «Повышения безопасности дорожного движения в 2006-2012 годах»

35 ЛЕТ СО ДНЯ ОБРАЗОВАНИЯ ОТРЯДОВ ЮИД

Знатоки Правил дорожного движения

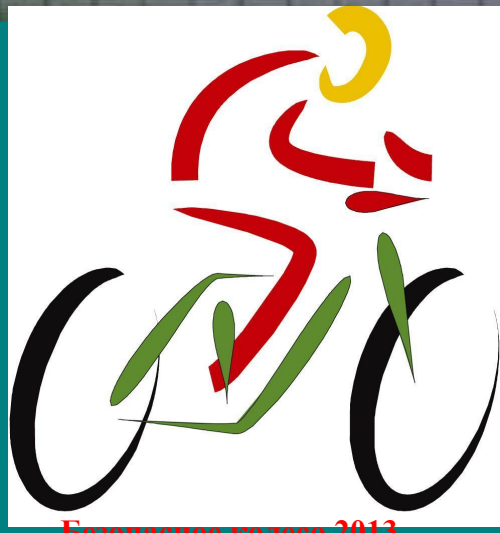

вопрос 1

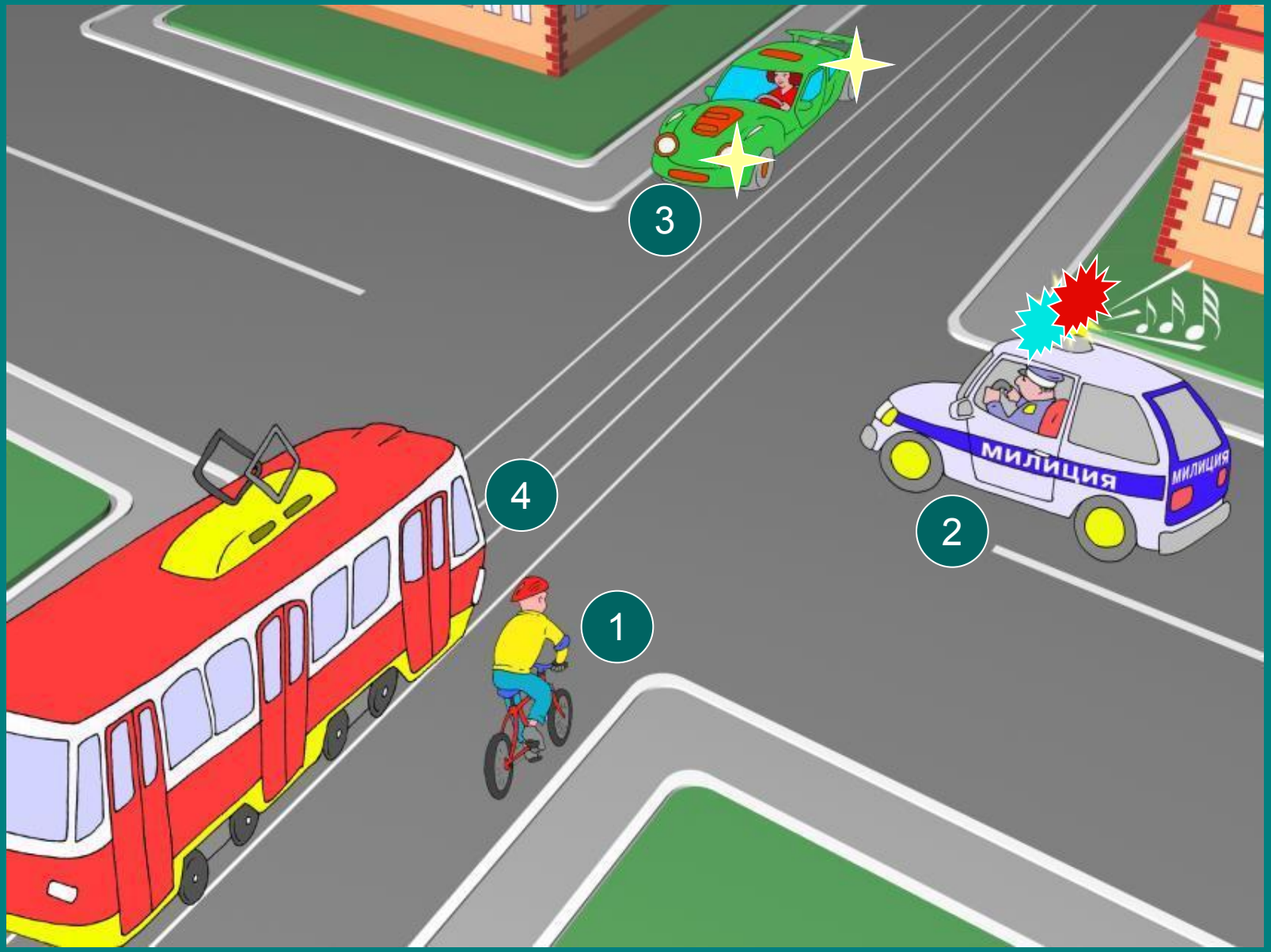

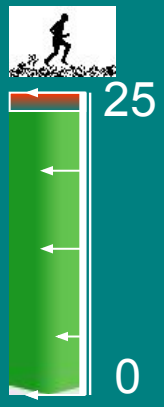

Картинку вы увидите на 25 секунд

Определите очередность проезда перекрестка

Знатоки Правил дорожного движения

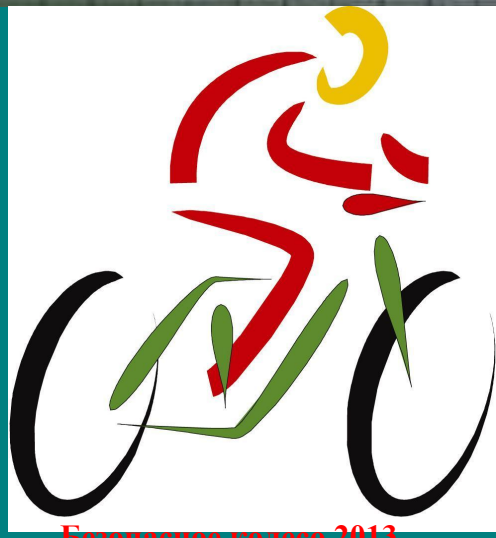

вопрос 2

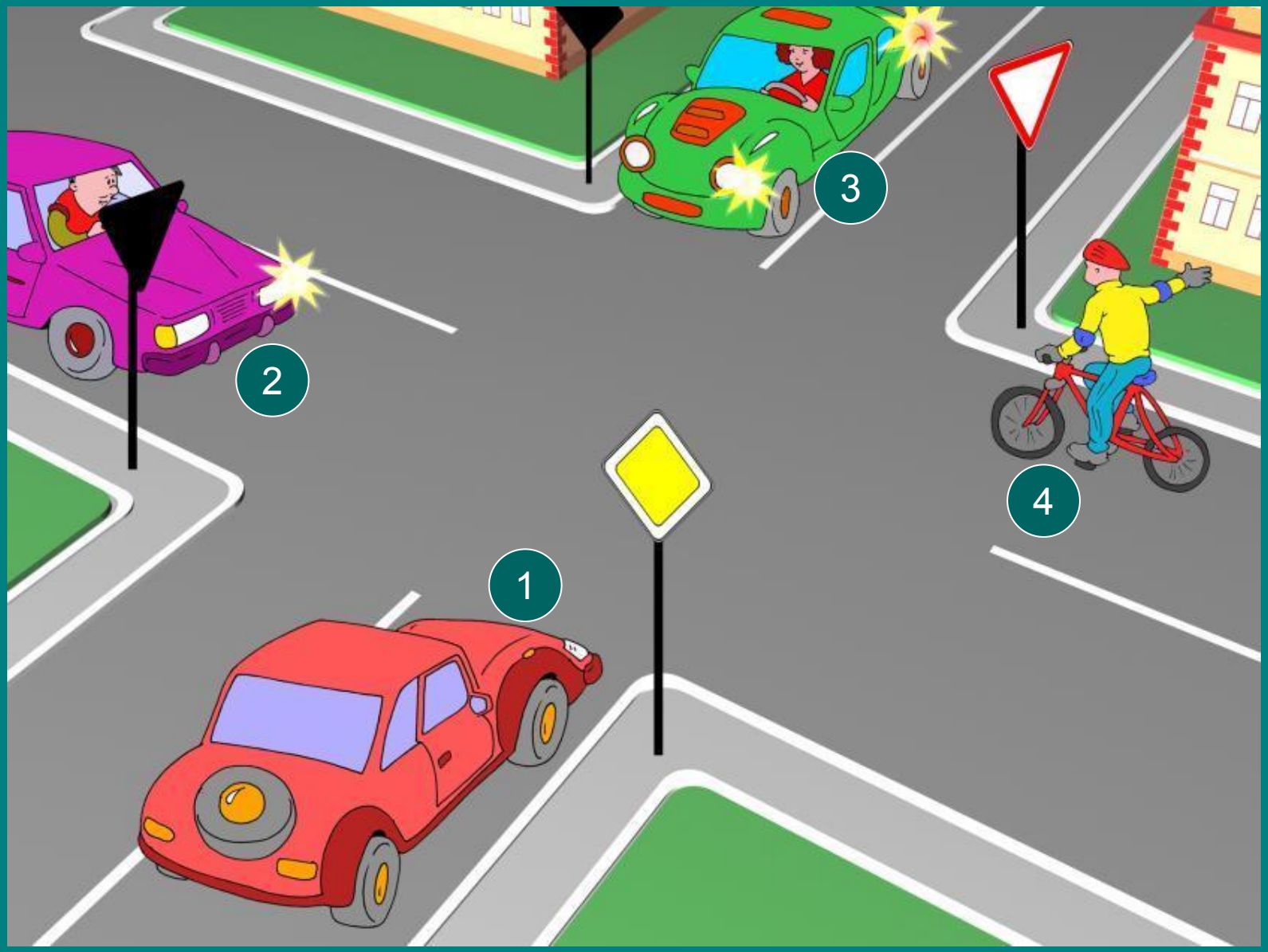

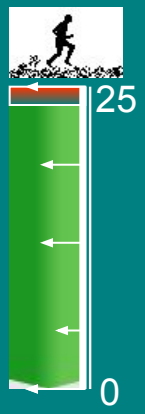

Картинку вы увидите на 25 секунд

Определите очередность проезда перекрестка

Знатоки Правил дорожного движения

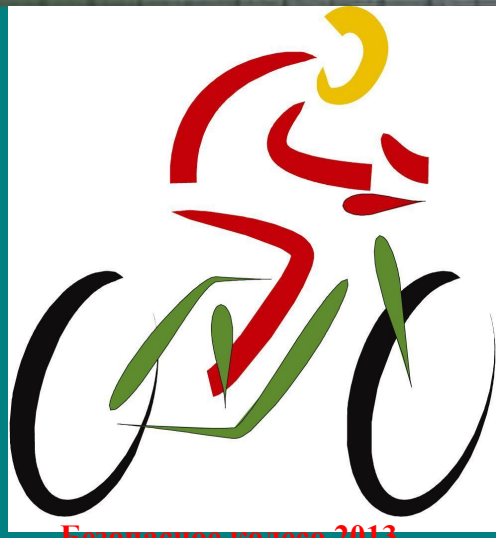

вопрос 3

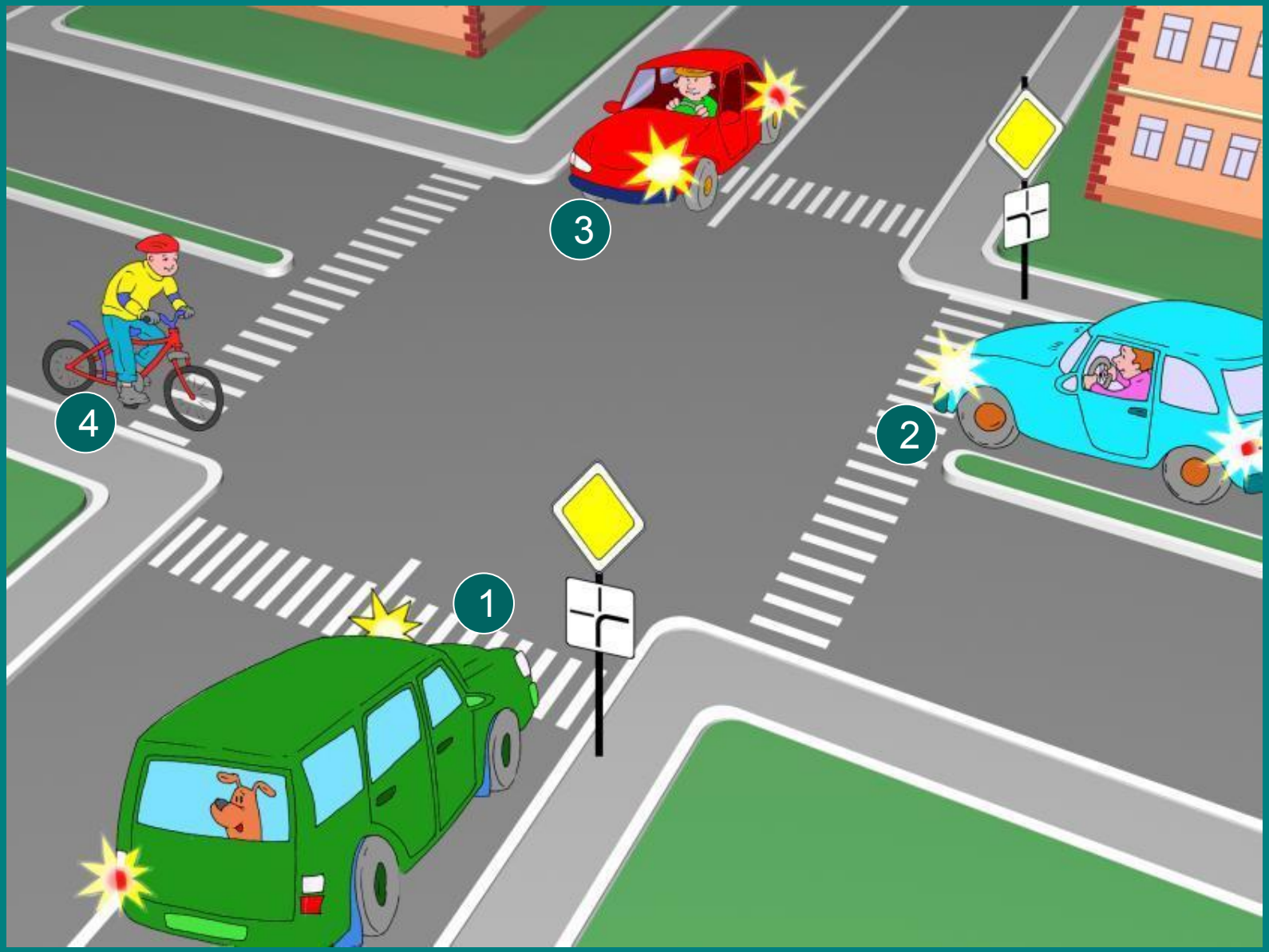

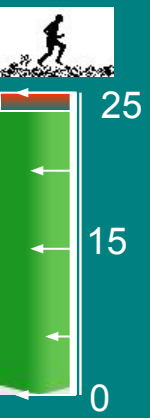

Картинку вы увидите на 25 секунд

Определите очередность проезда перекрестка

Знатоки Правил дорожного движения

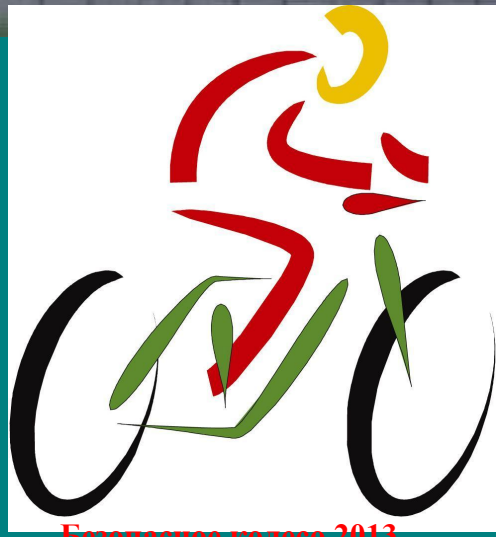

вопрос 4

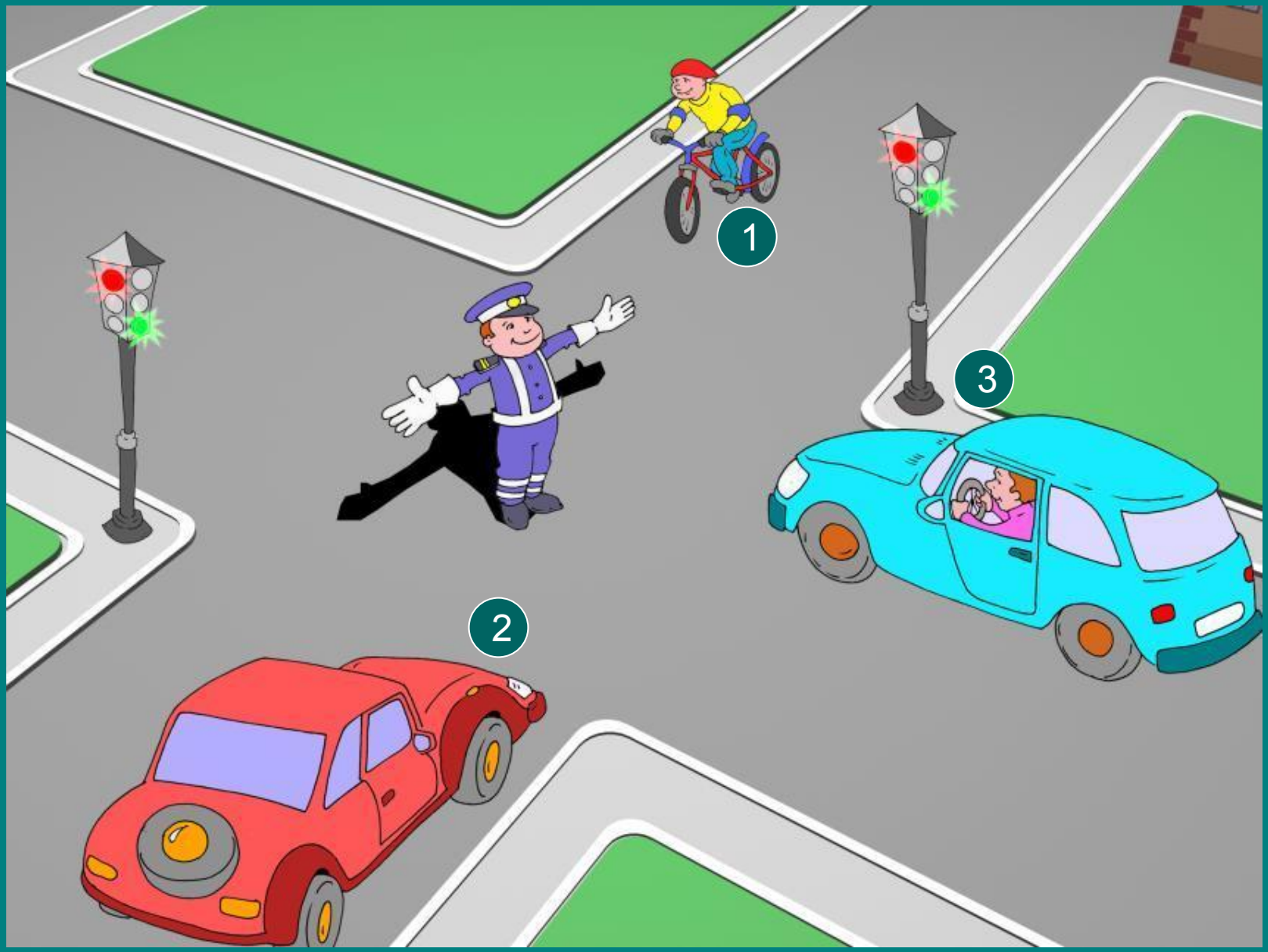

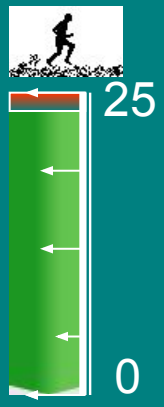

Картинку вы увидите на 25 секунд

Определите очередность проезда перекрестка

Знатоки Правил дорожного движения

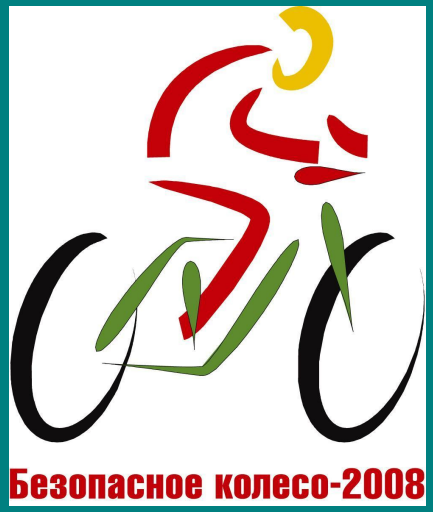

вопрос 5

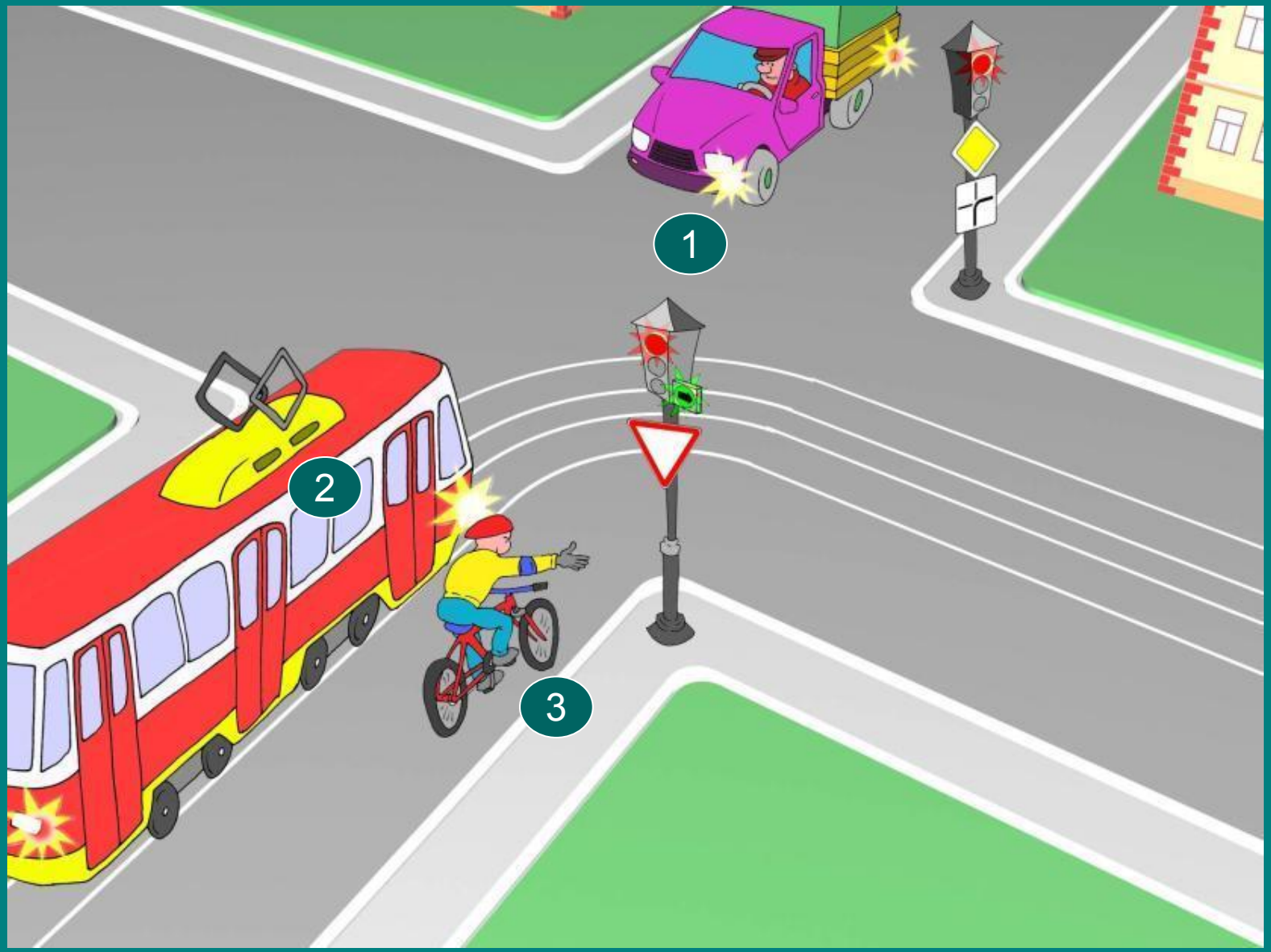

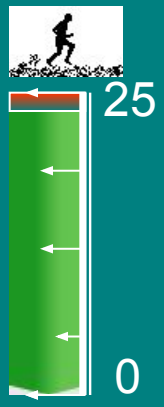

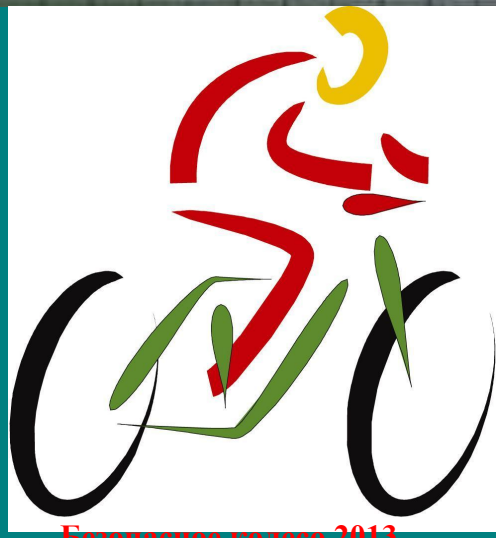

Картинку вы увидите на 25 секунд

Определите очередность проезда перекрестка

Знатоки Правил дорожного движения

вопрос 6

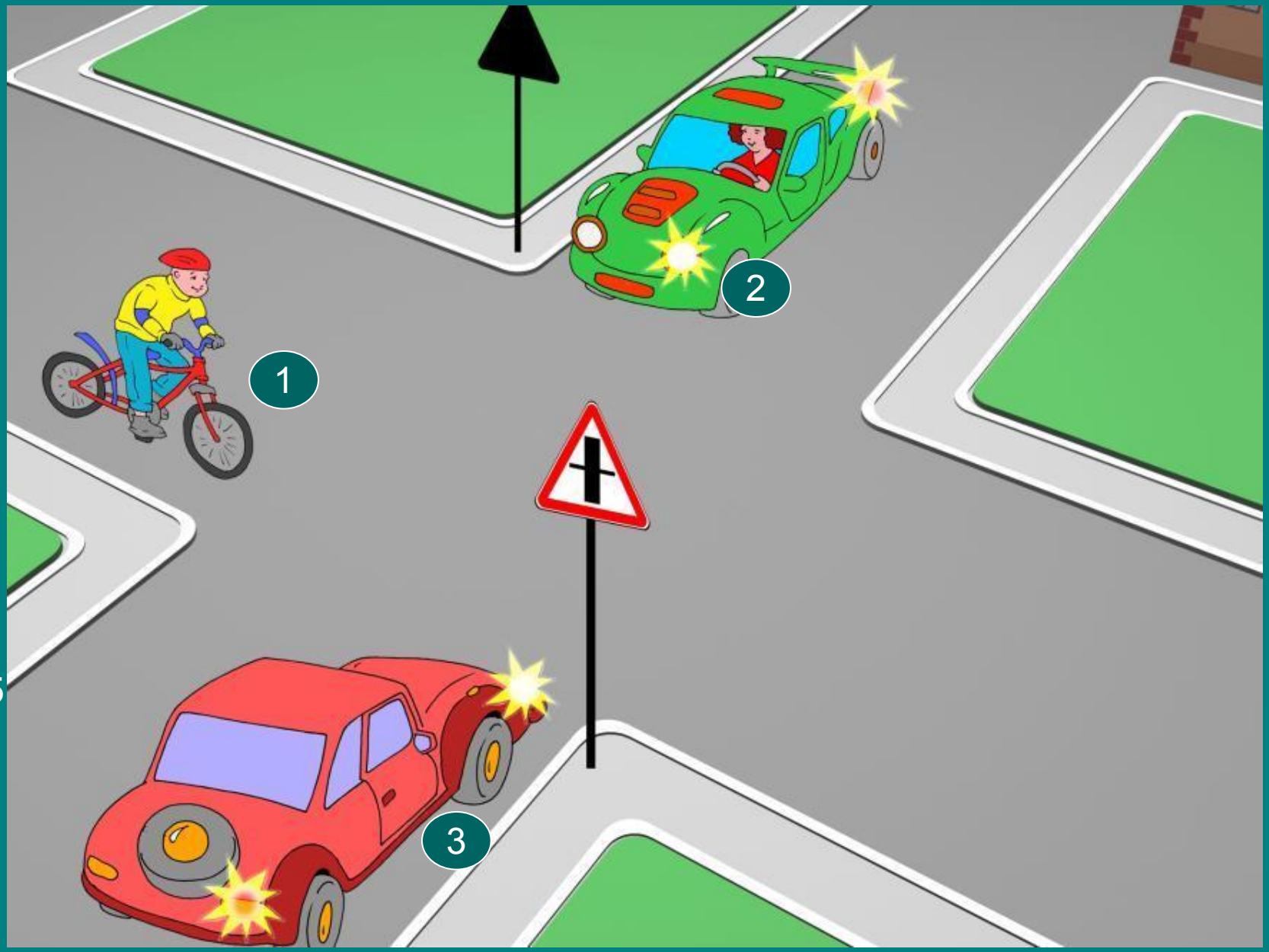

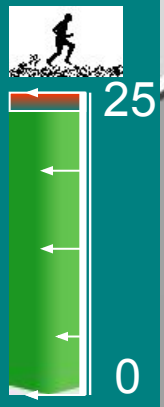

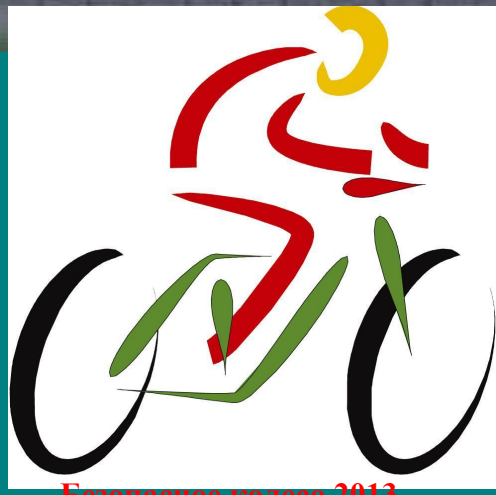

Картинку вы увидите на 25 секунд

Определите очередность проезда перекрестка

Знатоки Правил дорожного движения

вопрос 7

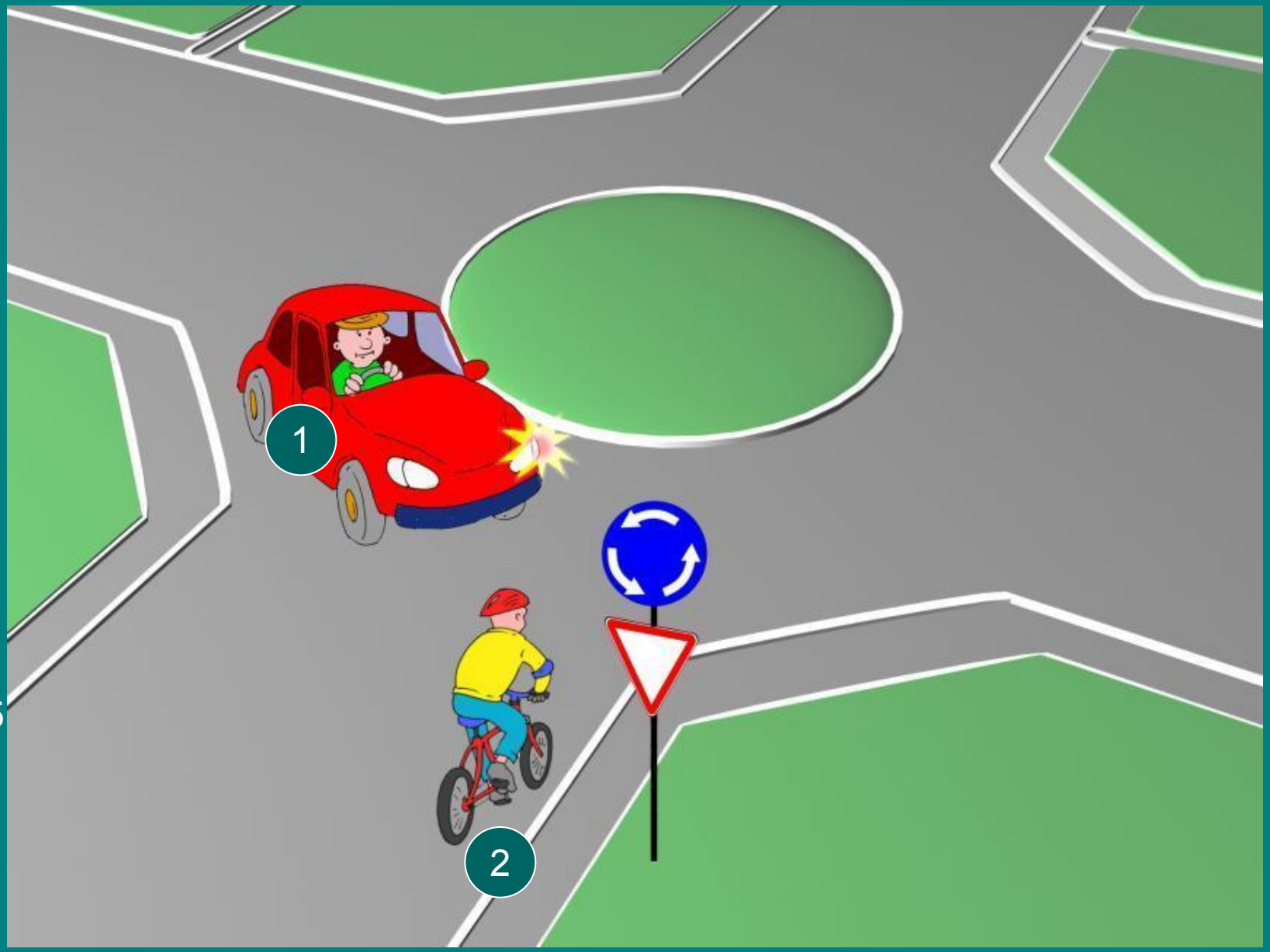

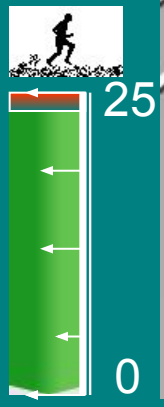

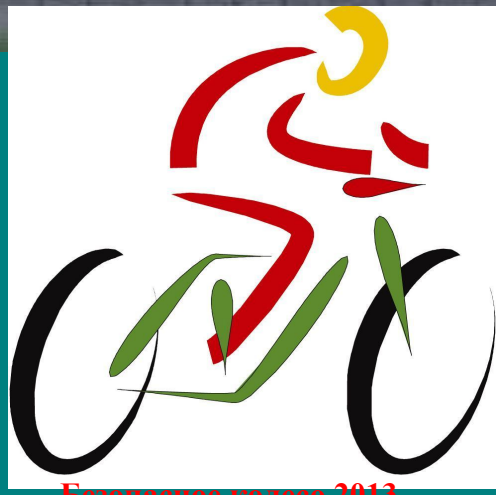

Картинку вы увидите на 25 секунд

Определите очередность проезда перекрестка

Знатоки Правил дорожного движения

вопрос 8

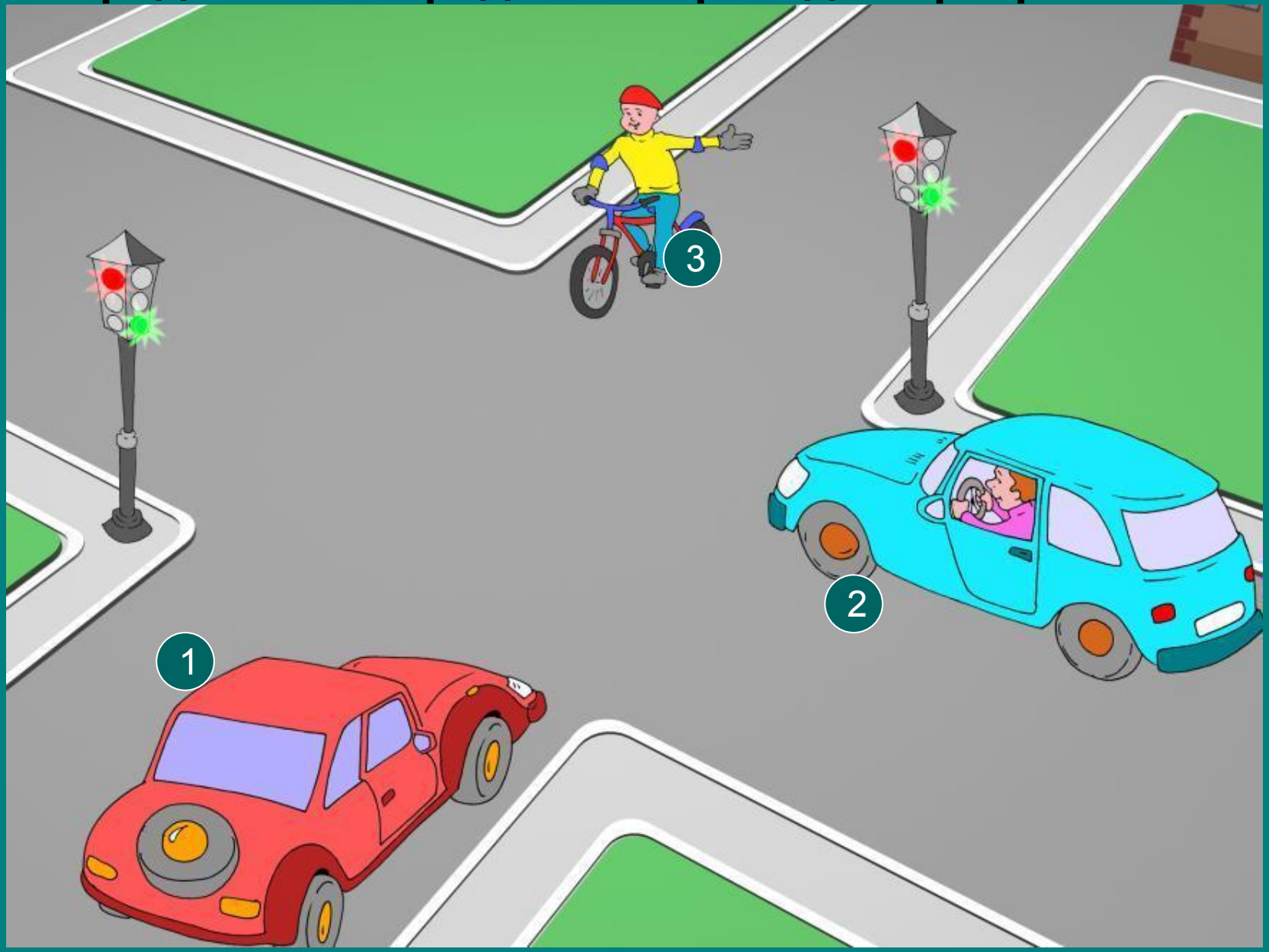

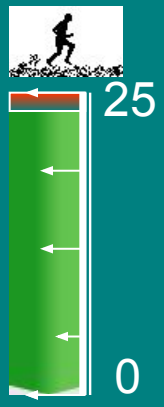

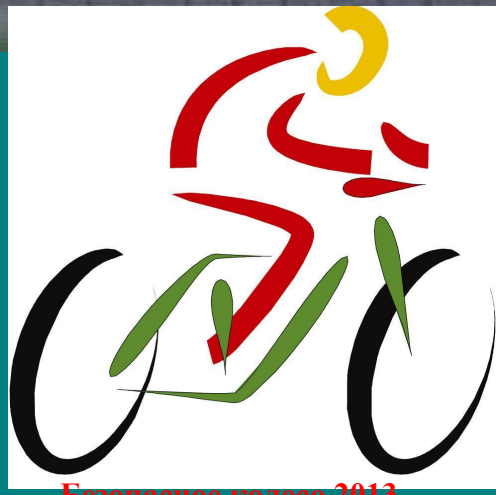

Картинку вы увидите на 25 секунд

Определите очередность проезда перекрестка

Знатоки Правил дорожного движения

вопрос 9

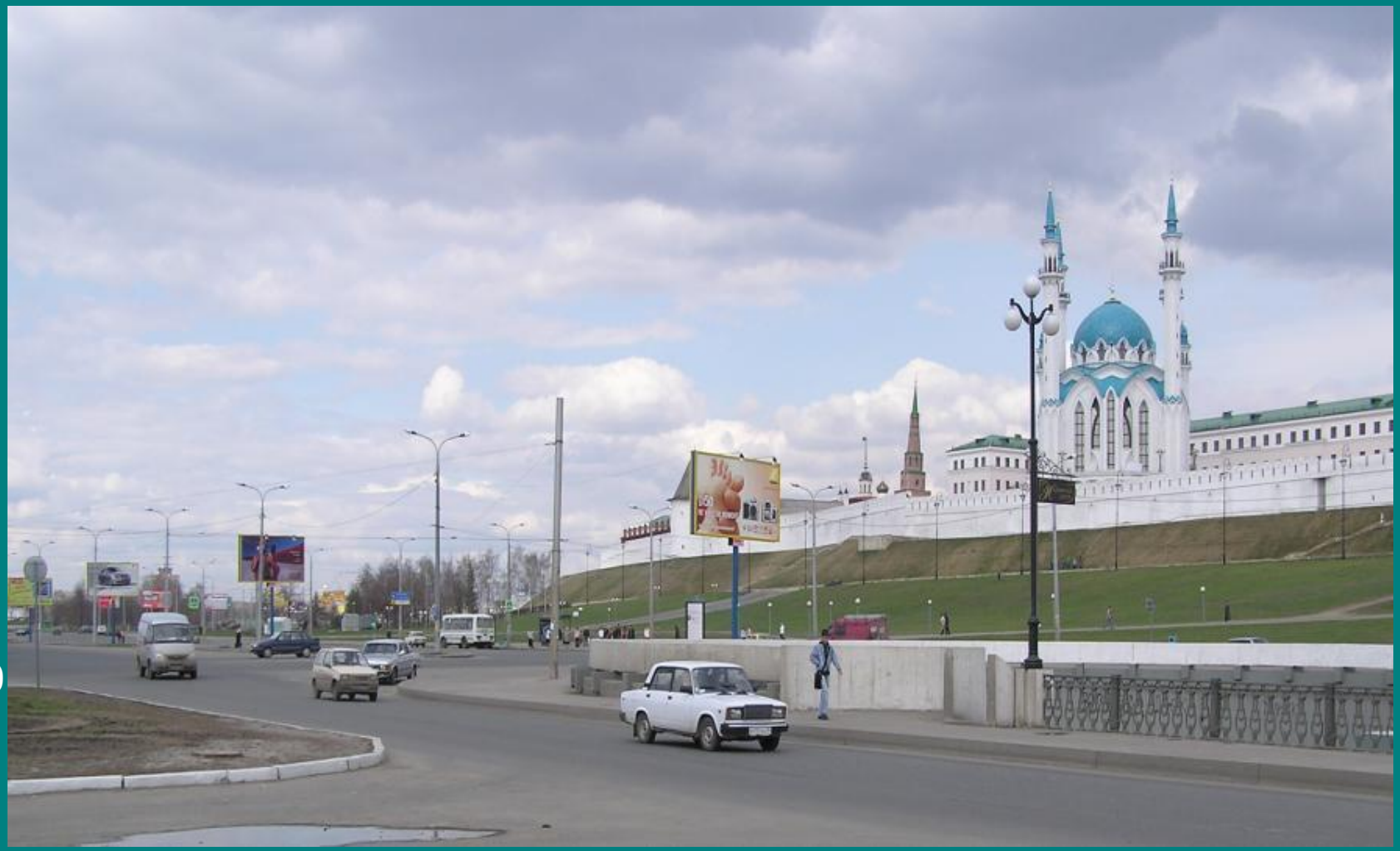

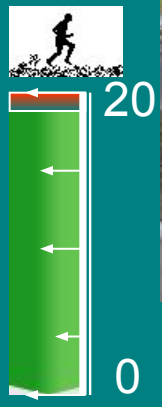

Фотографию вы увидите на 20 секунд

Блоки вы увидите на 10 секунд

Посмотрите внимательно

Выпишите лишние блоки

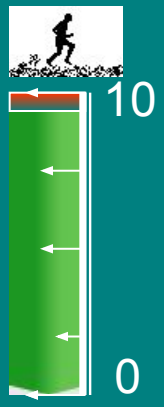

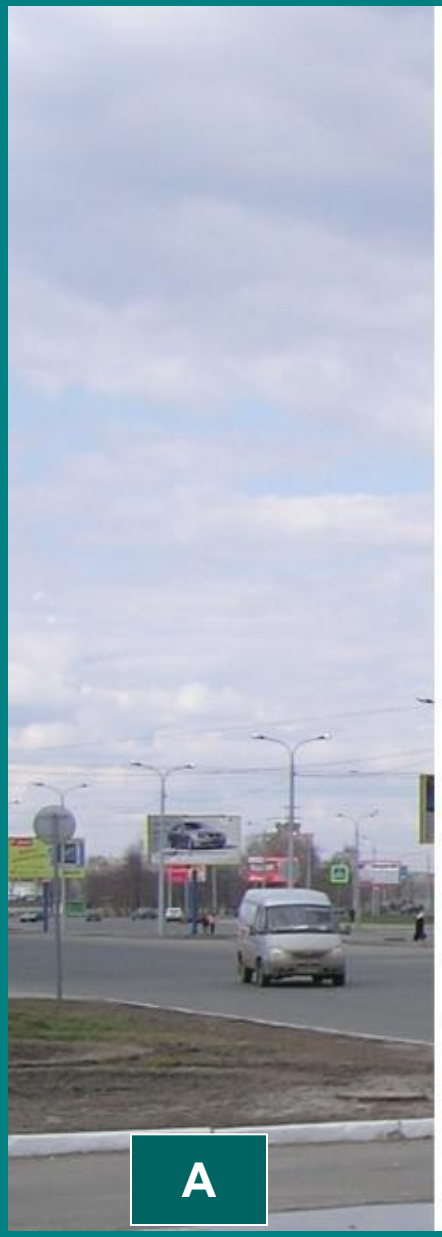

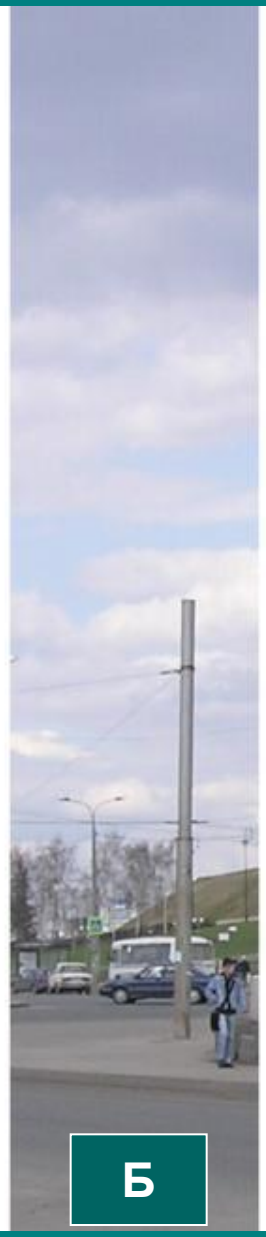

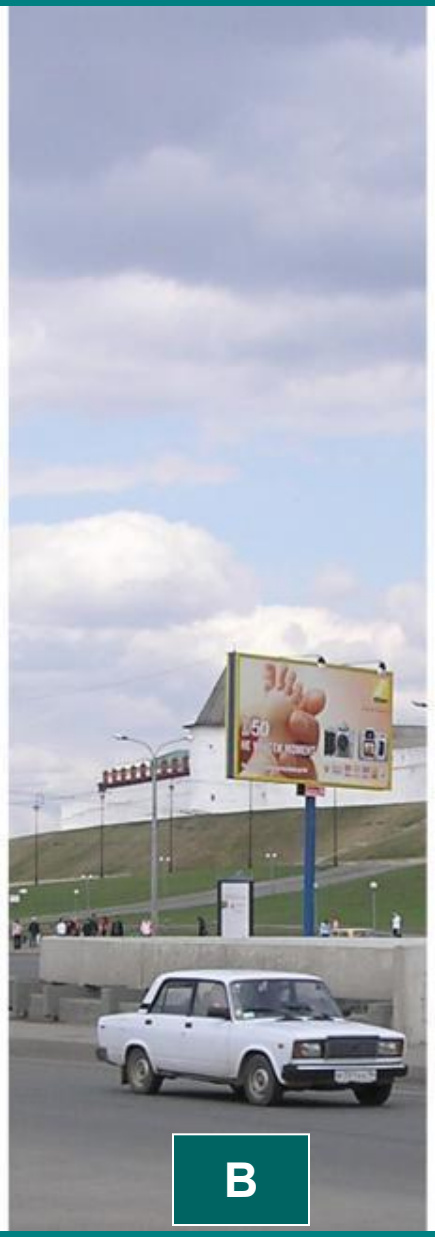

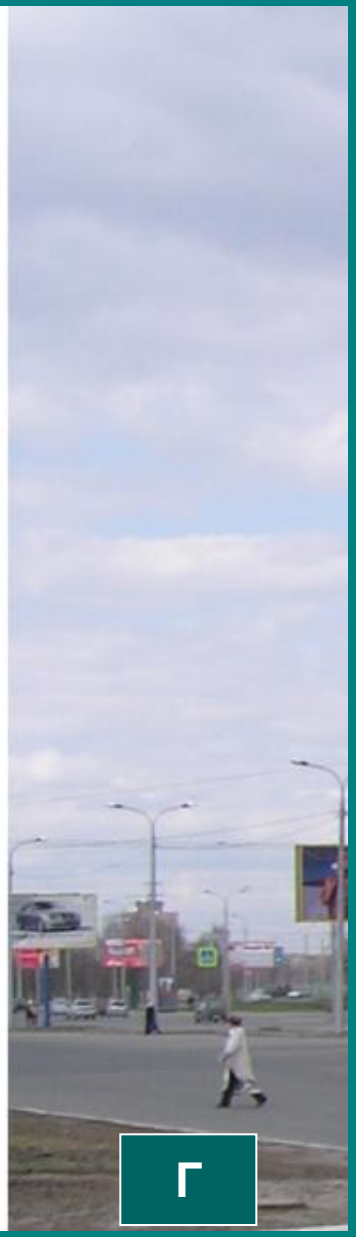

Знатоки Правил дорожного движения

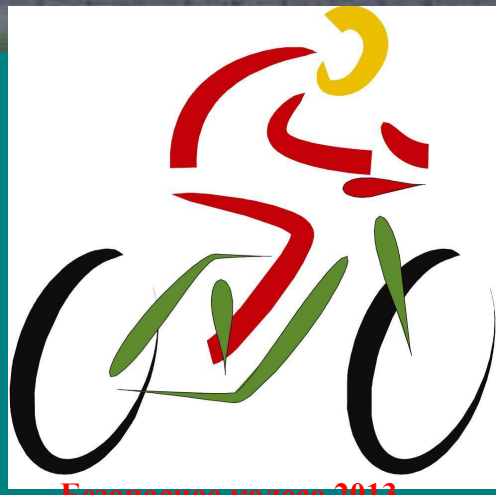

вопрос 10

Фотографию вы увидите на 20 секунд

Блоки вы увидите на 10 секунд

ВНИМАТЕЛЬНО ПОМОТРИТЕ НА ФОТОГРАФИЮ

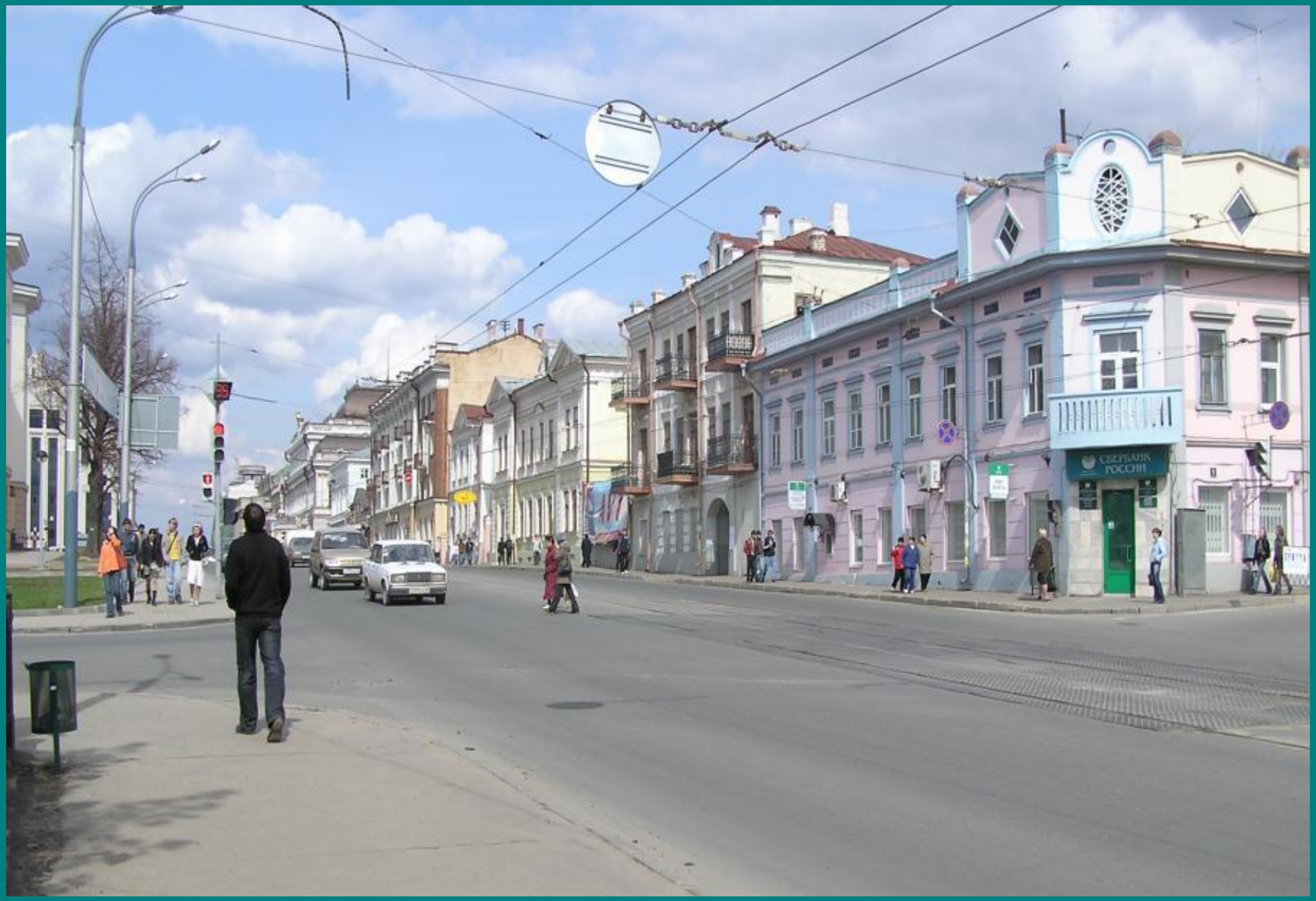

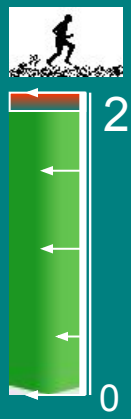

уберите 2 лишних фрагмента

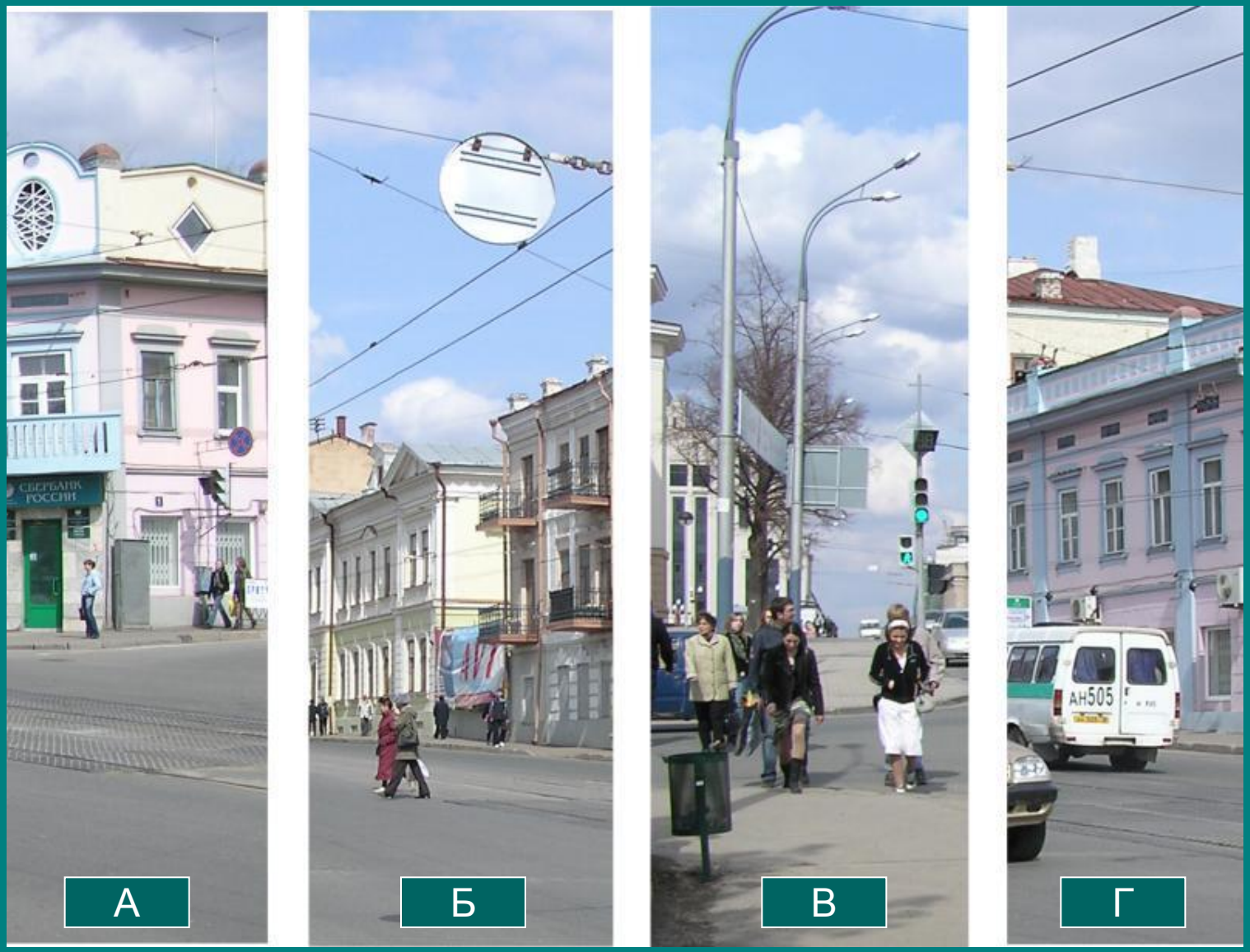

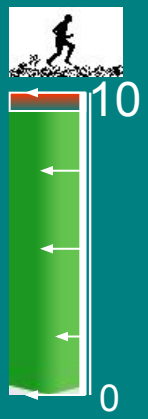

Знатоки Правил дорожного движения

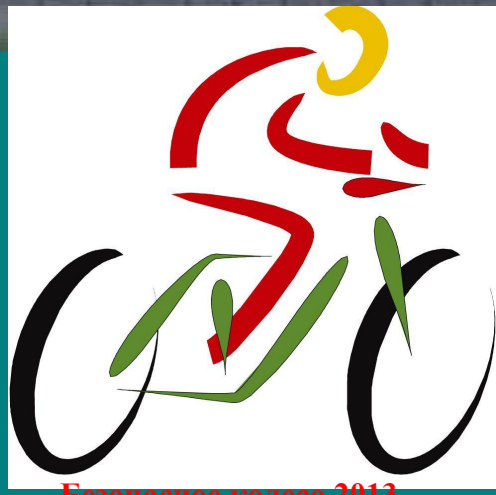

вопрос 11

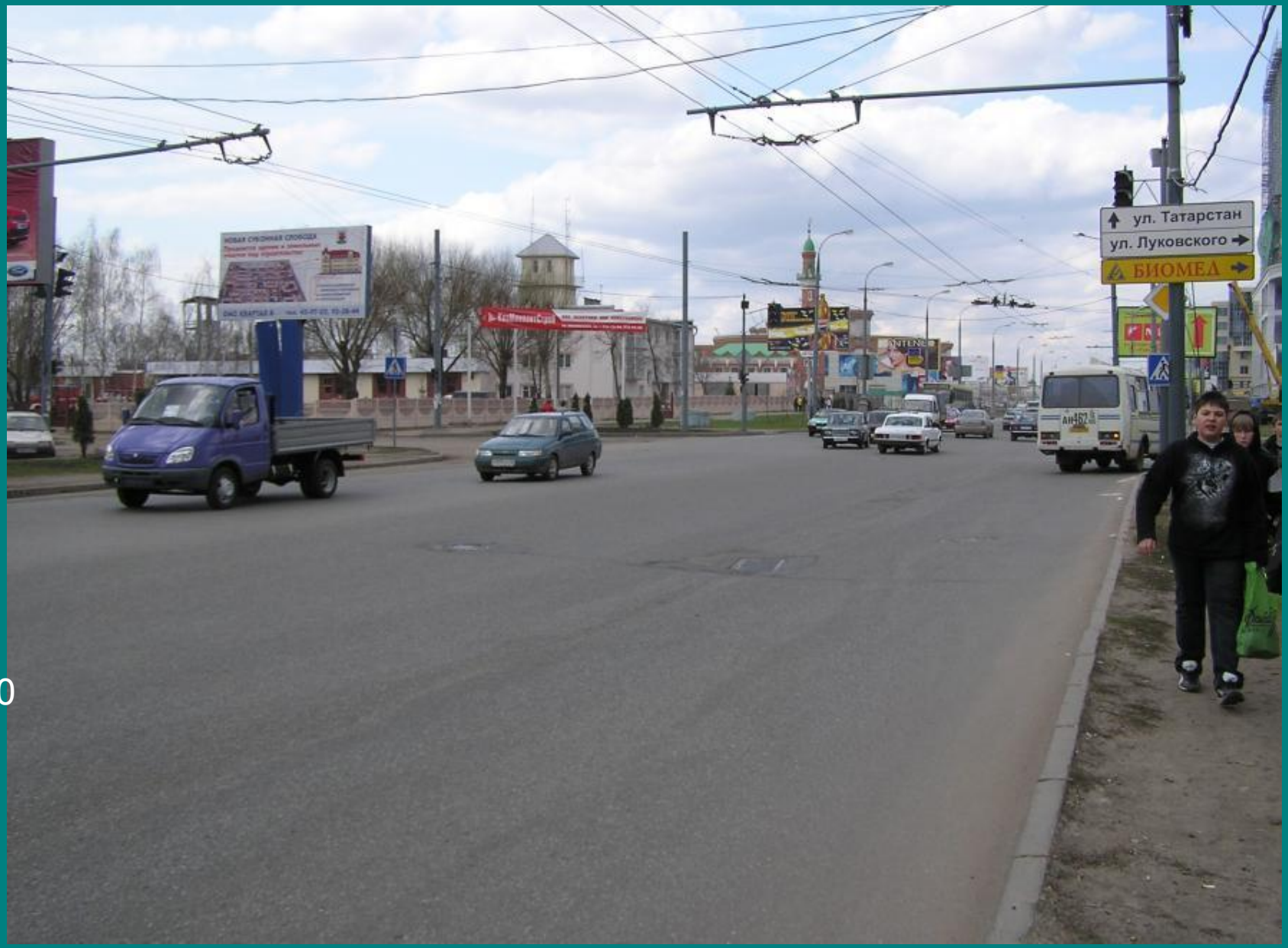

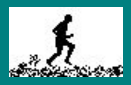

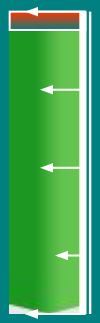

Фотографию вы увидите на 20 секунд

Блоки вы увидите на 10 секунд

ВНИМАТЕЛЬНО ПОМОТРИТЕ НА ФОТОГРАФИЮ

20

0

уберите 2 лишних фрагмента

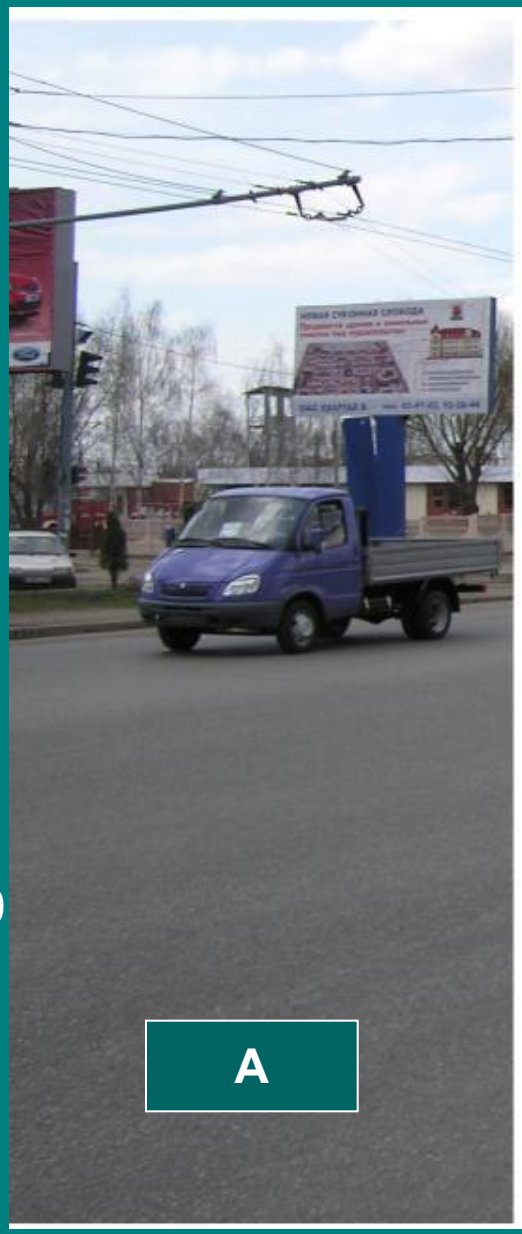

А

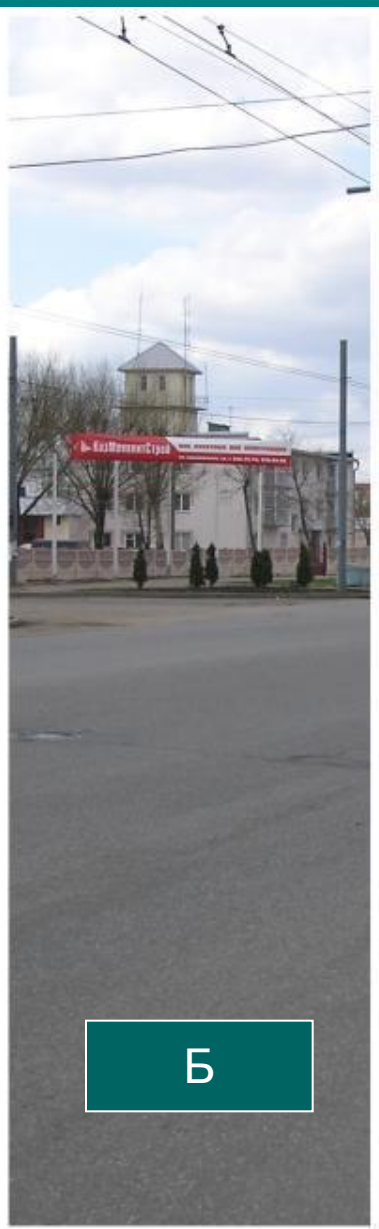

Б

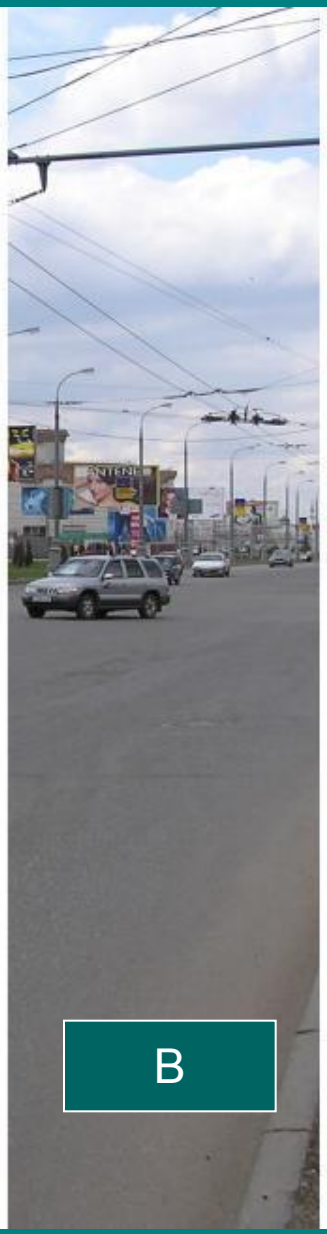

В

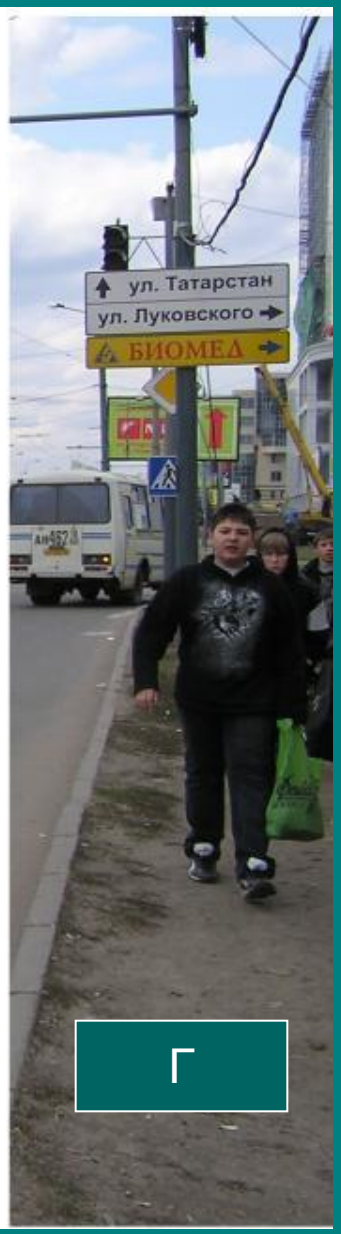

Г

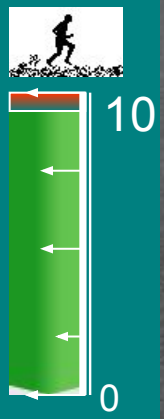

Знатоки Правил дорожного движения

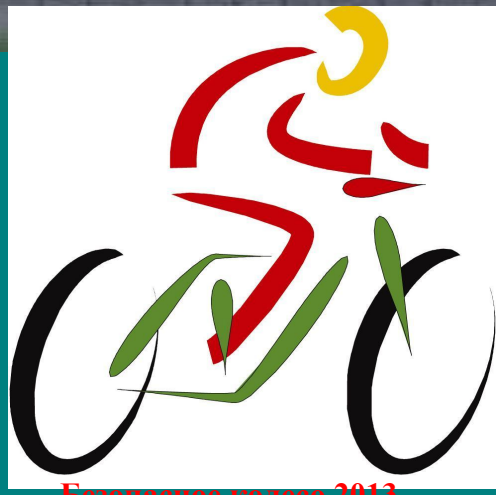

вопрос 12

Картинку вы увидите на 20 секунд

Блоки вы увидите на 10 секунд

ВНИМАТЕЛЬНО ПОМОТРИТЕ НА ФОТОГРАФИЮ

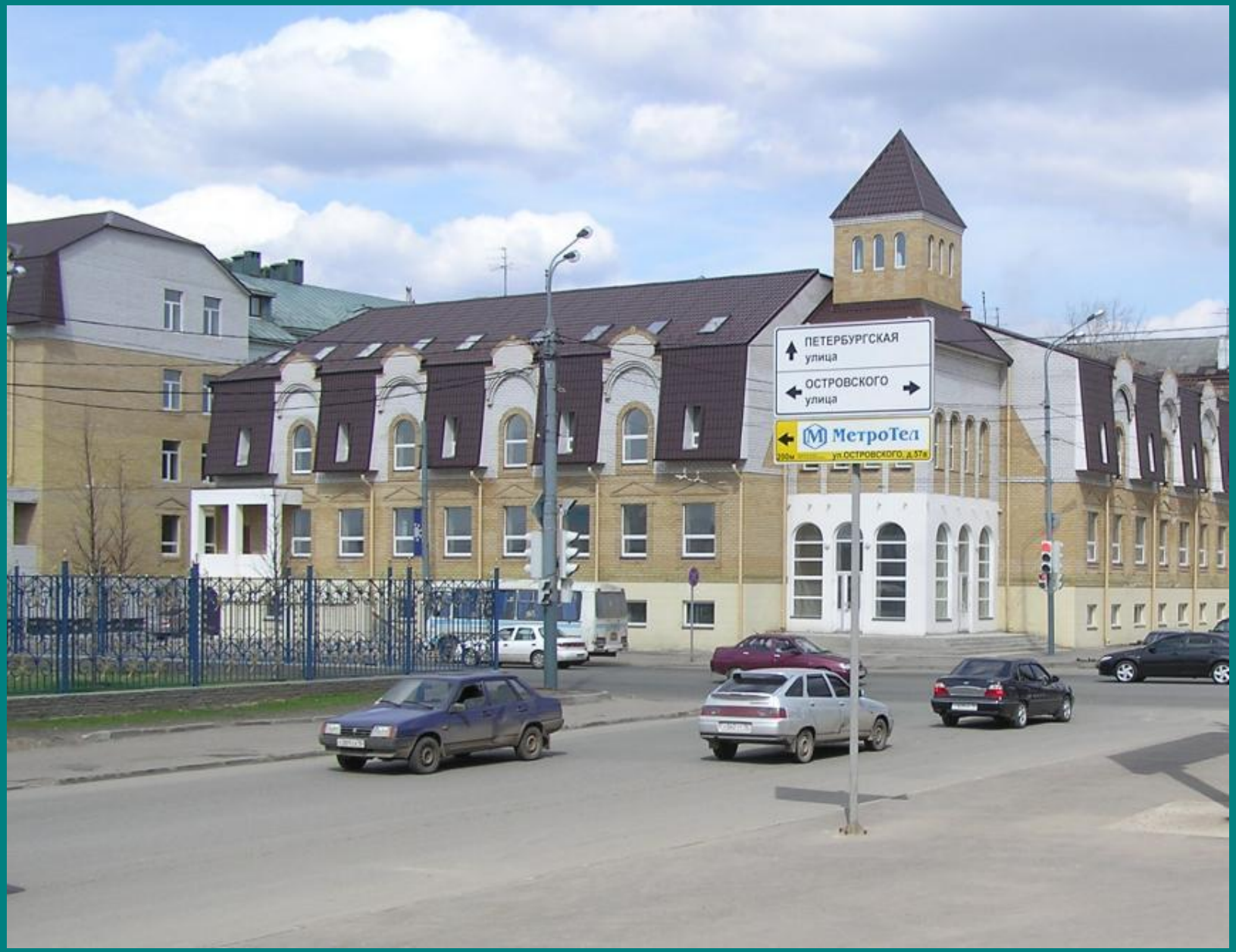

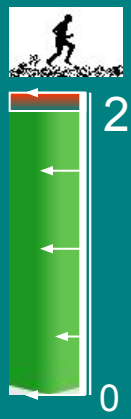

уберите 2 лишних фрагмента

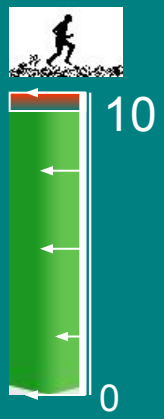

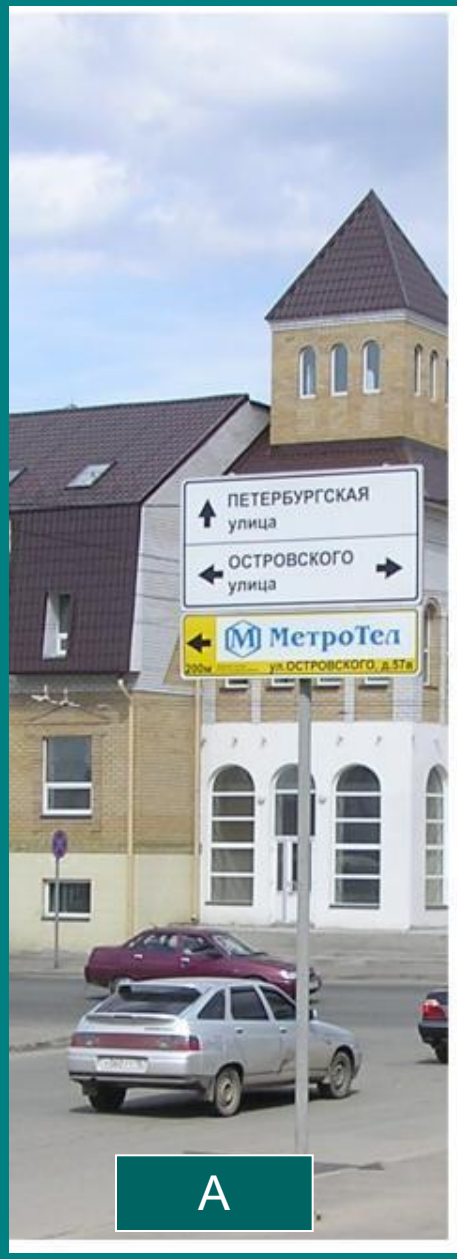

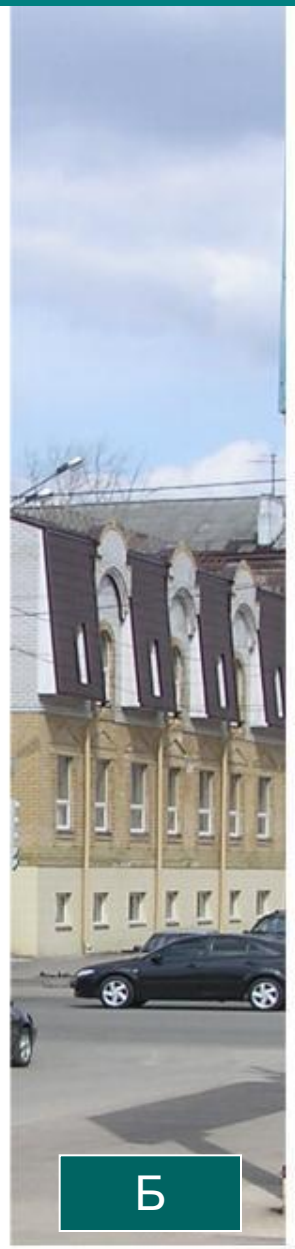

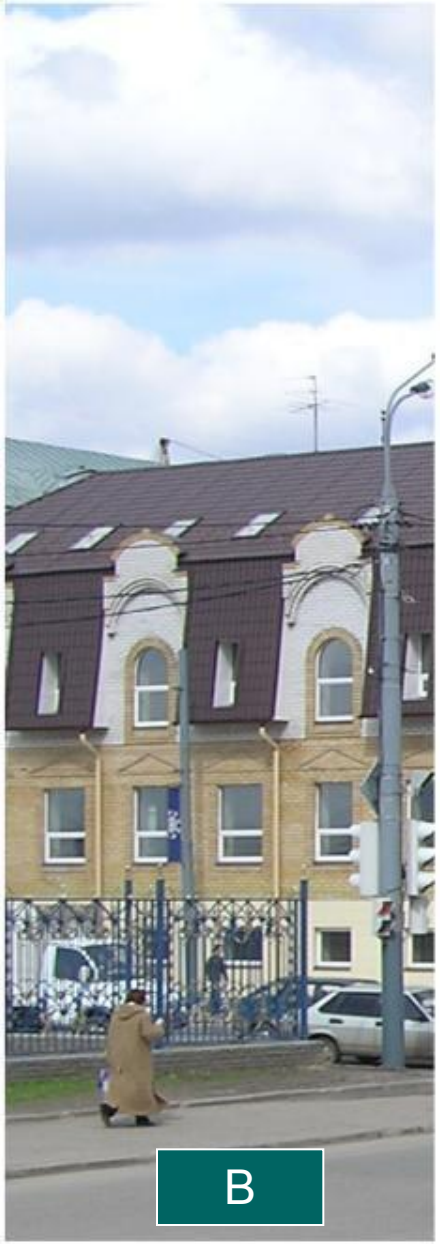

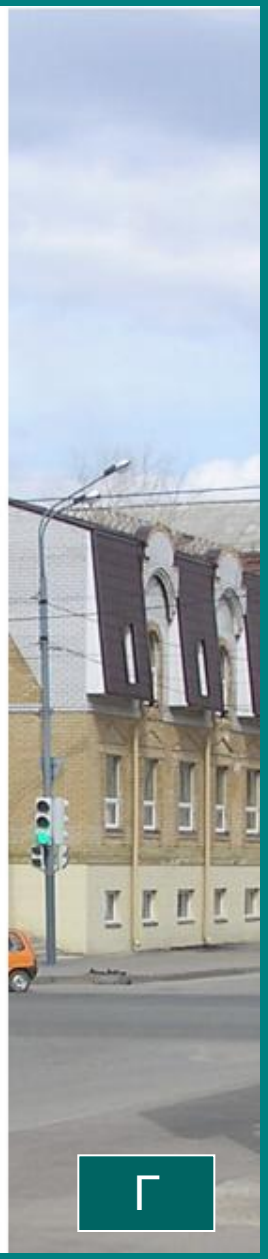

Знатоки Правил дорожного движения

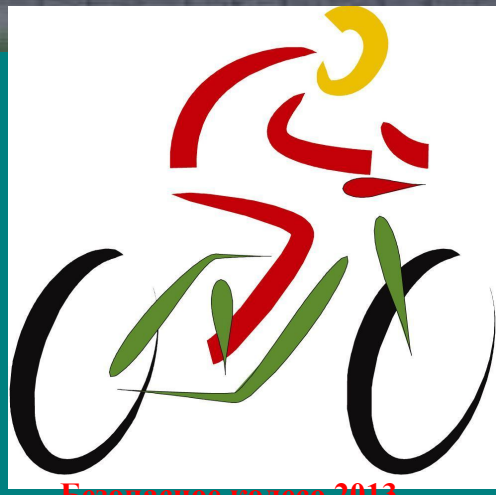

вопрос 13

Картинку вы увидите на 20 секунд

Блоки вы увидите на 10 секунд

ВНИМАТЕЛЬНО ПОМОТРИТЕ НА ФОТОГРАФИЮ

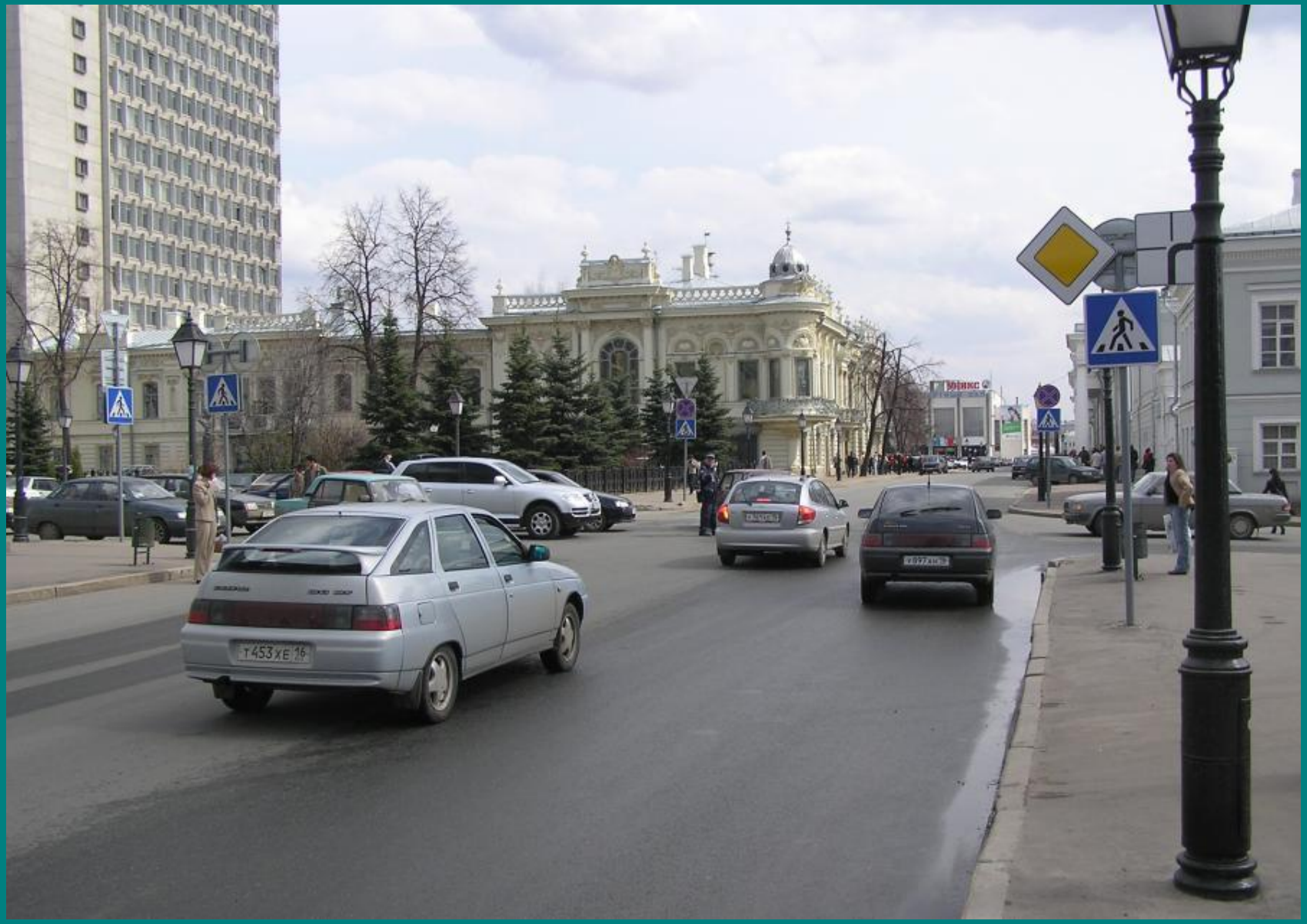

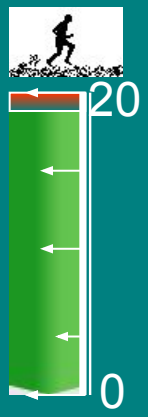

уберите 2 лишних фрагмента

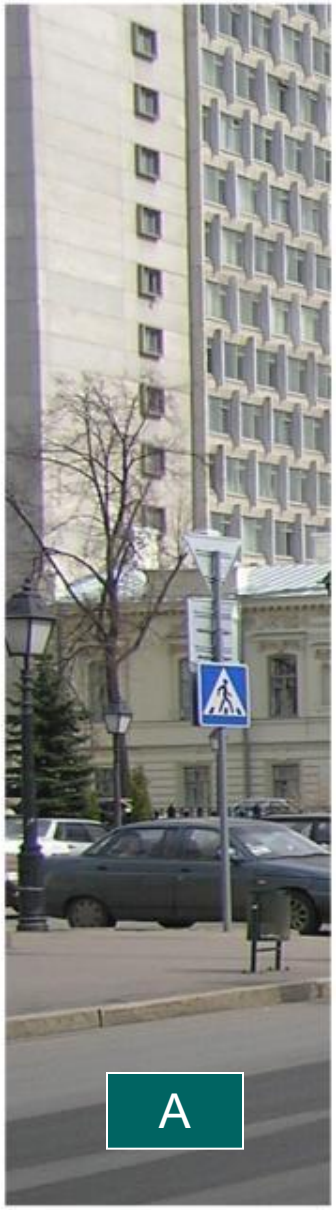

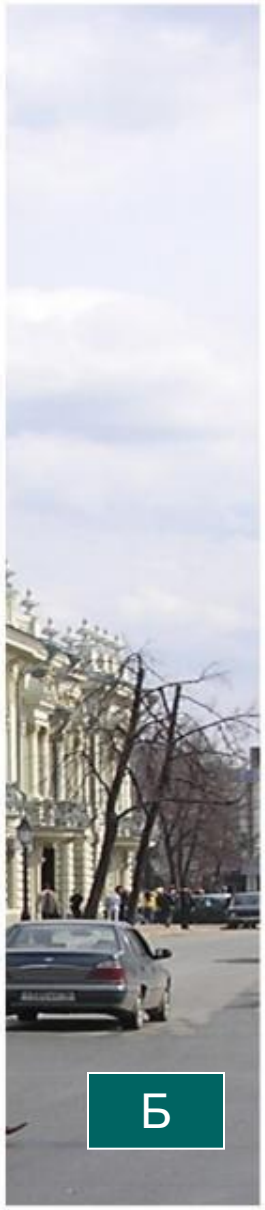

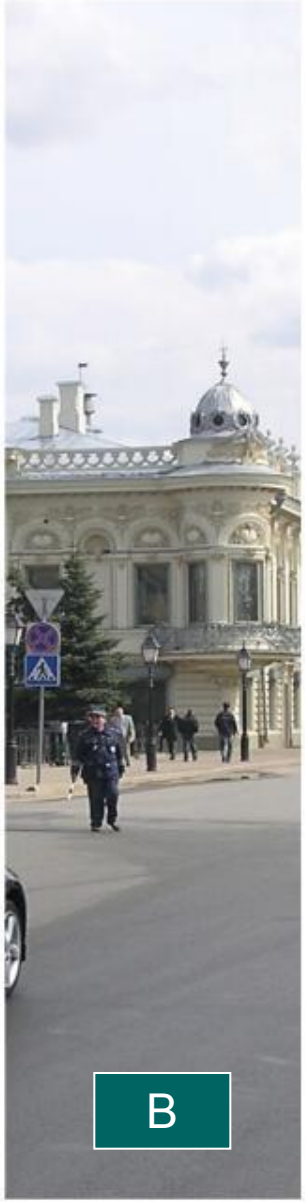

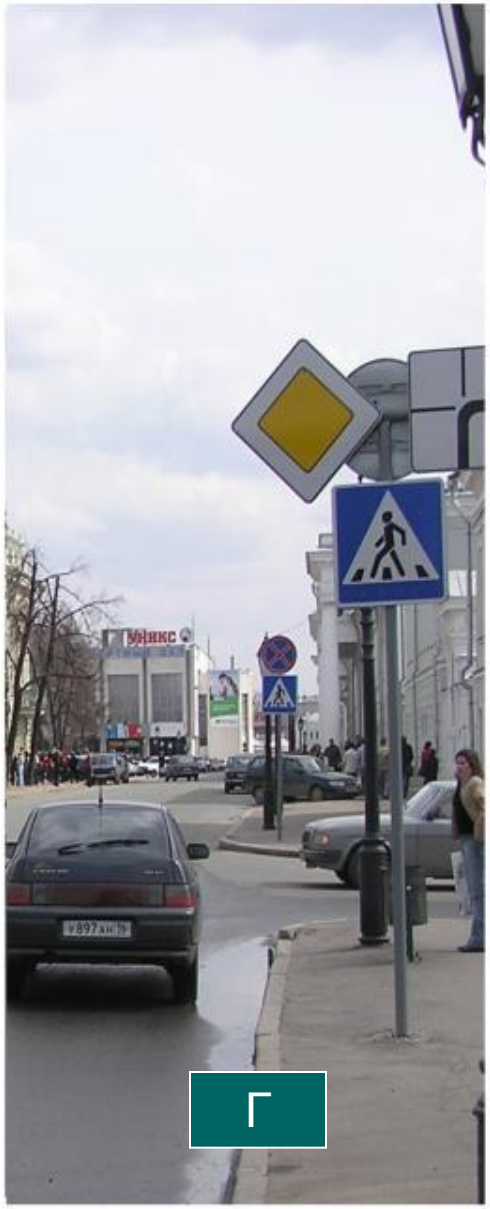

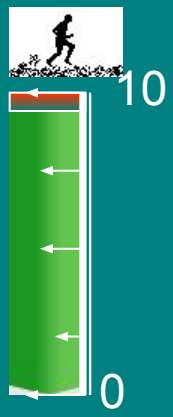

Знатоки Правил дорожного движения

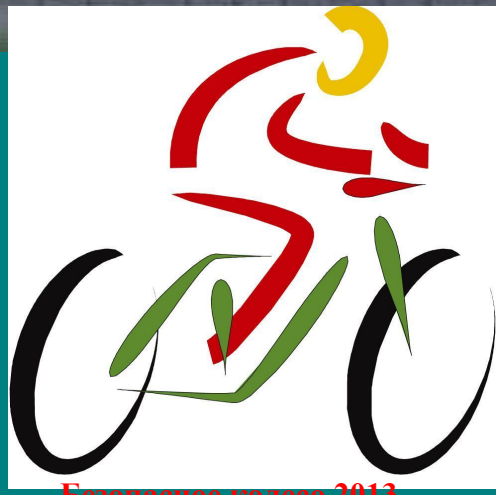

вопрос 14

Картинку вы увидите на 20 секунд

Блоки вы увидите на 10 секунд

ВНИМАТЕЛЬНО ПОМОТРИТЕ НА ФОТОГРАФИЮ

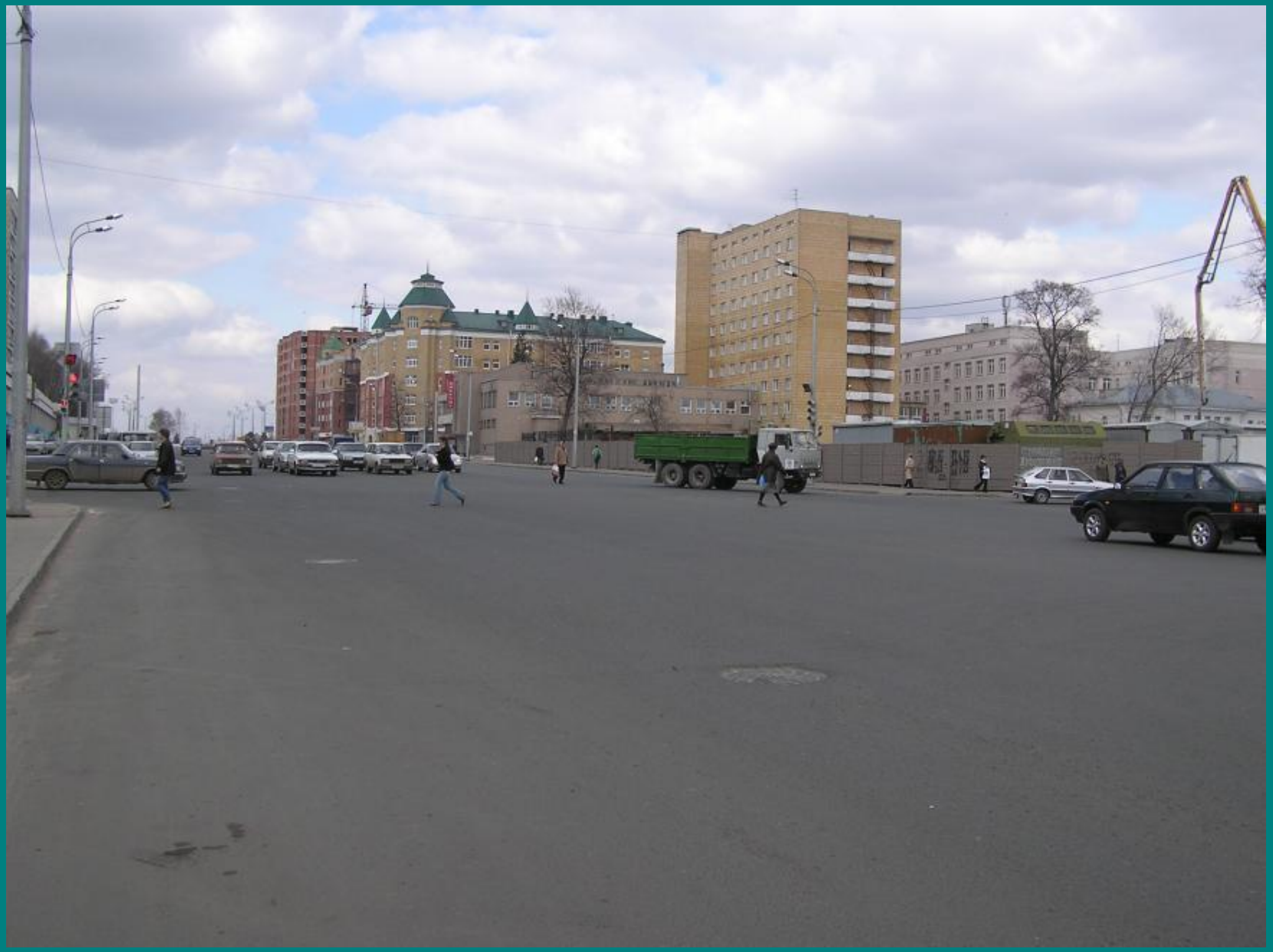

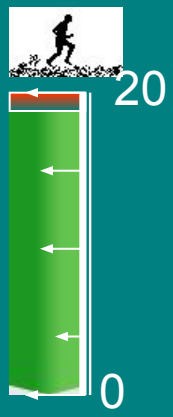

уберите 2 лишних фрагмента

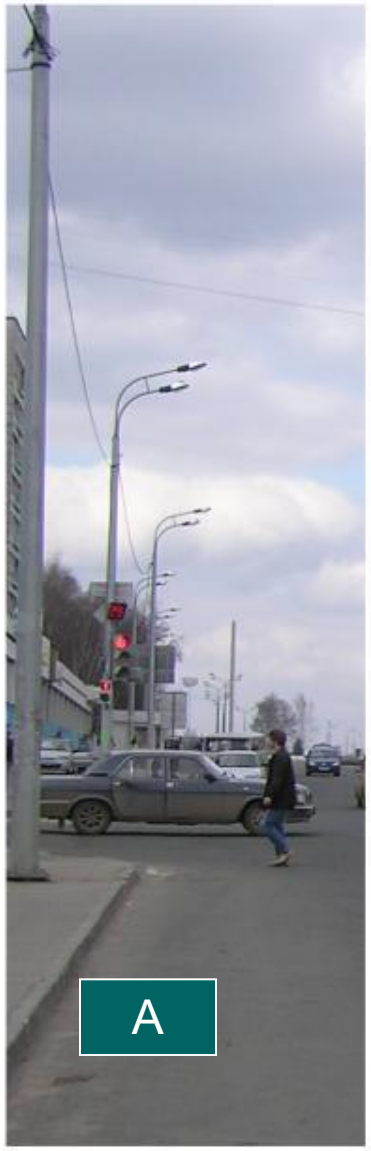

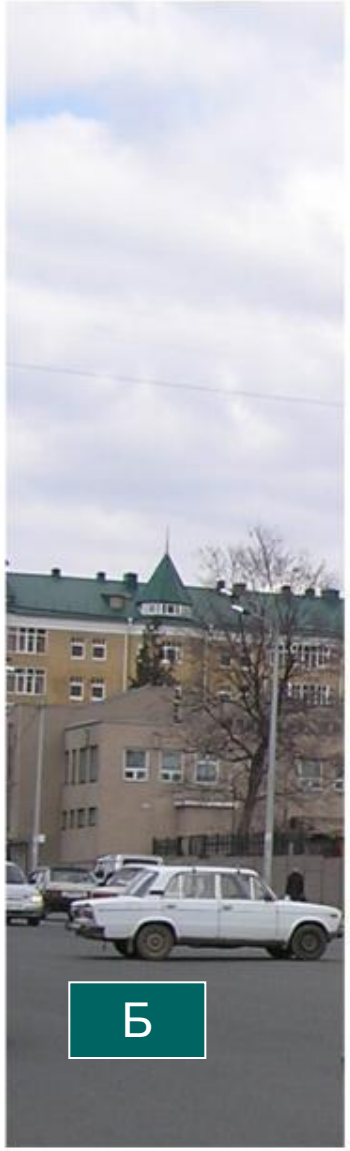

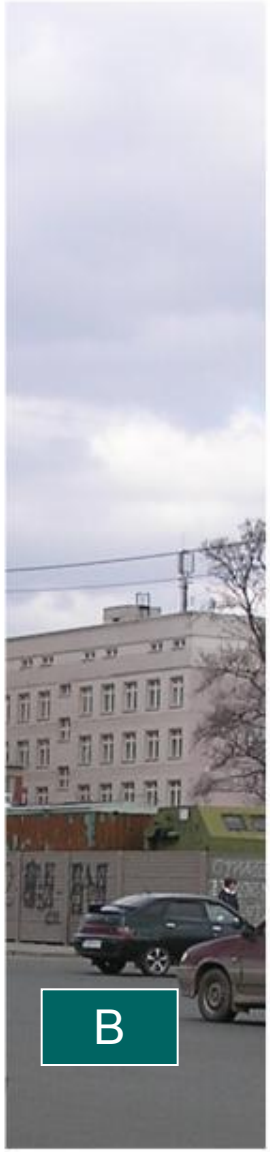

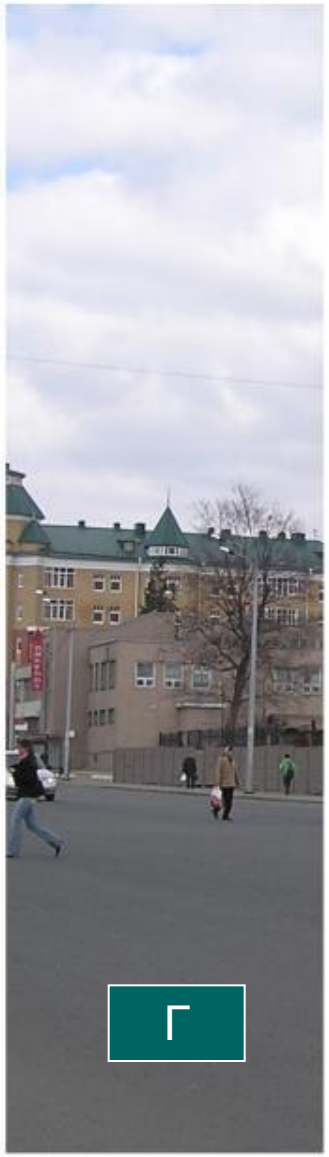

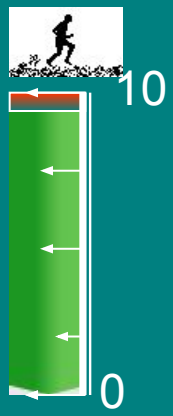

Знатоки
Правил дорожного движения

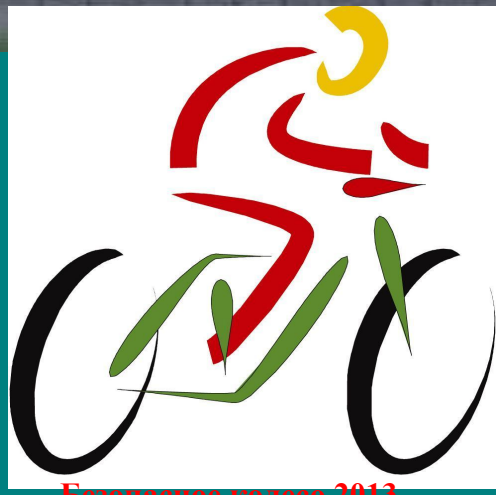

Программа завершена.

35 ЛЕТ СО ДНЯ ОБРАЗОВАНИЯ ОТРЯДОВ ЮИД