



# ТЕМА: ПРОЕЗД ПЕРЕКРЁСТКОВ

Лунев Александр Васильевич  
учитель технологии

МБОУ «Первоцепляевская СОШ»

№201  
14300 р.

КОМПЛЕКТ 3Н





# ЦЕЛИ УРОКА

- Изучить и усвоить знания правил дорожного движения по теме «Проезд перекрёстков»
- Развивать у учащихся умения оценивать ситуацию на дороге и принятию ими решений, которые способствуют безопасному движению
- Воспитывать у учащихся чувство ответственности и дисциплинированности во время управления транспортным средством

# План урока

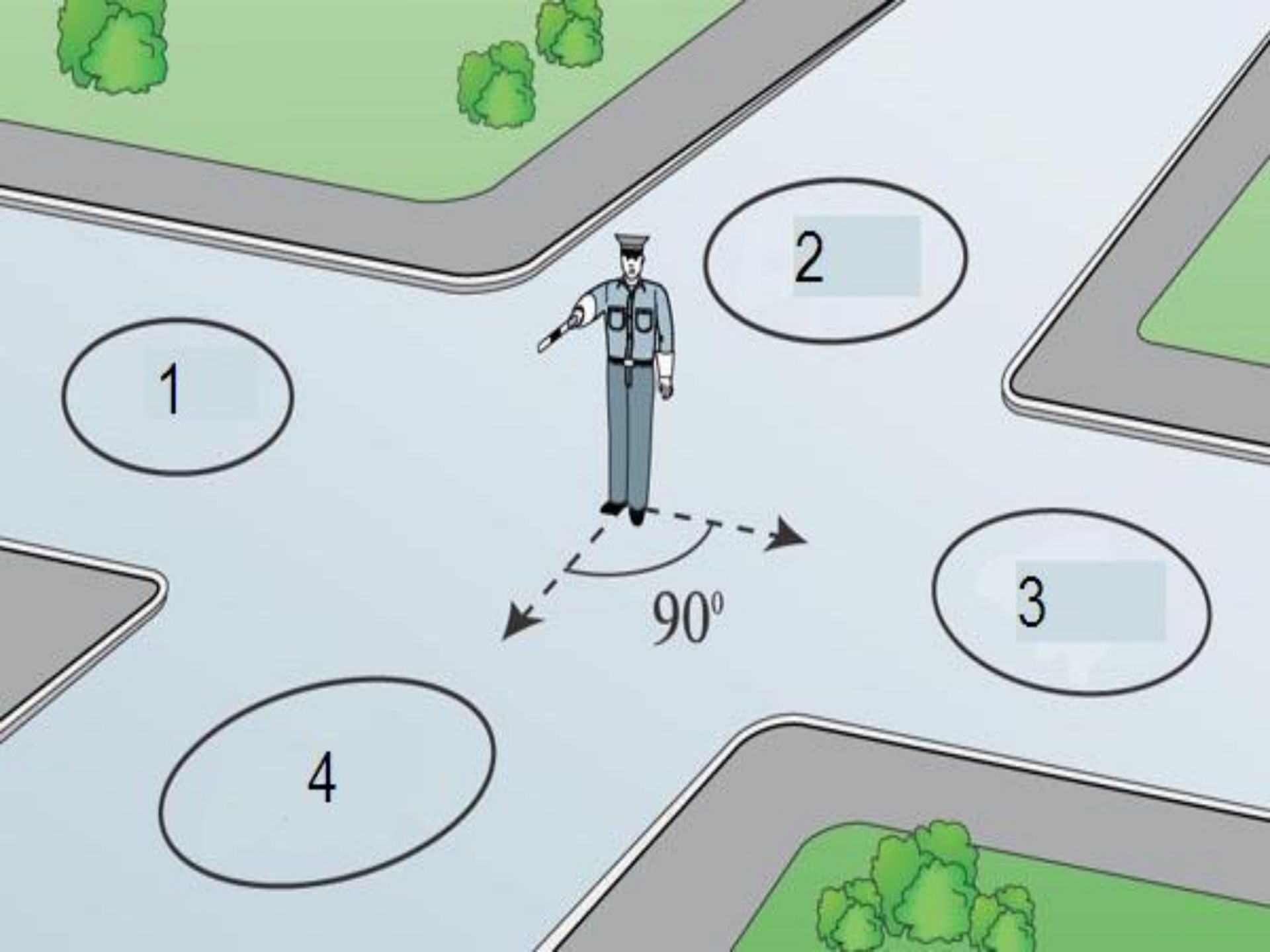
1. Организационный момент
2. Проверка домашнего задания
3. Вводное слово
4. Изучение нового материала
5. Закрепление нового материала  
(игра-тренинг)
6. Подведение итогов
7. Рефлексия

PORSCHE

GT

CARRERA

CARRERA



1


2

3

4

90°





Ребята, сегодня на уроке мы изучим тему по правилам дорожного движения, которая называется: «Проезд перекрёстков.» Важность этой темы очевидна. Перекрёстки являются наиболее опасными участками дороги, так как здесь одновременно сосредотачиваются многие участники дорожного движения. Именно на них происходит наибольшее количество ДТП, причиной которых является незнание правил проезда перекрёстков. Примеры последствий нарушения правил при проезде перекрёстков.



# Последствия нарушений ПДД при проезде перекрестков.











P

6940 73

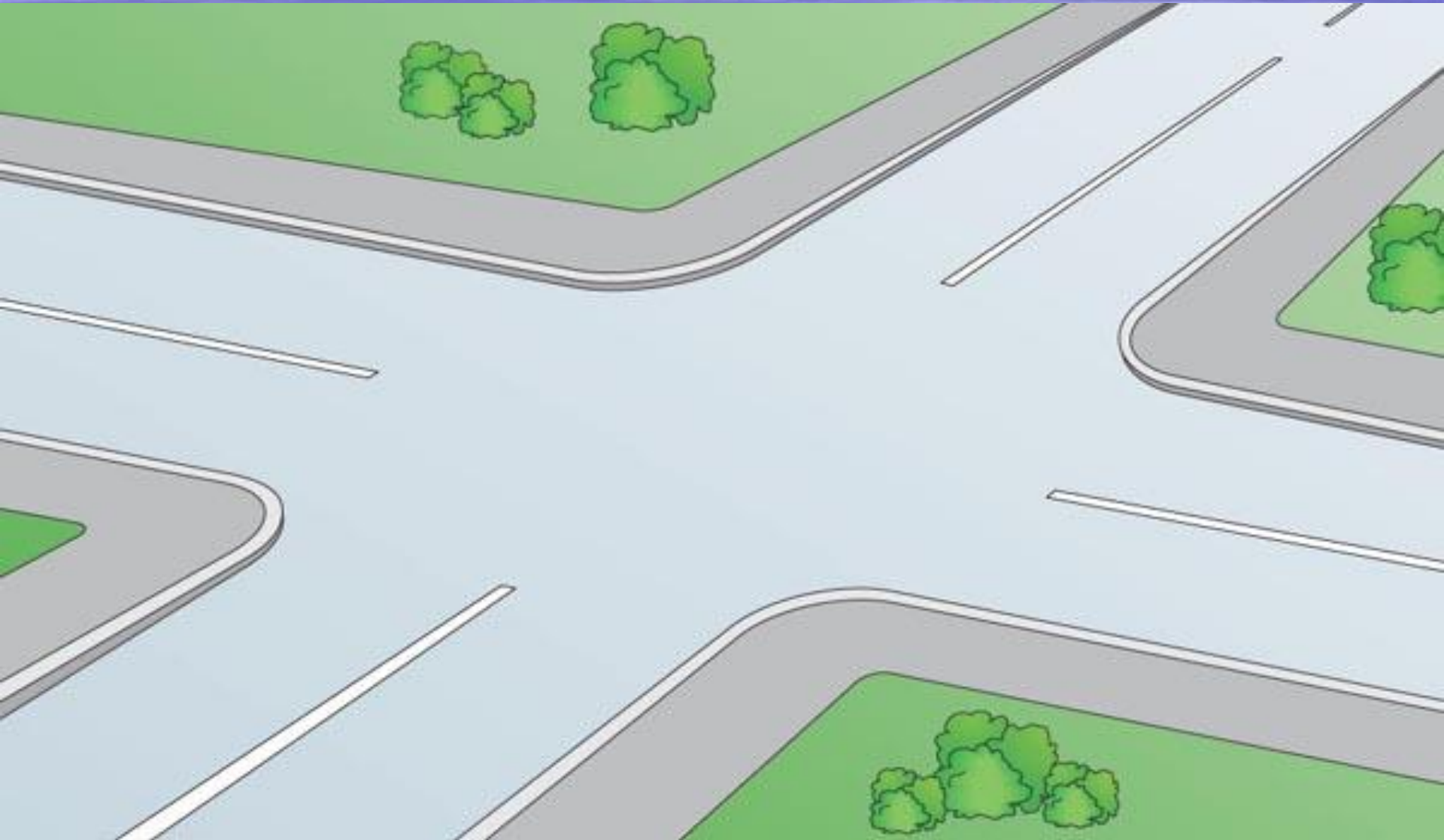


**Перекресток** – место пересечения, примыкания или разветвления дорог на одном уровне, ограниченное воображаемыми линиями, соединяющими соответственно противоположные, наиболее удаленные от центра перекрестка начала закруглений проезжих частей. Не считаются перекрестками выезды с прилегающих территорий.






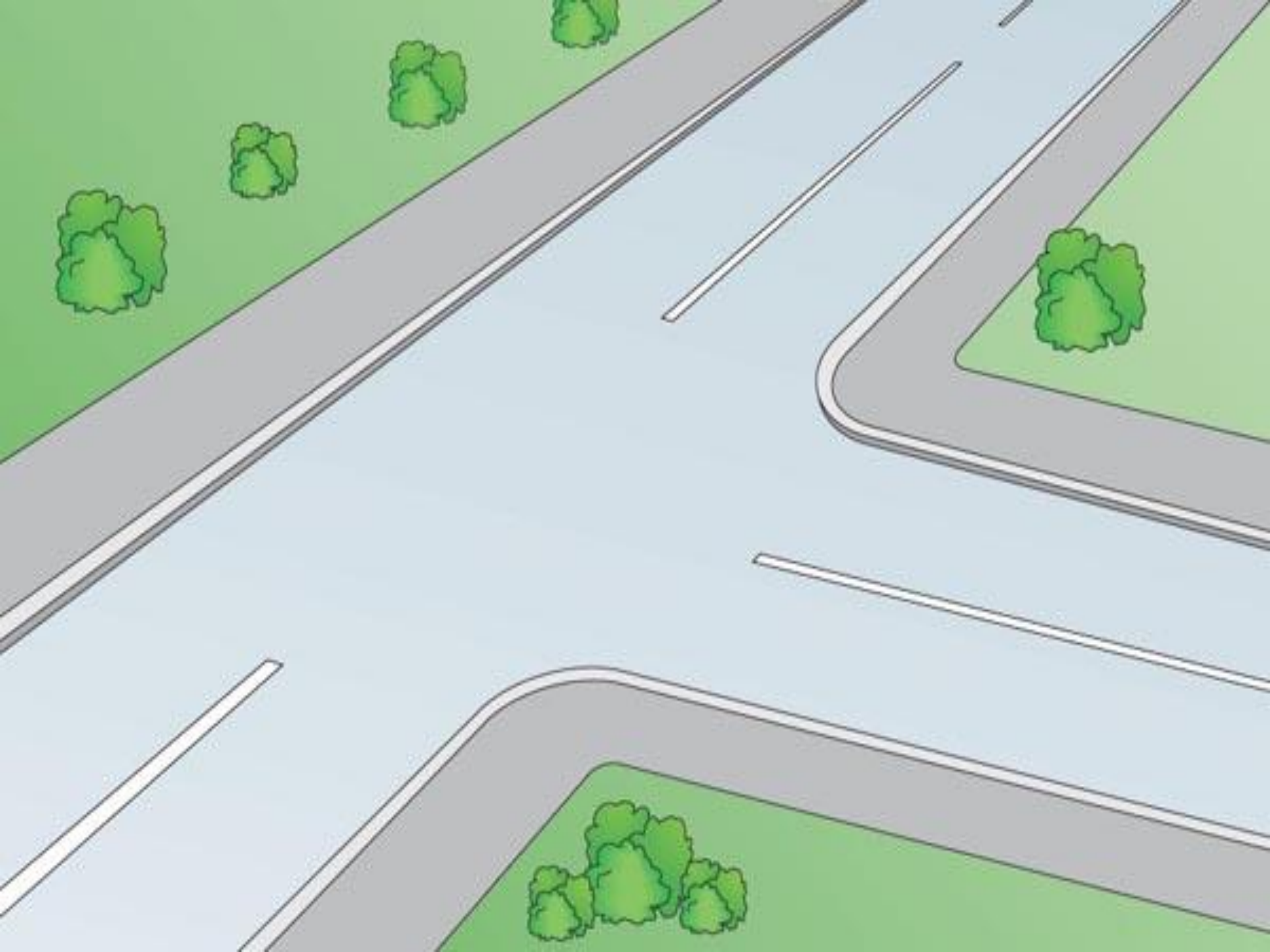
# Виды перекрестков



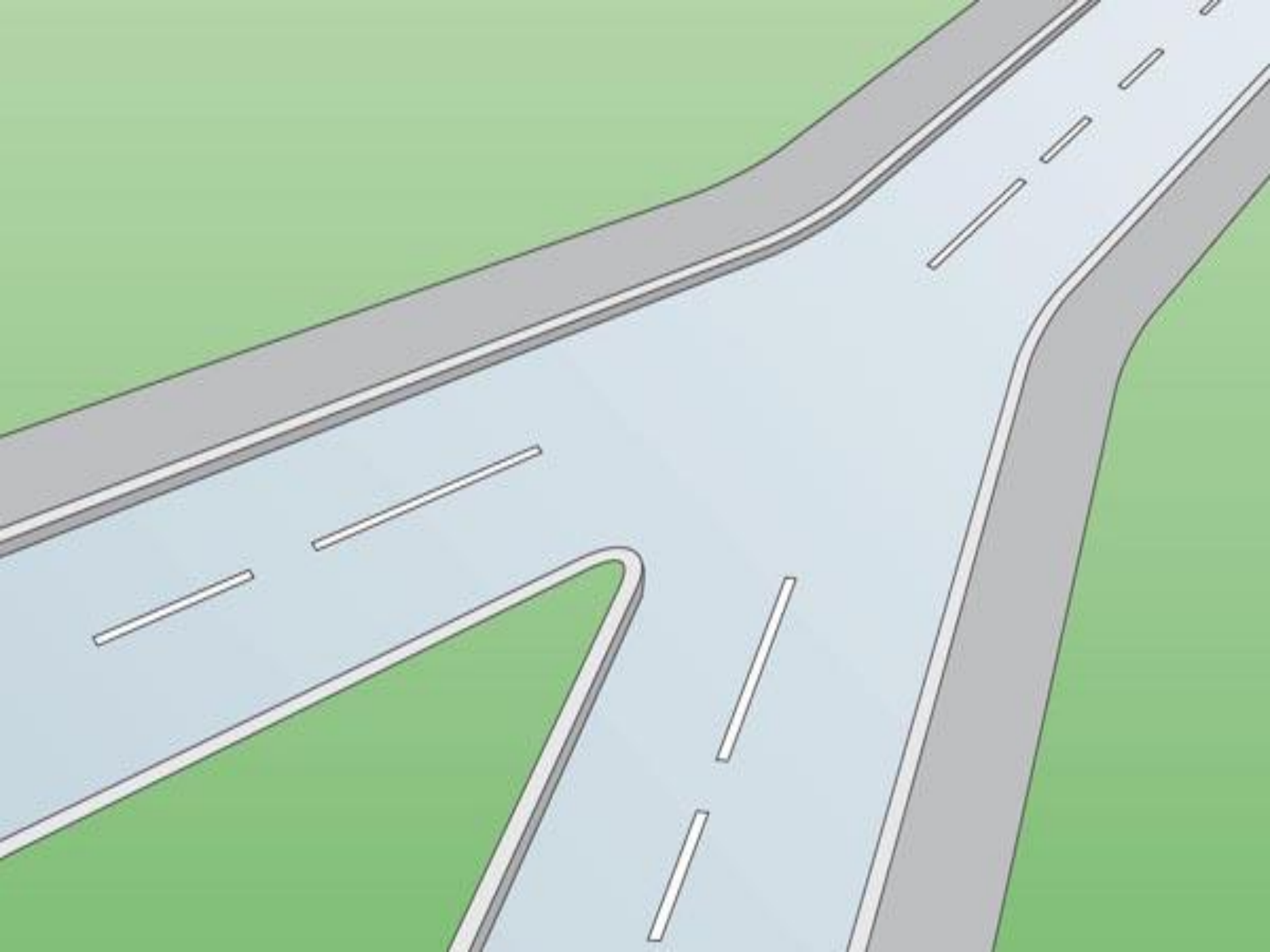


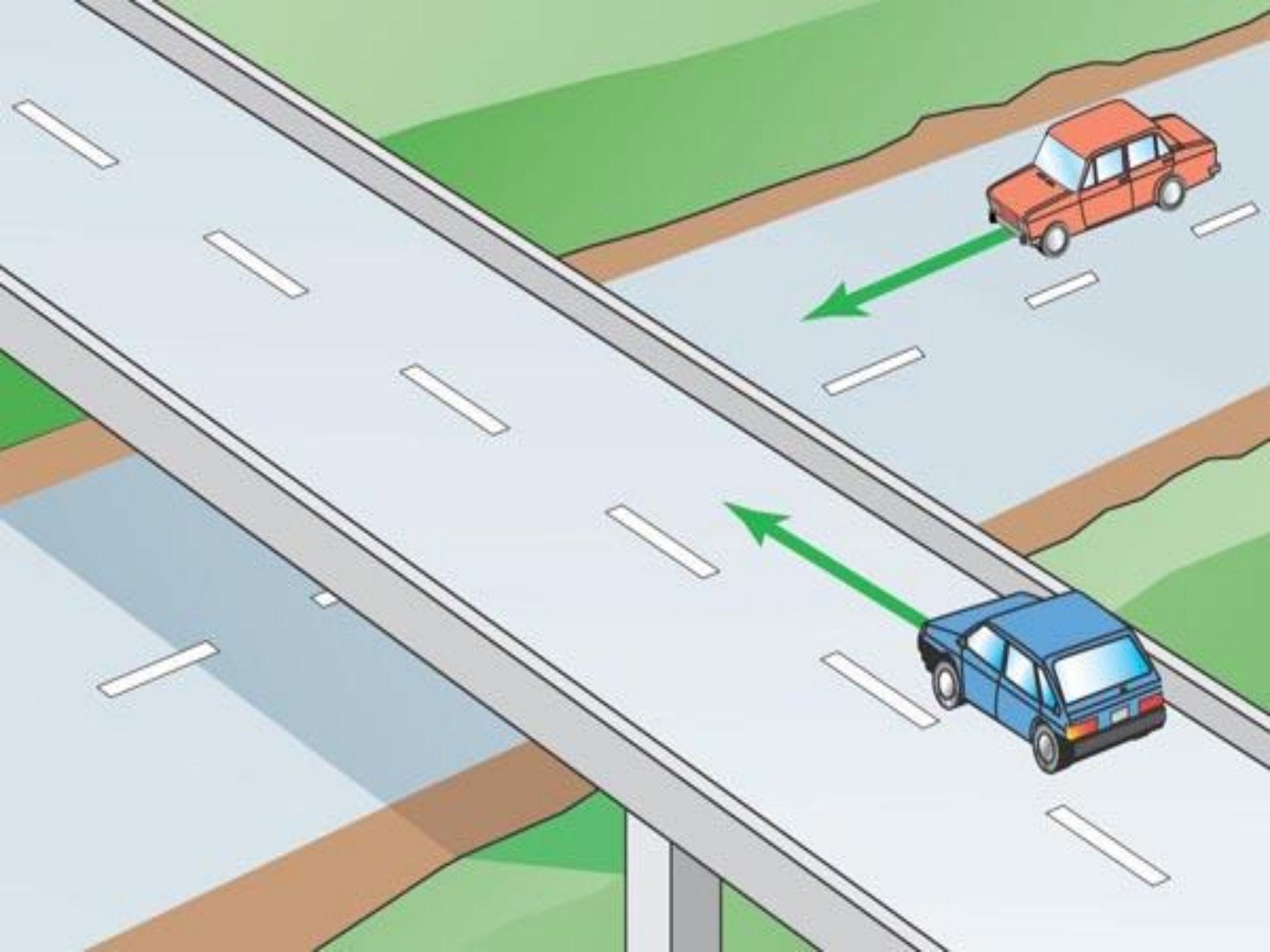




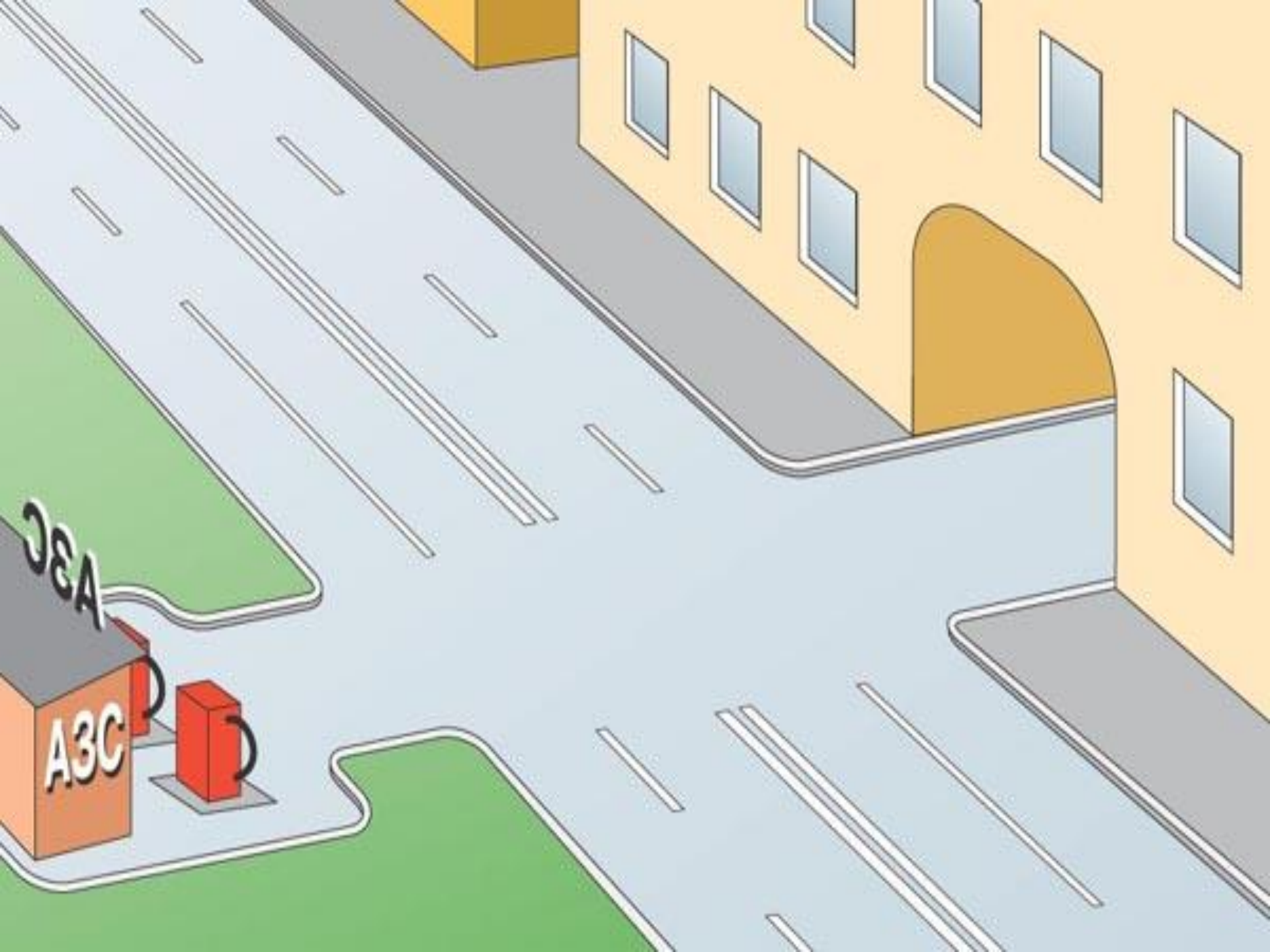










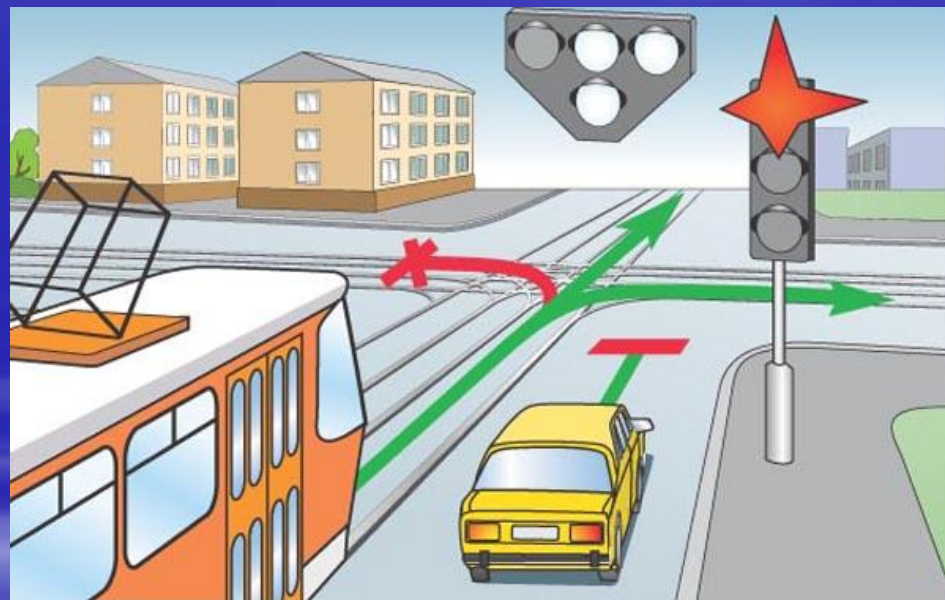
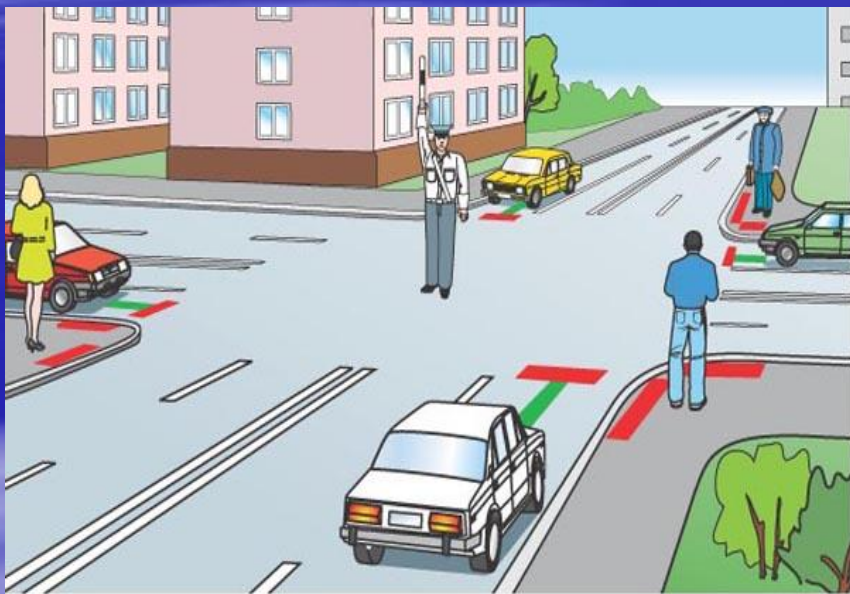


A3C

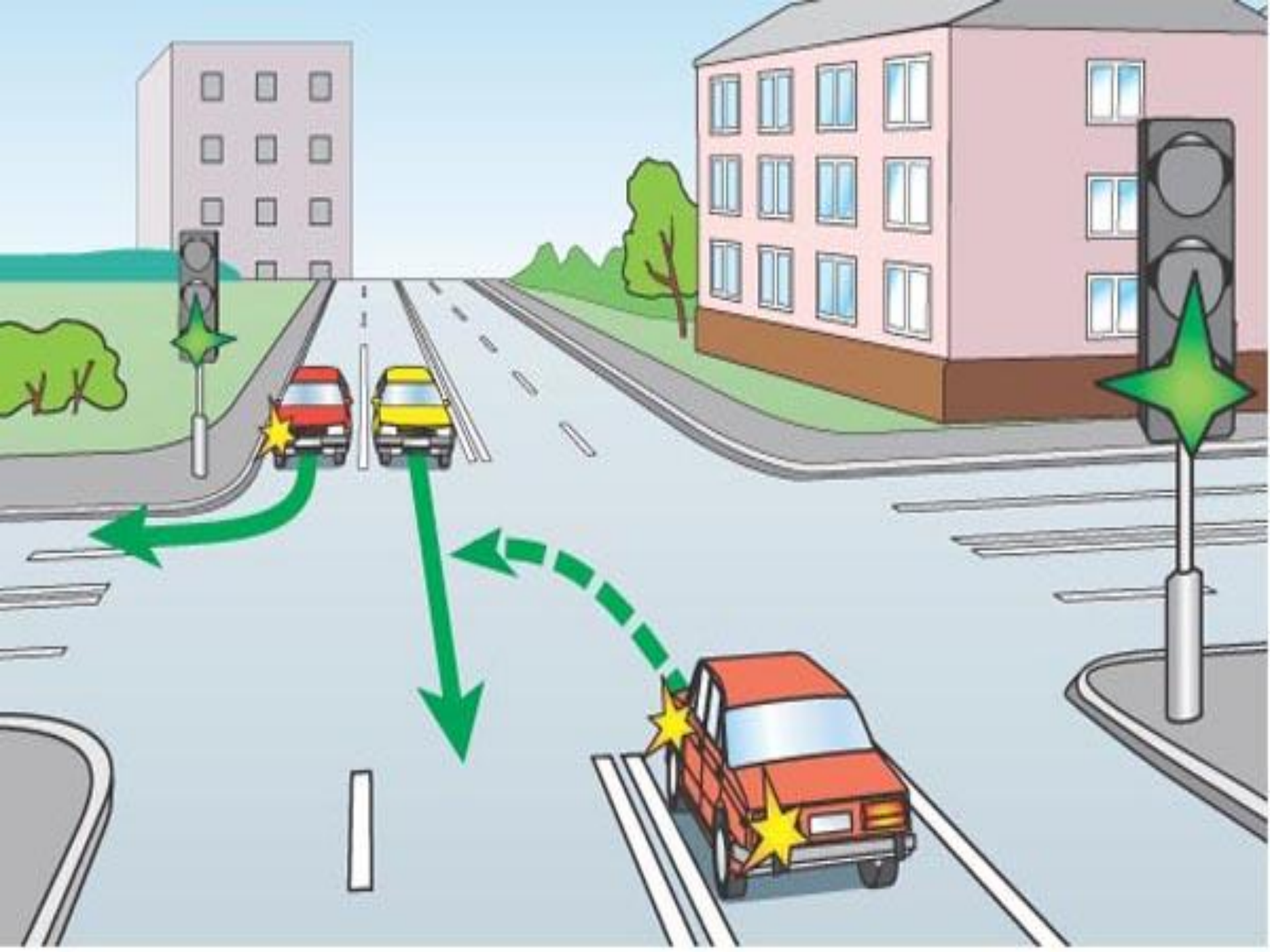
A3C

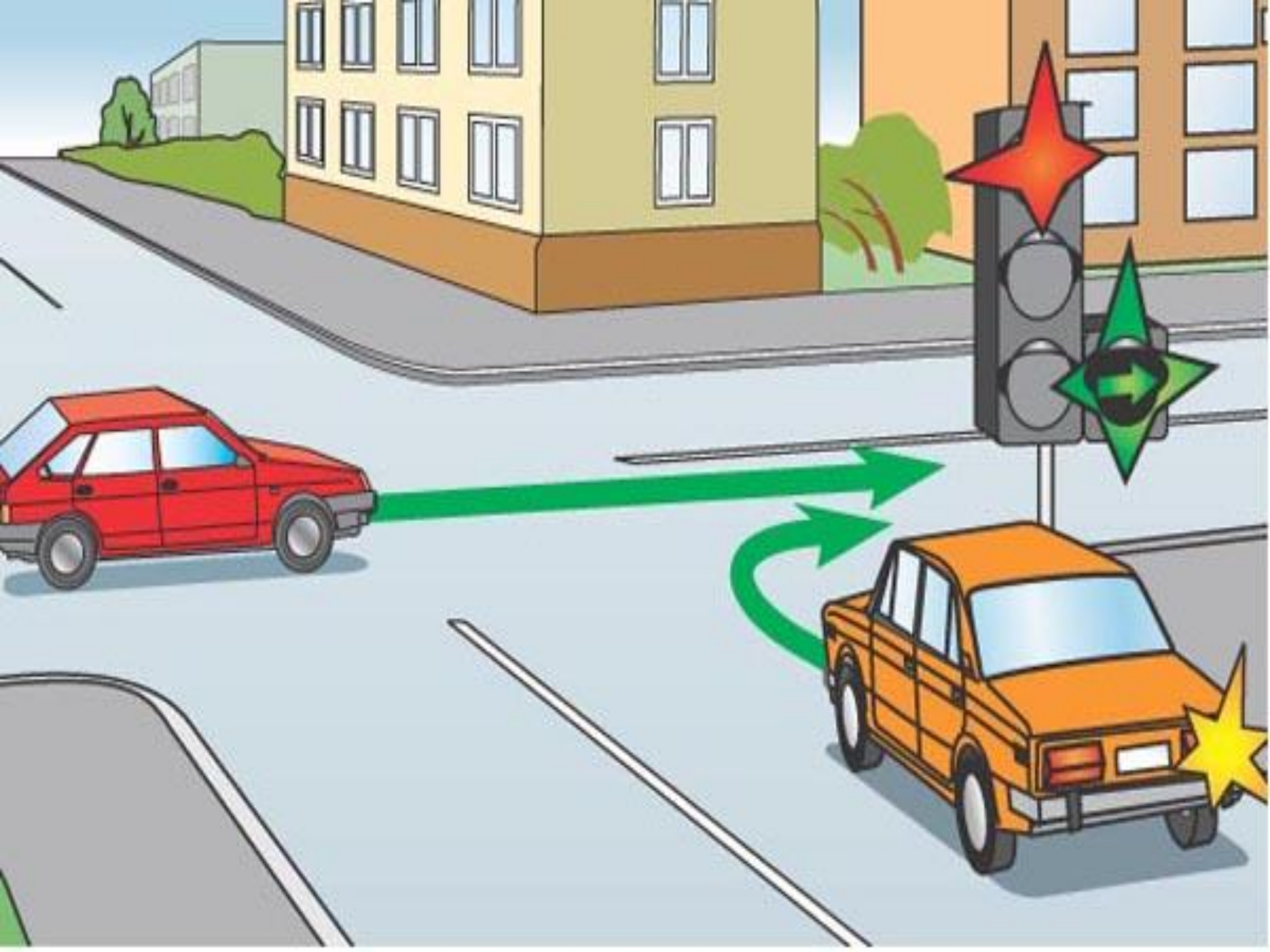
# Регулируемый перекресток.

Где движение определяется сигналами светофора или регулировщика.

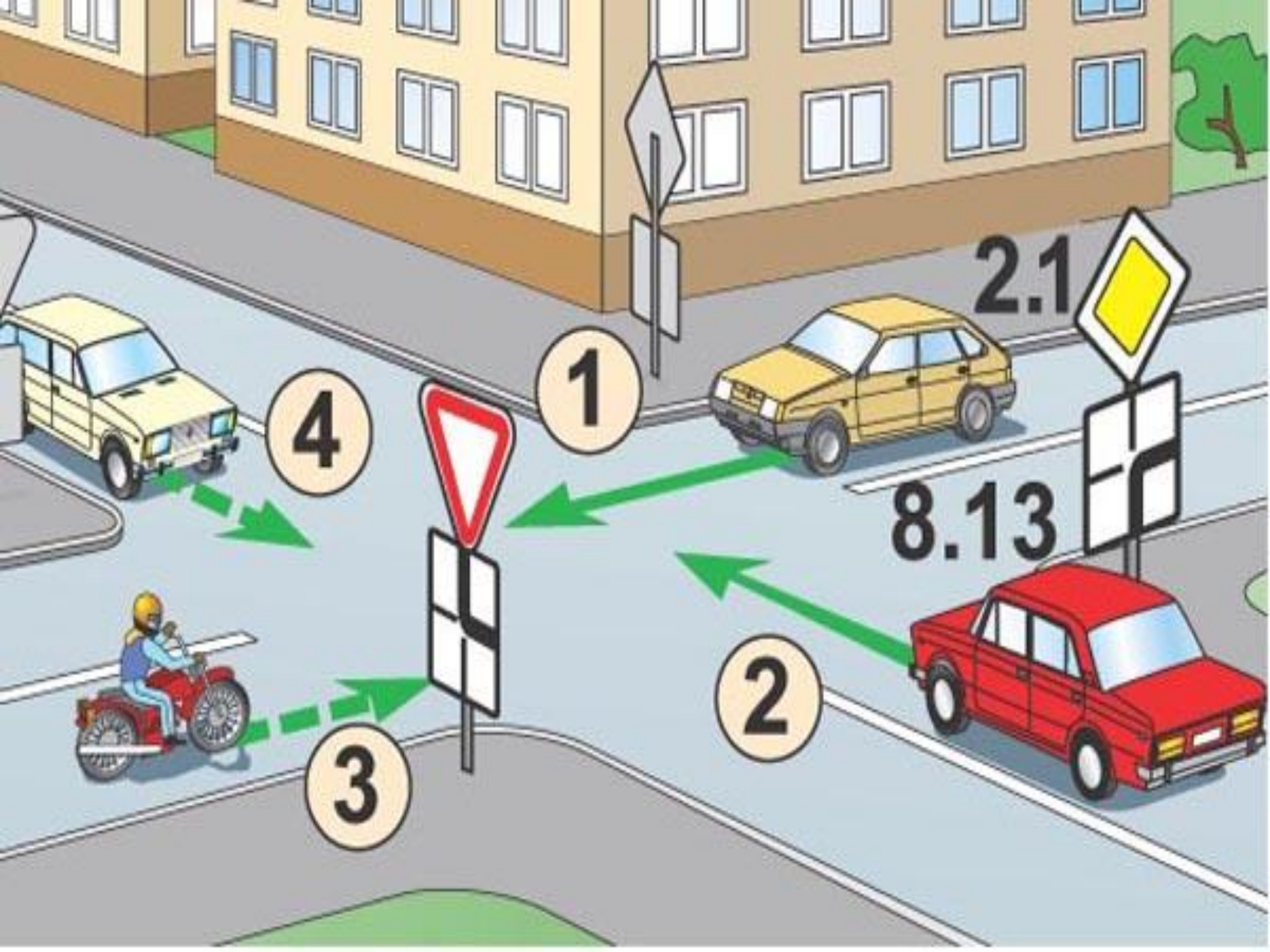












4

1

2

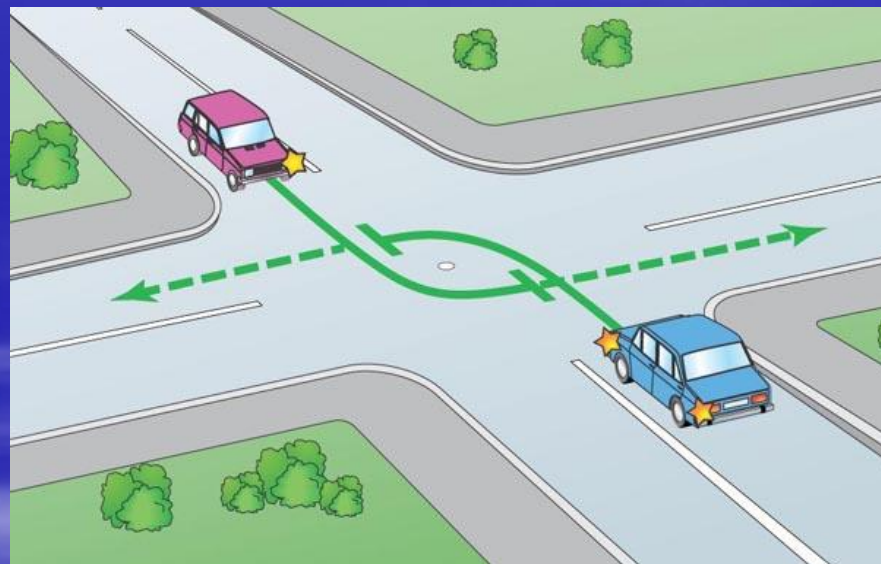
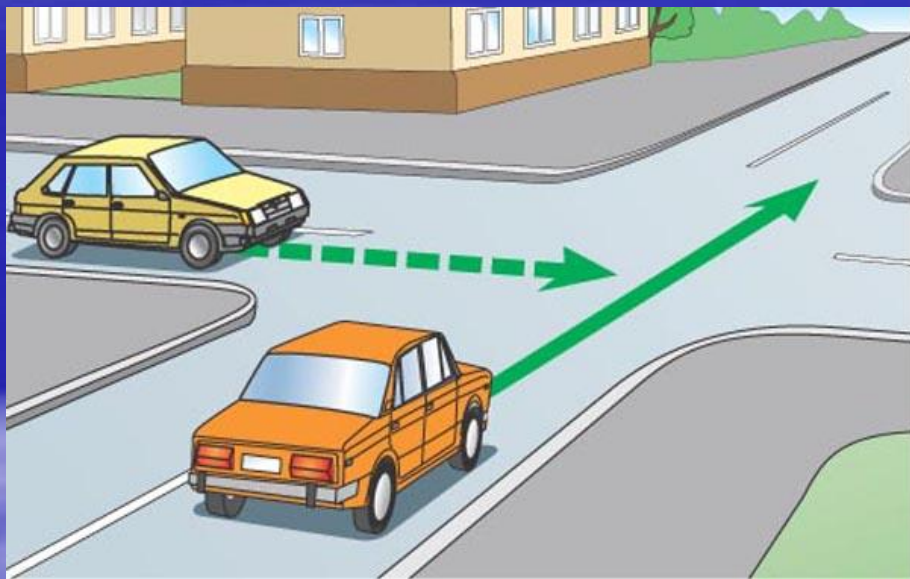
3

2.1

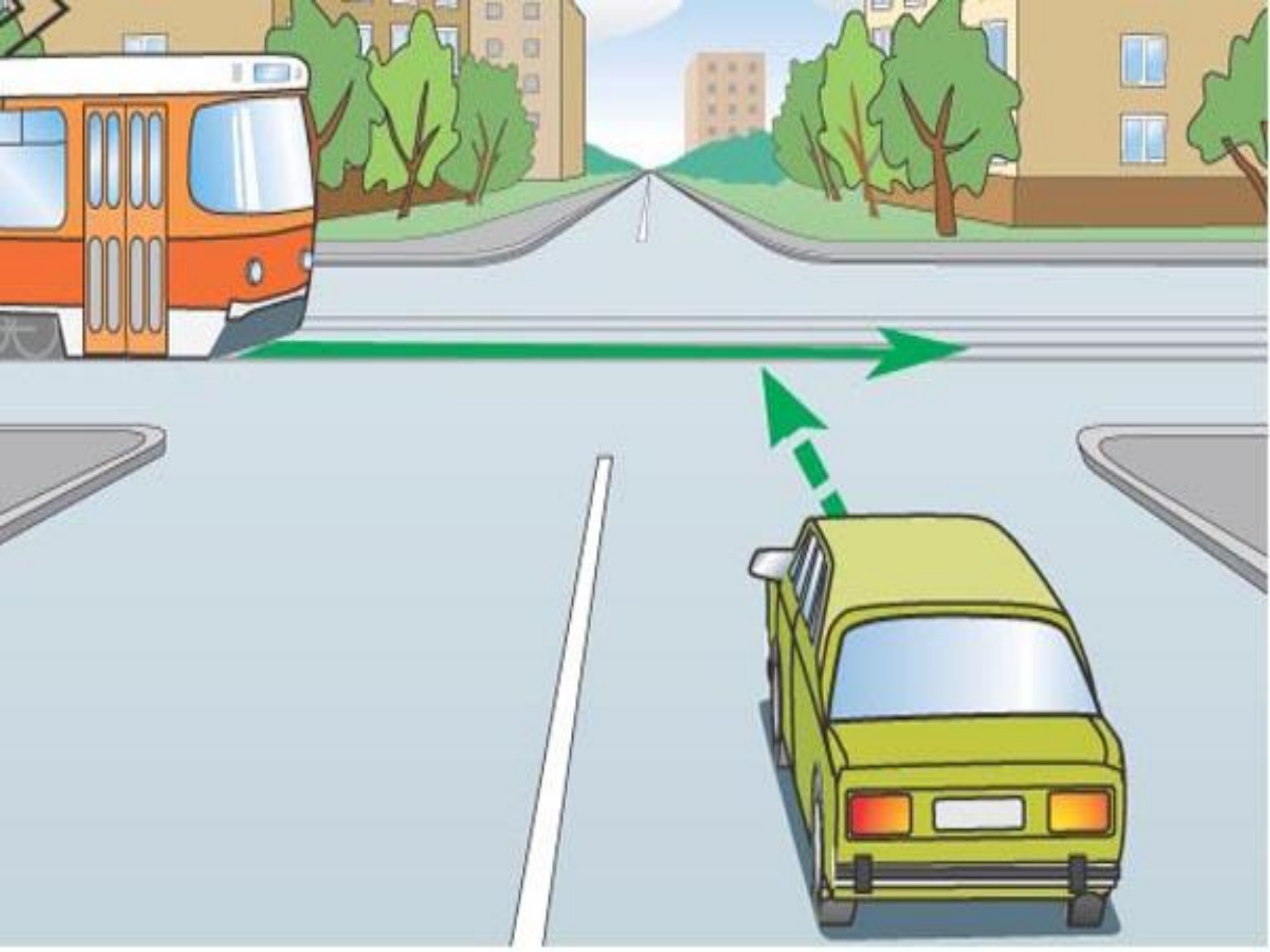
8.13


# Нерегулируемый перекресток.

При желтом мигающем сигнале светофора, не работающих светофора, отсутствии светофора или регулировщика.

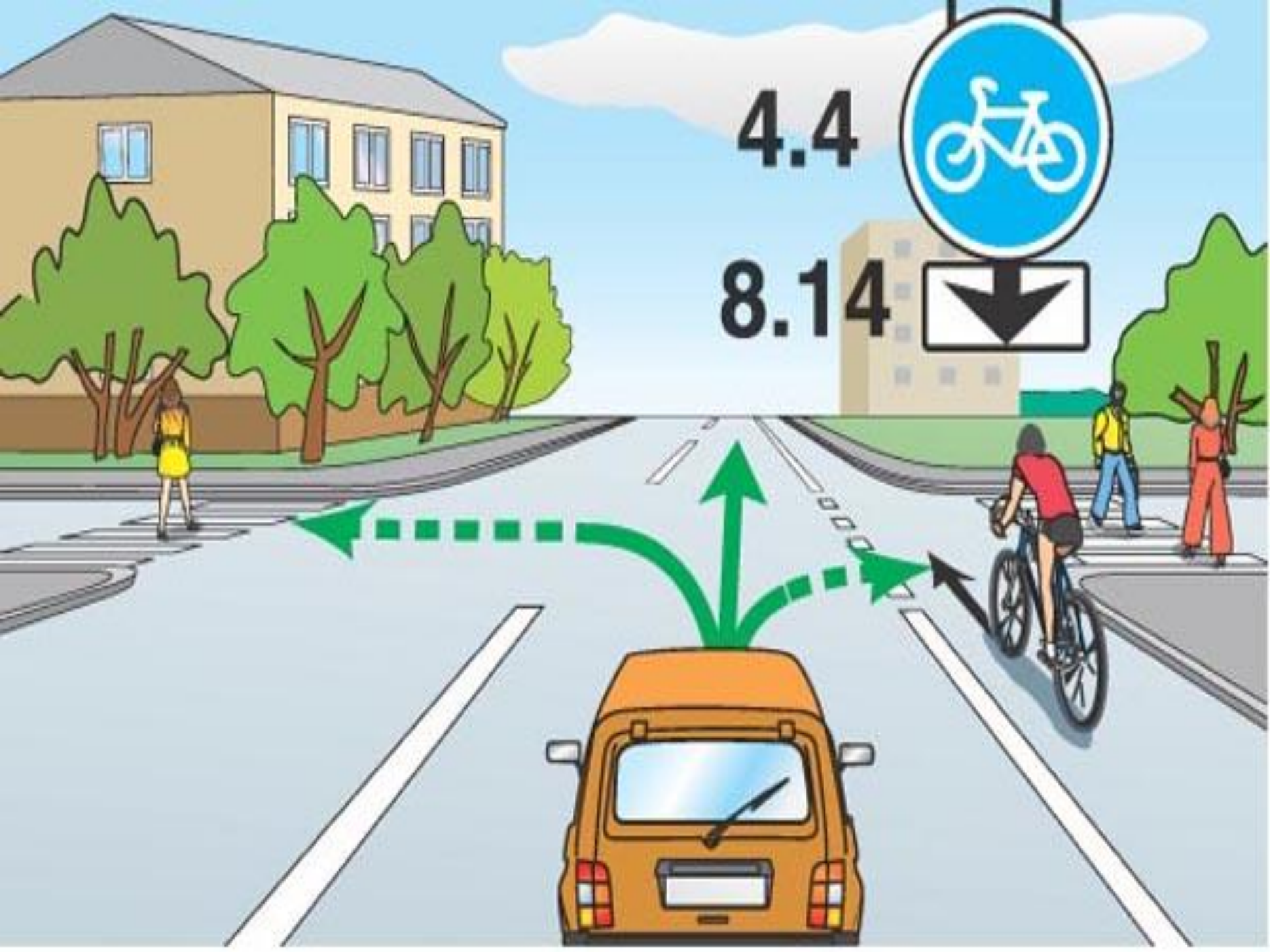












4.4

8.14



# Игра - тренинг



1. При появлении вопроса на экране в колонку «Действия водителя» поставьте ваш вариант ответа.
2. Время на каждый ответ не более 1 минуты.
3. После прохождения маршрута – подсчет километров.
4. Критерии оценок находятся на Путевом листе.



V  
SI\_XI



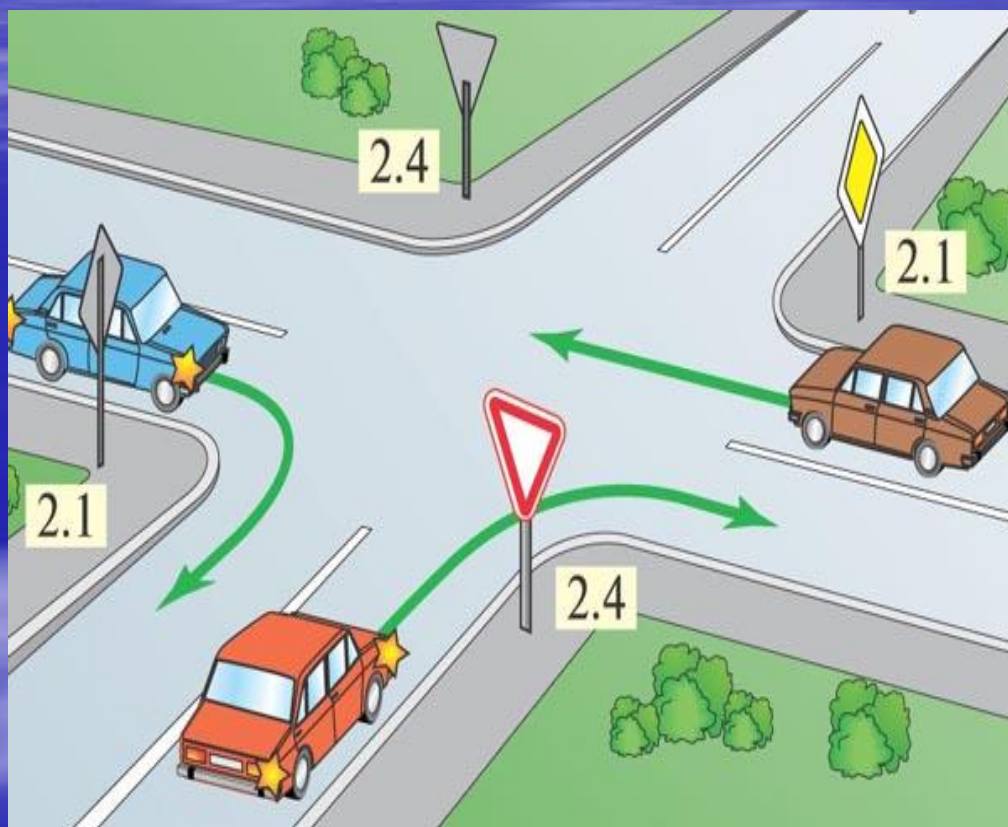
# 1 вопрос:



Обязан ли водитель пропустить:

- А) пешеходов;
- Б) велосипедиста;
- В) велосипедиста и пешехода;
- Г) Никого.

## 2 вопрос:




Кто из водителей должен проехать первым:

- А) 2.1;
- Б) 2.4;
- В) 2.1, 2.4
- Г) все одновременно



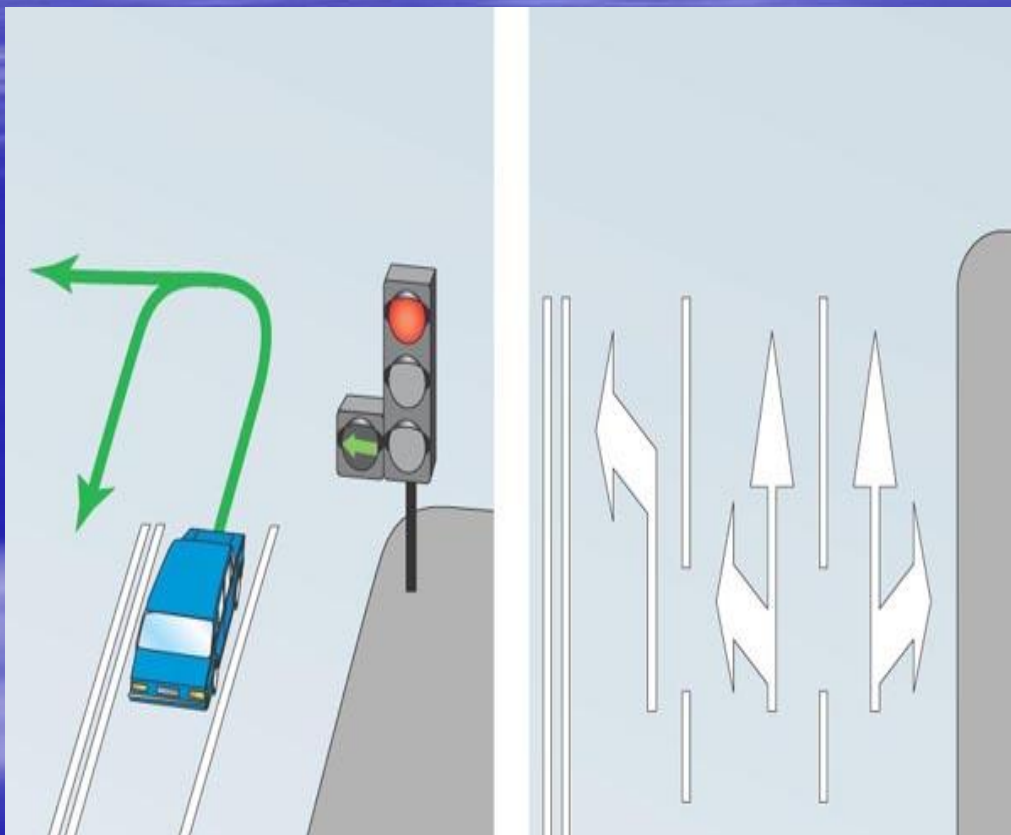
# 3 вопрос:



Какой автомобиль первым проедет перекресток:

- А) А
- Б) Б
- В) В
- Г) Г

# 4 вопрос:




Разрешено ли водителю проехать прямо:

- А) Да;
- Б) Нет



# 5 вопрос:




Кто имеет преимущество проезда перекрестка:

- А) Е;
- Б) В;
- В) Ж;
- Г) А.

# 6 вопрос:

Кто последним проедет  
перекресток:

- А) А;
- Б) Г;
- В) Б;
- Г) В.





# 7 вопрос:



По которой из этих траекторий Вы можете совершить поворот направо?

- А) Только по траектории А.
- Б) Только по траектории Б.
- В) По любой из траекторий.

# 8 вопросов:



Вы собираетесь поворачивать налево; поэтому, намереваясь уступить дорогу, Вы должны:

- А) Остановиться перед перекрестком у линии разметки.
- Б) Остановиться перед знаком.
- В) Остановиться на перекрестке перед прерывистой линией разметки.
- Г) Остановиться в любом месте, где Вы сочтете нужным



## 9 вопрос:



Если Вы собираетесь поворачивать направо, должны ли Вы уступить дорогу автомобилю, который совершает разворот?

- А) Должны.
- Б) Не должны.

# 10 вопрос:



**Если Вы собираетесь поворачивать налево, то Вы должны:**

- А) Уступить дорогу только легковому автомобилю.
- Б) Уступить дорогу только автобусу и легковому автомобилю.
- В) Вы никому не должны уступать дорогу.



# 11 вопрос:



**В каком направлении  
Вам разрешается  
продолжать движение?**

- А) Можно двигаться только направо.
- Б) Можно двигаться либо прямо, либо направо.
- В) Можно двигаться только прямо.

# 12 вопрос:



- Если Вы поворачиваете налево во второй проезд, то:**
- А) Вы обязаны уступить дорогу только автобусу.
  - Б) Вы имеете преимущественное право проезда.
  - В) Вы обязаны уступить дорогу легковому автомобилю и автобусу.



# 13 вопрос:



**Если Вы совершаете поворот налево, то:**

- А) Вам надо уступить дорогу легковому автомобилю.
- Б) Вам надо первым проехать перекресток.

# 14 вопрос:



**Если Вы собираетесь поворачивать налево, то:**

- А) Вы обязаны уступить дорогу только автомобилю, у которого включены специальный звуковой сигнал и проблесковый маячок.**
- Б) Вы не обязаны никому уступать дорогу.**
- В) Вы обязаны уступить дорогу обоим транспортным средствам.**



# 15 вопрос:



**Если Вы совершаете поворот направо, то:**  
А) Вам надо первым проехать перекресток.  
Б) Вам надо уступить дорогу автомобилю.

# Правильные ответы:

1 – В

9 – А

2 – Г

10 – А

3 – Б

11 – А

4 – Б

12 – А

5 – Б

13 – А

6 – А

14 – А

7 – А

15 – А

8 – А

Задание на дом: ПДД п. 13  
«Проезд перекрестков».





# Интернет ресурсы

- <http://www.driveco.ru/pravila-dorozhnogo-dv-izheniya-rf/proezd-perekrestkov> - проезд перекрестков
- [http://www.shizgara.net/block\\_big.html](http://www.shizgara.net/block_big.html) - виды перекрестков