Светофорик приглашает

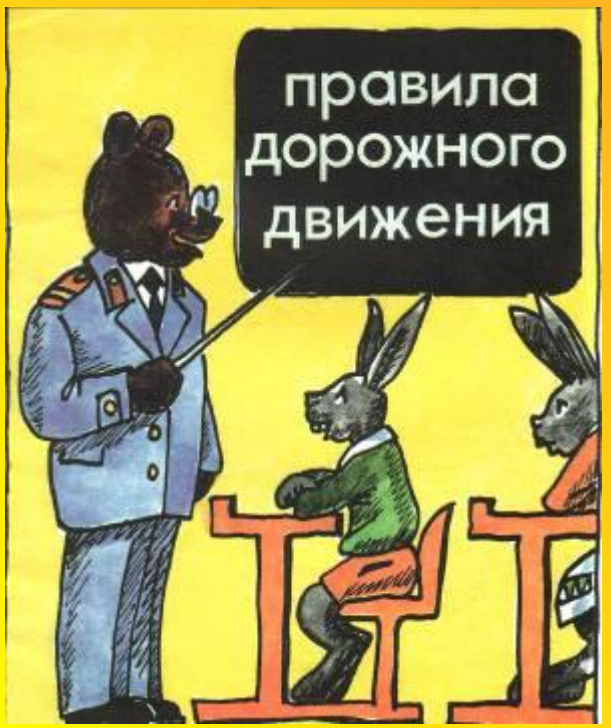

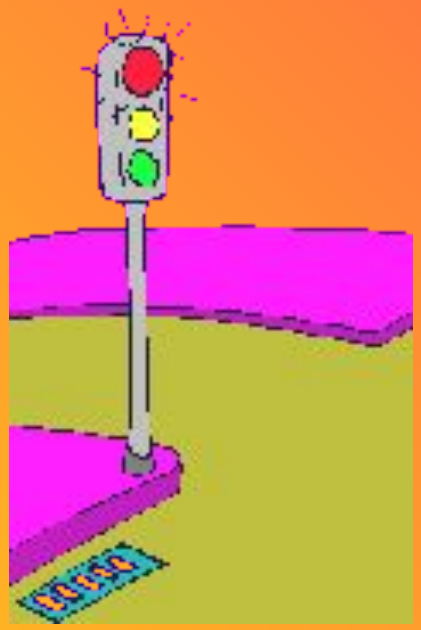

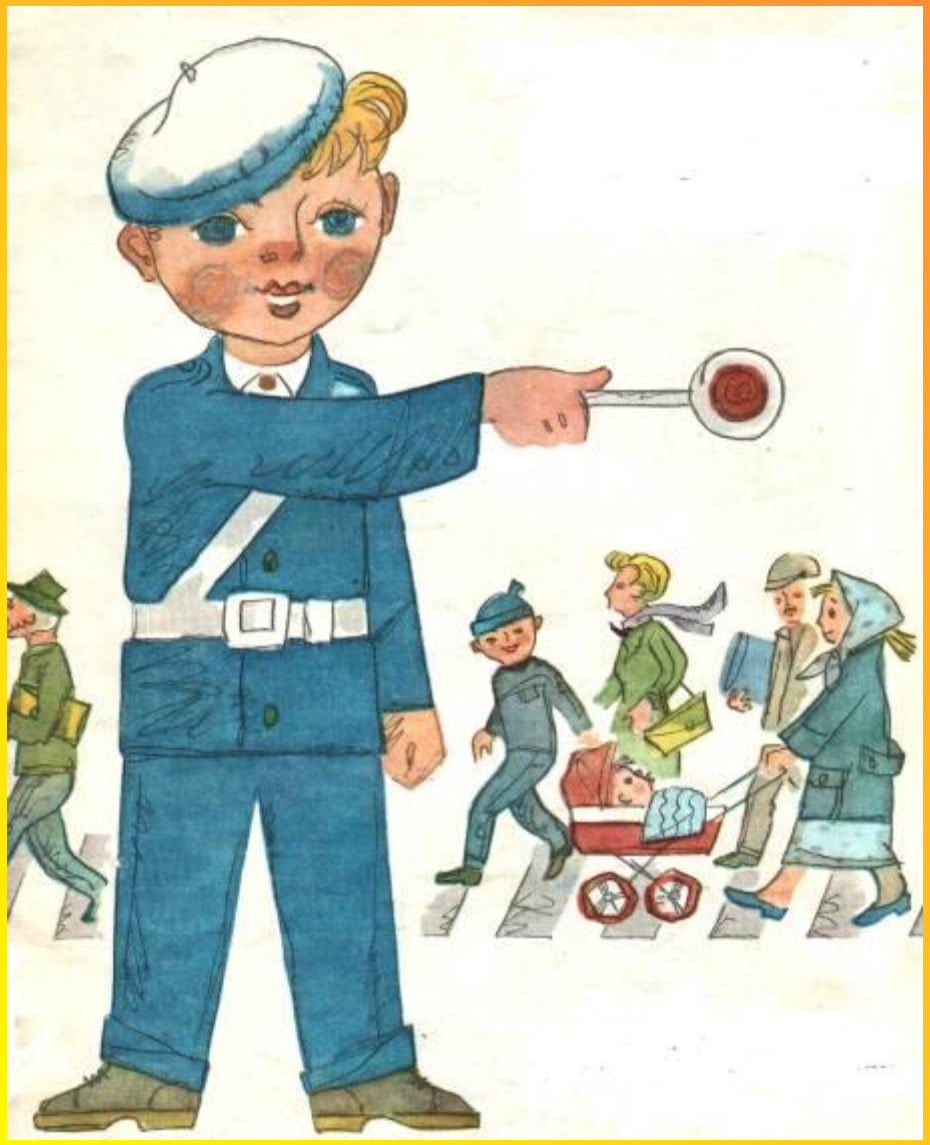

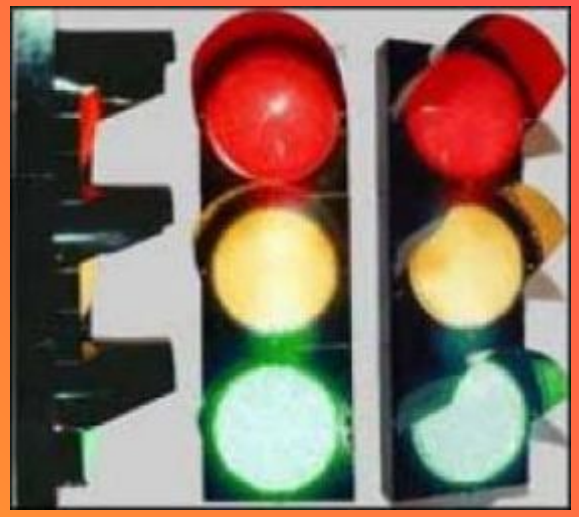

Правила движения –
Важная наука.
Соблюдать их все должны
И бабушки и внуки!

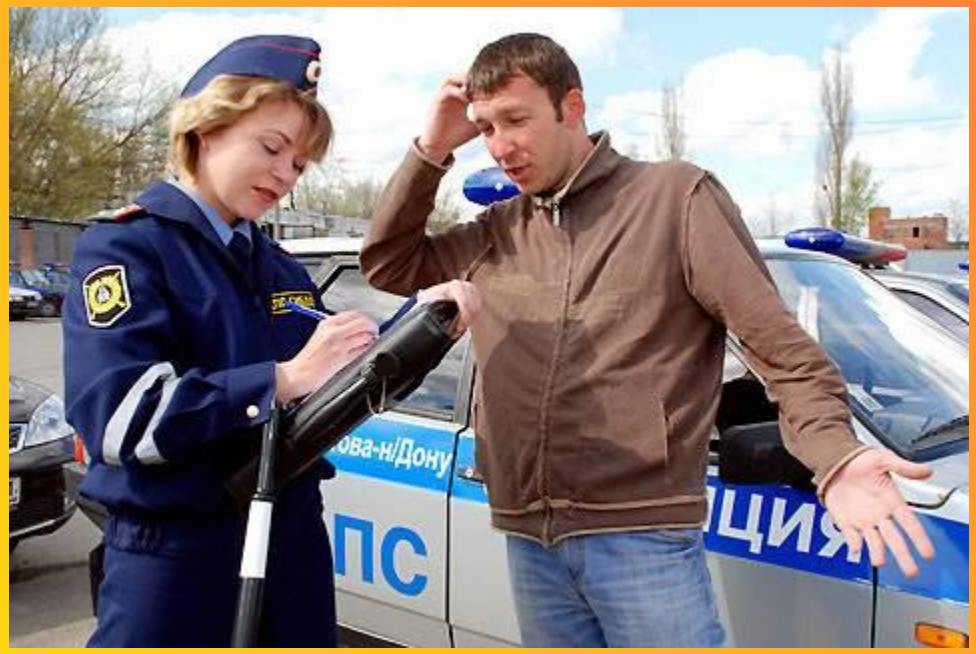
ова-н/Дону
ПС
ЦИЯ

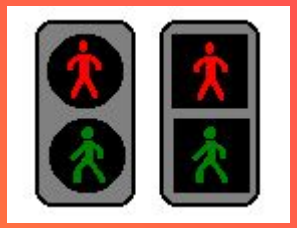

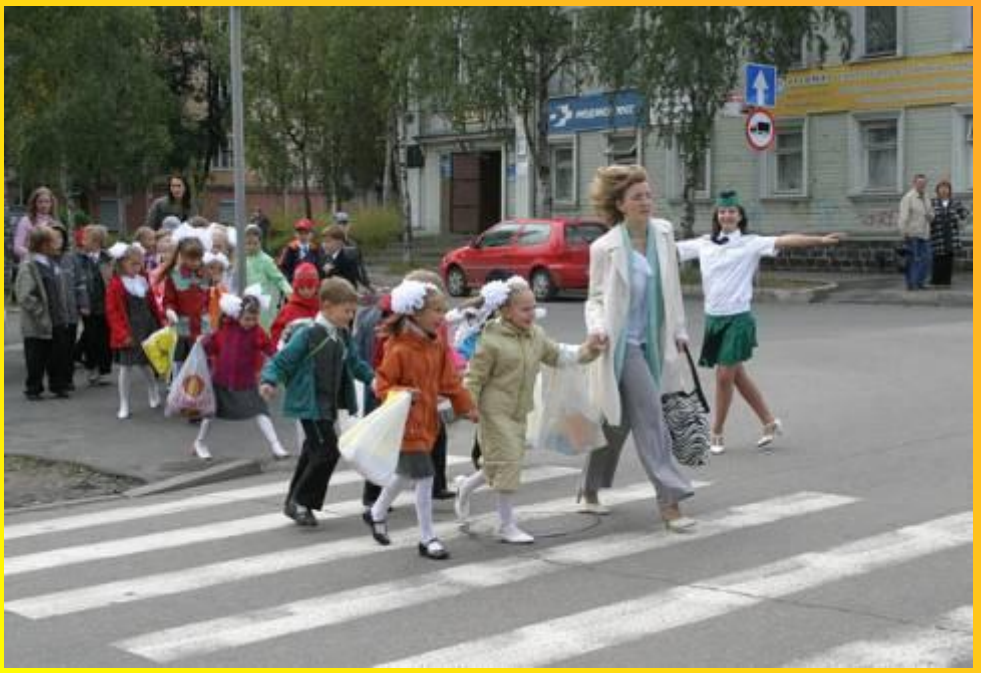

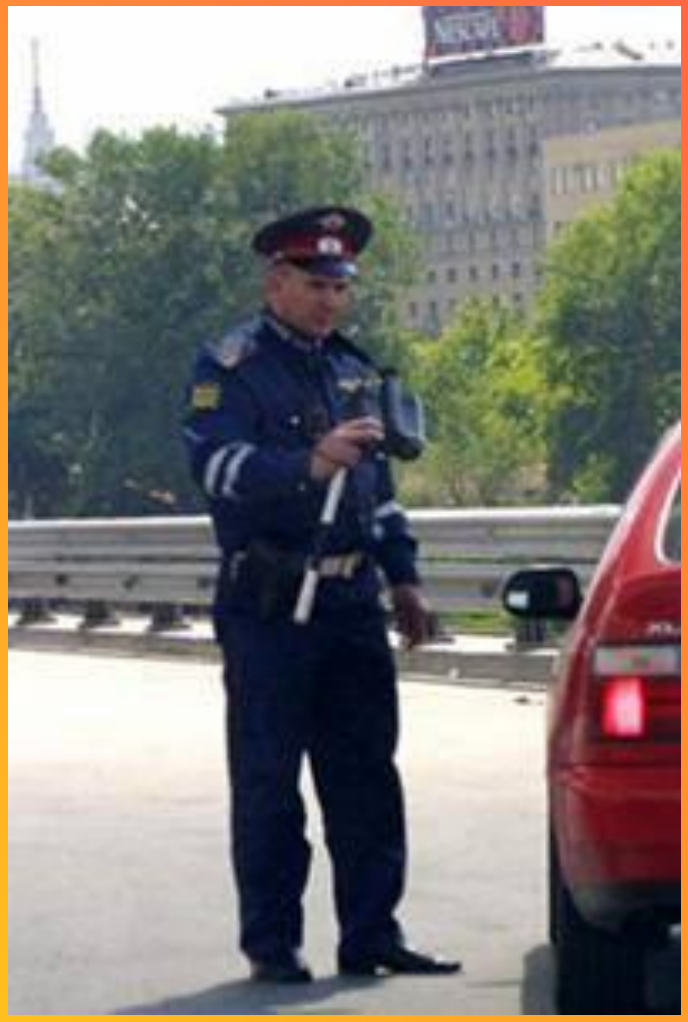

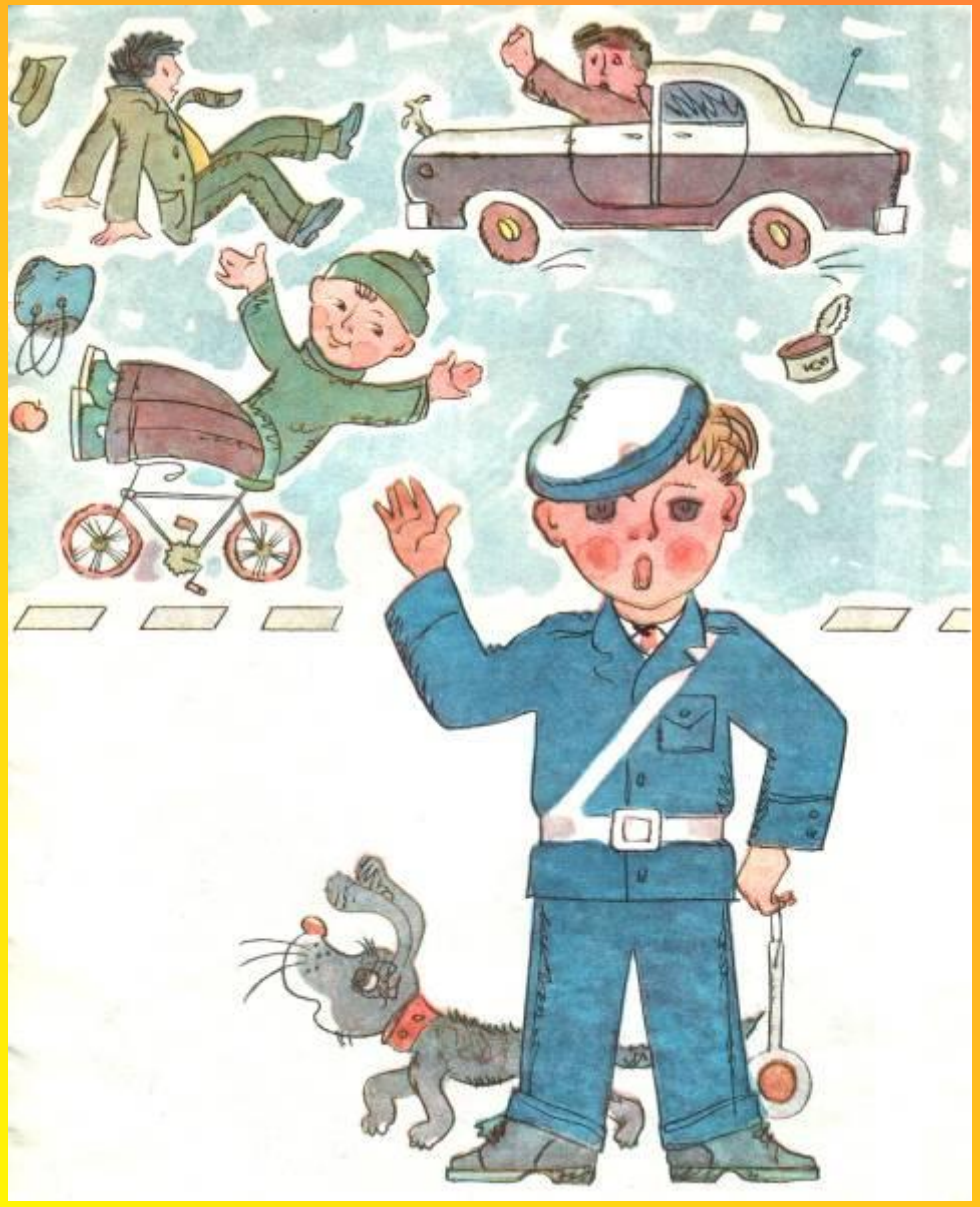

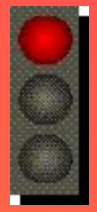

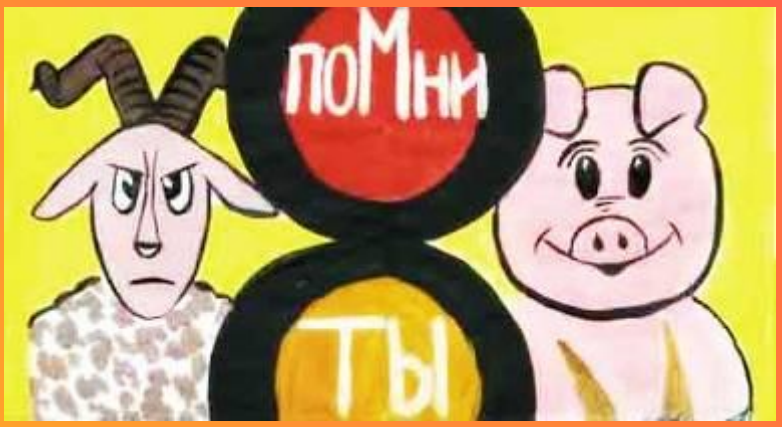

Если правила движенья
Ты не знаешь до сих пор,
Мы начать с тобой готовы
Очень нужный разговор!

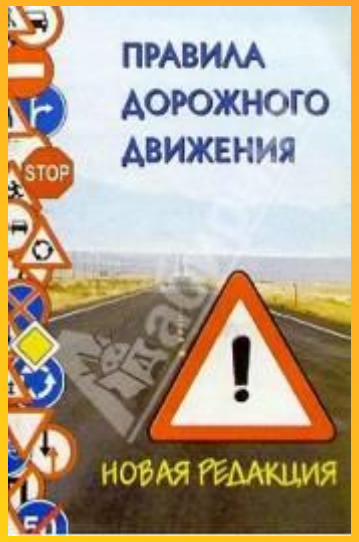
ПРАВИЛА
ДОРОЖНОГО
ДВИЖЕНИЯ
STOP
НОВАЯ РЕДАКЦИЯ

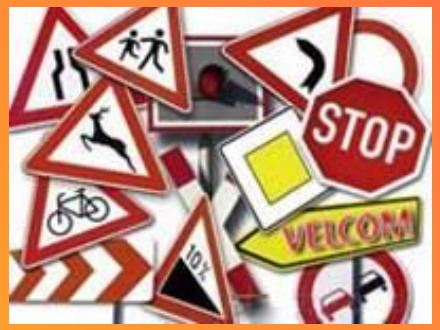
STOP
VELCOM

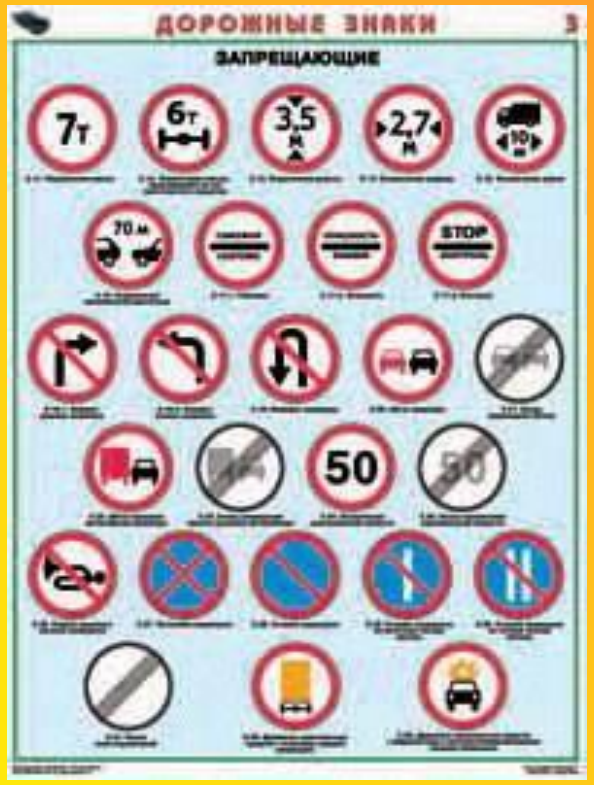
ДОРОЖНЫЕ ЗНАКИ
3
ЗАПРЕЩАЮЩИЕ
7т
6т
3,5 м
2,7 м
10 м
70 м
STOP
50

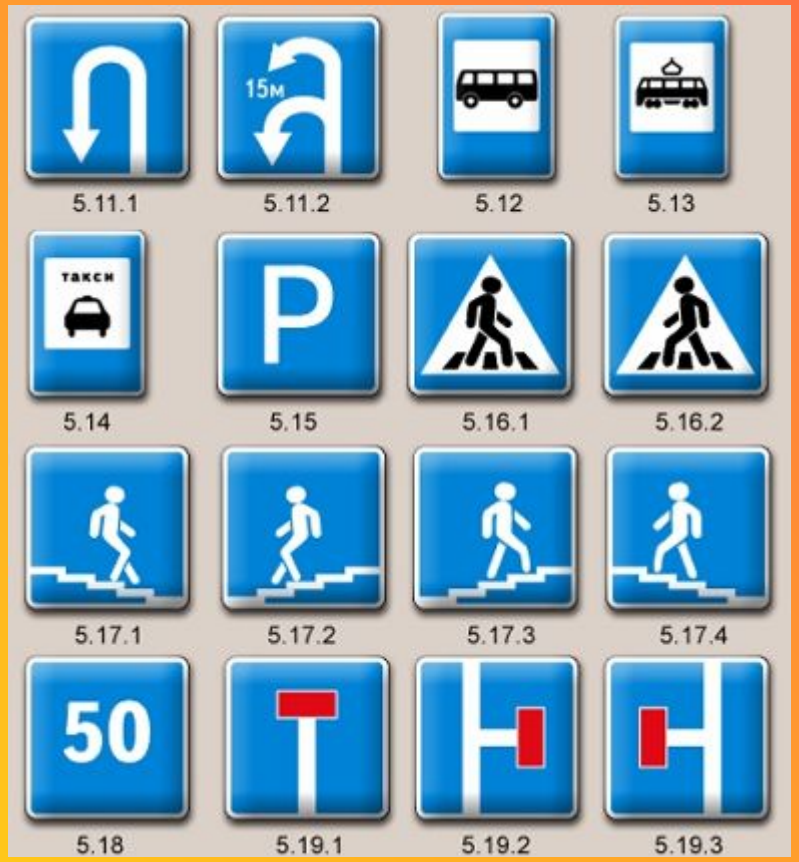
15м
5.11.1
5.11.2
5.12
5.13
ТАКСИ
P
5.14
5.15
5.16.1
5.16.2
5.17.1
5.17.2
5.17.3
5.17.4
50
5.18
5.19.1
5.19.2
5.19.3

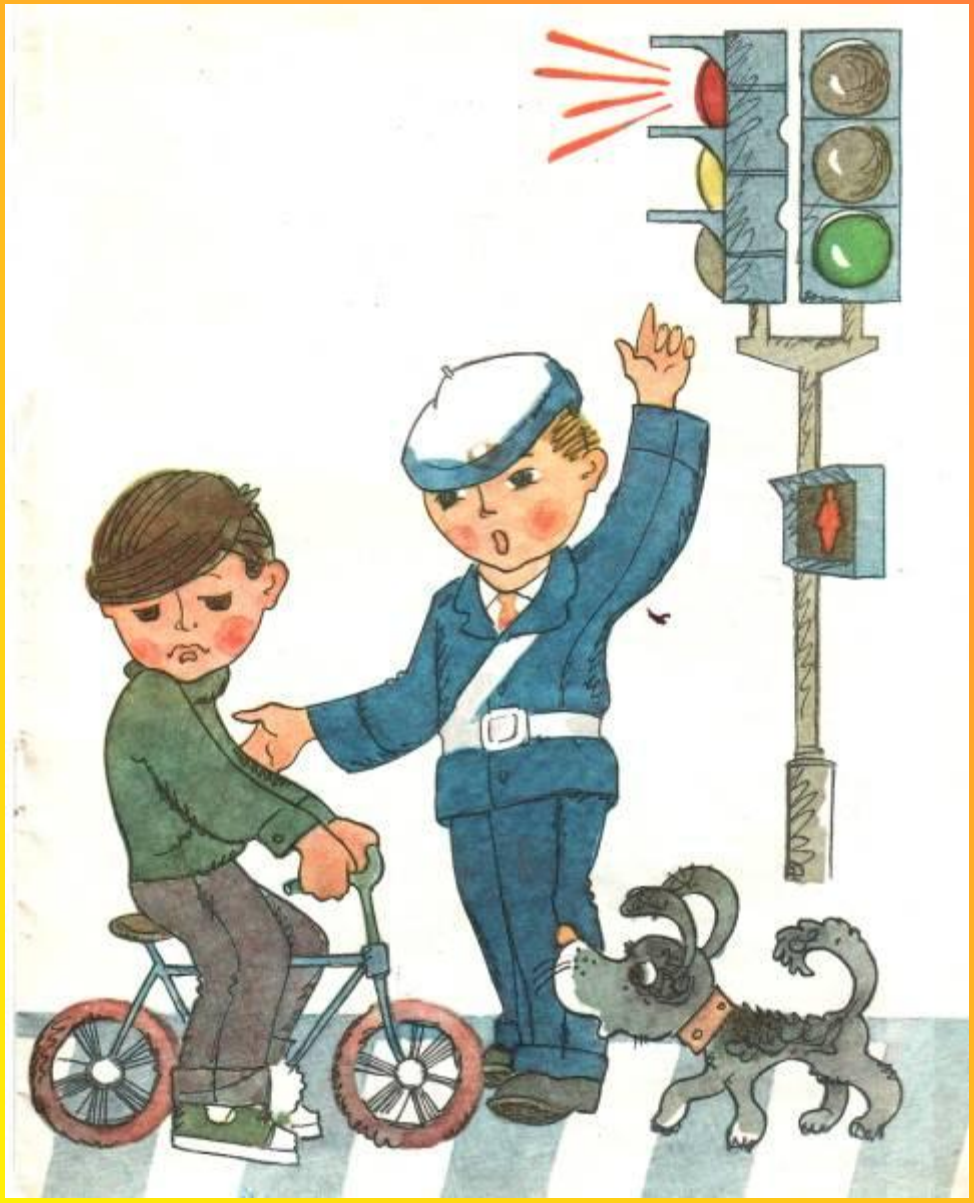

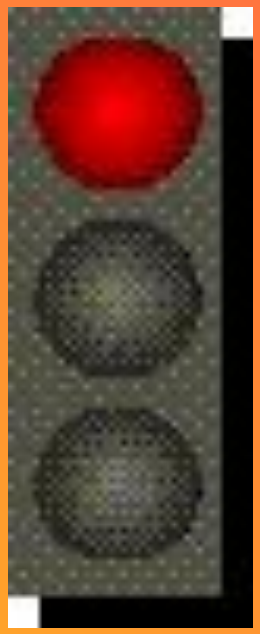

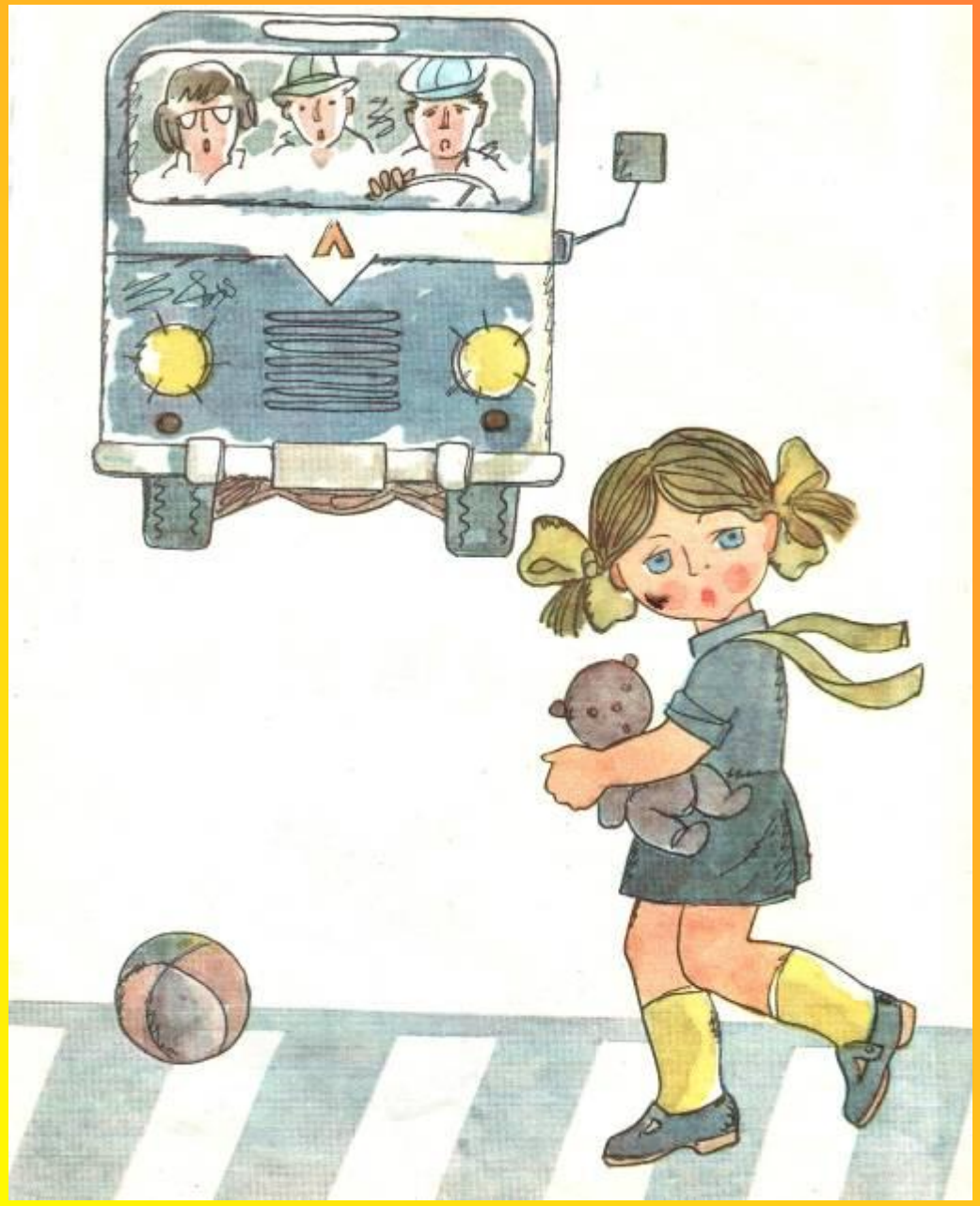

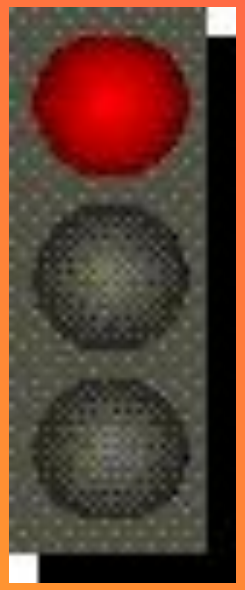

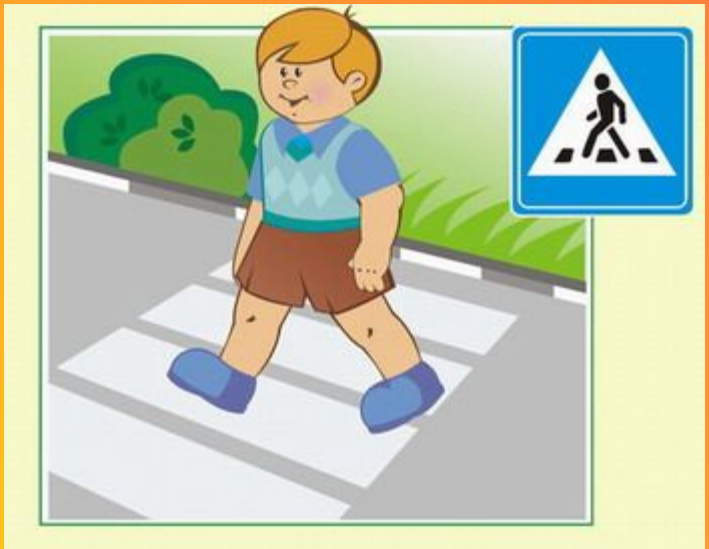

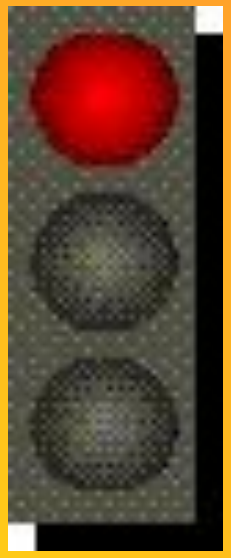

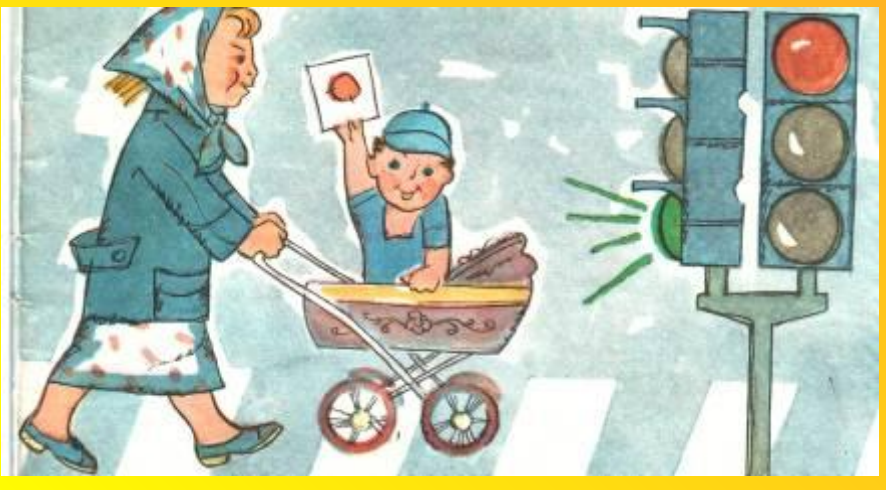

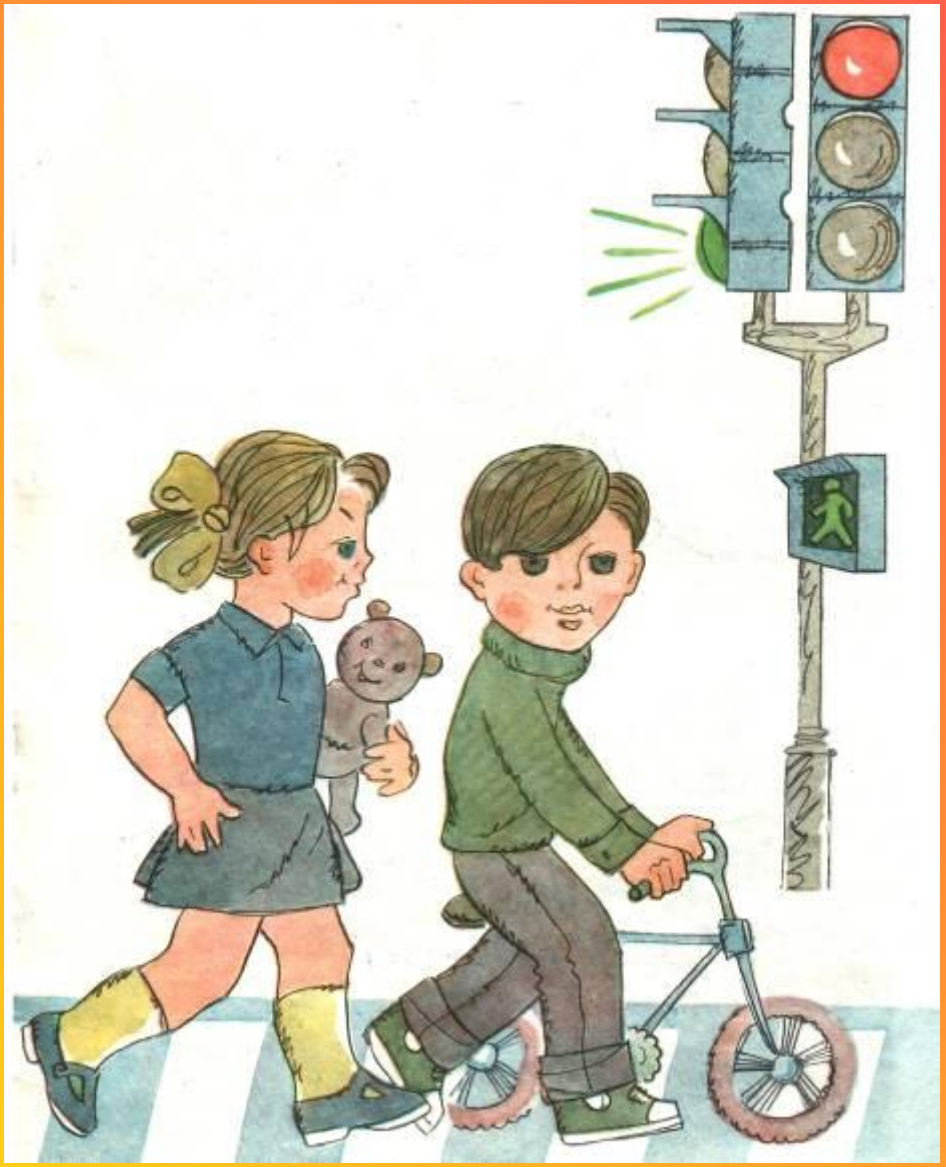

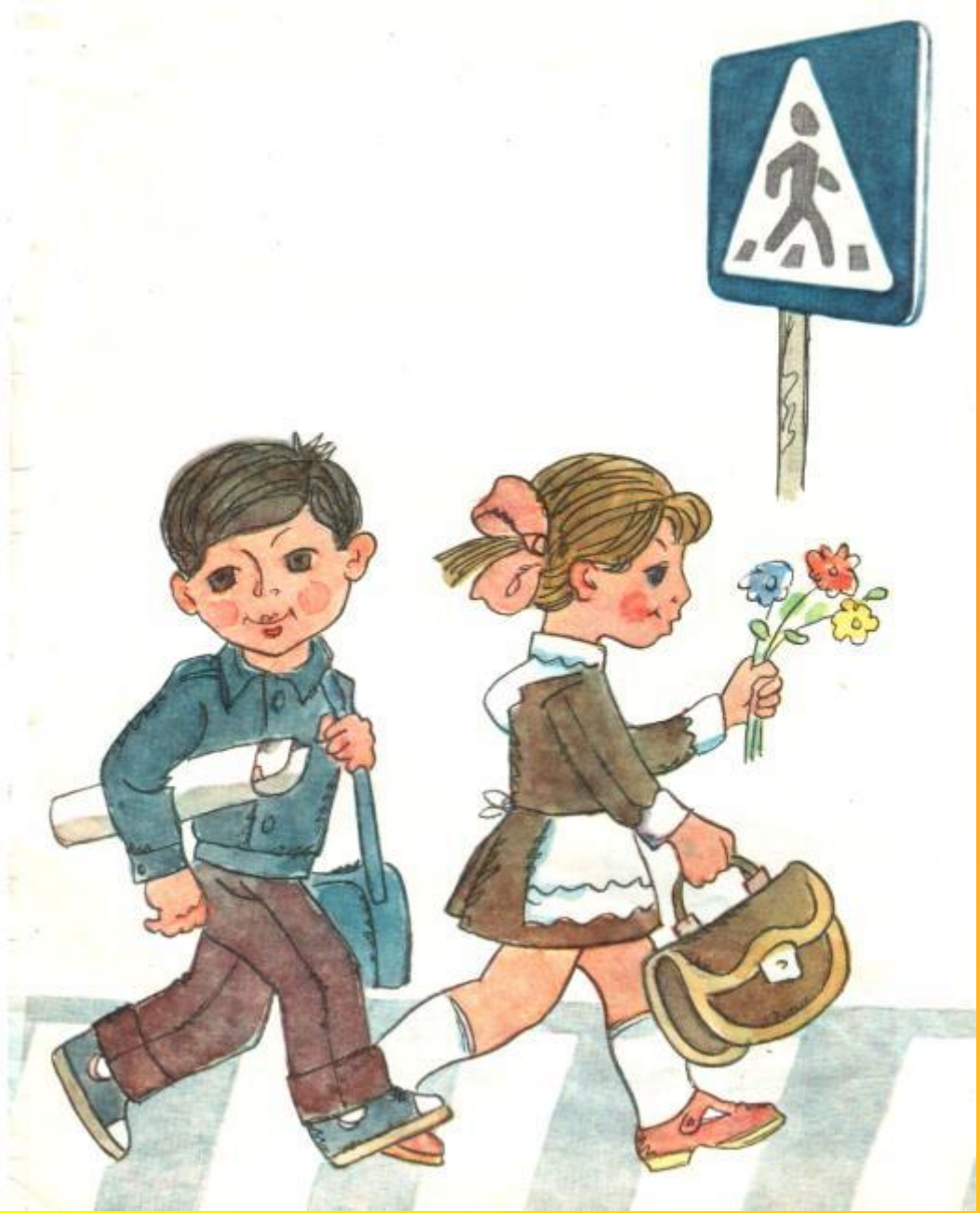

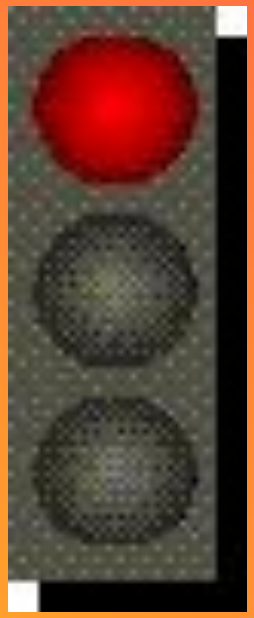

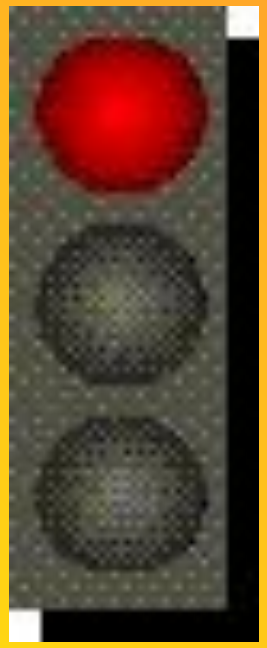

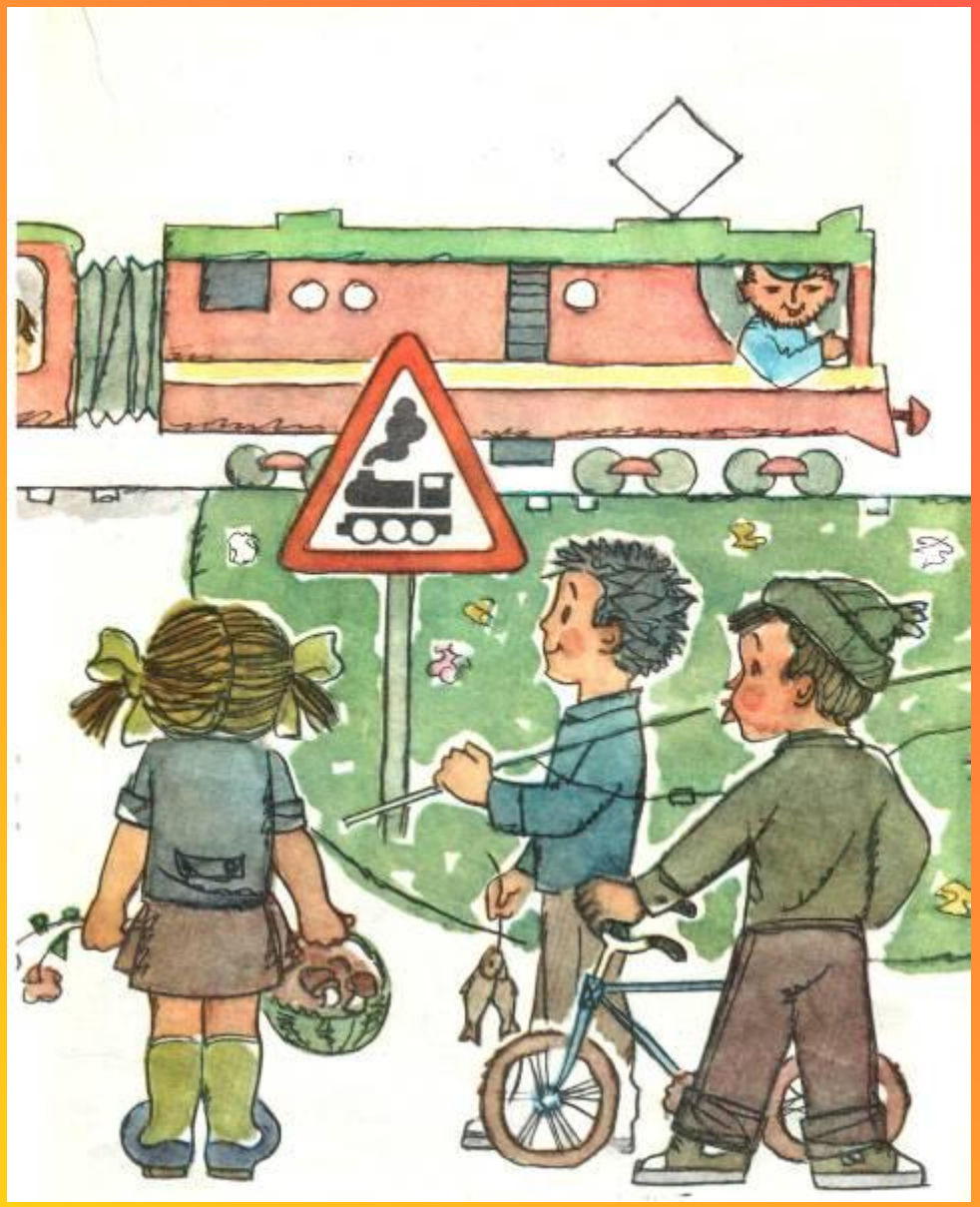

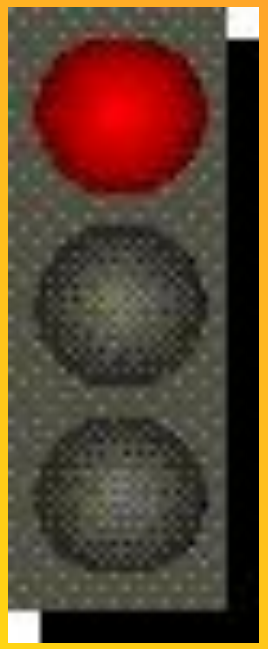

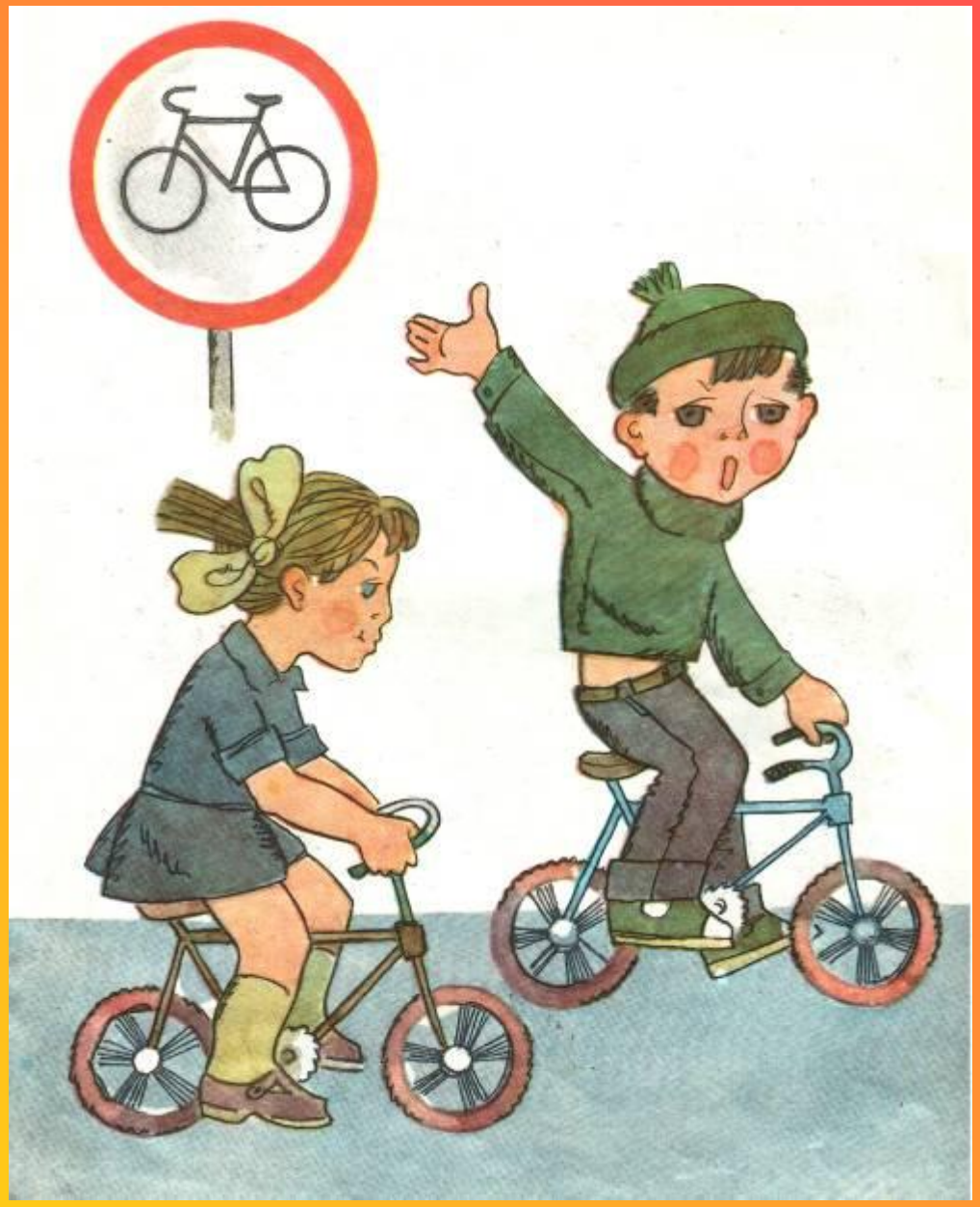

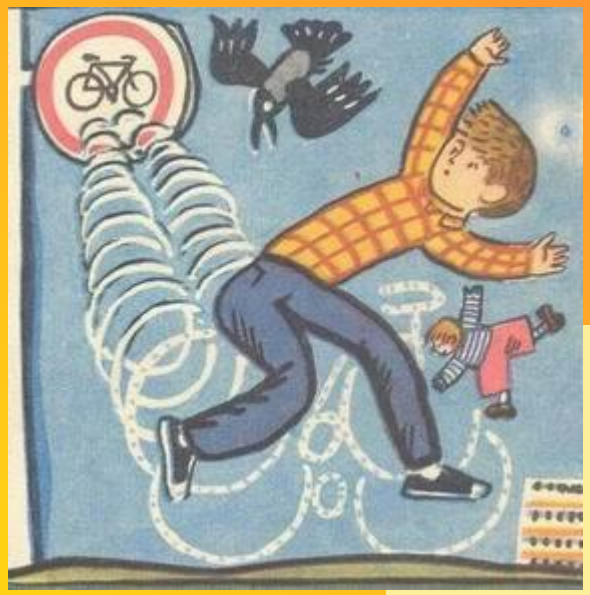

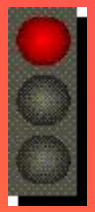

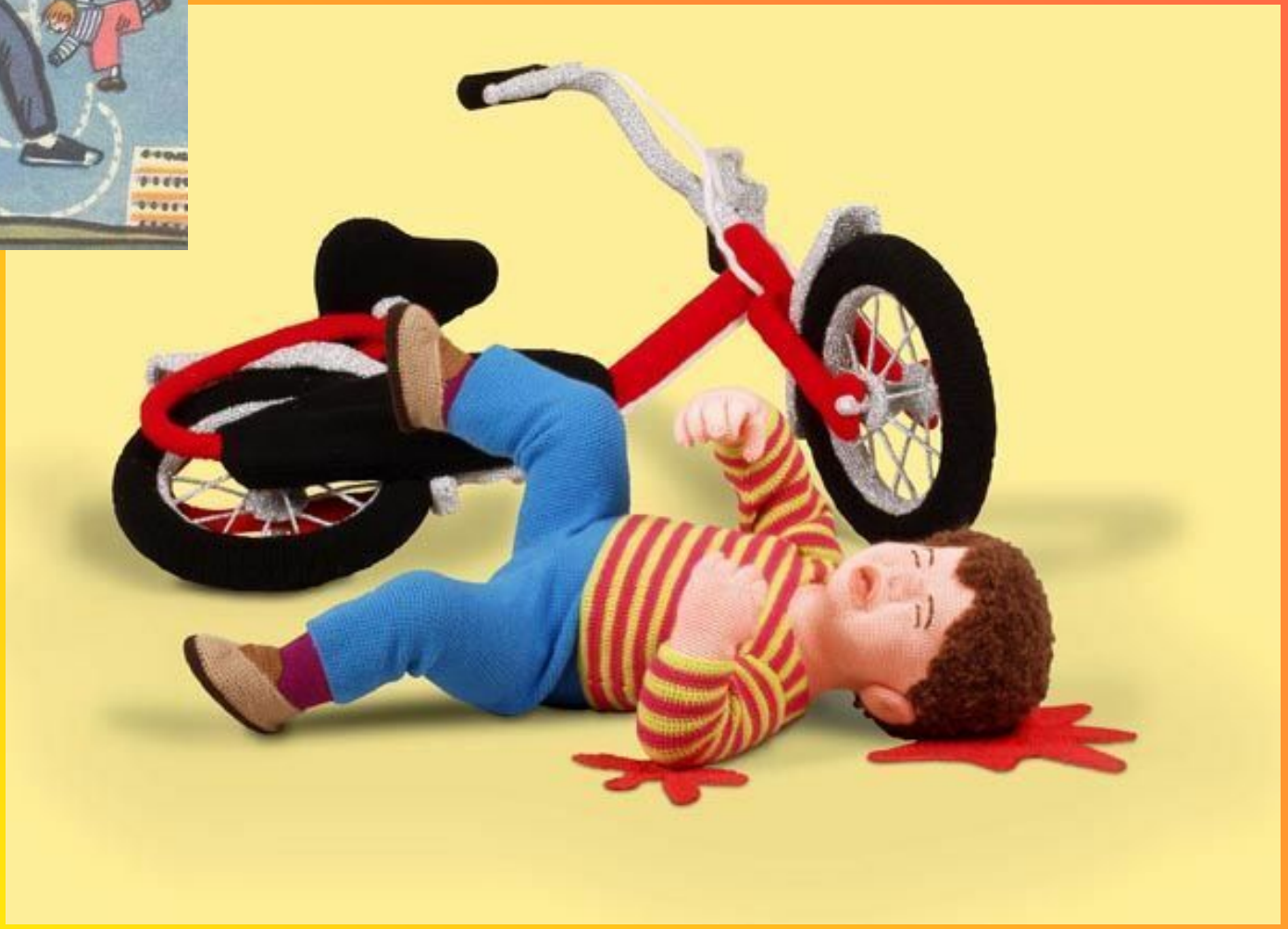

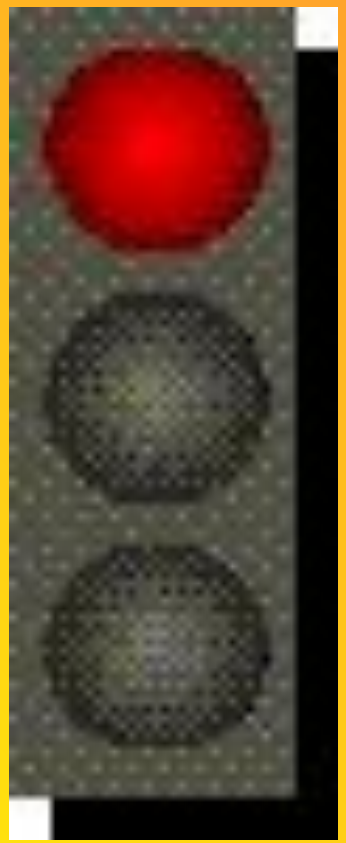

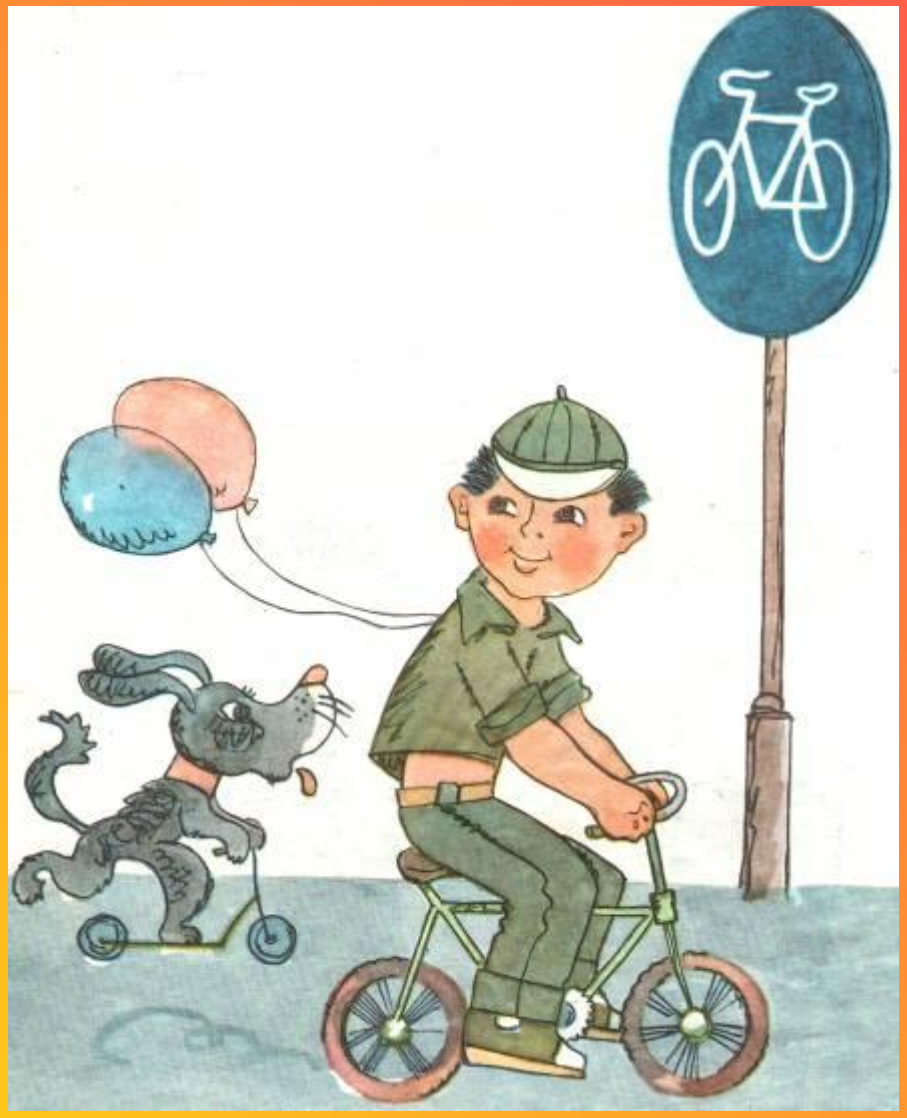

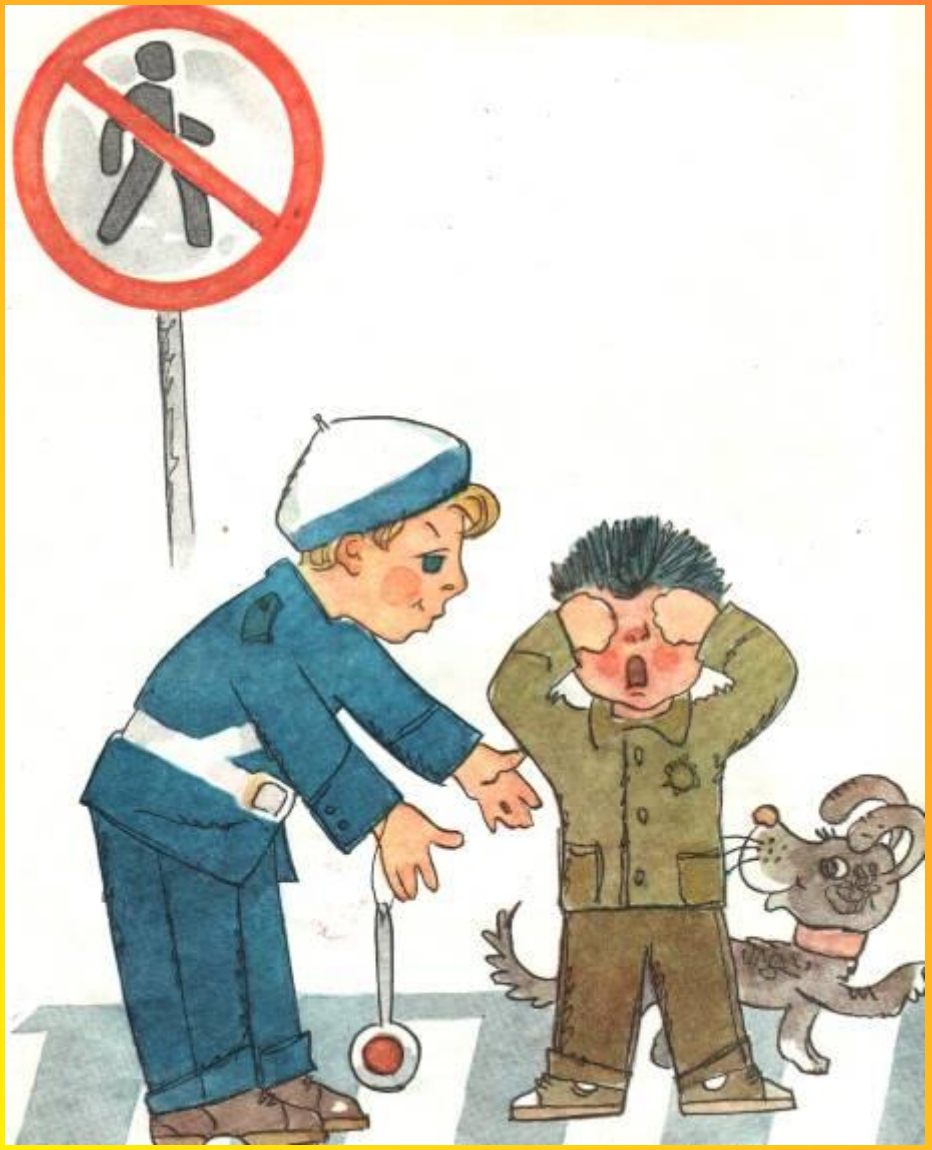

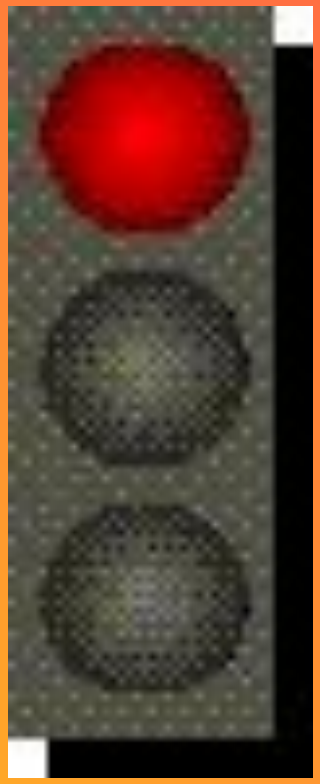

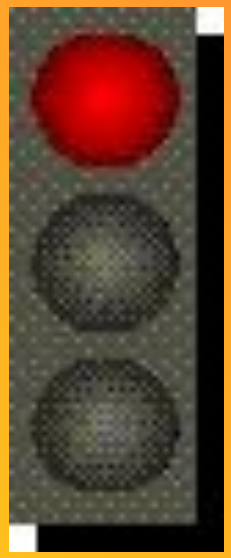

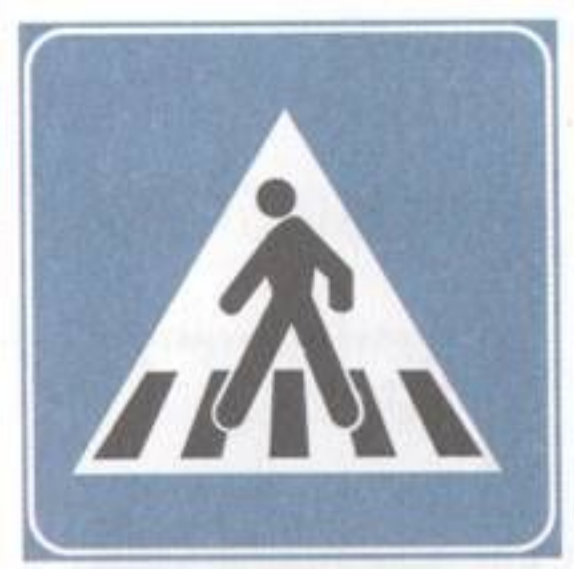

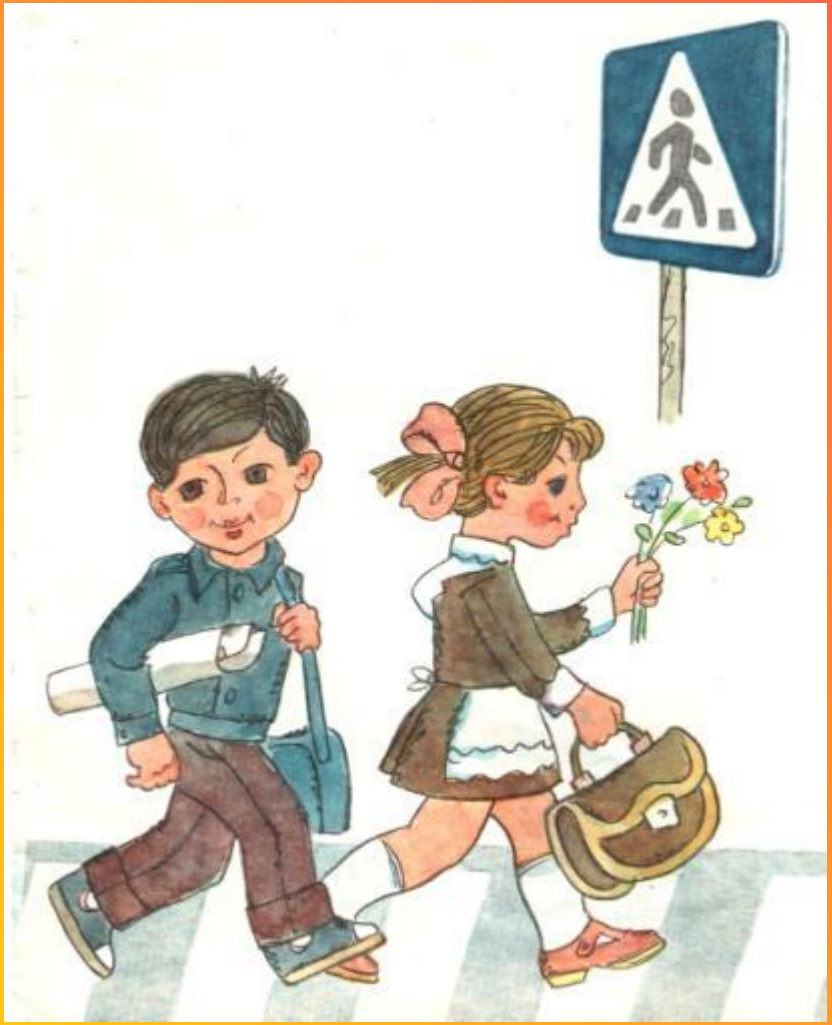

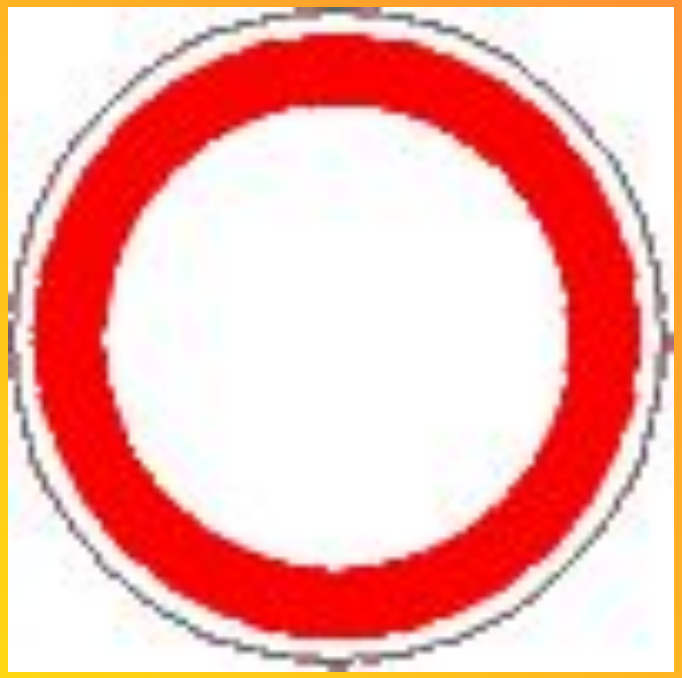

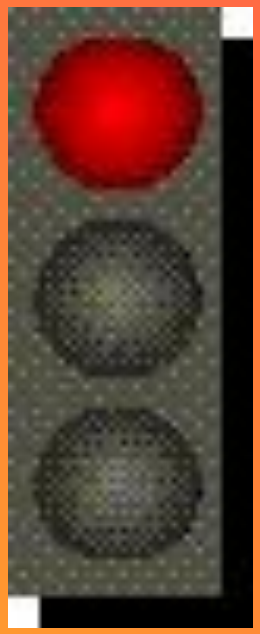

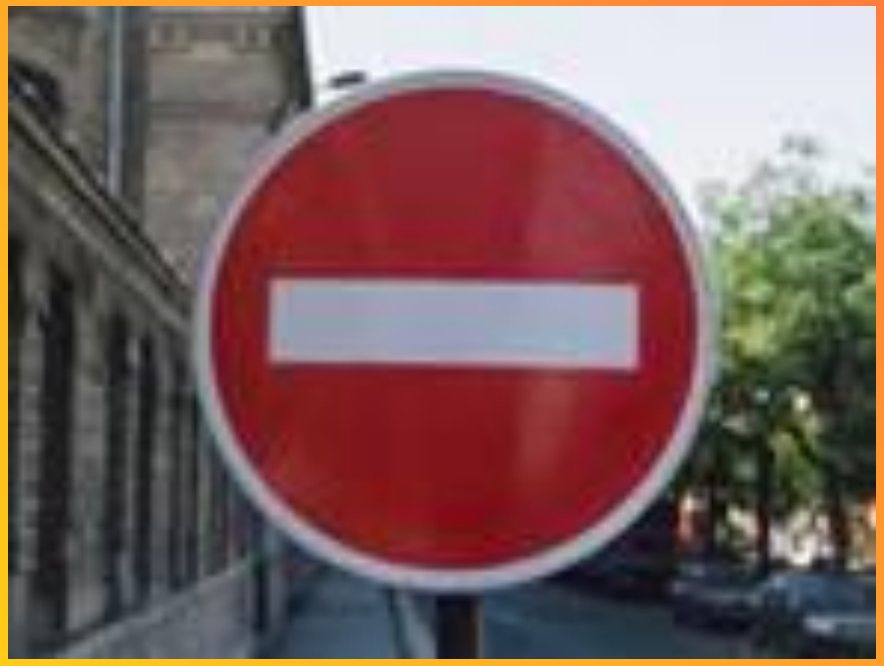

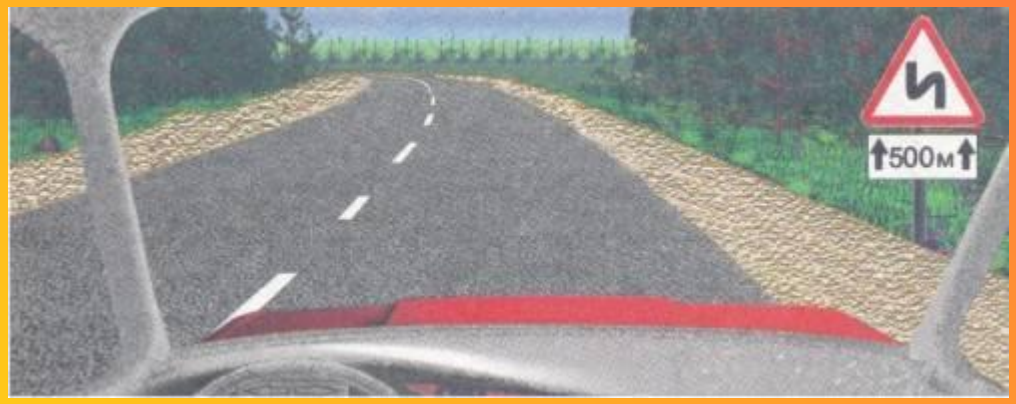
500м

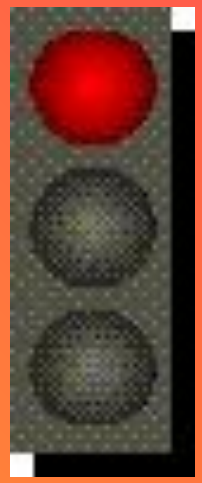

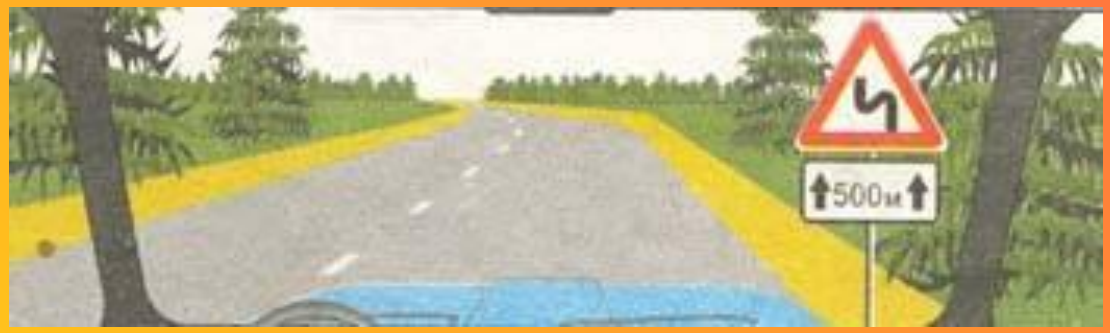
500м

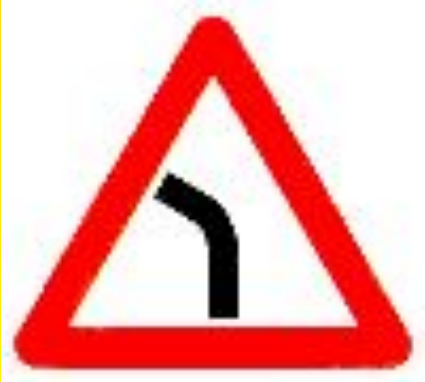

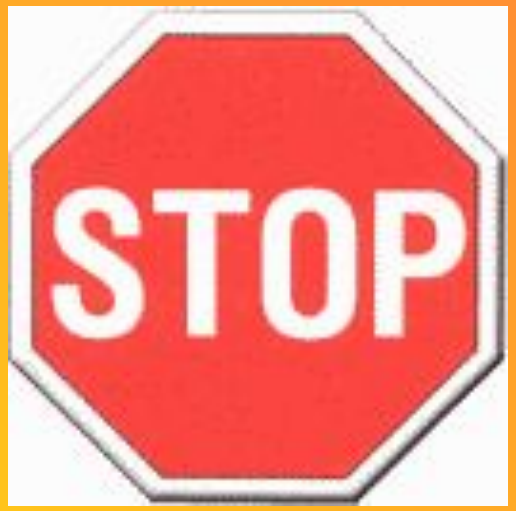
STOP

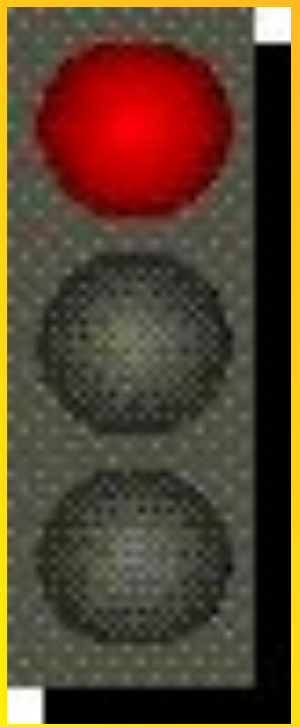

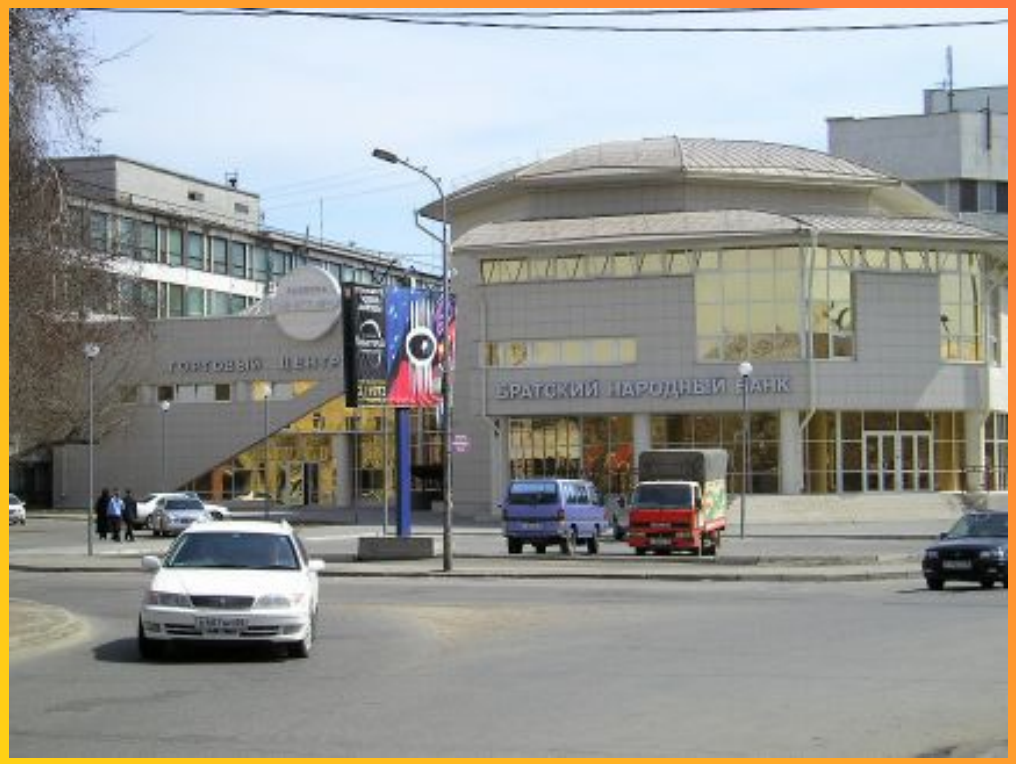
БРАТСКИЙ НАРОДНЫЙ БАНК

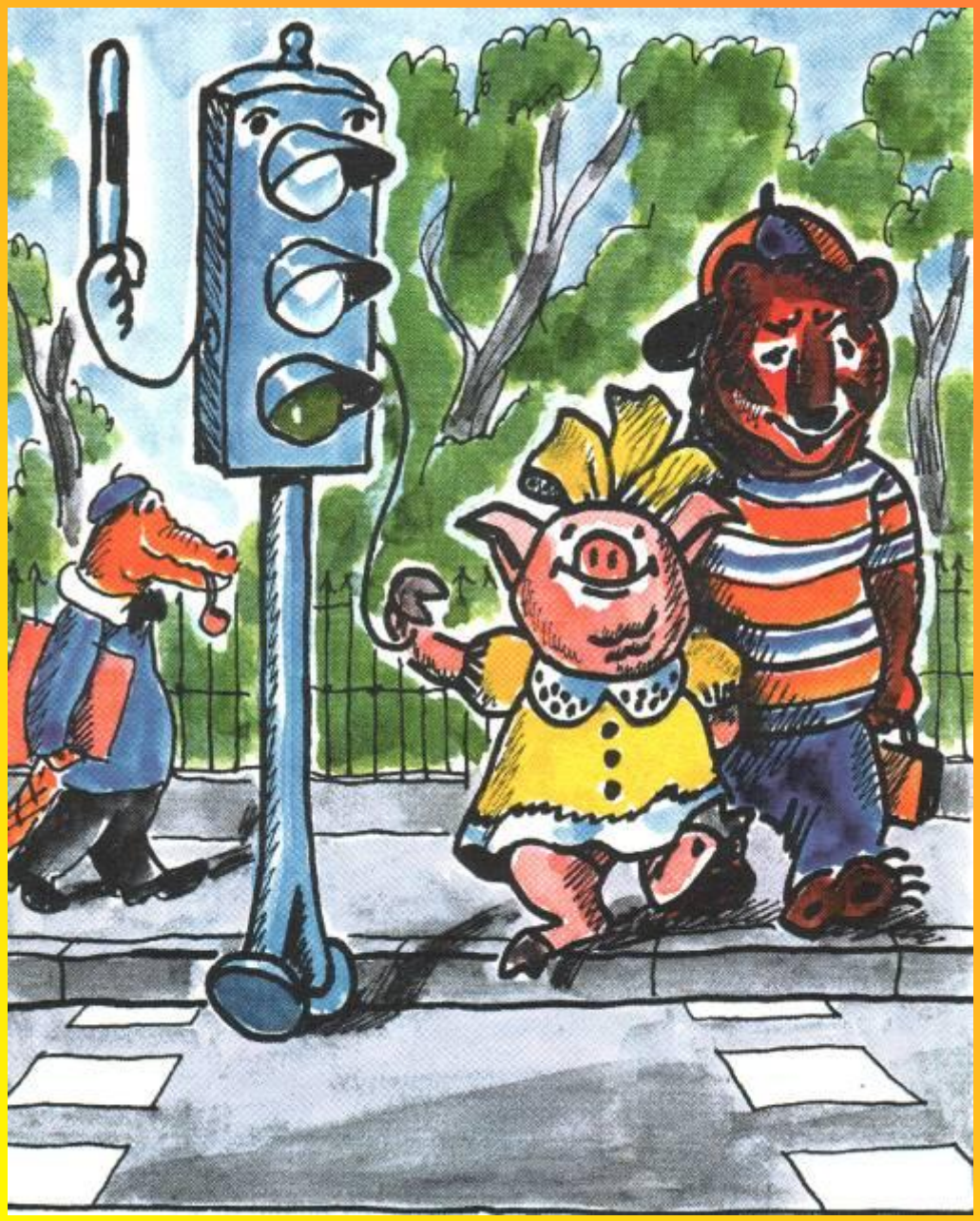

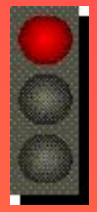

Можно переходить только при зелёном свете светофора.

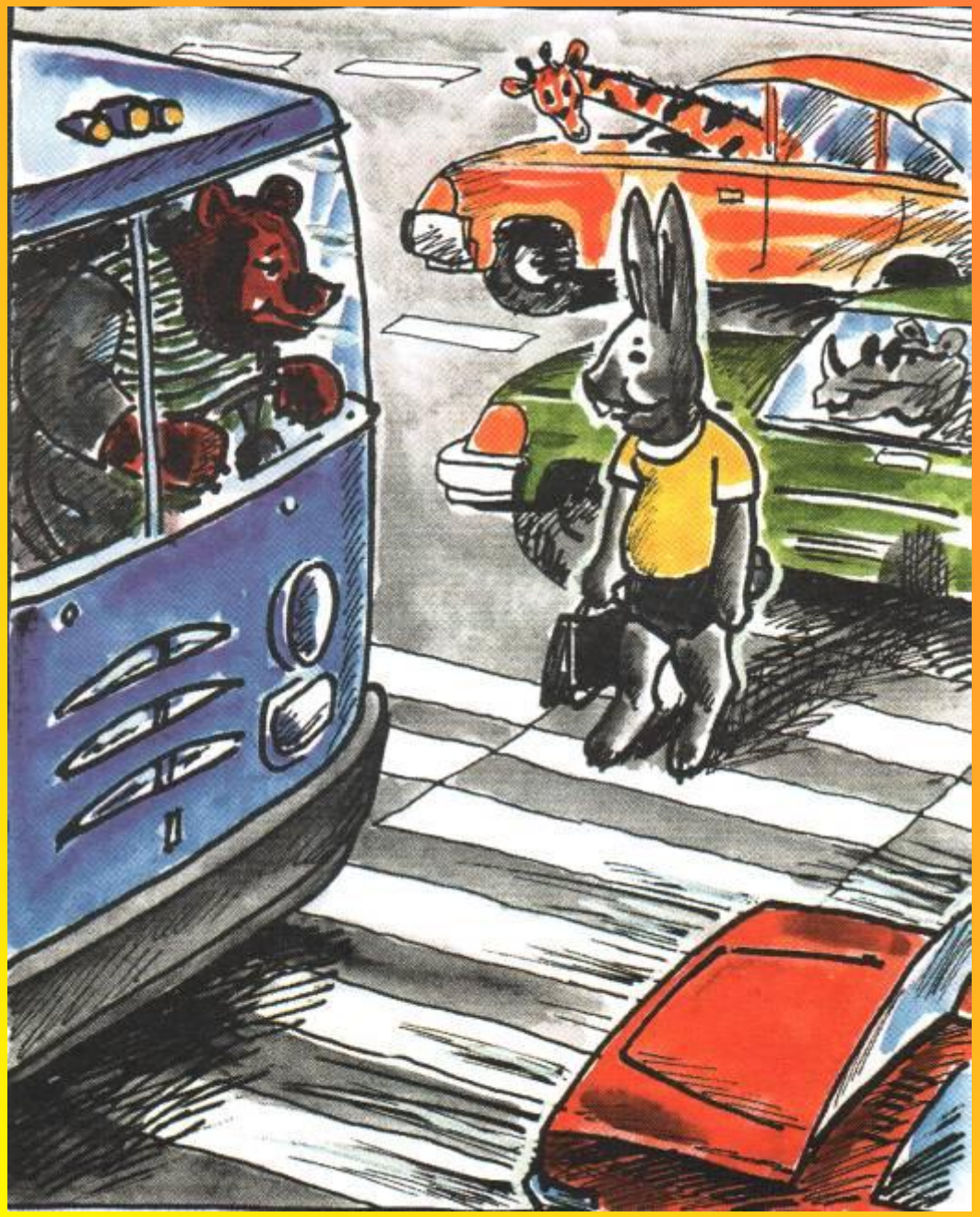

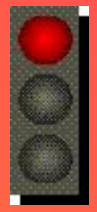

Не успел перейти – остановись на середине и пропусти транспорт.

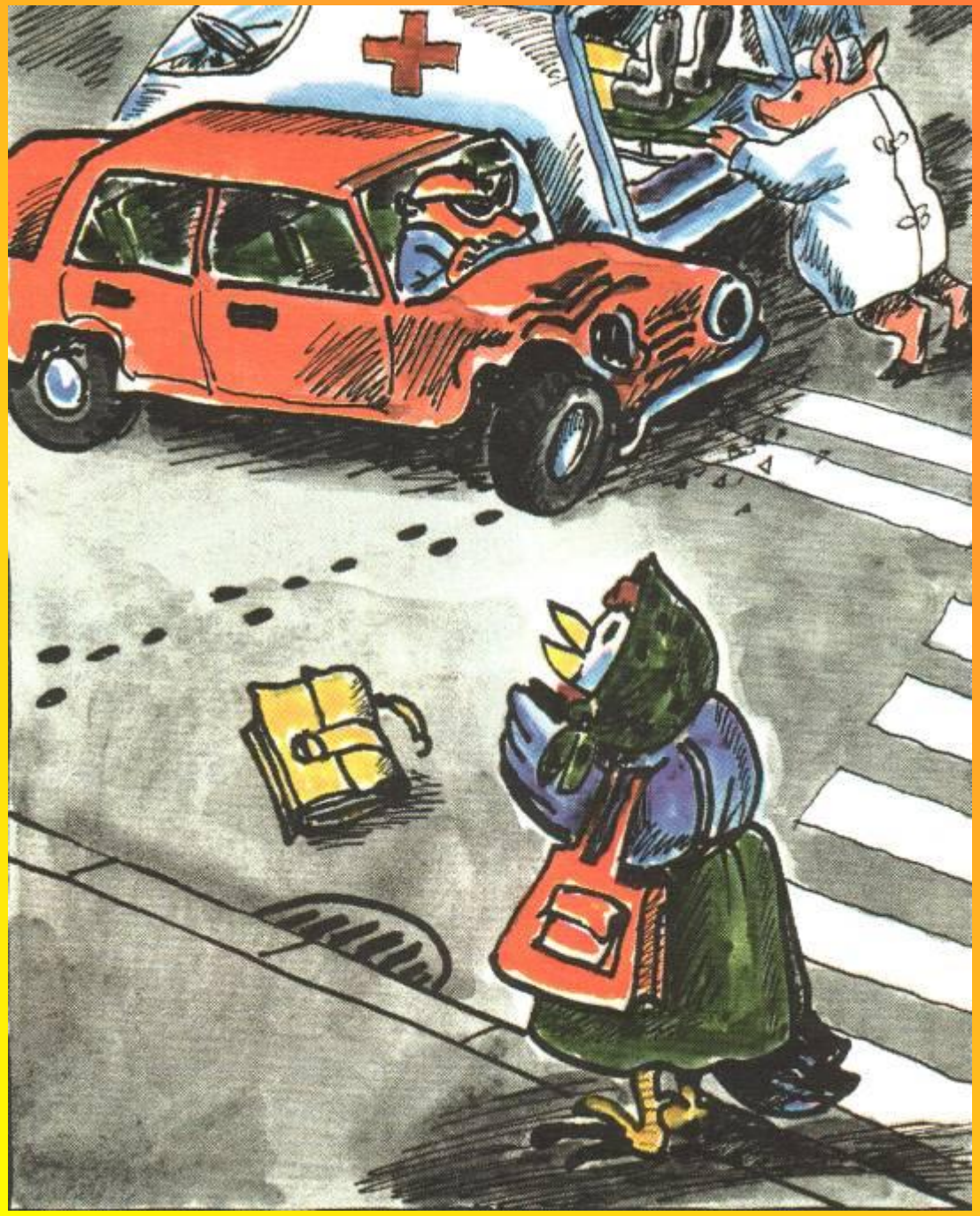

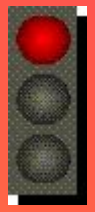

Нельзя выбегать на мостовую!

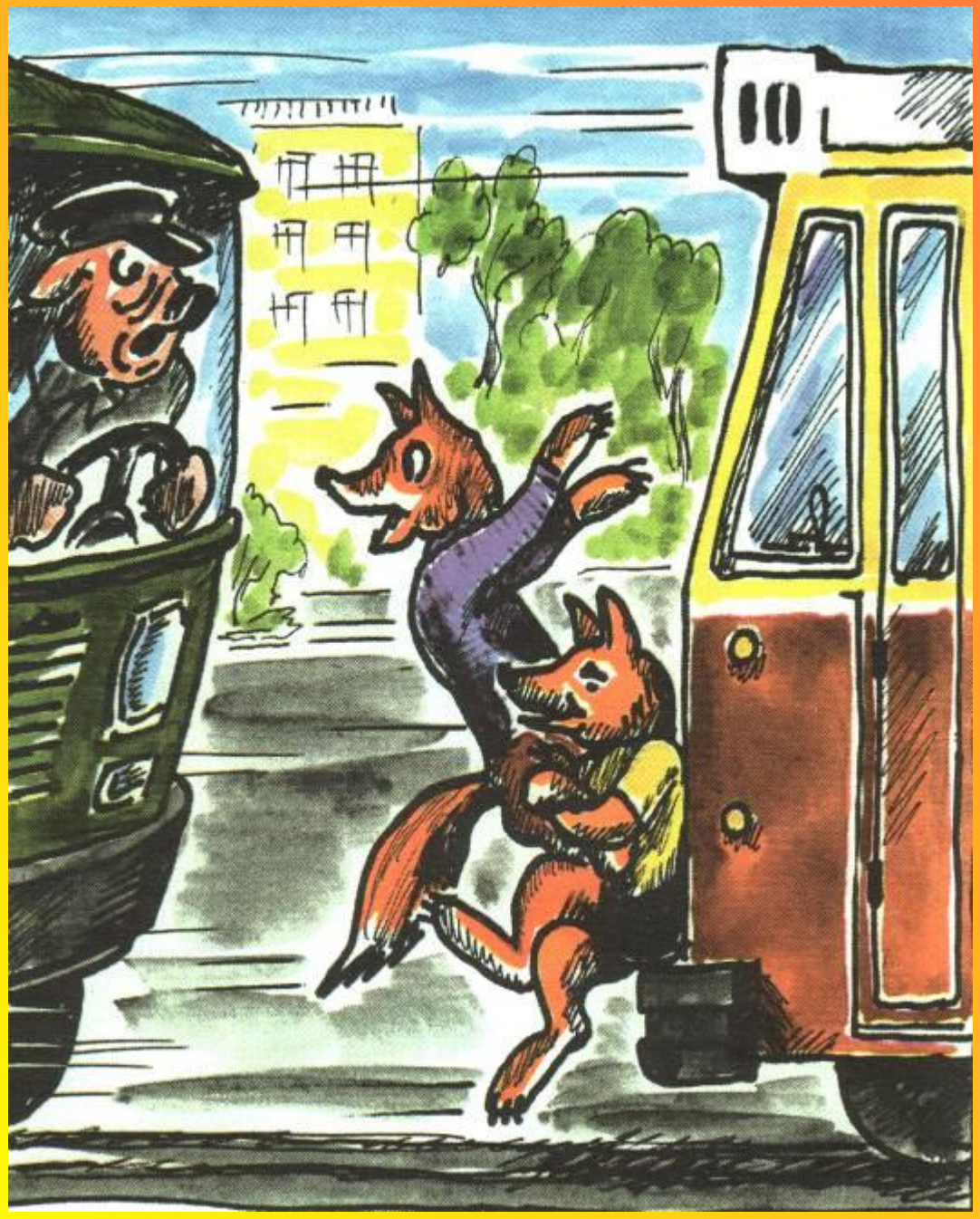

Такие игры приводят к несчастью!

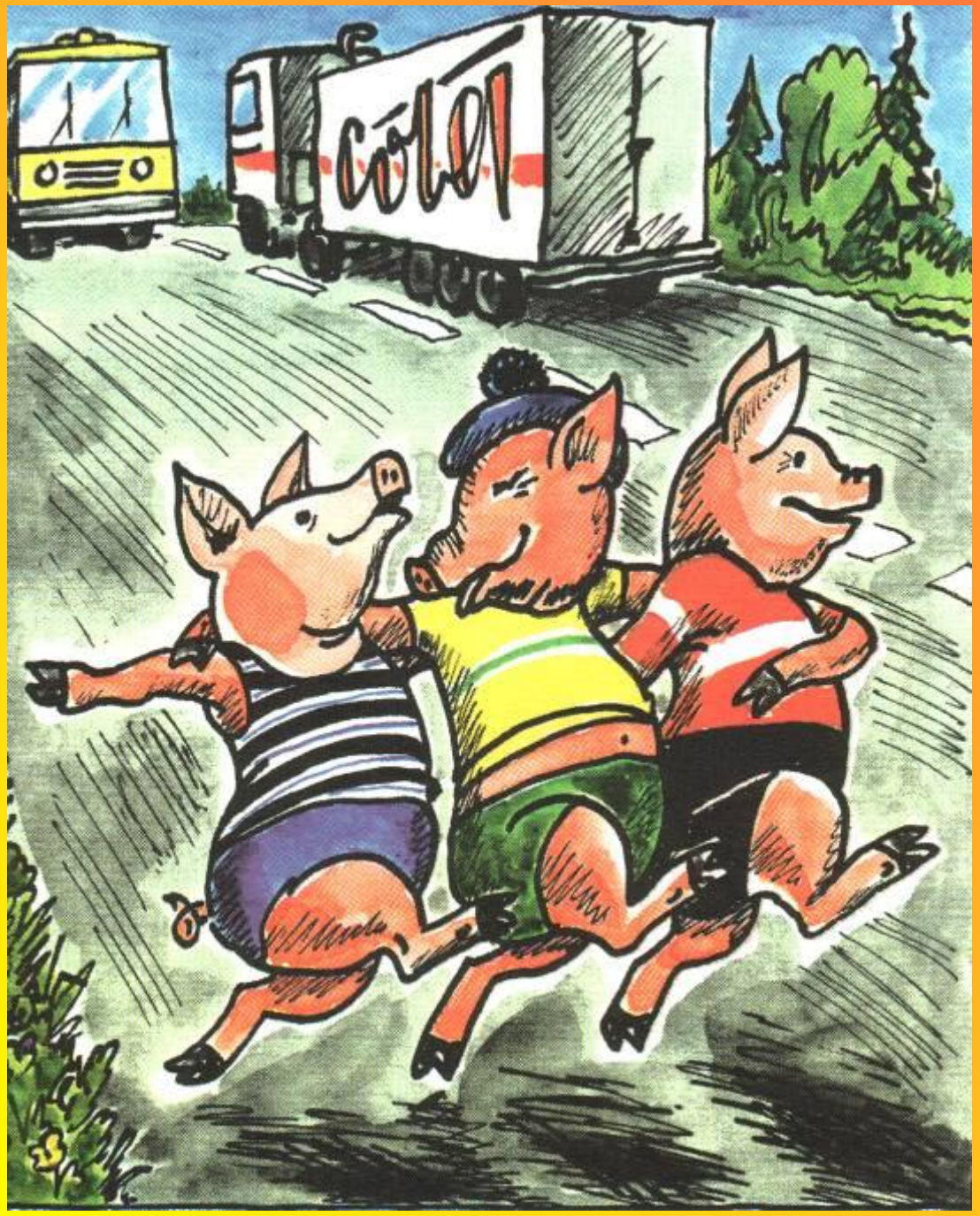

Проезжая часть – не для гулянья.

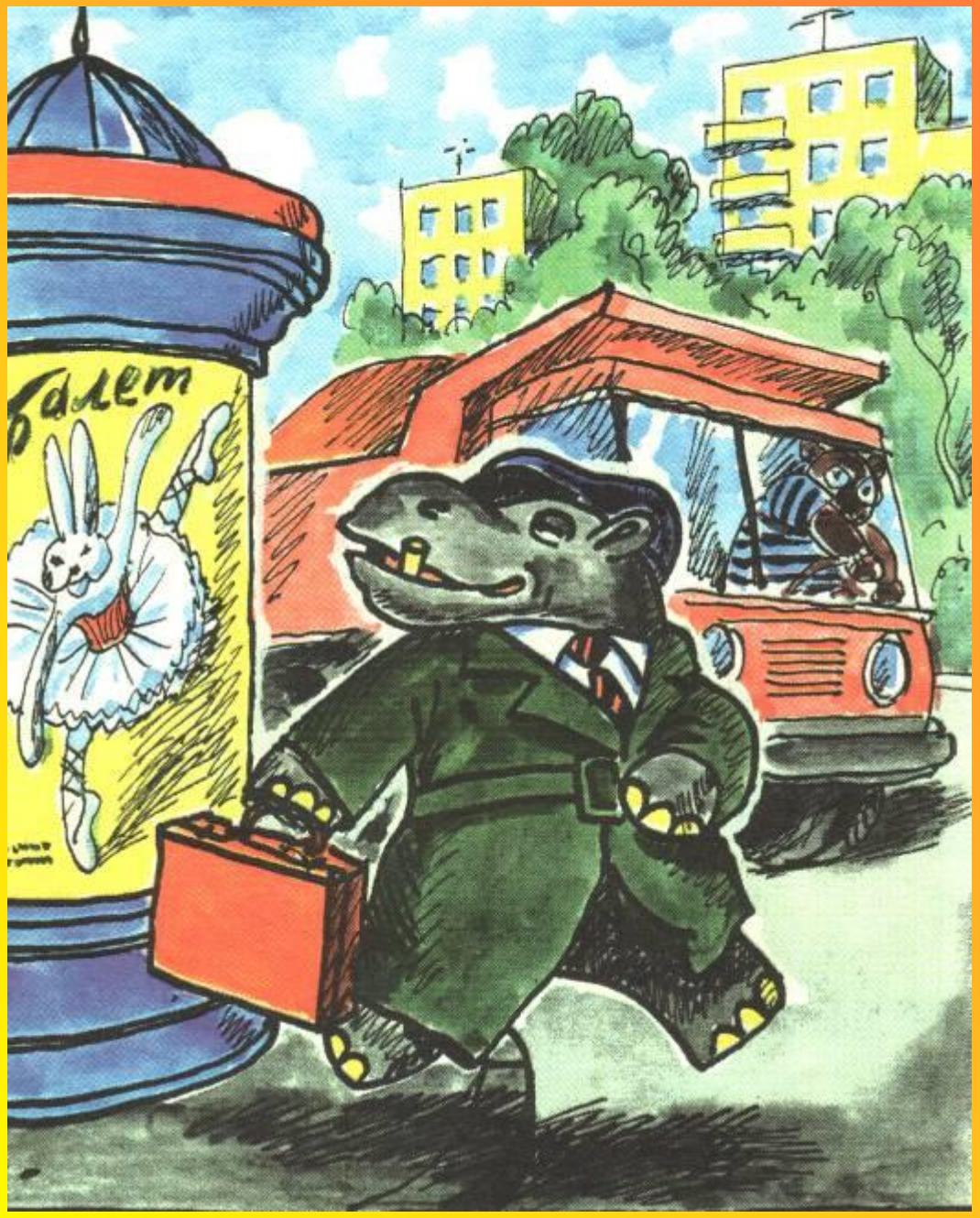

Нельзя переходить улицу не убедившись в отсутствии транс-порта.

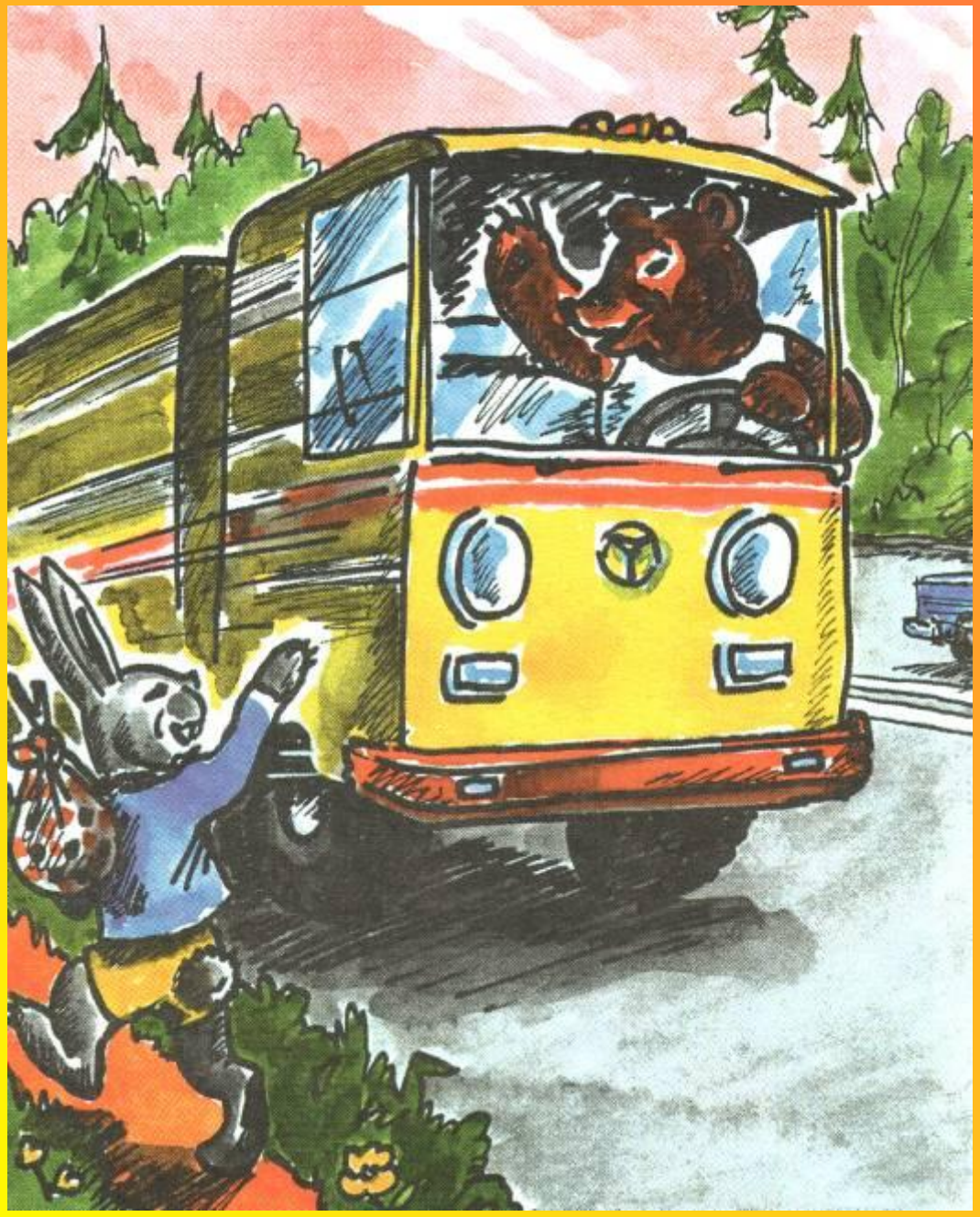

Можно ходить вдоль шоссе только по левой обочине.

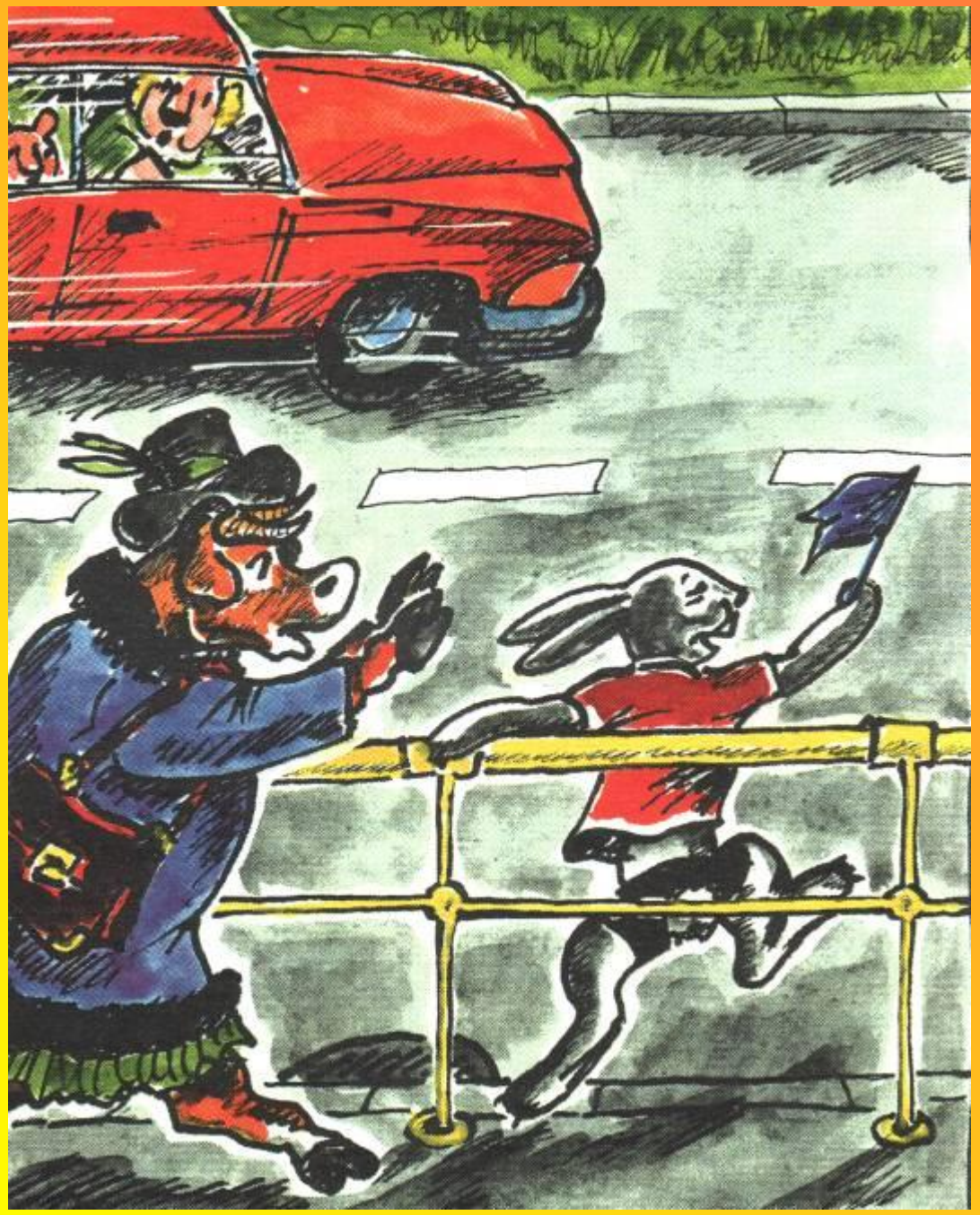

Нельзя перелезать через ограждение. Это опасно!

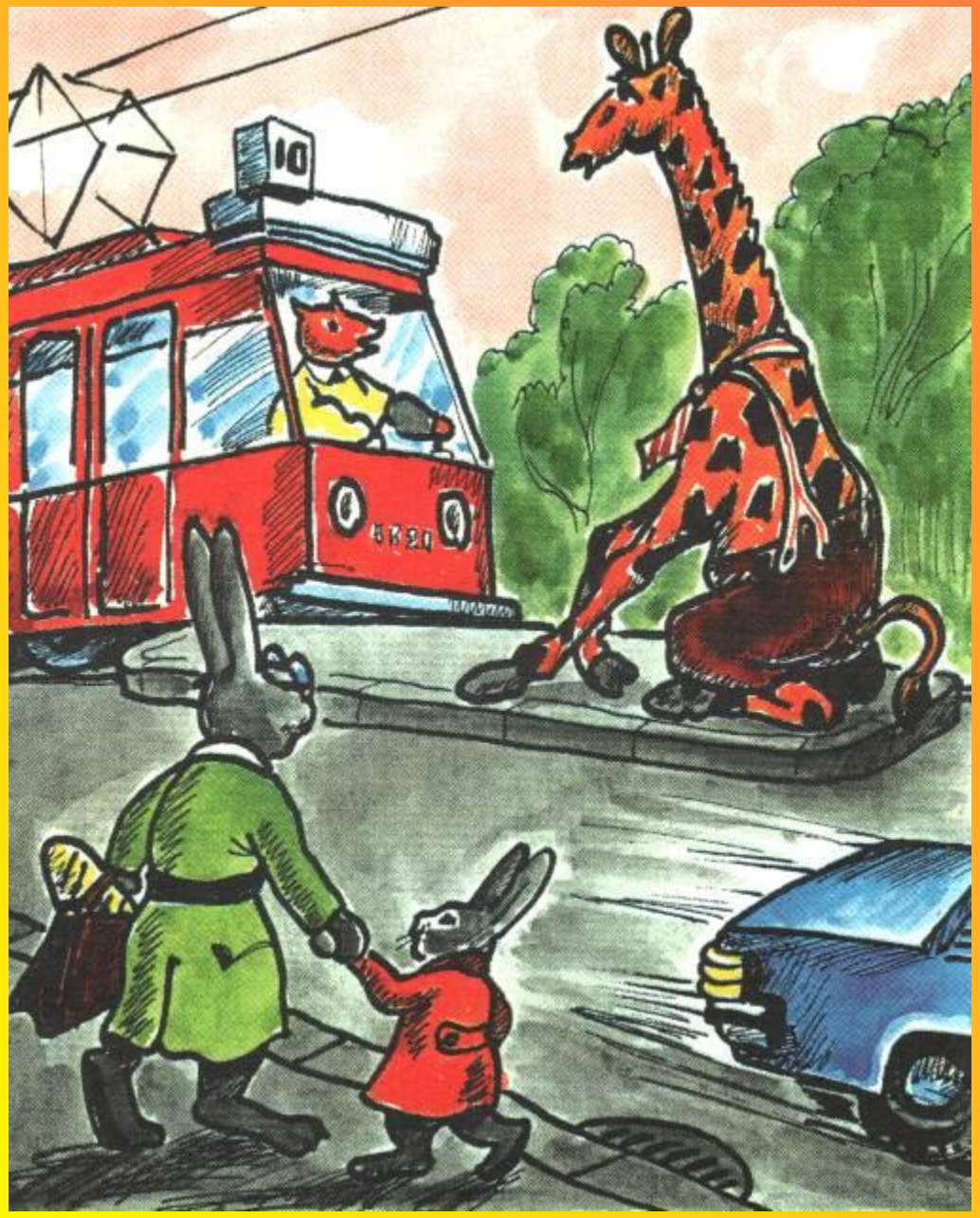

Можно ждать транспорт только на посадочной площадке.

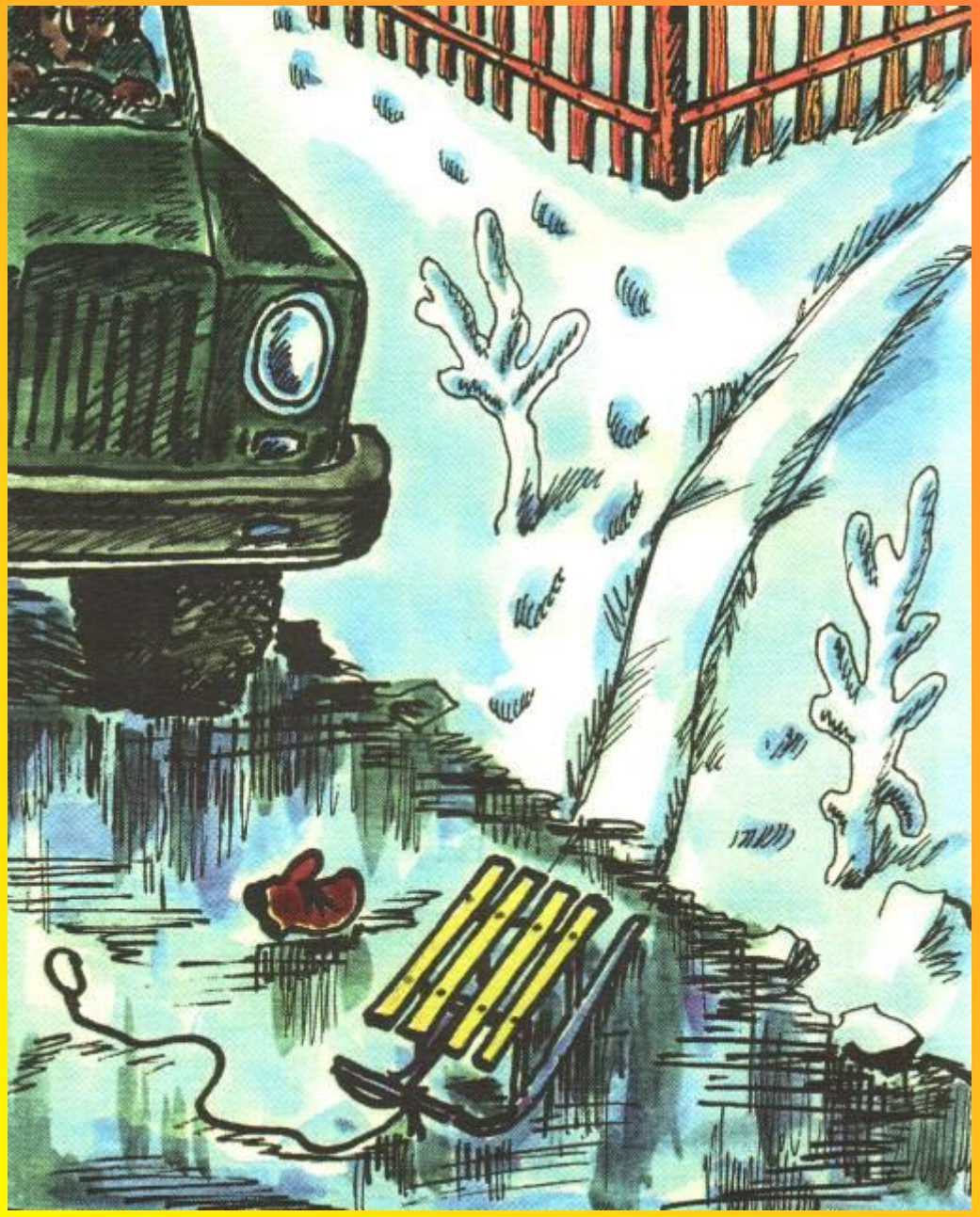

Если рядом дорога
- лучше найти другую горку.

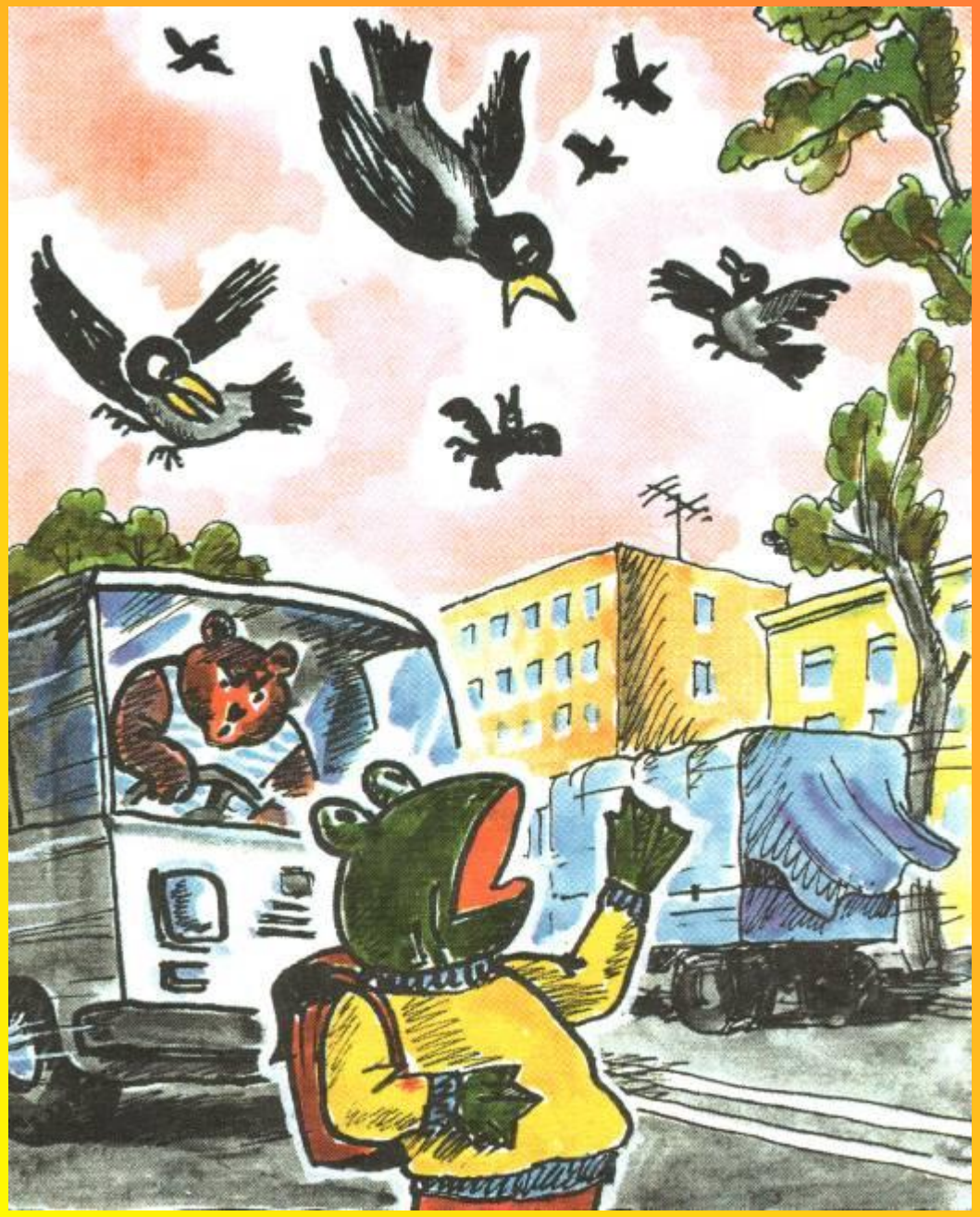

Переходя улицу, не считай ворон.

Пешеход это-

1. Человек, производящий работу на дороге.
2. Лицо, идущее по тротуару.
3. Лицо, находящееся вне транспортного средства на дороге и не производящее на ней работу

Какие из перечисленных ситуаций могут стать причинами дорожно-транспортых происшествий?

1. ***Переход дороги в неустановленном месте.***
2. ***Игры на мостовой***
3. ***Хождение по проезжей части***

Как должна двигаться пешая колонна по проезжей части ?

1. *По левому краю дороги, навстречу движущемуся транспорту.*
2. *По правому краю дороги, по направлению движения транспорта.*
3. *По середине дороги.*

Где разрешается кататься на санках и лыжах?

1. По дороге, предназначенной для пешеходов.
2. По правой стороне проезжей части.
3. В парках, скверах, стадионах, т.е. там, где нет опасности выезда на проезжую часть.

Что такое тротуар?

1. Дорога для велосипедистов.
2. Дорога для пешеходов.
3. Дорога для транспорта