Знатоки Правил дорожного движения

Определите очередность проезда перекрестка

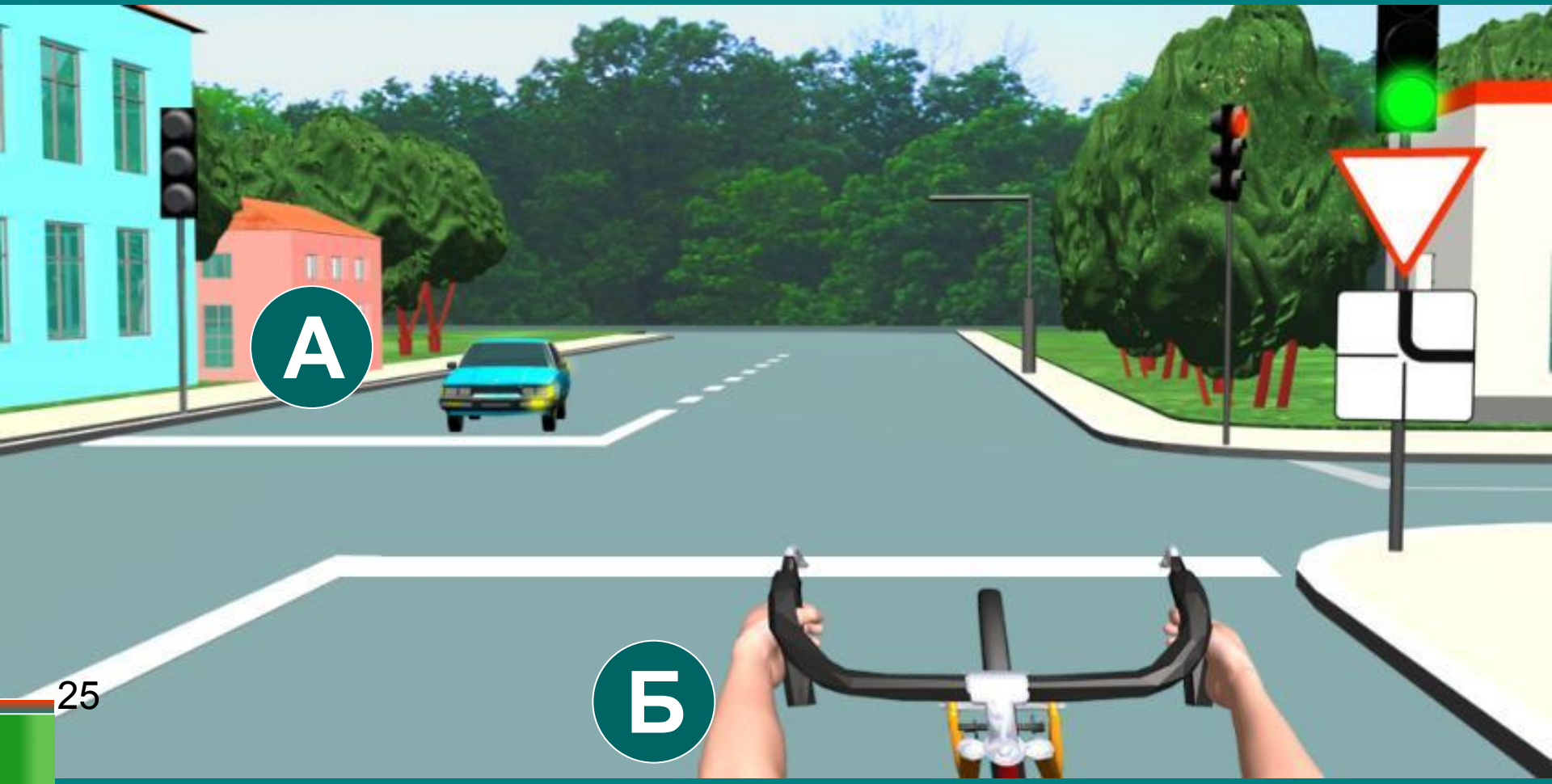

25

0

Определите очередность проезда перекрестка

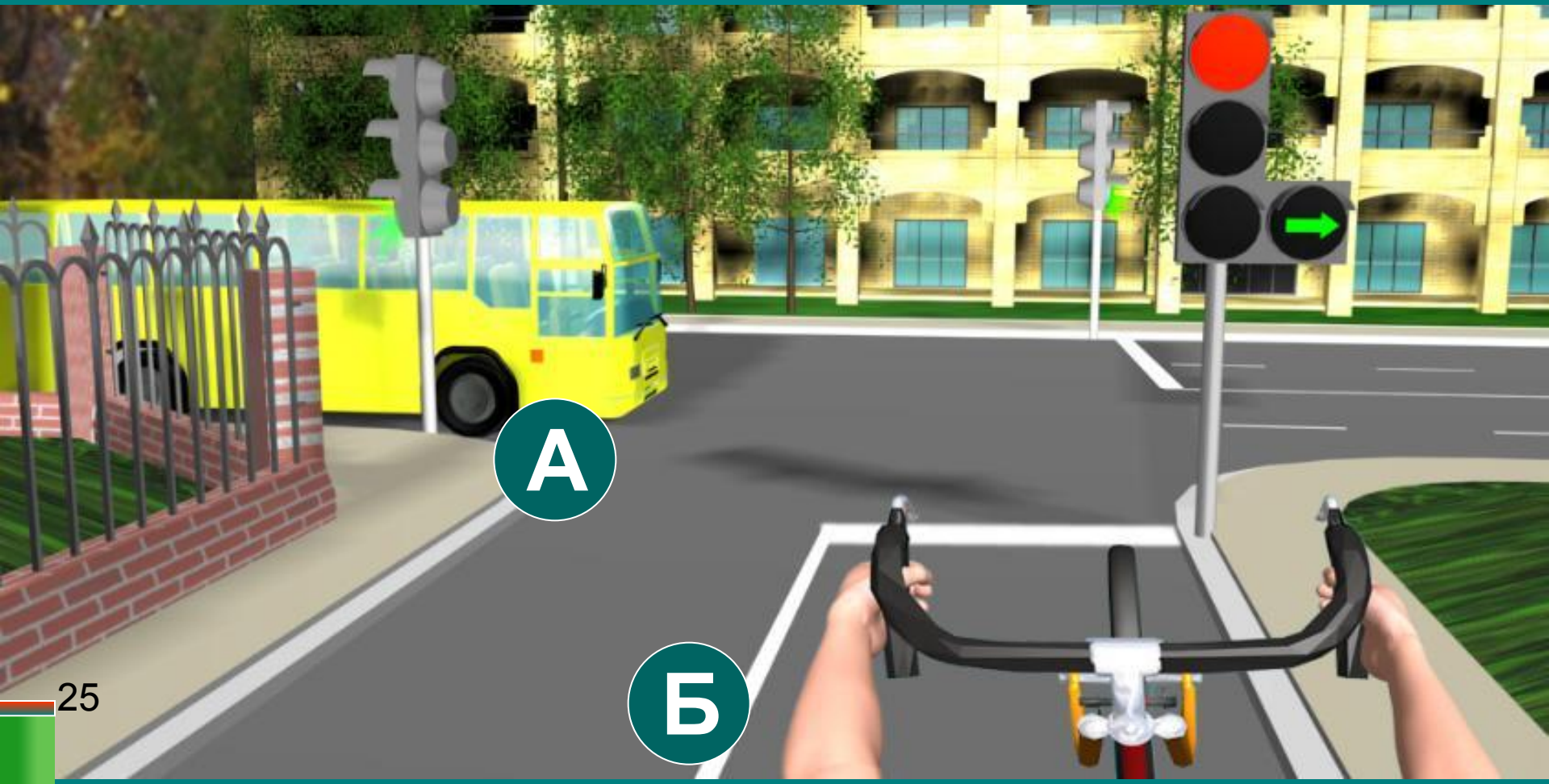

25

0

Определите очередность проезда перекрестка

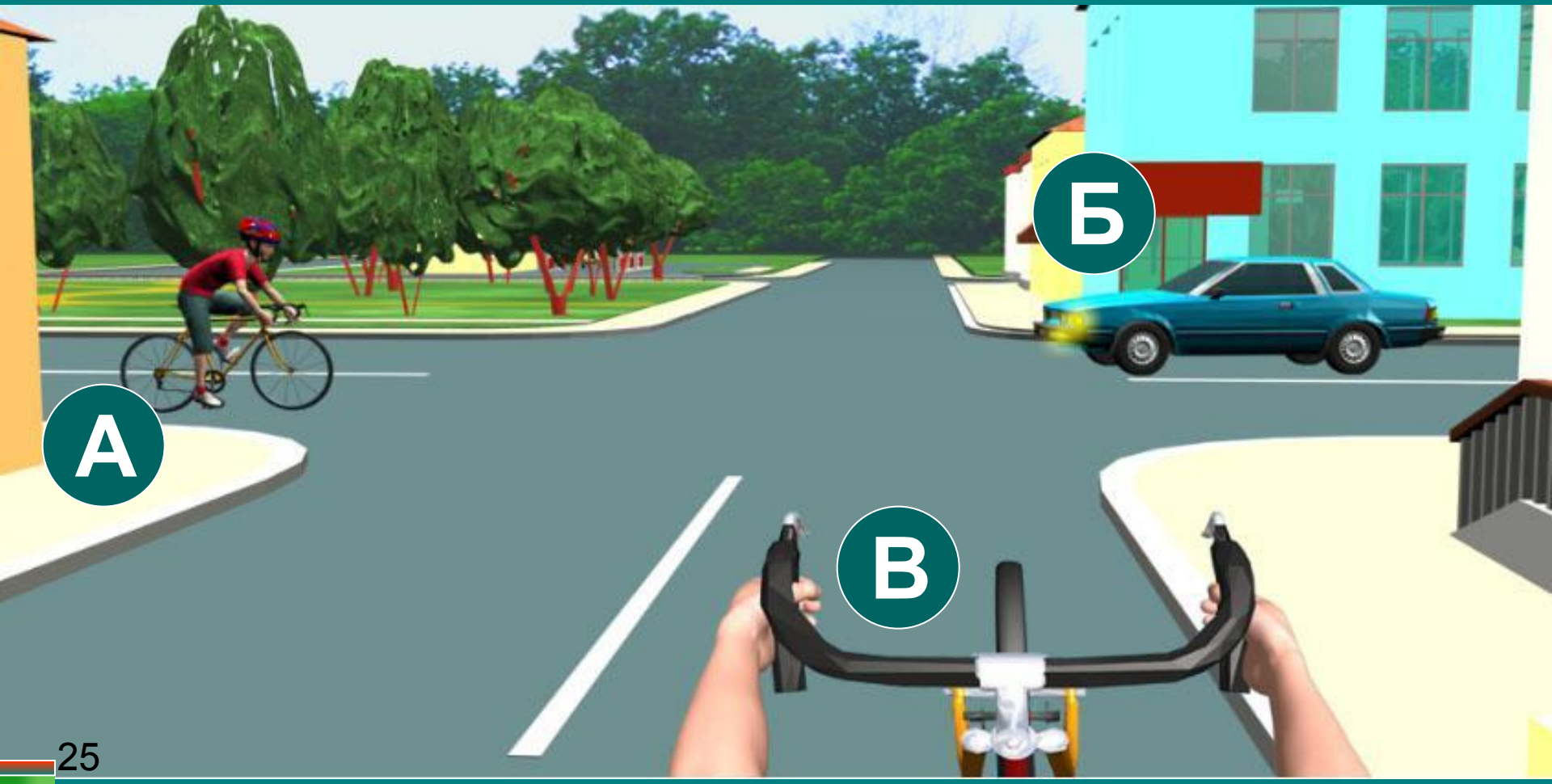

25

0

Определите очередность проезда перекрестка при желтом мигающем светофоре

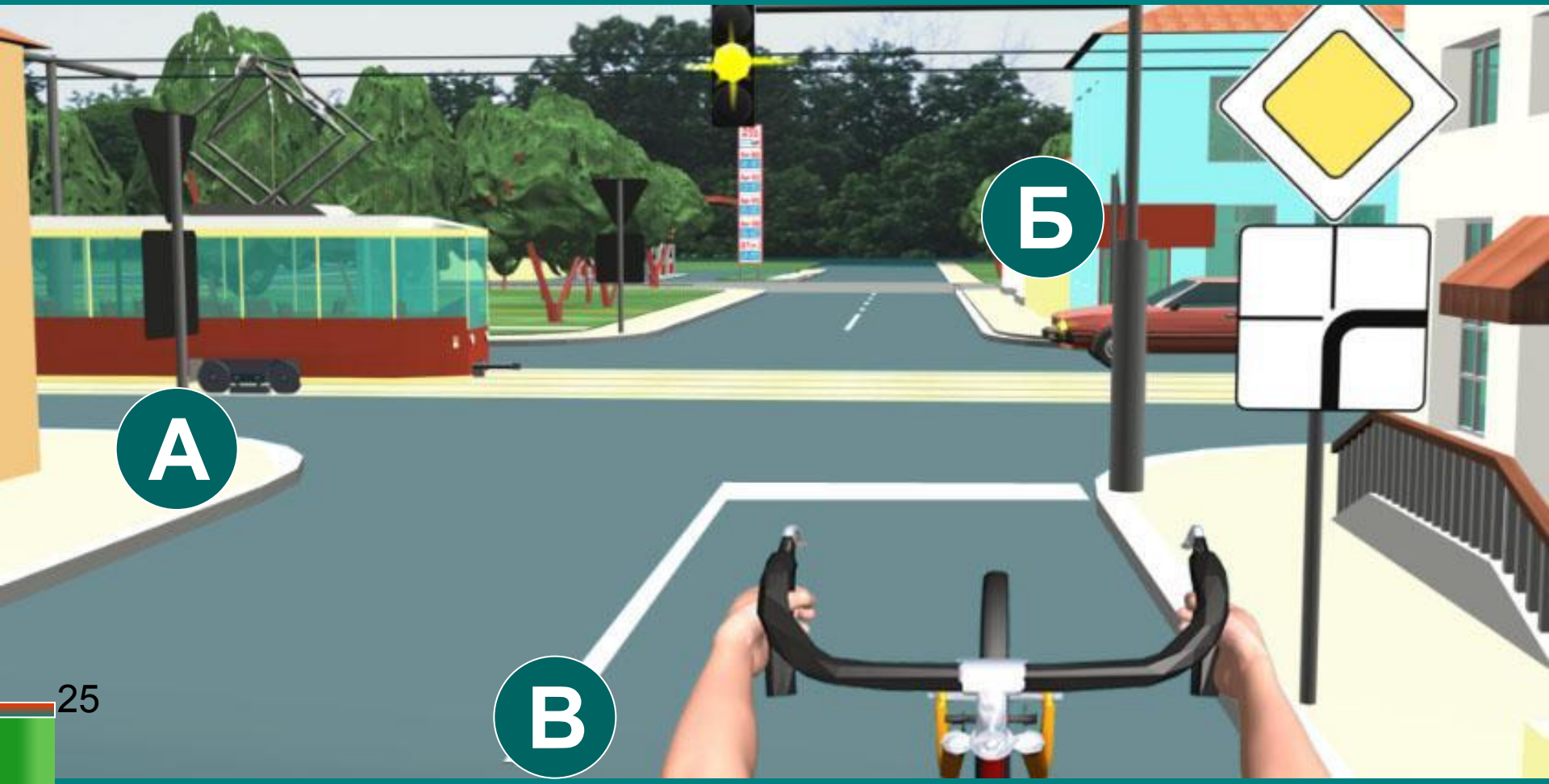

25

0

Запомните фотографию

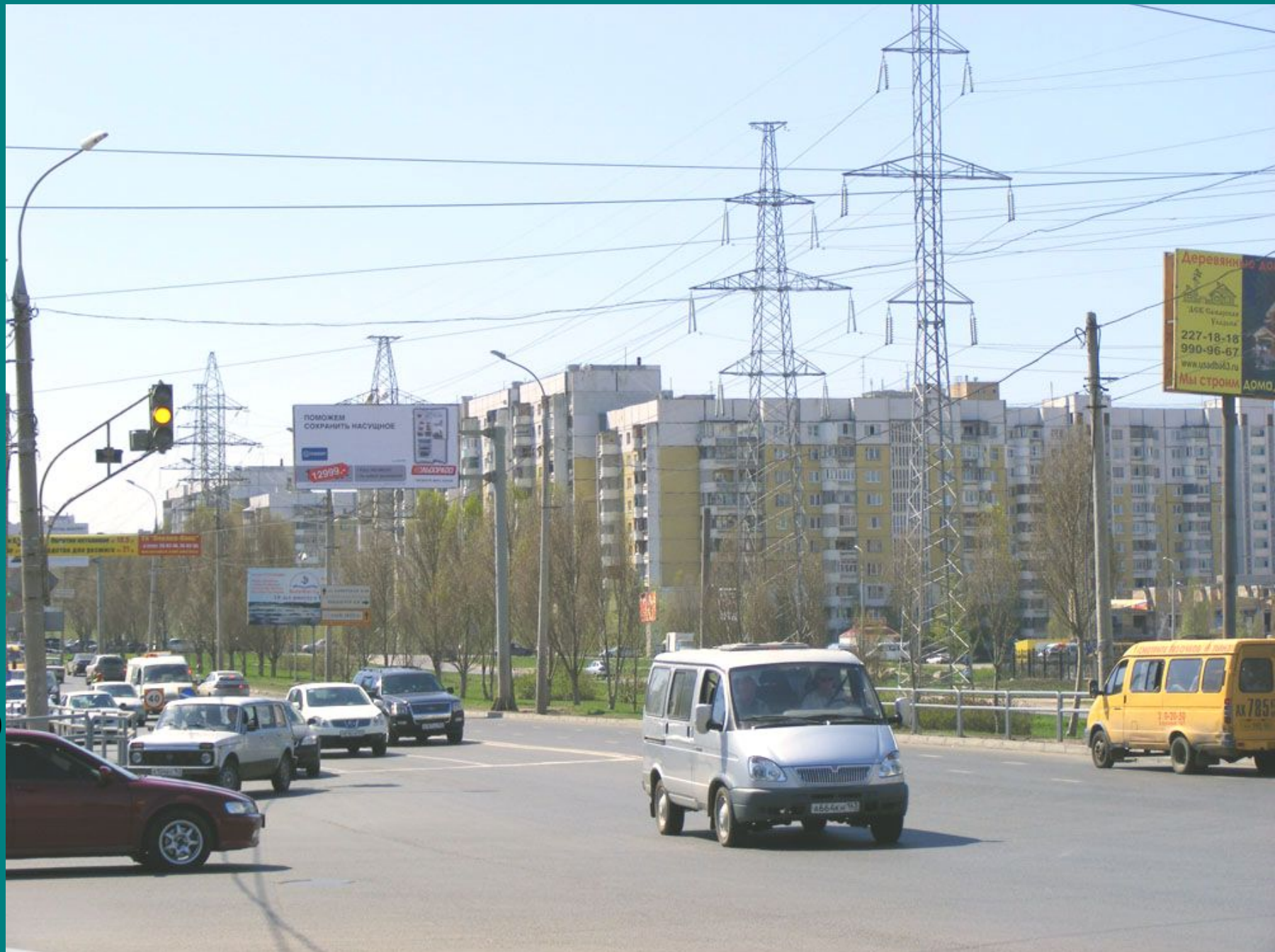

20

0

Уберите два лишних фрагмента

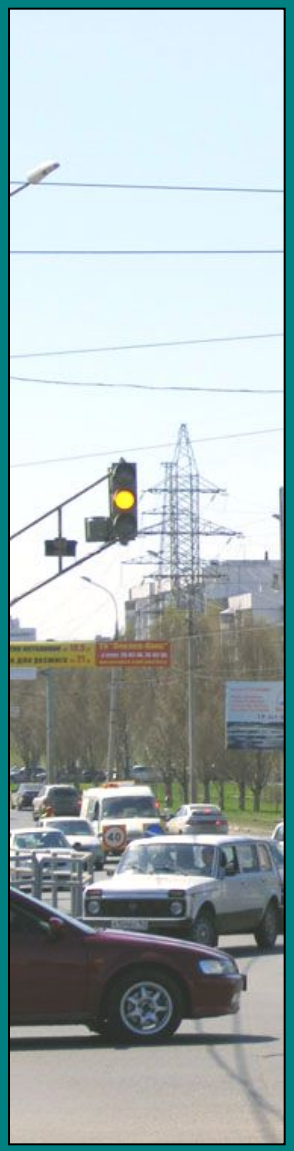

1

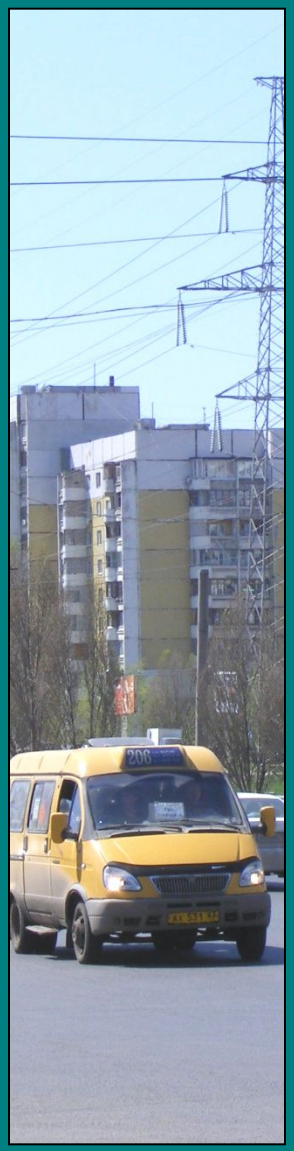

2

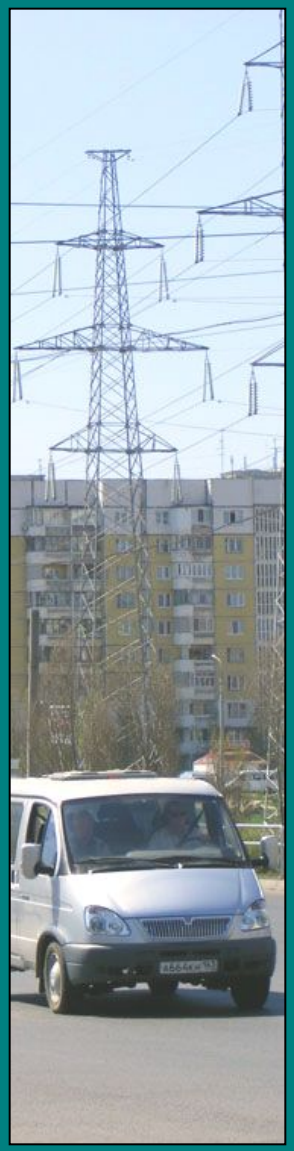

3

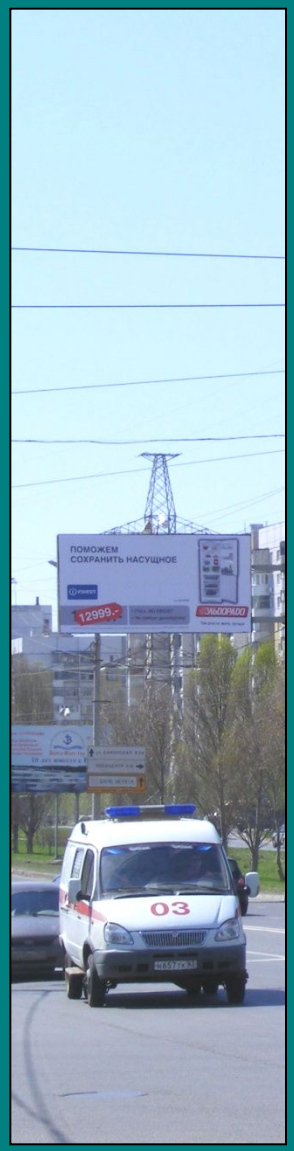

4

10

0

Запомните фотографию

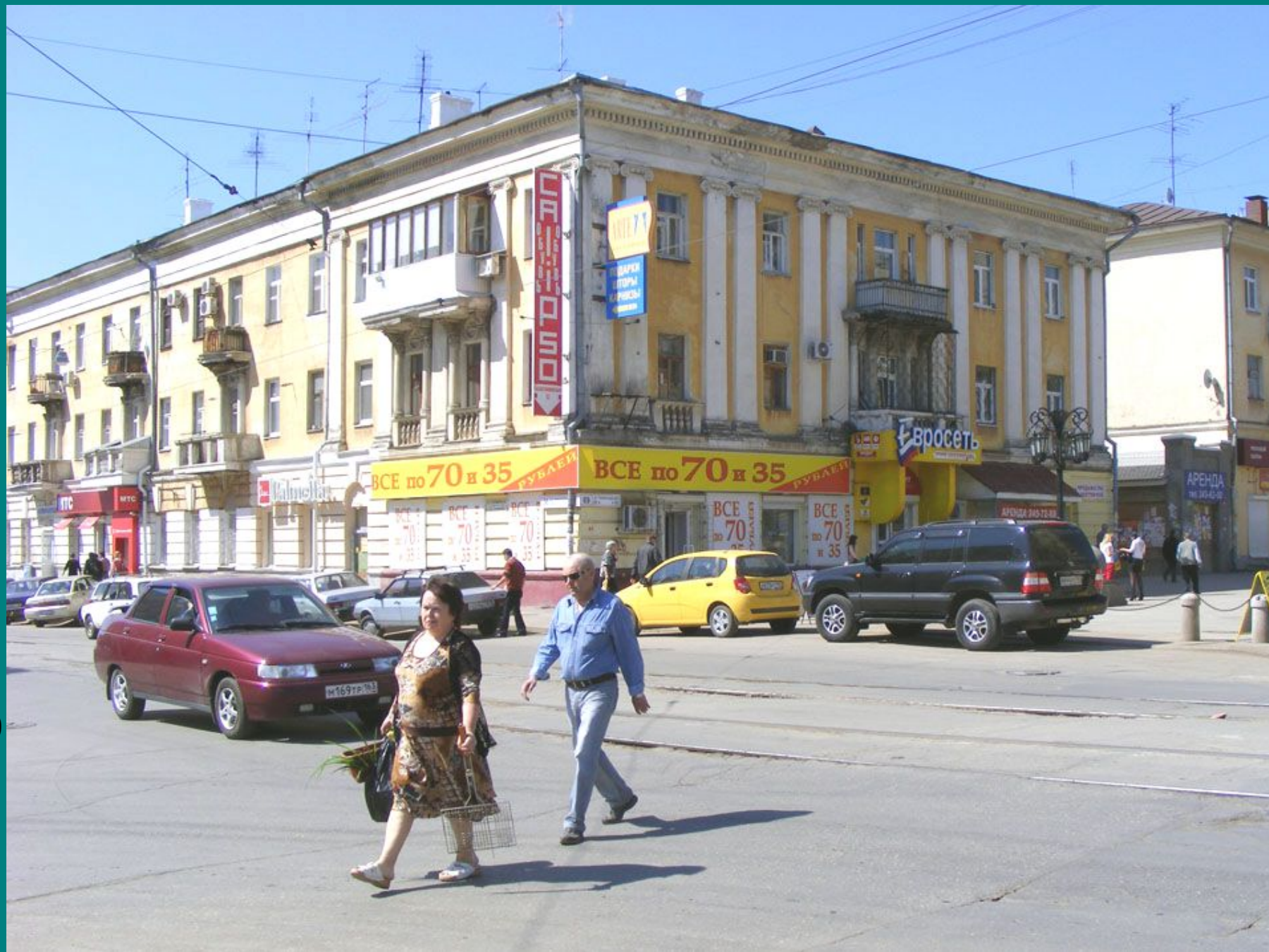

20

0

Уберите два лишних фрагмента

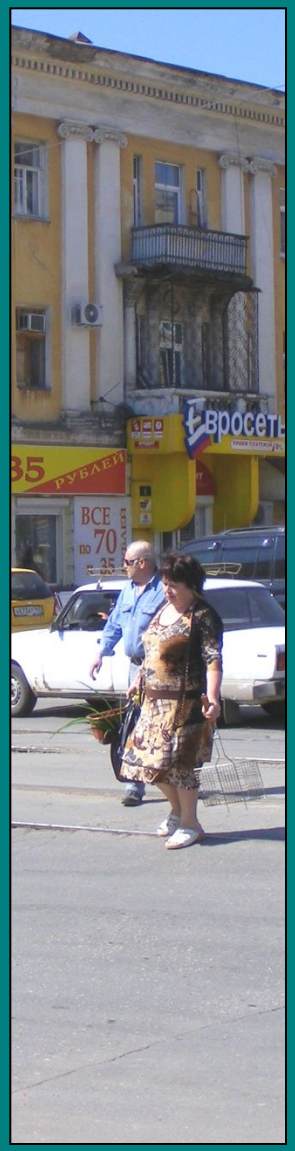

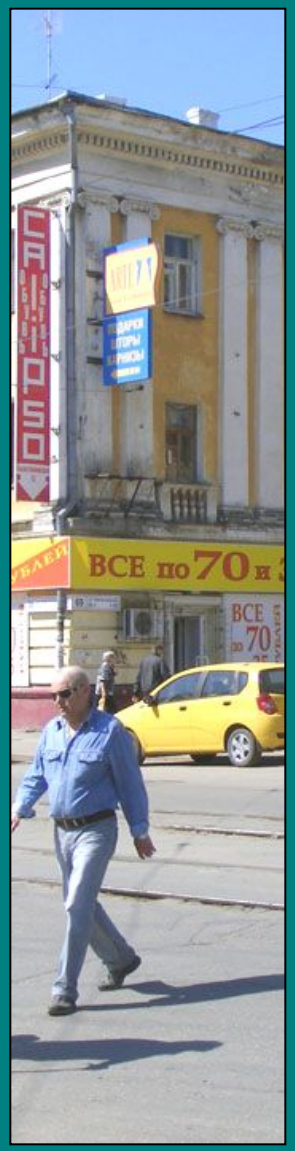

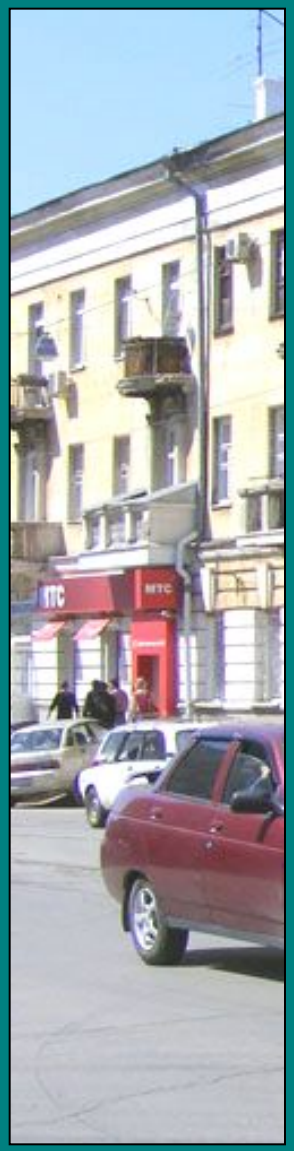

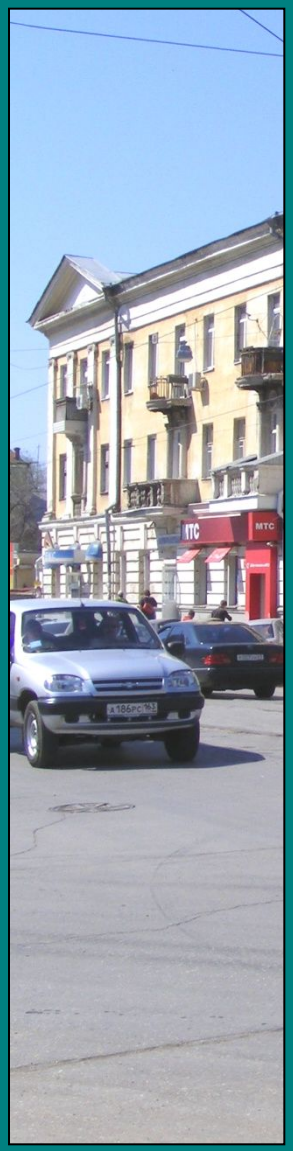

1 2 3 4

10

0

Запомните фотографию

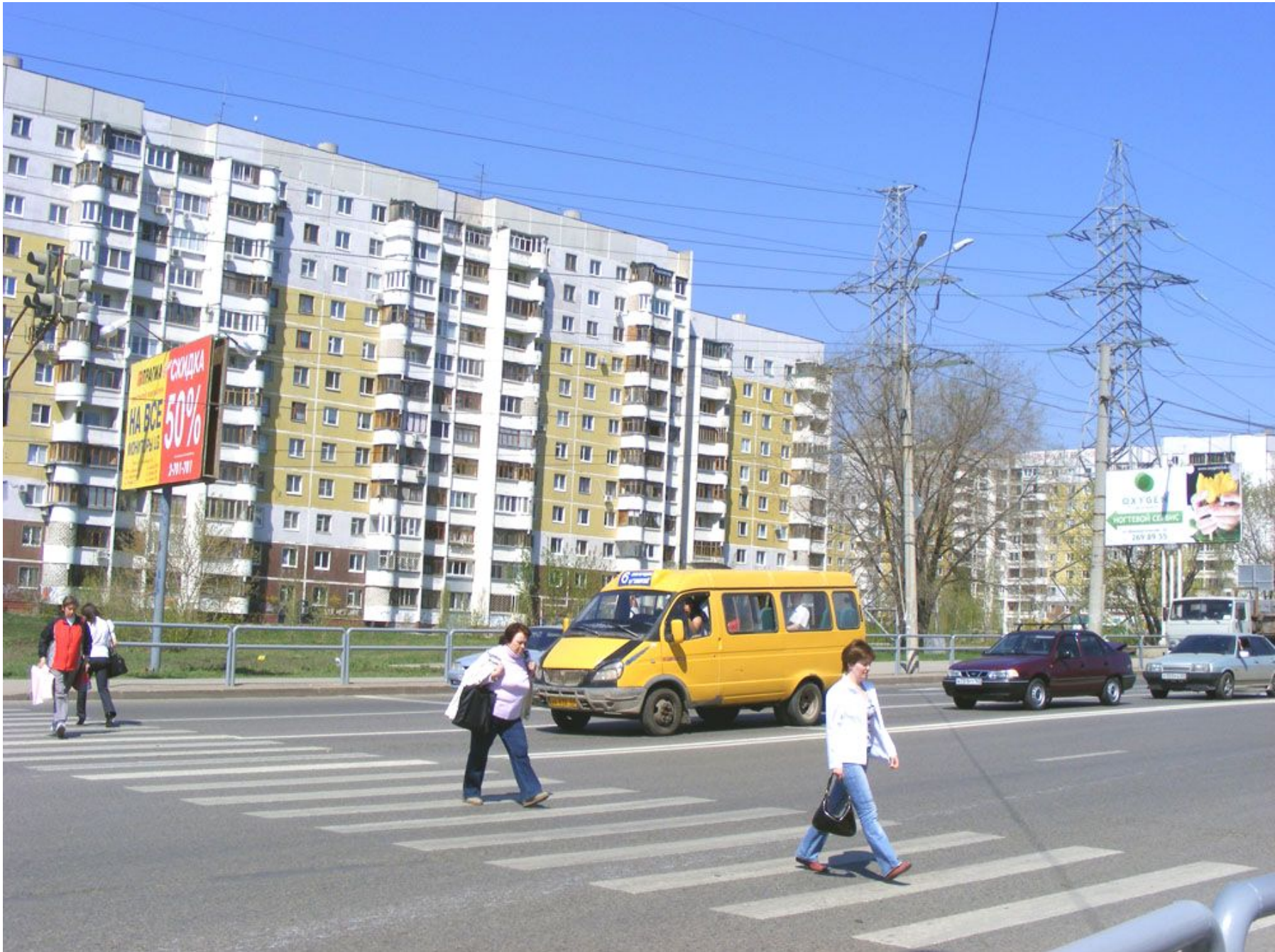

20

0

Уберите два лишних фрагмента

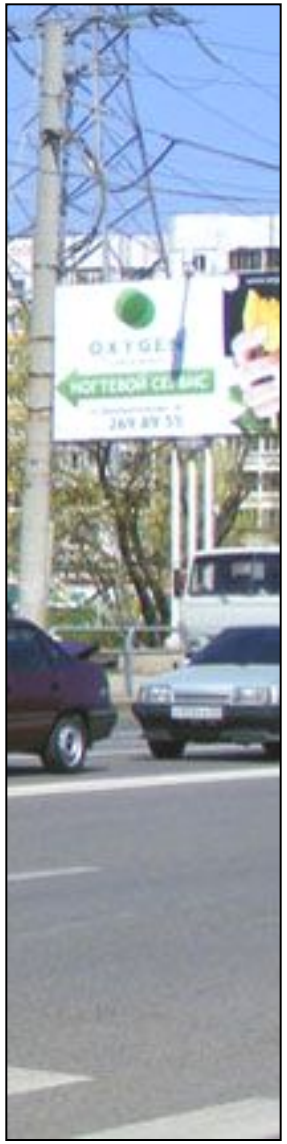

1

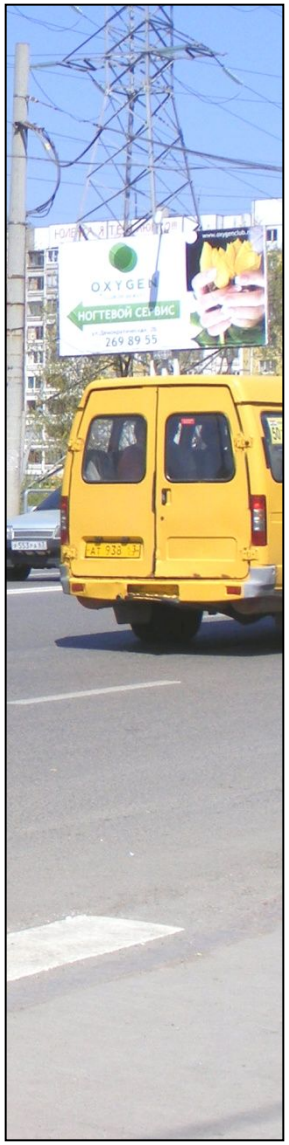

2

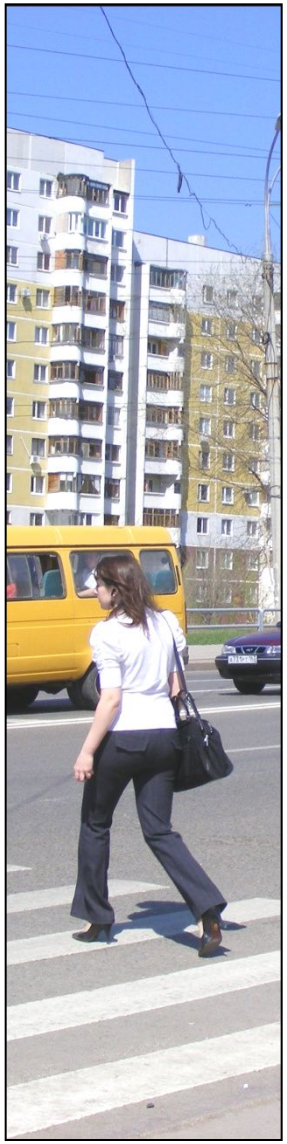

3

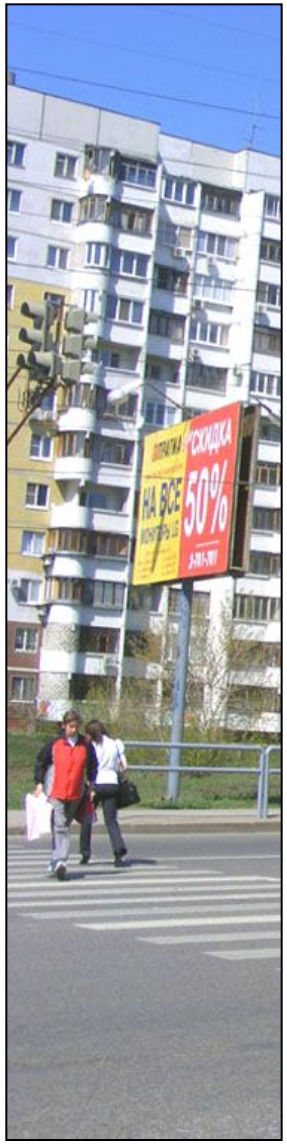

4

10

0

Запомните фотографию

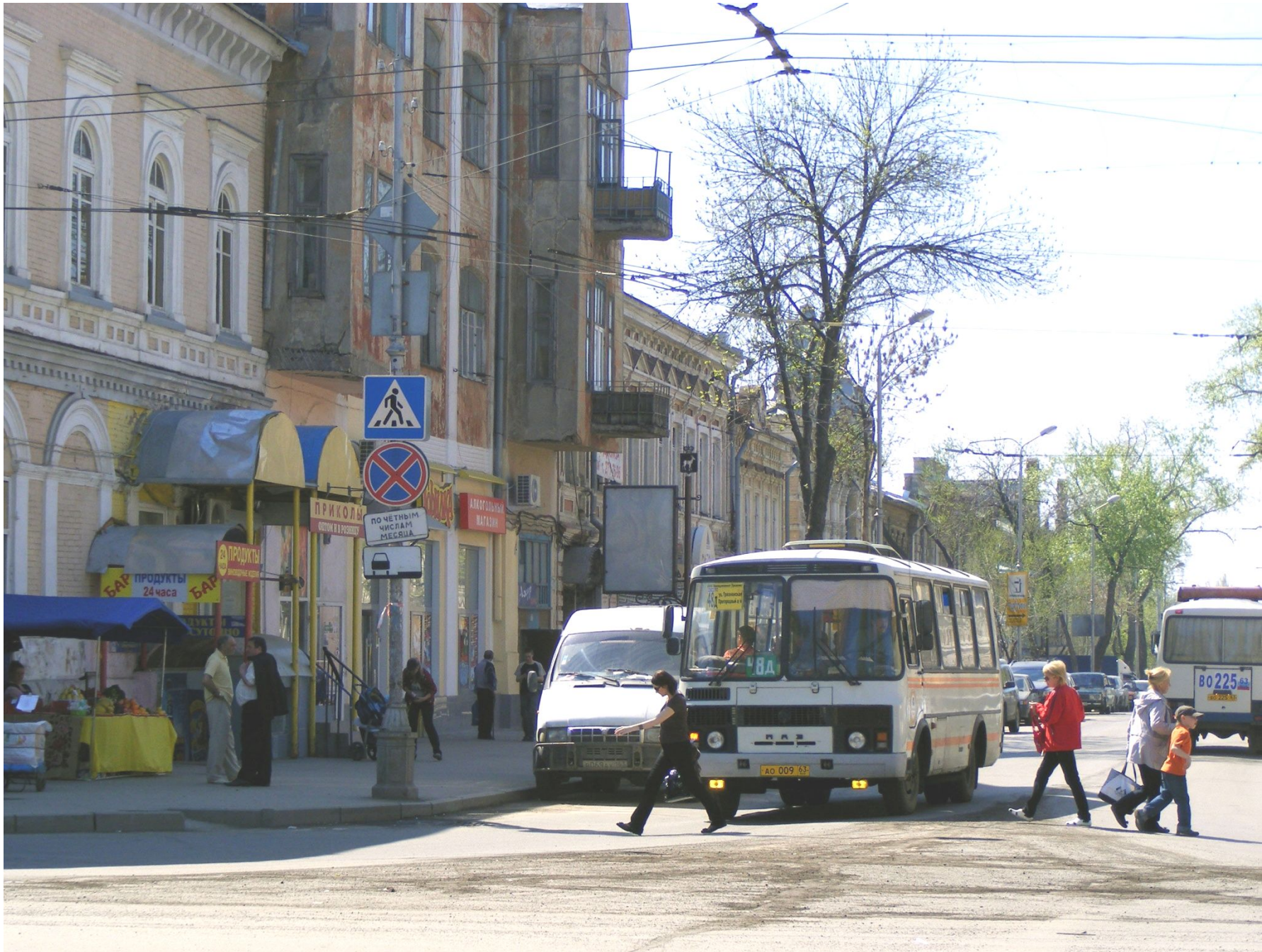

20

0

Уберите два лишних фрагмента

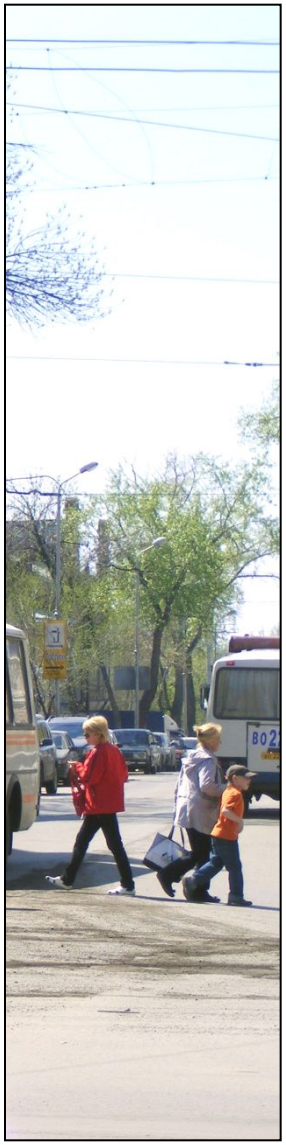

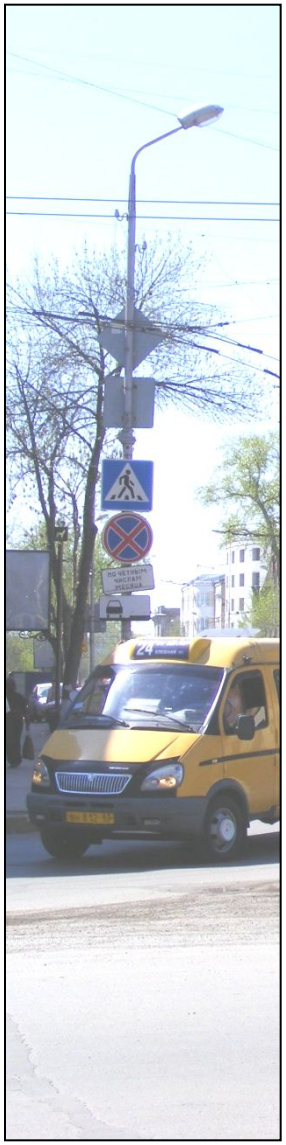

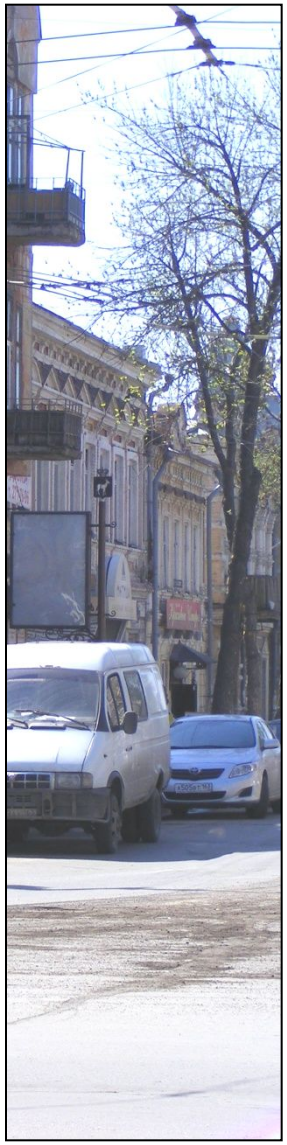

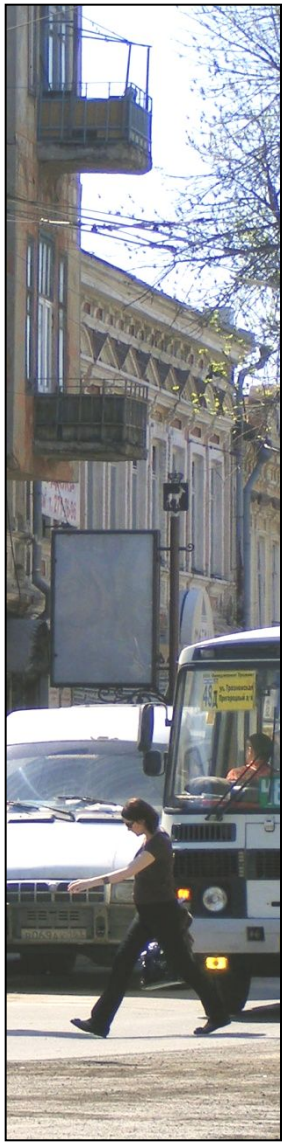

1 2 3 4

10

0