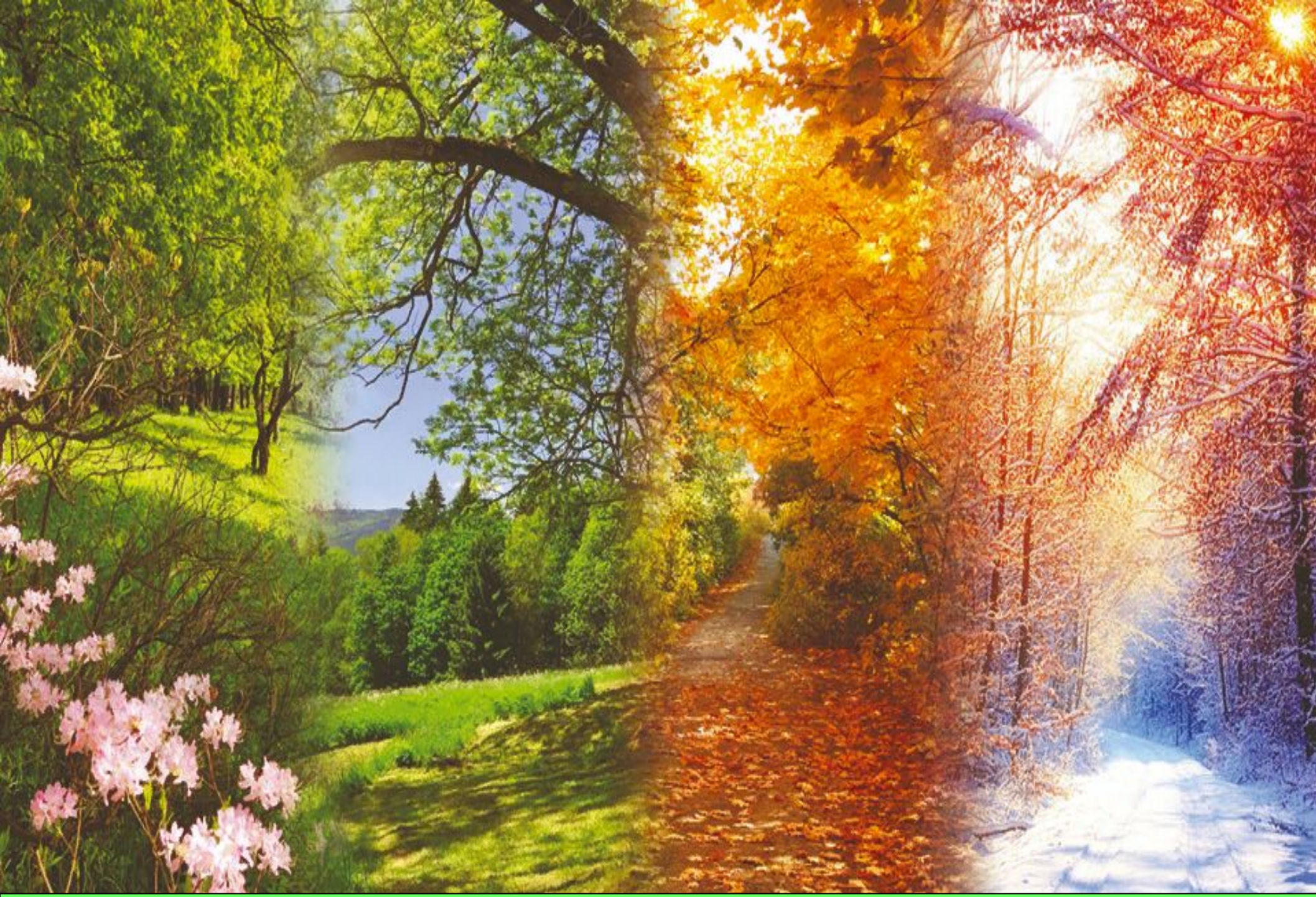

Подготовила: учитель начальных классов
Осипова Людмила Олеговна

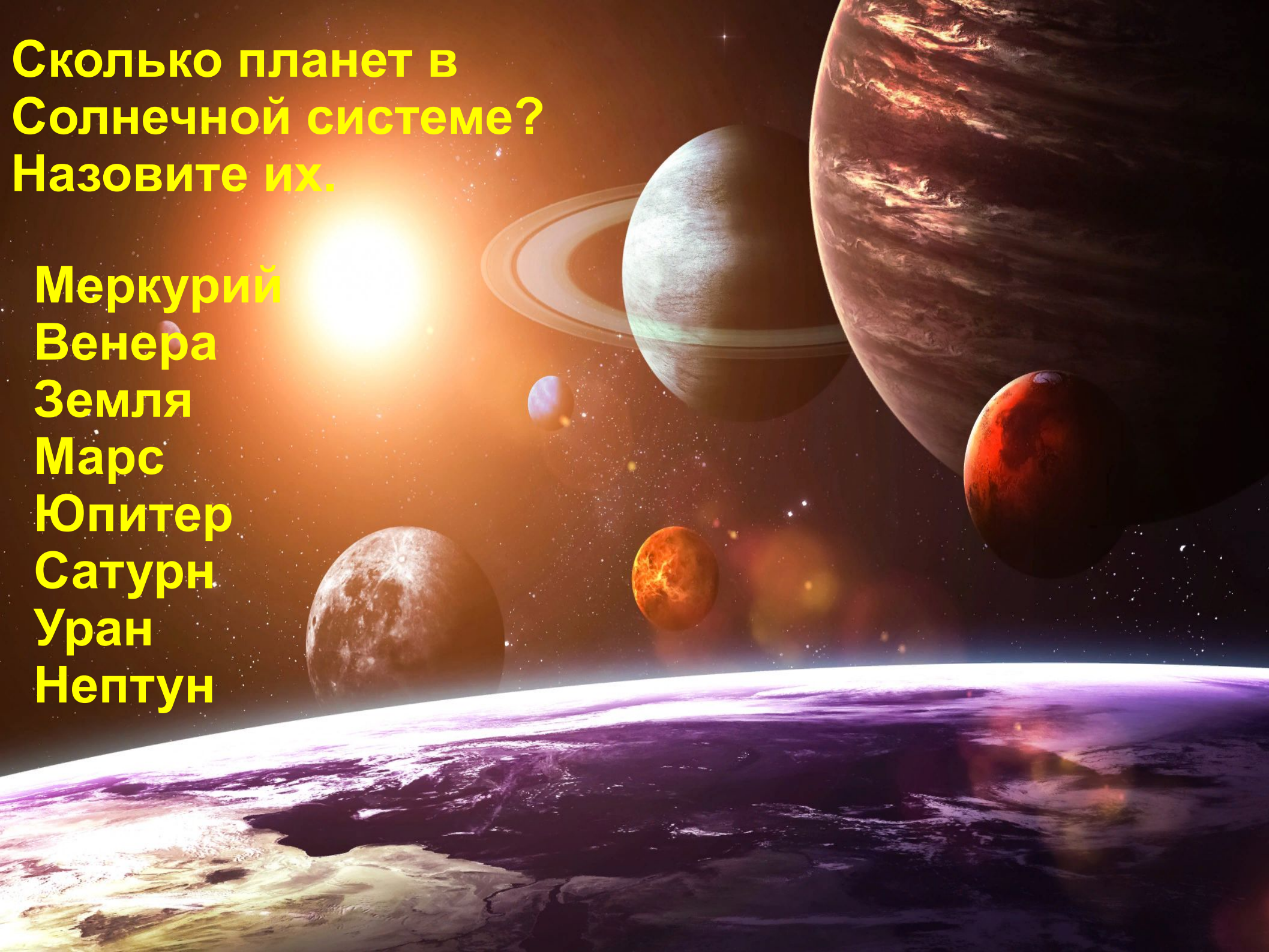
Сколько планет в Солнечной системе? Назовите их.
Меркурий
Венера
Земля
Марс
Юпитер
Сатурн
Уран
Нептун

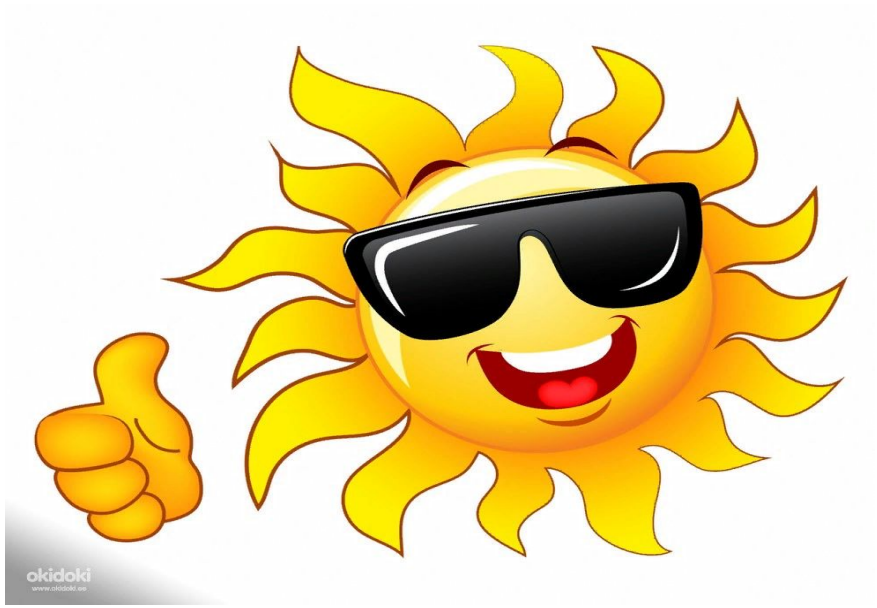

Без него плачемся,
А как появится,
От него прячемся.

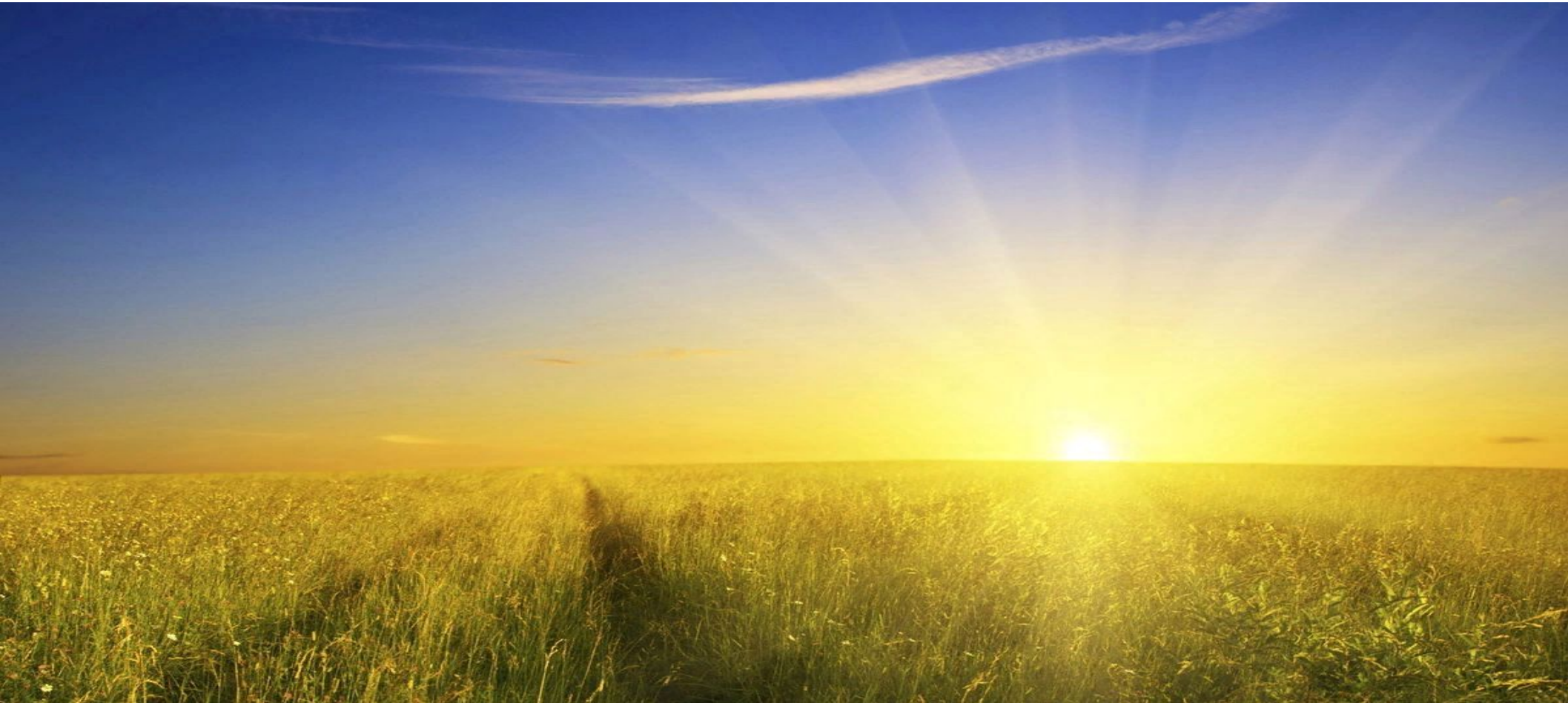

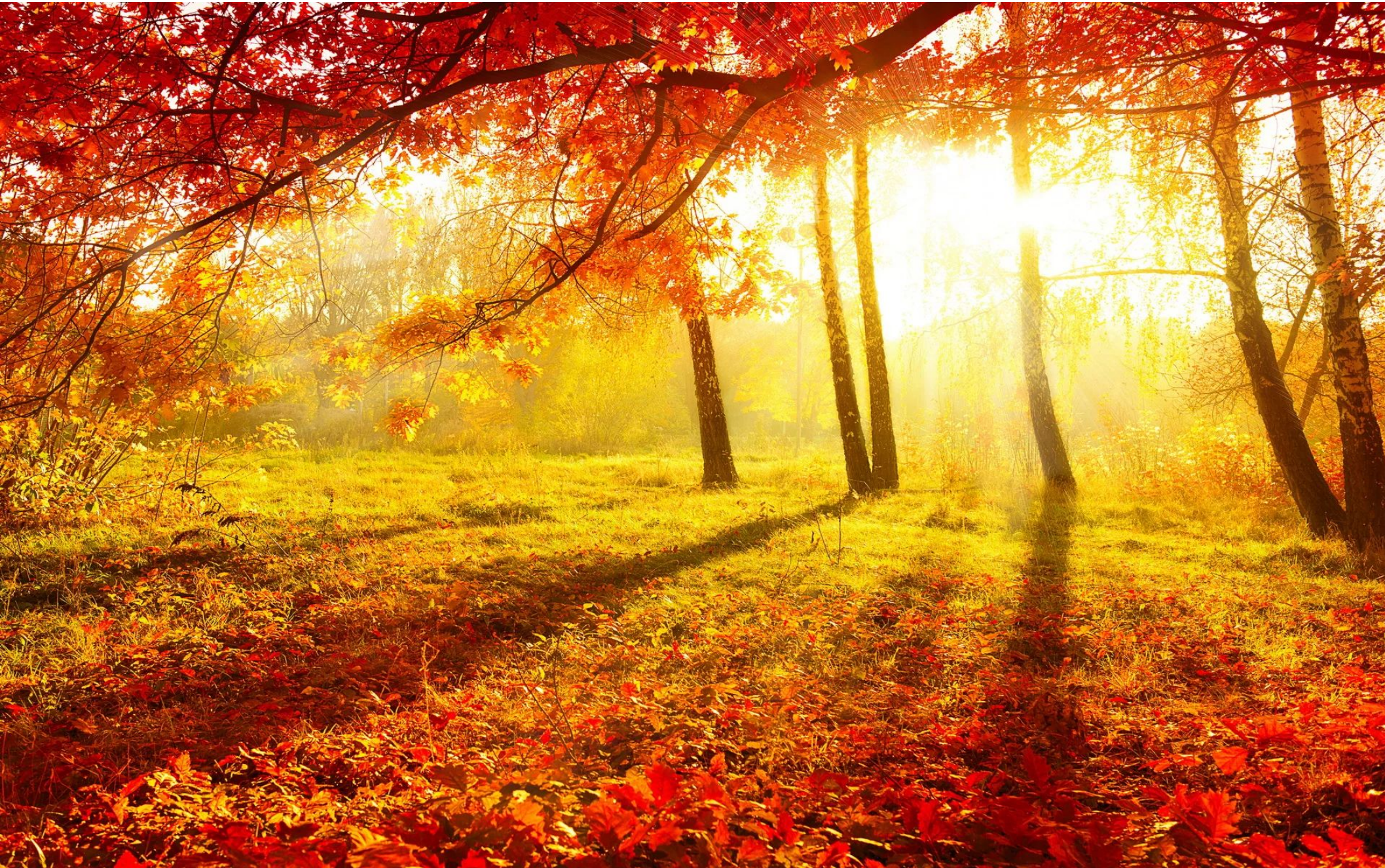

Пришла без красок и без кисти
И перекрасила все листья.

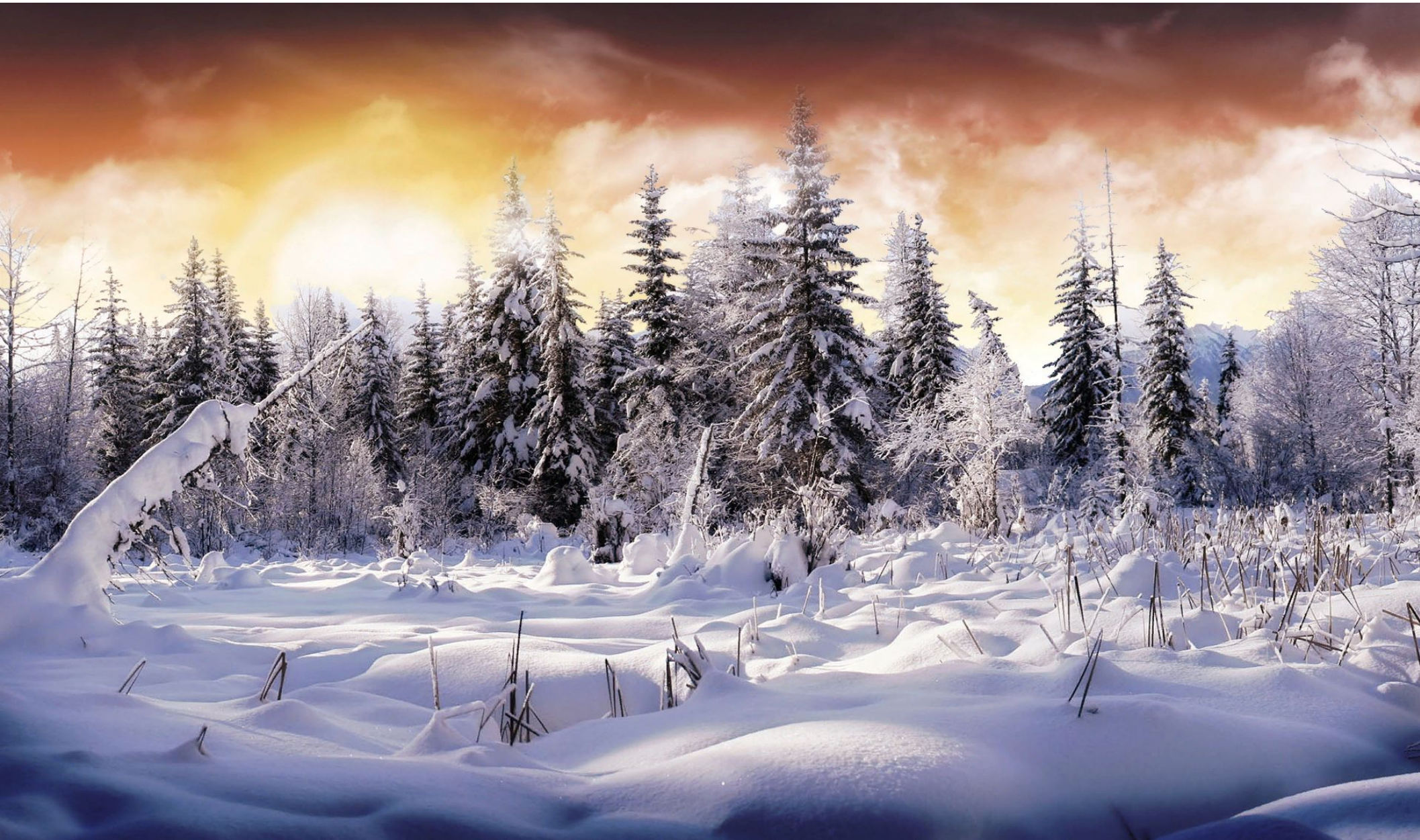

Запорошила дорожки,
Разукрасила окошки,
Радость детям подарила
И на санках прокатила.

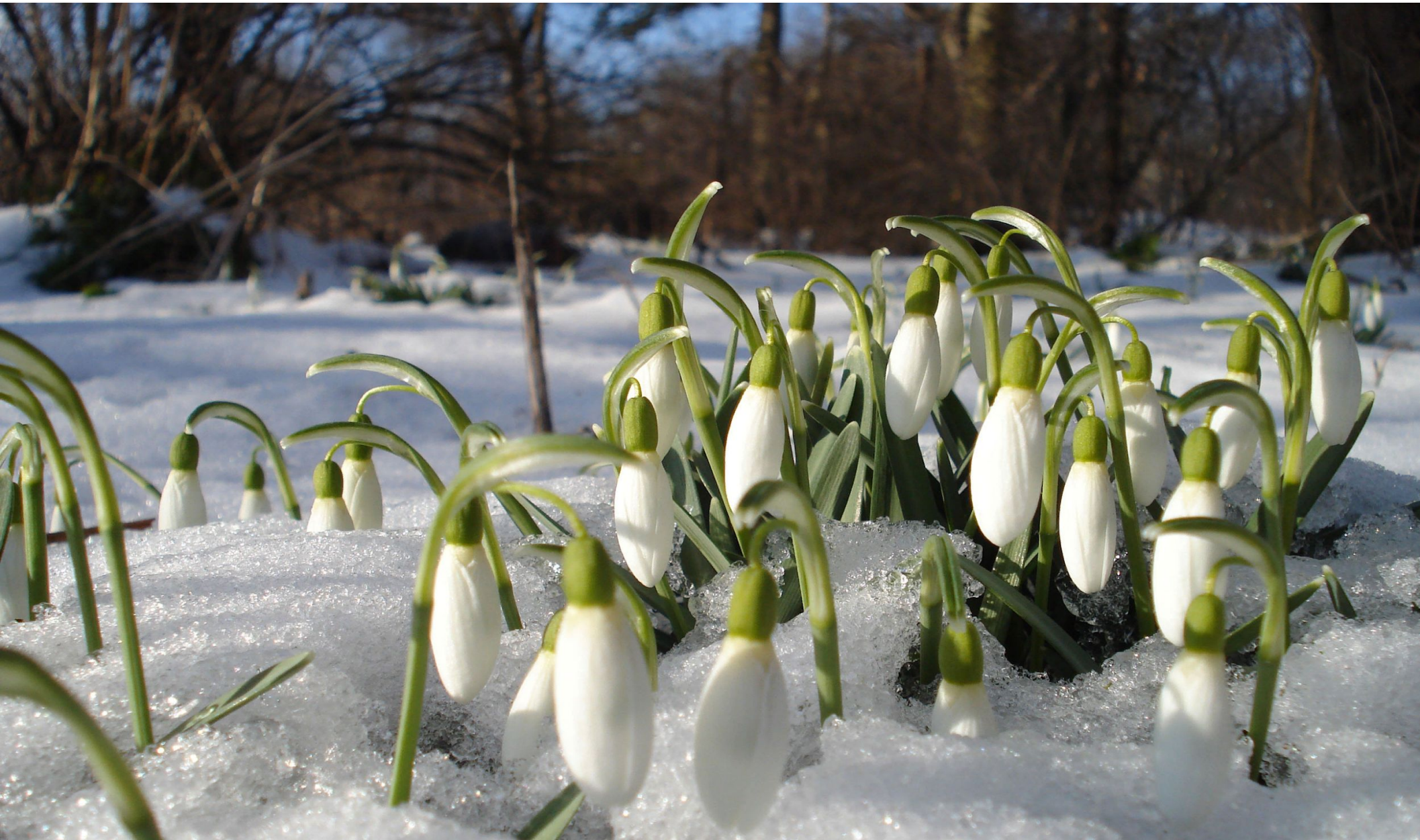

Она приходит с лаской
И со своею сказкою.
Волшебной палочной взмахнет -
В лему подснежник расцветет.

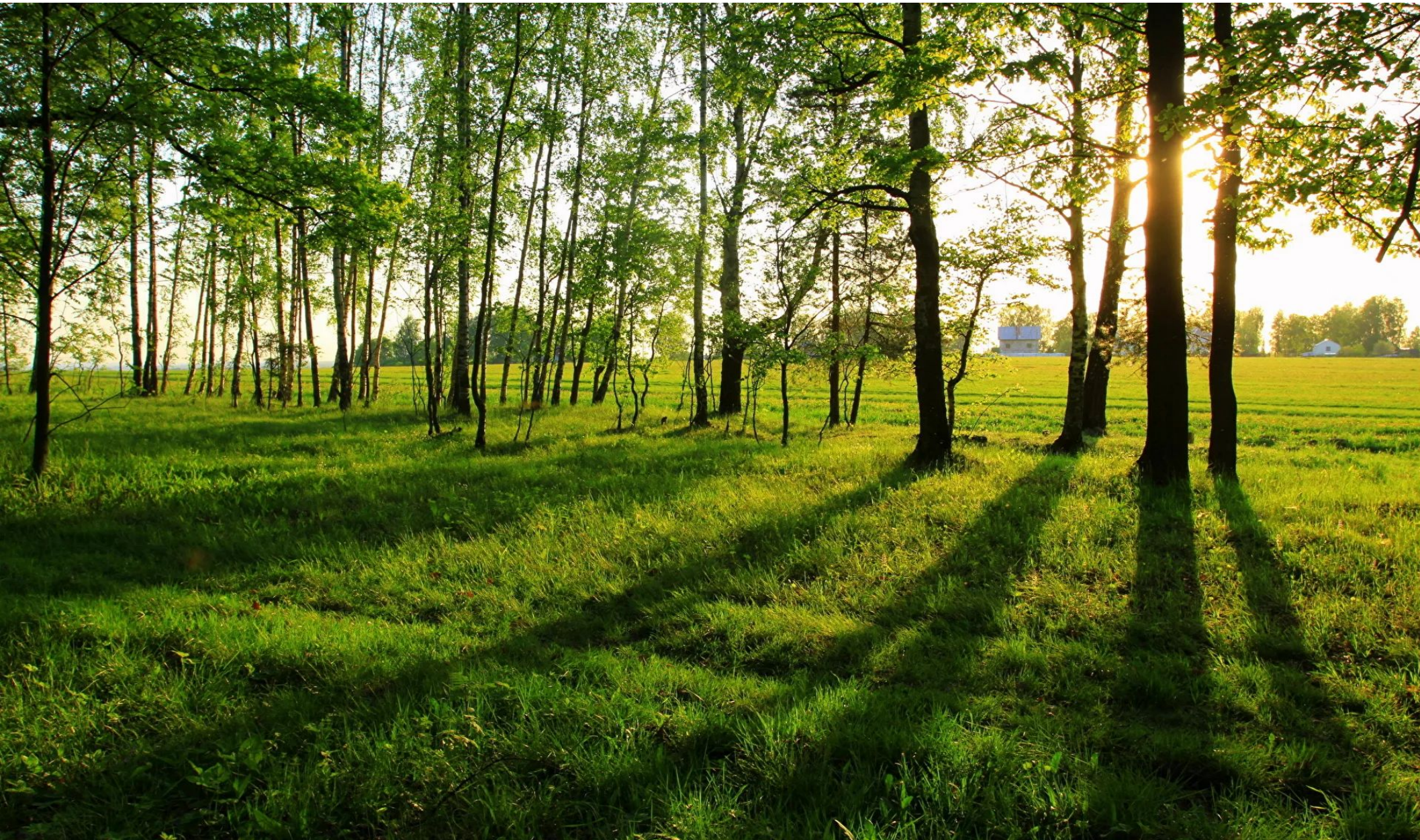

Долгожданная пора!
Детвора кричит: Ура!
Что ж за радость это?
Наступило ...

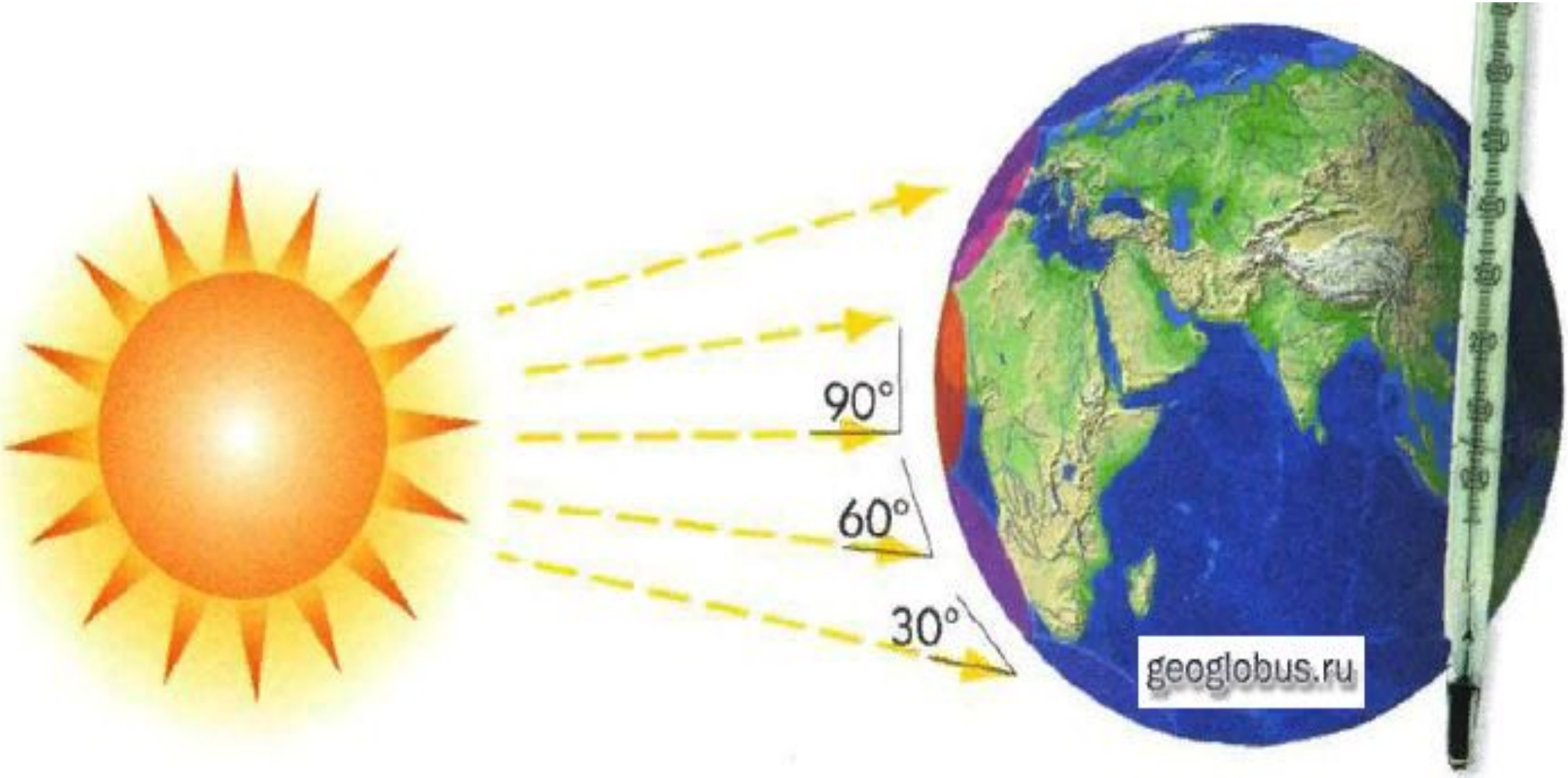

– За какое время Земля делает полный оборот вокруг оси?

За 24 часа

– Земля вращается с запада на восток и подставляет солнечным лучам то одну сторону, то другую. Что происходит на Земле?

На стороне, освещенной Солнцем, – день; на стороне, которая находится в тени, – ночь

– Вращаясь вокруг своей оси, Земля делает в то же время и движение вокруг Солнца. Путь этот Земля проходит за год. Сколько дней в году?

365 дней

– Что происходит за земной год?

Смена времен года

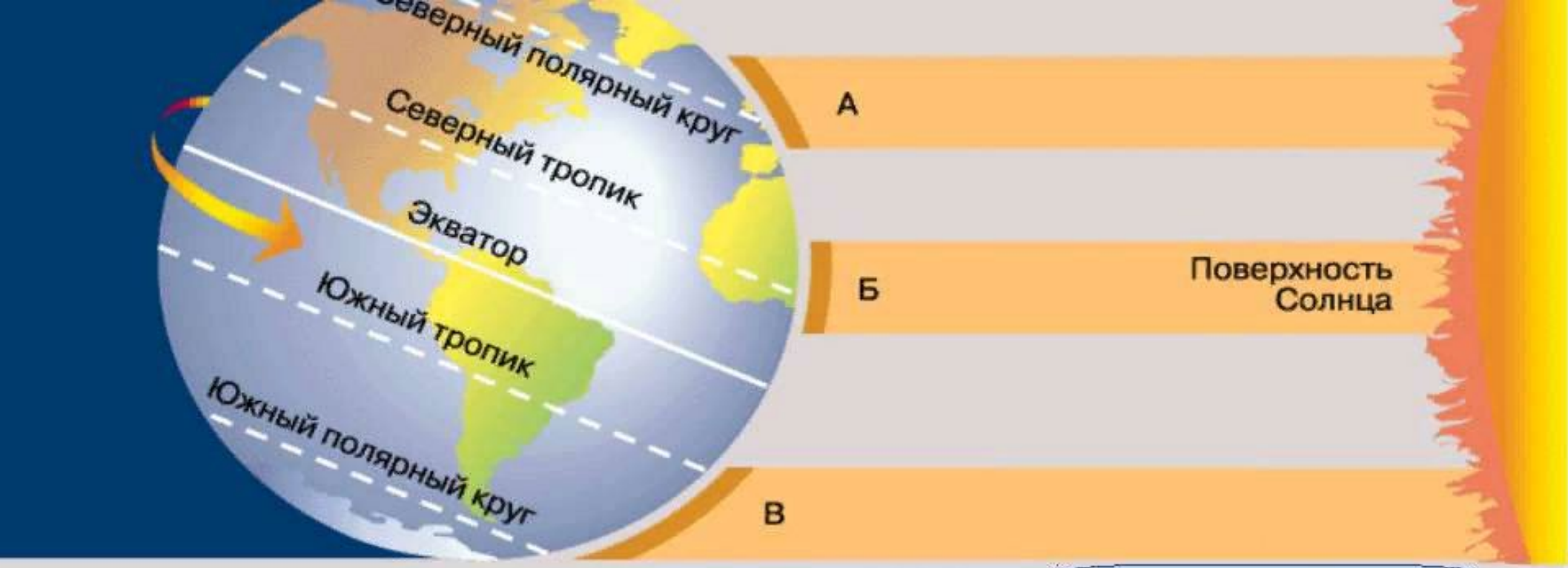

Интенсивность нагрева поверхности Земли в зависимости от падения солнечных лучей

— области, где солнечные лучи сильно нагревают поверхность Земли

— области, где солнечные лучи нагревают поверхность Земли слабее

— области, где солнечные лучи почти не нагревают Землю

Распределение солнечного тепла на Земле

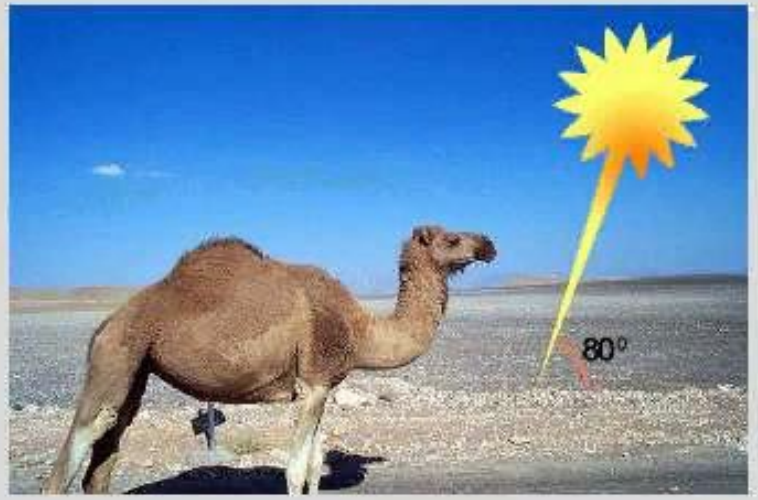

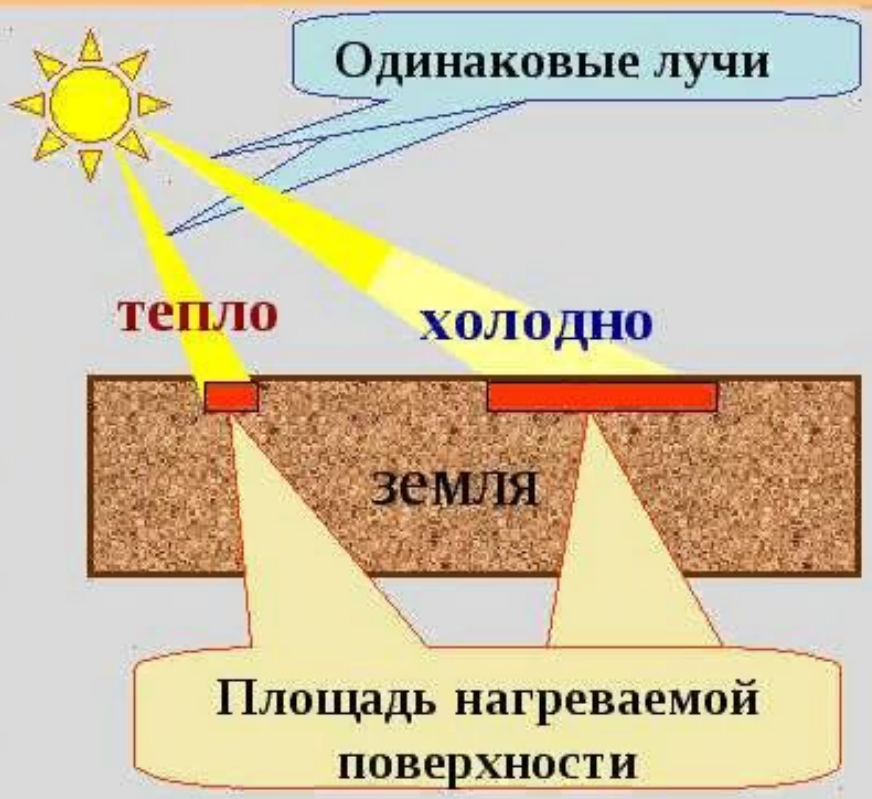

Как нагревается воздух в течении года

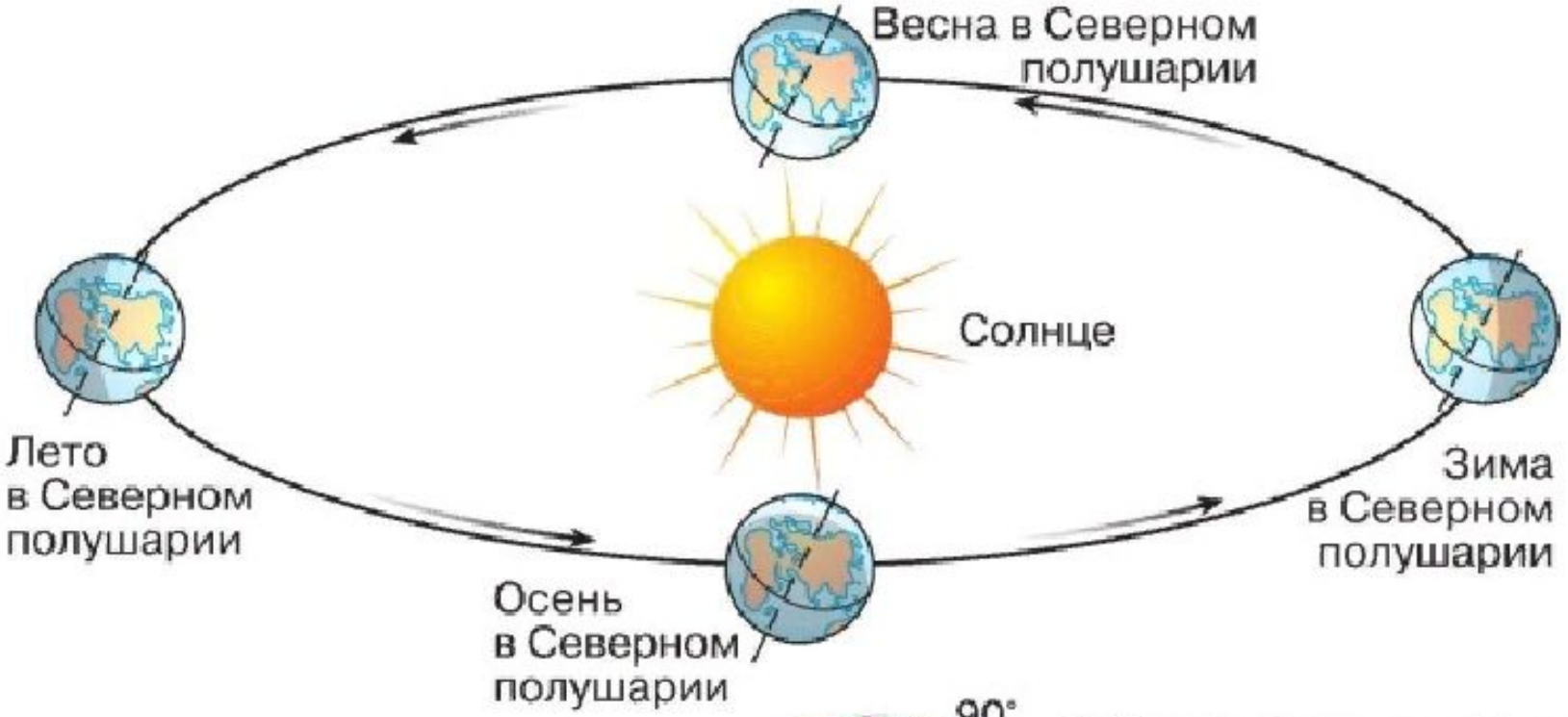

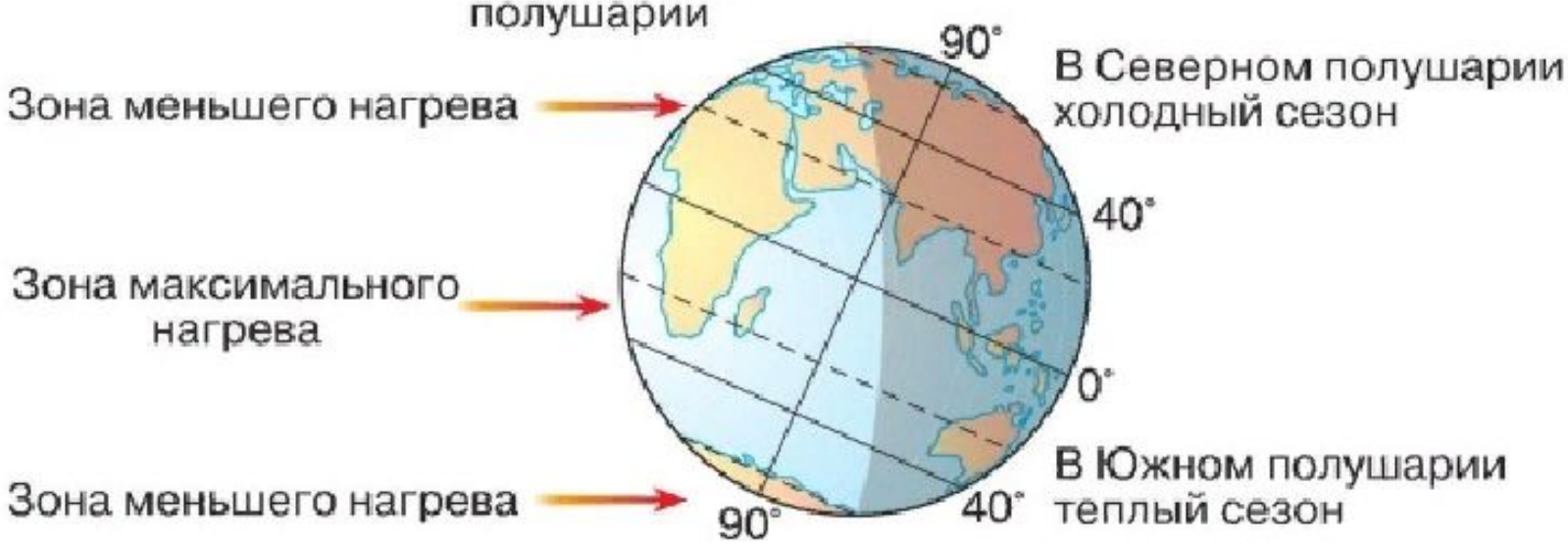

Причины смены времен

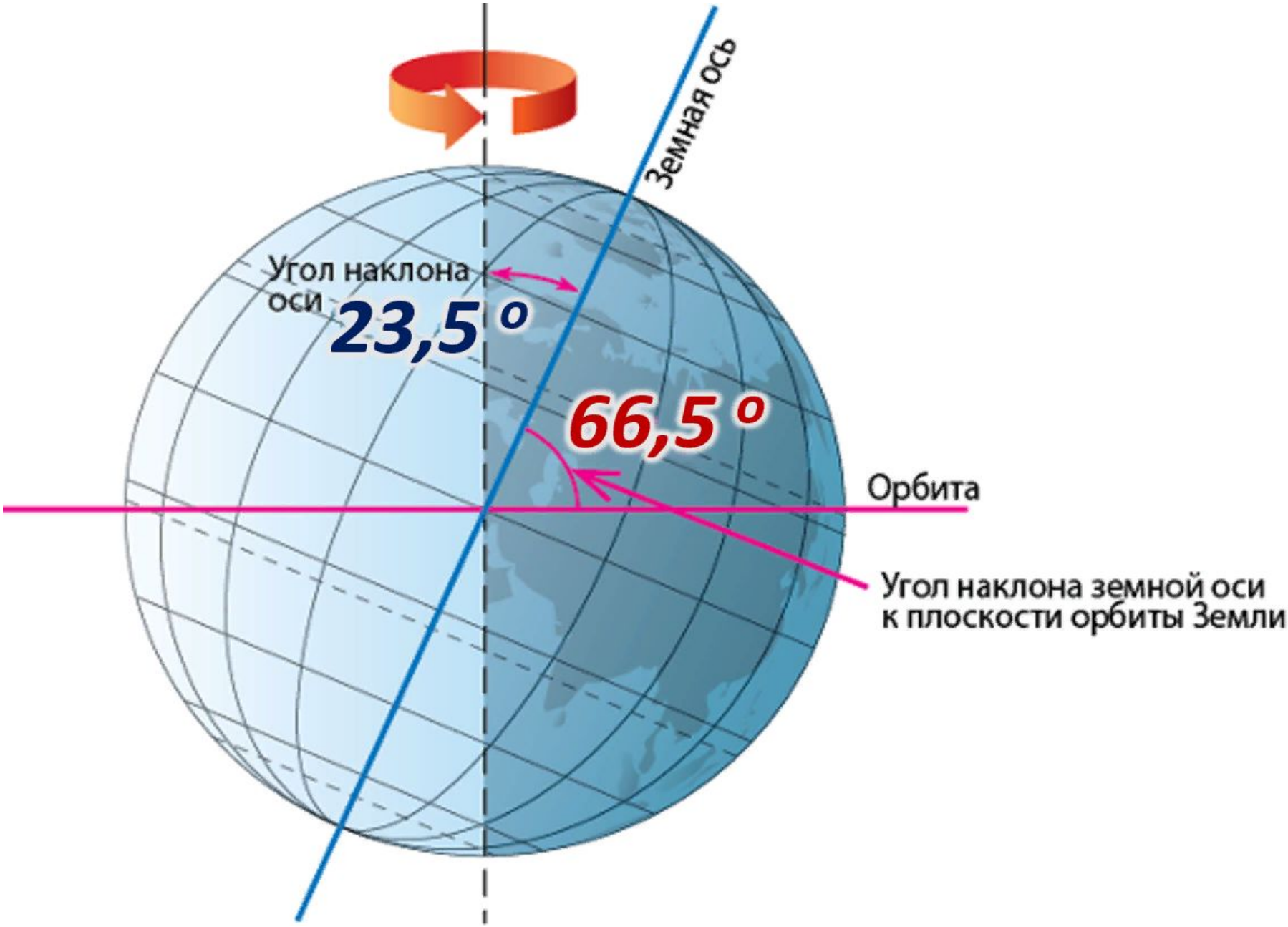

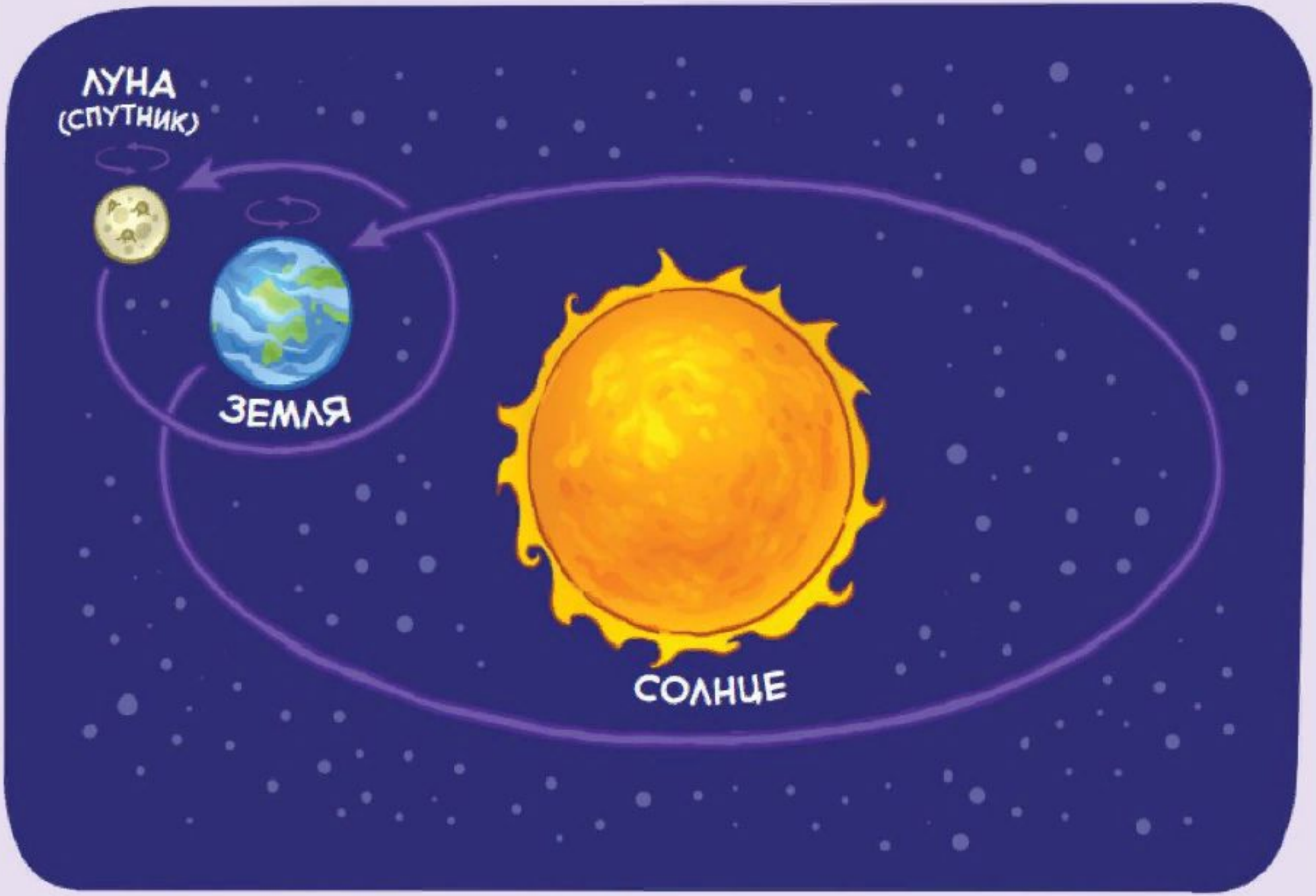
ЛУНА
(СПУТНИК)
ЗЕМЛЯ
СОЛНЦЕ

Найдите правильный ответ

1) Земля вращается вокруг…

а) оси; б) полюса; в) экватора

2) Глобус – это...

а) разрисованный мяч; б) модель Земли; в) модель Луны

3) Экватор делит земной шар:

а) на 3 полушария; б) на 2 полушария; в) на 4 полушария

4) Солнце – это...

а) звезда; б) планета; в) спутник

5) Звезда, которую можно увидеть днем.

а) Венера; б) Луна; в) Солнце

6) Земной год – это…

а) 360 дней; б) 300 дней; в) 365 дней

7) Смена времен года происходит…

а) если Земля сделает оборот вокруг своей оси;

б) если Земля сделает оборот вокруг Солнца;

в) если Земля сделает оборот вокруг Луны.