ОКРУЖАЮЩИЙ МИР
4 класс
ФГОС
УМК «Перспектива»

Автор: Пешехонова Ольга Павловна
учитель начальных классов
МБОУ «СОШ №5» г. Саров
2014 год

ТЕСТ
«Карта – наш экскурсовод»

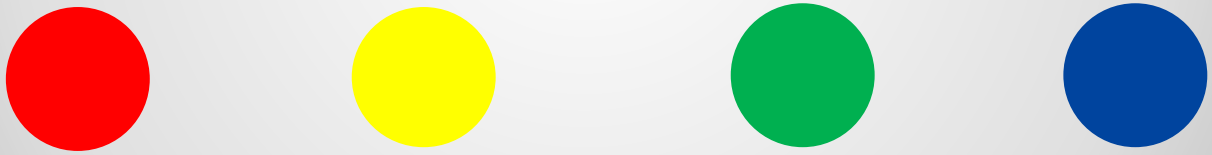

Выбери ответ.

Нарисуй кружок нужного цвета.

Кружки рисуй в строчку.

1. Что такое карта?

- уменьшенная модель Земли
- схема местности
- уменьшенное изображение земной поверхности на плоскости
- чертёж объектов

2. Как называются знаки, с помощью которых на карте обозначены различные объекты?

- специальные
- условные
- картографические
- географические

3. Укажи направление на север на карте?

- вверх
- вниз
- слева
- справа

4. Какая сторона горизонта изображена на карте слева?

- север
- юг
- запад
- восток

5. Каким цветом на карте обозначена вода?

- зелёным
- коричневым
- красным
- голубым

6. Что на карте показано зелёным цветом?

- низменности
- горы
- возвышенности
- вся суша

7. Что на карте показано жёлтым цветом?

- низменности
- горы
- возвышенности
- вся суша

8. Что на карте показано оранжевым или коричневым цветом?

- низменности
- горы
- возвышенности
- вся суша

9. Какие объекты не обозначены на карте?

- горы
- дома
- реки
- острова

10.

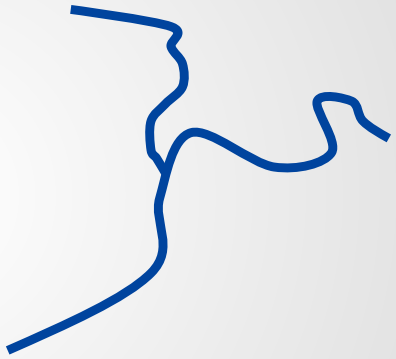

Какие объекты обозначены на карте таким знаком?

- горы
- дома
- реки
- острова

11.

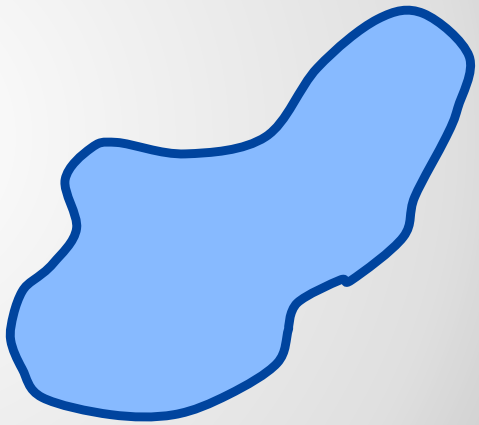

Какие объекты обозначены на карте таким знаком?

- горы
- озёра
- реки
- острова

12.

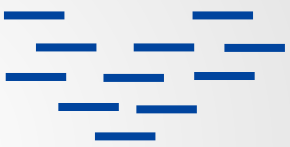

Какие объекты обозначены на карте таким знаком?

- пески
- озёра
- реки
- болота

13. Какие объекты обозначены на карте таким знаком?

— | — | — | —

- государственная граница
- реки
- граница полярных владений
- болота

14.

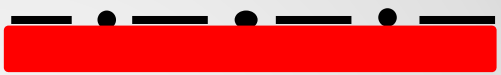

Какие объекты обозначены на карте таким знаком?

- государственная граница
- масштаб
- граница полярных владений
- острова

15. Какие объекты обозначены на карте таким знаком?

• 4688

- расстояние между объектами
- масштаб
- отметка высот над уровнем моря
- острова

16.

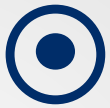

Какие объекты обозначены на карте таким знаком?

- города
- острова
- отметка высот над уровнем моря
- столица

17. Что обозначено таким знаком?

0 300 км

- границы полярных владений
- масштаб
- отметка высот над уровнем моря
- расстояние между городами

Запиши, как читать этот знак.

18.Как называются карты, на которых изображены равнины , горы, моря, реки и другие природные объекты?

- политическая
- природная
- физическая
- природных зон

19.Как называются карты, на которых цветом показаны области, республики и другие регионы или страны?

- политическая
- природная
- физическая
- природных зон

20.Как называются карты, на которых цветом показаны арктическая пустыня, тундра, тайга, леса, степи и пустыни?

- политическая
- природная
- физическая
- природных зон

Проверь себя

1	2	3	4	5	6	7	8	9	10
🟢	🟡	🔴	🟢	🔵	🔴	🟢	🟡	🟡	🟢

11	12	13	14	15	16	17	18	19	20
🟡	🔵	🟢	🔴	🟢	🔵	🟡	🟢	🔴	🔵