-Сегодня мы совершим виртуальную экскурсию вдоль берегов одного из материков, не забывая об изучаемом материале. О каком материке будет идти речь на сегодняшнем уроке, вы догадаетесь сами.

900igr.net

-Сколько на Земле материков?
-Назовите самый большой из них.
-А какой материк самый маленький по занимаемой площади?
-Назовите материки по мере убывания размеров их площади.
-Назовите второй по величине материк.

ГЕОГРАФИЧЕСКОЕ ПОЛОЖЕНИЕ АФРИКИ

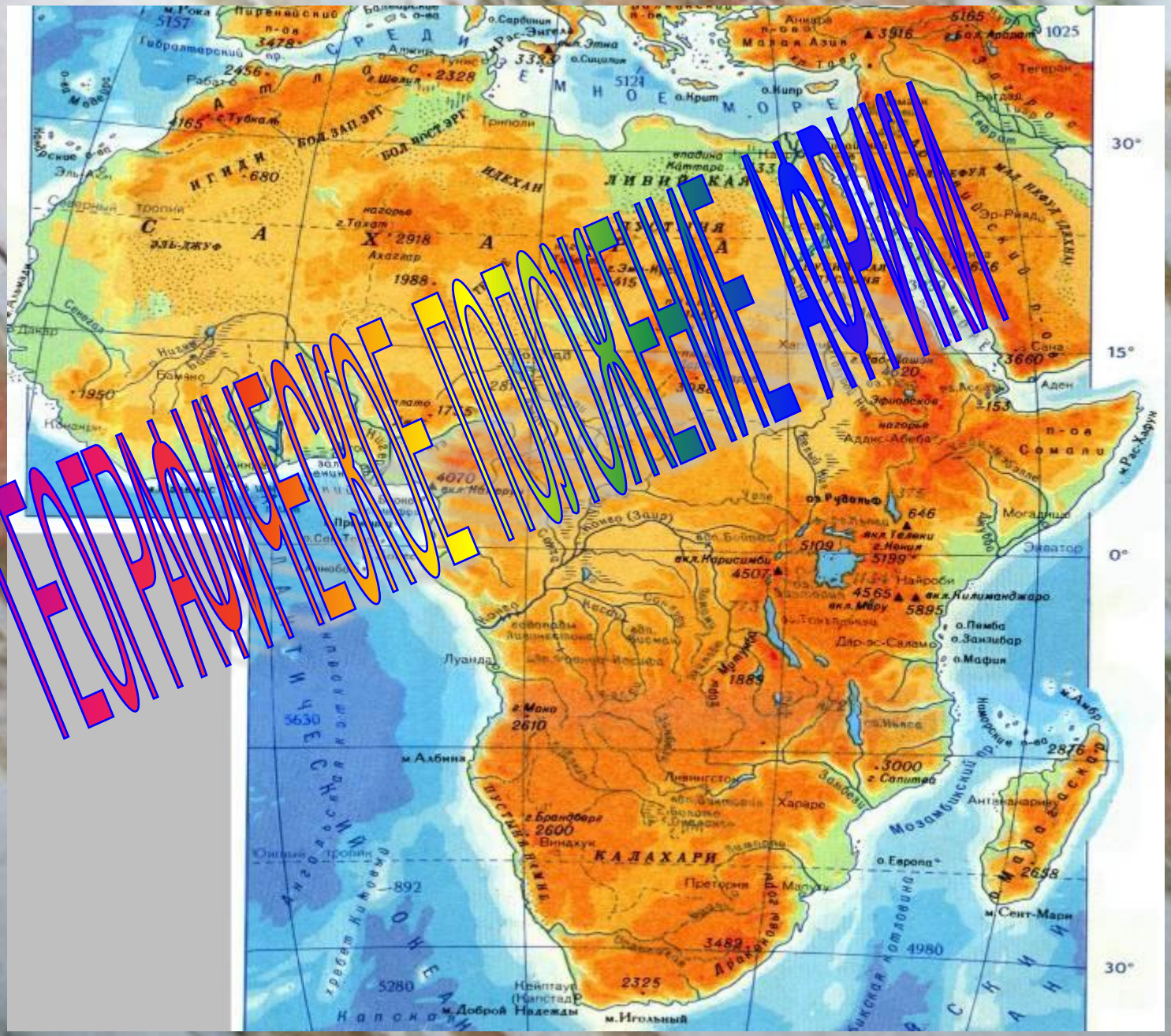

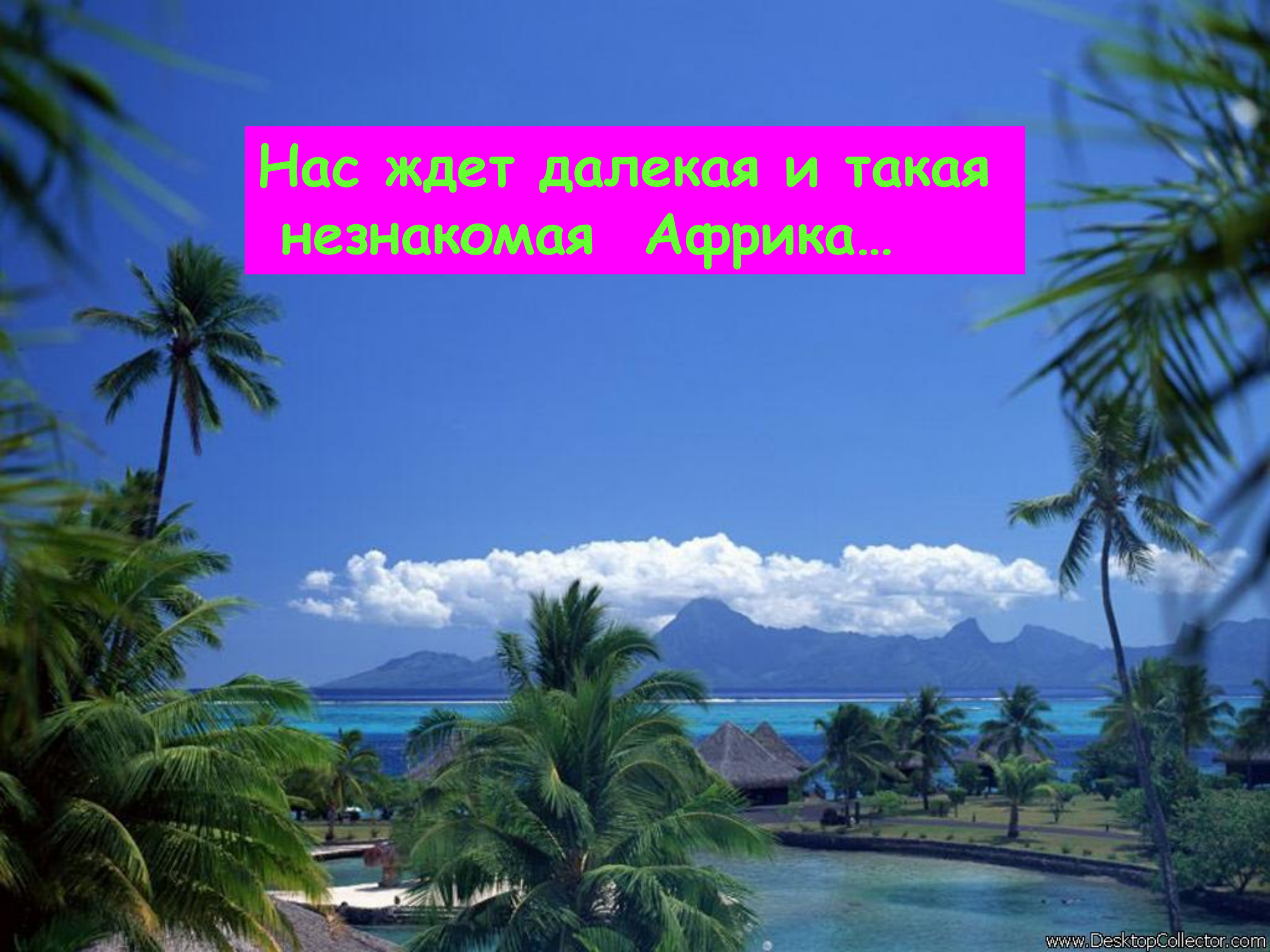
Нас ждет далекая и такая
незнакомая Африка…
www.DesktopCollector.com

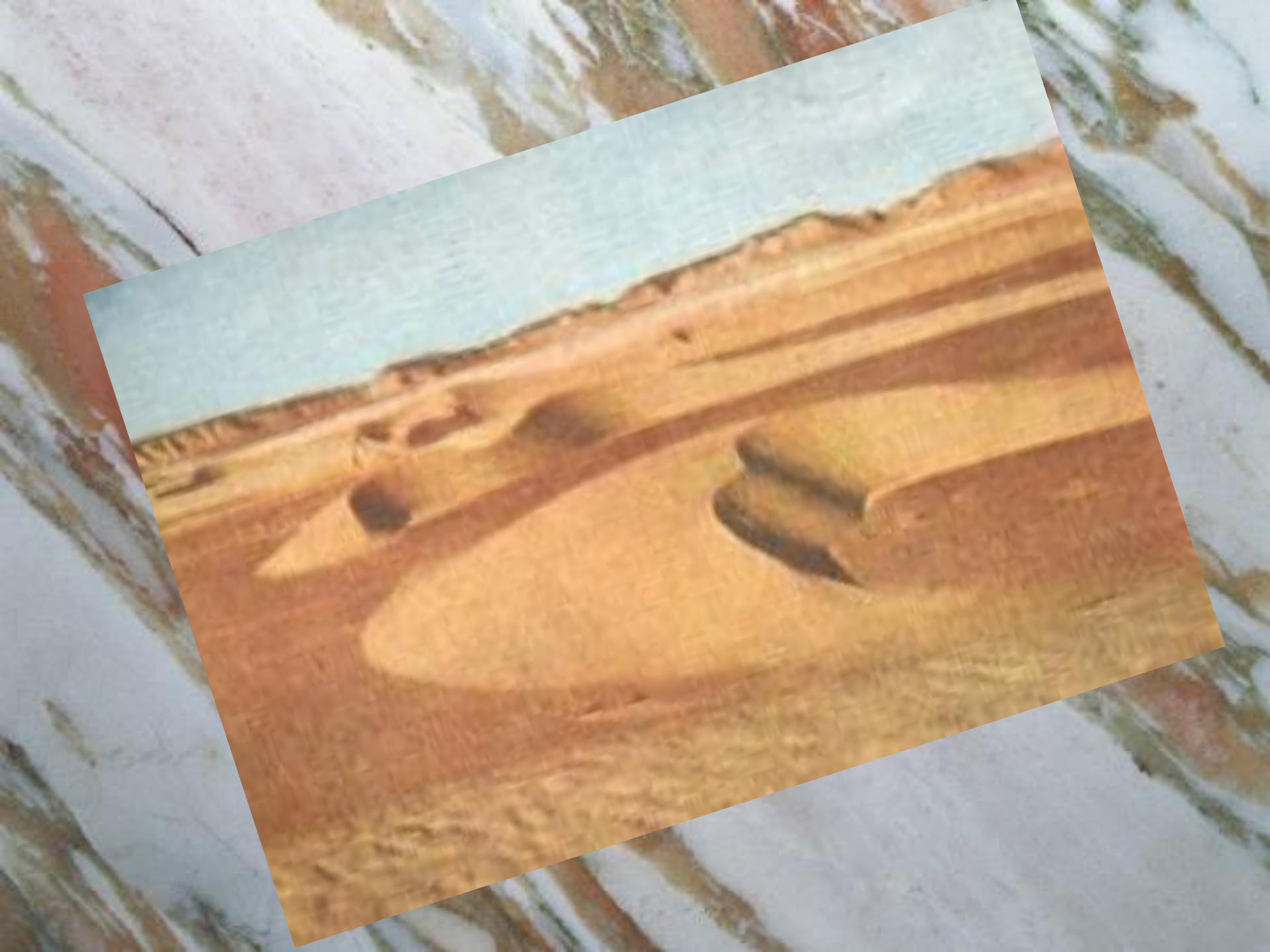

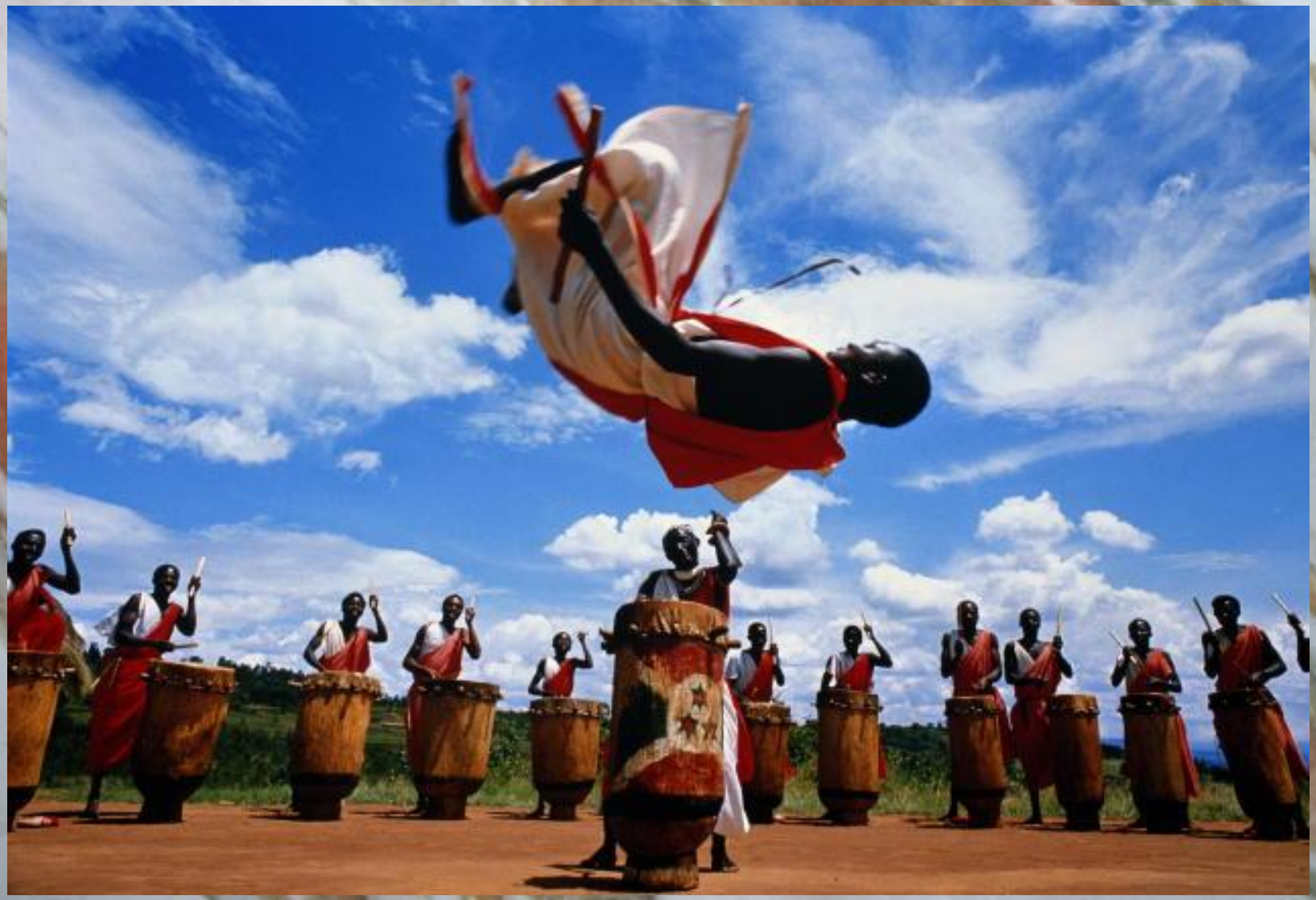

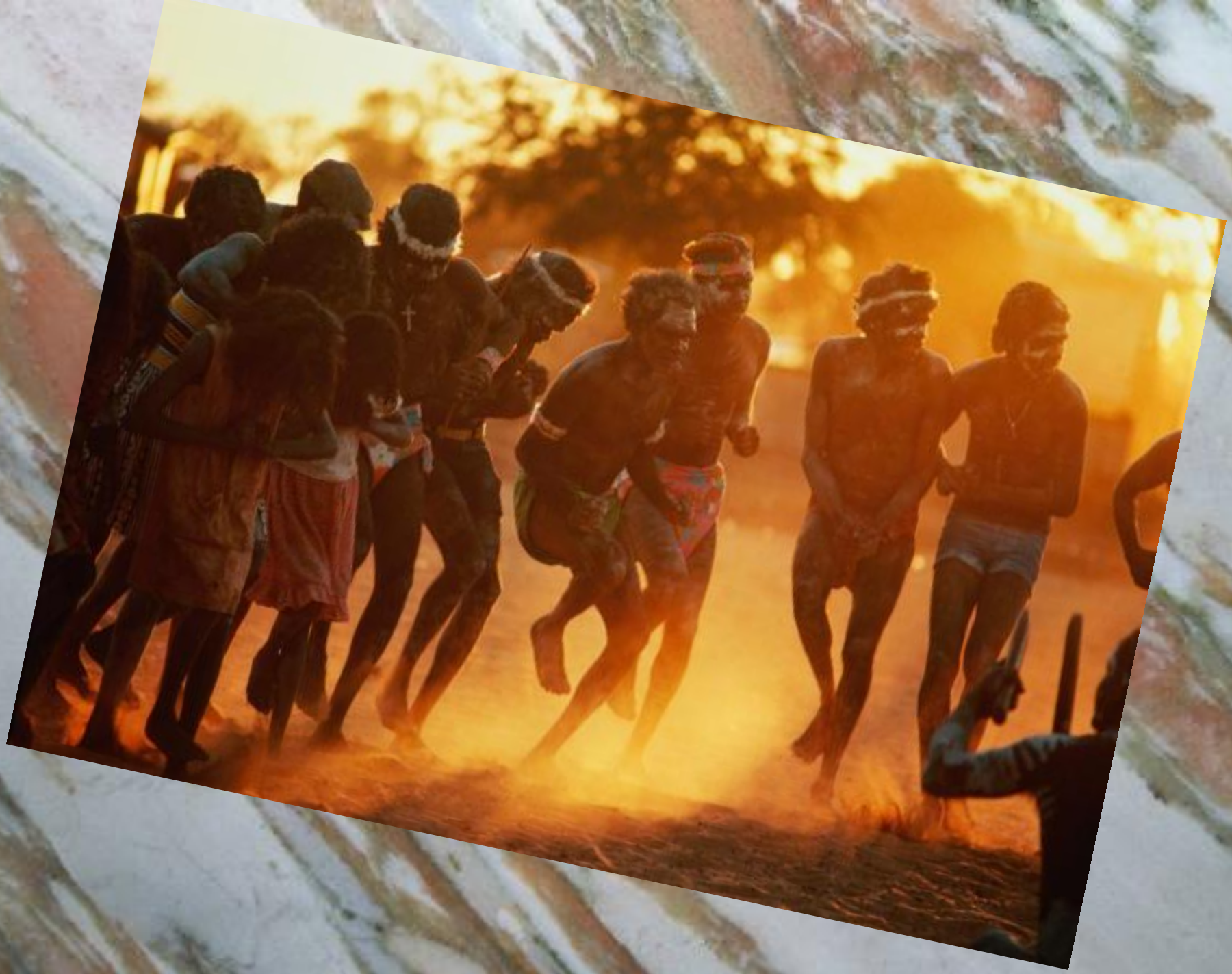

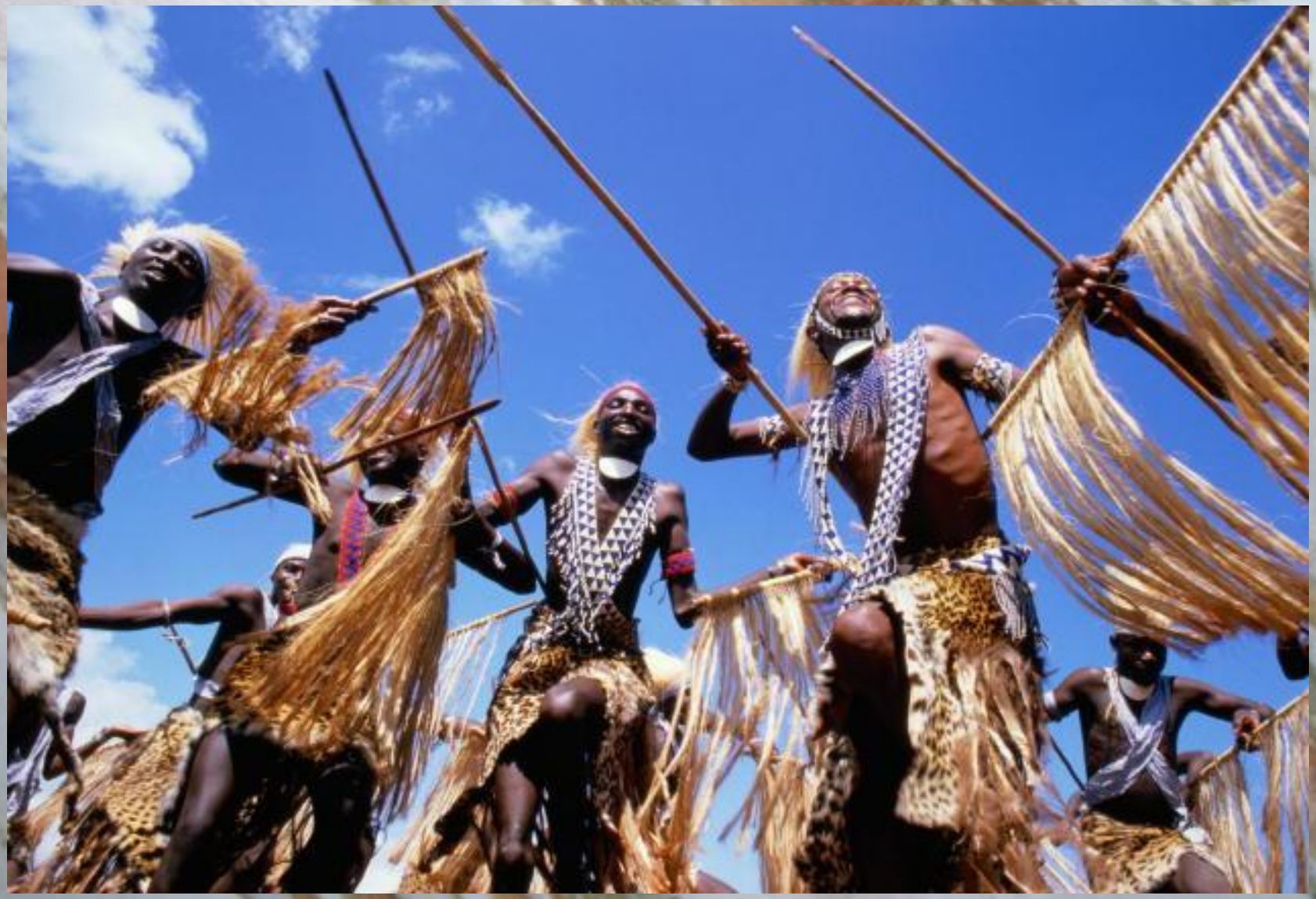

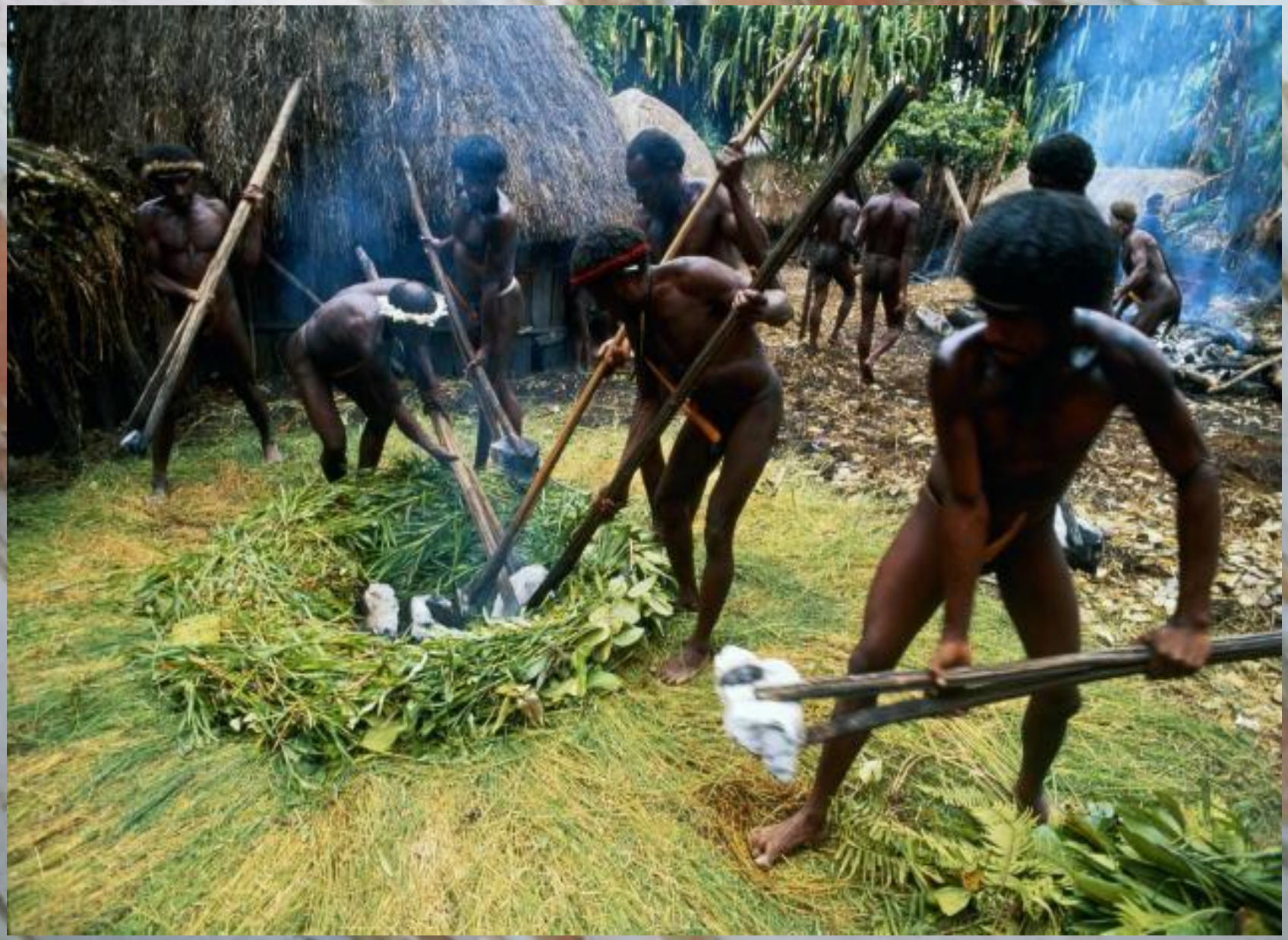

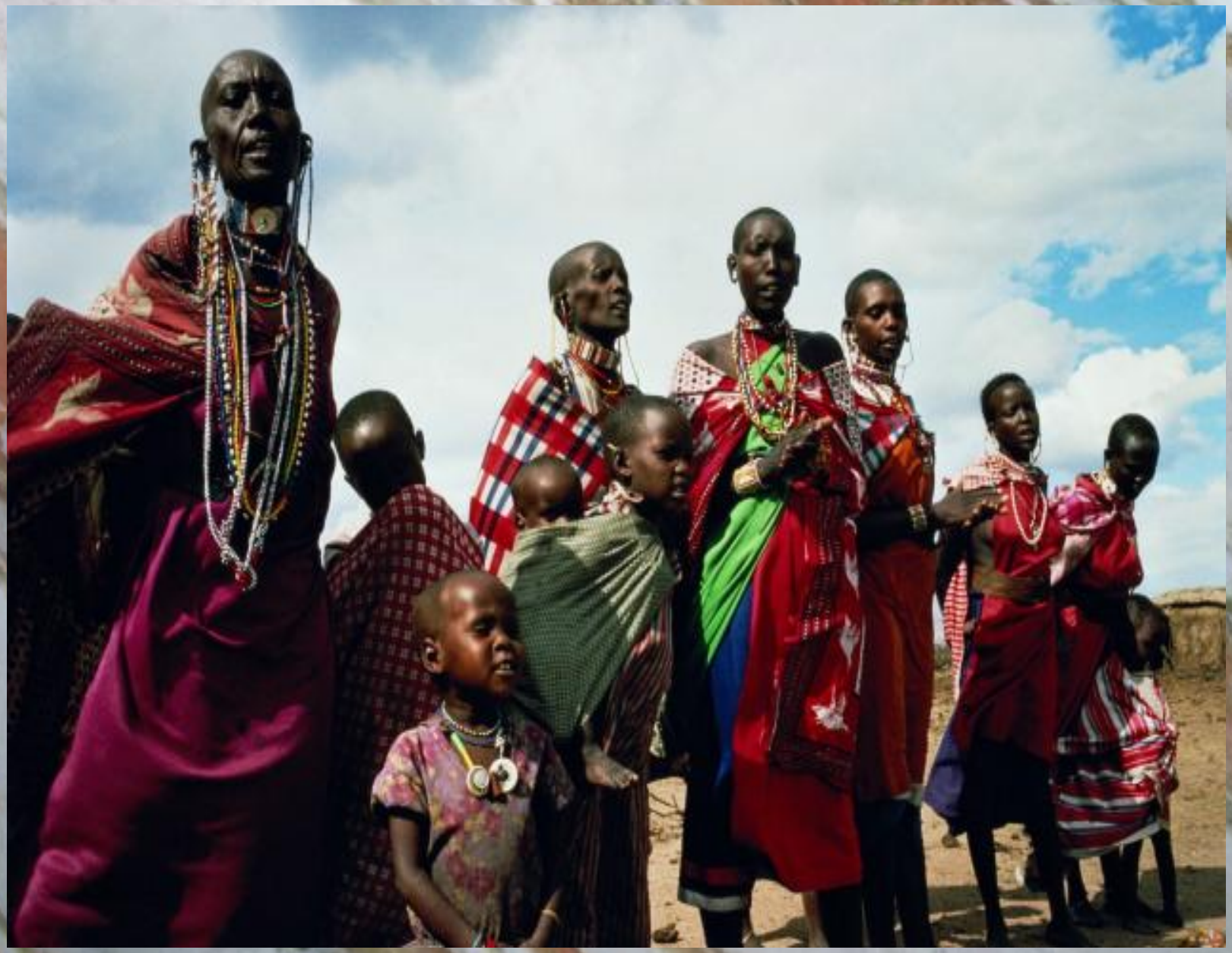

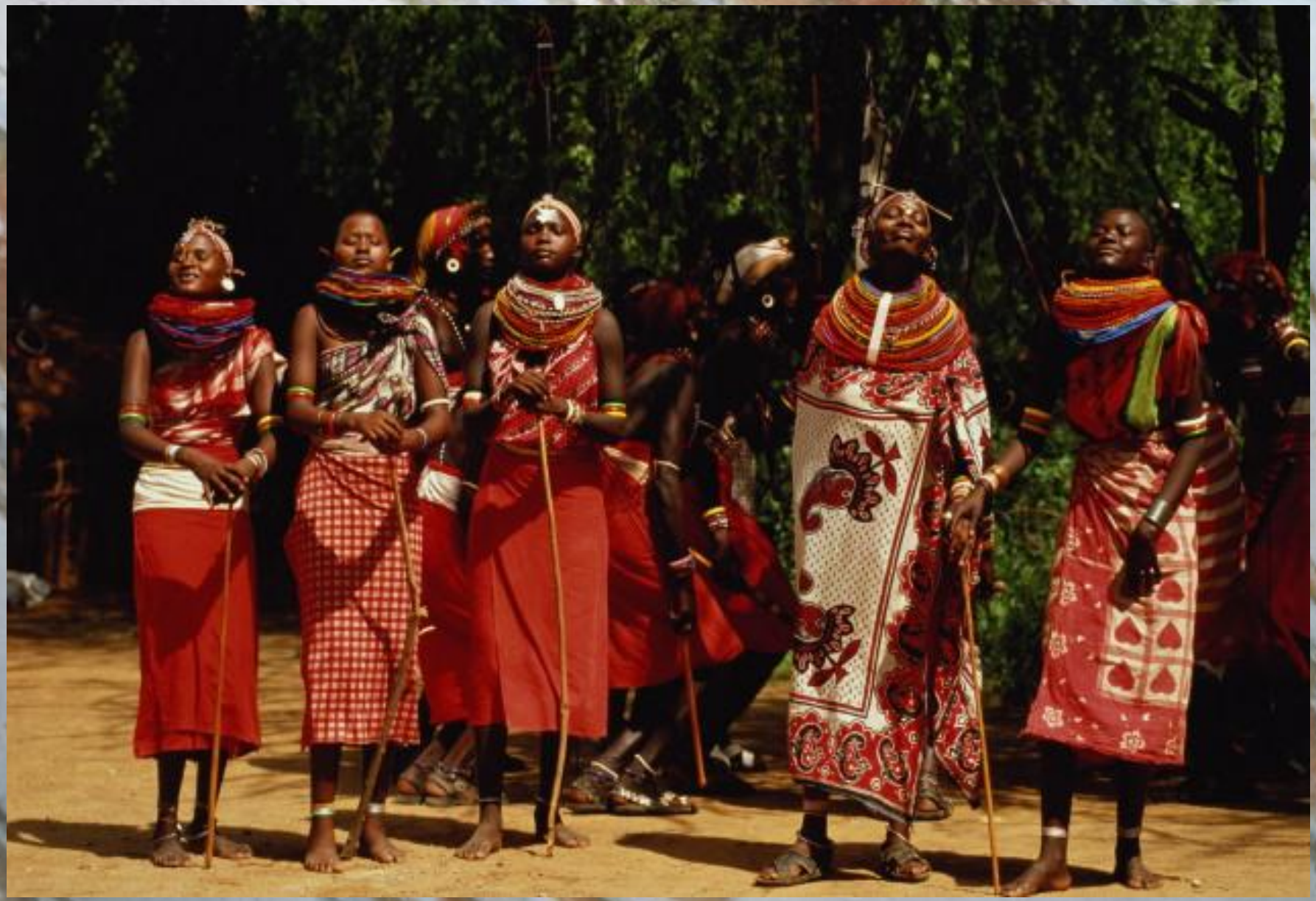

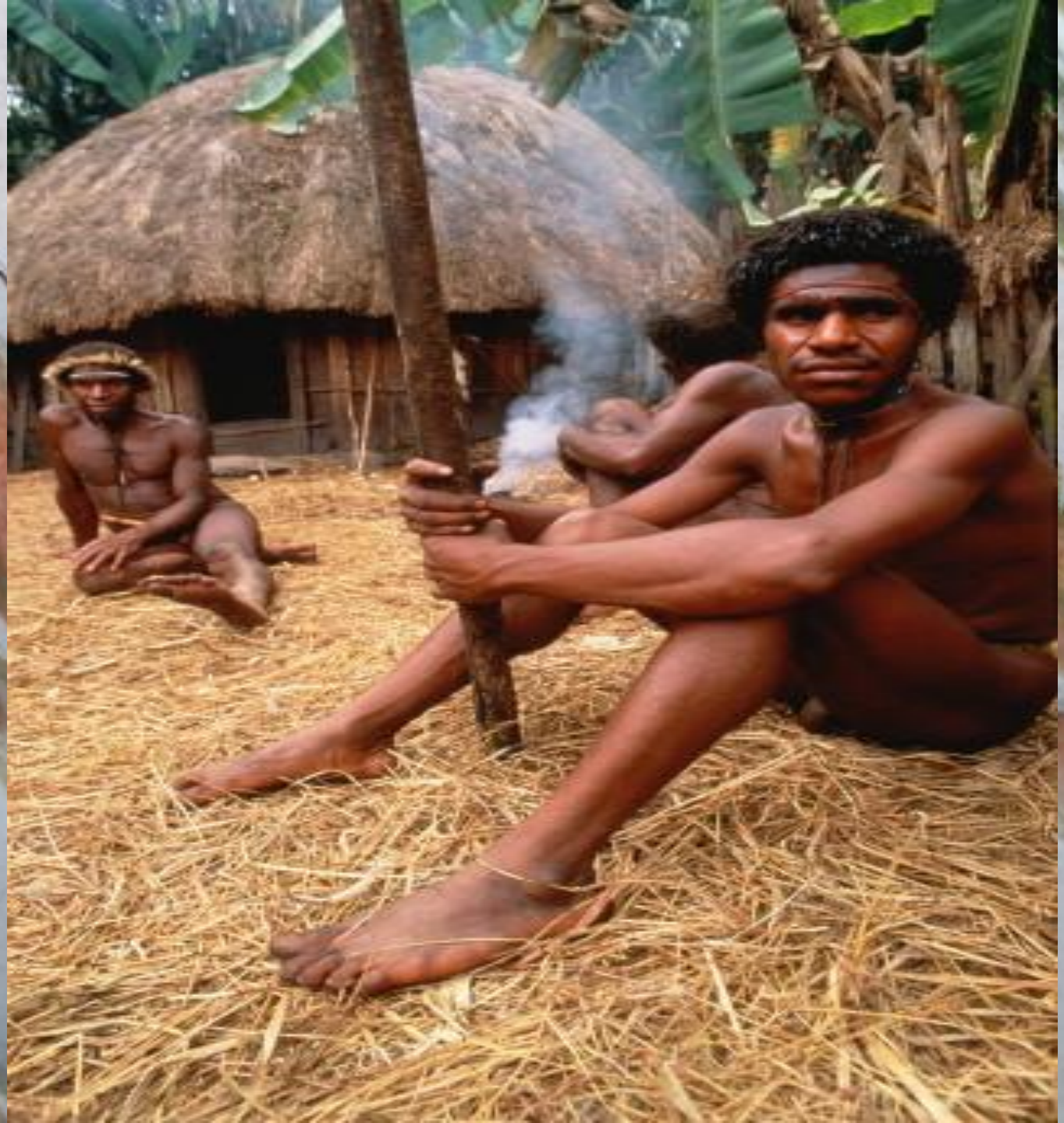

ЦЕЛИ:

1. Познакомить с физико-географическим положением материка;
2. Научить давать характеристику физико-географического положения материка;
3. Продолжить формировать умение работать с картами.

Нулевой меридиан

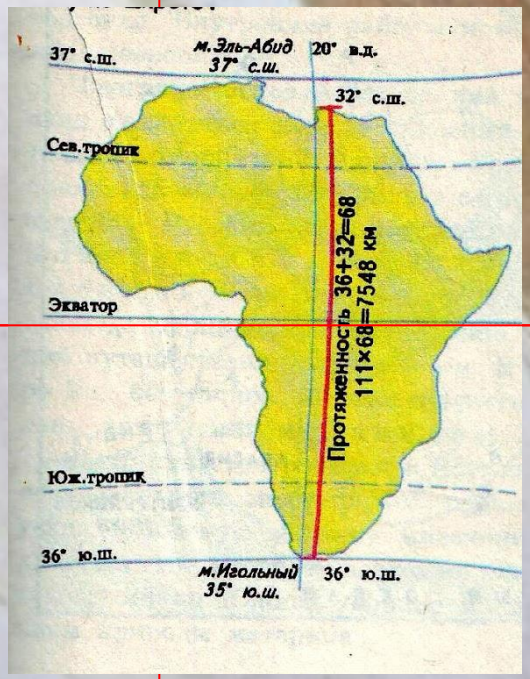

экватор

С.- Бен-Секка (37º с.ш.)

Ю.- Игольный (35º ю.ш.)

Протяженность С ⇨ Ю ≈ 72º или по 20º в.д. ≈ 7500 км

Нулевой меридиан

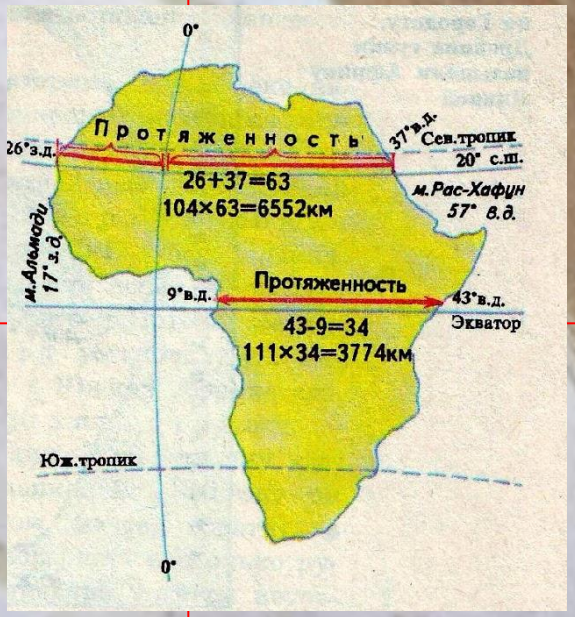

экватор

З.- Альмади (17º з.д.)
В.- Рас-Хафун (51º в.д.)
Протяженность З ⇨ В ≈ 69º или по 20º с.ш. ≈ 7500 км

Климатические пояса Африки:

-экваториальный (1);

-субэкваториальный (2);

-тропический (2);

-субтропический (2).

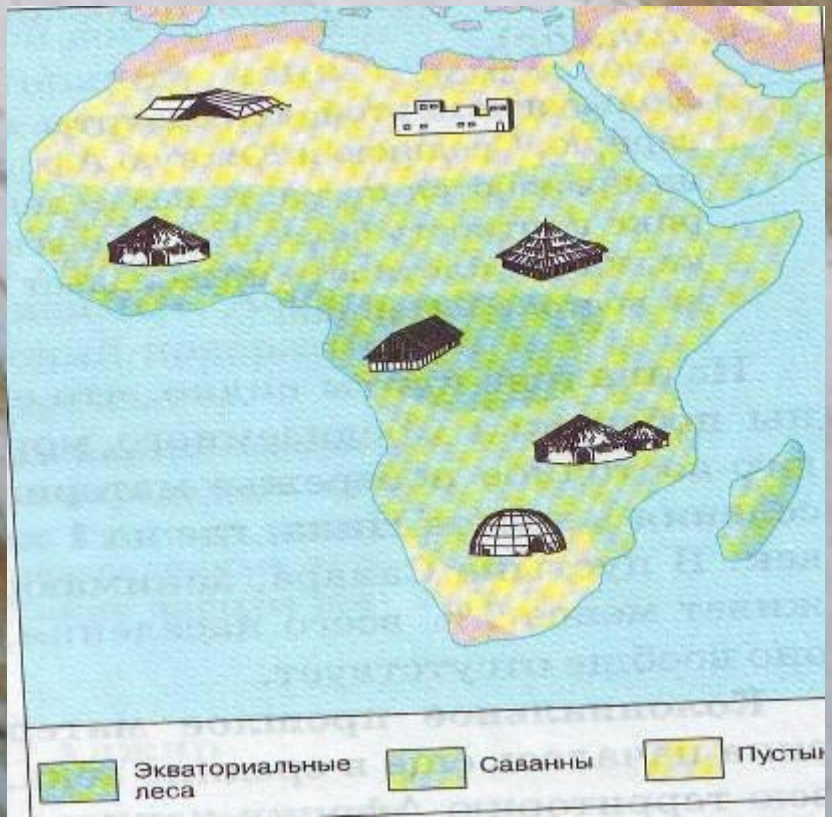

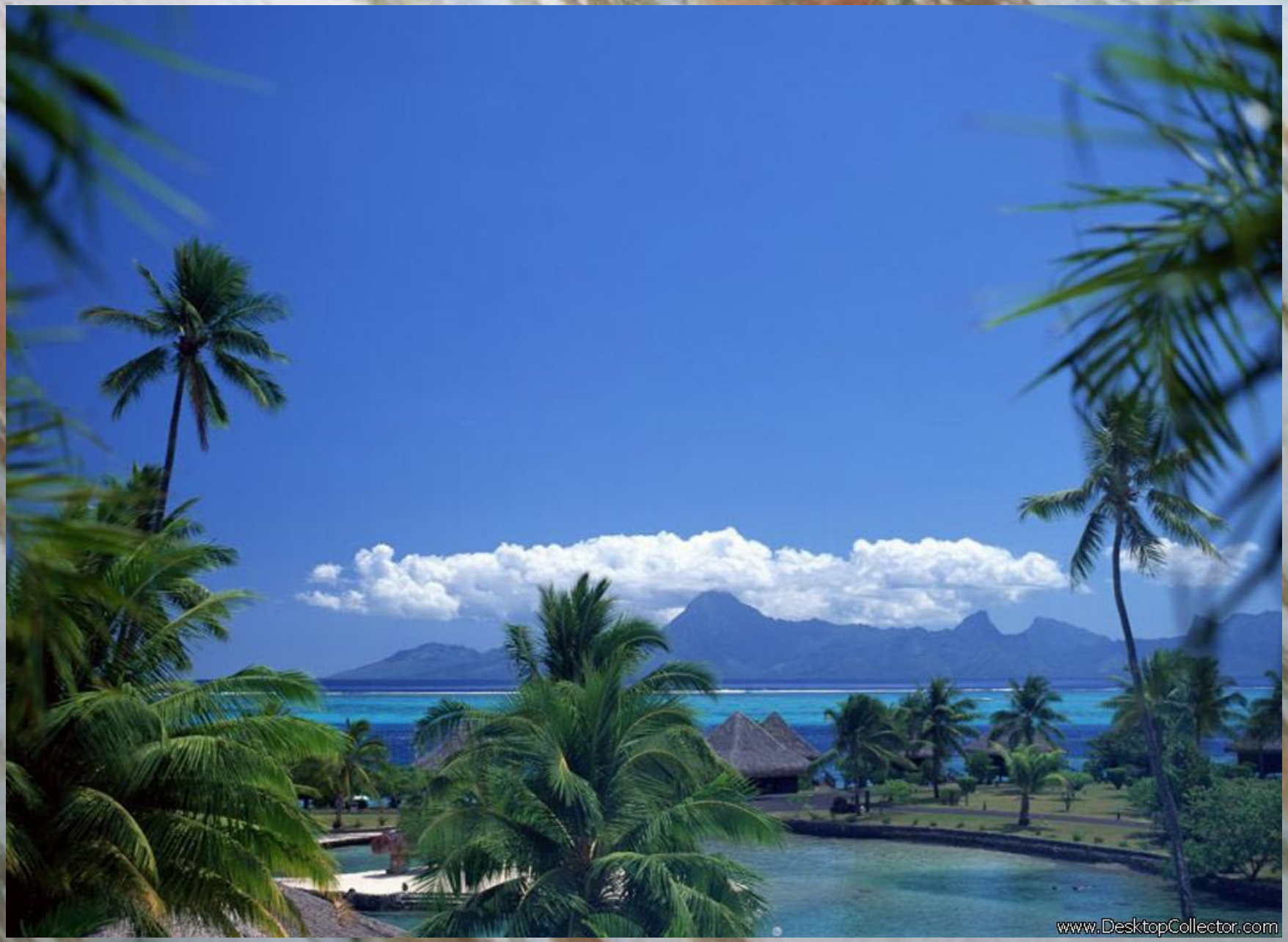
www.DesktopCollector.com

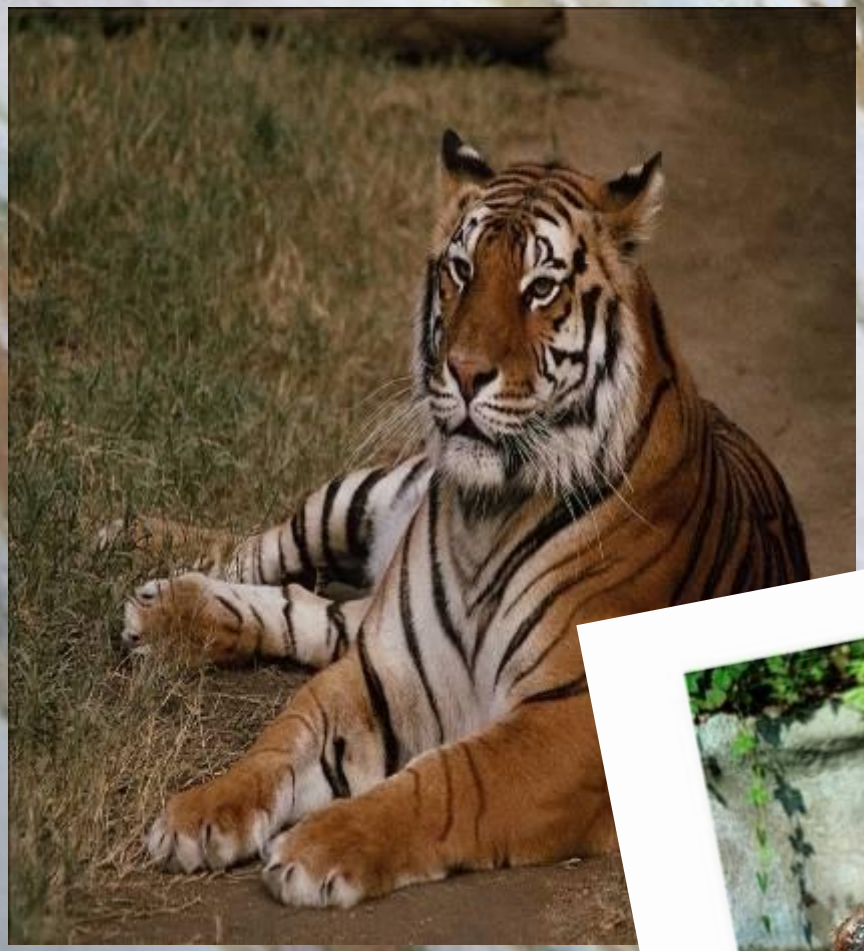

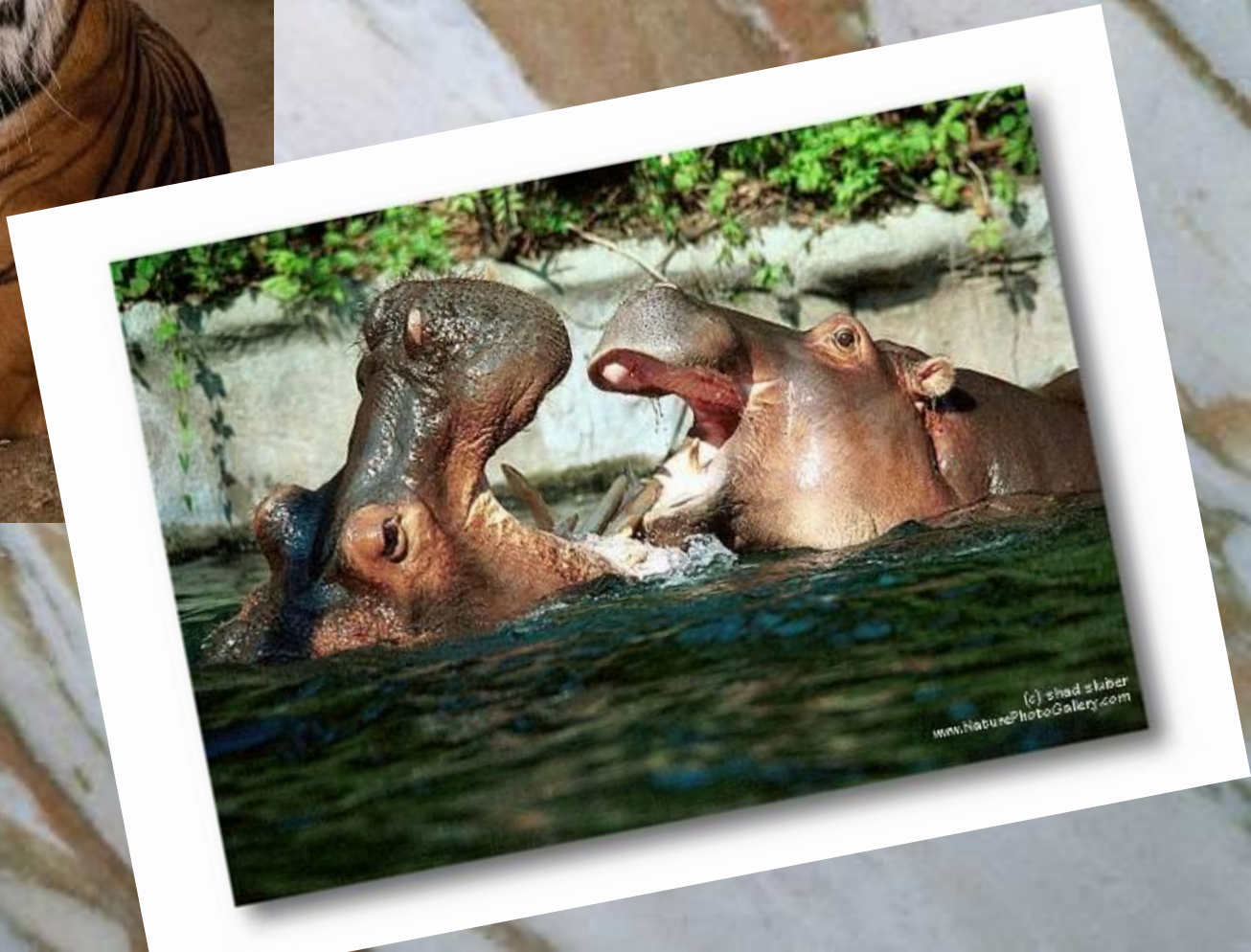
(c) shad sluber
www.NaturePhotoGallery.com

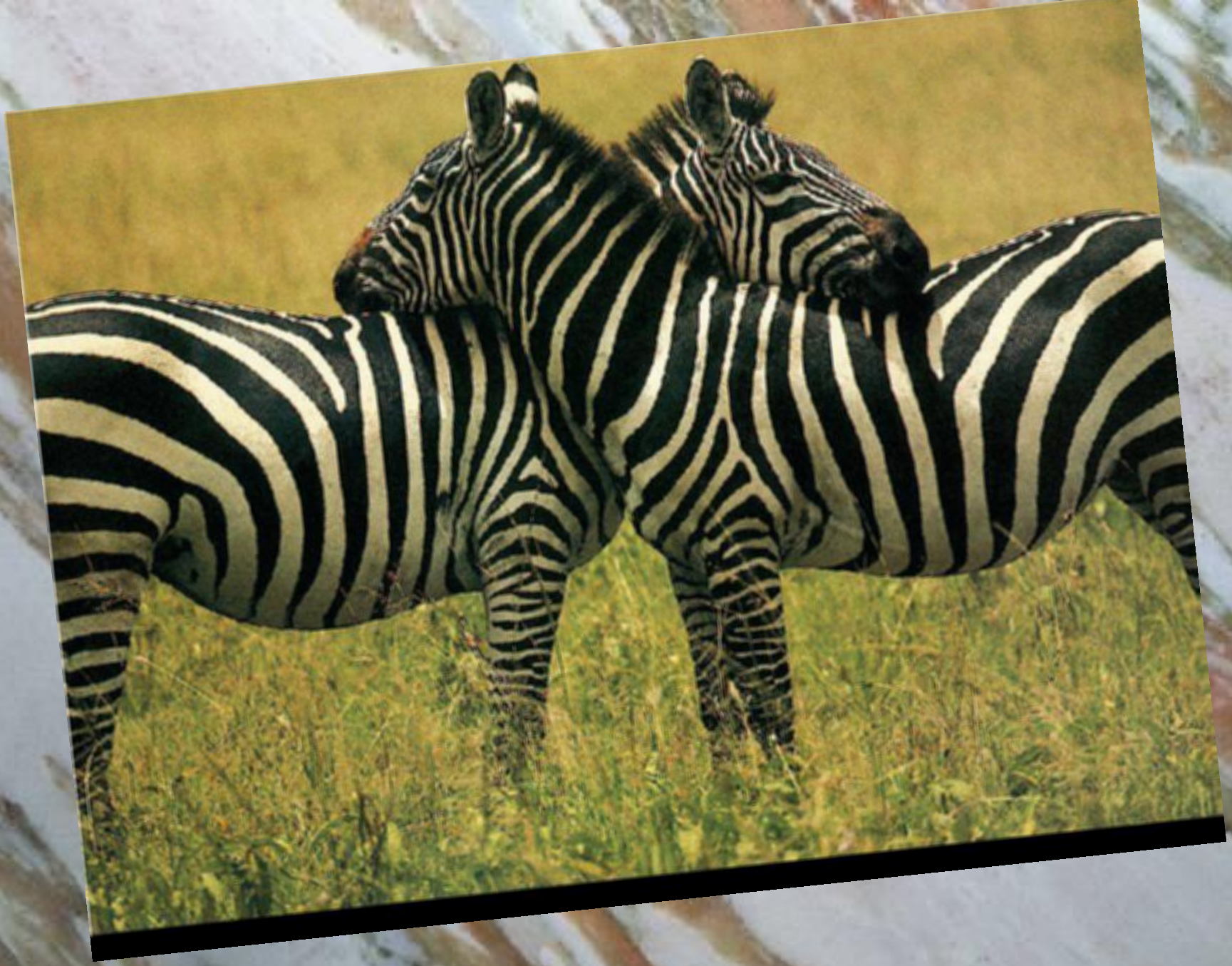

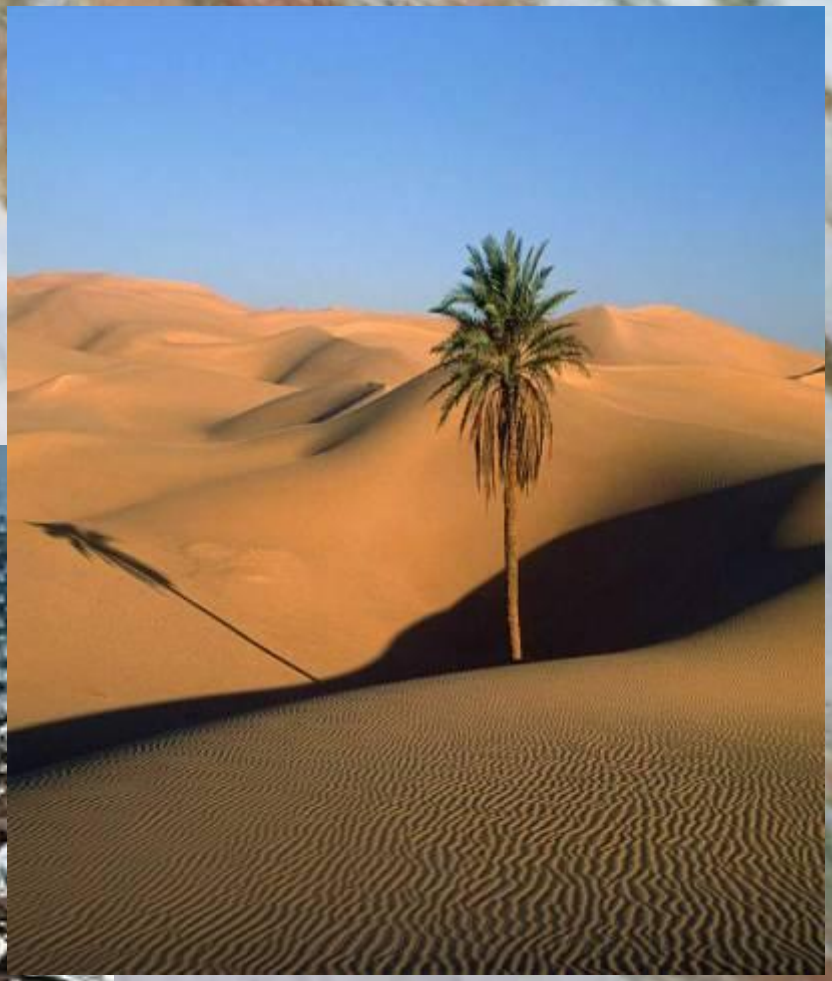

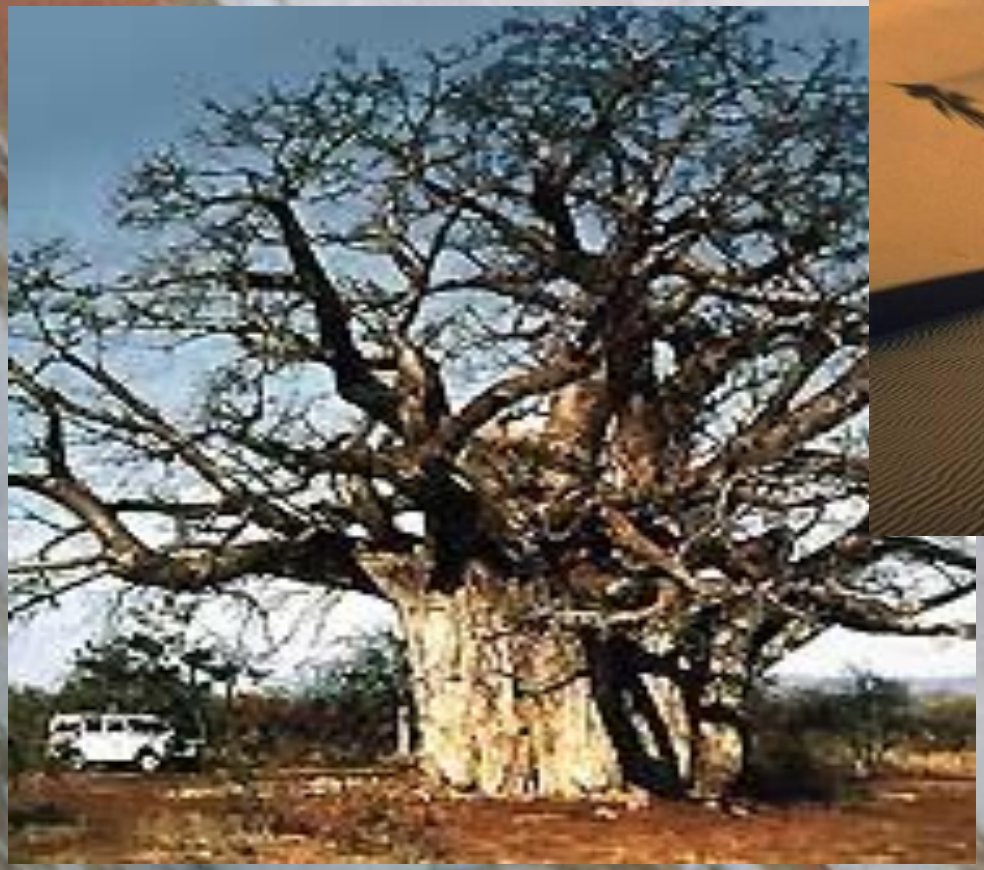

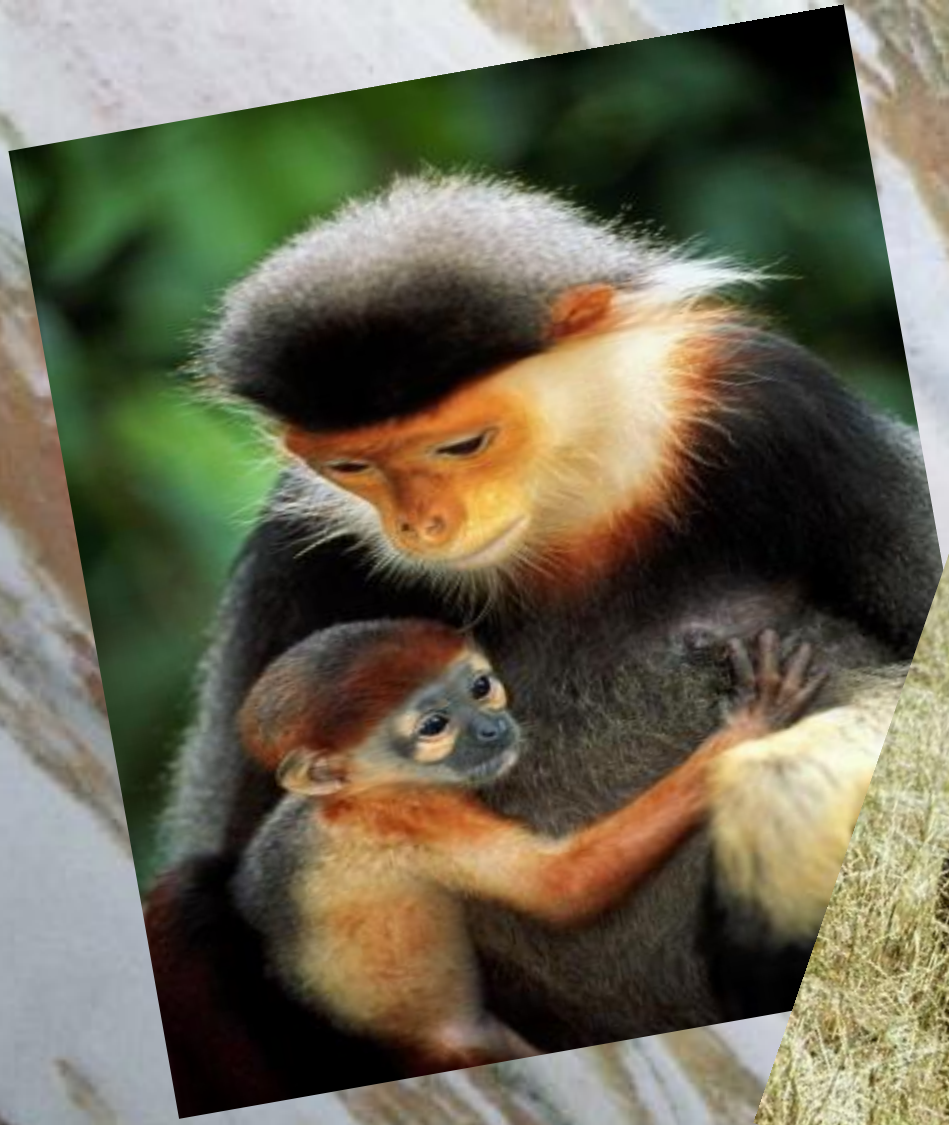

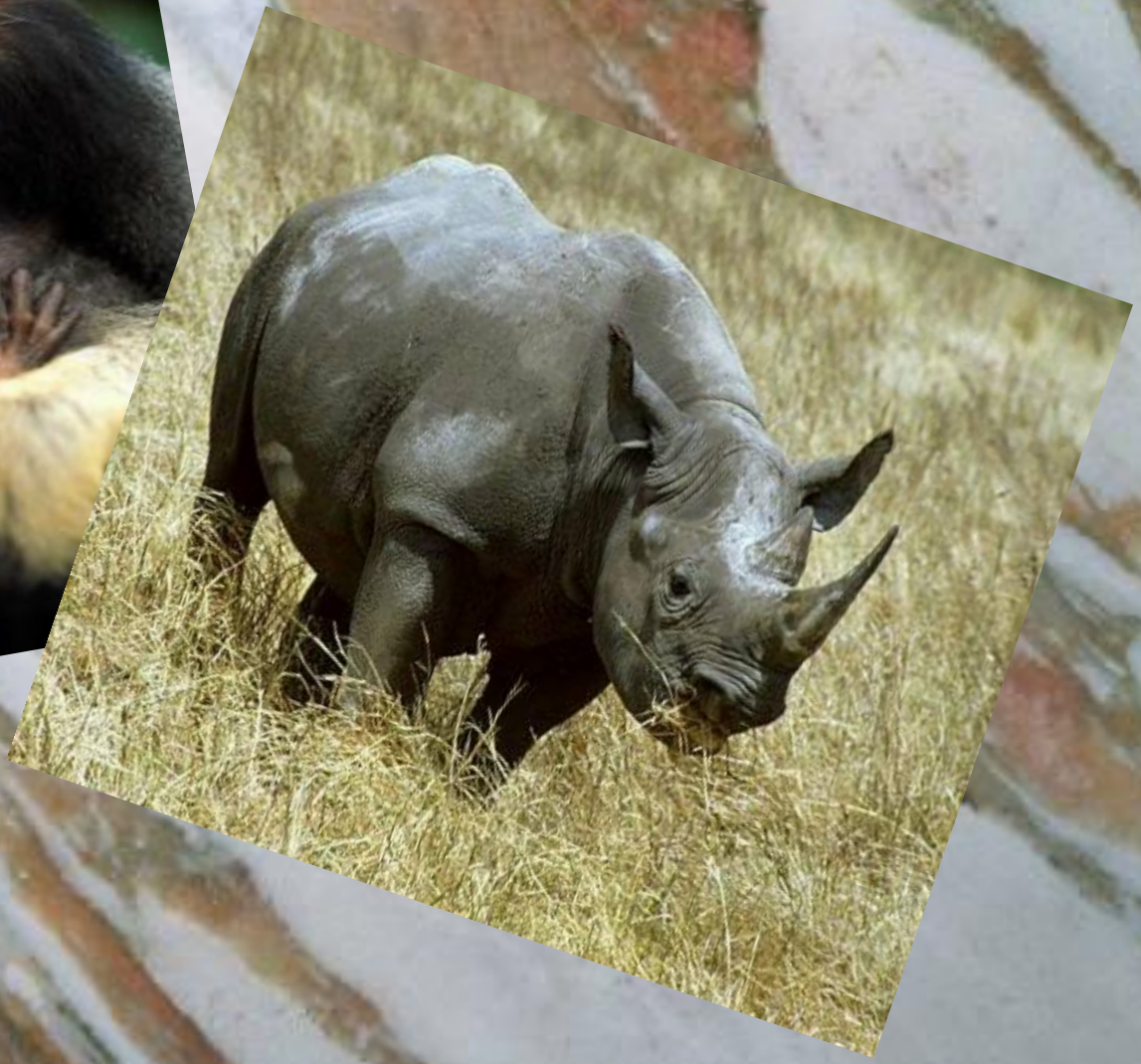

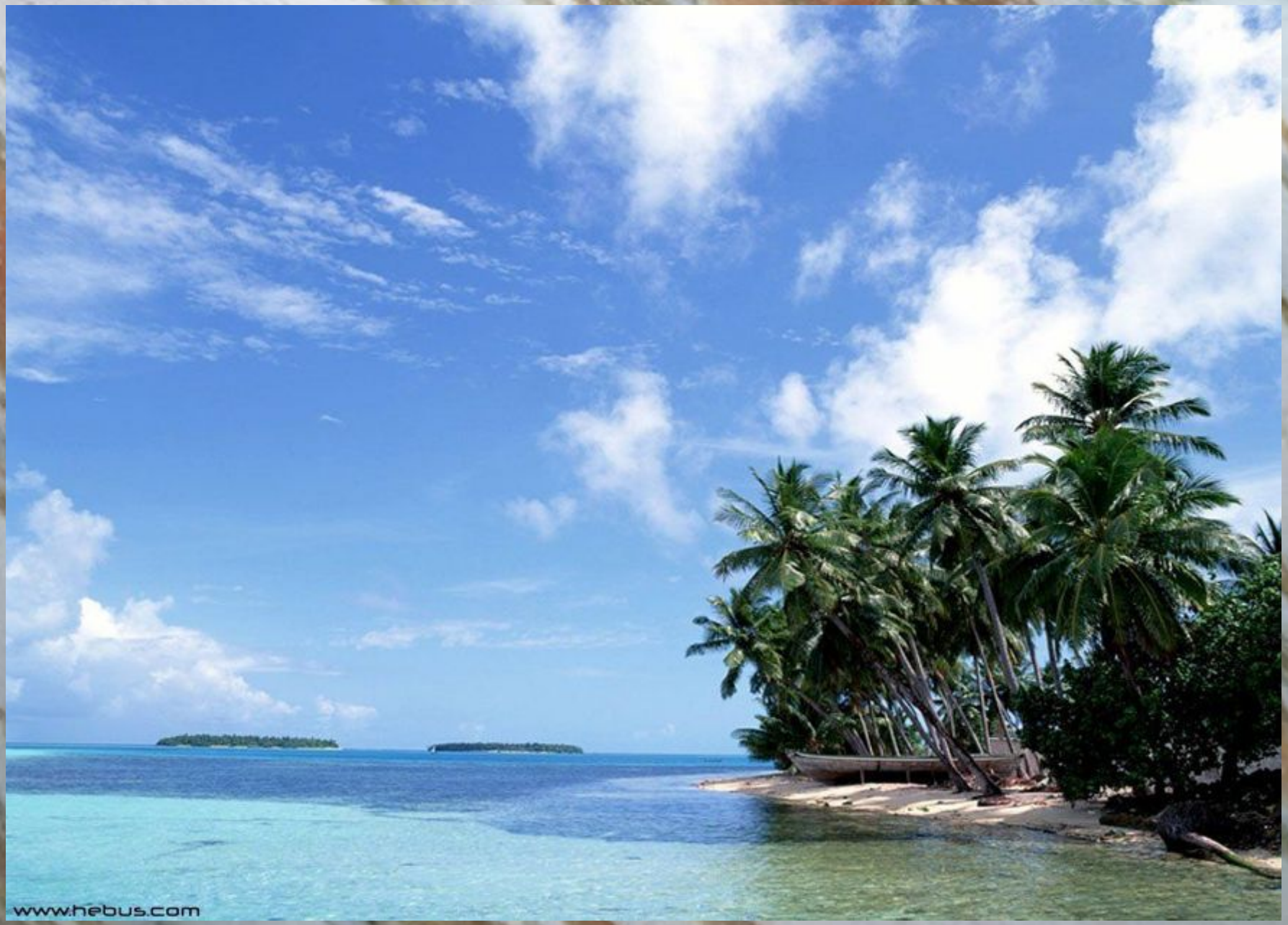
www.hebus.com

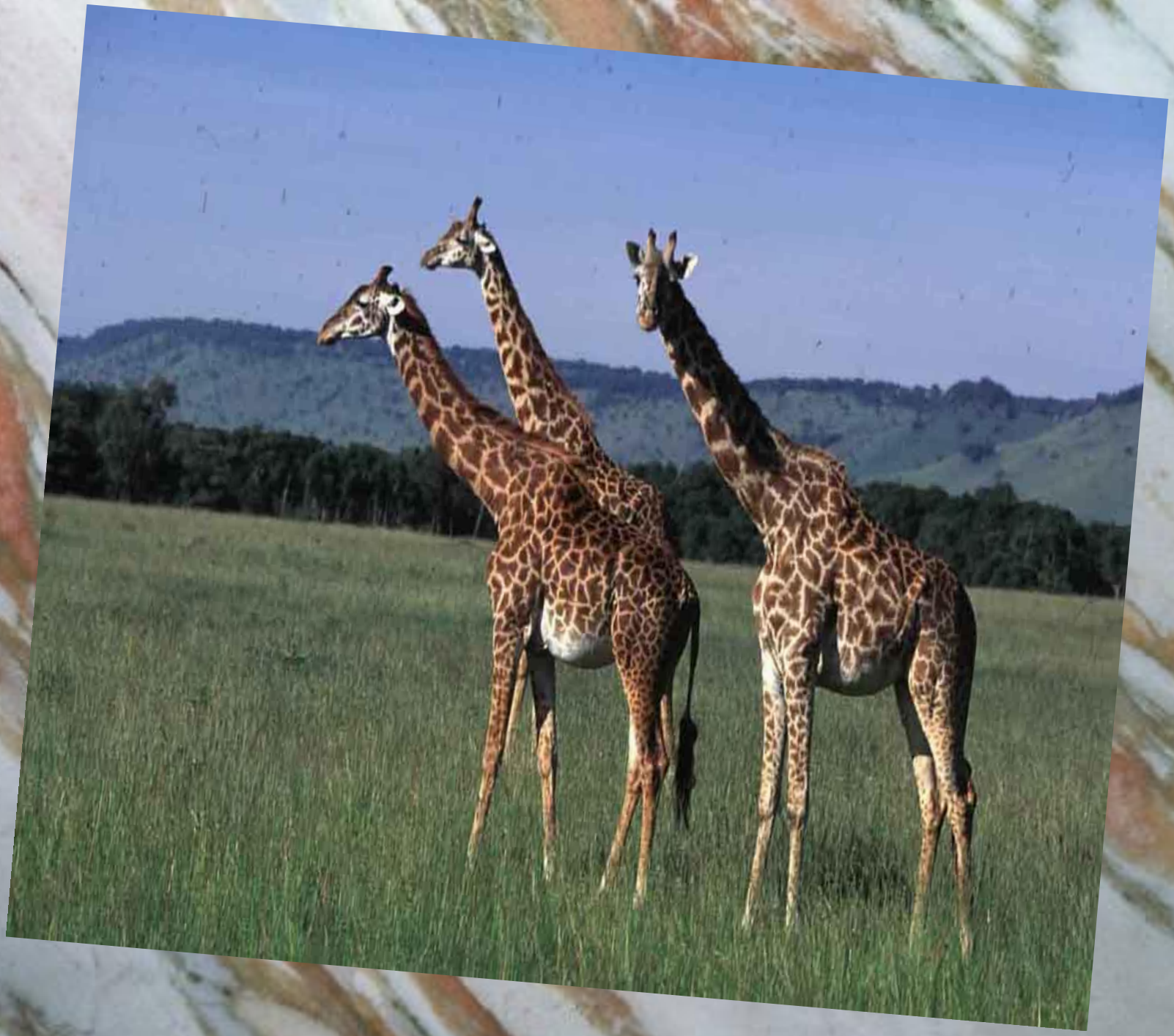

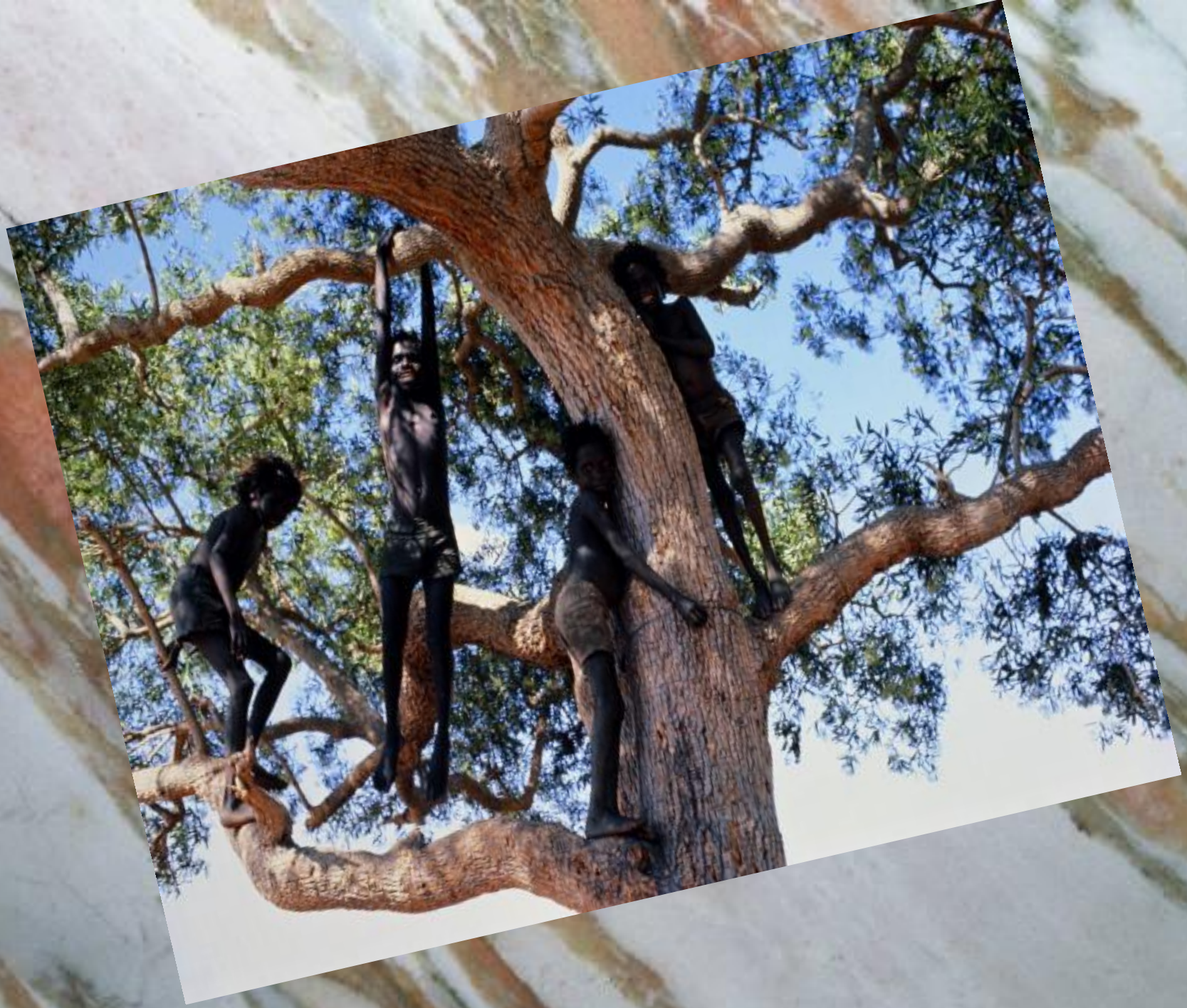

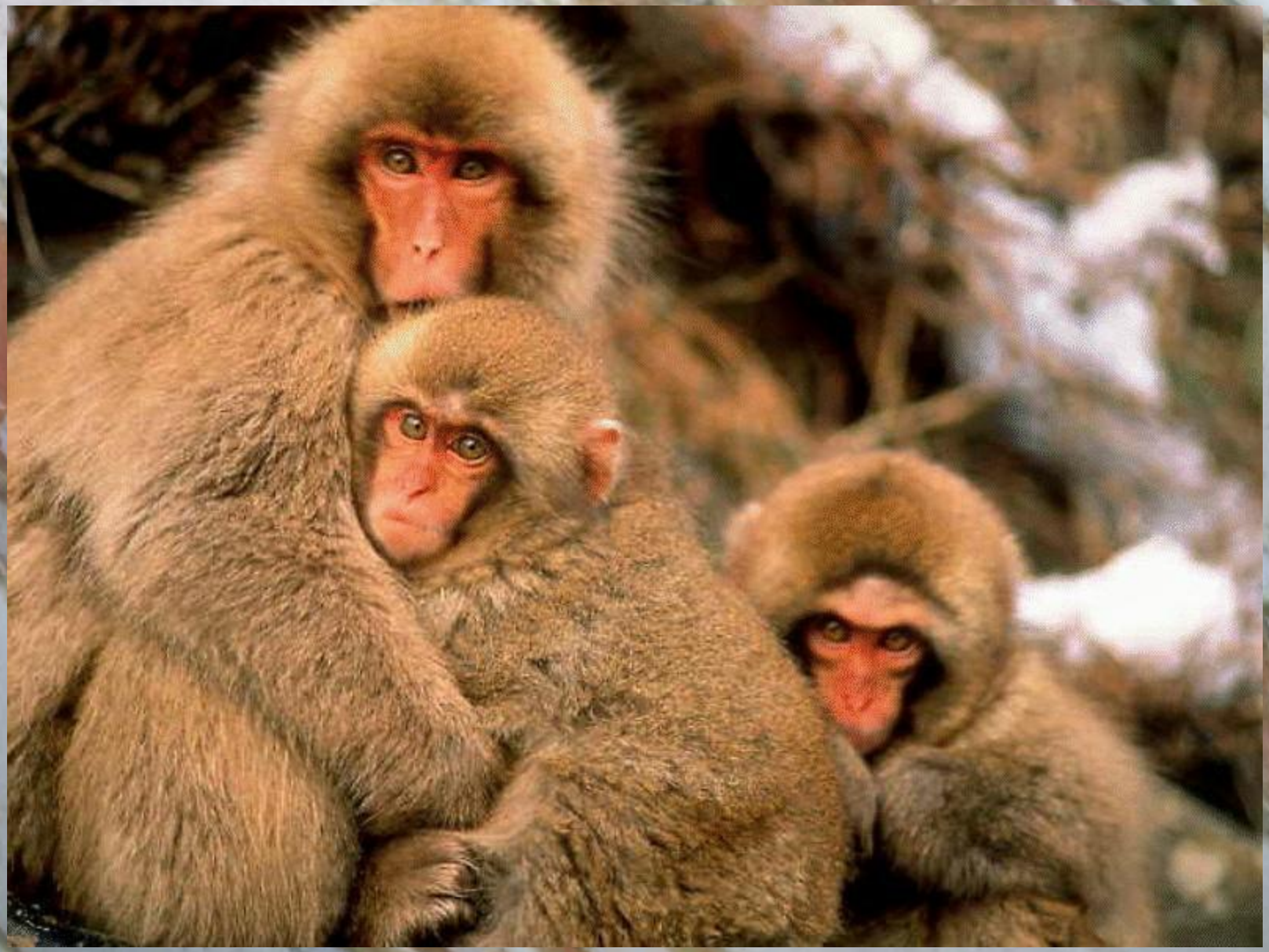

ФИЗМИНУТКА

Игра «Руки, ноги, голова»

Руки- запад-восток, ноги- юг, голова- север.

Команды	Названия объектов	Действия
Голова	Бен-Секка	1-2 -руки в замок, поворот головы вправо; 3-4- поворот головы влево
Руки	Альмади Рас-Хафун	1-руки в стороны; 2-руки к плечам
Ноги	Игольный	1-присесть; 2- встать

АФРИКА
ФИЗИЧЕСКАЯ КАРТА

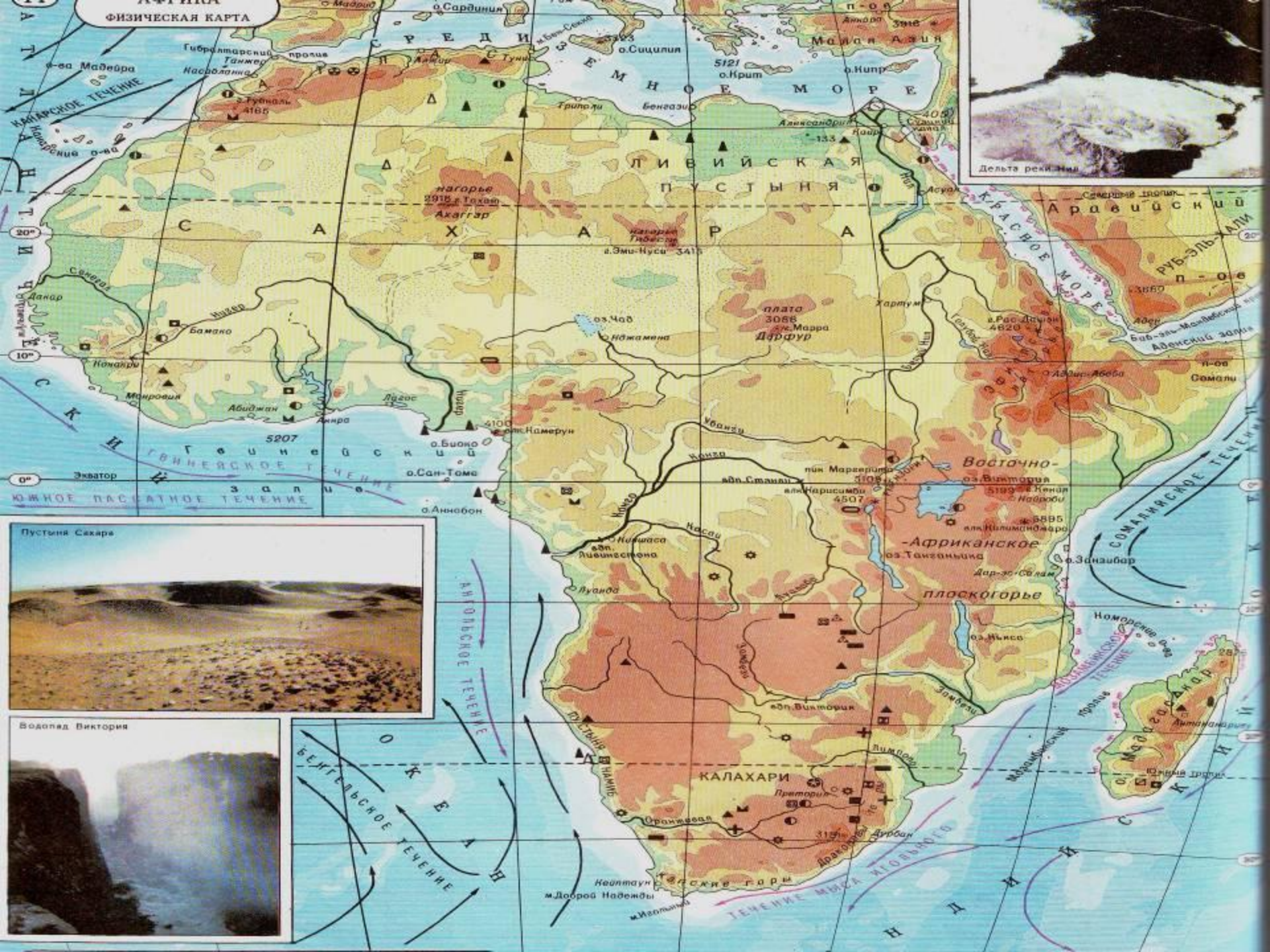

Самостоятельная работа:

Прочитайте текст учебника на с. 110-111 и заполните пропуски в предложениях:

1)Материк Африка большей частью расположен в _____ и _____ полушариях Земли.

2)Африка отделена от _____ Гибралтарским проливом и _____ каналом.

3)Территория материка Африка расположена в экваториальном, _____, тропических и _____ климатических поясах Северного и Южного полушарий.

ПРОВЕРИМ?

Самостоятельная работа:

1)Материк Африка большей частью расположен в <u>северном и восточном</u> полушариях Земли.

2)Африка отделена от <u>ЕВРАЗИИ</u> Гибралтарским проливом и <u>СУЭЦКИМ</u> каналом.

3)Территория материка Африка расположена в экваториальном, <u>субъэкваториальных</u>, тропических и <u>субтропических</u> климатических поясах Северного и Южного полушарий.

Игра «Руки, ноги, голова»

Команды	Названия объектов
Голова	Бен-Секка
Руки	Альмади- Рас-Хафун
Ноги	Игольный
Руки	Атлантический океан
	Индийский океан
Голова	Средиземное море
Ноги	Мадагаскар
Руки	Красное море
	Гвинейский залив
Голова	Гибралтарский пролив
	Суэцкий канал

Домашнее задание:

§24, приготовить сообщение об исследованиях Африки путешественниками.

Рефлексия

Подготовьте текст SMS-сообщения своим родителям или друзьям о впечатлениях, полученных на «экскурсии».