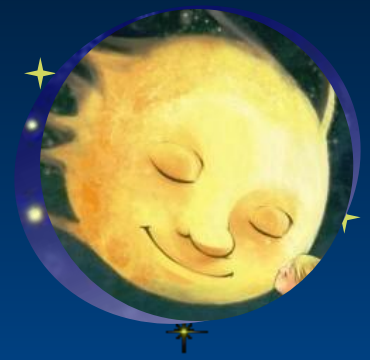

# ПОЧЕМУ ЛУНА БЫВАЕТ РАЗНОЙ?

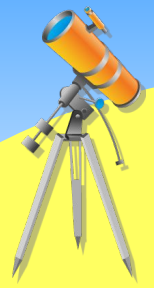

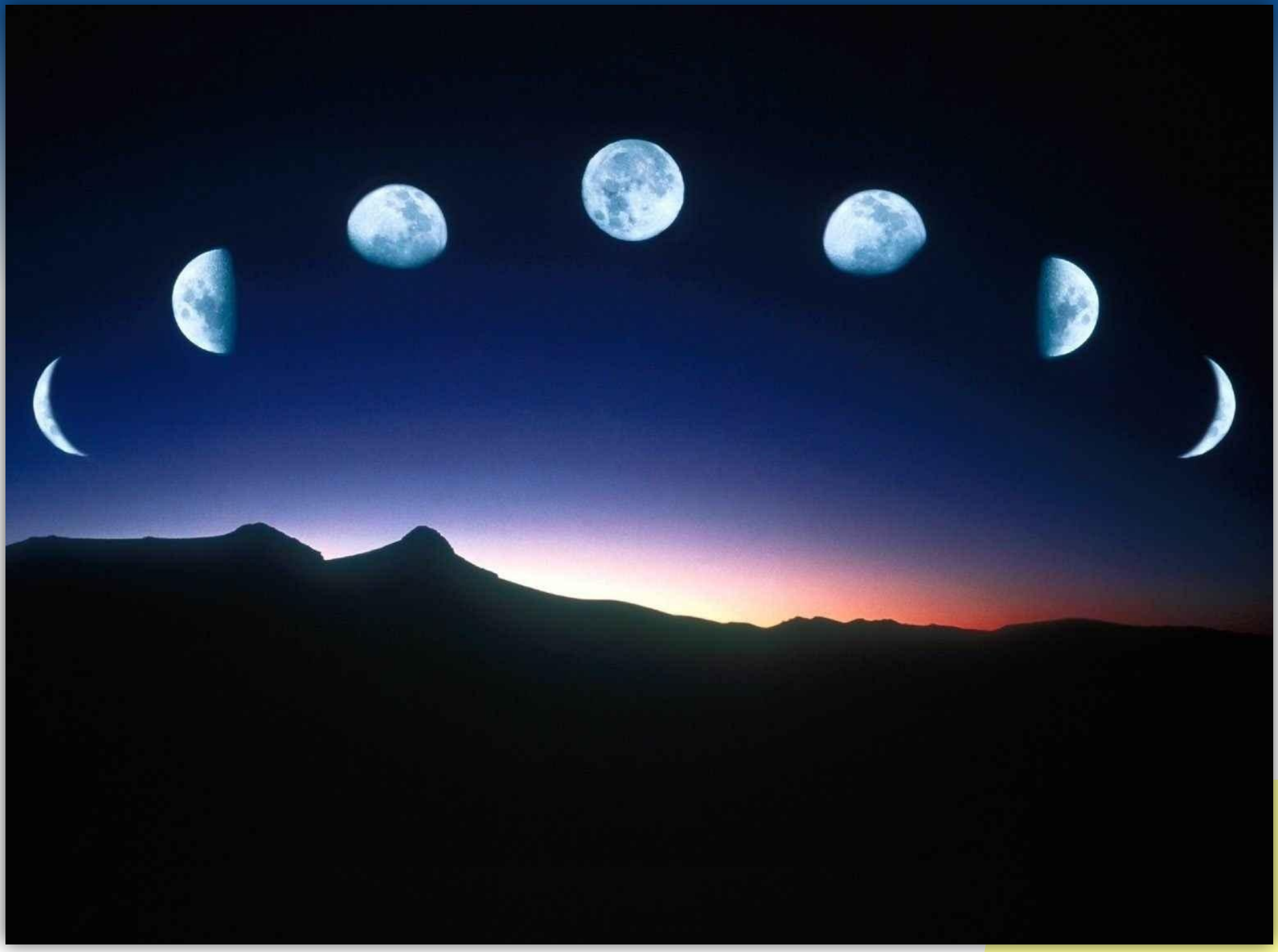

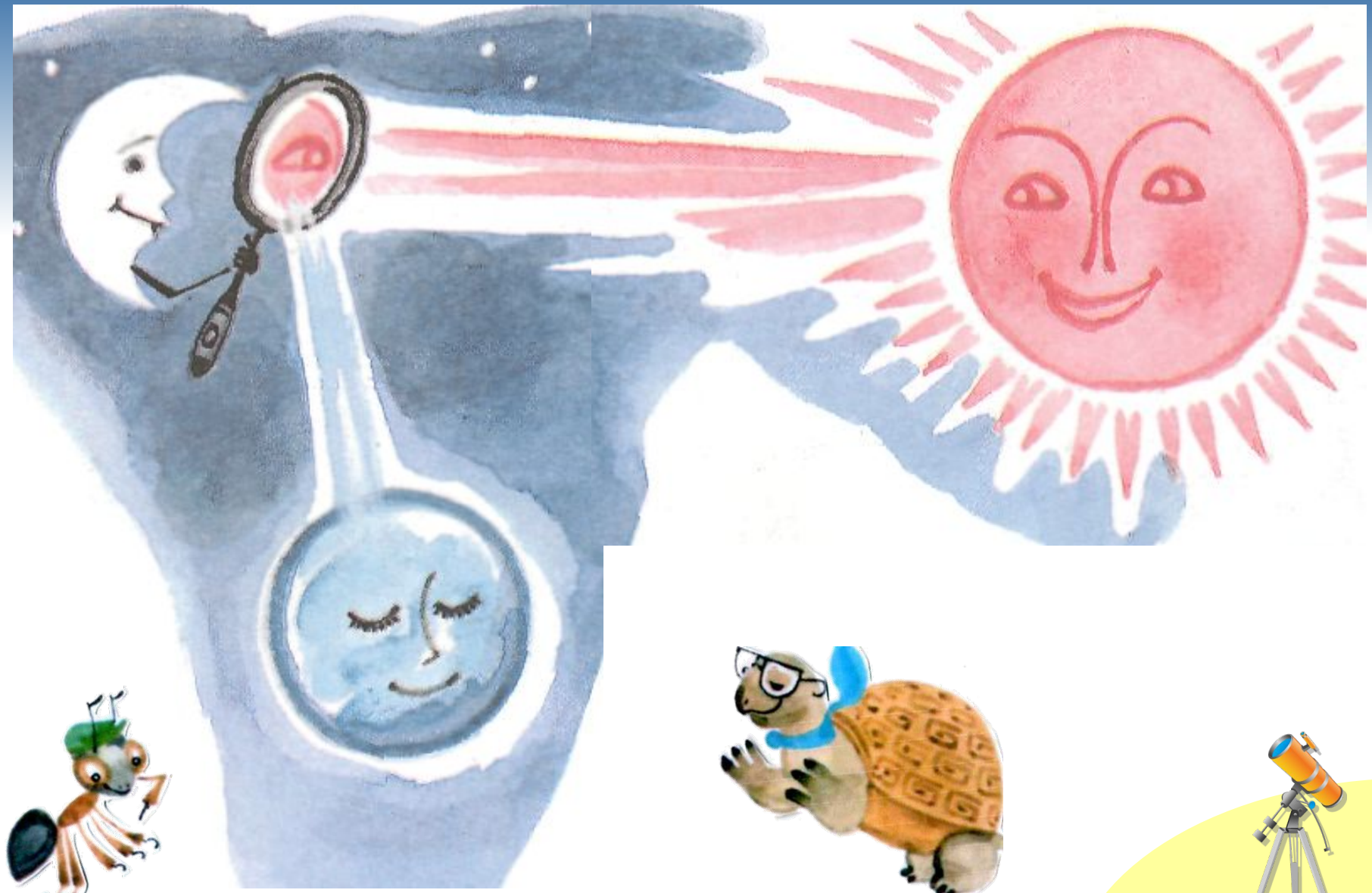

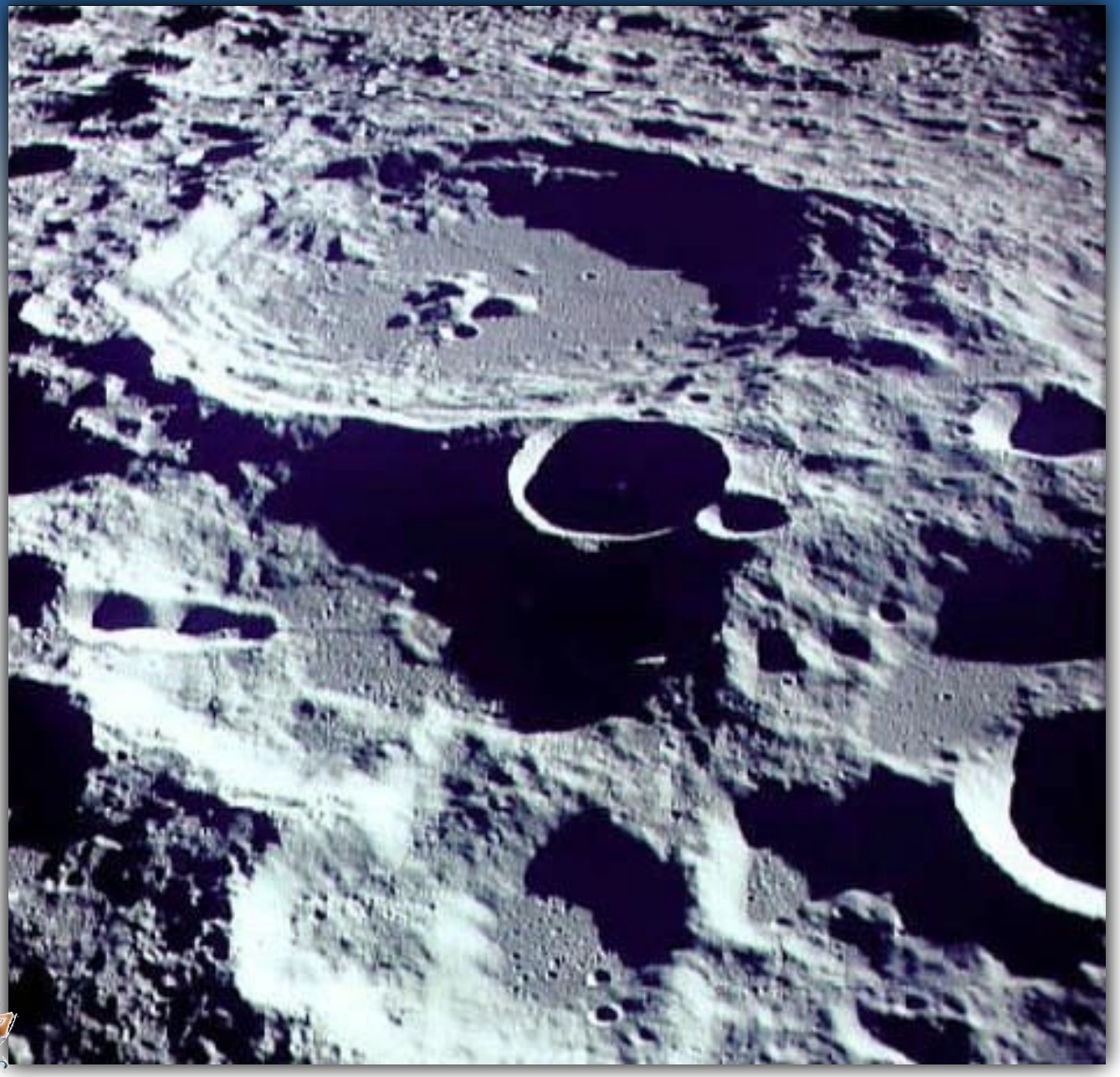

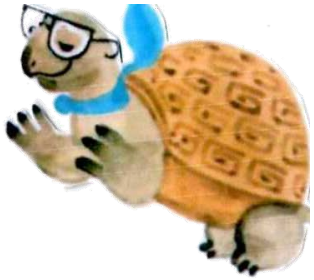

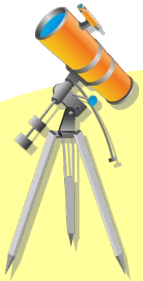

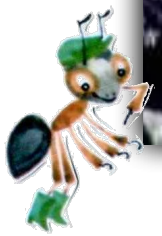

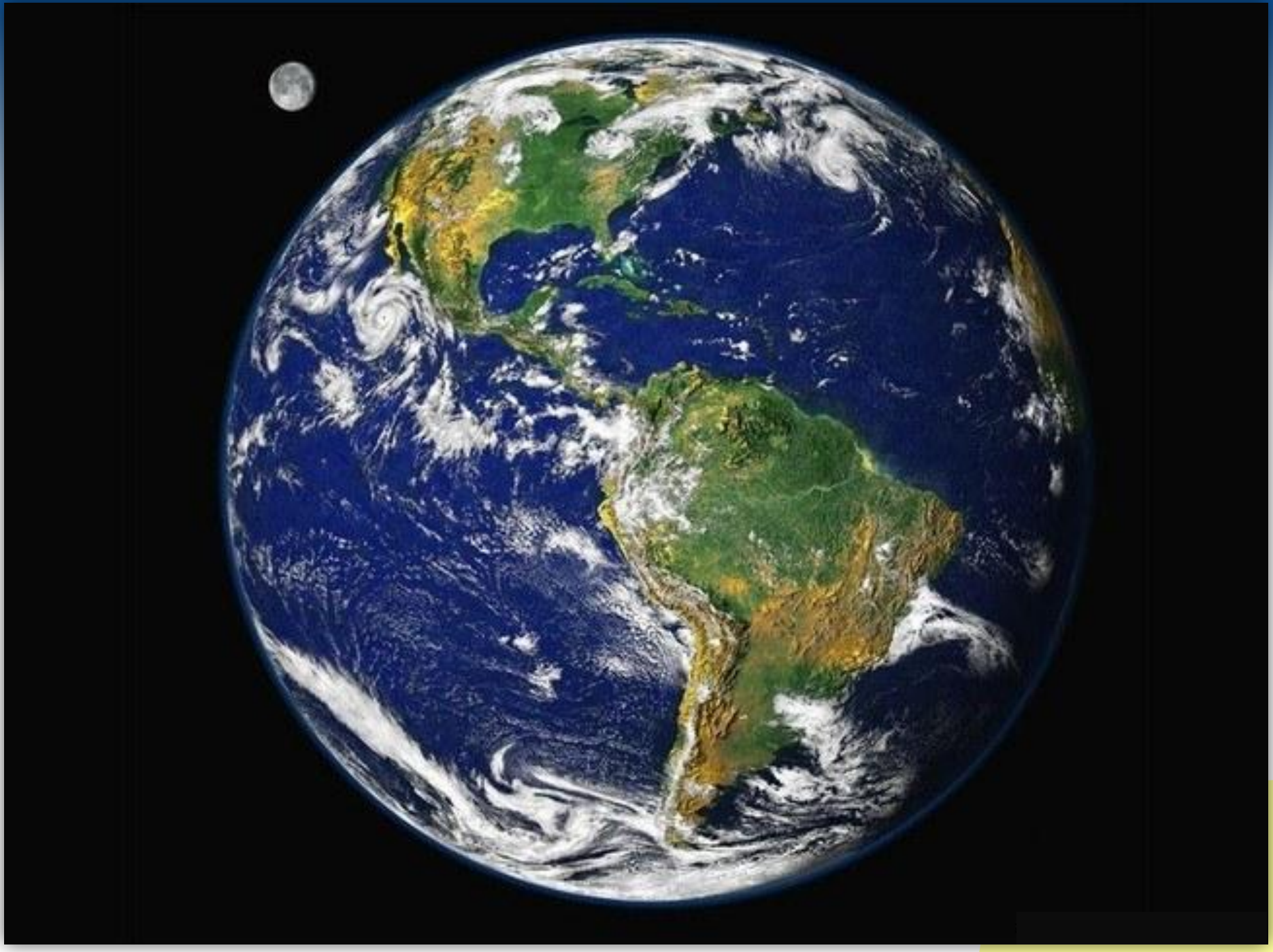

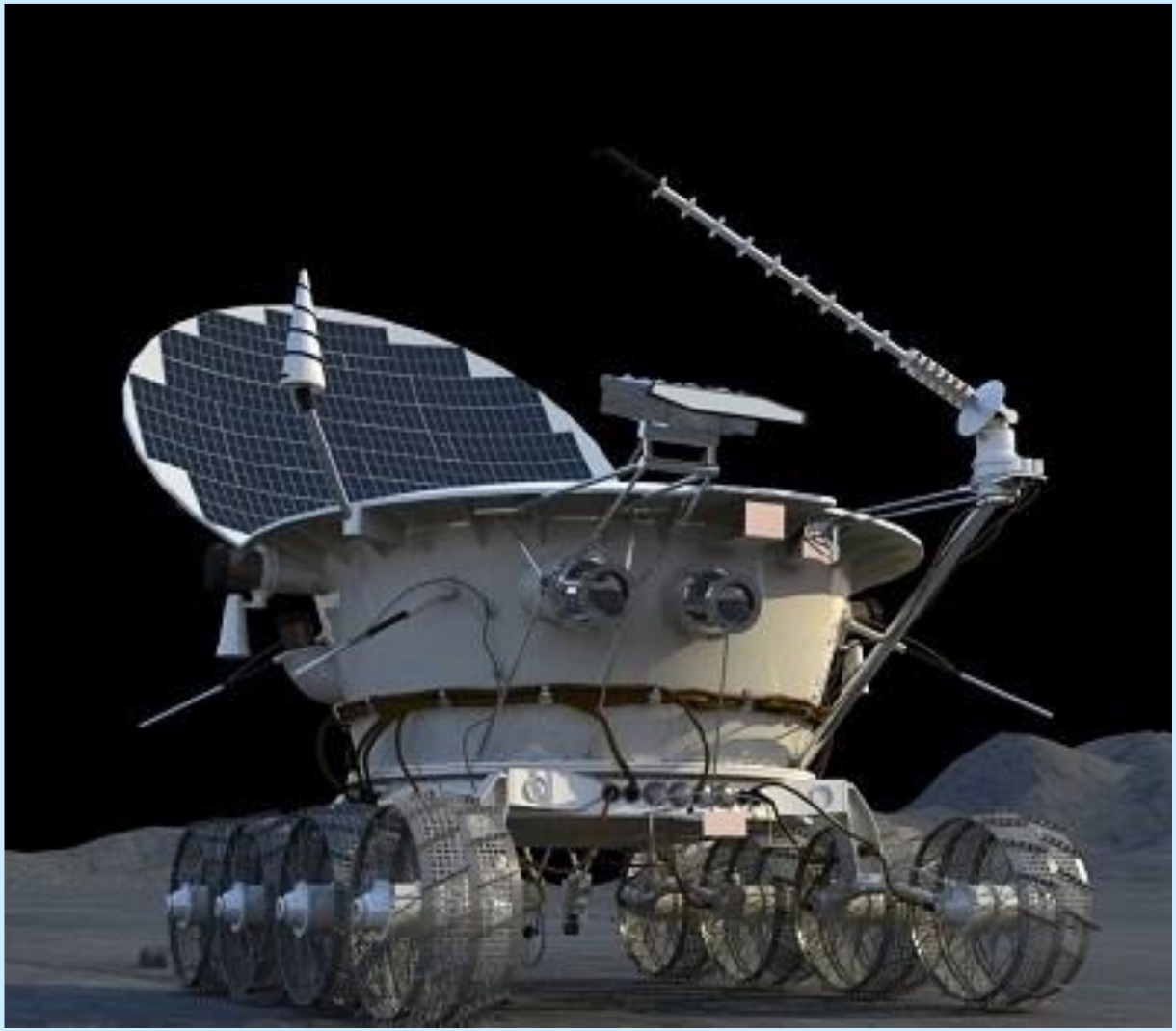

ВОКРУГ СОЛНЦА

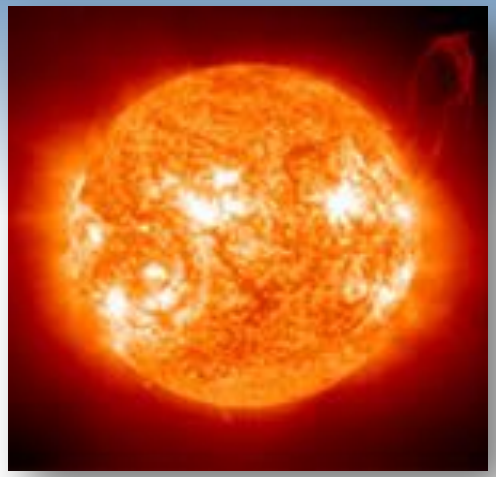

ВОКРУГ ЗЕМЛИ

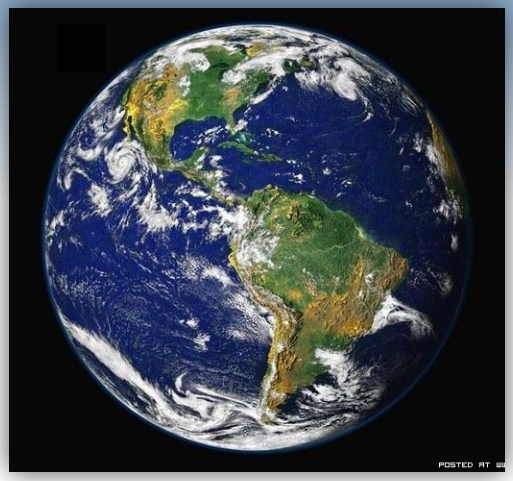

ВОКРУГ МАРСА

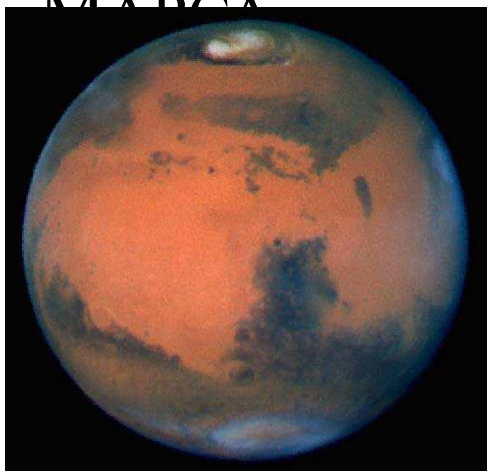

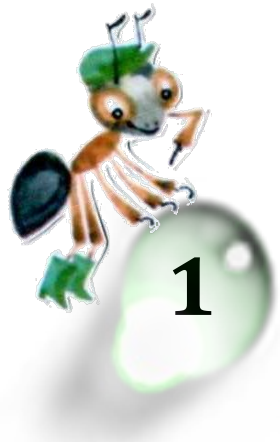



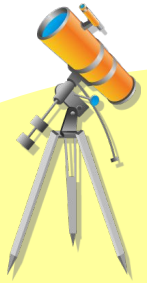

- Земля меньше Луны
- Земля больше Луны
- Земля и Луна одинаковые по размеру

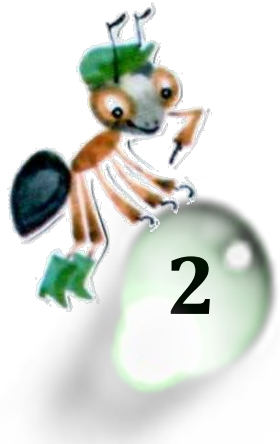


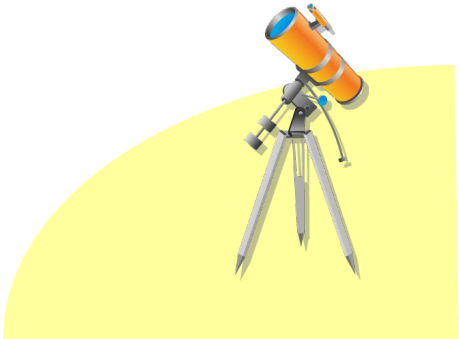

- Катя: «Это планета»
- Люда: « Это звезда»
- Саша: «Это спутник»

**Кто прав?**

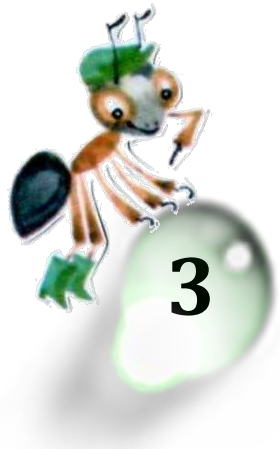


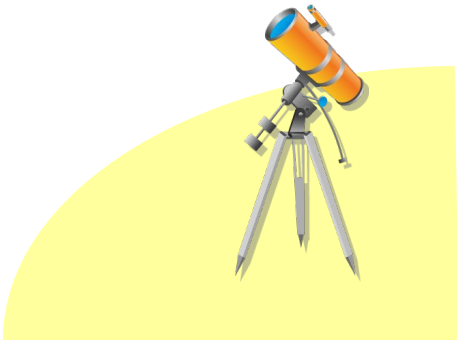

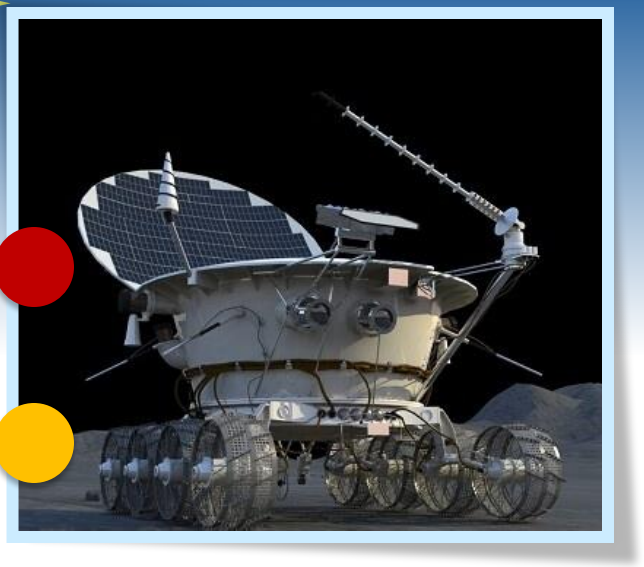

луноход

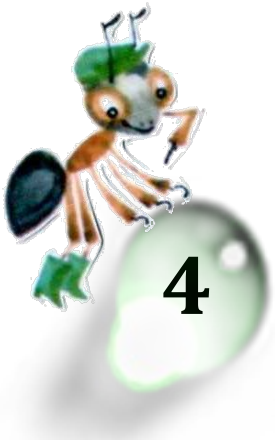


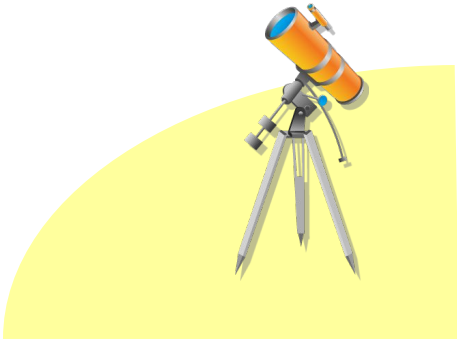

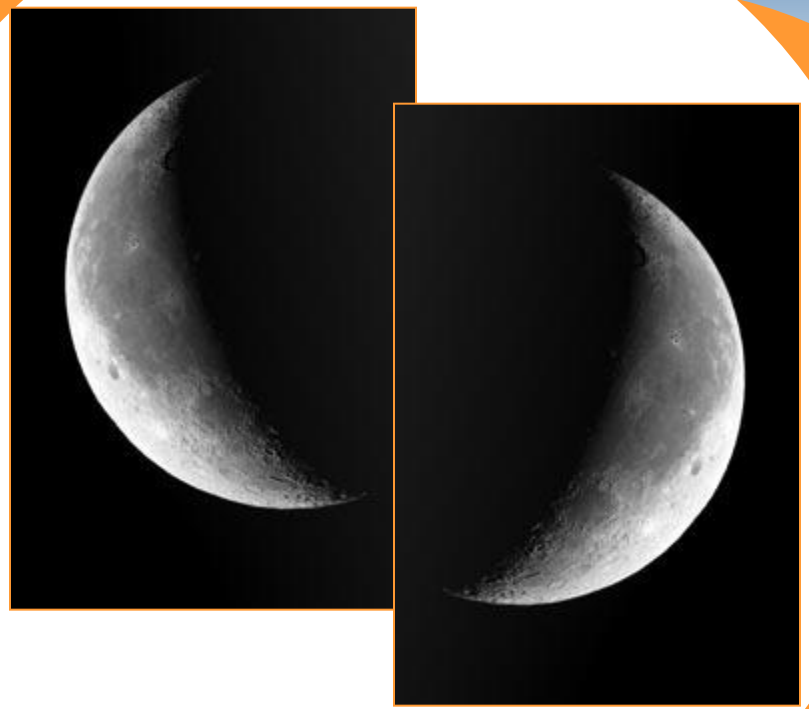

Определите, на каком из рисунков луна растёт, на каком – убывает

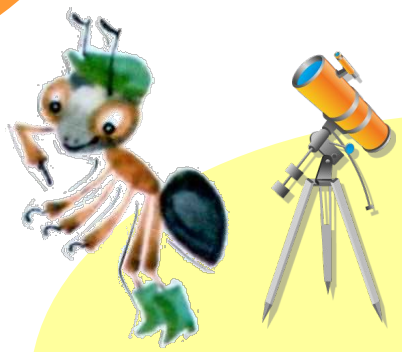