ПОДГОТОВКА К ВПР ПО ОКРУЖАЮЩЕМУ МИРУ
ТЕСТ №4

Презентацию подготовила учитель начальных классов
МБОУ «Майнский многопрофильный лицей»
Дёмина Ольга Владимировна

1.

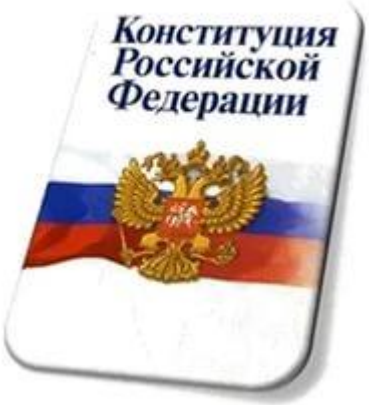

В каком году была принята действующая Конституция Российской Федерации?

Ответ: в 1993 году

2.

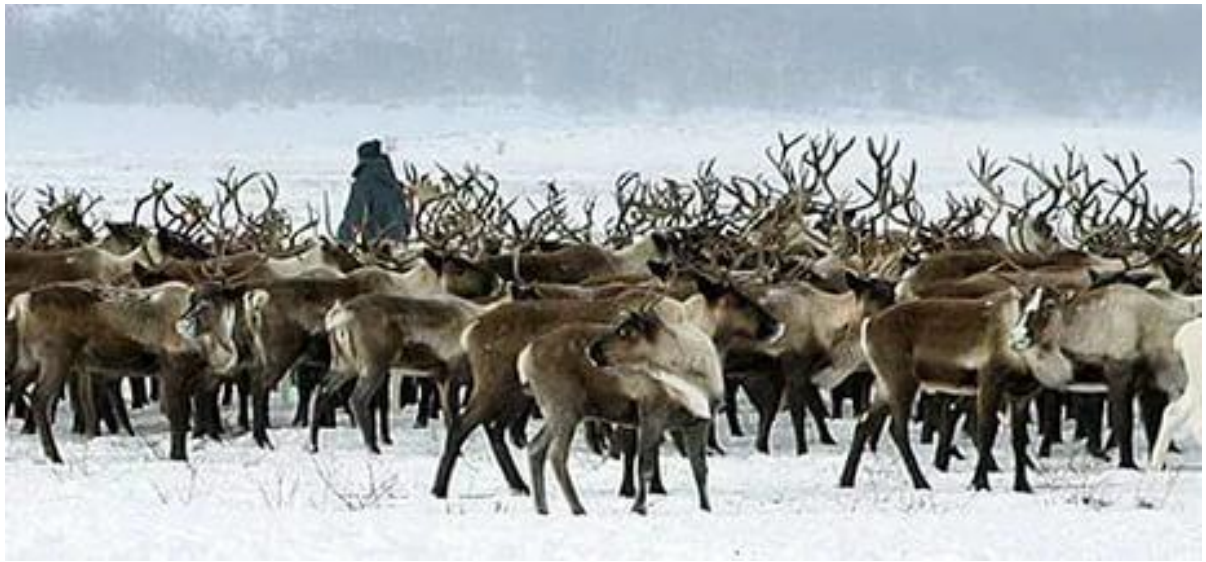

Какое основное занятие у эскимосов?

Ответ: оленеводство

3. Укажи в строке ответа номер неверного высказывания.

1)Для борьбы с польскими захватчиками в 1612 году в Москве было создано народное ополчение.
2)Турецкая крепость Измаил была взята русскими войсками под руководством Суворова в 1790 году.
3)В июне 1812 года французская армия вторглась в Россию.
4)Первая мировая война, в которую была вовлечена и Россия, началась в 1914 году.

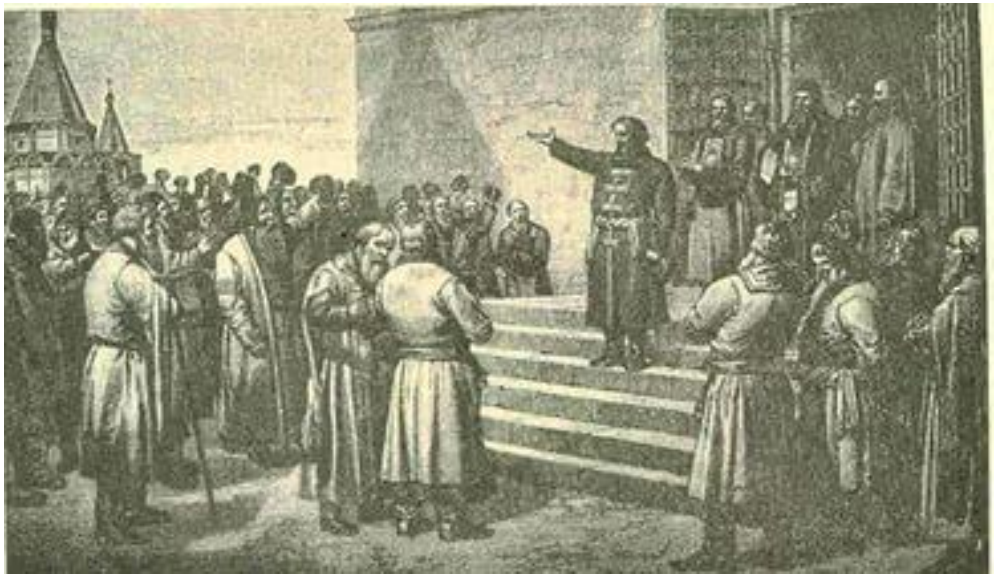

Верно ли, что для борьбы с польскими захватчиками в 1612 году в Москве было создано народное ополчение?

Ответ: высказывание неверное, так как народное ополчение для борьбы с польскими захватчиками было создано в 1612 году не в Москве, а в Нижнем Новгороде

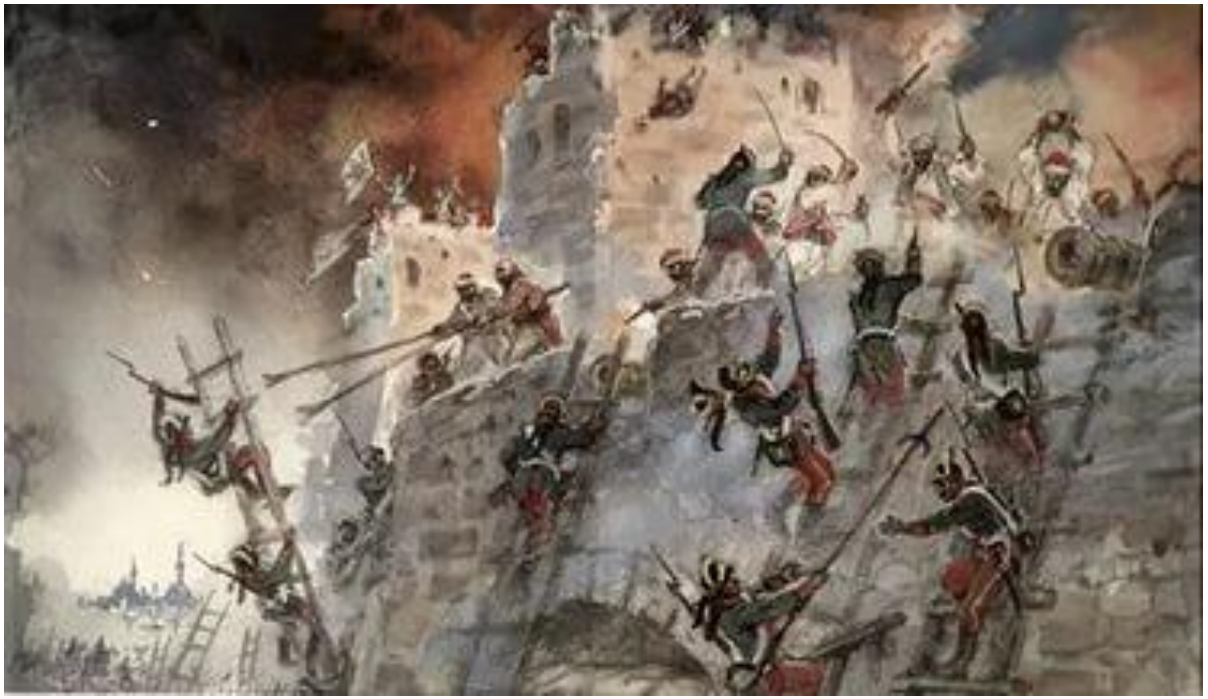

Верно ли, что турецкая крепость Измаил была взята русскими войсками под руководством Суворова в 1790 году?

Ответ: утверждение верное

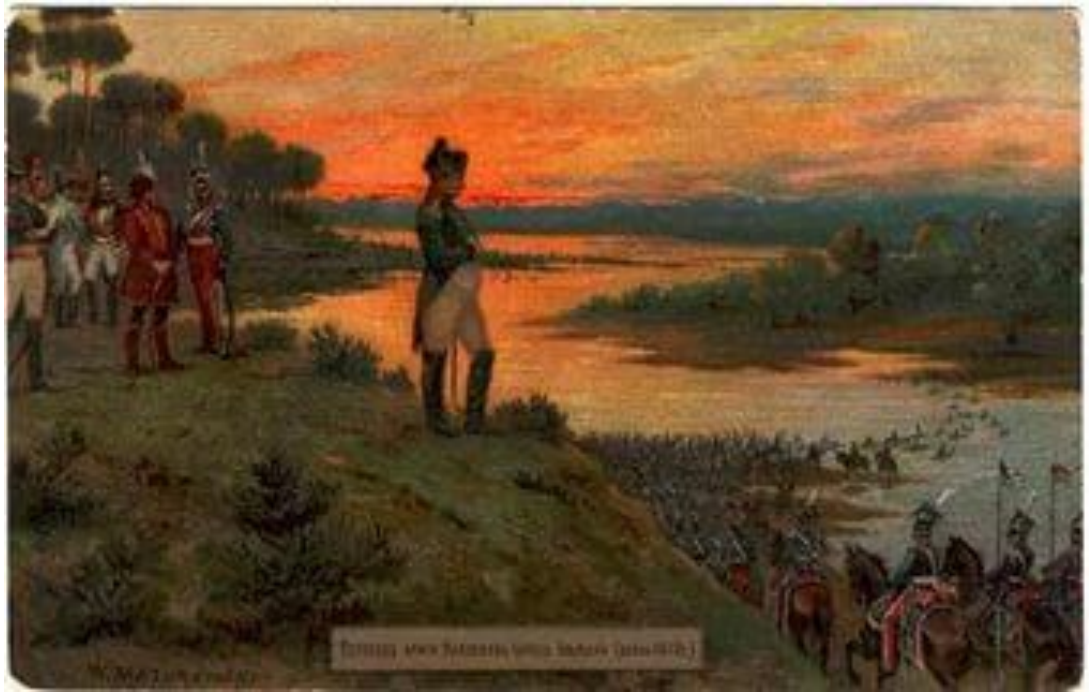

Верно ли, что в июне 1812 года французская армия вторглась в Россию?

Ответ: утверждение верное, французская армия вторглась в Россию 12 июня 1812 года

Верно ли, что Первая мировая война, в которую была вовлечена и Россия, началась в 1914 году?

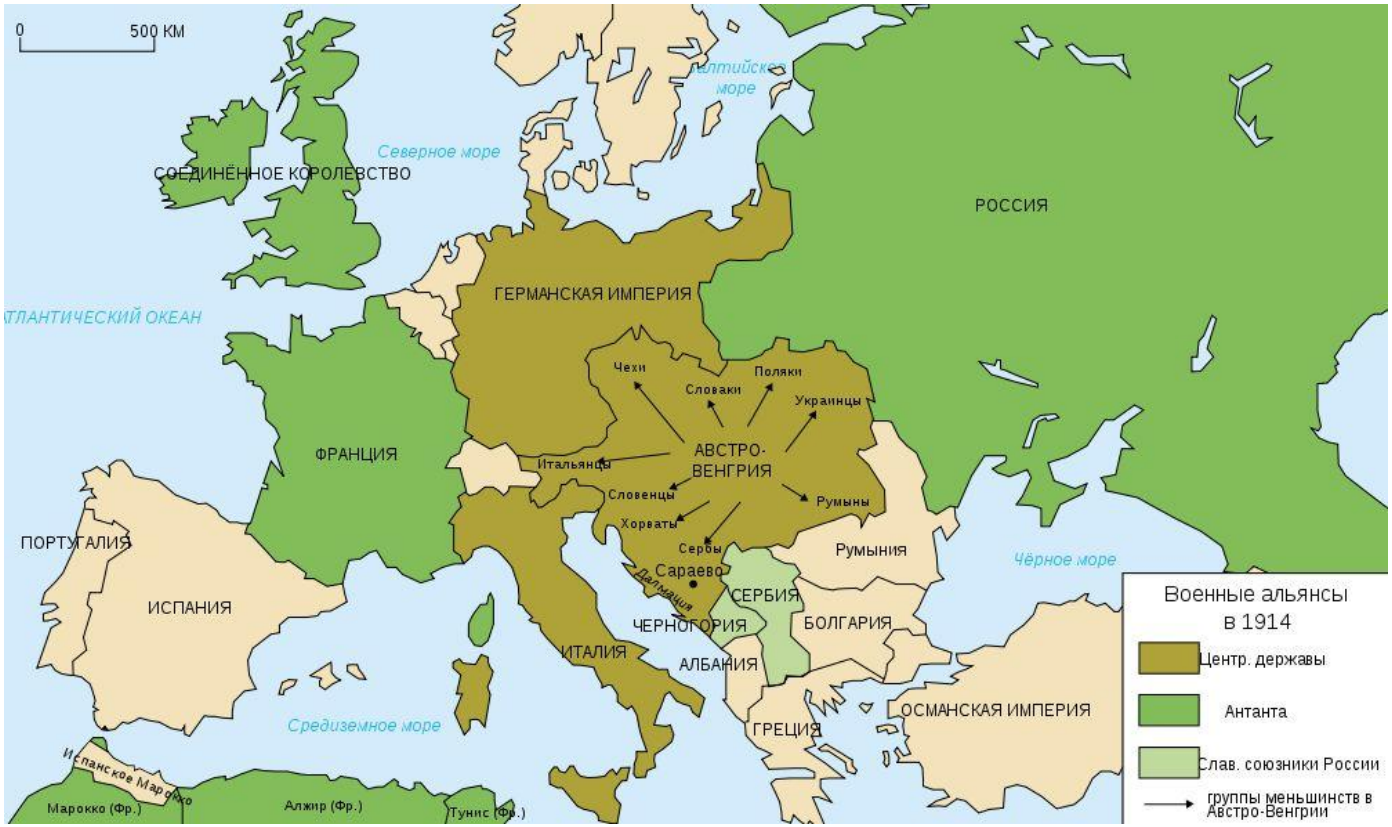

Ответ: утверждение верное Первая мировая война началась 28 июля 1914 года

4.

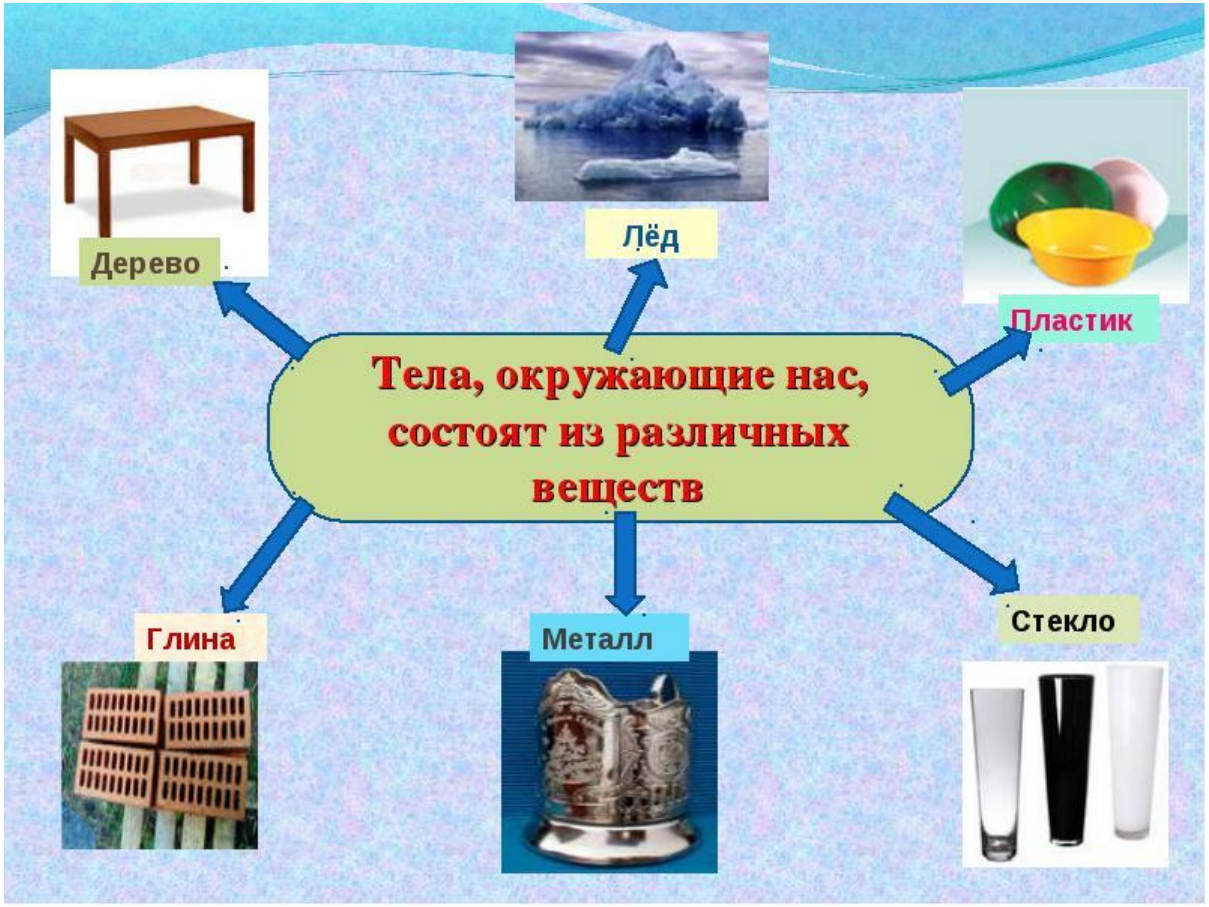

Вставь пропущенное слово.

Вещество - это то, из чего состоят все природные объекты и предметы.

5.

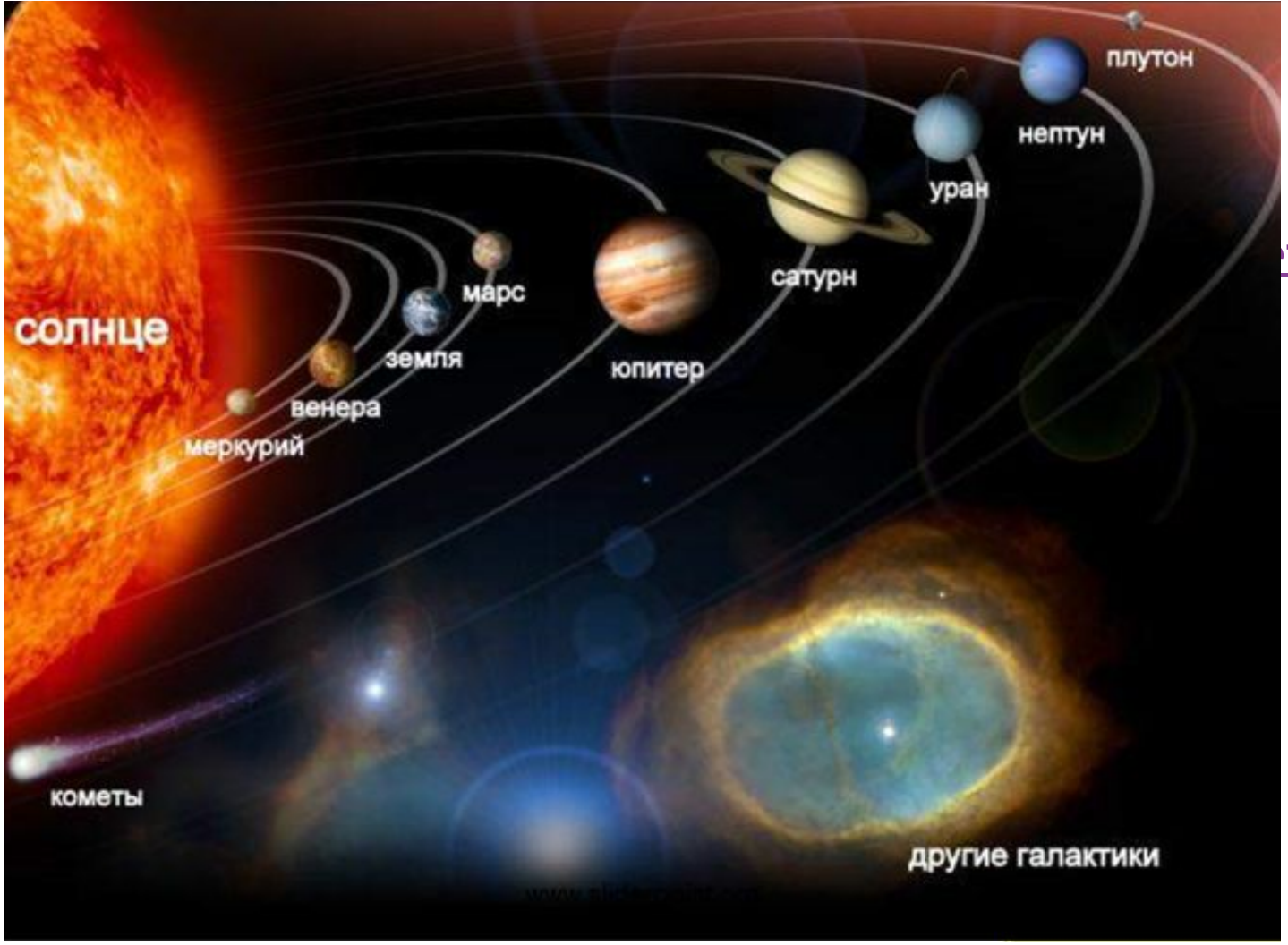

Запиши в строке ответа сначала название самой большой планеты Солнечной системы, затем самой маленькой.

ета

6.

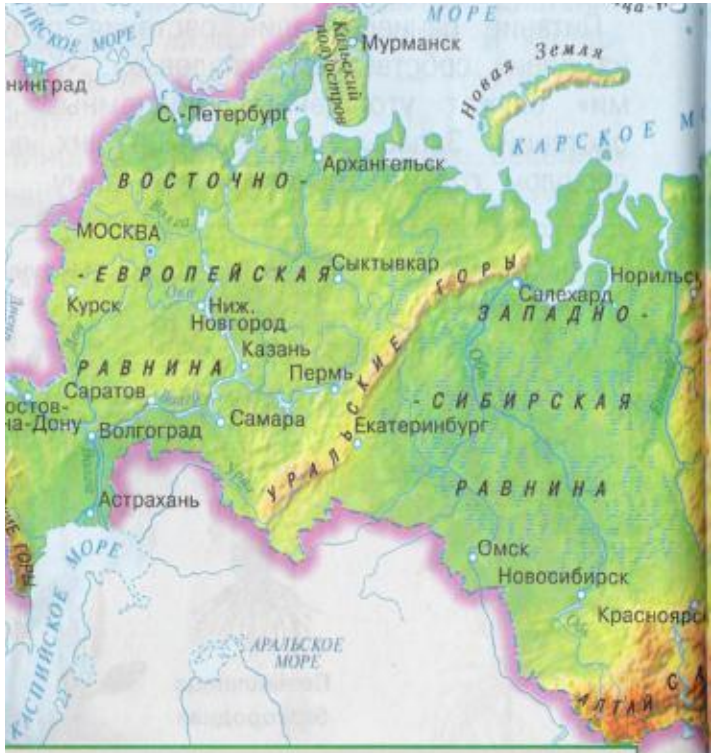

Где находится Западно – Сибирская равнина по отношению к столице нашего государства? Запиши ответ, указав сторону горизонта и название столицы.

Ответ: Западно – Сибирская равнина находится к востоку от Москвы.

север

запад

восток

юг

7. Запиши названия ещё двух животных, которые могли бы быть в конце такой цепи питания.

цапля

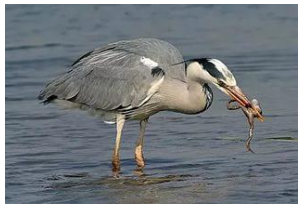

Личинки комаров → рыбы → выдра

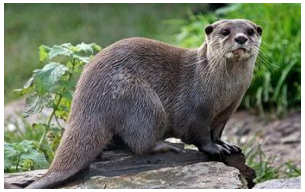

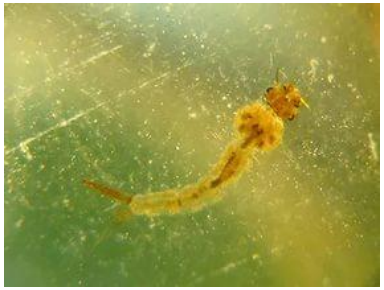

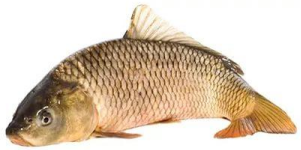

Щука (или другая хищная рыба)

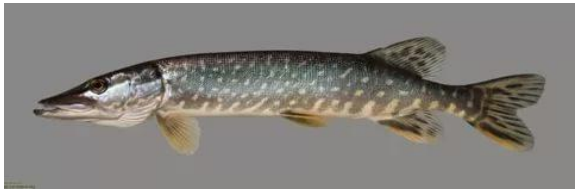

8.

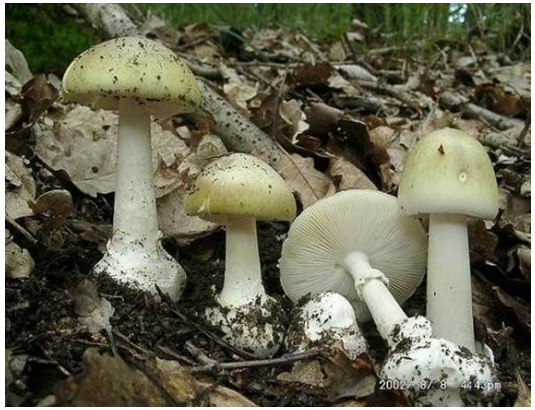

Узнай гриб по описанию. В строке ответа Запиши его название и название царства, к которому он относится.

Этот пластинчатый гриб – смертельно ядовитый. Выглядеть он может по – разному, но чаще всего шляпка у него зеленоватая, а ножка белая. Узнать его можно по плёнчатому кольцу в верхней части ножки и разорванному мешочку в нижней части.

Ответ: бледная поганка, царство грибов

9. Какие из перечисленных достопримечательностей находятся в Москве, а какие в Санкт – Петербурге? Запиши в таблицу соответствующие номера.

1)

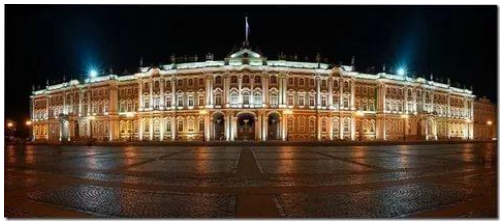

Зимний дворец

2)

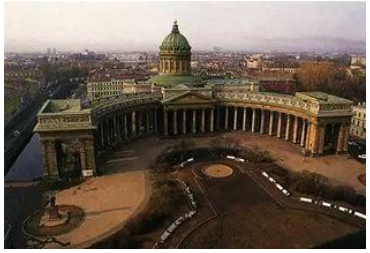

Казанский собор

3)

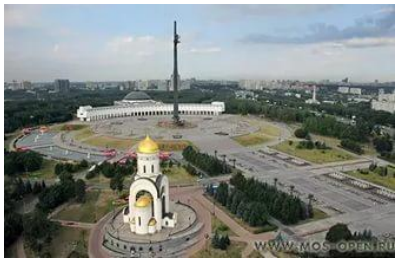

Поклонная гора

4)

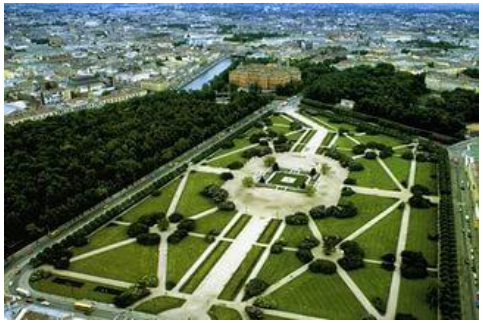

Марсово поле

5)

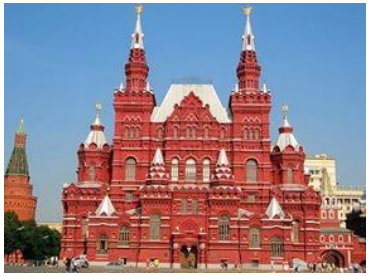

Государственный исторический музей

6)

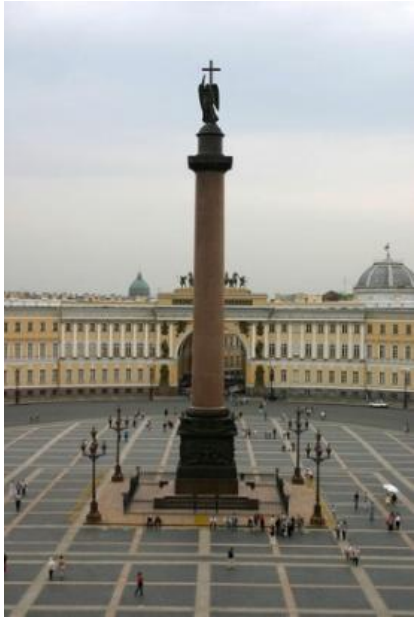

Александровская колонна

7)

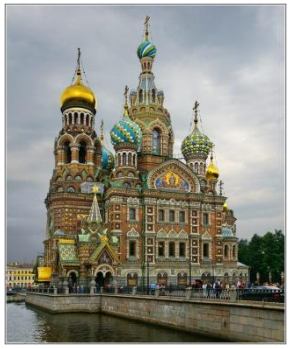

Спас на Крови

8)

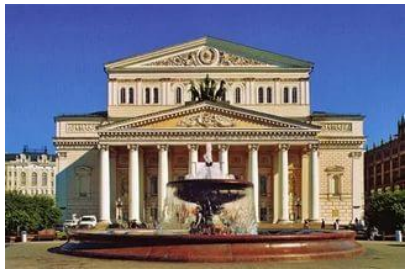

Большой театр

Ответ:

Москва	**3)Поклонная гора** 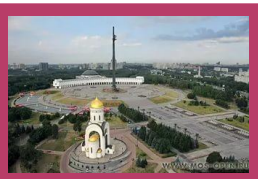 **5)Государственный исторический музей** 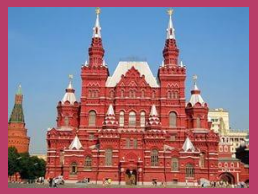 **8)Большой театр** 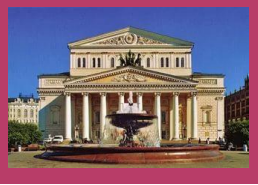
Санкт – Петербург	1)Зимний дворец 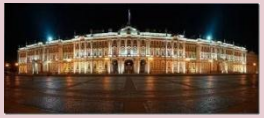 2)Казанский собор 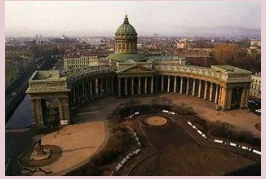 4)Марсово поле 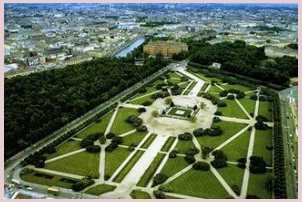 6)Александровская колонна 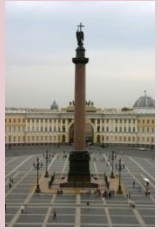 7)Спас на Крови 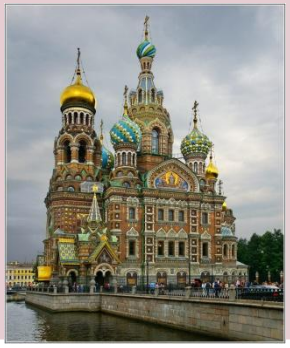

10.Рассмотри таблицу прогноза погоды.

	Пятница				Воскресенье			
	Утро	День	Вечер	Ночь	Утро	День	Вечер	Ночь
1	23	24	26	24	22	22	20	18
2	56	48	41	46	58	62	76	84
3	ЮЗ	Ю	Ю	ЮВ	В	В	В	В

1 — Температура, °С.

2 — влажность воздуха, %.

3 — направление ветра.

Заполни таблицу

1	Когда температура воздуха была самой низкой?	Ночью в воскресенье
2	Когда температура воздуха была самой высокой?	Вечером в пятницу
3	К воскресенью погода улучшилась или ухудшилась?	Ухудшилась
4	Когда влажность воздуха была самой низкой?	Вечером в пятницу
5	В какой день направление ветра не менялось?	В воскресенье
6	Нужно ли в пятницу вечером брать на улицу зонт?	Нет
7	Нужно ли в воскресенье брать зонт, если утром уезжаешь, а возвращаешься вечером?	Да
8	В какое время года бывает такая погода в средней полосе России?	Летом

11.

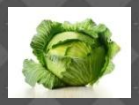

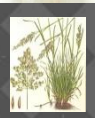

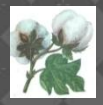

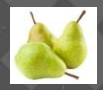

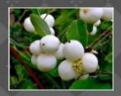

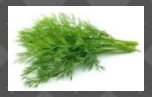

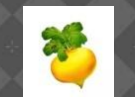

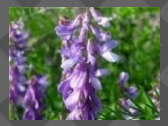

Определи, съедобное растение для человека или нет. Поставь знак «+» или «-». Соотнеси названия растений с теми его частями, которые человек употребляет в пищу. Заполни таблицу.

Растение	Съедобное	Несъедобное	Часть растения, употребляемая в пищу
капуста	+		листья
мятлик		-	
хлопчатник		-	
груша	+		плоды
снежноягодник		-	
укроп	+		Стебли, листья, семена
репа	+		корень
картофель	+		клубень
мышиный горошек		-	

12. В специализированных магазинах предлагают на продажу грибницы, выращенные в лабораторных условиях на основе натурального материала. Используя их как посадочный материал, можно получить урожай рыжиков, лисичек, маслят и даже белых грибов. Однако производители рекомендуют вносить грибницу в грунт вместе с другими растениями. Объясни, с какими растениями и почему.

Ответ:

Некоторые грибы тесно связаны с деревьями

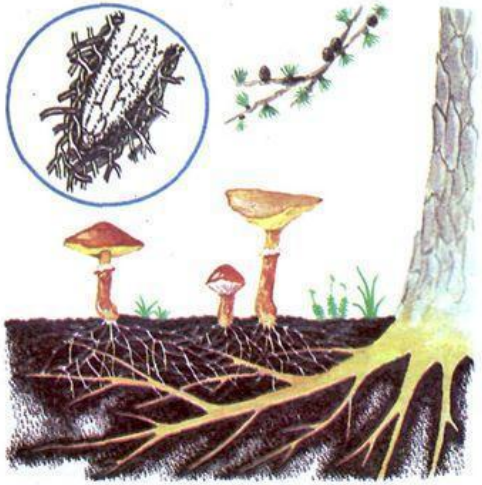

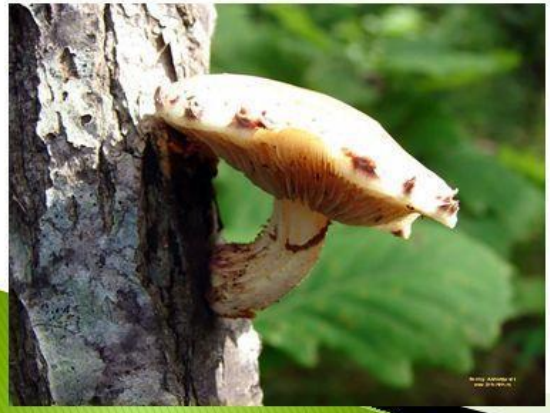

Многие грибы тесно связаны с деревьями. Нити грибницы срастаются с корнями деревьев и помогают им всасывать из почвы воду и соли. Взамен грибы получают от растений те питательные вещества, которые растения производят на свету. Так грибы и деревья помогают друг другу.