Путешествие к Инфознайке

Подготовила:
Игумнова Ирина Анатольевна,
учитель начальных классов первой категории
МОУ СОШ с. Маккавеево
стаж работы 20 лет

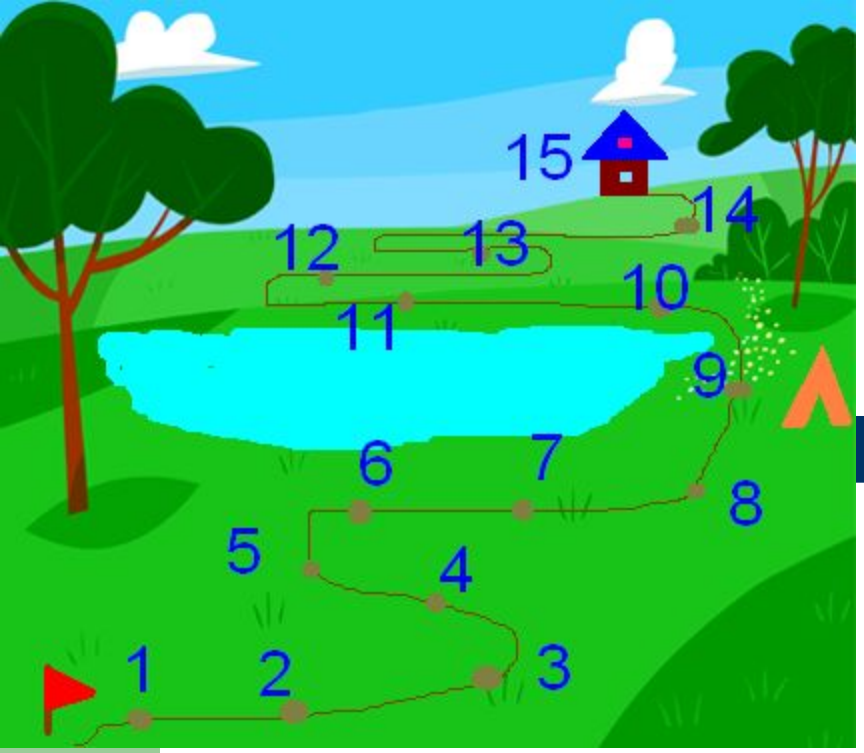

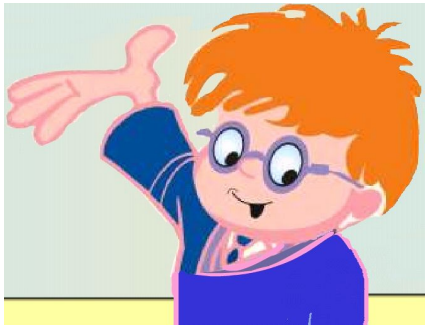

1 ход.

1.

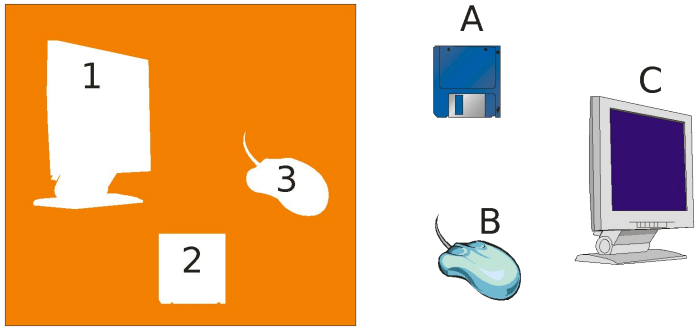

На столе есть места для трех предметов, установи правильное соответствие между местами и самими предметами.

1.2-C; 1-A; 3-B
2.3-C; 2-A; 1-B
3.1-C; 2-A; 3-B
4.1-C; 3-A; 2-B

1 ход.

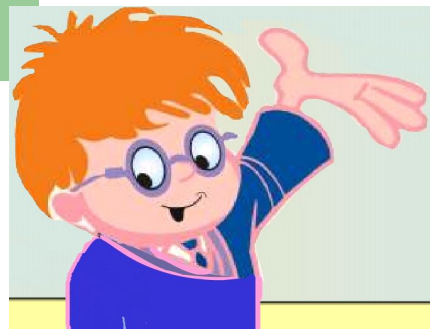

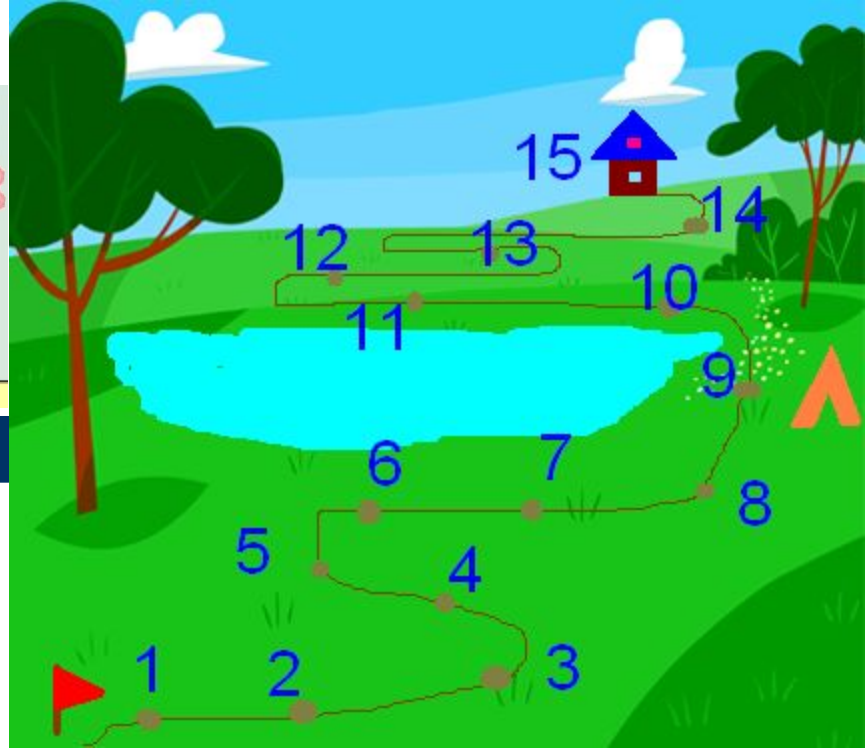

2.

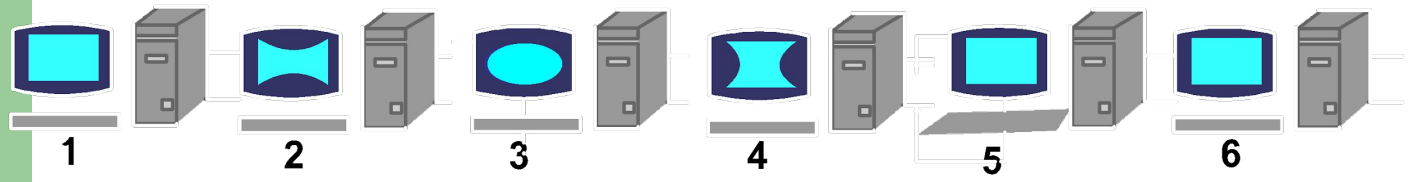

Рассмотри нарисованные компьютеры и найди два одинаковых.

1) 2 и 4;
2) 1 и 5;
3) 1 и 6;
4) 5 и 6.

2 хода.

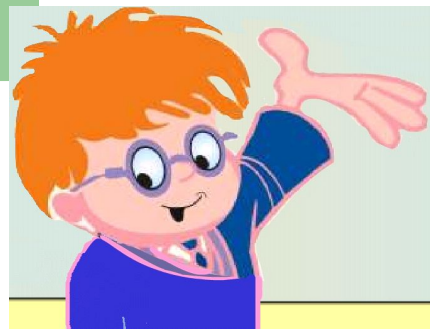

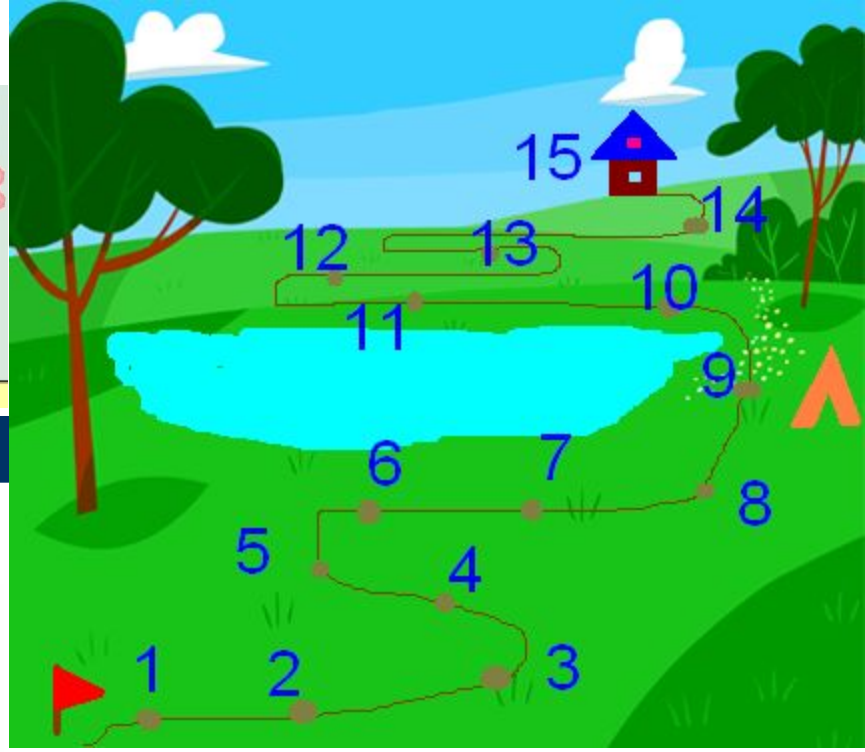

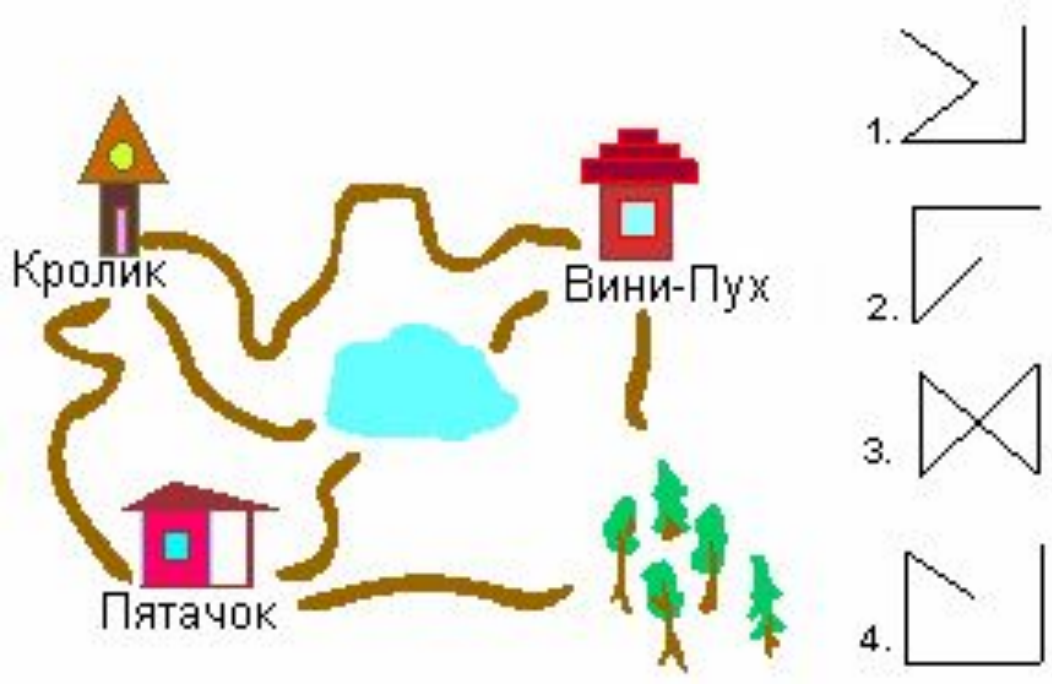

3. Вини-Пух, прогуливаясь через лес, зашел к Пятачку. Затем они вместе пошли к Кролику, и потом втроем отправились к озеру. Какой граф отображает маршрут друзей?

2 хода.

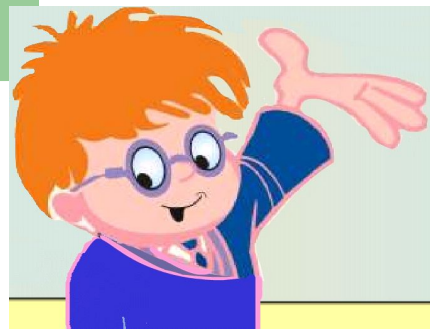

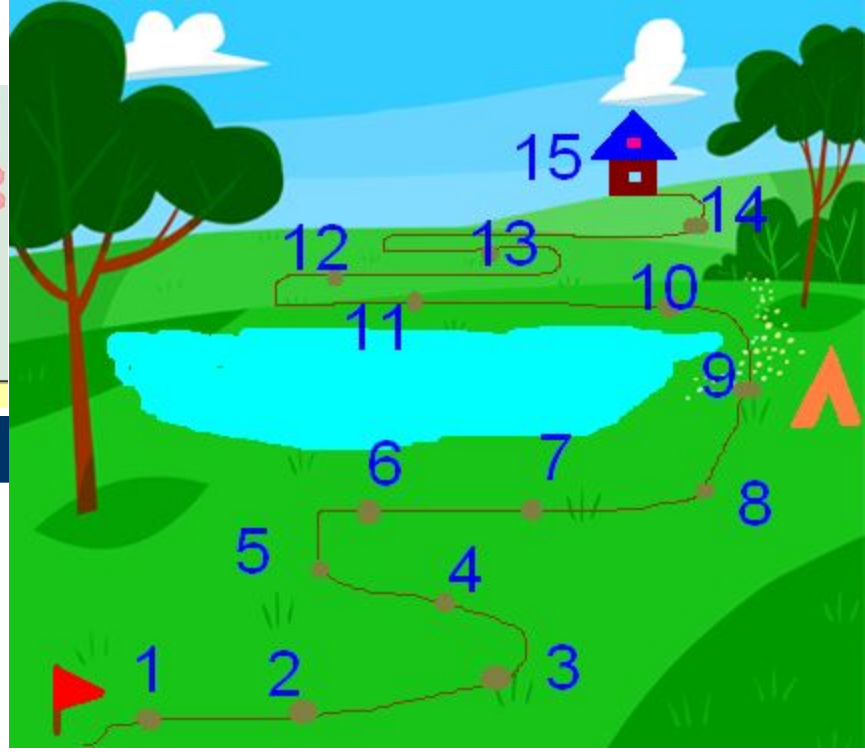

4. По алгоритму из стрелок воспроизведи рисунок.
Что у тебя получилось?

Алгоритм

↓ ↓ → → ↑ ↑ ← ↓

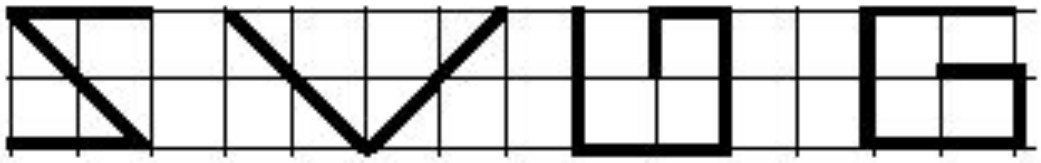

1 2 3 4

2 хода.

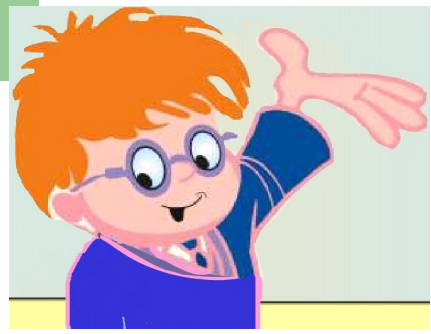

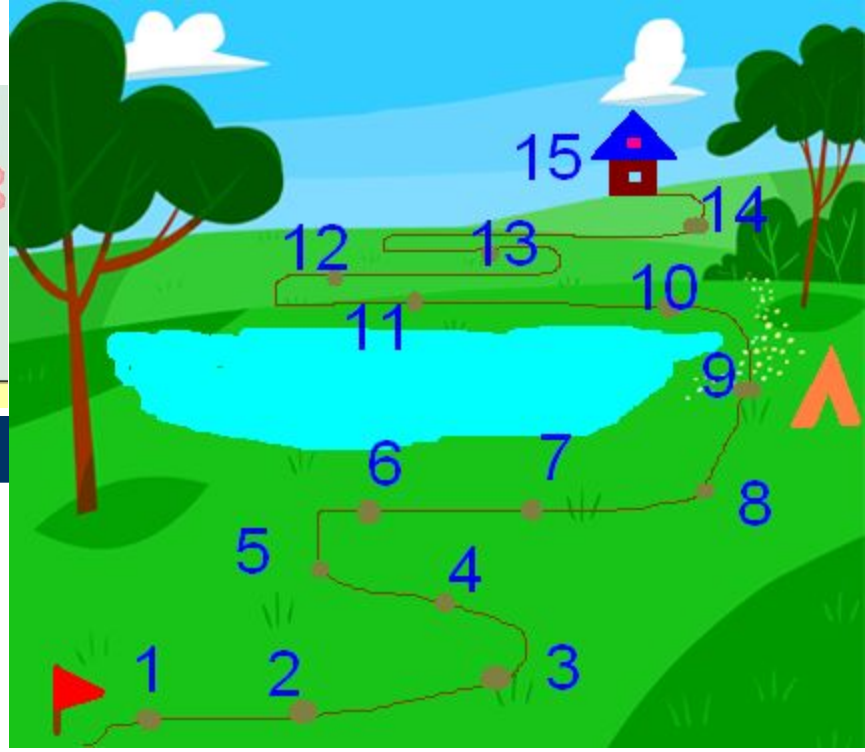

5. В сказке В. Ф. Одоевского «Городок в табакерке» работой музыкальной шкатулки управляет Пружина. Какое устройство управляет работой компьютера?

1) память; 2) процессор;
3) монитор; 4) клавиатура.

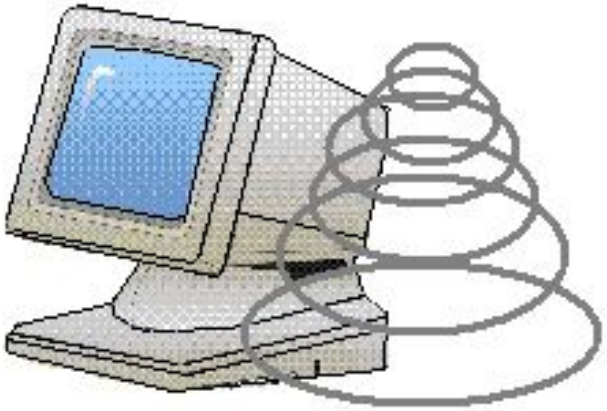

2 хода.

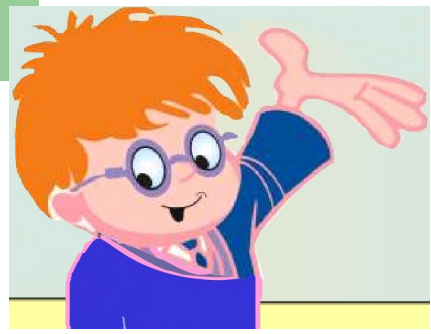

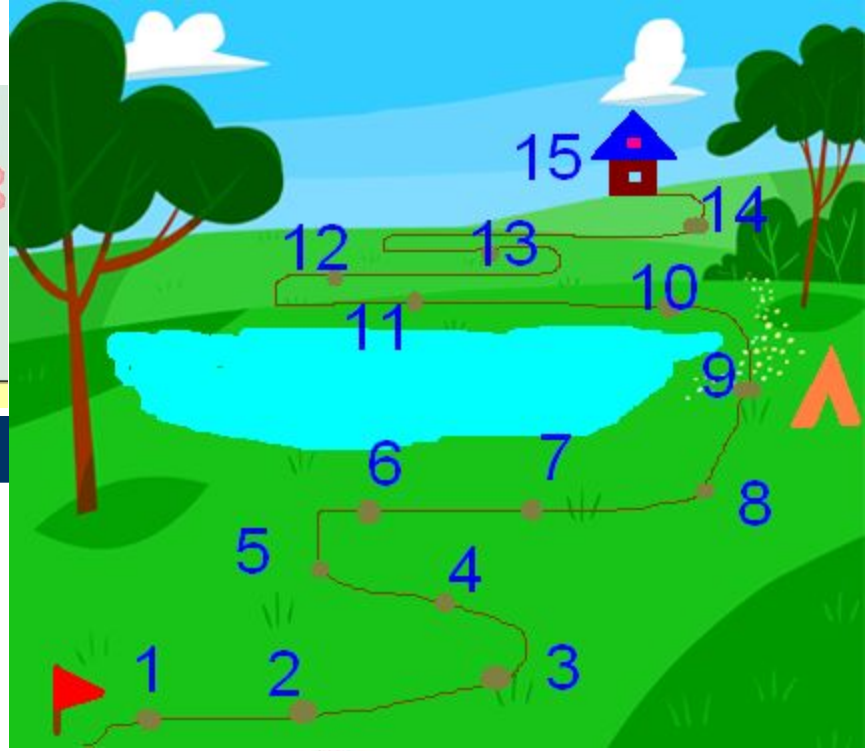

6. У Буратино были друзья: папа Карло, Пьеро, Артемон, Мальвина, и враги: Карабас Барабас, Дуремар, лиса Алиса и кот Базилио. Выбери соотношение множеств, которое верно описывает отношения между друзьями и врагами Буратино.

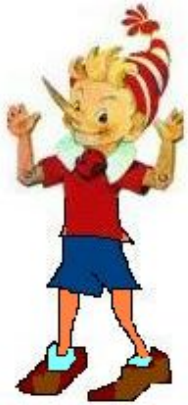

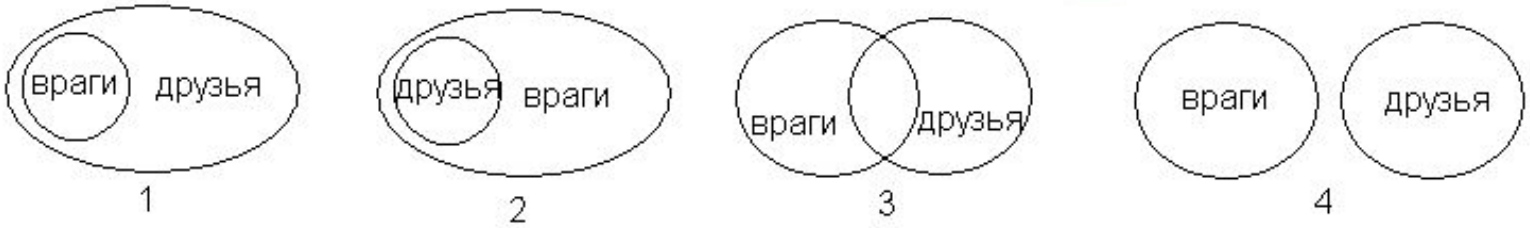

2 хода.

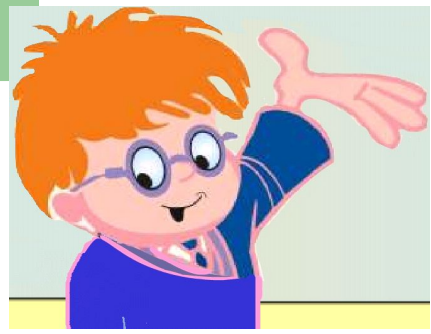

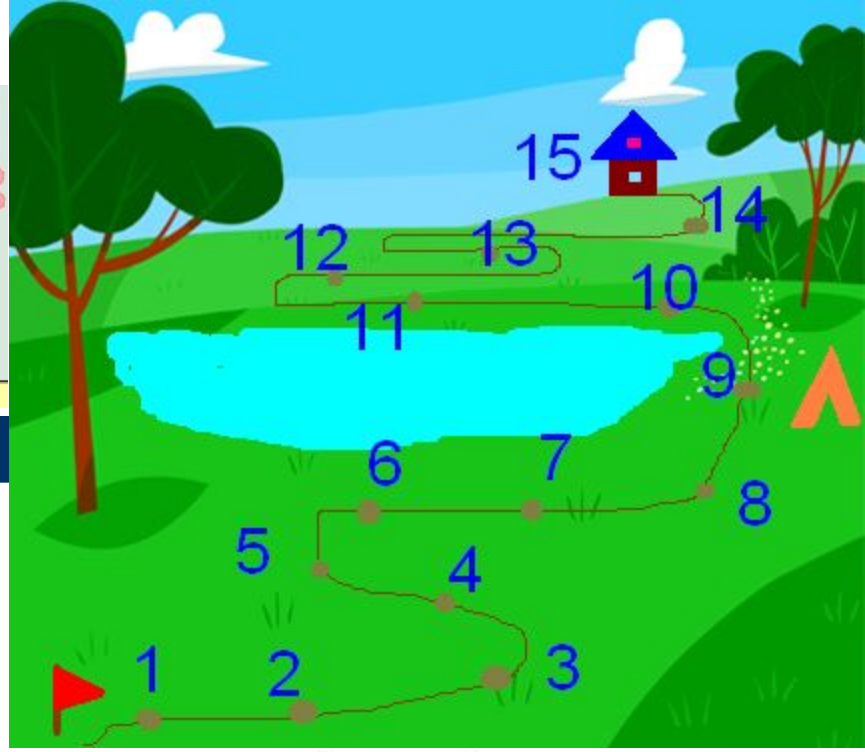

7.

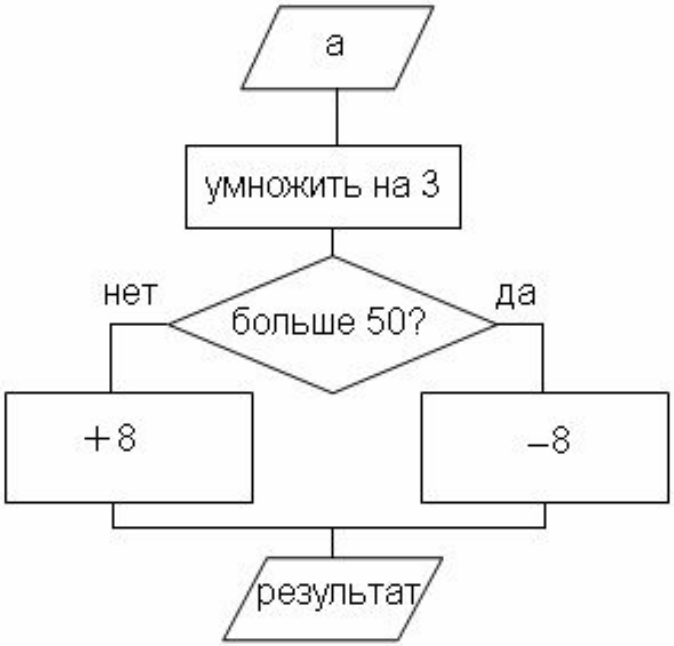

Вычислительная машина считает по алгоритму, изображенному в виде блок-схемы. Если а=17, чему будет равен результат?

1) 59; 2) 43;
3) 25; 4) 9.

2 хода.

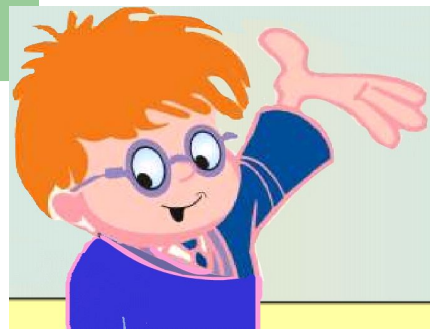

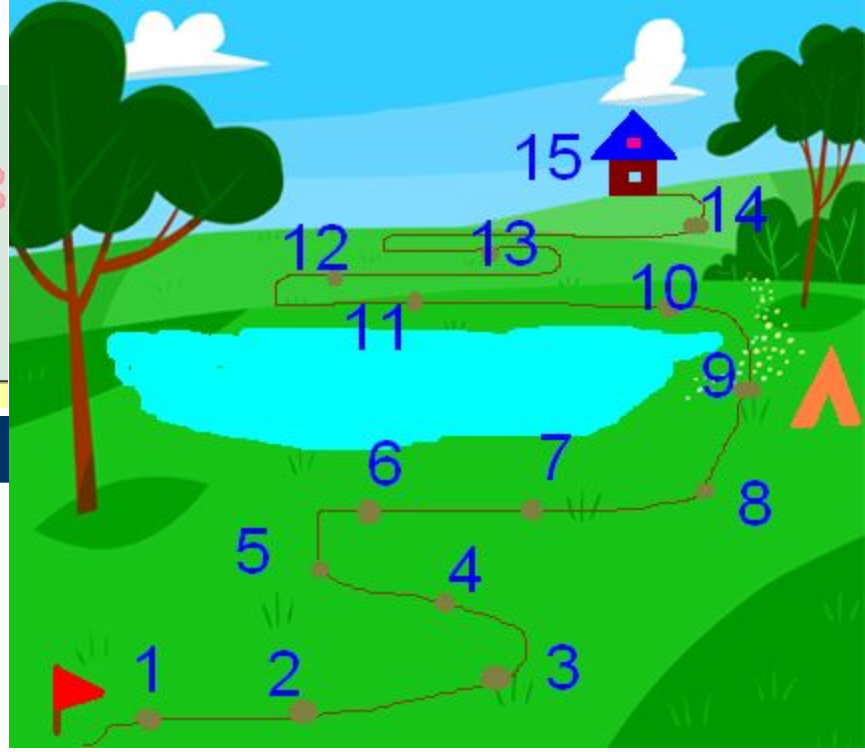

8. О каком из следующих материальных или информационных объектов нельзя сказать, что это модель Солнца?

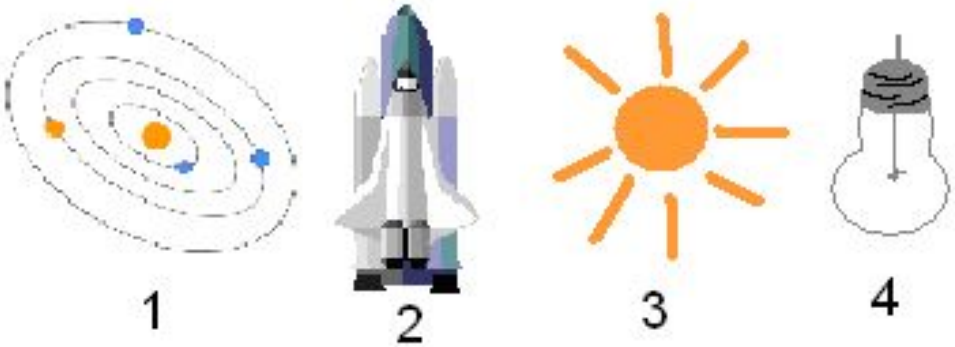

2 хода.

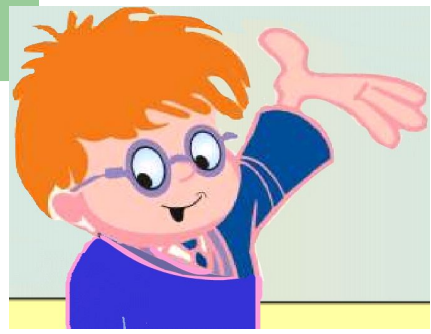

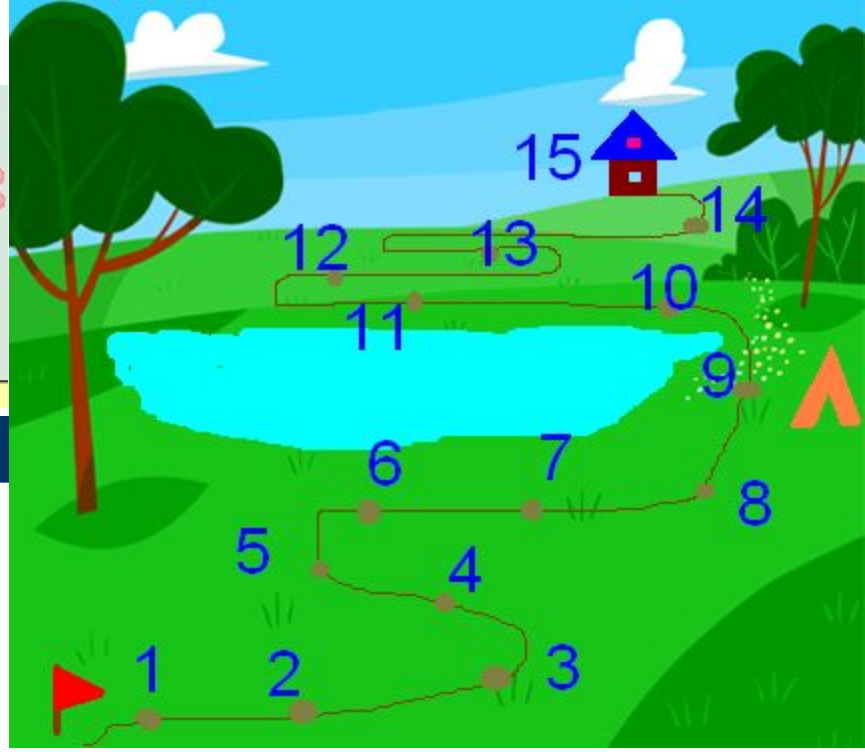

9. Кого из приведенных ниже живых существ или материальных объектов нельзя назвать Исполнителем?

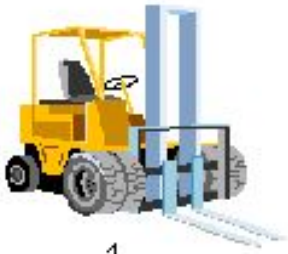

1

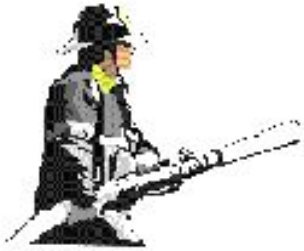

2

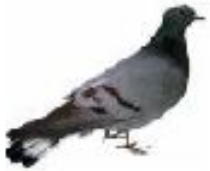

3

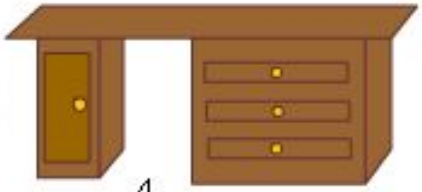

4

2 хода.

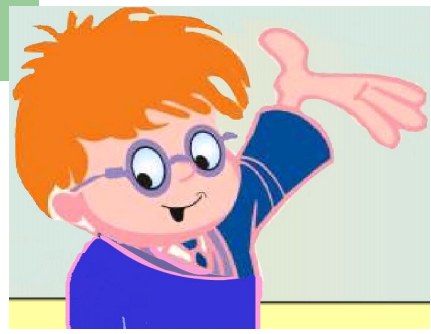

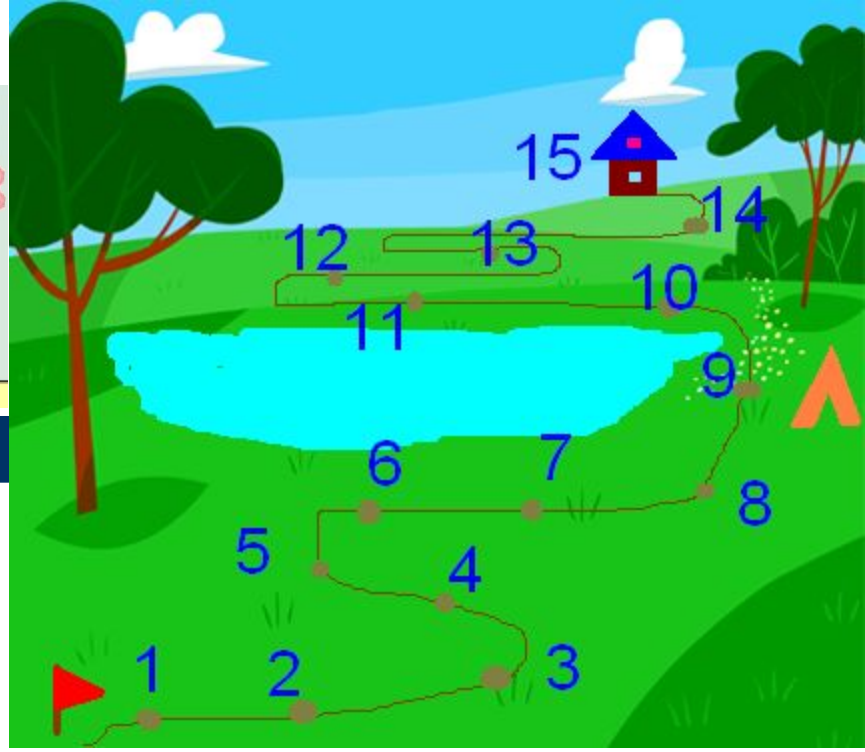

10. В множество «Города России» был неправильно записан один объект. Найди его.

1) Новосибирск; 2) Пермь; 3) Чувашия; 4) Петрозаводск.

3 хода.

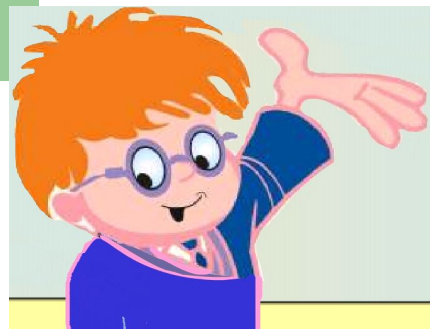

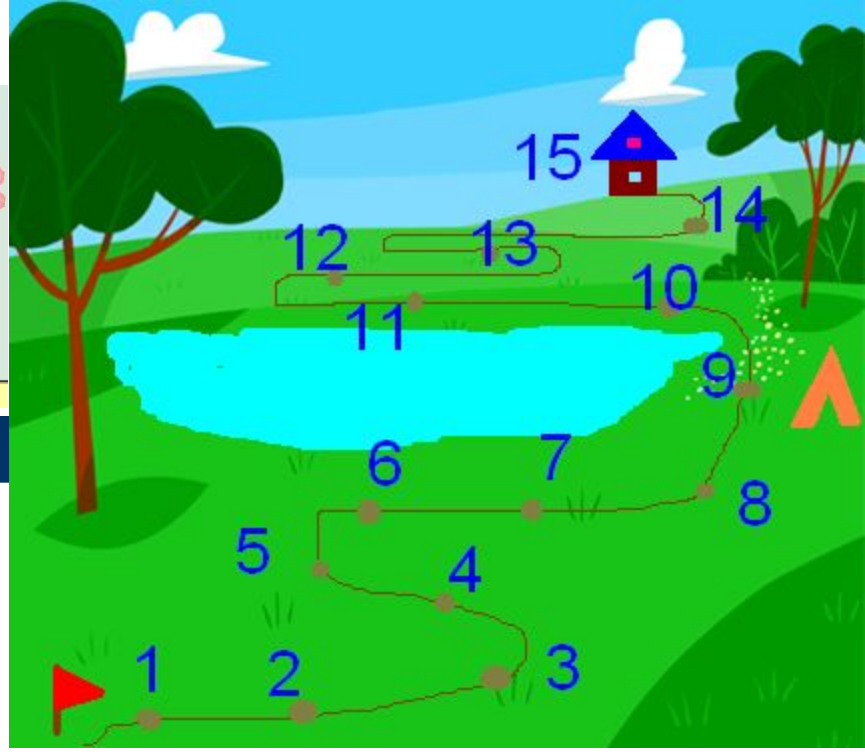

11. Слово, зашифрованное в ребусе, означает:

)место кратковременного хранения информации в компьютере;

)средство для передачи информации;

)средство для печати информации с компьютера на бумагу;

)средство ввода информации.

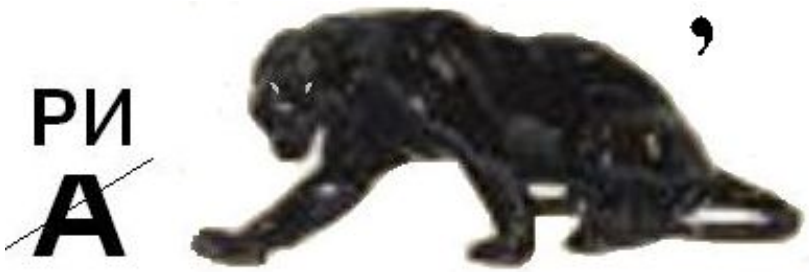

3 хода.

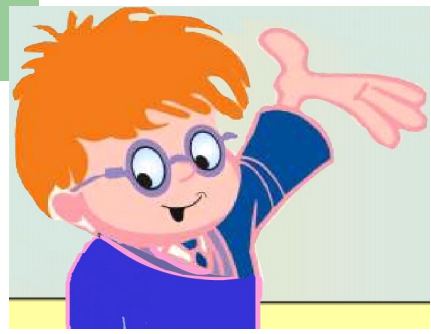

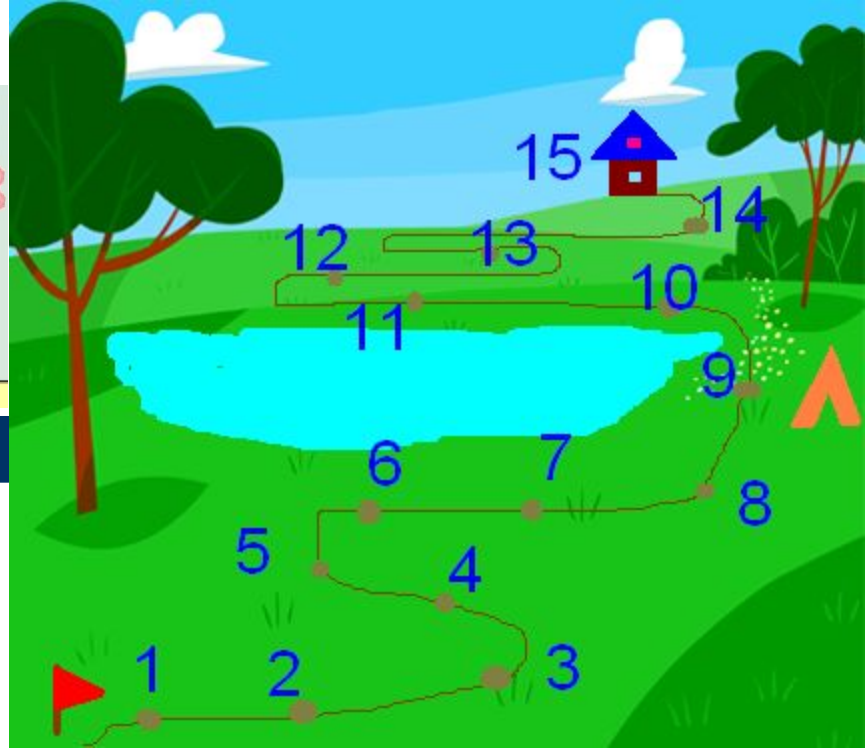

12. В загадке «Кто его раздевает, тот слезы проливает» существенным признаком, по которому можно угадать, что речь идет о луке, является:

1) слезы;
2) иметь много одежек;
3) выделять запах, раздражающий глаза;
4) быть маленьким, круглым и желтым.

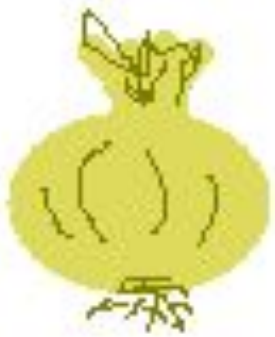

3 хода.

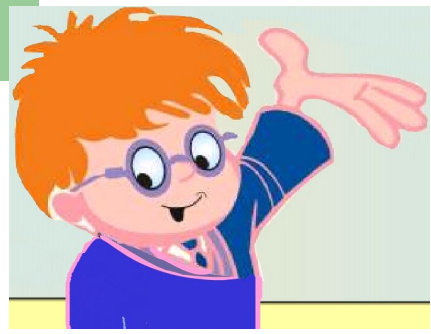

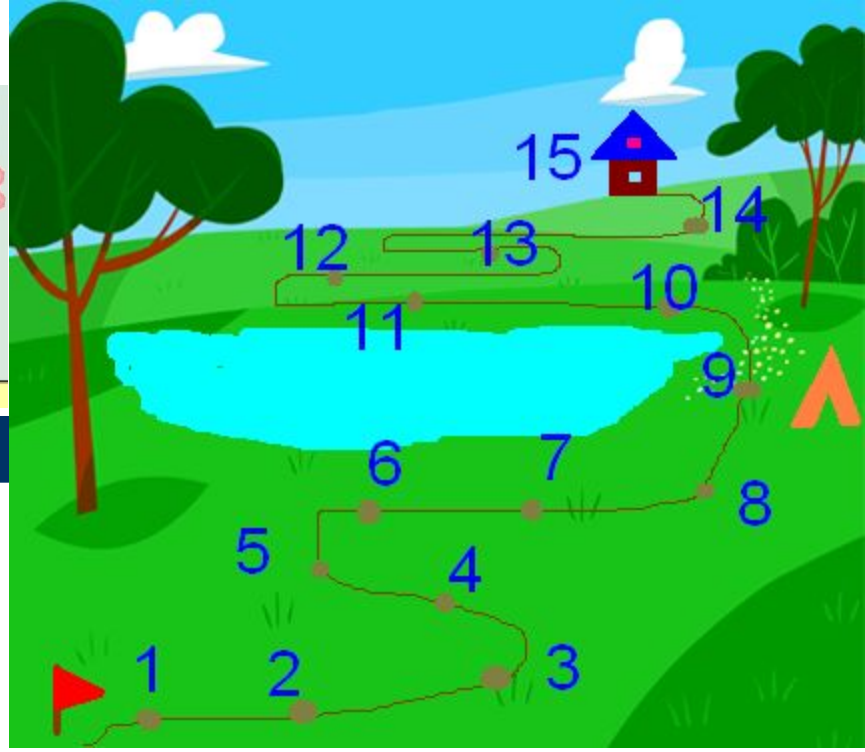

13.

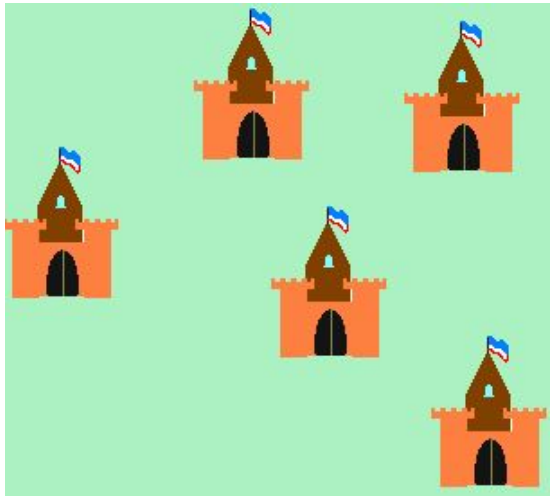

Пять принцев дружили между собой, но жили в пяти разных городах. Они решили проложить дороги так, чтобы из любого города можно было добраться в любой другой город (возможно, проезжая через другой). Сколько минимально дорог надо им проложить?

1) 6; 2) 5; 3) 4; 4) 3.

3 хода.

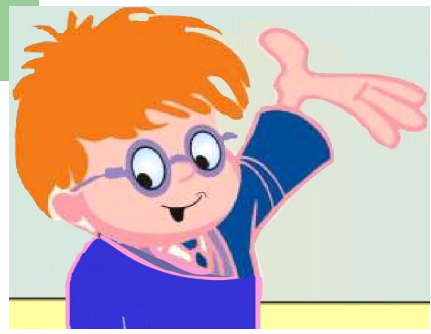

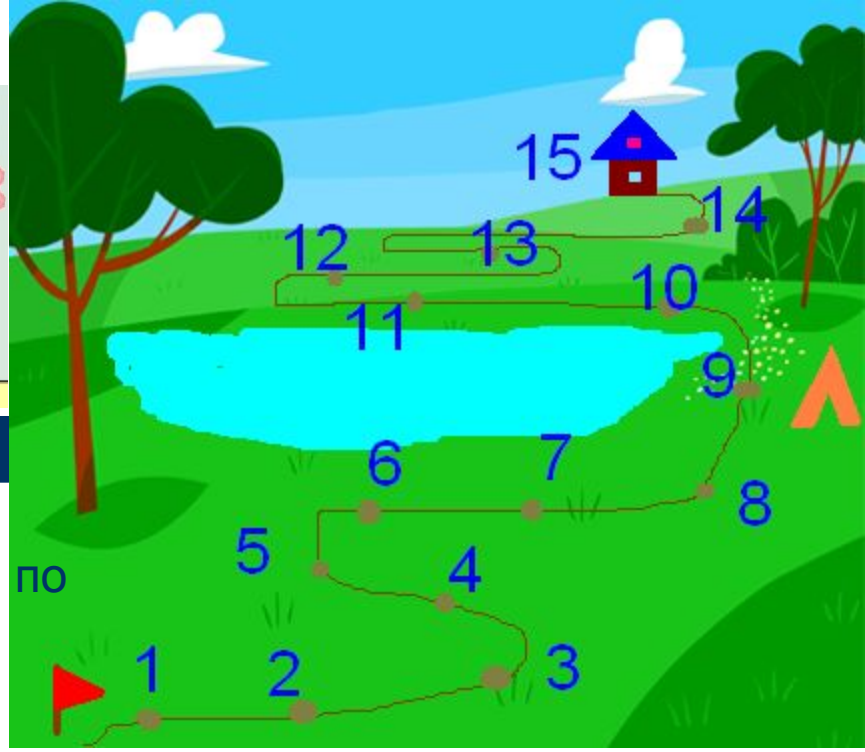

14. В сказке А. С. Пушкина «Сказка о попе и о работнике его Балде» поп выбирал работника по следующим признакам:

«Нужен мне работник:
Повар, конюх и плотник.
А где найти мне такого
Служителя не слишком дорогого?»

Какое из следующих пересечений множеств верно отражает требования попа?

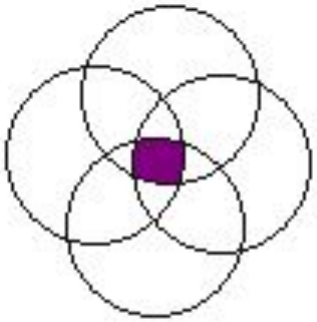

1

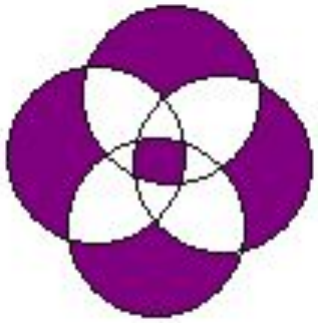

2

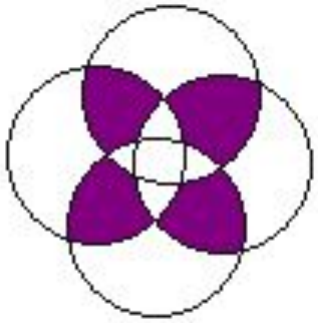

3

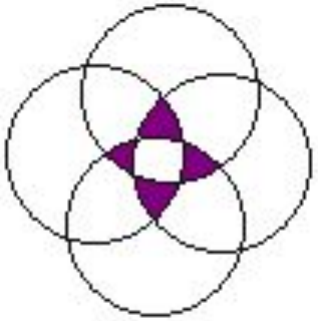

4

3 хода.

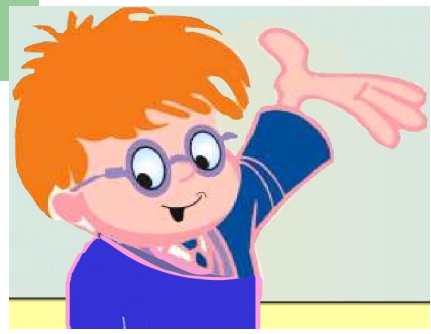

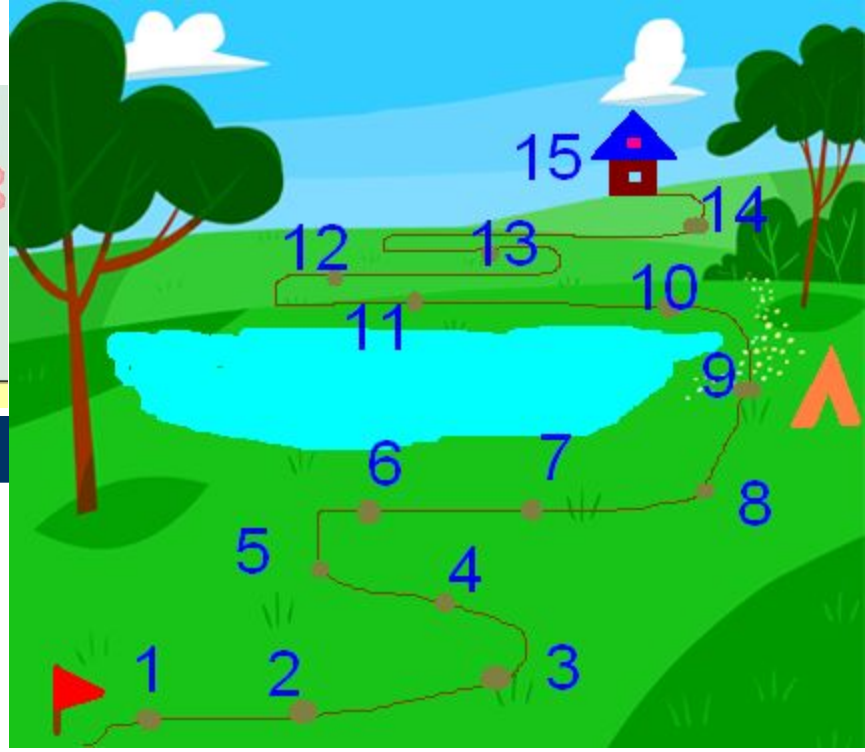

15.

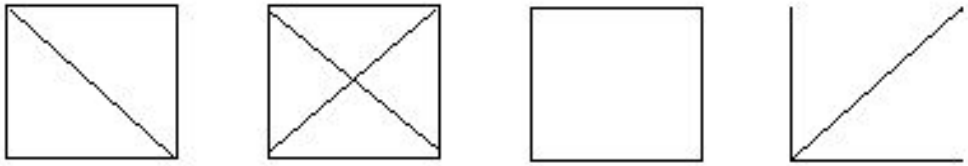

У Пети два друга: Ваня и Сережа, Ваня еще дружит с Колей, Сережа тоже дружит с Колей. Какой граф отображает дружеские отношения между мальчиками?

1. 2. 3. 4.

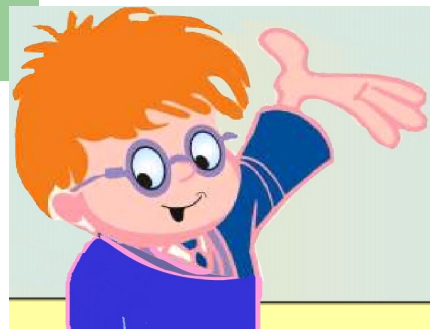

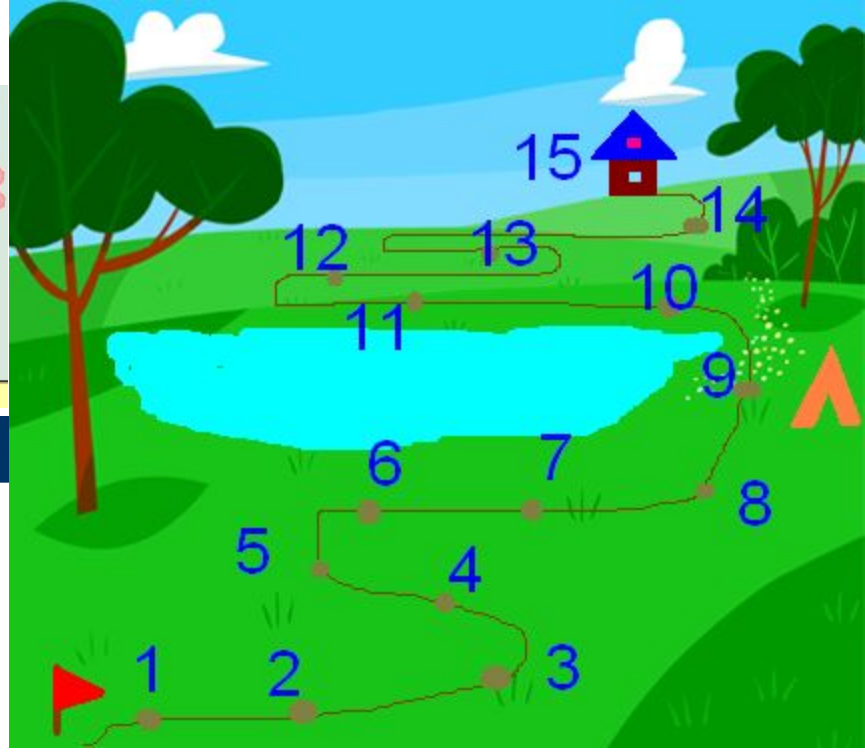

Добро пожаловать к Инфознайке!