Урок математики в 3 классе

Умножение числа 7.

Учитель начальных классов
Кузнецова М.Е.

С хорошим
настроением
принимайся
за работу!

Нас 7 братьев:
Годами все равны,
А имена разные.
Угадайте, кто мы?

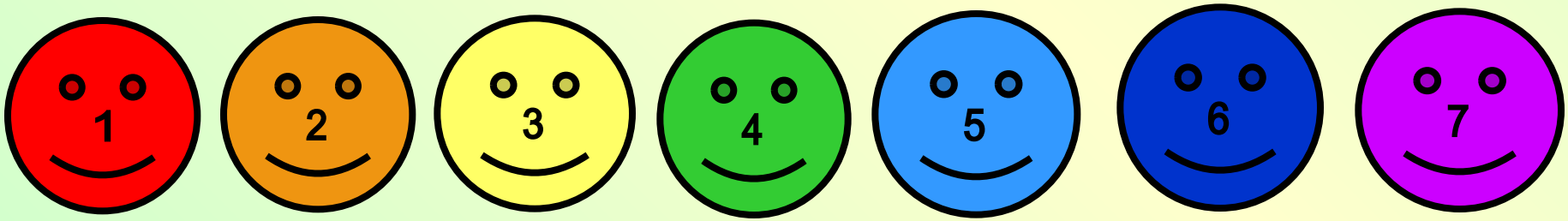

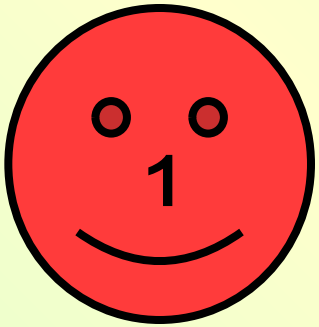

Составьте из чисел 7, 5, 35 выражение.

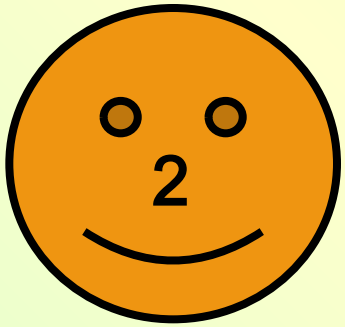

$5 \cdot 7 =$

$2 \cdot 7 =$

$7 \cdot 4 =$

$3 \cdot 7 =$

$7 \cdot 1 =$

$30 + 7 =$

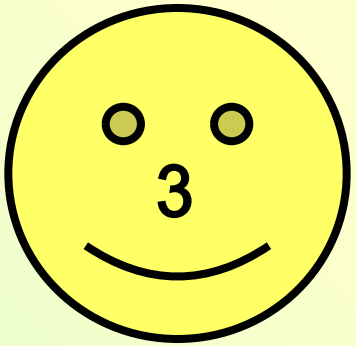

Вставь нужные знаки:

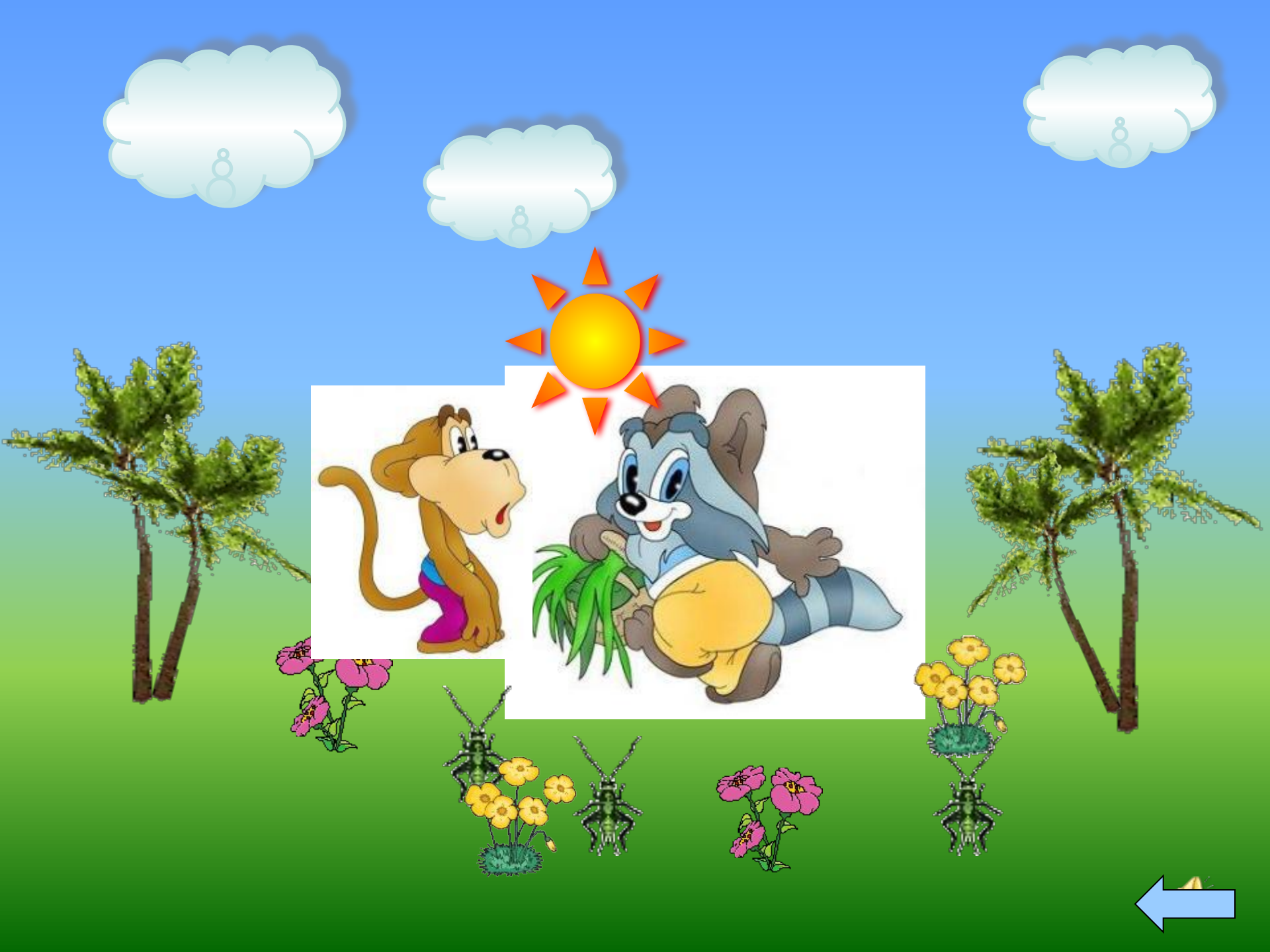

7 x 5 * 5 x 7

7 x 8 * 7 x 7

7 x 2 * 7 x 4

9 x 7 * 6 x 7

3 x 7 * 7 x 8

1 x 7 * 10 x 7

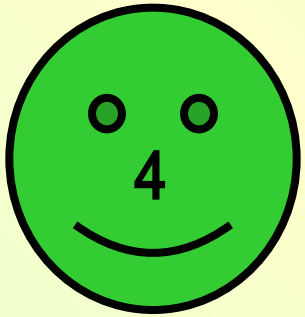

Выполни действия.

65 – 7 х 2=

7 х 5 + 38=

7 х (34 – 25)=

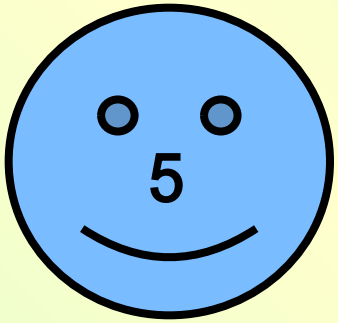

Начерти незамкнутую ломаную линию из трёх отрезков длиной 7 см. Обозначь её буквами.
Вычисли длину этой ломаной.
Построй отрезок , равный длине этой ломаной.

13, 21, 37, 42, 7, 54, 48, 35, 29, 14,

26, 15, 49, 52, 28, 30, 65, 27, 56, 17.

$21 = 7 \cdot 3$ $\quad$ $42 = 7 \cdot 6$

$7 = 7 \cdot 1$ $\quad$ $35 = 7 \cdot 5$

$14 = 7 \cdot 2$ $\quad$ $49 = 7 \cdot 7$

$28 = 7 \cdot 4$ $\quad$ $56 = 7 \cdot 8$

Реши задачу.

- **В магазин привезли 6 коробок ёлочных украшений по 7 штук в каждой. Сколько всего игрушек в этих коробках?**

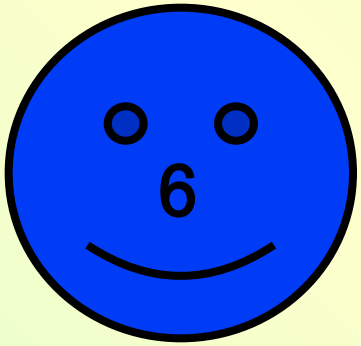

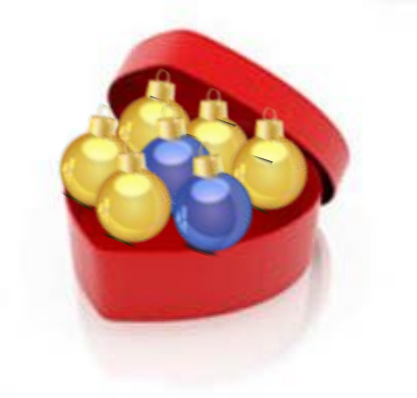
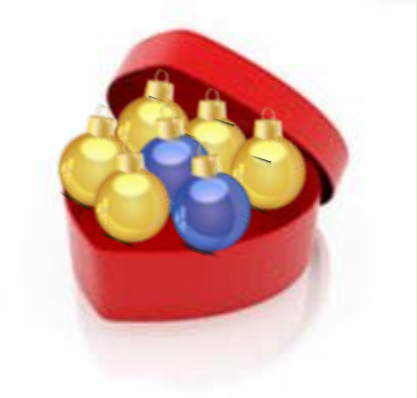
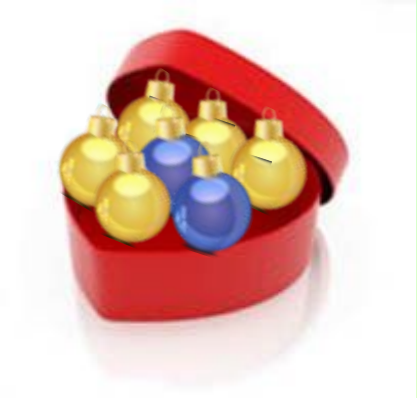
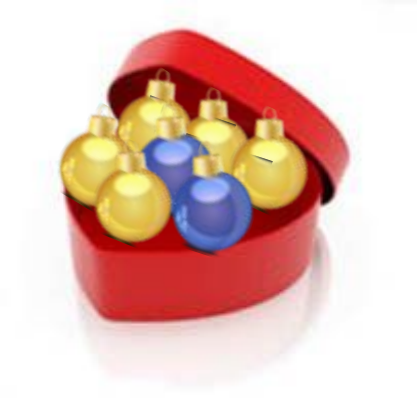
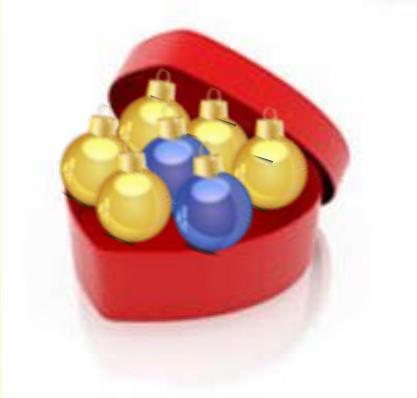
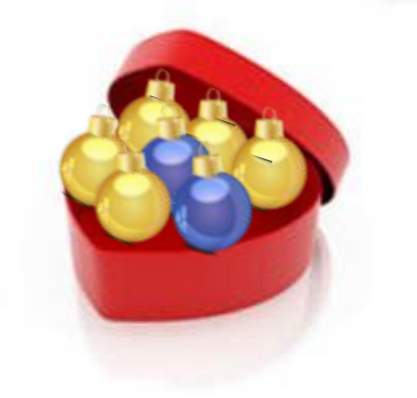

7ш. Х 6 = 42(ш.)

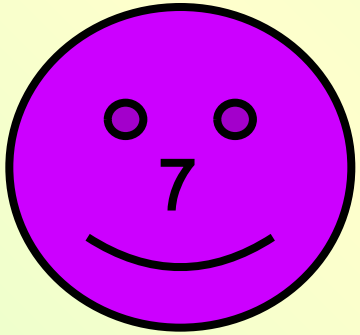

Домашнее задание:

С.111 № 19

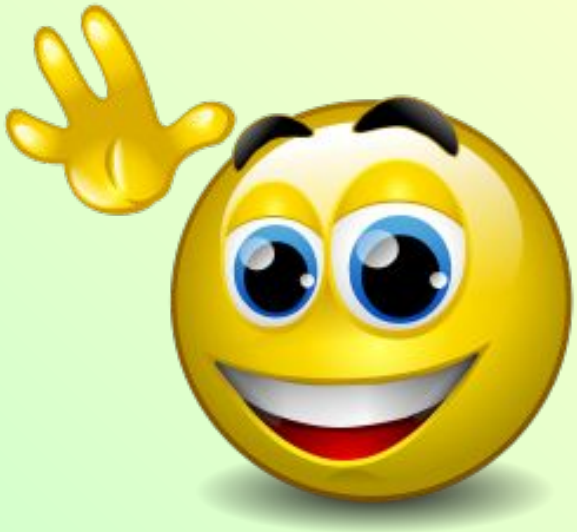

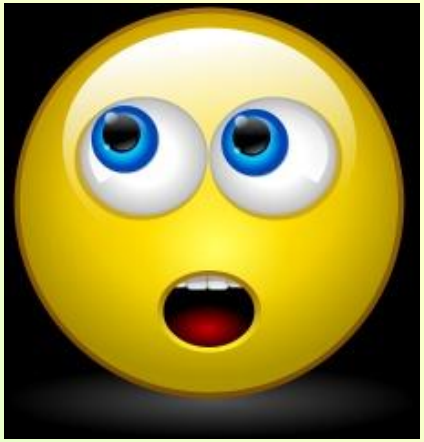

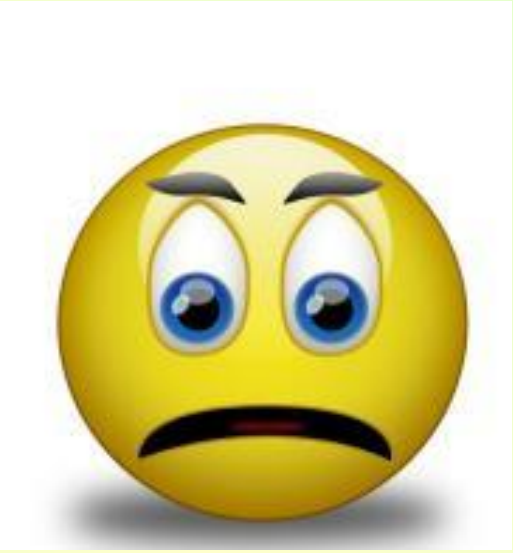