Страницы всемирной истории

Итоговый тест

1.Рассмотрите фотографии. Как можно назвать эти сооружения?

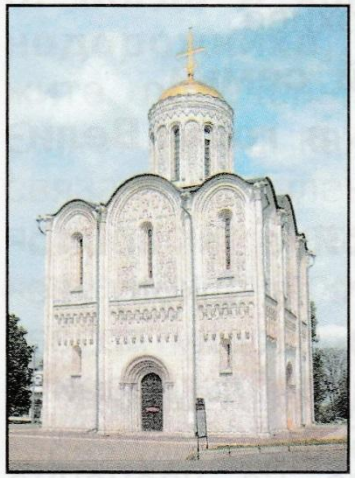

Дмитриевский собор. Владимир

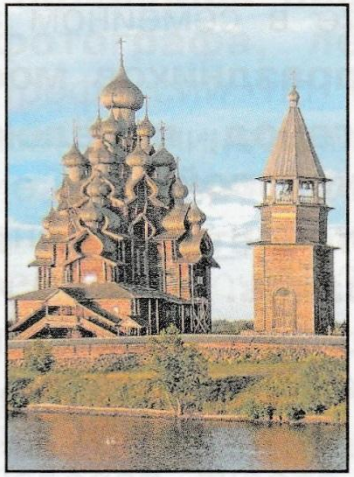

Деревянные церкви. Остров Кижи

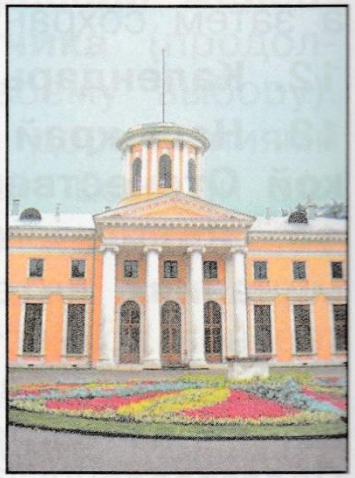

Усадьба «Архангельское». Подмосковье

А) Объекты природы

Б) Национальные парки

В) Памятники истории и культуры

2.

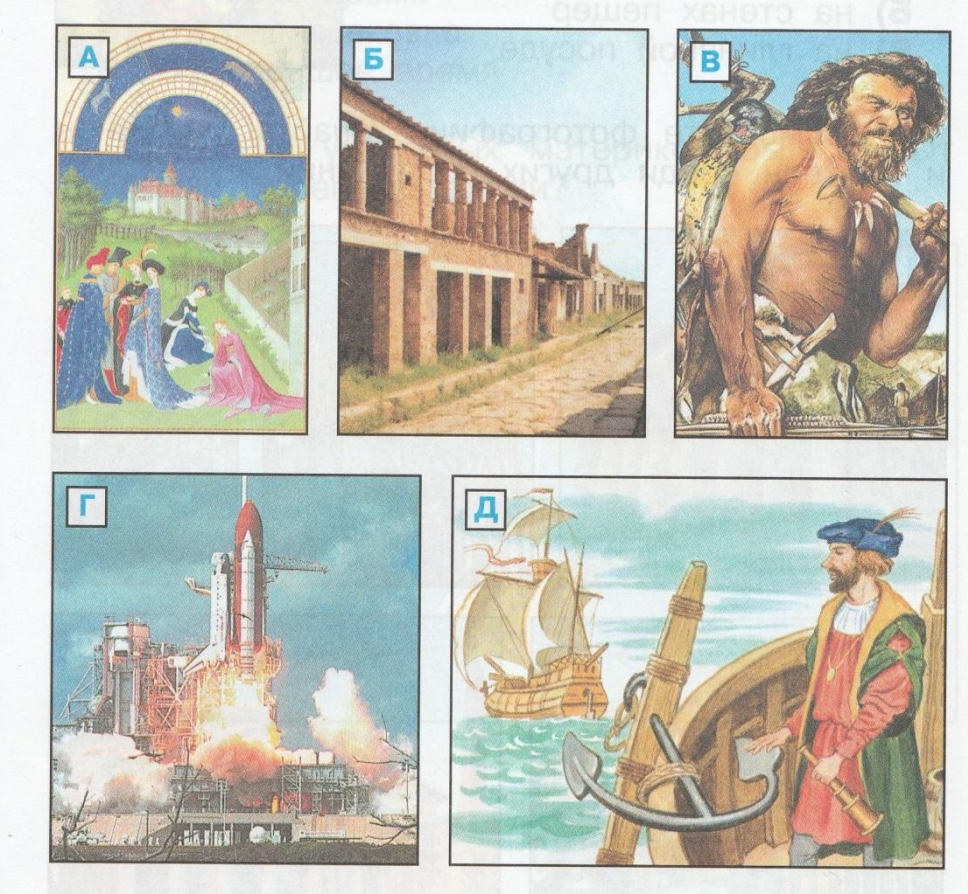

Рассмотрите образные изображения исторических эпох. Какое изображение соответствует Новому времени?

3. Когда появились письменные свидетельства об истории человечества?

А) в Древнем мире

Б) в Средневековье

В) в Новое время

4.

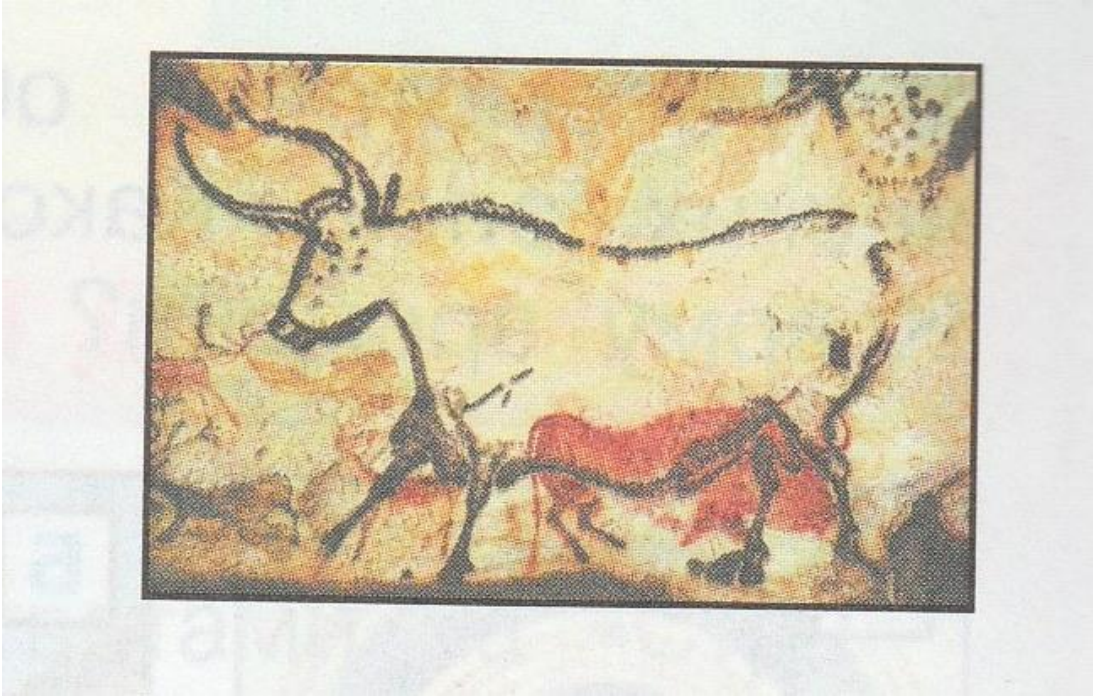

Этот рисунок был сделан:

А) на бумаге

Б) на стенах пещер

В) на глиняной посуде

5.

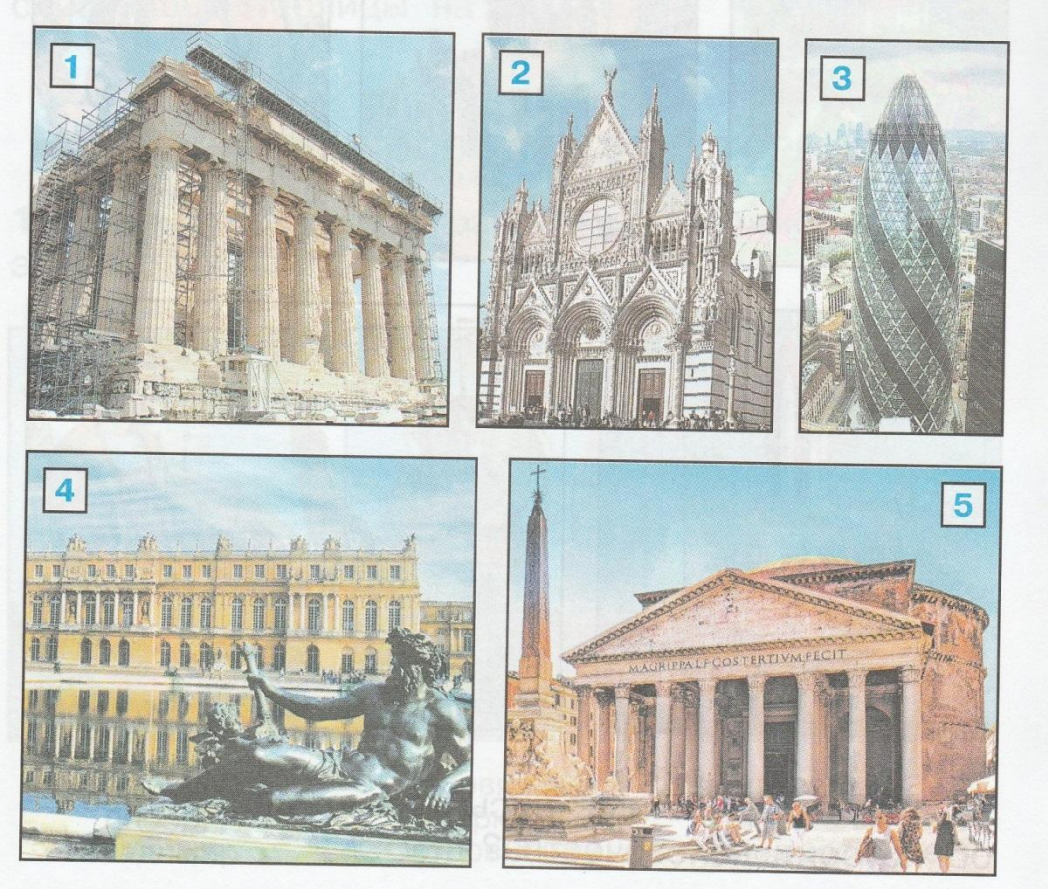

Рассмотрите фотографии. Узнайте Парфенон и Пантеон среди других сооружений.

А) 2 и 4 б) 3 и 4 в) 1 и 5

6. Когда появилась профессия мастера часовых дел?

А) в Новое время

Б) в Средневековье

В) в Новейшее время

7.

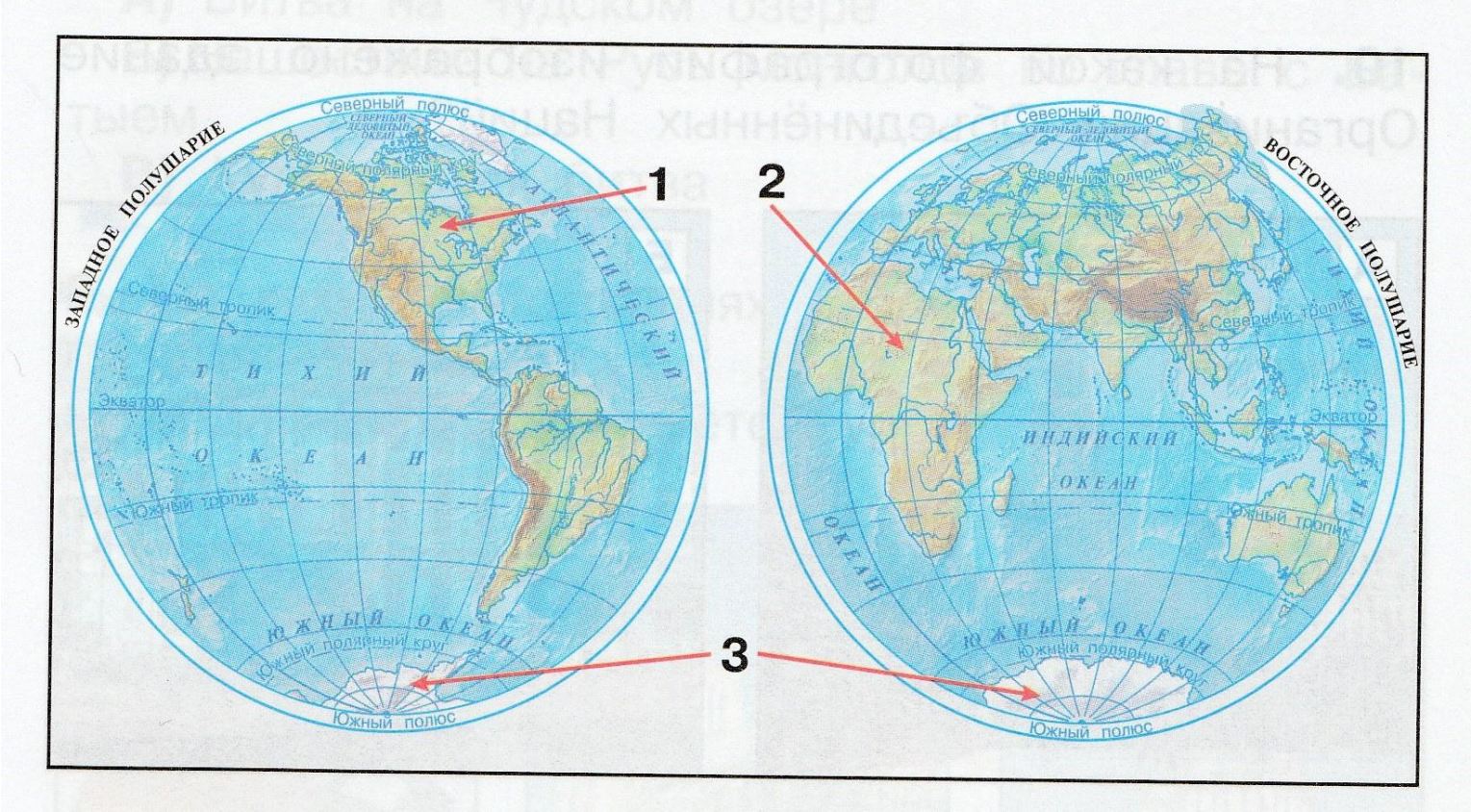

Какой из указанных материков был открыт русскими мореплавателями?

А) №1 б) №2 в) №3

8. Кто из путешественников открыл Антарктиду?

А) Ф. Магеллан и Х. Колумб

Б) Р. Амундсен и Р. Пири

В) Ж.-И. Кусто и Т. Хейердал

Г) Ф.Ф. Белинсгаузен и М.П.Лазарев

9. Выберите группу слов и словосочетаний, которая относится только к исторической науке.

А) исторический источник, археология, Средневековье

Б) исторический источник, астрономия, глобус, археология

В) телескоп, исторический источник, археология

10.

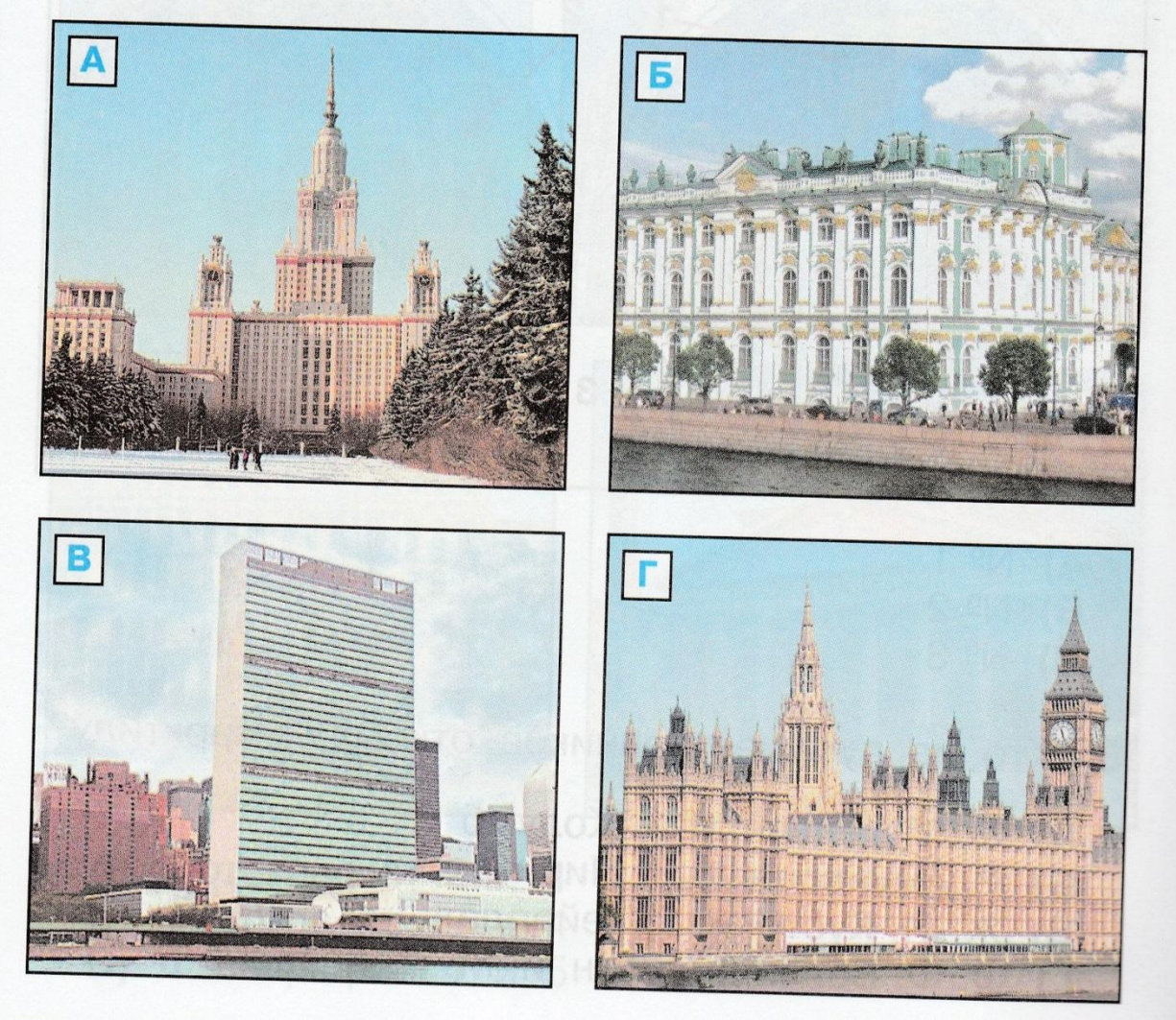

На какой фотографии изображено здание Организации Объединённых Наций?