ОКРУЖАЮЩИЙ МИР

РАСТЕНИЯ

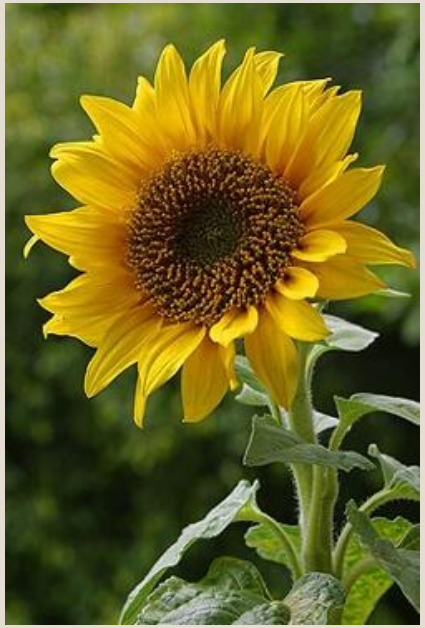

Подсолнух

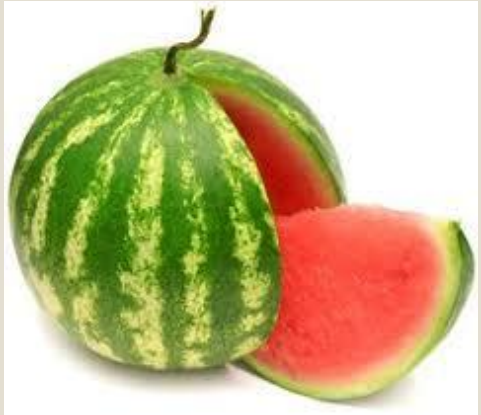

Арбуз

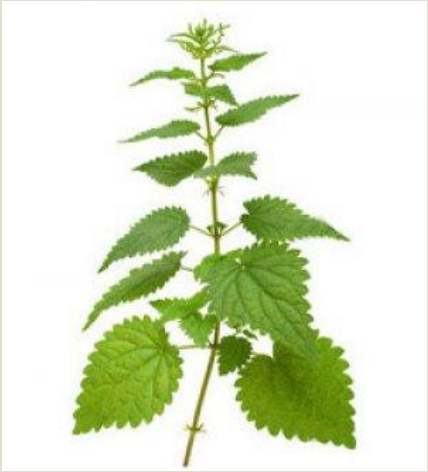

Крапива

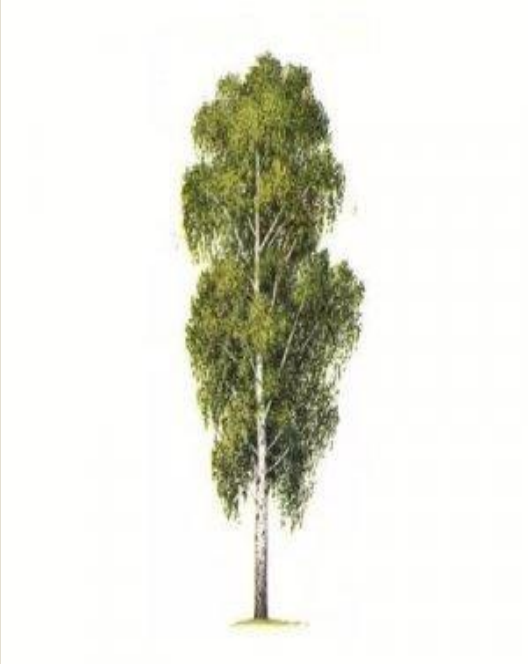

Берёза

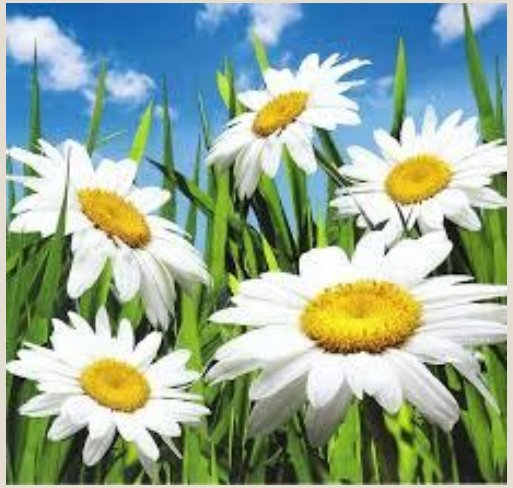

Ромашки

КАКИЕ БЫВАЮТ РАСТЕНИЯ

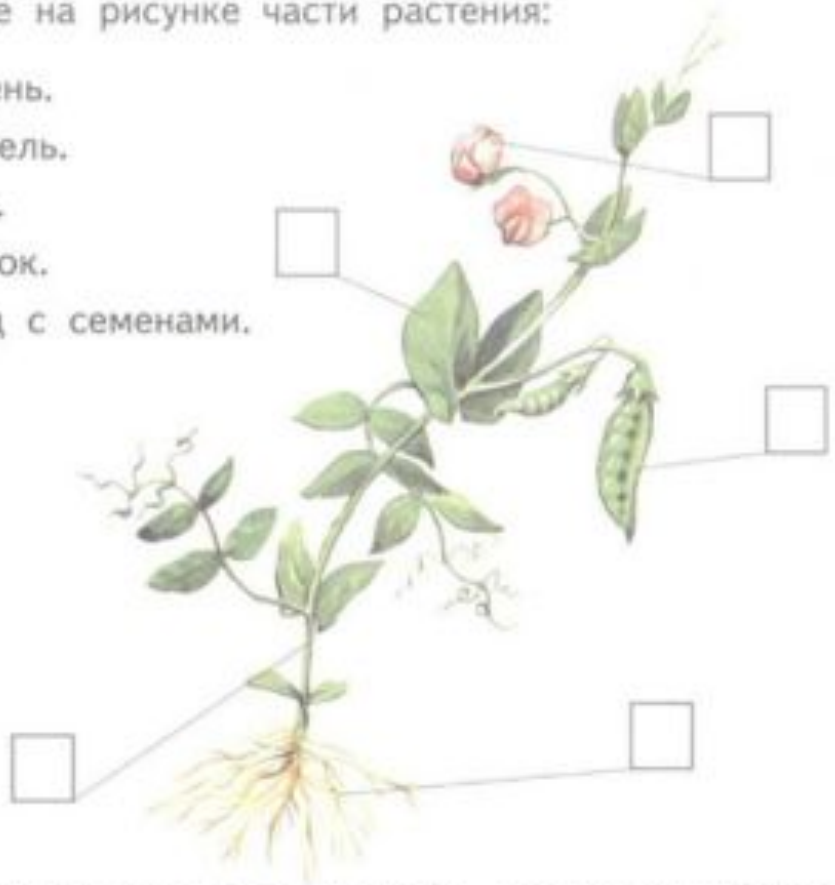

Найдите на рисунке части растения:

1. Корень.
2. Стебель.
3. Лист.
4. Цветок.
5. Плод с семенами.

В рамочках поставьте номера, соответствующие частям растения.

Деревья

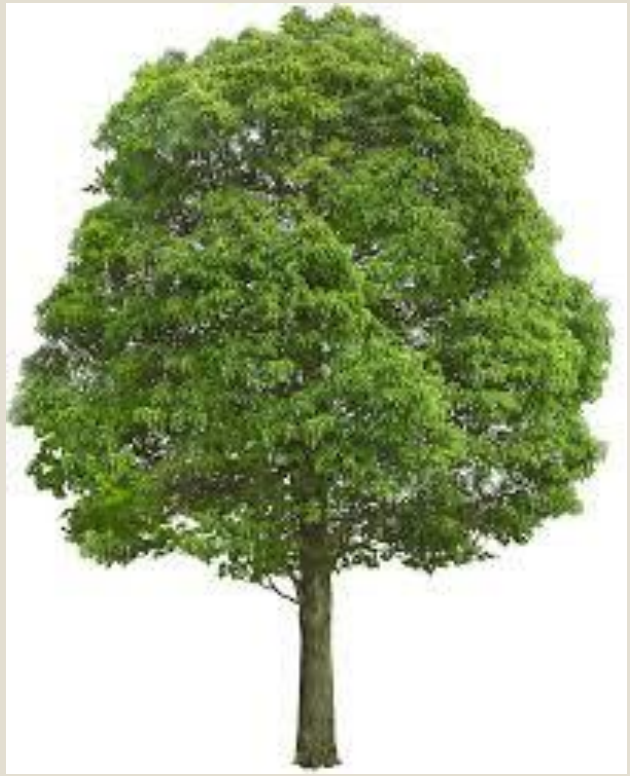

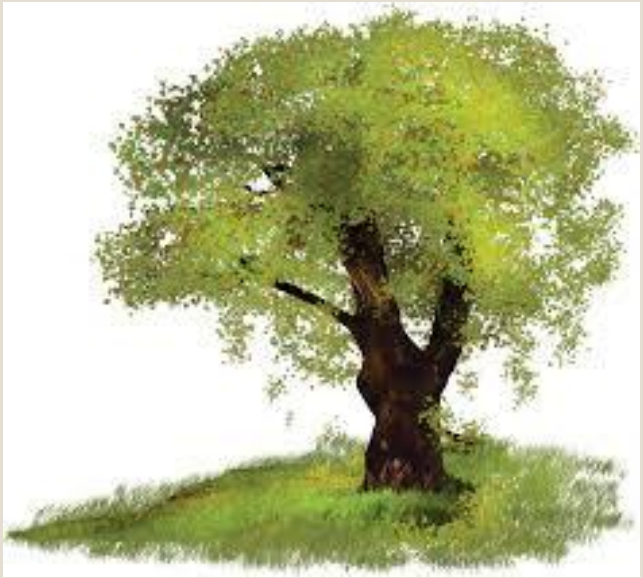

Лиственные

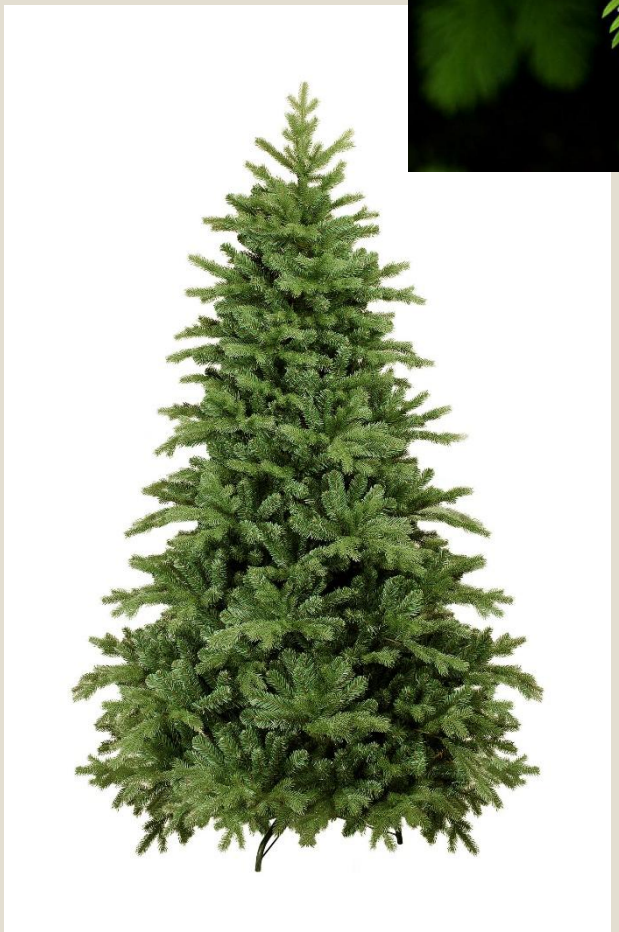

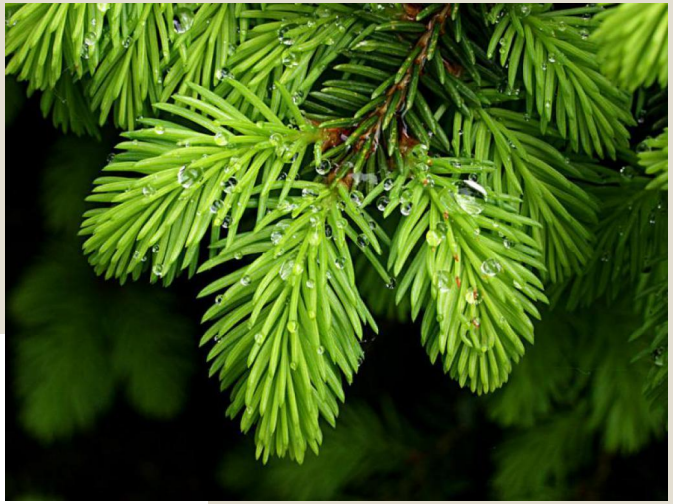

Хвойные

Кустарники

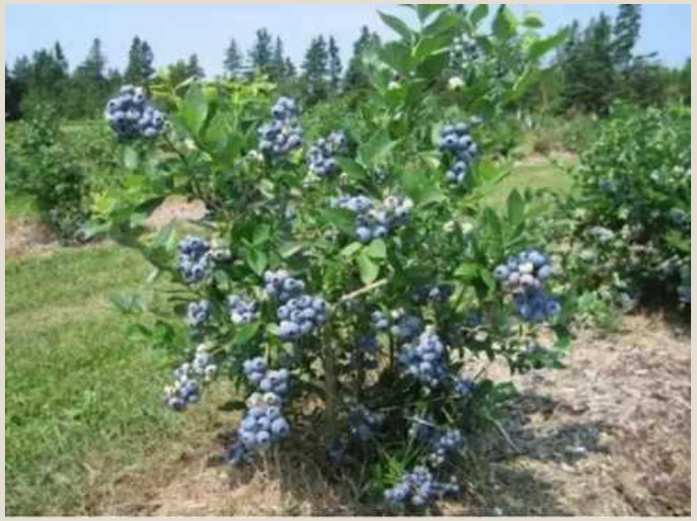

Черника

Орешник

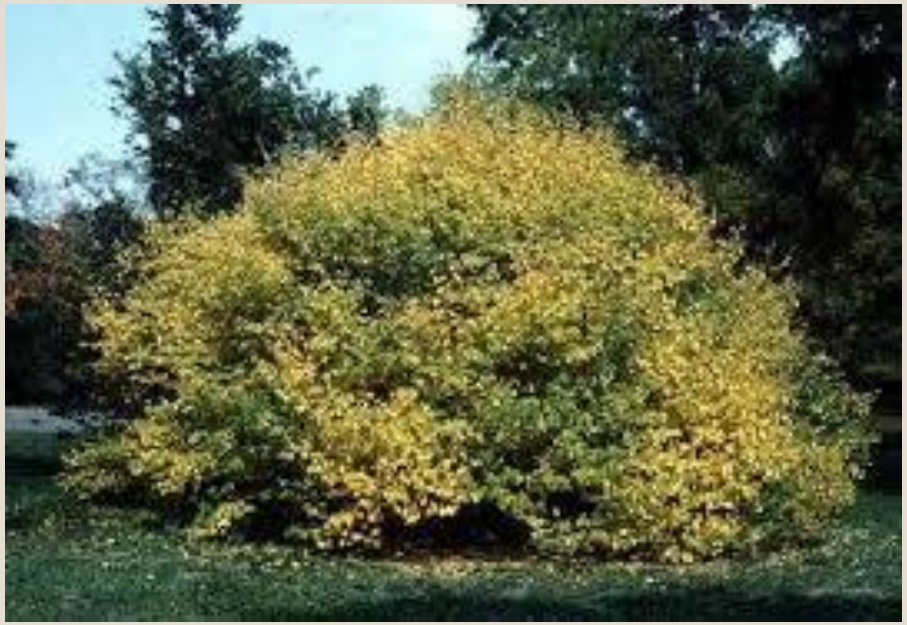

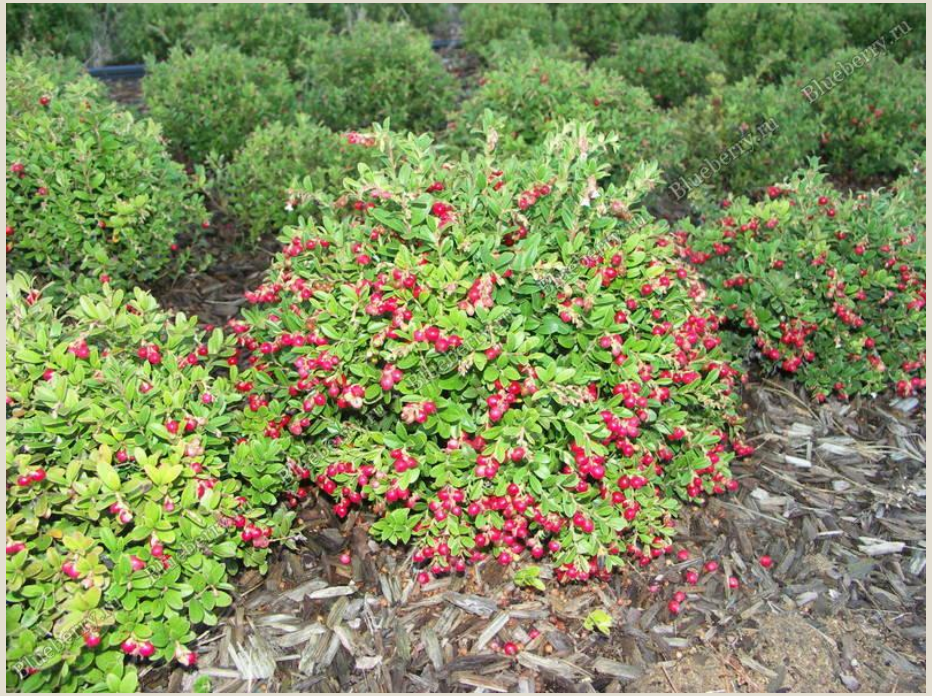

Брусника

Травы

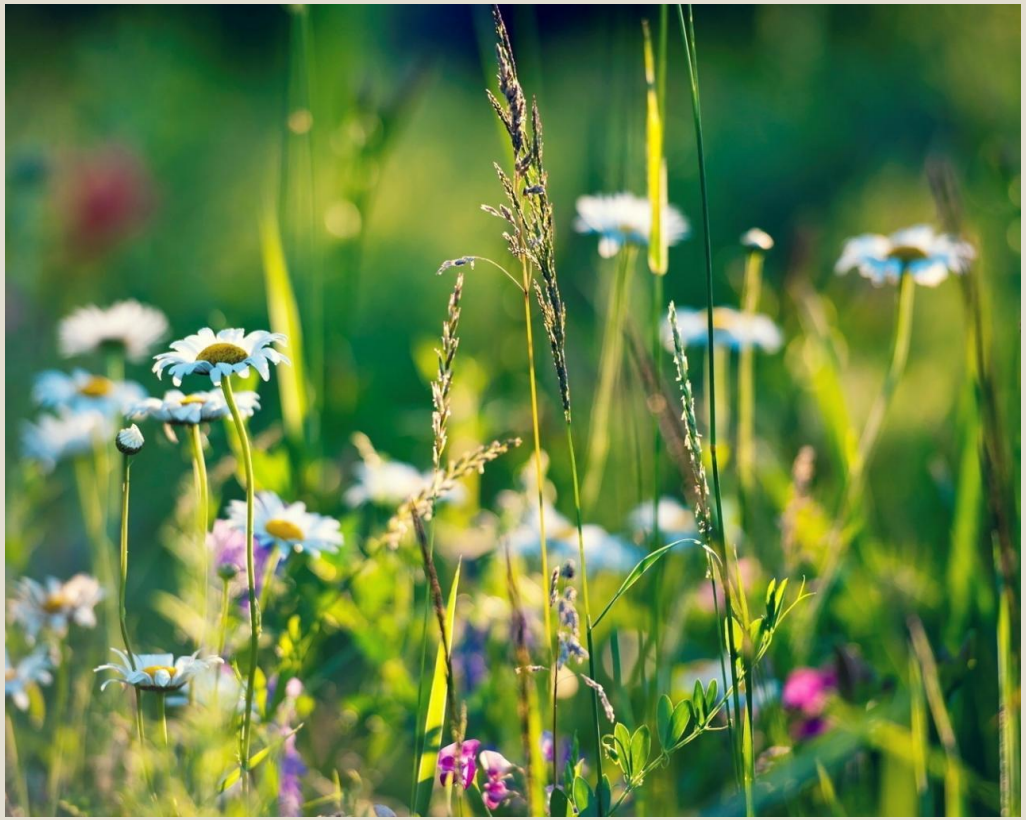

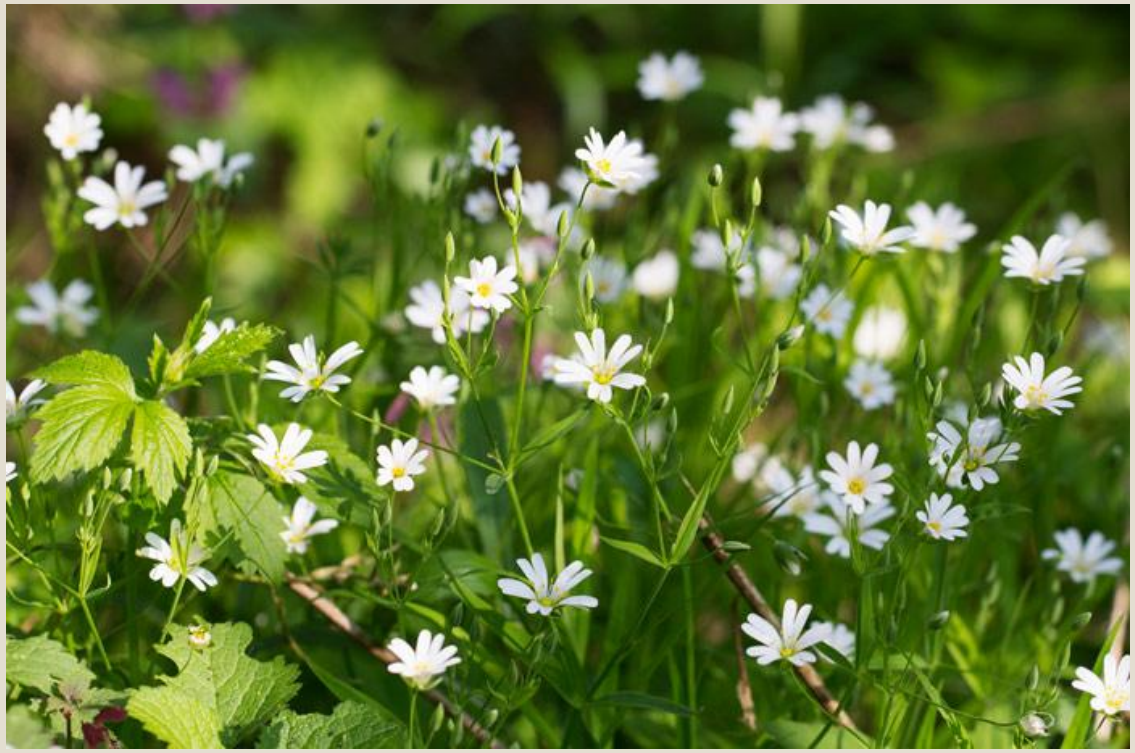

Ярусы леса

Деревья

Кустарники

Травы

СПАСИБО ЗА ВНИМАНИЕ