Викторина
«Правила дорожного движения»

Учитель-логопед: Потемкина Н.А.

Воспитатель: Рамазанова П.Р.

Какой из дорожных знаков не обозначает место, где разрешено переходить проезжую часть?

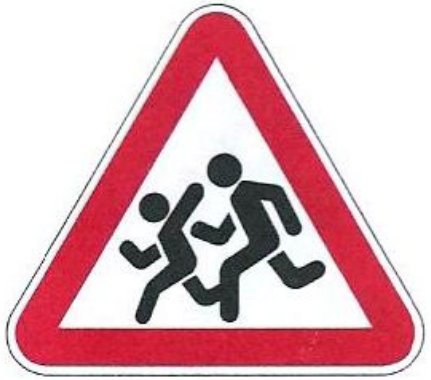

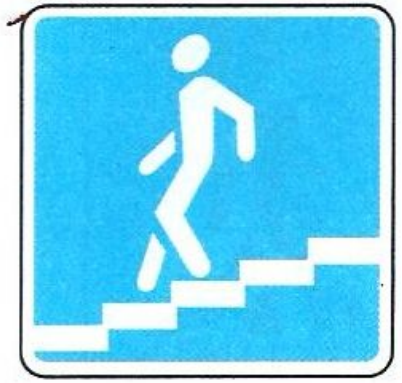

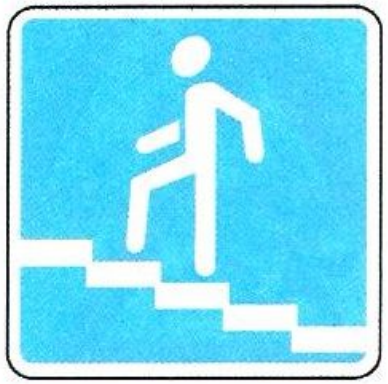

Выбери дорожный знак, который устанавливается около подземного пешеходного перехода.

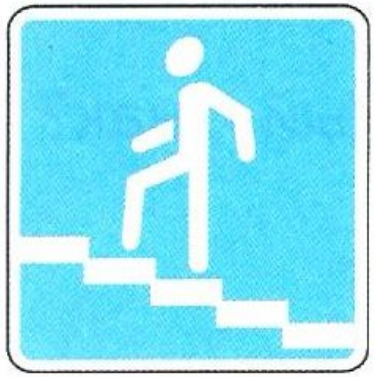

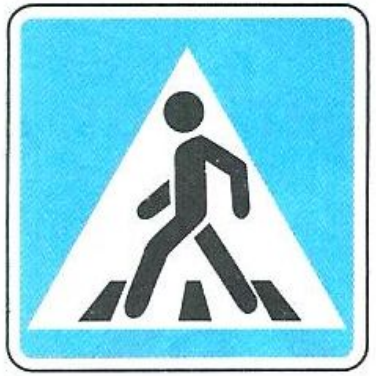

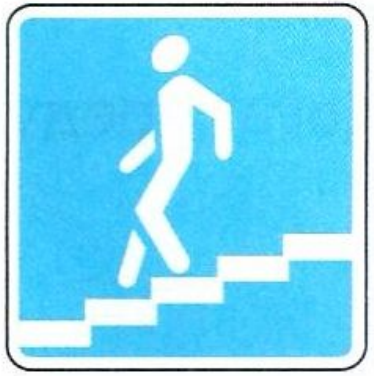

Выбери знак, который обозначает надземный пешеходный переход.

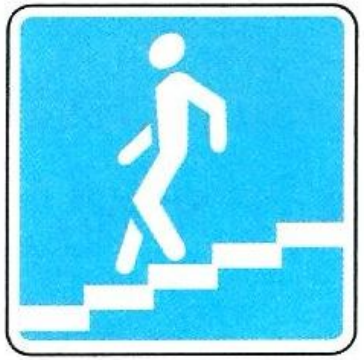

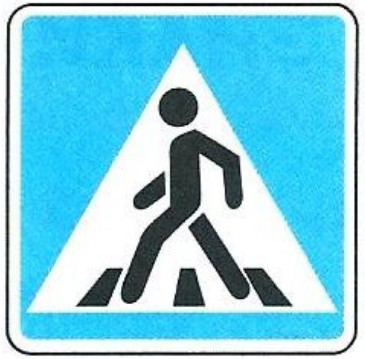

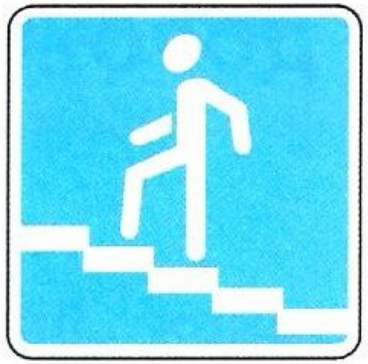

На каком рисунке изображён пешеход?

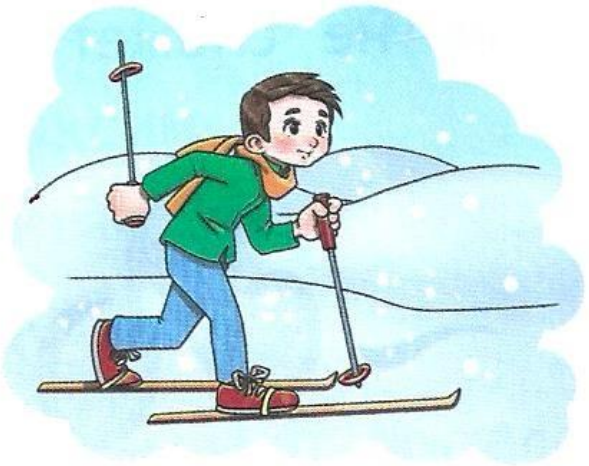

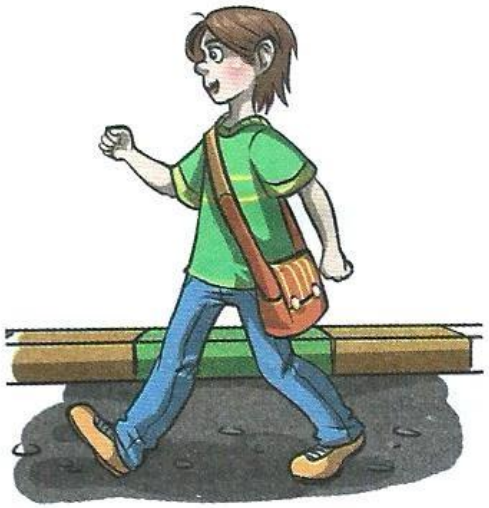

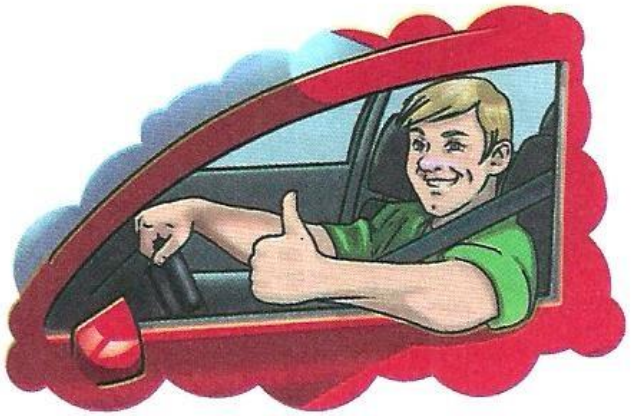

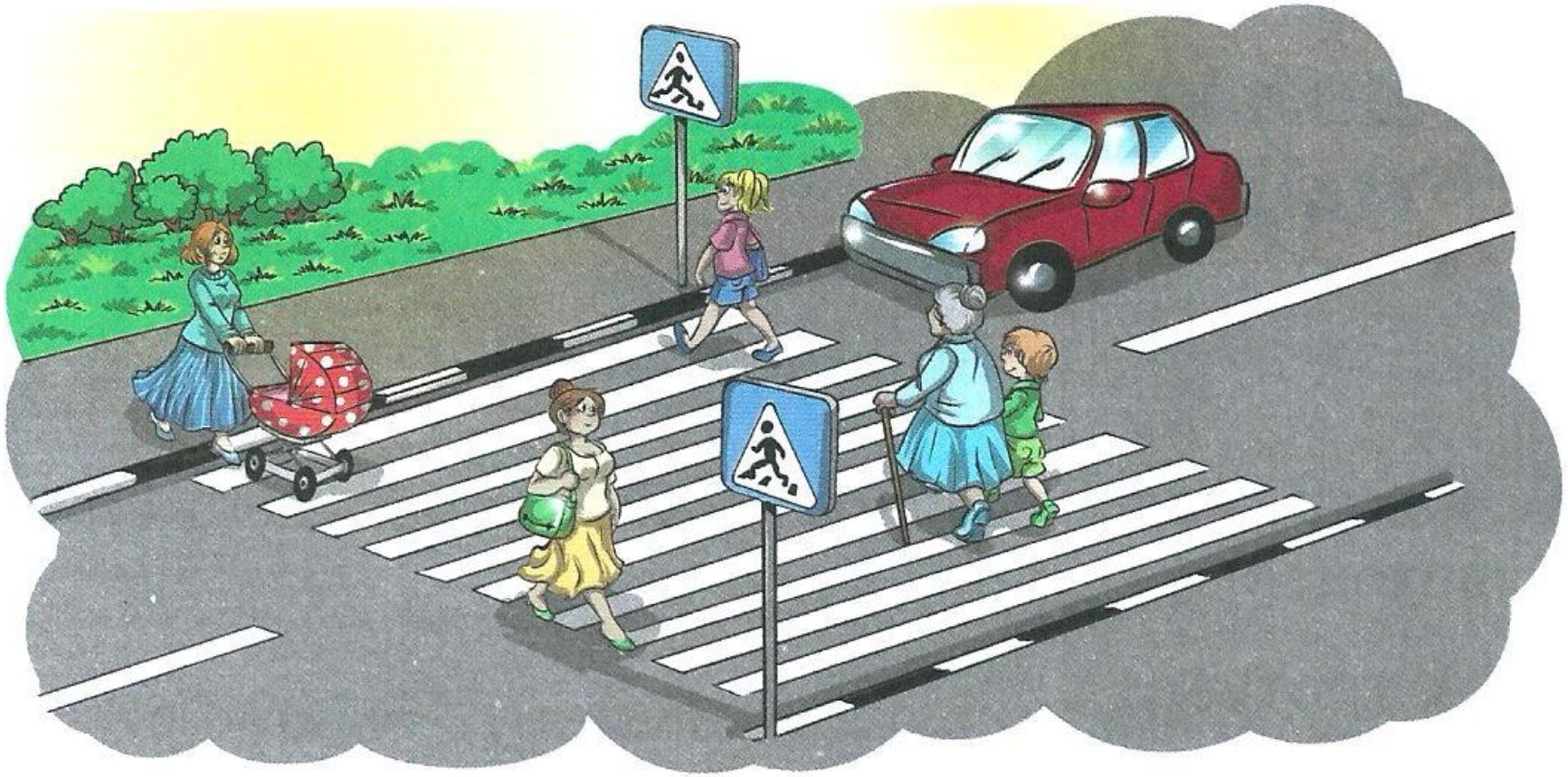

Где идут пешеходы?

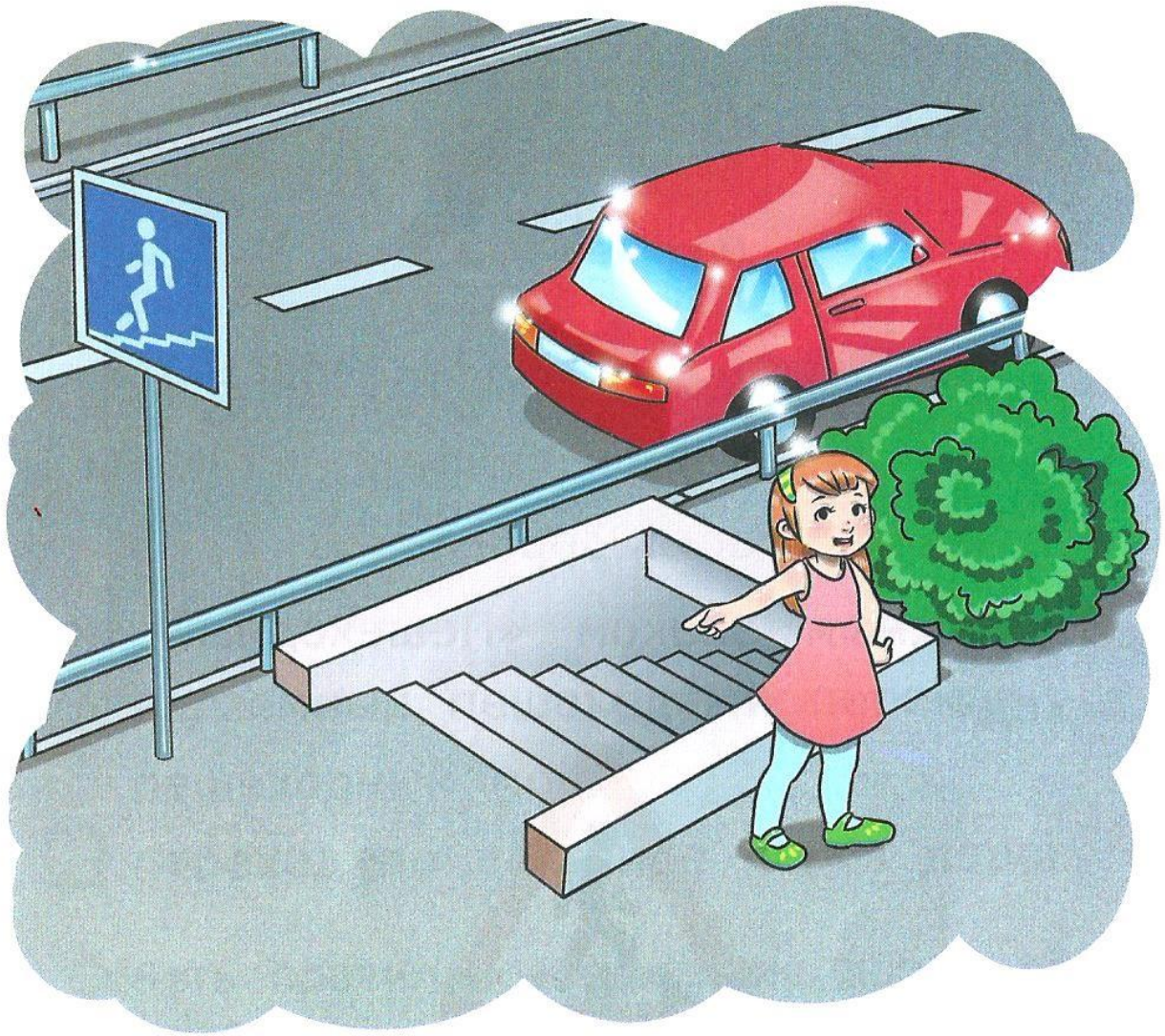

Как называется пешеходный переход, который изображён на рисунке?

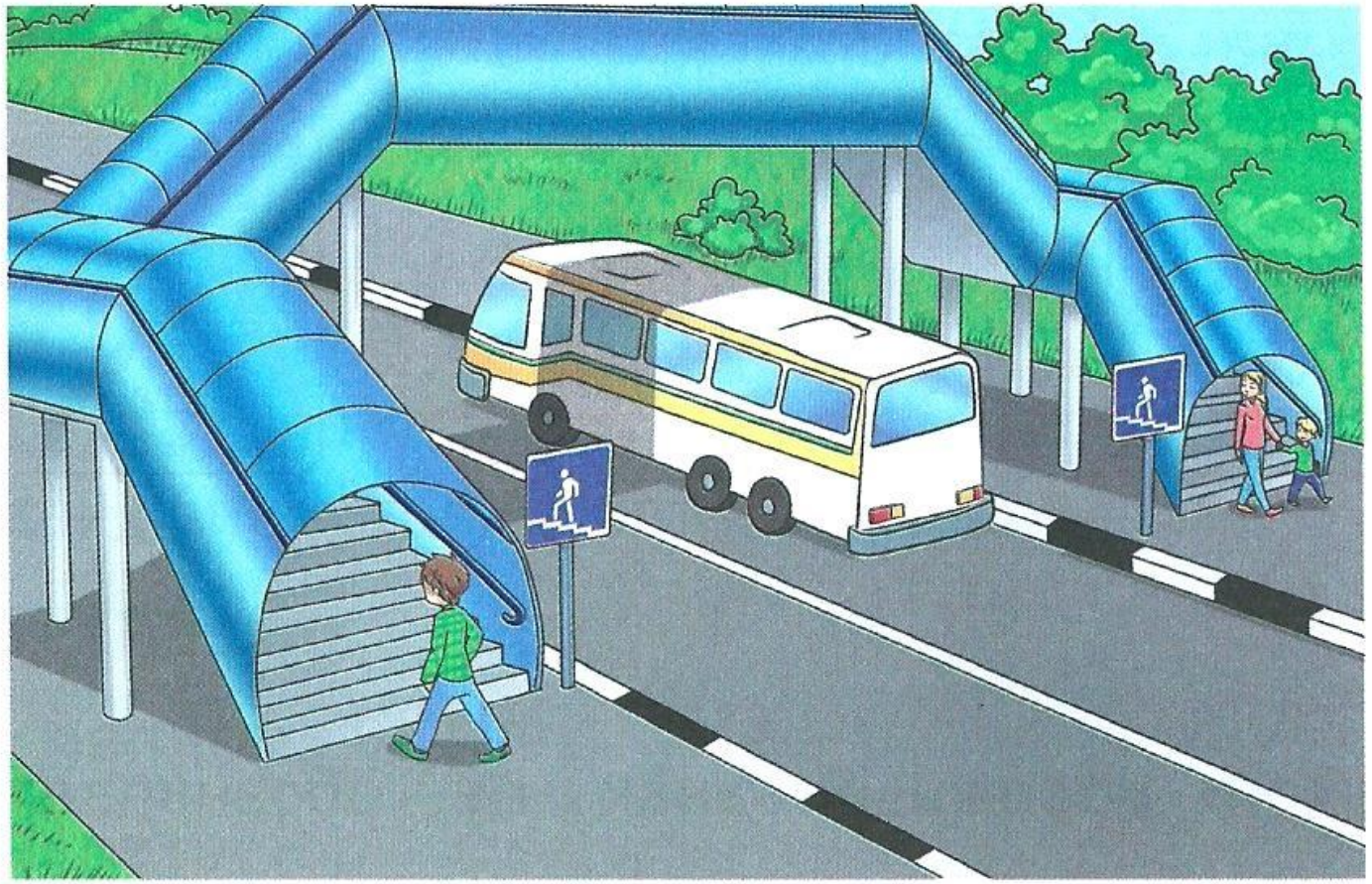

Как правильно называется этот пешеходный переход?

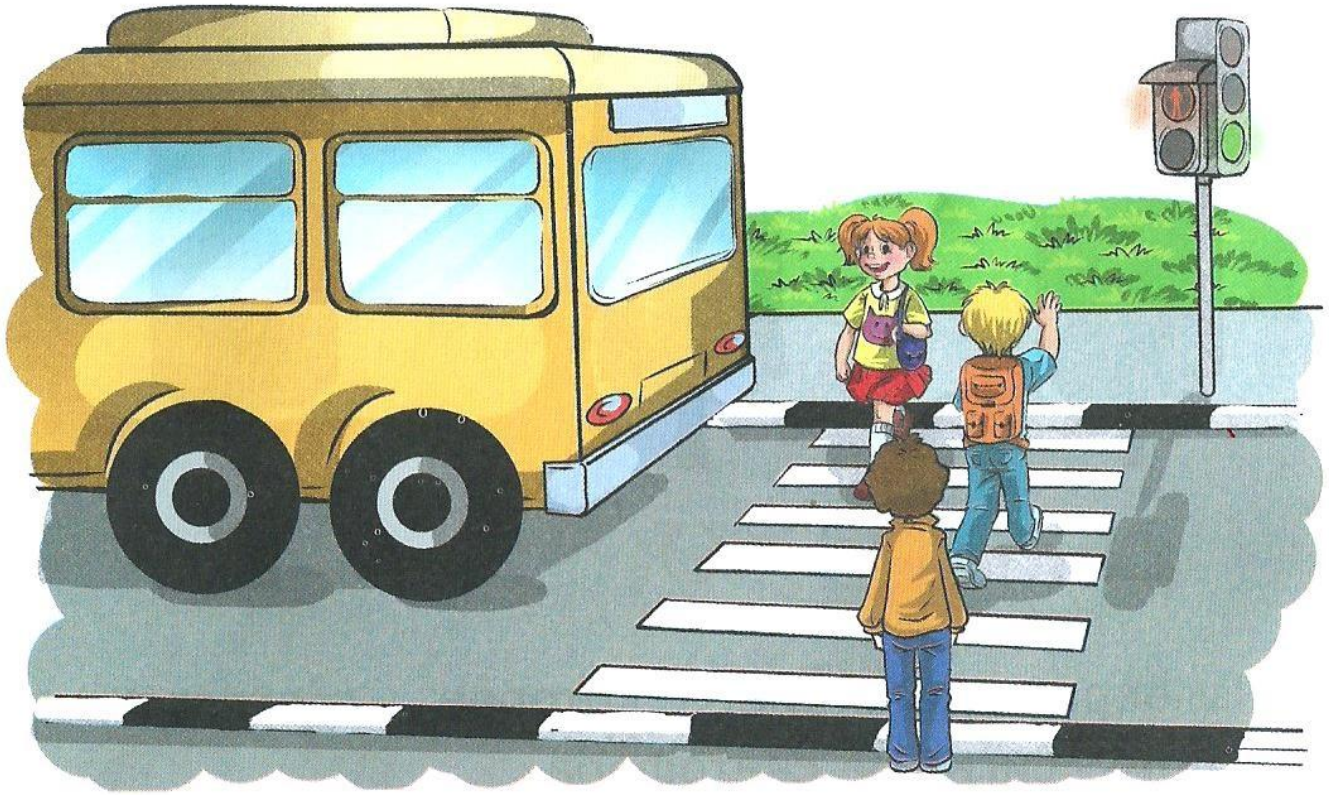

Кто из пешеходов правильно ведёт себя при переходе дороги?

Молодцы!!!