«… – Поезжай, моя милая! Ты это заслужила! – воскликнула фея. – Но помни, ровно в полночь сила моих чар кончится: твое платье снова превратится в лохмотья, а карета – в обыкновенную тыкву. Девушка обещала волшебнице уехать из дворца до полуночи и, сияя от счастья, отправилась на бал»

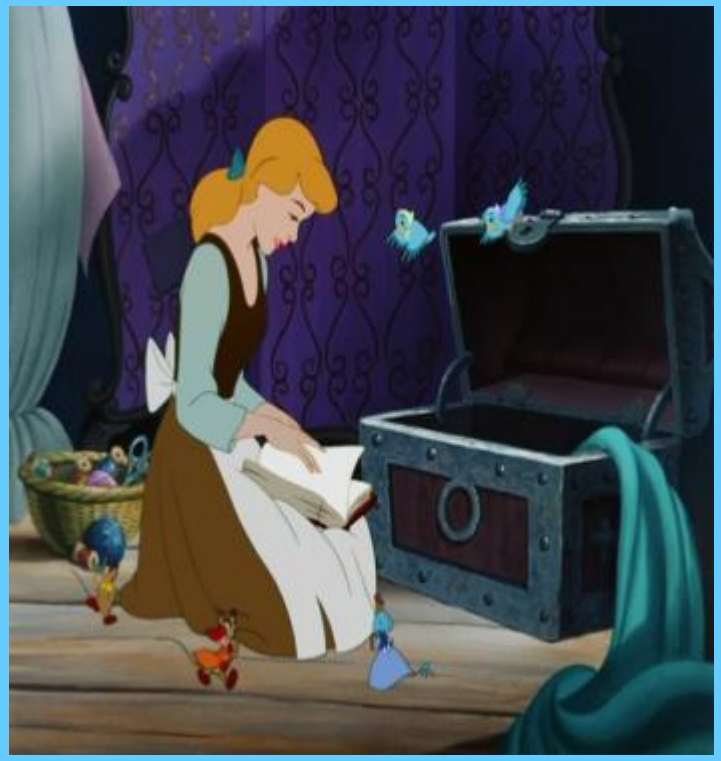

Золушка

Час и минута

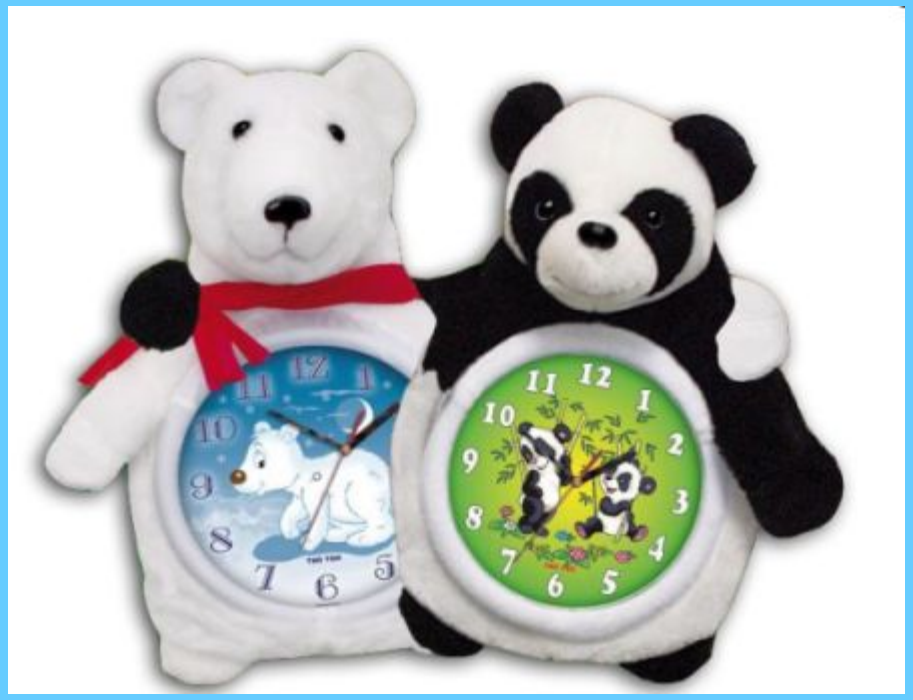

Устный счёт №1.

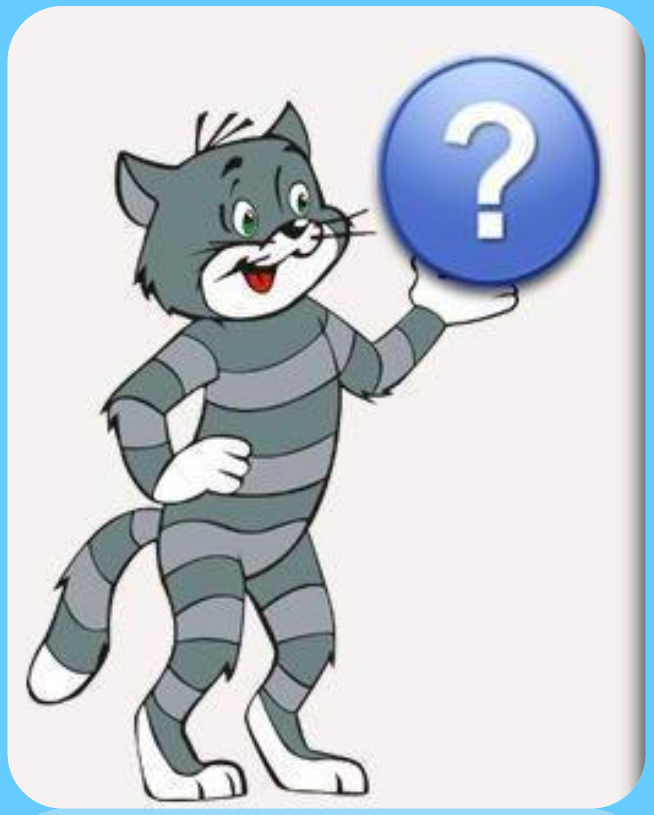

- На подоконнике лежали 8 зелёных помидоров. Через три дня они покраснели. Сколько зелёных помидоров осталось?

5 **6**

0

№2.

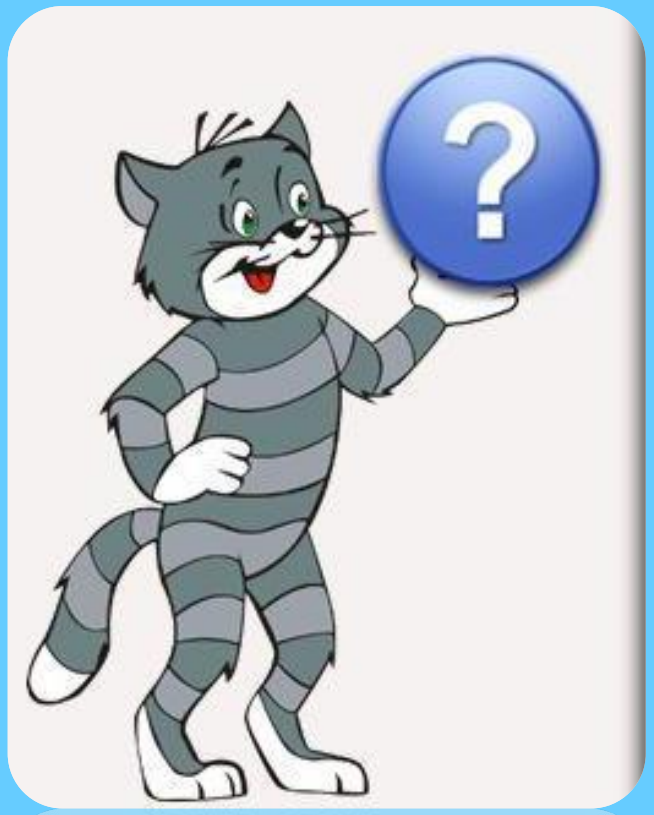

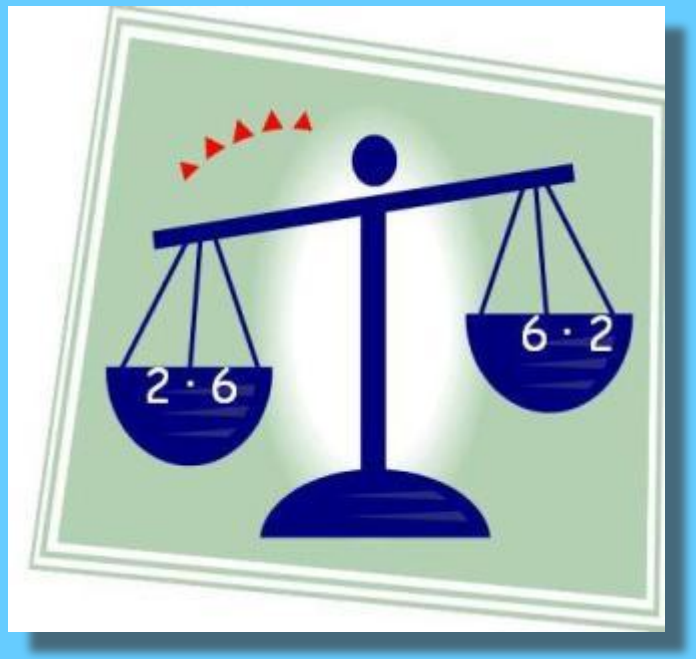

- Что тяжелее: 6 пакетов крупы по 2 кг или 2 листа железа по 6 кг?

Одинаково

№3.

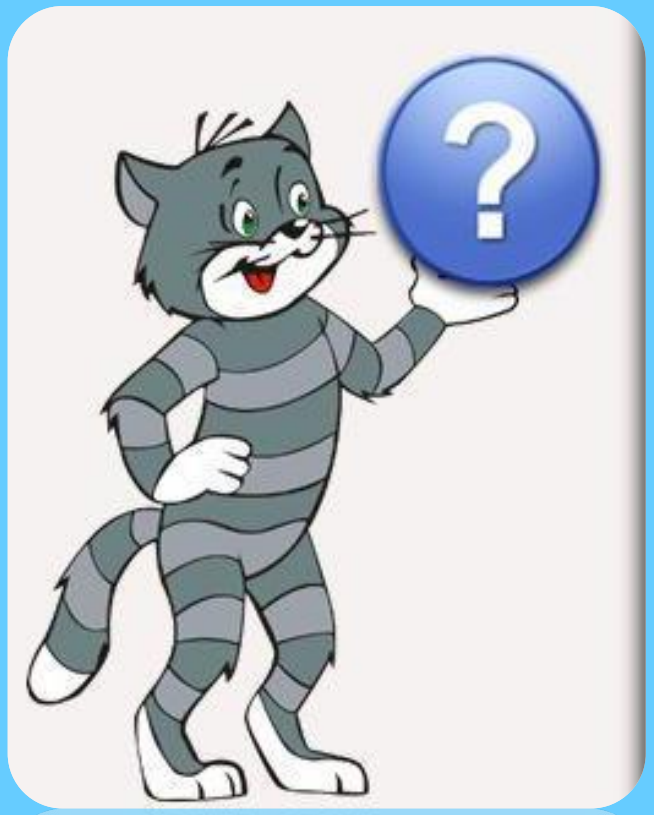

- На берёзе росло 8 яблок, 3 яблока упало. Сколько яблок осталось на берёзе?

На берёзе яблоки не растут.

Две сестрицы друг за другом
Пробегают круг за кругом.
Коротышка только раз,
Та, что выше, — каждый час.

Минутная

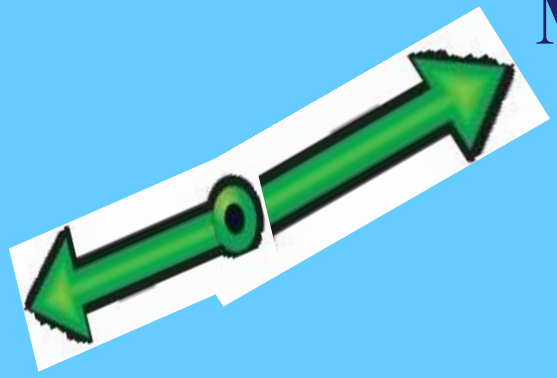

Часовая

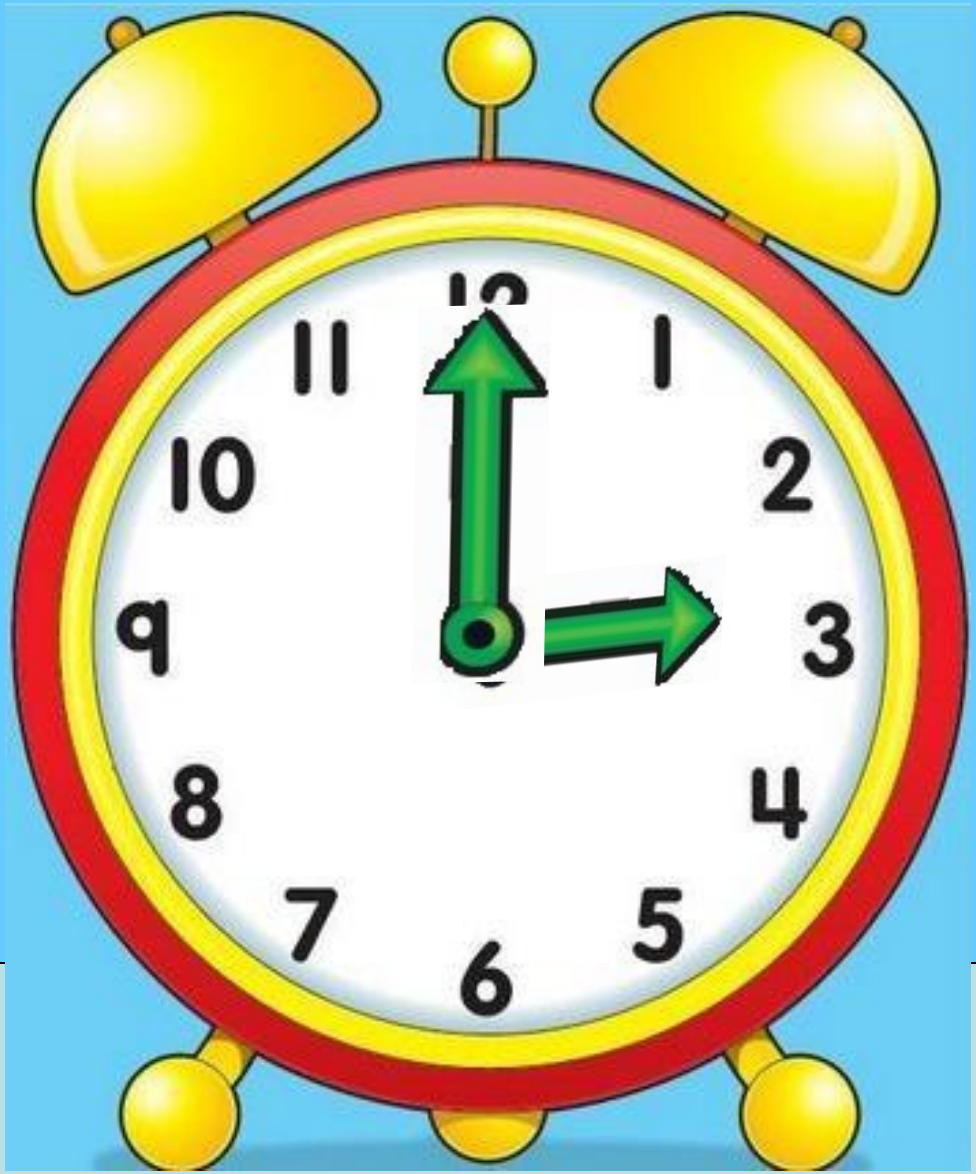

Минутная стрелка делает полный оборот

за 1 час

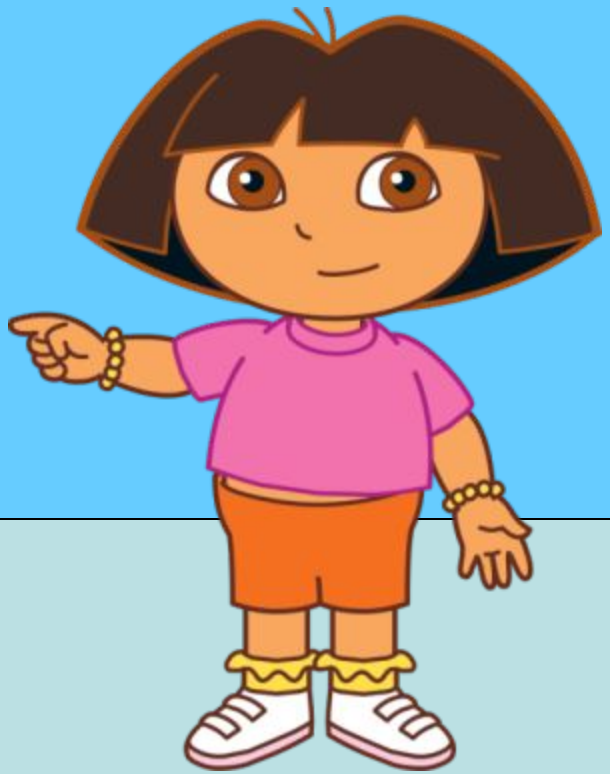

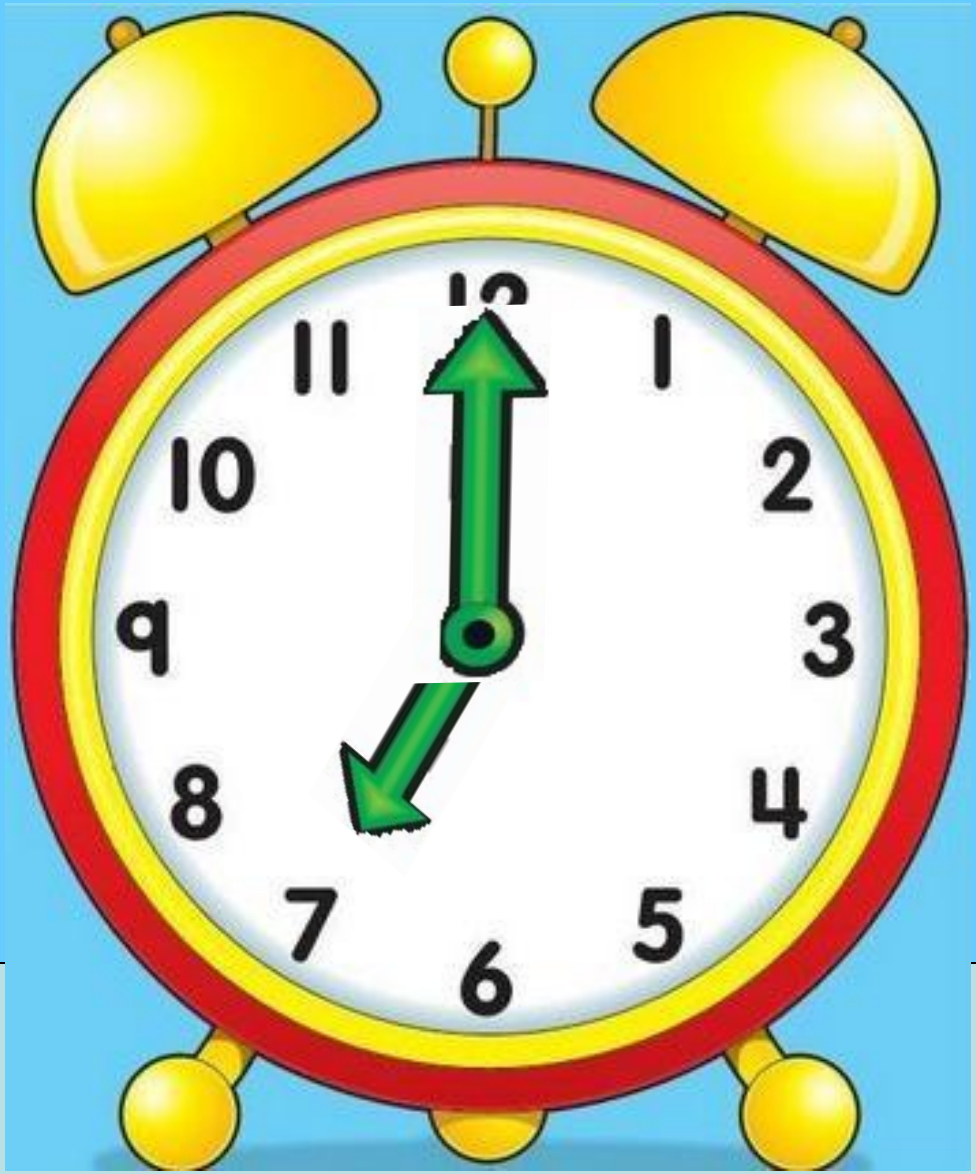

1 час = 60 мин

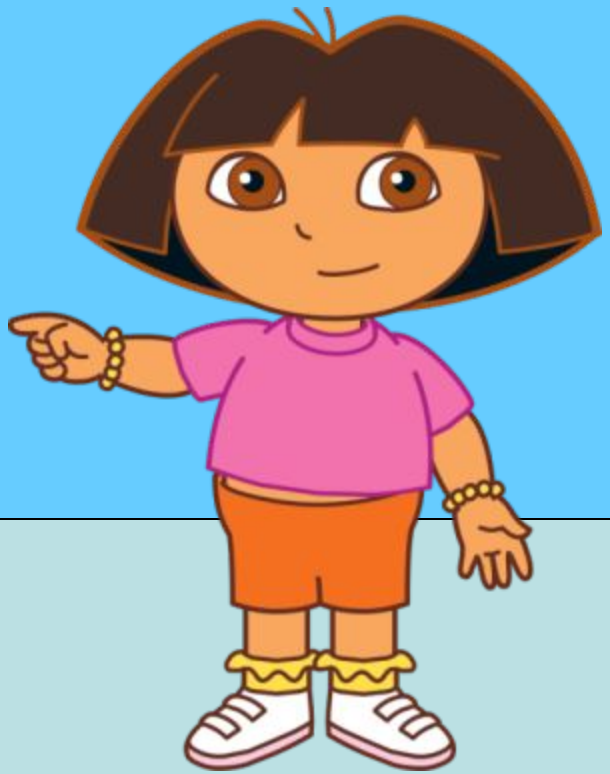

Определи время по часам.

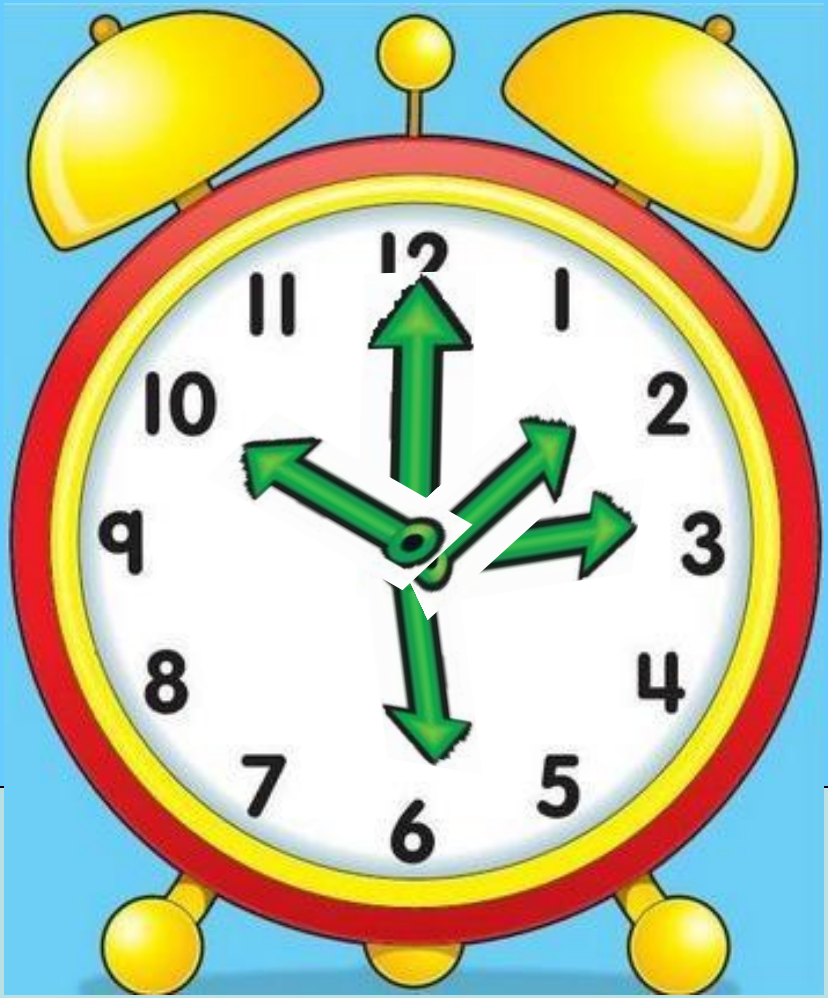

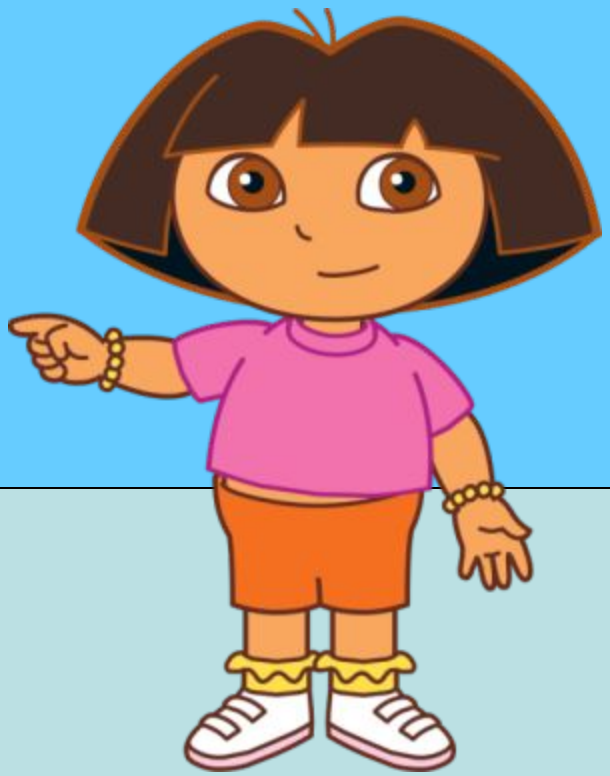

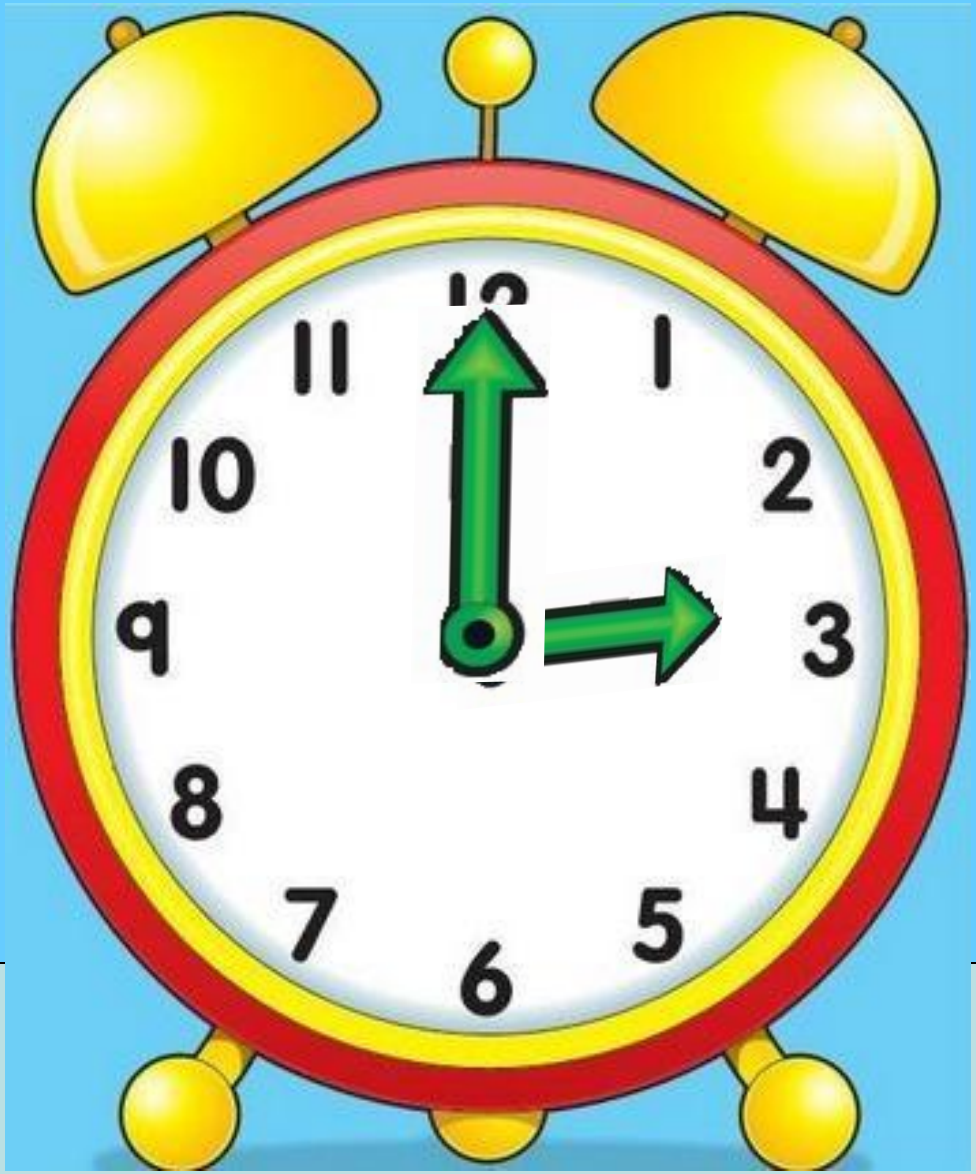

Минутная стрелка от цифры до цифры проходит за 5 минут

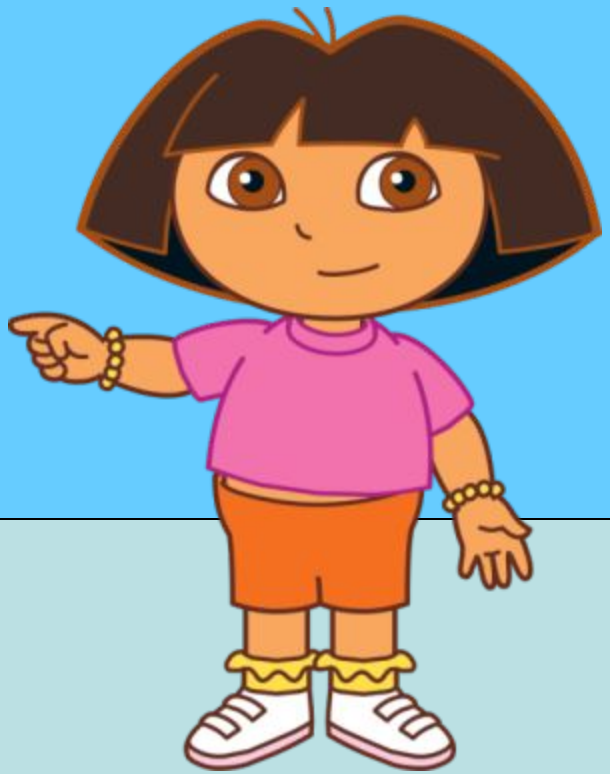

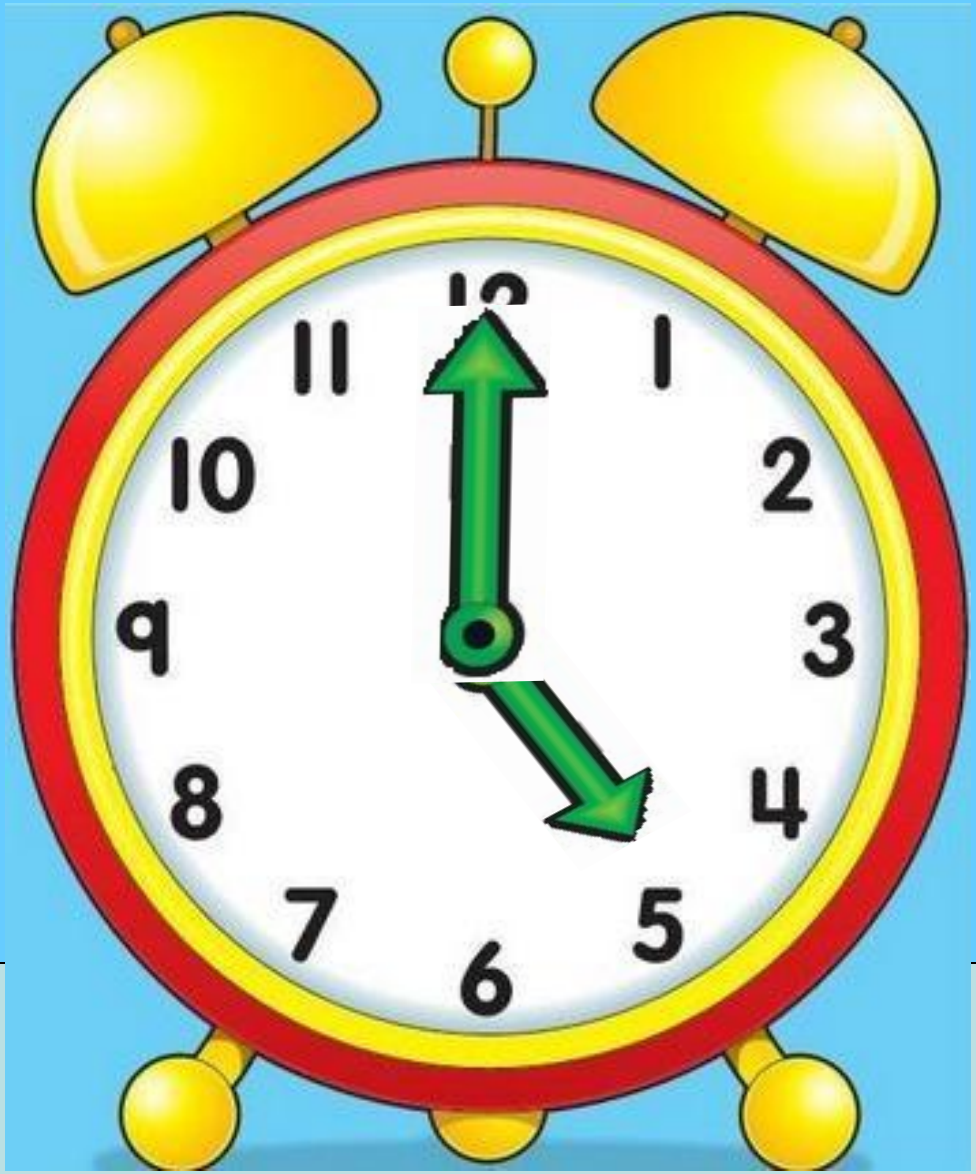

Два раза по 5 минут =

10 минут

Говорят:

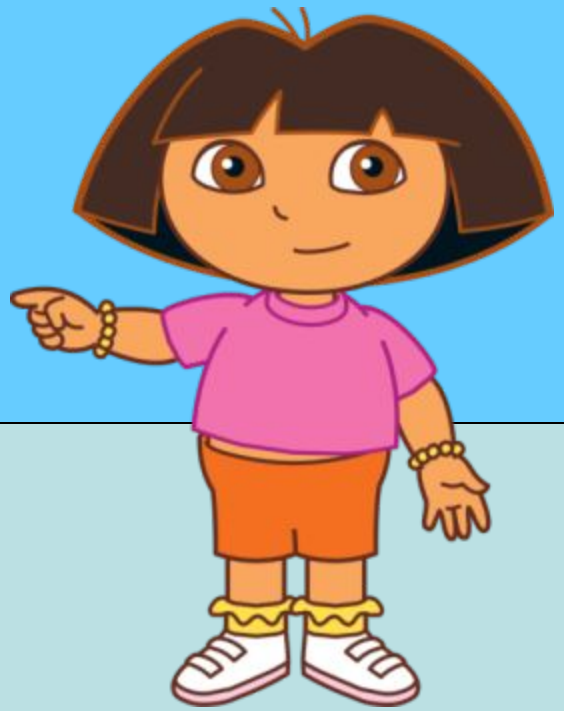

10 минут шестого

Определи время по часам.

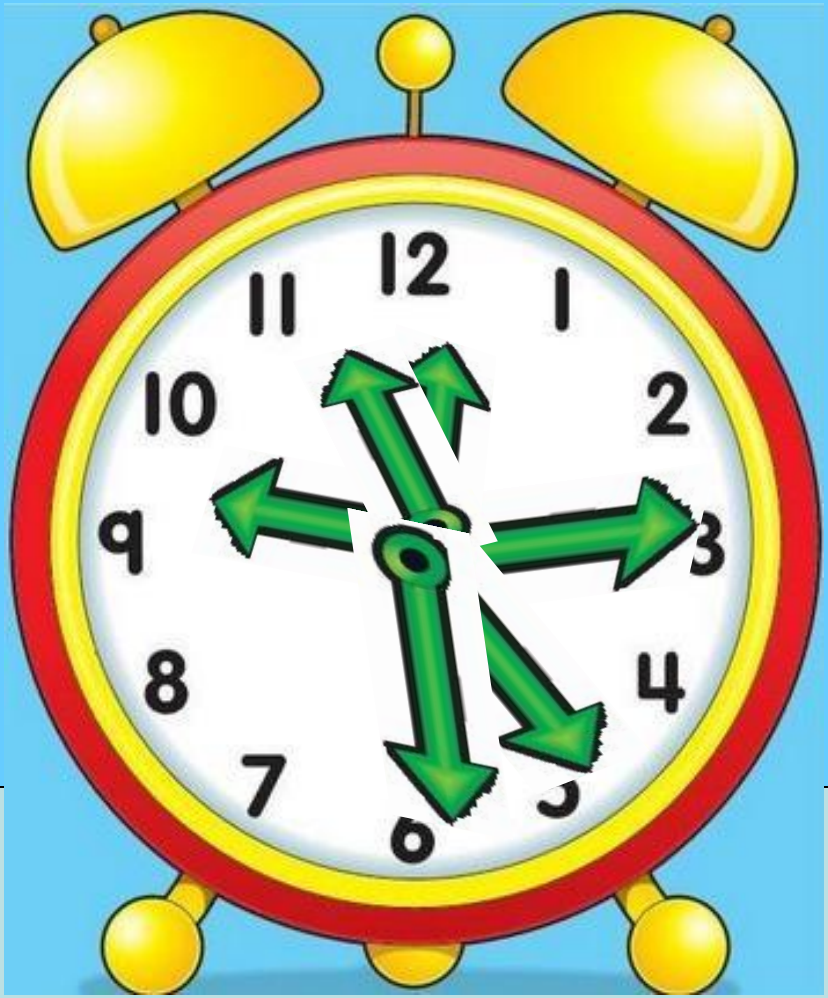

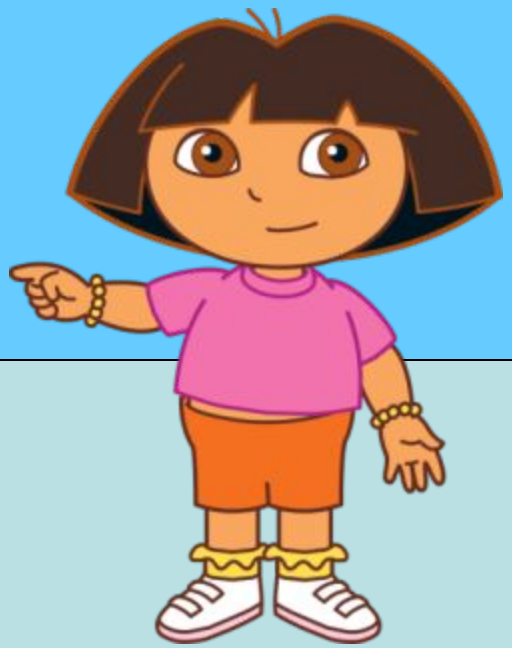

30 минут - не говорят.

Говорят: половина

Стр.116 №2.

1 час 20 минут – длительность кинофильма

1 час = 60 мин

60 мин + 20 мин= 80 мин

Стр.116 №3.

1 час 10 мин = **?** 60 мин+10 мин=70 мин

1 час 15 мин = **?** 60 мин+15 мин= 75 мин

1 час 40 мин = **?** 60 мин+40 мин=100 мин

2 часа = **?** 60 мин+60 мин= 120 мин

Стр.116 №4.

75 мин = **?** 1 час 15 мин

80 мин = **?** 1 час 20 мин

110 мин =**?** 1 час 50 мин

125 мин =**?** 2 часа 5 мин

МОЛОДЕЦ!

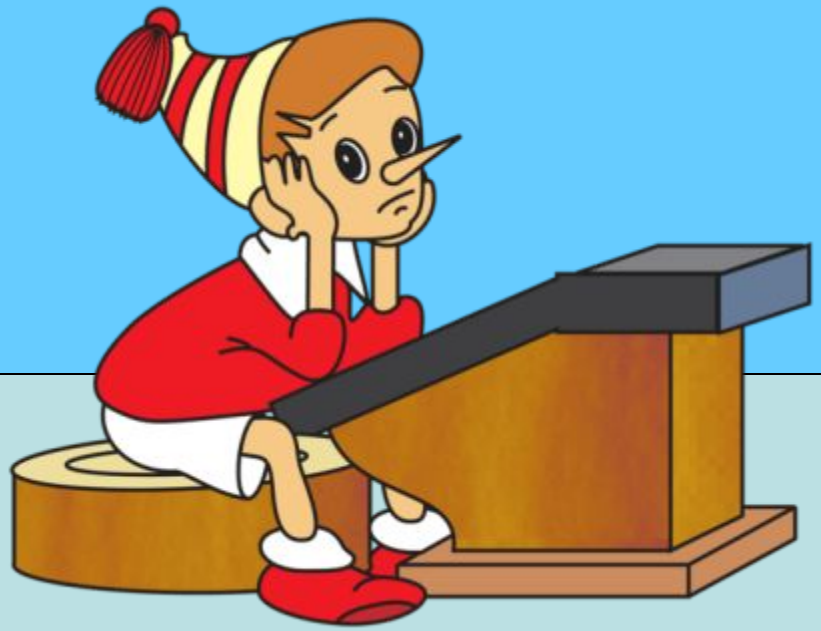

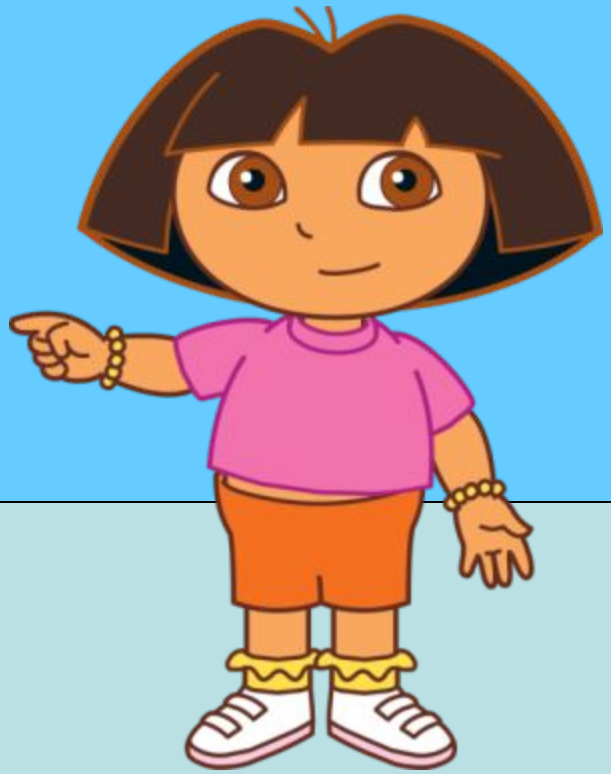